Название чисел в записи действий (2 урок)

2 класс

УМК «Школа 21 века»

Презентацию подготовила: учитель начальных классов ГБОУ СОШ № 281 г. Москвы

Пономарева Оксана Валерьевна

Разминка: *отгадайте, о каких цифрах идет речь:*

- *Маленькая хвостатенькая, не лает, не кусает, а из класса в класс не пускает?* **2**
- *Что за цифра- акробатка? Если на голову встанет, ровно на 3 меньше станет?* **9**
- *Два кольца, но без конца, если я перевернусь, то совсем не изменюсь?*
- *Если самое большое двузначное число перевернуть, то получится…?* **8**

Задачки на сообразительность

- *Петух, стоя на одной ноге, весит 3 кг, сколько он будет весить, стоя на двух ногах?* **3кг**
- *Одно яйцо нужно варить 5 мин. Сколько времени потребуется, чтобы сварить 6 таких яиц?* **5 мин.**
- *Тройка лошадей в час пробежала 24 км. Сколько километров пробежала каждая лошадь?*

24 км

БЛИЦ- ОПРОС

- *Сколько хвостов у 8 коров?*
- *Сколько рогов у 4 коров?*
- *Сколько ушей у 5 мышей?*
- *Сколько ног у 5 коров?*
- *Сколько хвостов у 40 ослов?*
- *Сколько будет 22+22?*
- *Сколько шин у 6 машин?*
- *Во дворе были куры и овцы. У них 3 головы и 8 ног. Сколько было кур и сколько овец?*

Проверь: 8, 8, 10, 20, 40, 44, 24, 2 куры и 1 овца.

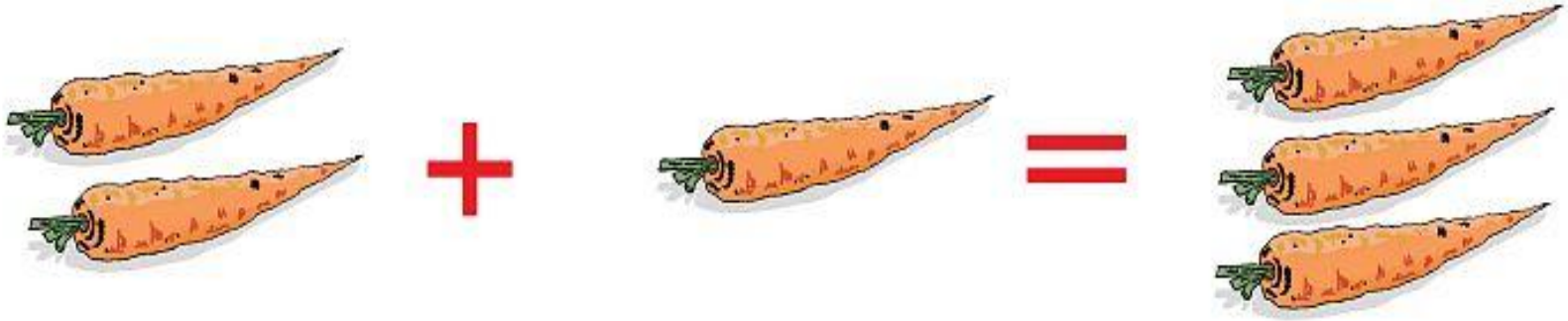

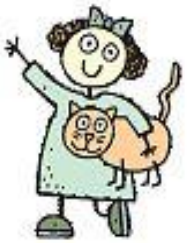

слагаемое + слагаемое = сумма

$$\underbrace{2 + 1}_{\text{сумма}} = 3$$

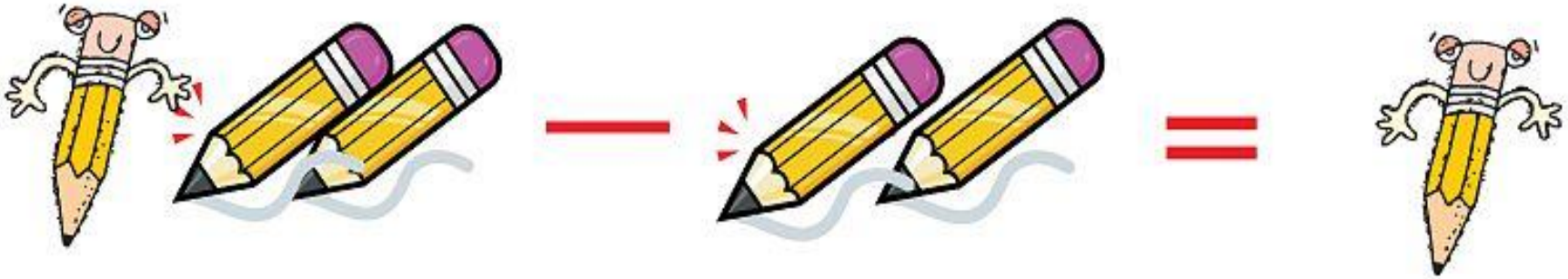

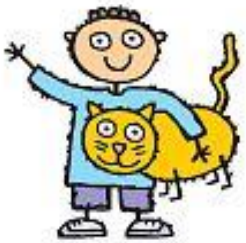

уменьшаемое — вычитаемое = разность

$$\underbrace{3 - 2}_{\text{разность}} = 1$$

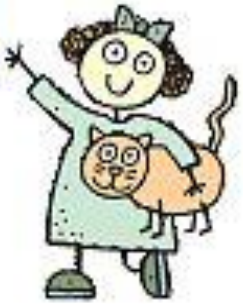

множитель • множитель = произведение

$$\underbrace{3 \cdot 4}_{\text{произведение}} = 12$$

Математика, 2 класс.
Компоненты действий умножения.

делимое : делитель = частное

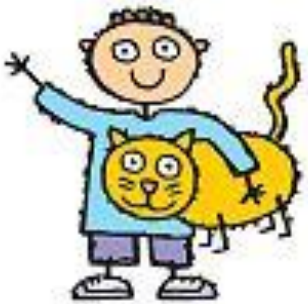

$$\underbrace{8 : 4}_{\text{частное}} = 2$$

Вычисли:

- Разность чисел 100 и 50 уменьши на 20;
- К 60 прибавь разность чисел 40 и 10;
- Сумму чисел 45 и 5 увеличь на 5;
- Разность чисел 93 и 23 уменьши на 32.

Вычисли:

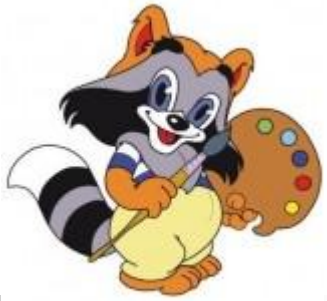

- Частное чисел 72 и 9;
- Сумму чисел 55 и 45;
- Произведение чисел 5 и 5;
- Разность чисел 100 и 20.

Проверь: 8, 100, 25, 80.

Решение задач.

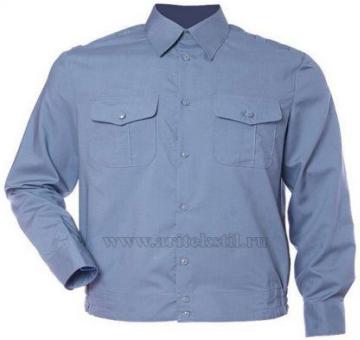

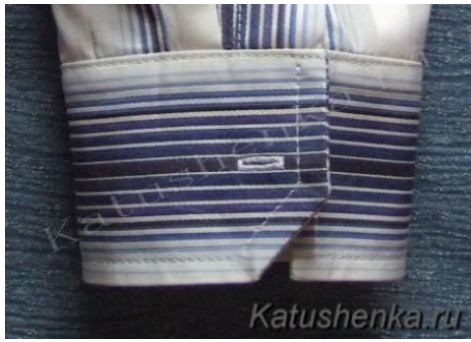

- Длина рукава рубашки **56 см**,

А длина манжеты

в **7** раз меньше.

Какой длины манжета рубашки?

Проверь: 56:7=8 (см)

Решение задач.

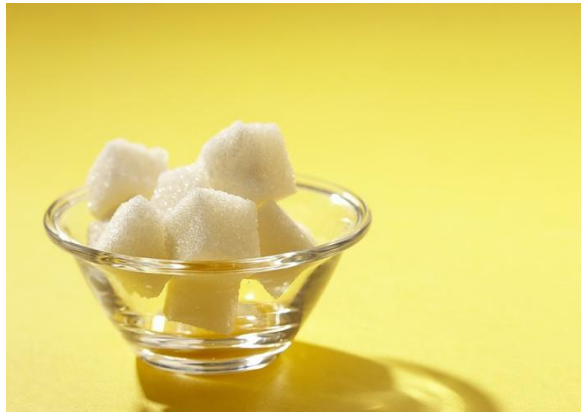

- На столе стоят **7** чашек кофе. Если в каждую положить **2** кусочка сахара, то в сахарнице останется ещё **25** кусочков. Сколько кусочков сахара было в сахарнице?

Решение задач.

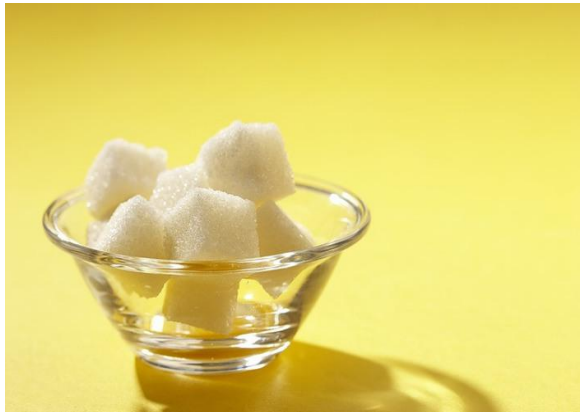

- Узнаем, сколько кусочков сахара положили в 7 чашек.
- **1) 2х7=14 (к.)**
- Ответим на вопрос задачи. Мы ищем самое большое число, значит выполняем действие…
- **2) 14+25=39 (к.)**

Домашняя работа

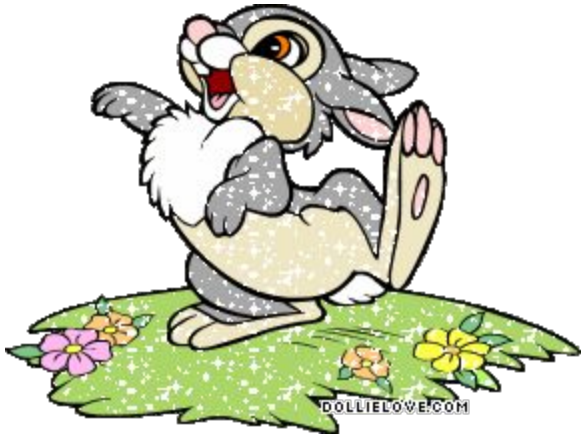

- С. 90 № 16, с.92 № 23