10.

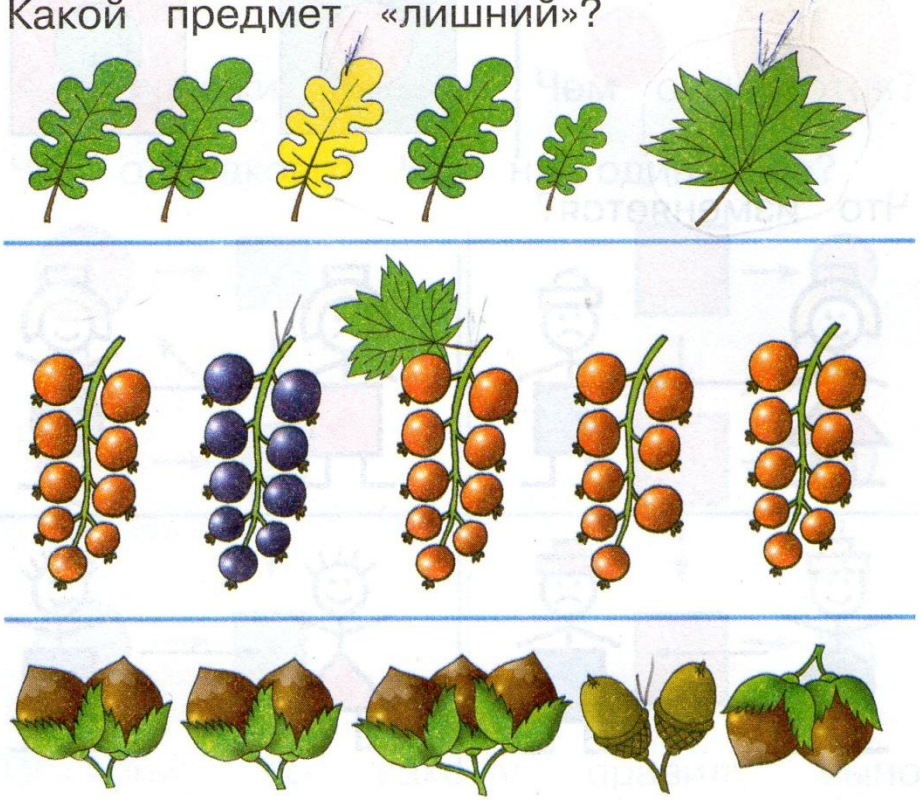

Какой предмет «лишний»?

11.

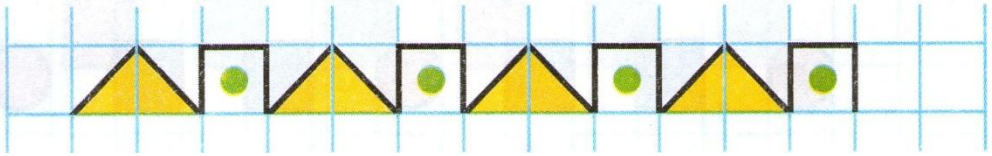

Объясни, по какому правилу выполнен рисунок.

12.

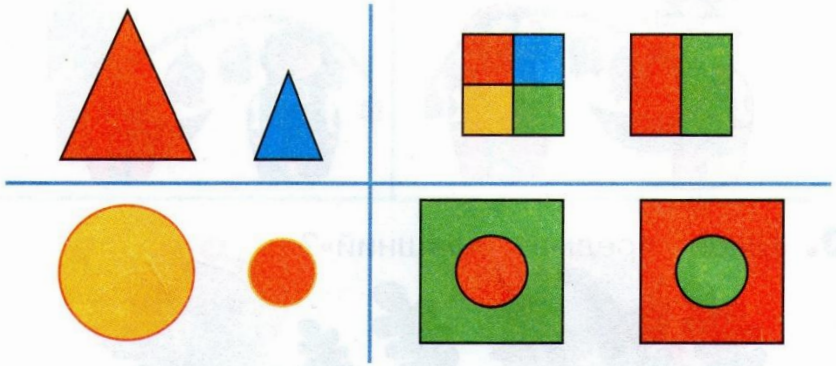

Чем похожи фигуры в каждой паре? Чем отличаются?

13.

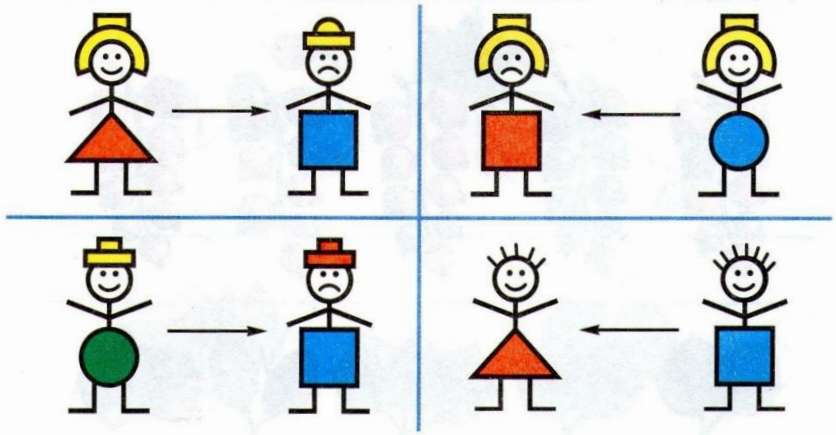

Что изменяется?

14.

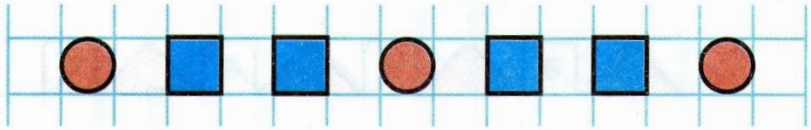

Объясни, по какому правилу выполнен рисунок.

3. Продолжи рисунки.

1)

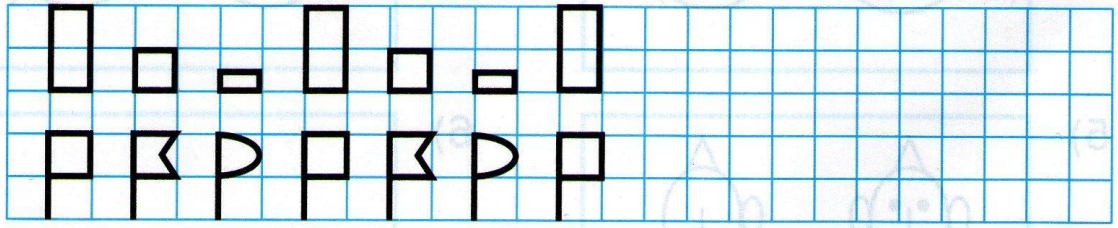

2)

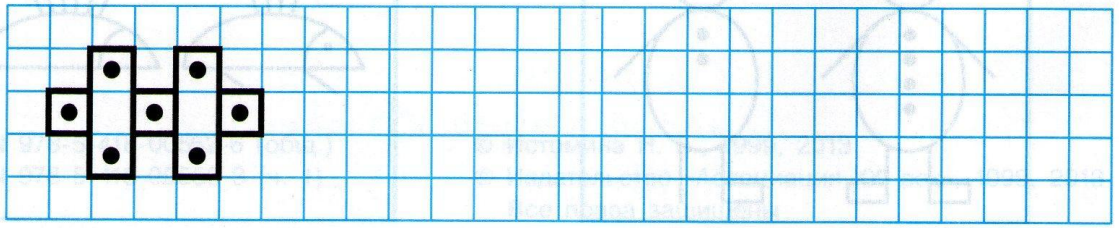