159.

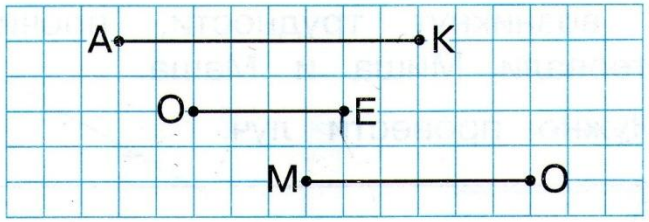

Начерти отрезки такой же длины и расположи их так же.

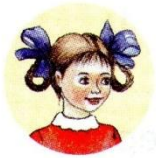

- Сколько мерок в каждом отрезке?
- Сравни свой ответ с ответами Миши и Маши.

В отрезке АК 8 мерок, в отрезке ОЕ 4 мерки, в отрезке МО 6 мерок.

В отрезке АК 4 мерки, в отрезке ОЕ 2 мерки, в отрезке МО 3 мерки.

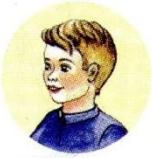

- Кто прав: Миша или Маша?

160. Коля и Петя купили удочки.

Коля измерил длину удочки такой меркой ●——●. Петя измерил длину своей удочки такой меркой ●————●.

- Смогут ли мальчики сделать вывод: у кого удочка длинее?

Для сравнения длин отрезков нужно пользоваться одной меркой.

162.

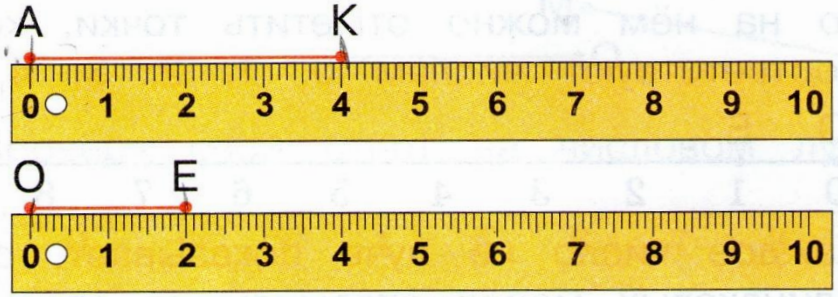

Приложи линейку к отрезкам АК и ОЕ, как на рисунке.

! Ты измерил длину отрезков меркой, которая называется **сантиметр.** Её обозначают **см**.

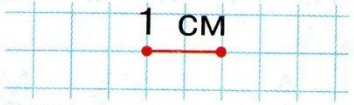

Длина отрезка АК равна 4 см. АК = 4 см.
Длина отрезка ОЕ равна 2 см. ОЕ = 2 см.

- Покажи на линейке мерку, которой измерили длины отрезков АК и ОЕ.

163.

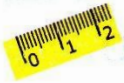

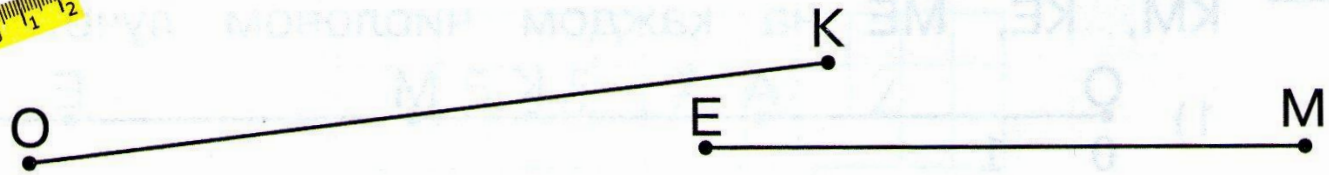

Измерь и запиши длину каждого отрезка.