**57.**

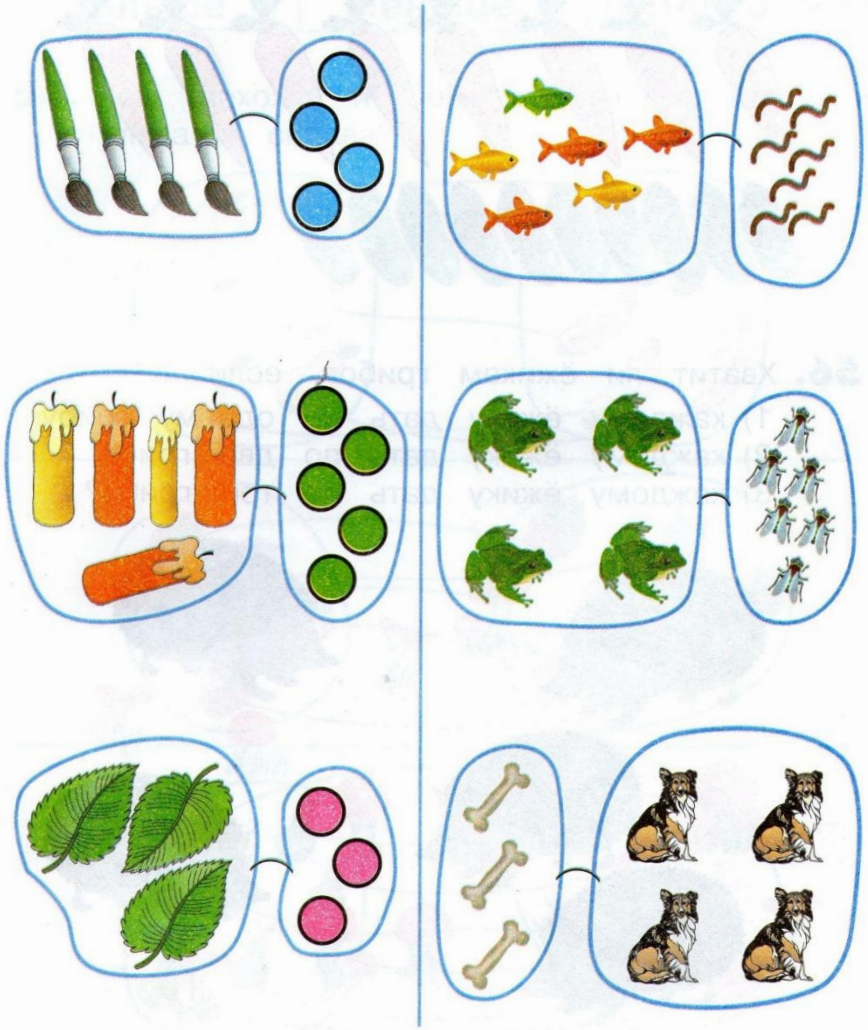

По какому признаку подобраны пары картинок слева? По какому — справа?

**58.**

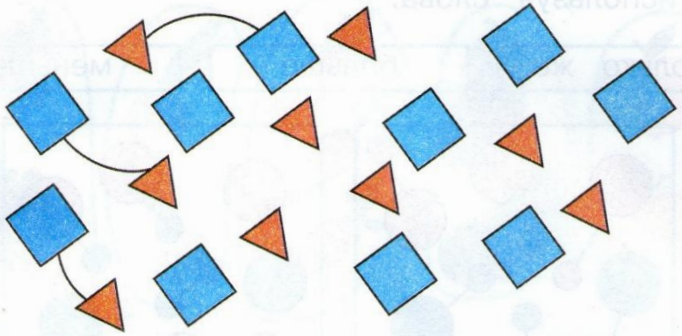

Каких фигур больше: красных или синих?

**59.**

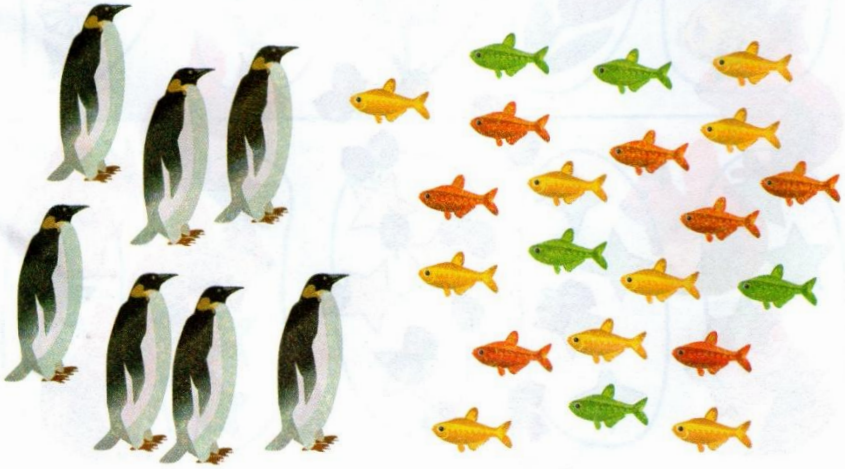

Хватит ли пингвинам:

1) красных рыбок;
2) жёлтых рыбок;
3) зелёных рыбок?

**22.** Нарисуй справа кругов больше, чем предметов слева.

1)

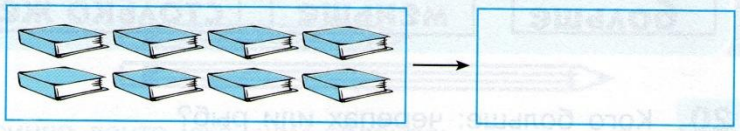

2)

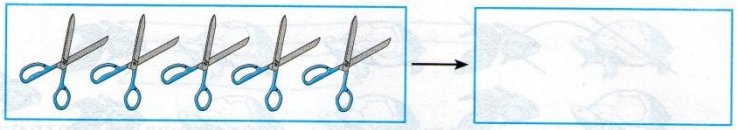

**23.** Нарисуй слева кругов меньше, чем предметов справа.

1)

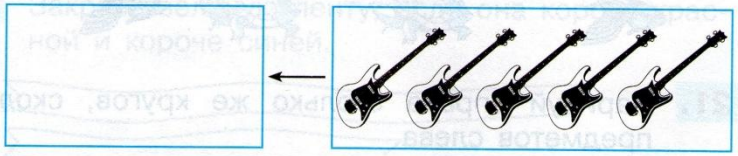

2)

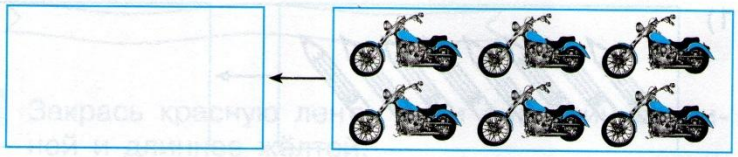

3)

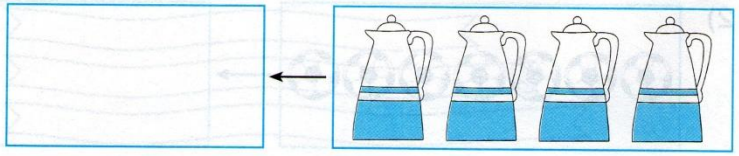