Тренажёр-раскраска

«Нумерация чисел от 21 до 100»

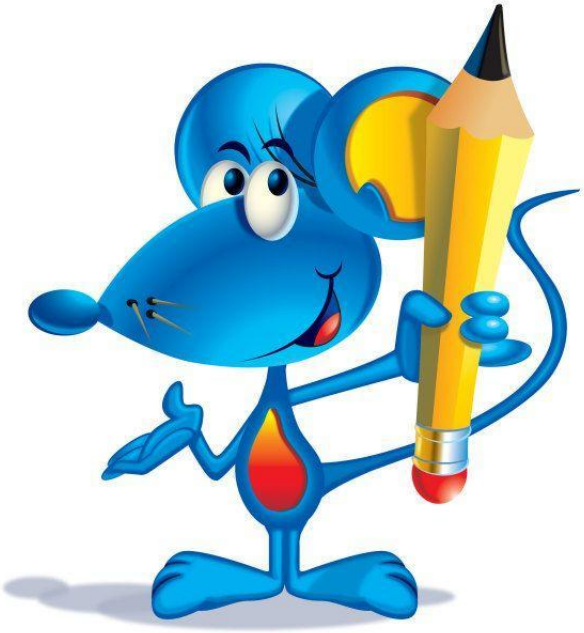

© Фокина Лидия Петровна

Ребята!

Я приготовил подарок для своего друга, но не раскрасил его.
Помогите мне в этом.
Отвечайте на вопросы и картинка постепенно раскрасится.

Старт

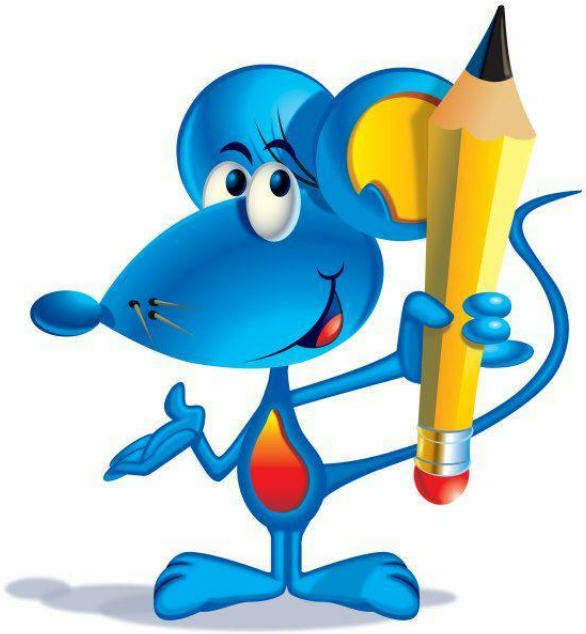

© Фокина Лидия Петровна

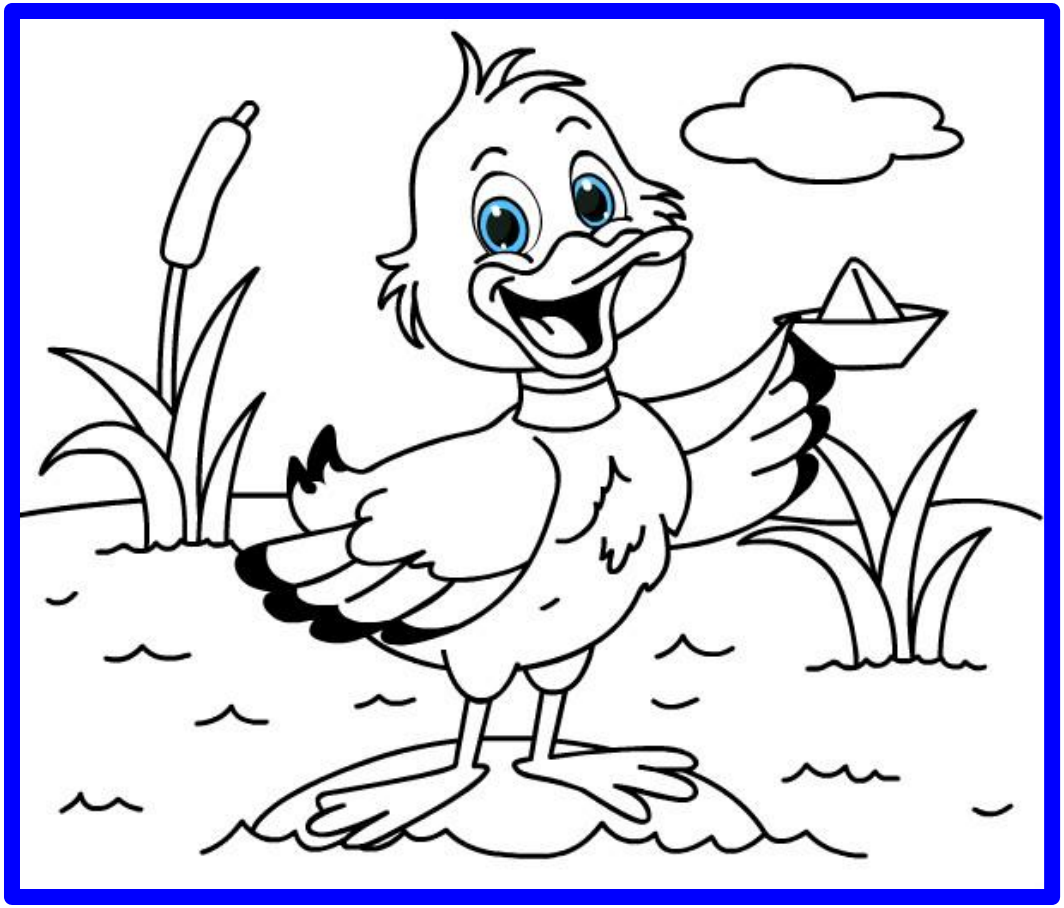

74

17

47

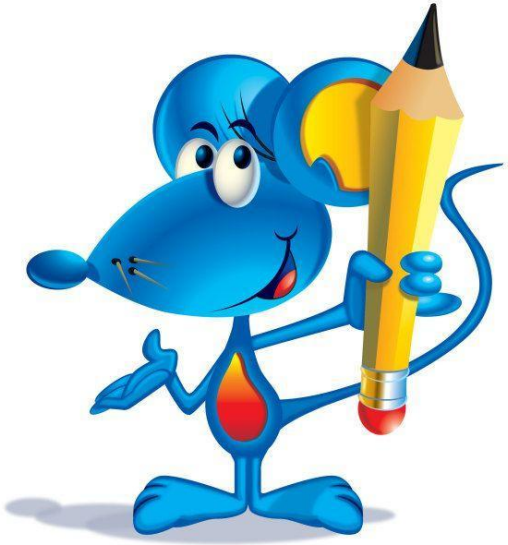

В каком числе 4 дес. и 7 ед.?

© Фокина Лидия Петровна

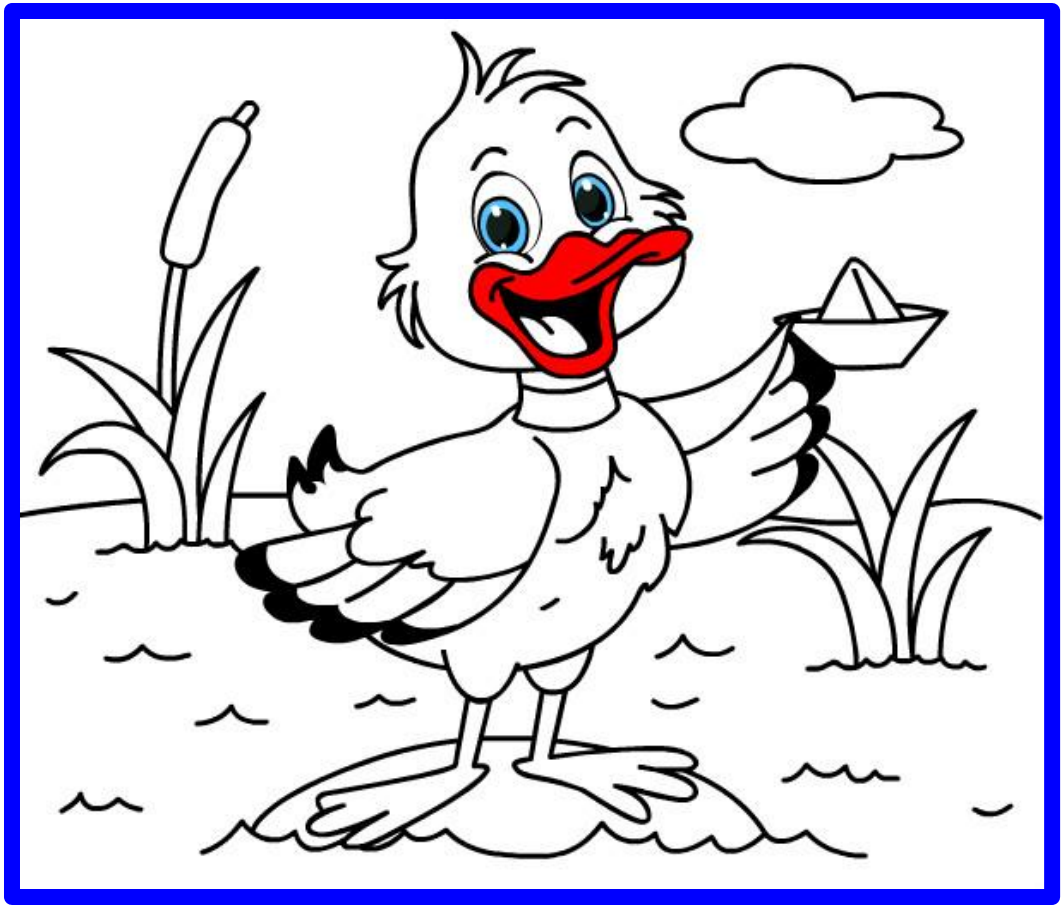

59

71

69

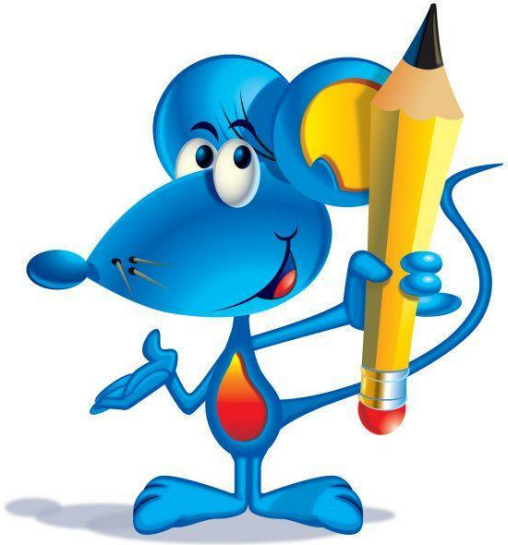

Какое число меньше, чем 70, на 1?

© Фокина Лидия Петровна

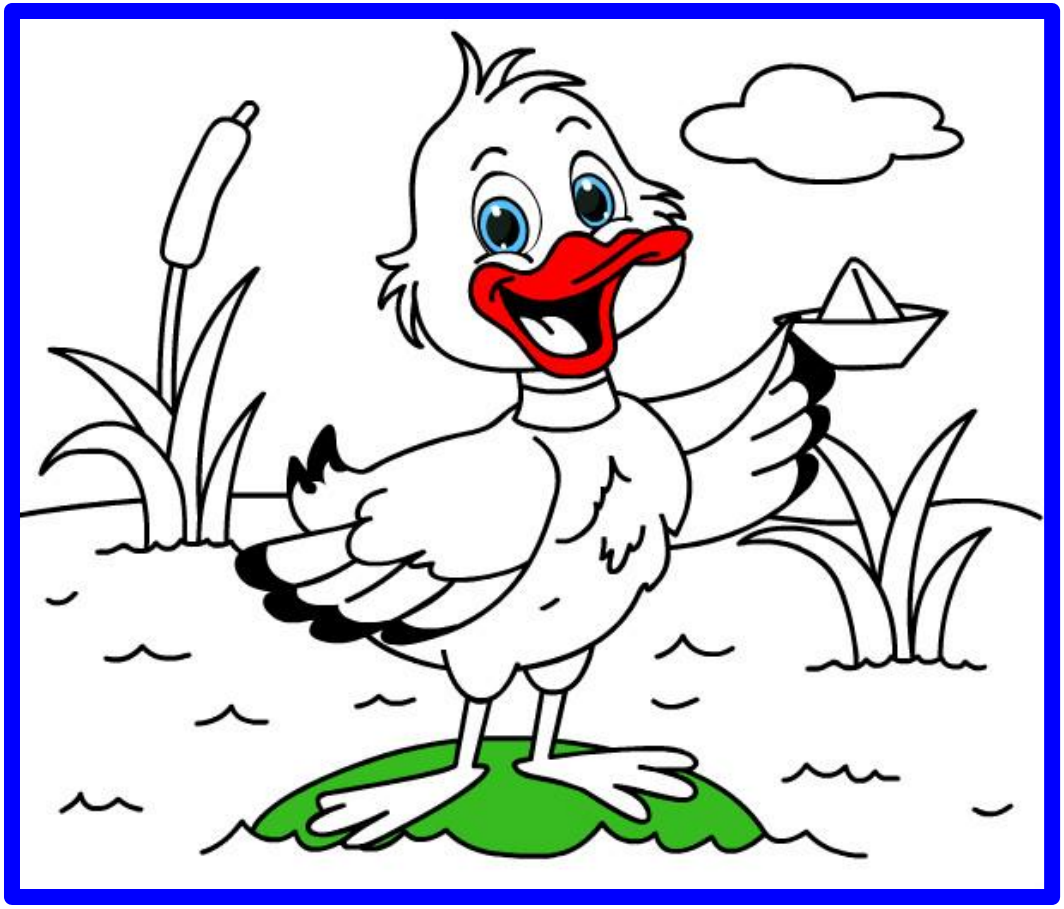

42

58

85

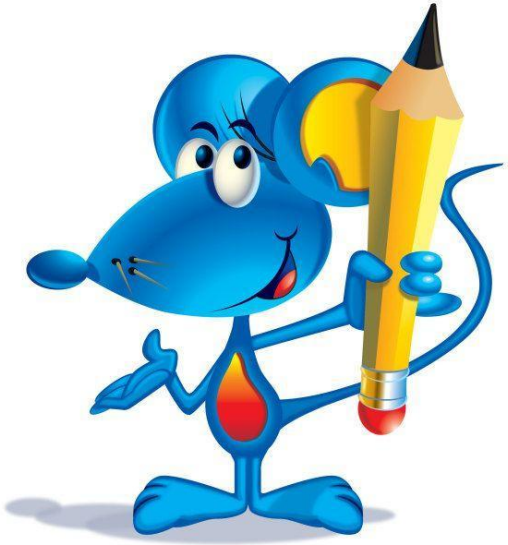

Найди сумму чисел 8 и 50.

© Фокина Лидия Петровна

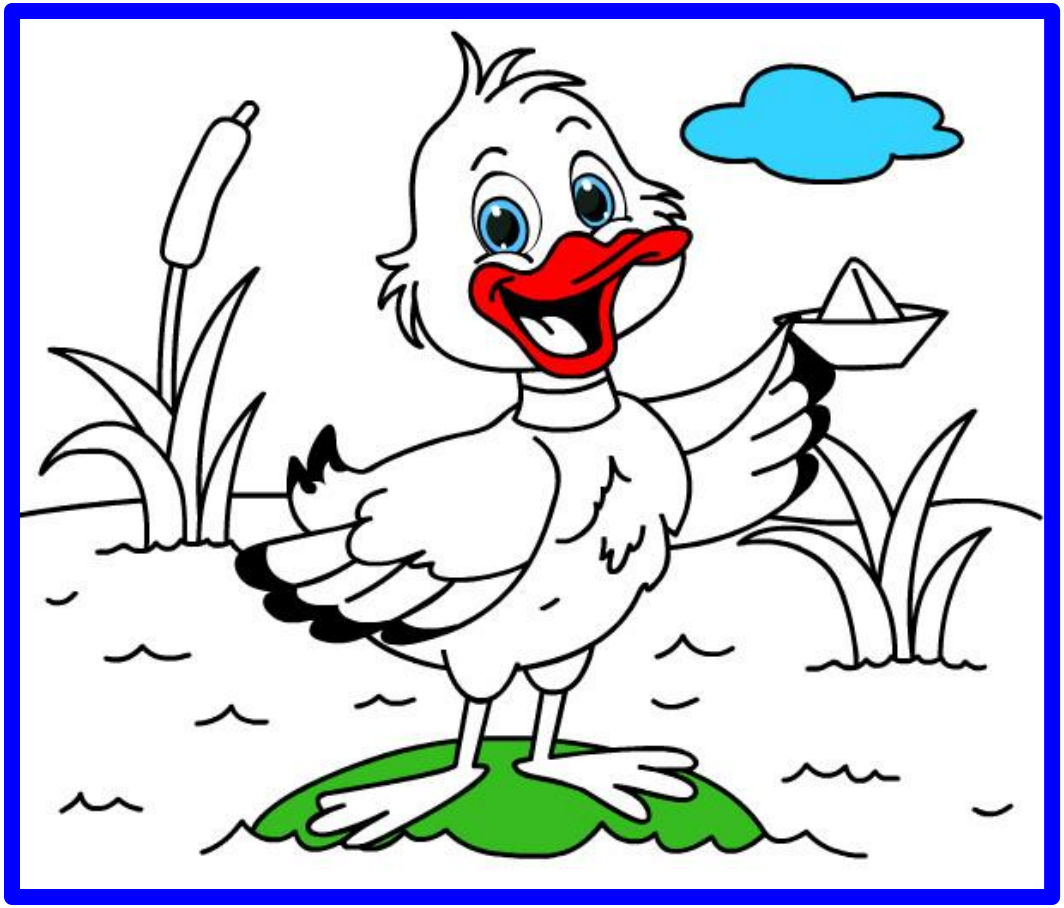

98

90

54

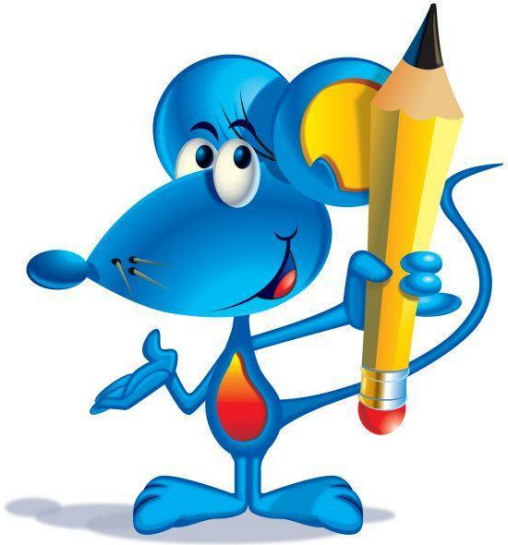

Найди разность чисел 94 и 4.

© Фокина Лидия Петровна

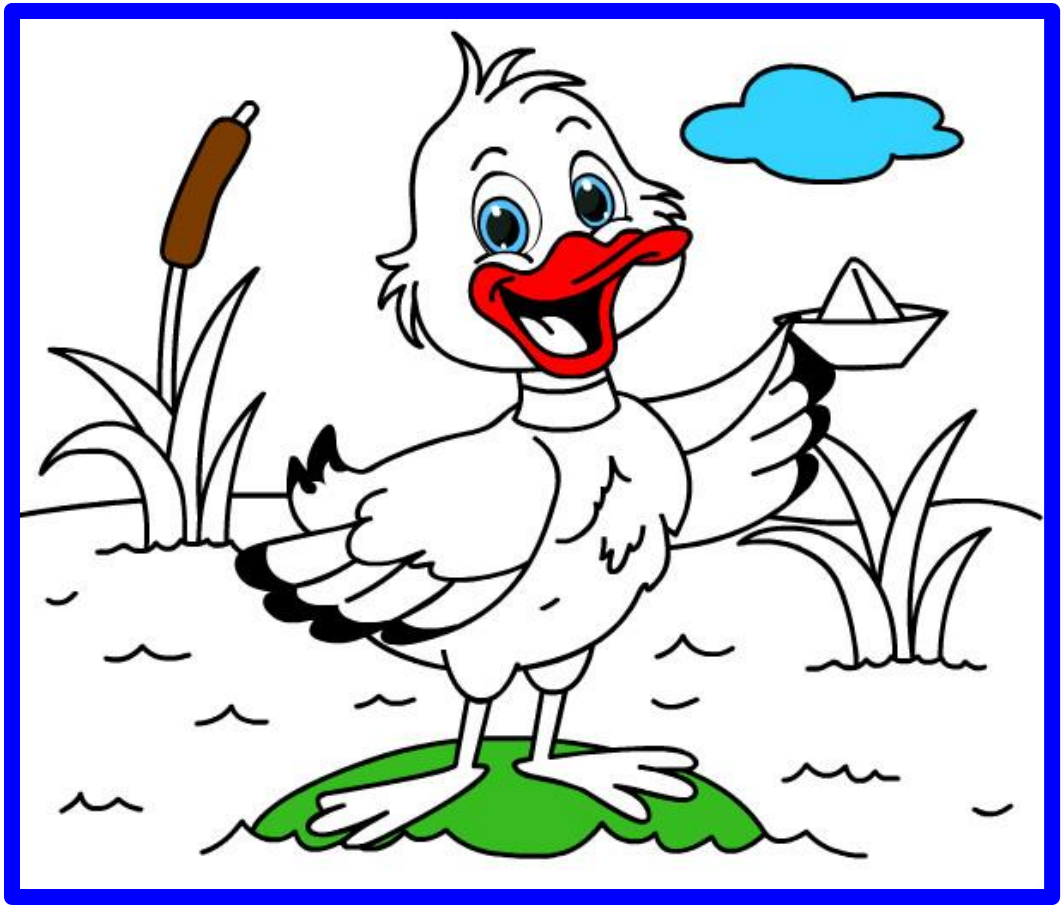

53

52

35

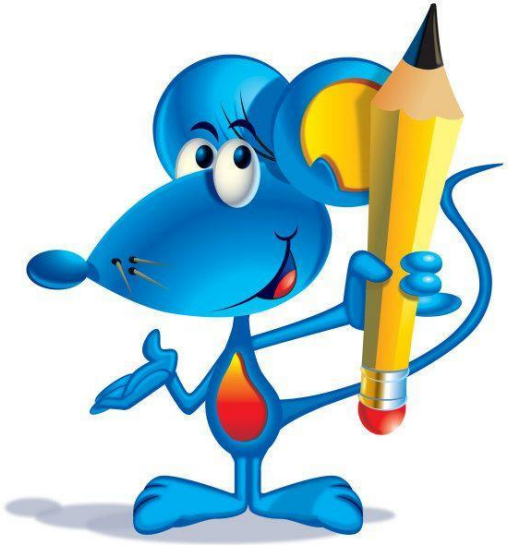

Найди число, в котором 5 дес., а единиц на 2 меньше, чем десятков.

© Фокина Лидия Петровна

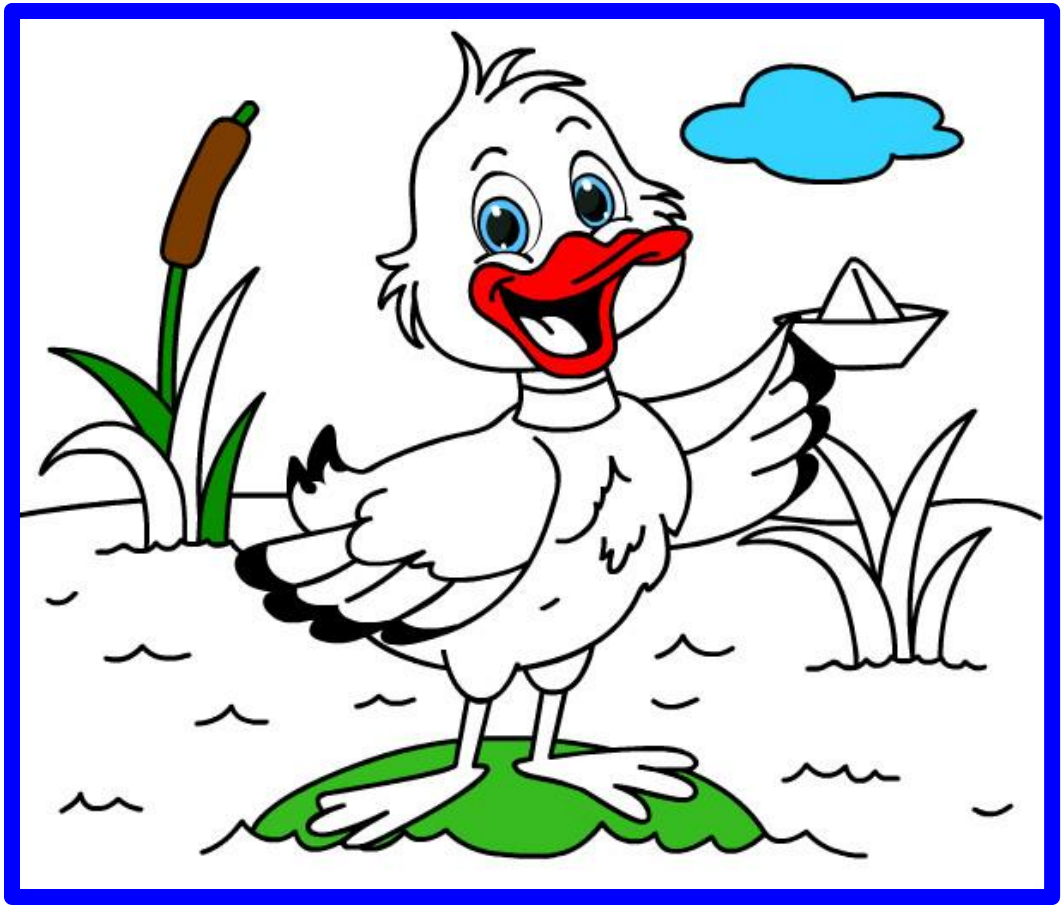

29

23

37

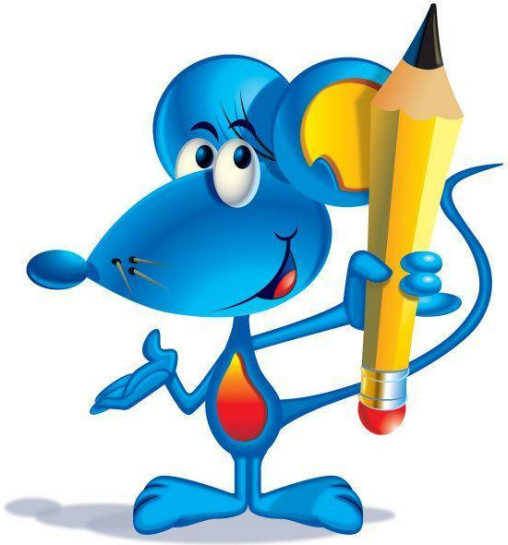

Какое число увеличили на 7,
если получили 30?

© Фокина Лидия Петровна

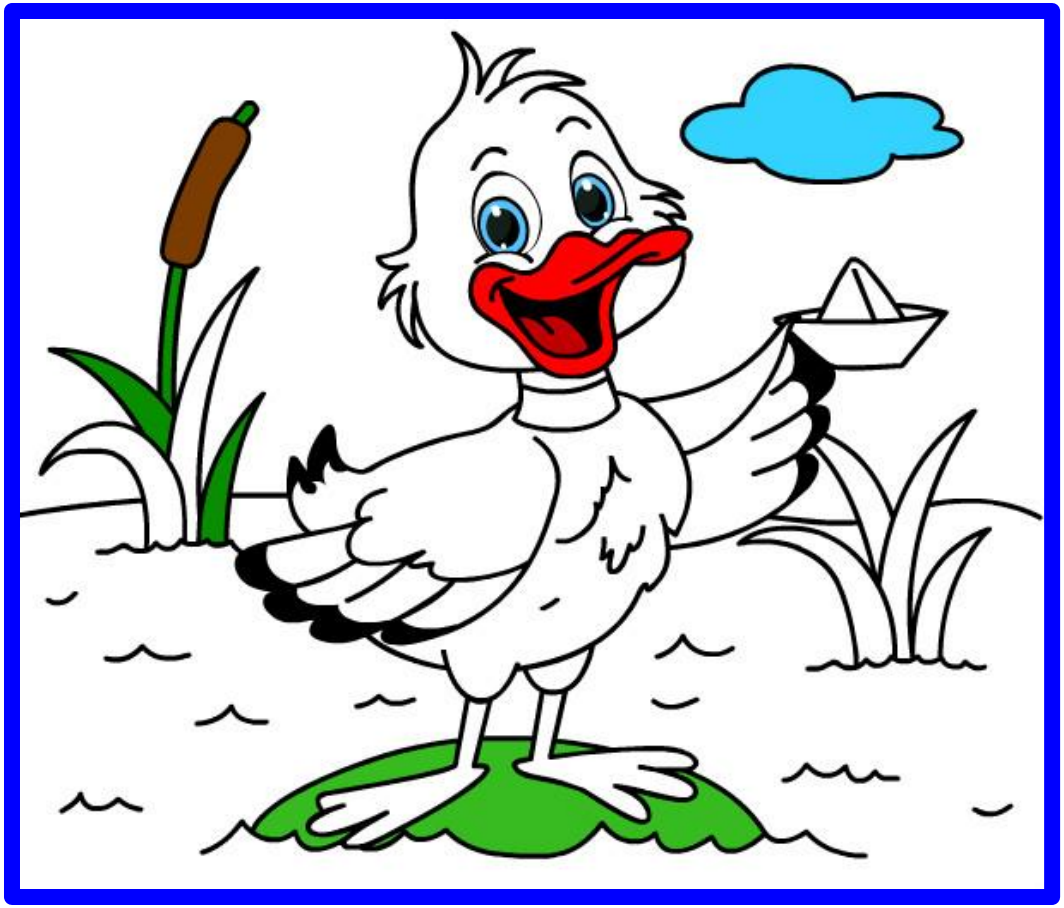

30

12

11

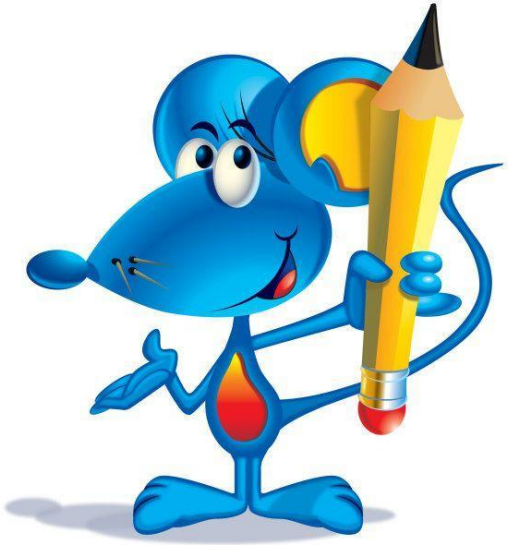

Какое число уменьшили на 9, если получили 21?

© Фокина Лидия Петровна

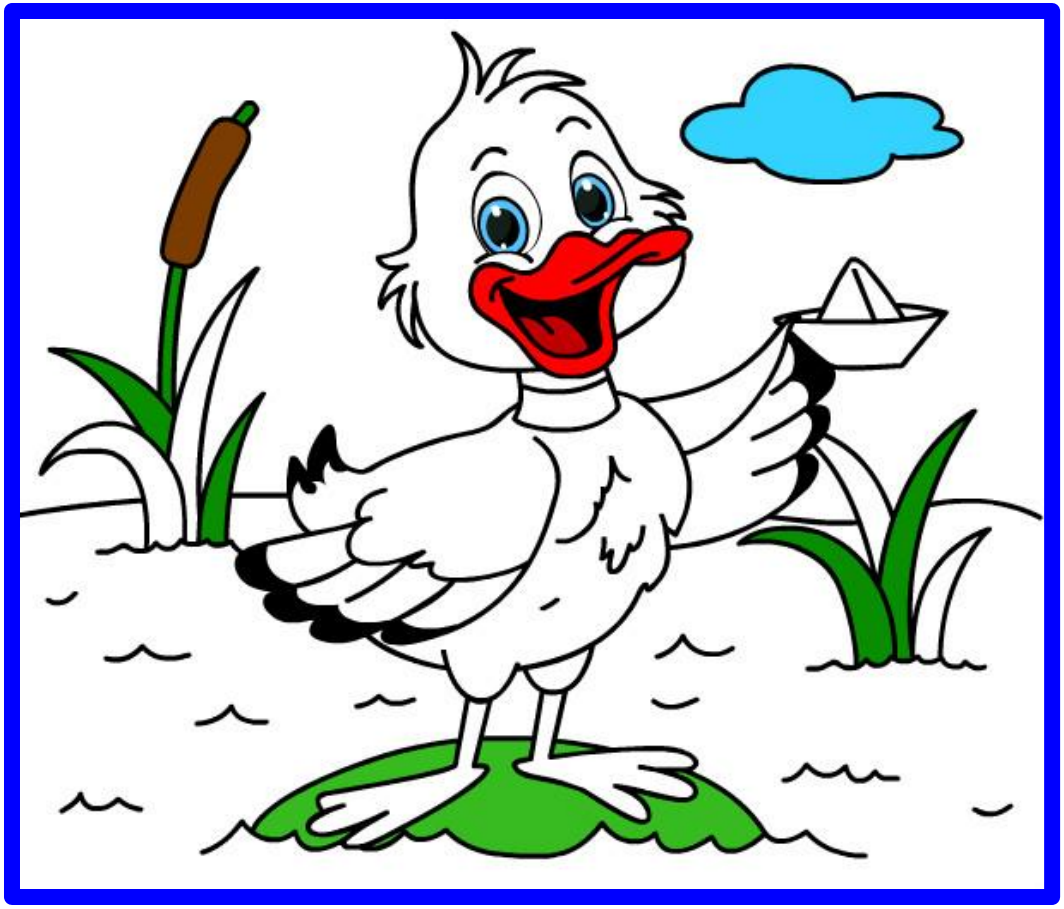

34

53

36

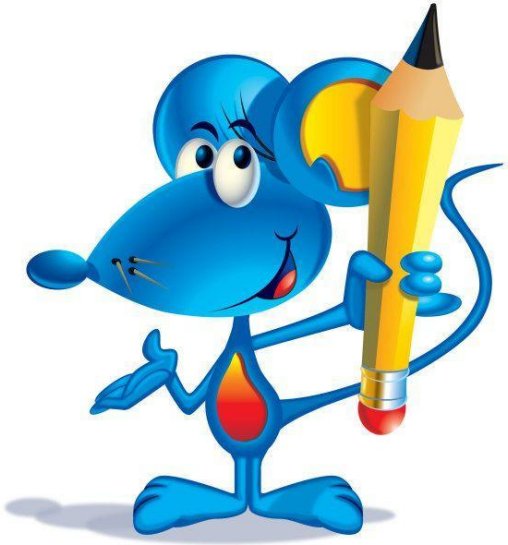

Какое число следует за числом 35?

© Фокина Лидия Петровна

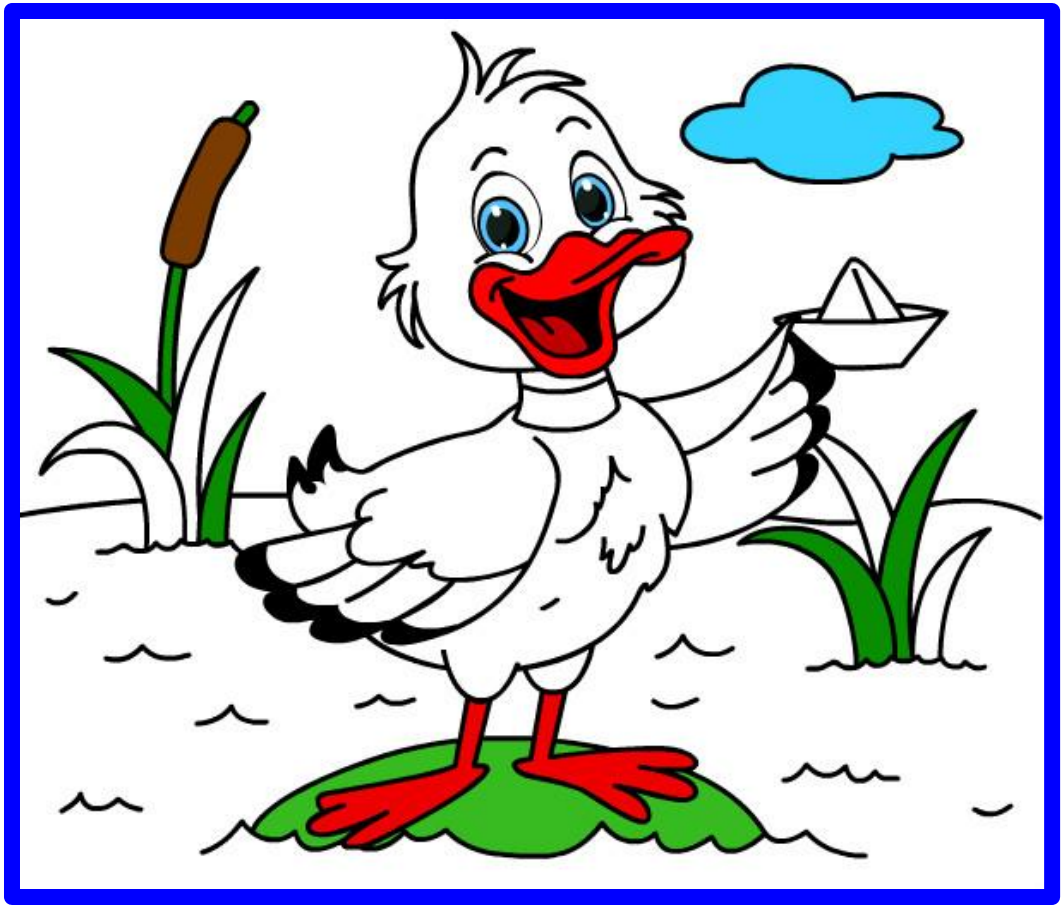

61

59

62

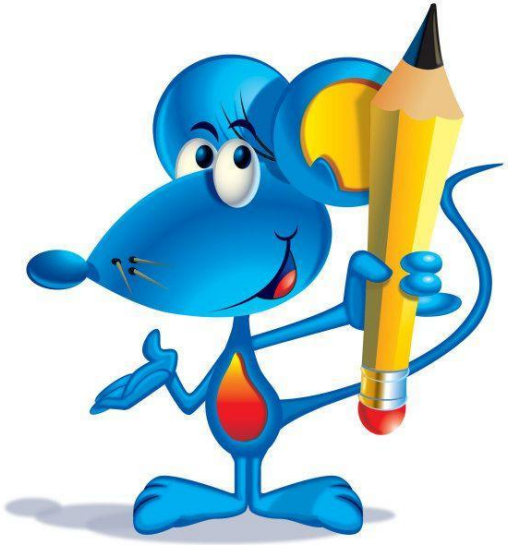

Какое число стоит перед числом 60?

© Фокина Лидия Петровна

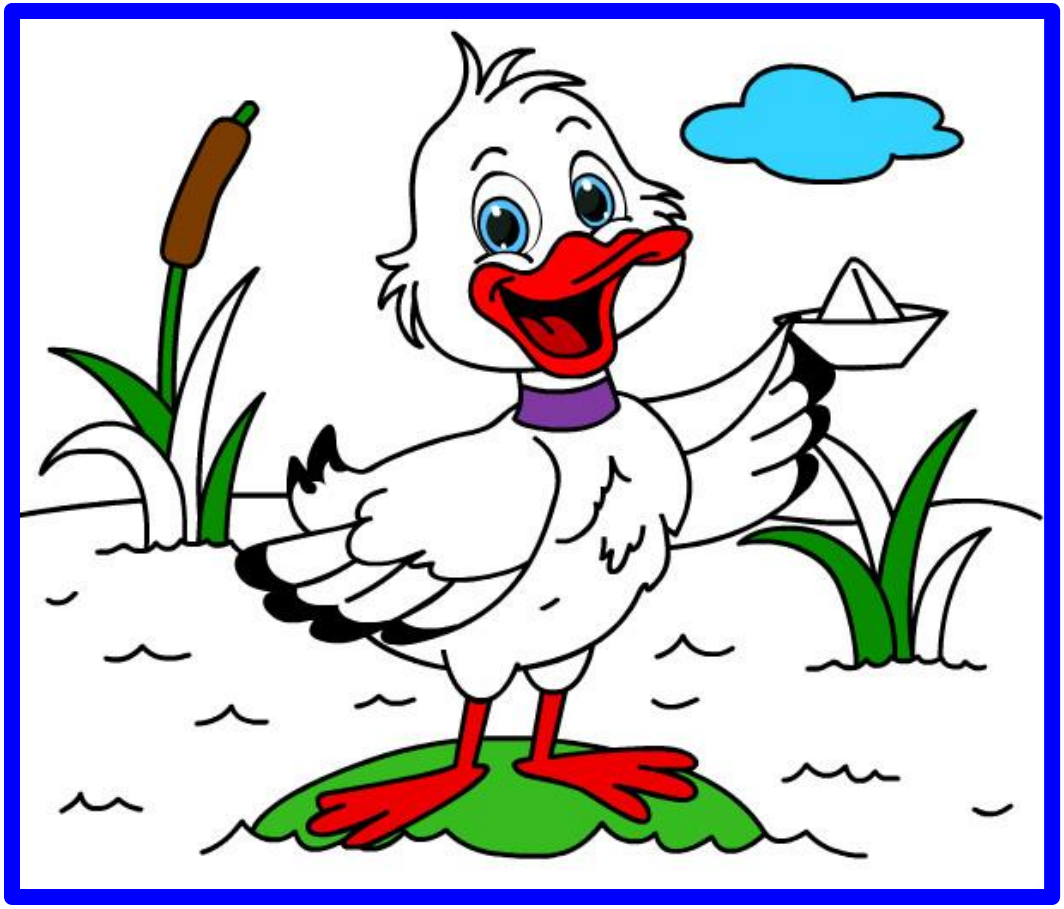

53 = 51 + 2

53 = 50 + 3

53 = 52 + 1

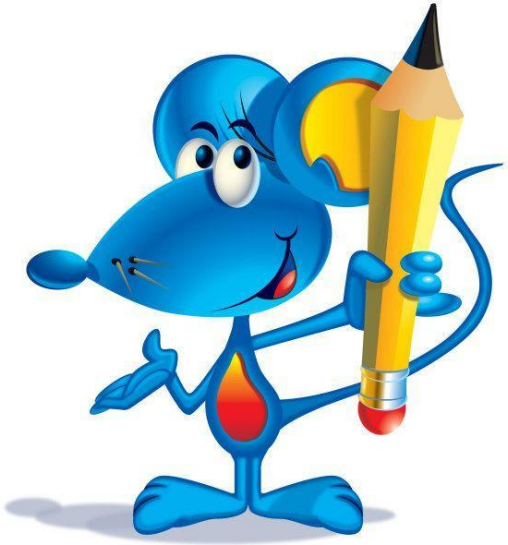

Где представлено число 53 в виде суммы разрядных слагаемых?

© Фокина Лидия Петровна

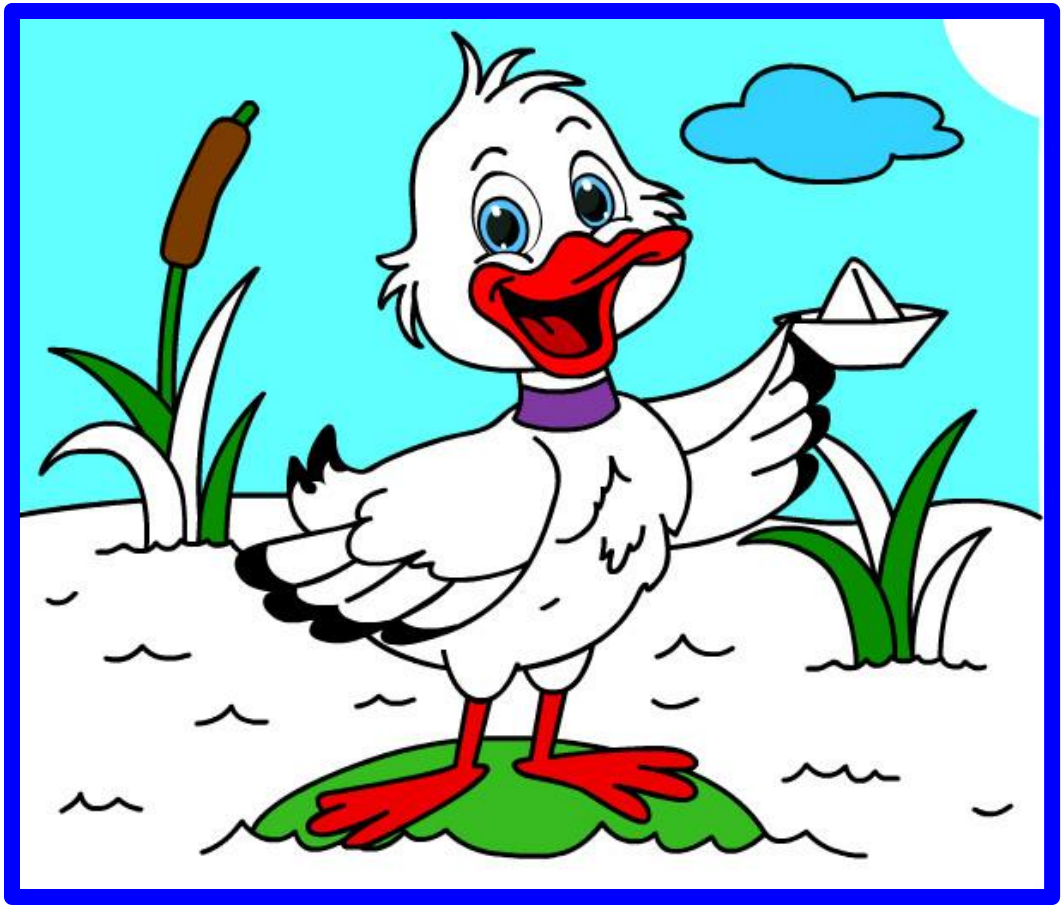

=

<

>

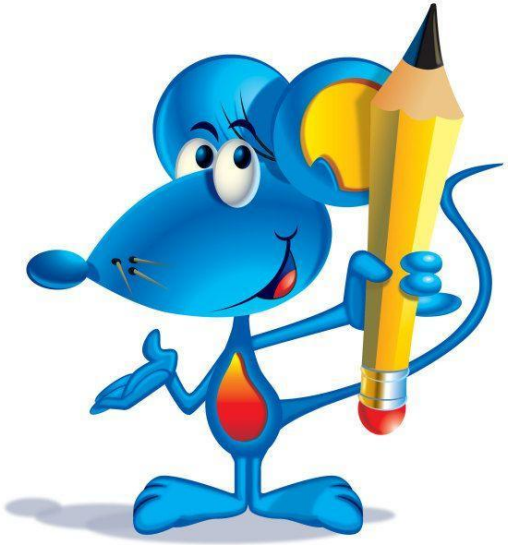

Сравни числа 78 и 87.

© Фокина Лидия Петровна

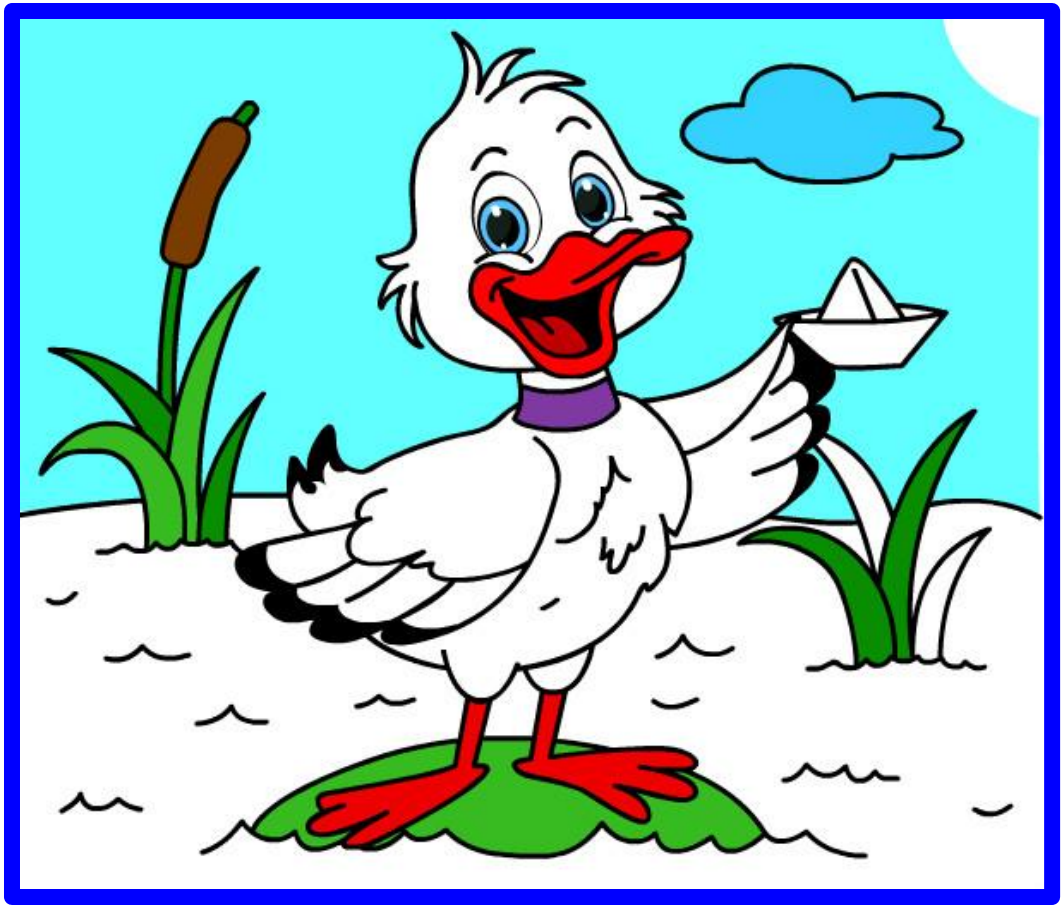

82

86

84

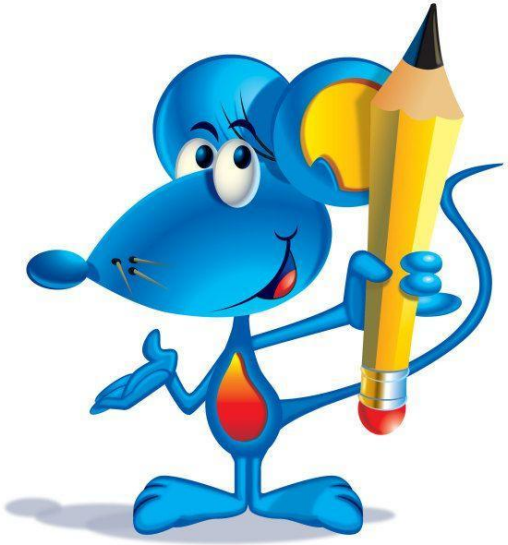

Какое число стоит между числами 83 и 85?

© Фокина Лидия Петровна

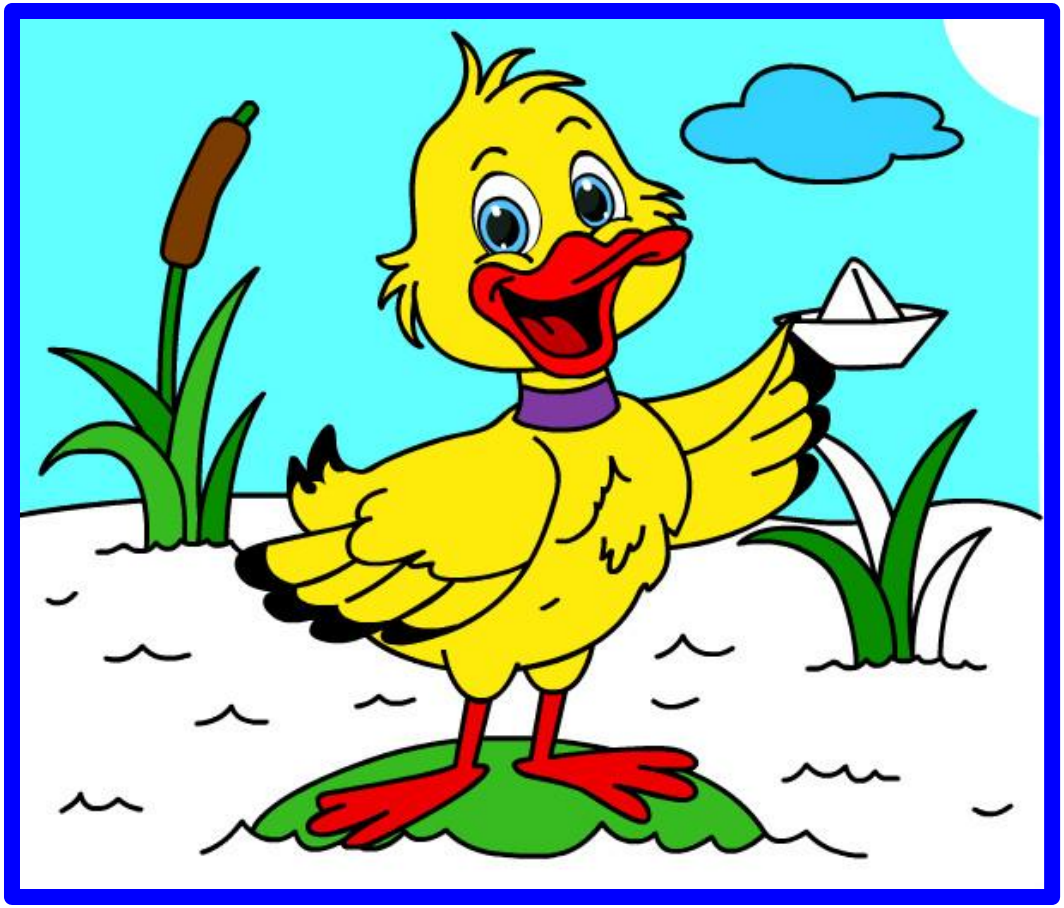

52

32

22

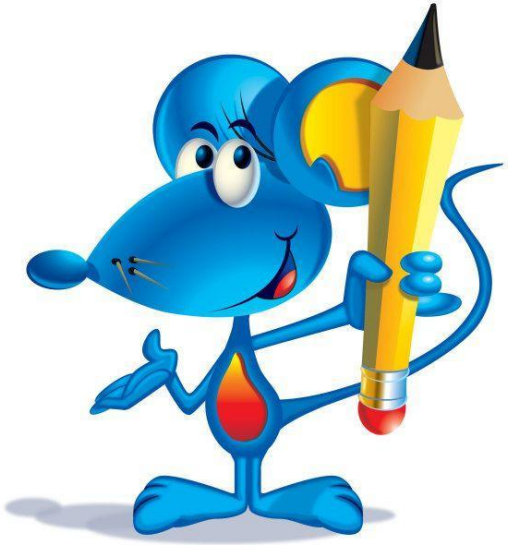

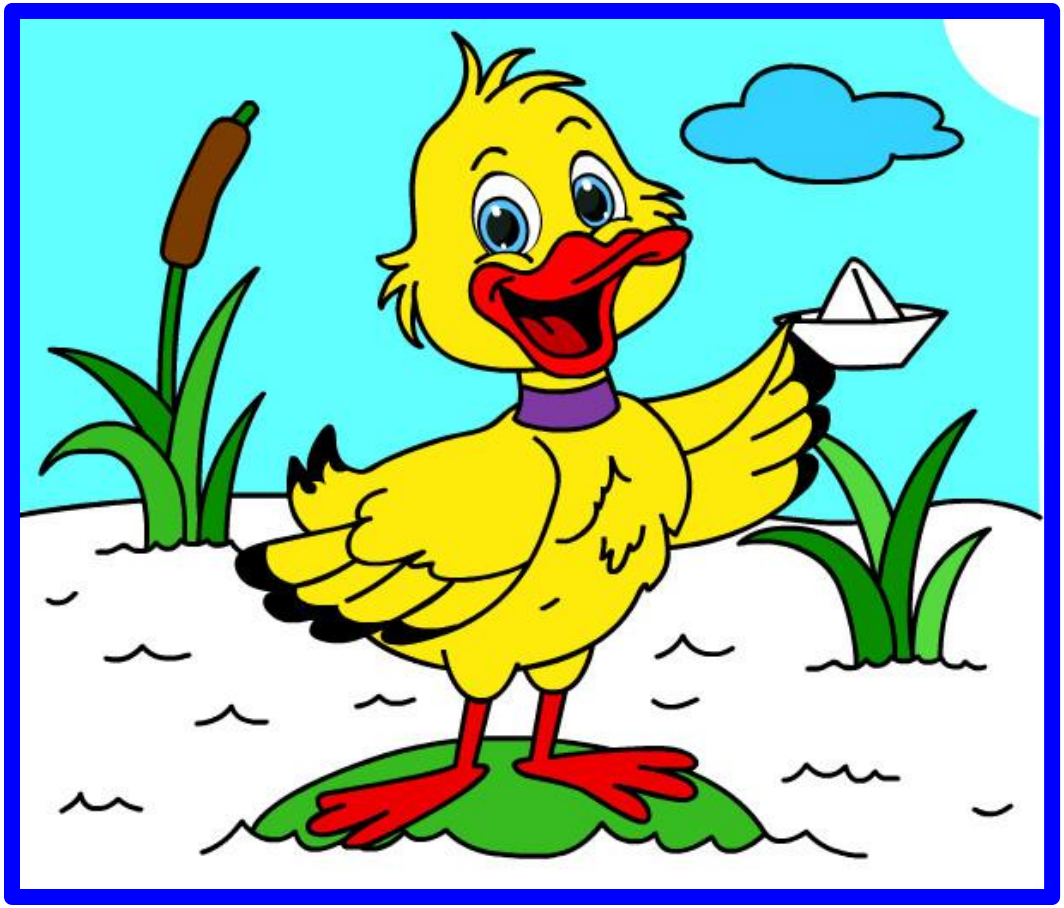

Уменьшаемое 42, вычитаемое 10.
Чему равна разность?

© Фокина Лидия Петровна

22

11

0

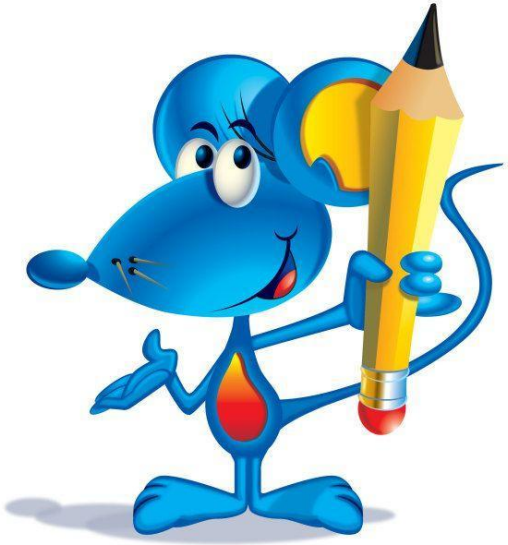

Найди сумму двух одинаковых слагаемых, одно из которых 11.

© Фокина Лидия Петровна

Ура! Мой подарок готов.

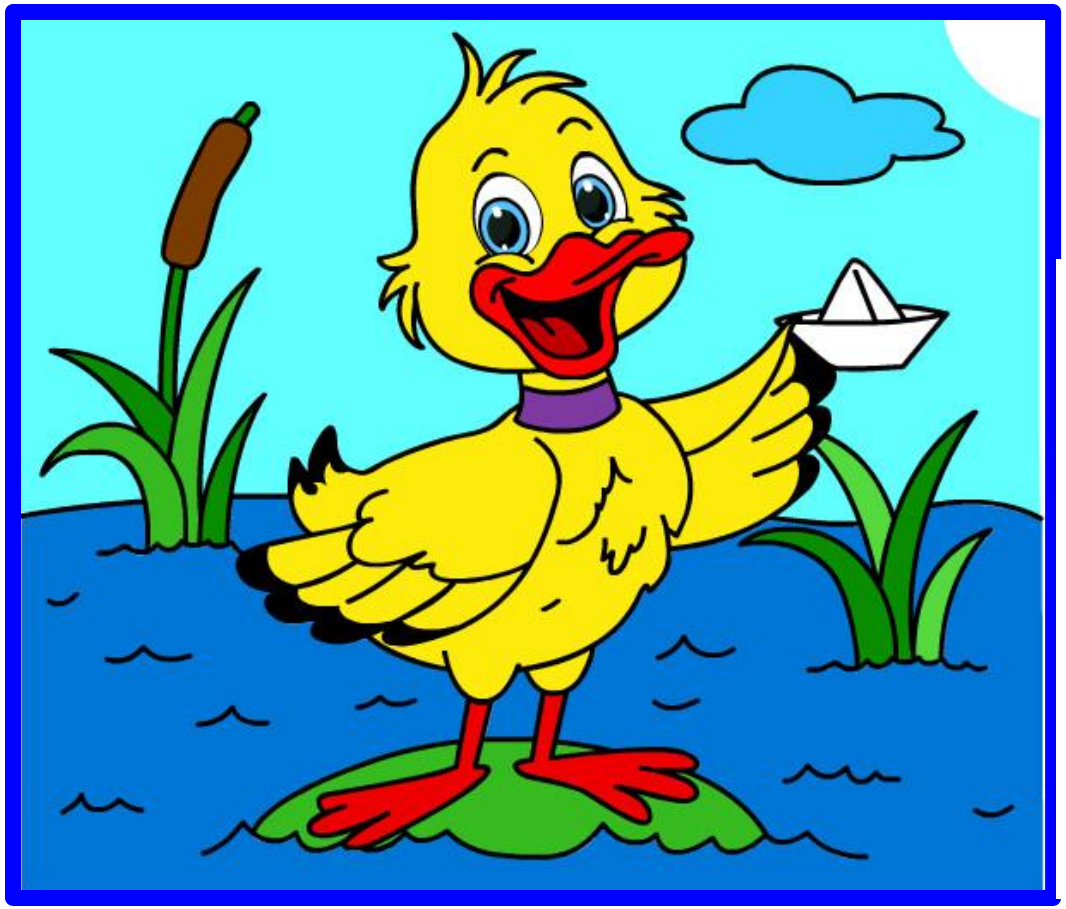

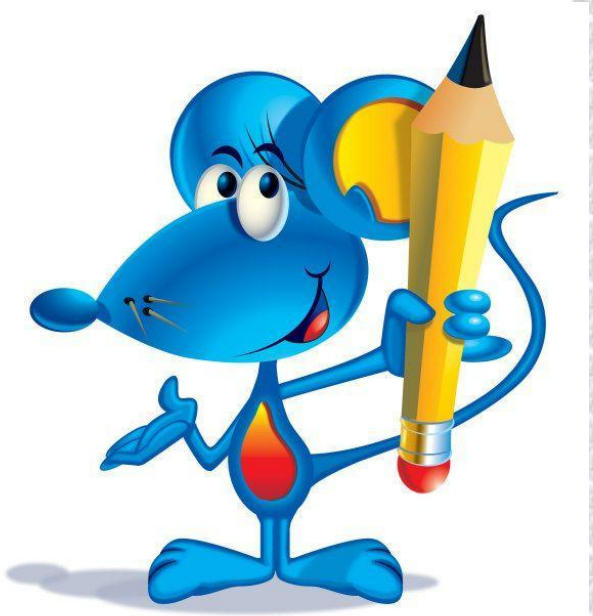

Спасибо за помощь.

© Фокина Лидия Петровна

Используемые источники:

Кружево

http://img-fotki.yandex.ru/get/5633/39663434.369/0_8781d_ea3e27ef_L.png

Мышонок

http://img-fotki.yandex.ru/get/5303/69473056.c0/0_a84b9_34ae4b3_XL

Раскраска

http://igraem.pro/wp-content/uploads/2014/06/duck.jpg

Работа выполнена в рамках творческой мастерской "Технологические приемы создания ЭУМ средствами программы Microsoft Office PoverPoint«

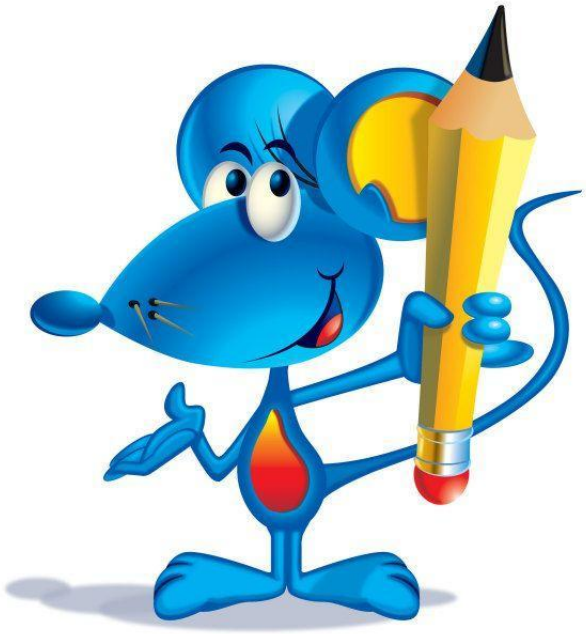

© Фокина Лидия Петровна