Олимпийские игры и математика

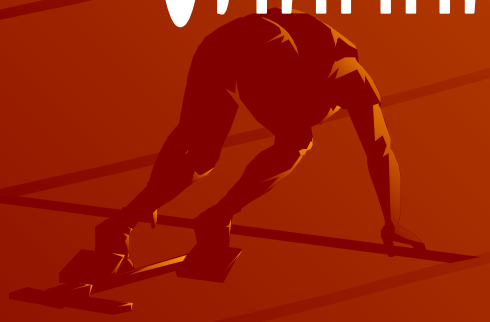

Учитель Емелькина
Надежда Леонидовна

Цели урока:

- способствовать выработке навыков и умений при выполнении действий с многочленами;
- закрепить правила нахождения неизвестного числа;
- развивать логическое мышление учащихся.

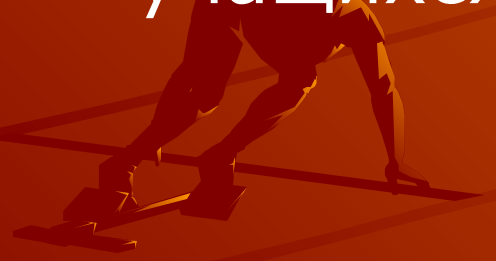

Устная работа

1. Приведите подобные слагаемые:

a) $10a + b - 10b - a$

b) $-8y + 7x + 6y + 7x$

2. Заполните пропуски:

a) $\square \cdot (2x + 8) = 4x + 16$

b) $3x^2 (\square + \square) = 3x^3 + 9x^2$

c) $2x^2 (3y - \square) = \square - 10x^3$

3. Решите уравнение:

a) $X + 9 = 27$; b) $b - 7 = 14$;

c) $60 - c = 18$; d) $10x = 15$

- В 1896 году в Греции ,после многолетнего перерыва, длившегося 15 столетий, были возрождены Олимпийские игры

- За прошедшее столетие Олимпийские игры однажды проводились и в Москве.

Узнайте, в каком году это было. Для этого упростите выражение и найдите его значение при указанных значениях переменных

$$2ав\cdot(10в - 1) - (в - 6)\cdot ав,$$

если а =4, в =5

Флаг Олимпийского движения

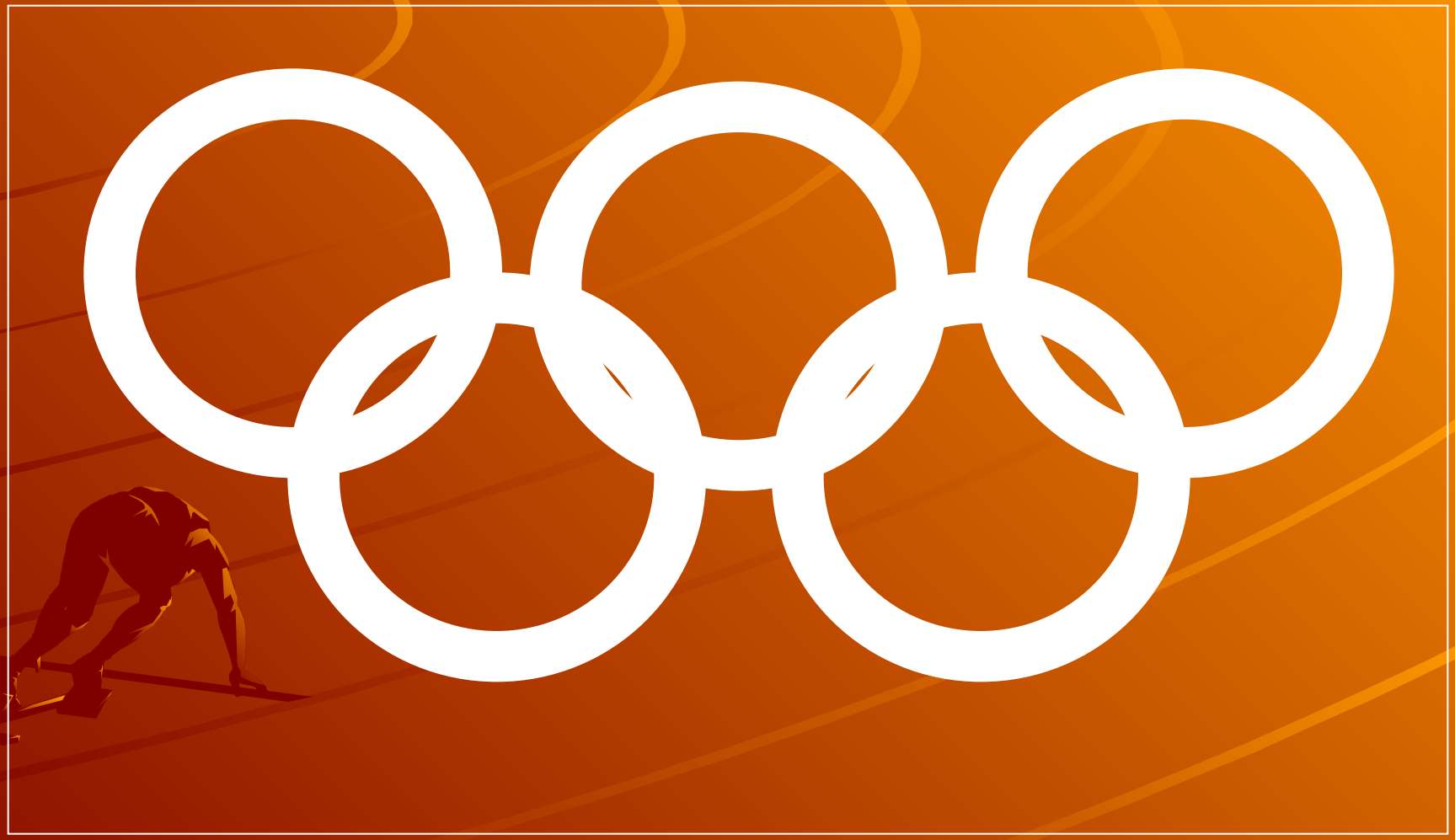

Узнайте, какого цвета полотно и кольца олимпийского флага.

Упростите выражения:

Красный: $2b - (b - a^2) - a^2$

Оранжевый: $2b + (b - a^2) + a^2$

Желтый: $2b \cdot (в - a^2) + a^2$

Синий: $2b \cdot (в - a^2) - a^2$

Зеленый: $2b + (b - a^2) \cdot a^2$

Белый: $- (a^3 - в) \cdot 2ab$

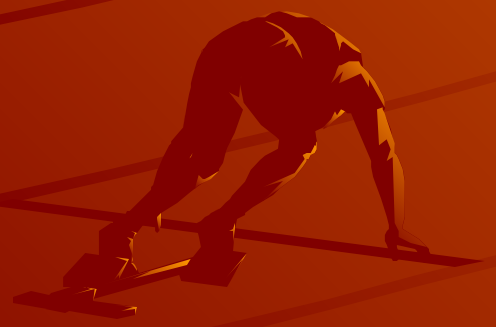

$-2a^4в - 2a^2в^2$

$2a^2в - 3aв^2$

b

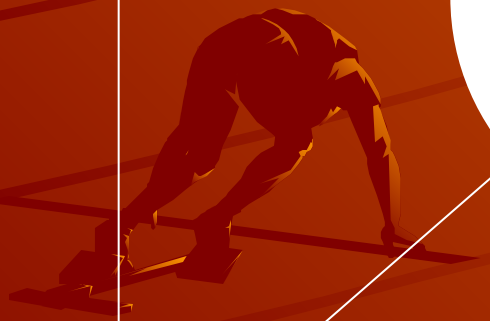

$-2a^2в + a^2 + 2в^2$

$-2a^4в + 2aв^2$

$-a^4 + a^2в + 2в$

$-2a^4в + 2a^2в^2$

$2a^2в - 3aв^2$

b

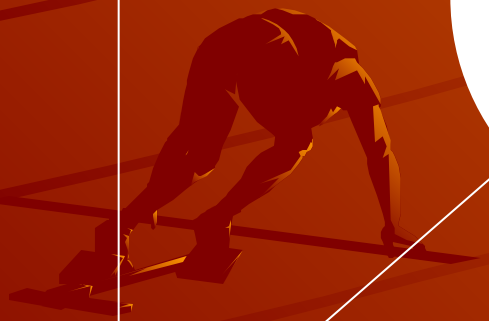

$-2a^2в + a^2 + 2в^2$

$-2a^4в + 2aв^2$

$-a^4 + a^2в + 2в$

2bc -2b -c

2b -2c

b

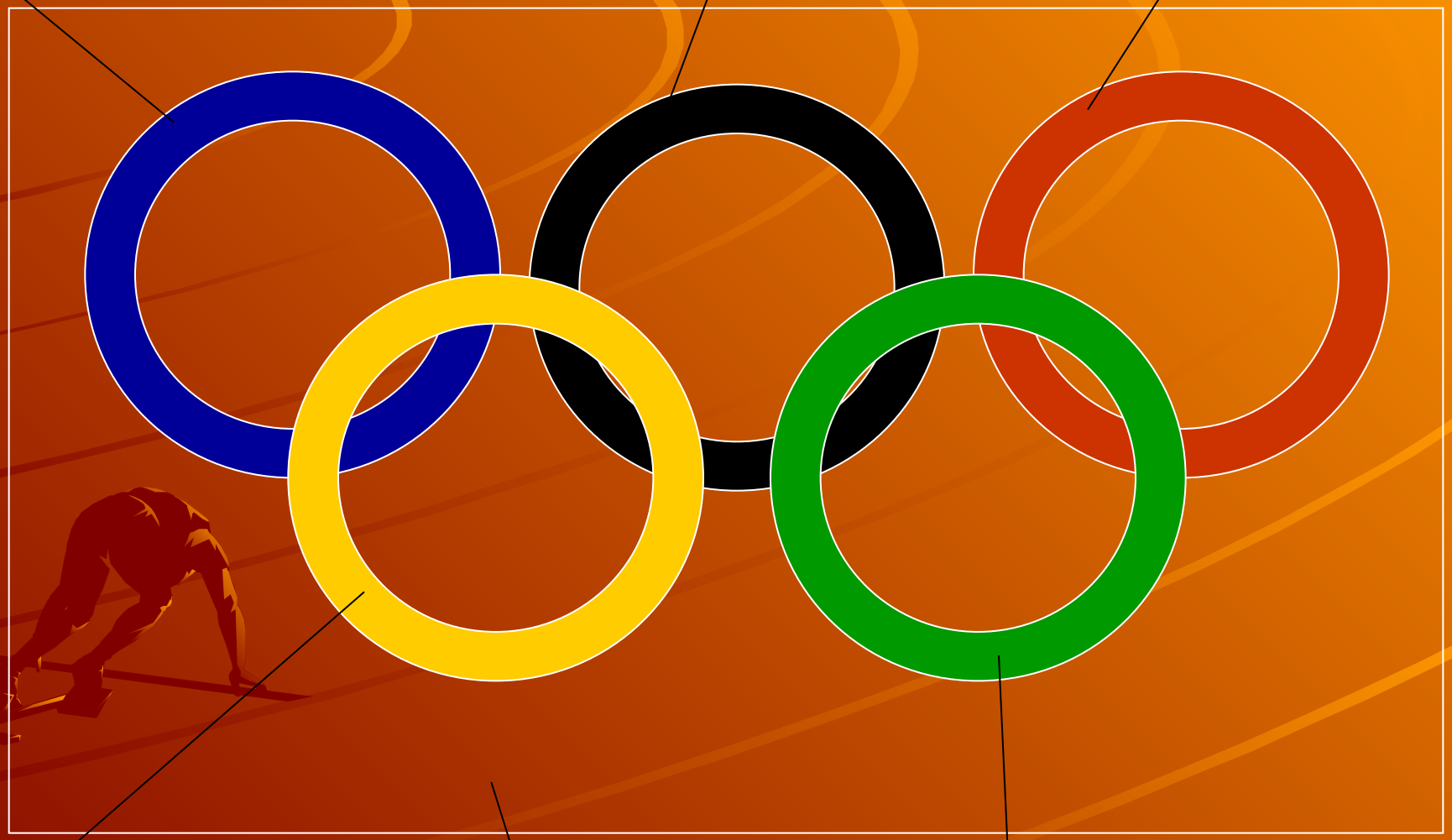

2b -2bc +c

-2bc +2b

2b +bc −c

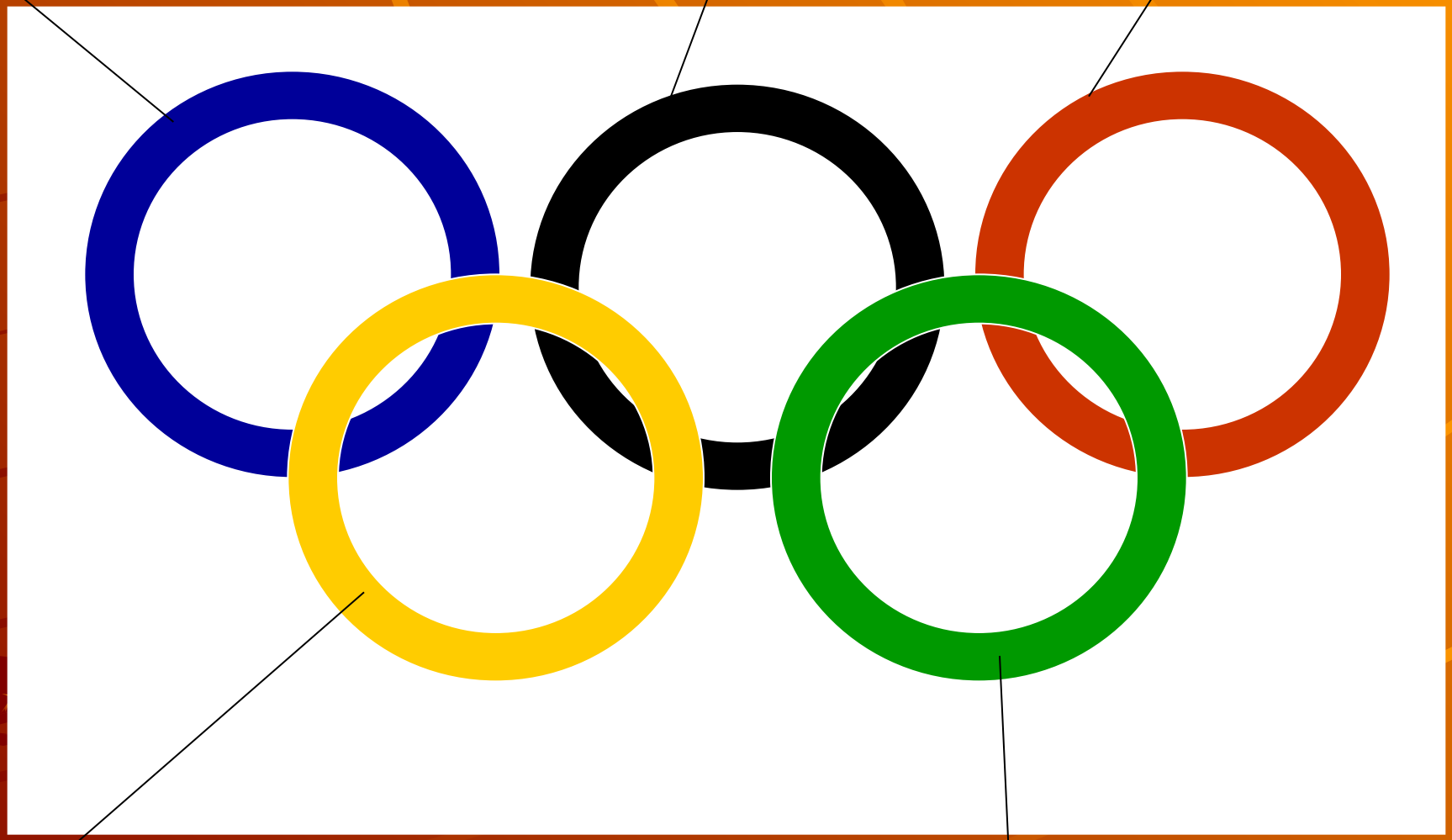

Узнайте, единение каких континентов эти кольца символизируют.

Австралия: $\frac{2}{3}\left(12xy^2 - 1{,}5x^2y\right)$

Азия: $-24x\left(\frac{1}{3}x^2y - \frac{3}{8}xy^2\right)$

Америка: $-2x(3x - y) - \left(xy - x^2\right)$

Антарктида: $\frac{5}{6}(2{,}4x - 12)y^2$

Африка: $-3x(y - 2x) - \left(x^2 - xy\right)$

$20x - y$

$5x^2 - 2xy$

$Xy - 5x^2$

$-8x^3y + 9x^2y^2$

$8xy^2 - x^2y$

$20x - y$

Европа

$5x^2 - 2xy$

Африка

$Xy - 5x^2$

Америка

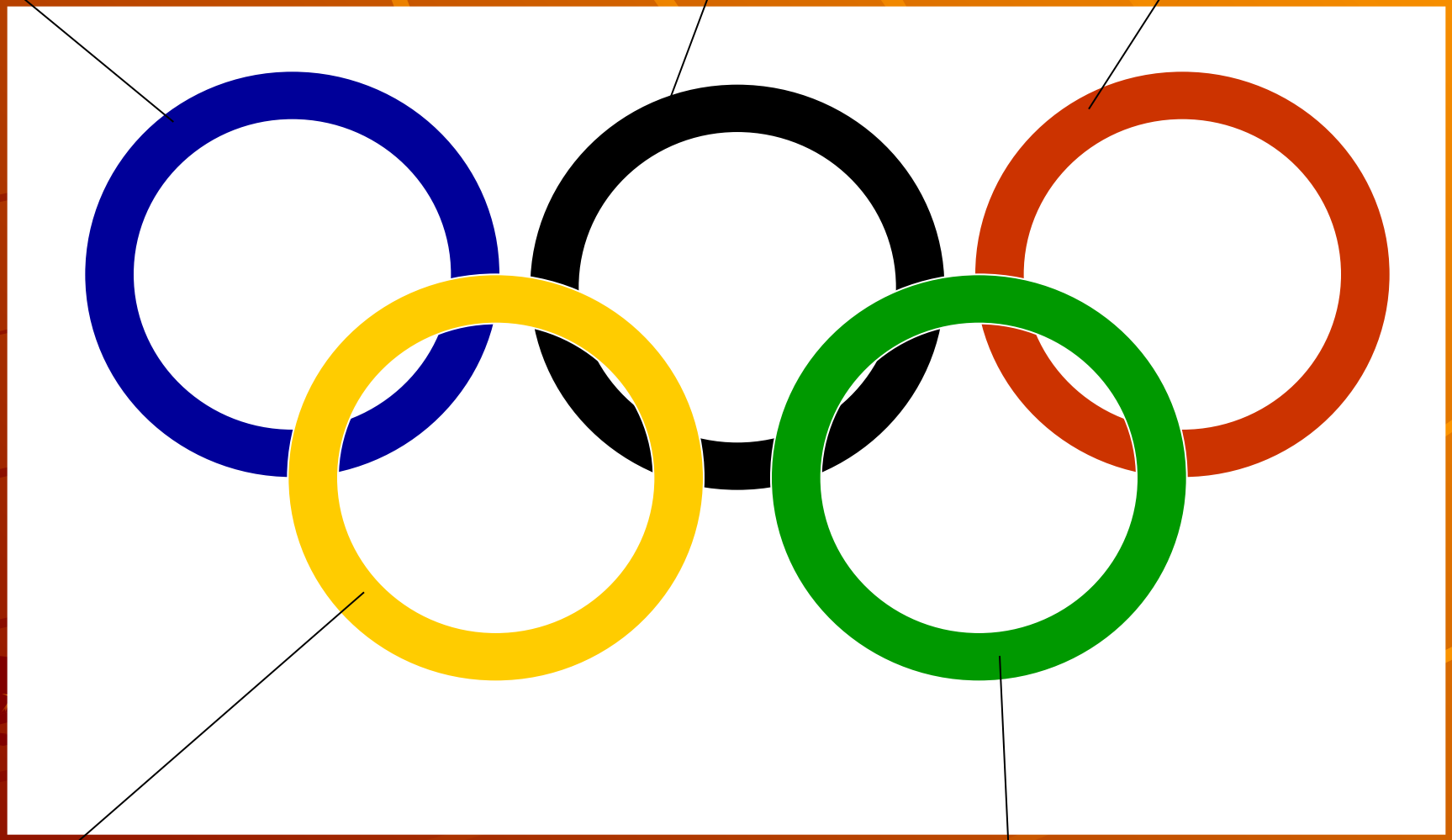

$-8x^3y + 9x^2y^2$

Азия

$8xy^2 - x^2y$

Австралия

Олимпийский девиз состоит из трех слов, выражающих смысл честной спортивной борьбы

Составьте написание этого девиза на русском языке. Для этого решите уравнения.

- ALTIUS –выше $$\frac{5-x}{2}+\frac{2x-1}{3}=2{,}5$$
- FORTIUS –сильнее $$\frac{3x-1}{24}-\frac{2x+5}{36}-1=0$$
- CITIUS – быстрее $$1{,}3\left(2x^2+3\right)-x\left(2{,}6x-5\right)=2\left(2x+2{,}7\right)$$

Корни уравнений:

_____< _____ < _____

Корни уравнений:

$$1{,}5 < 2 < 17$$

Быстрее, выше, сильнее!

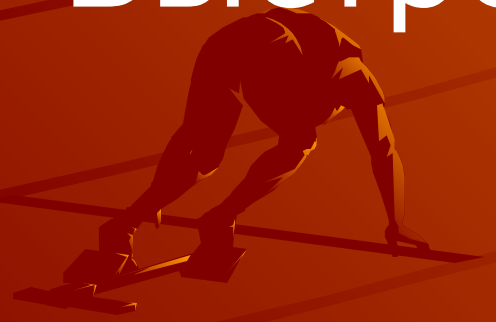

Решите уравнение:

$$2x - 6\frac{1}{4} = \frac{3}{4}x + 7\frac{1}{2}$$

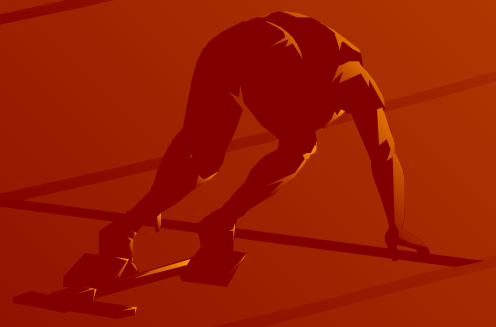

А как бы вы решили следующие уравнения?

$$\frac{x-3}{6}=\frac{7}{3}$$

$$\frac{x+7}{3}=\frac{2x-3}{5}$$

Посредством уравнений, теорем
Он уйму разрешил проблем:
И засуху предсказывал, и ливни.
Поистине его познанья дивны.

Д. Чосер

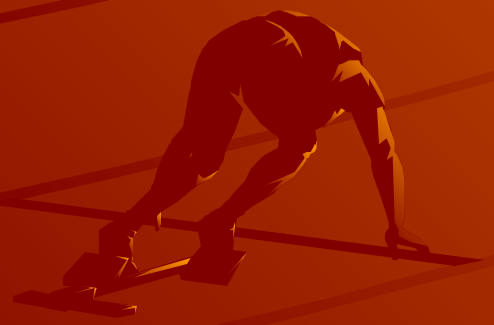