Прямоугольник. Квадрат.

Костромина Ольга Владимировна
Государственное общеобразовательное учреждение средняя общеобразовательная школа № 121 г. Санкт-Петербург
учитель начальных классов ,

2 класс

1 категория

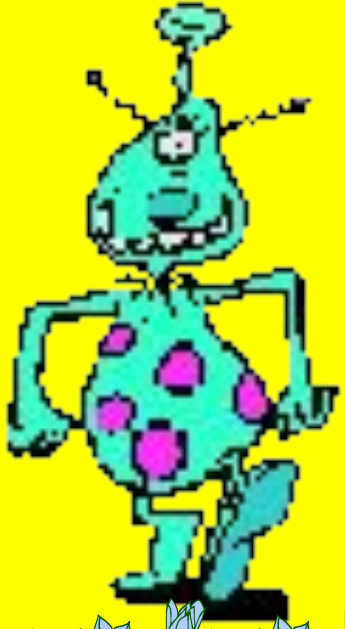

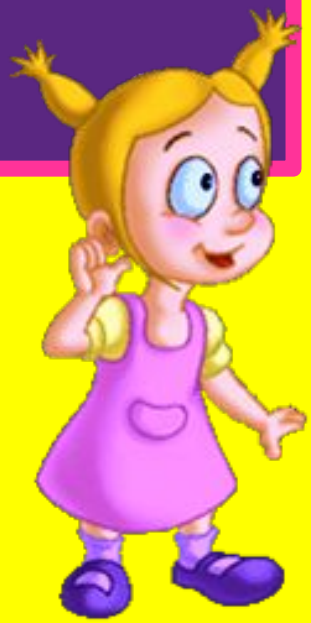

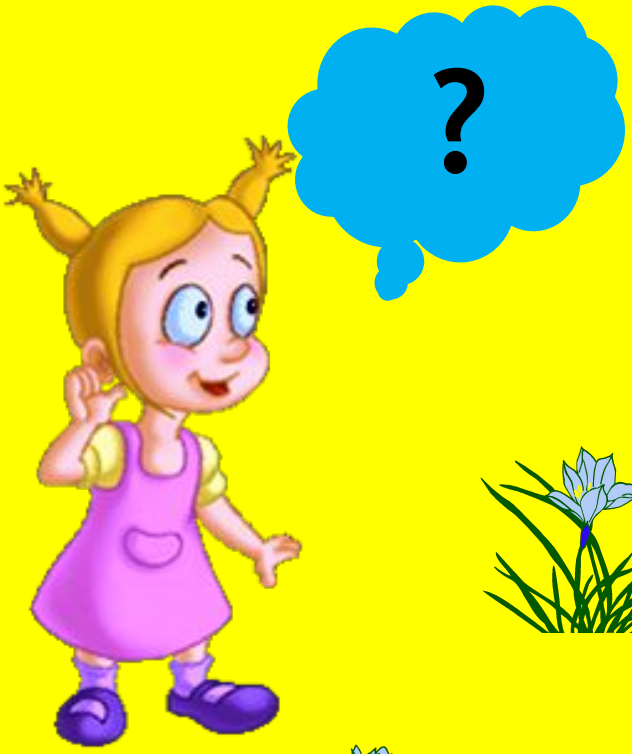

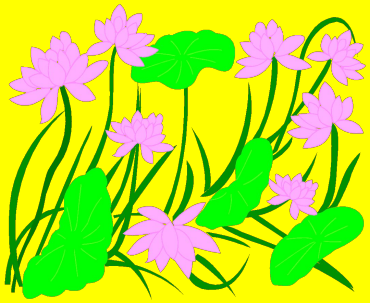

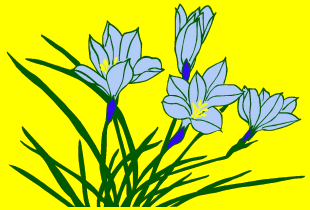

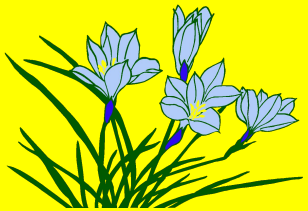

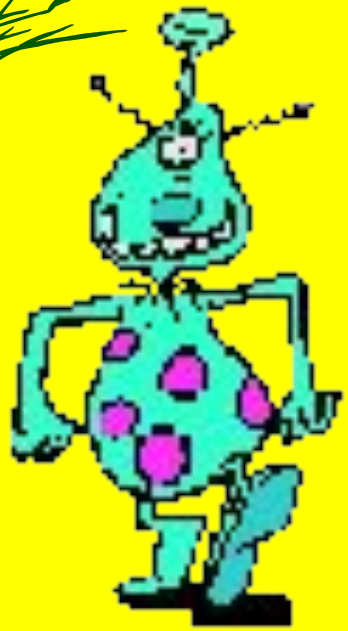

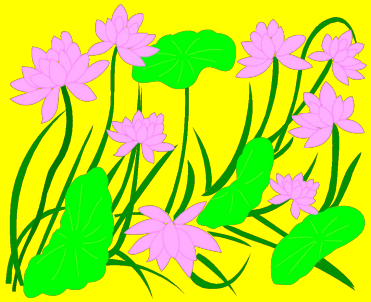

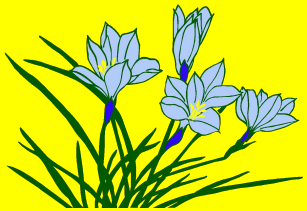

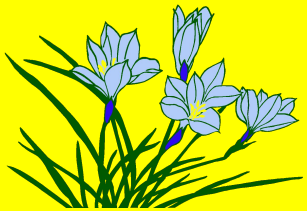

Четырехугольник?
Прямоугольник?
Квадрат?

ЧЕТЫРЕХУГОЛЬНИКИ

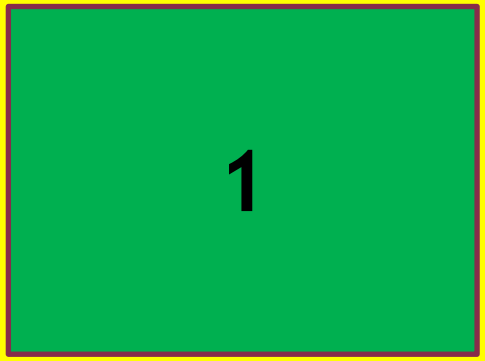

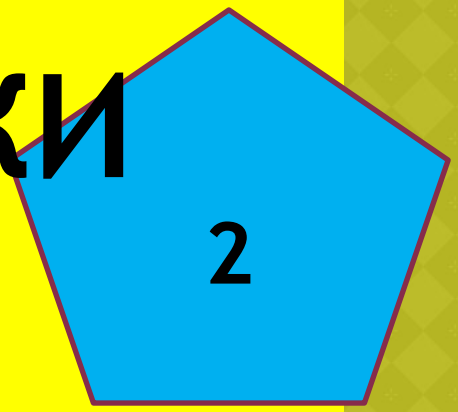

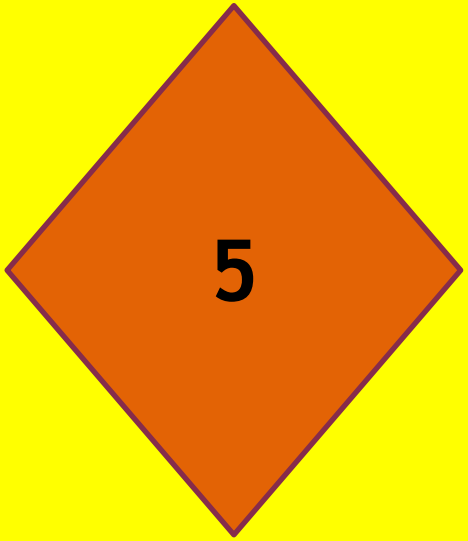

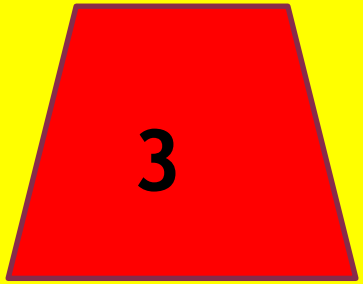

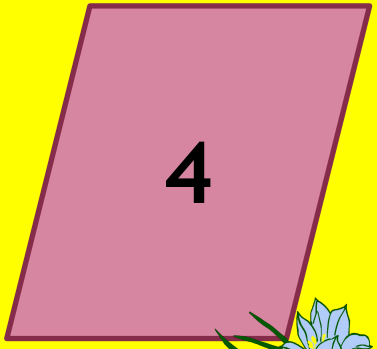

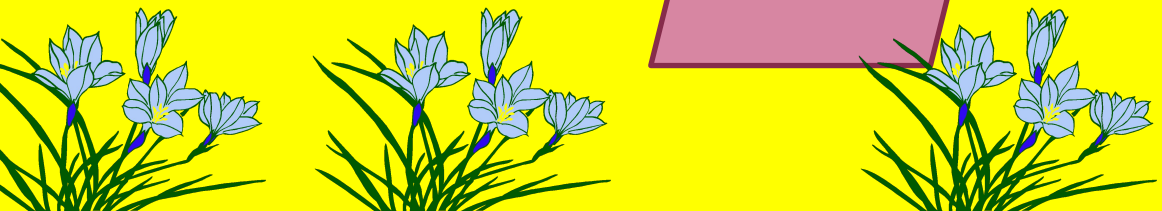

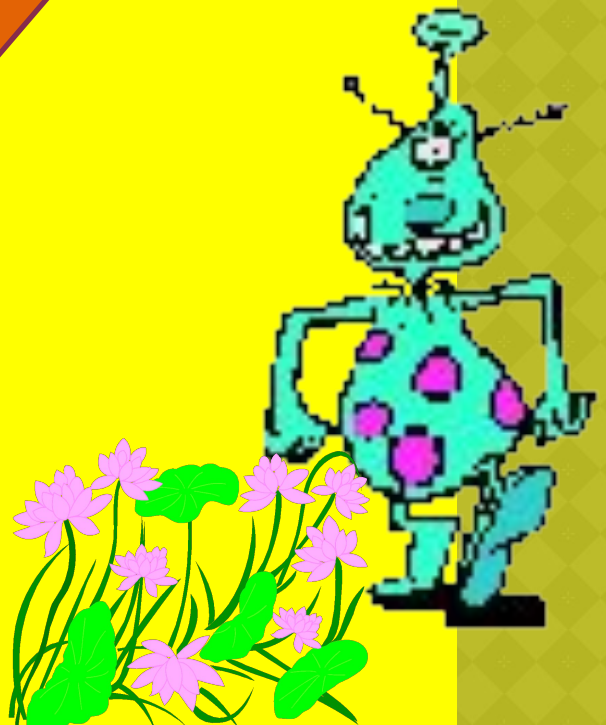

прямоугольник

квадрат

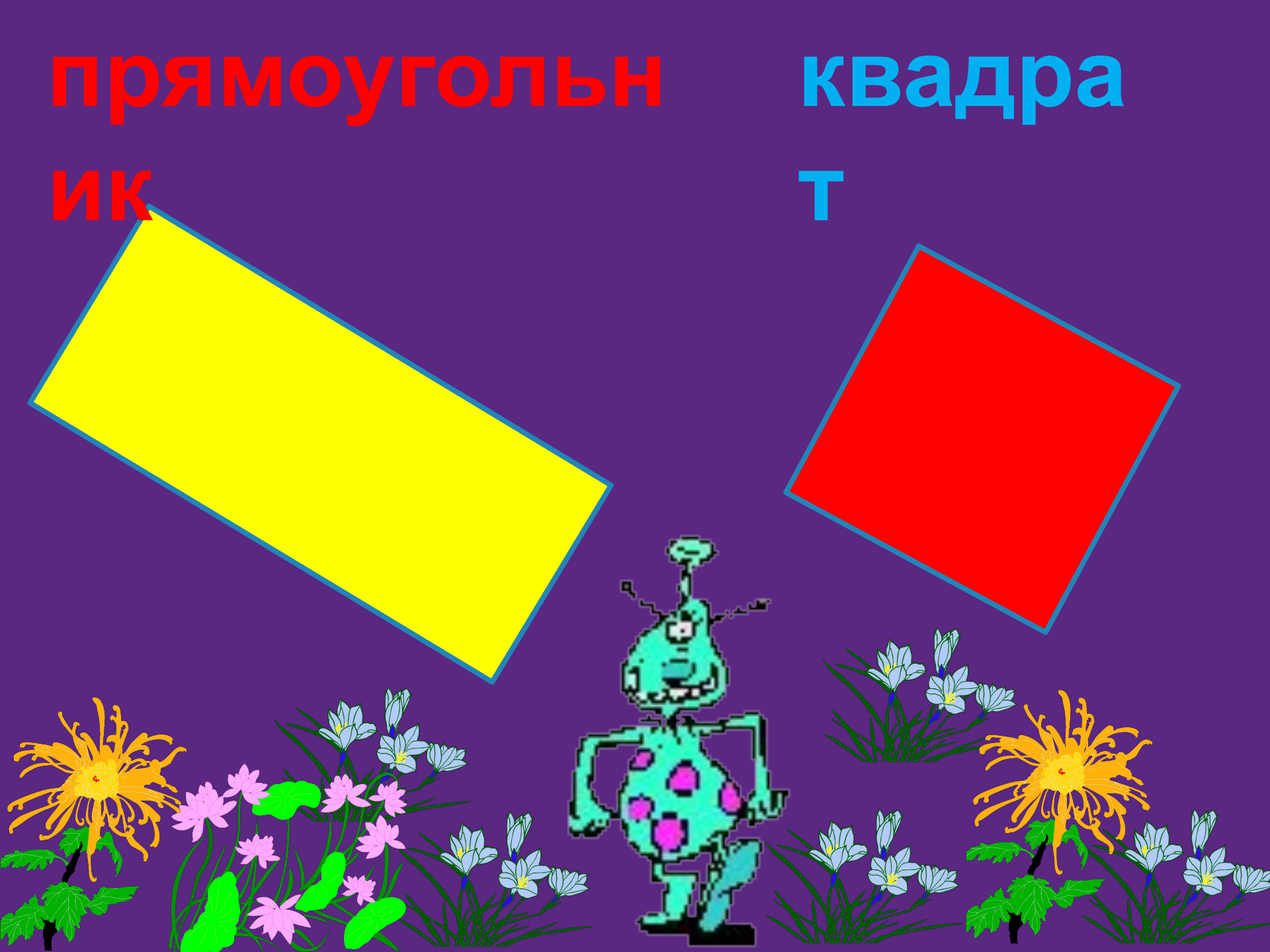

ПРЯМОУГОЛЬНИК

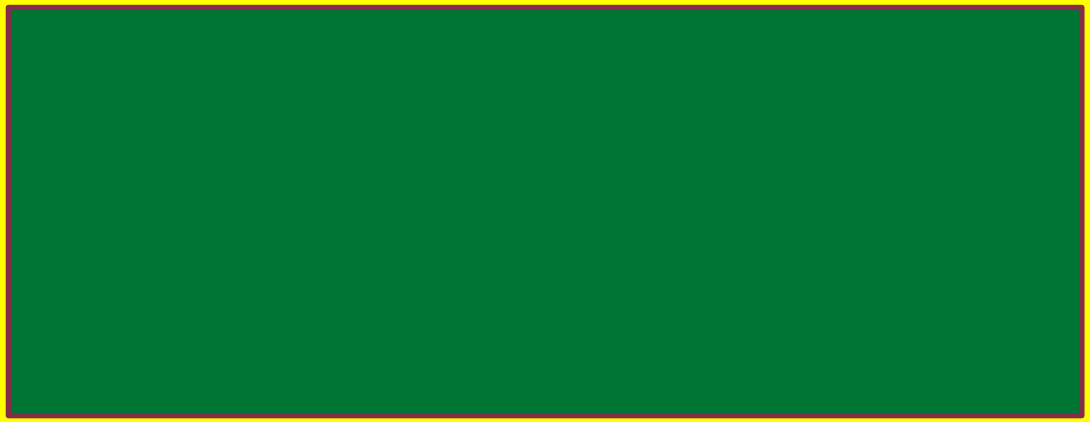

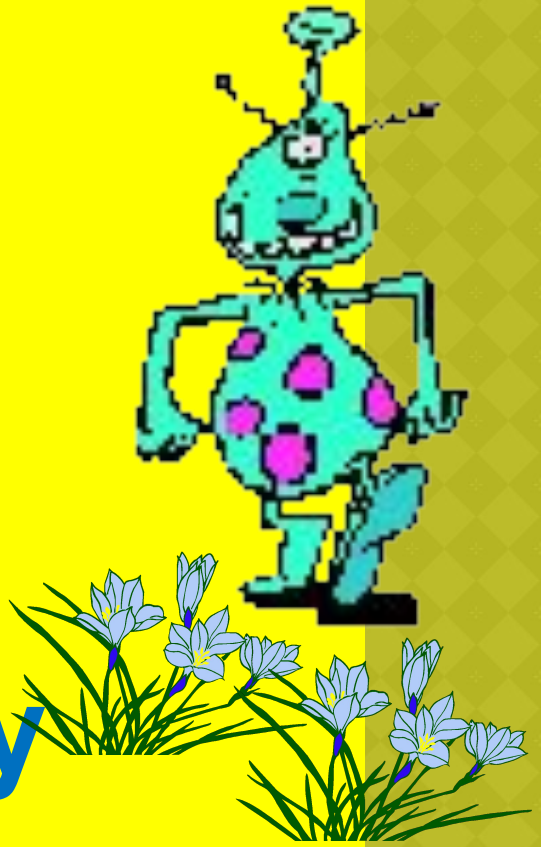

Четырехугольник, у которого все углы прямые

КВАДРАТ

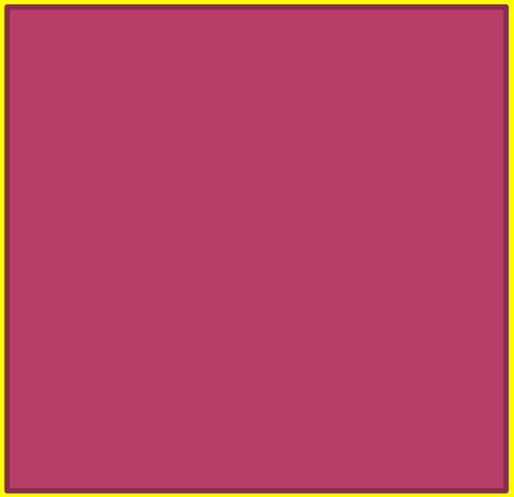

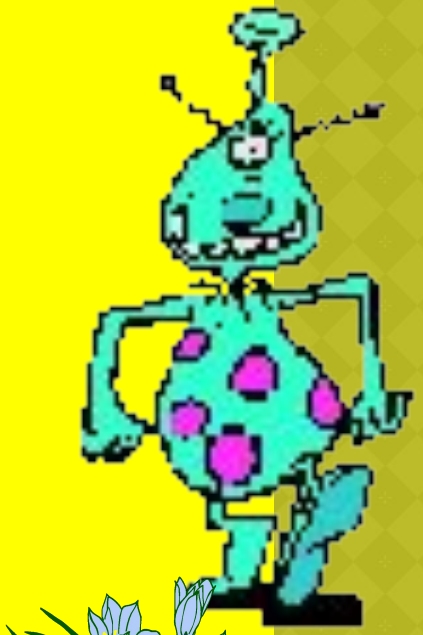

Прямоугольник, у которого все стороны имеют одну длину

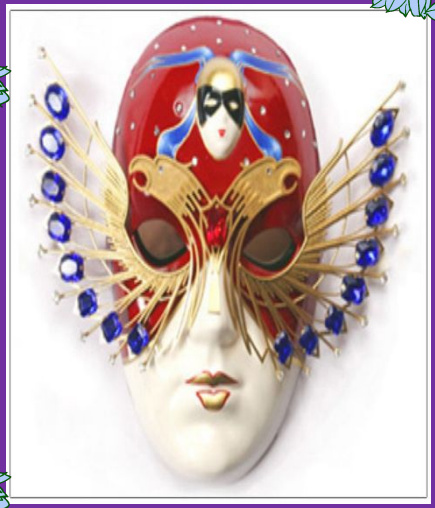

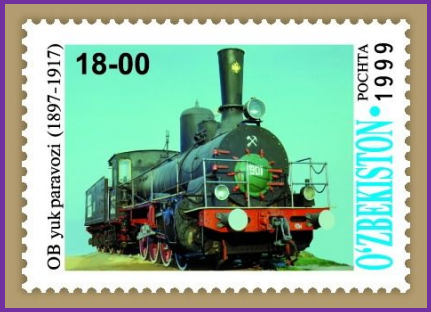
18-00
OB yuk paravozi (1897-1917)
O'ZBEKISTON
POCHTA
1999

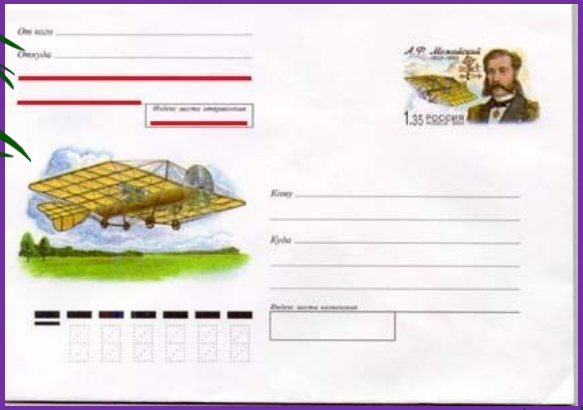
1,35 РОССИЯ

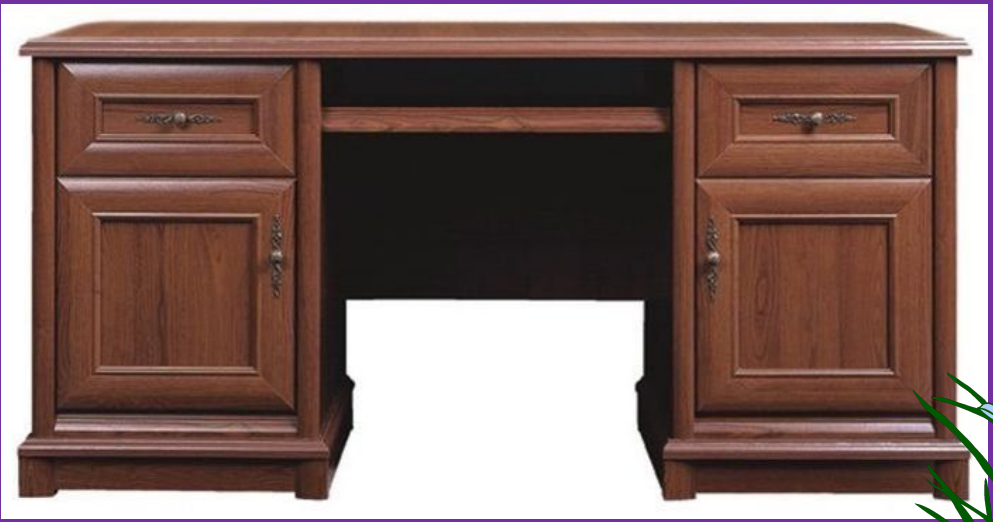

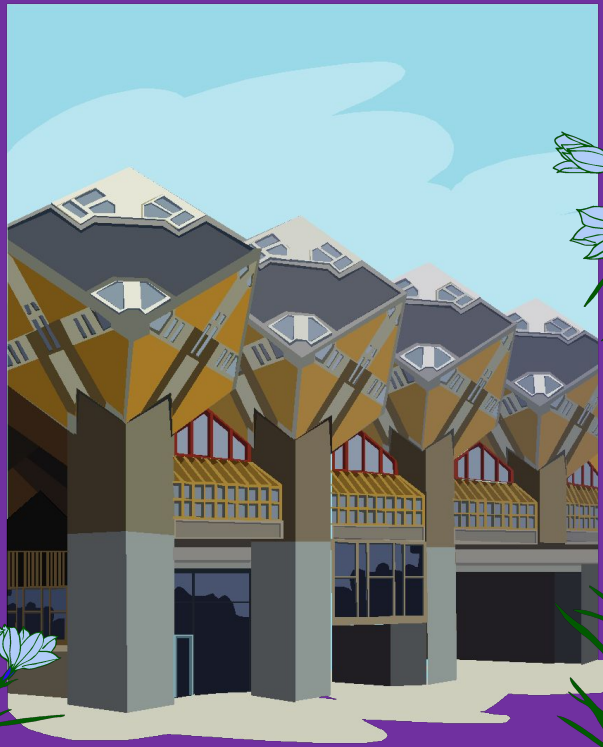

1

2

3

4

5

6

Прямоугольник называется такой четырехугольник, у которого все углы прямые

?

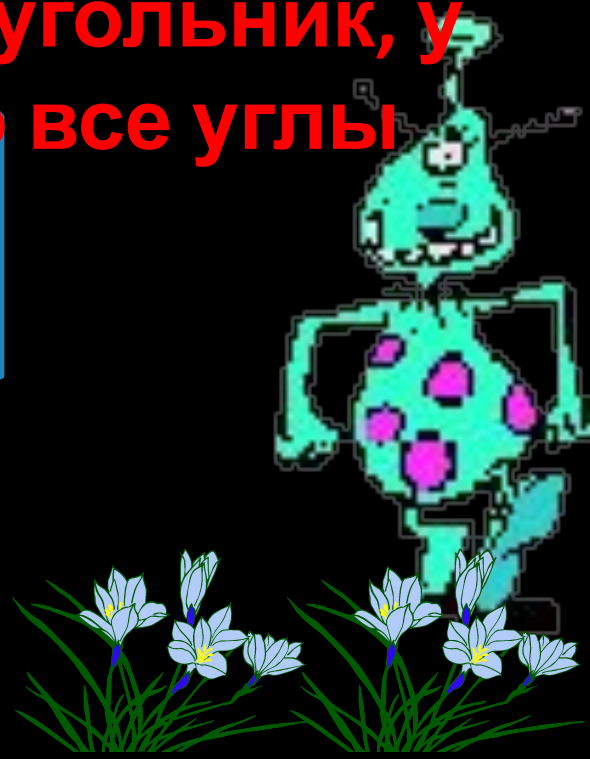

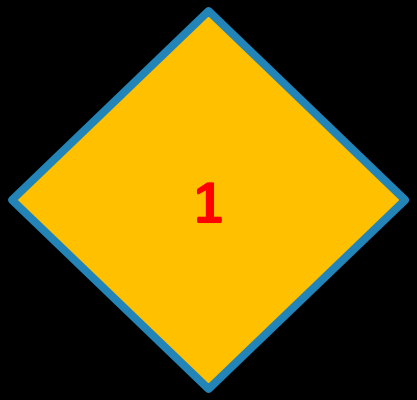

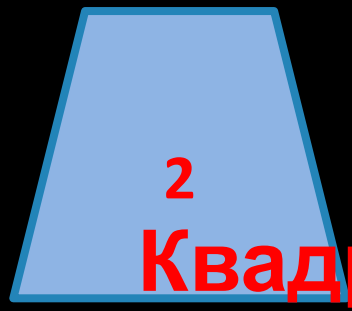

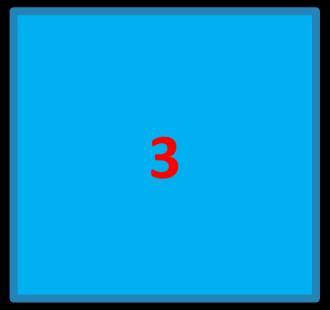

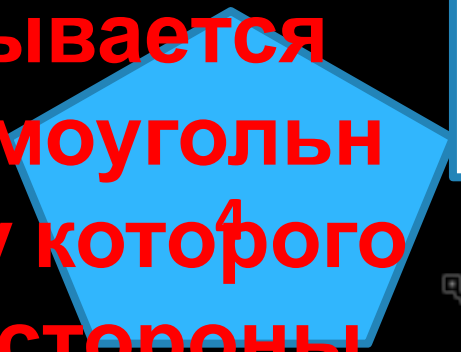

Квадратом называется прямоугольник, у которого все стороны имеют одну и ту же длину

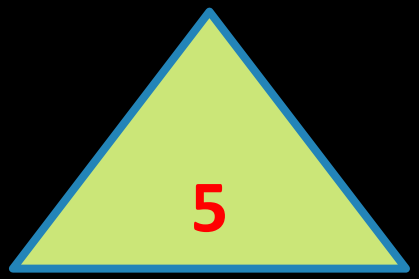

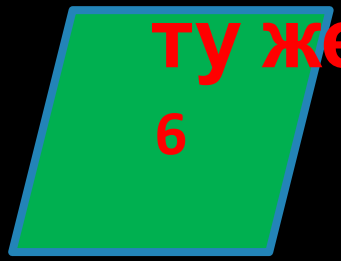

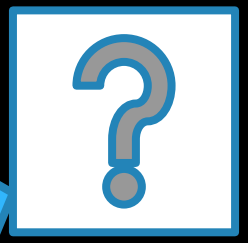

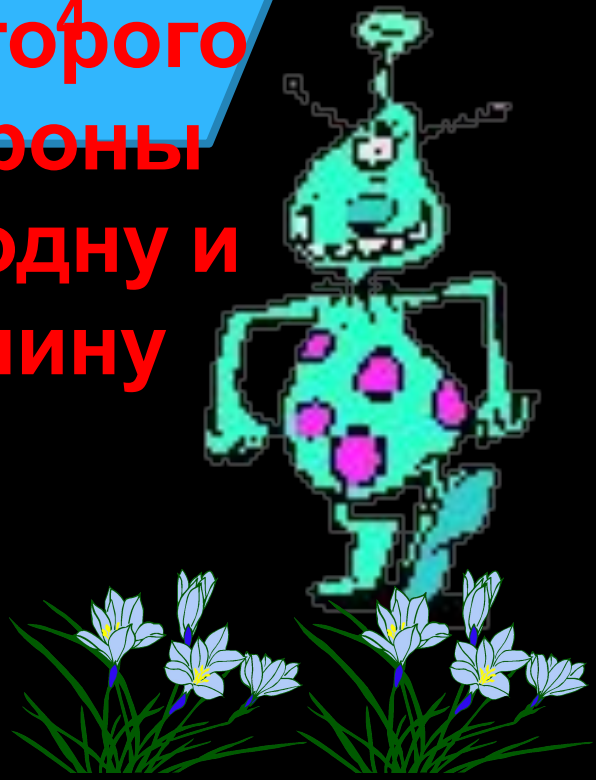

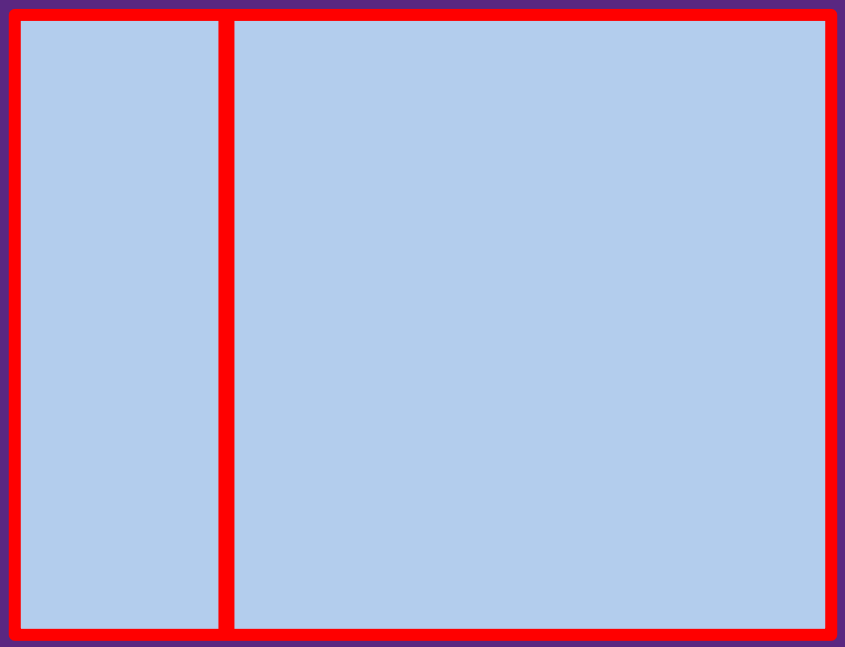

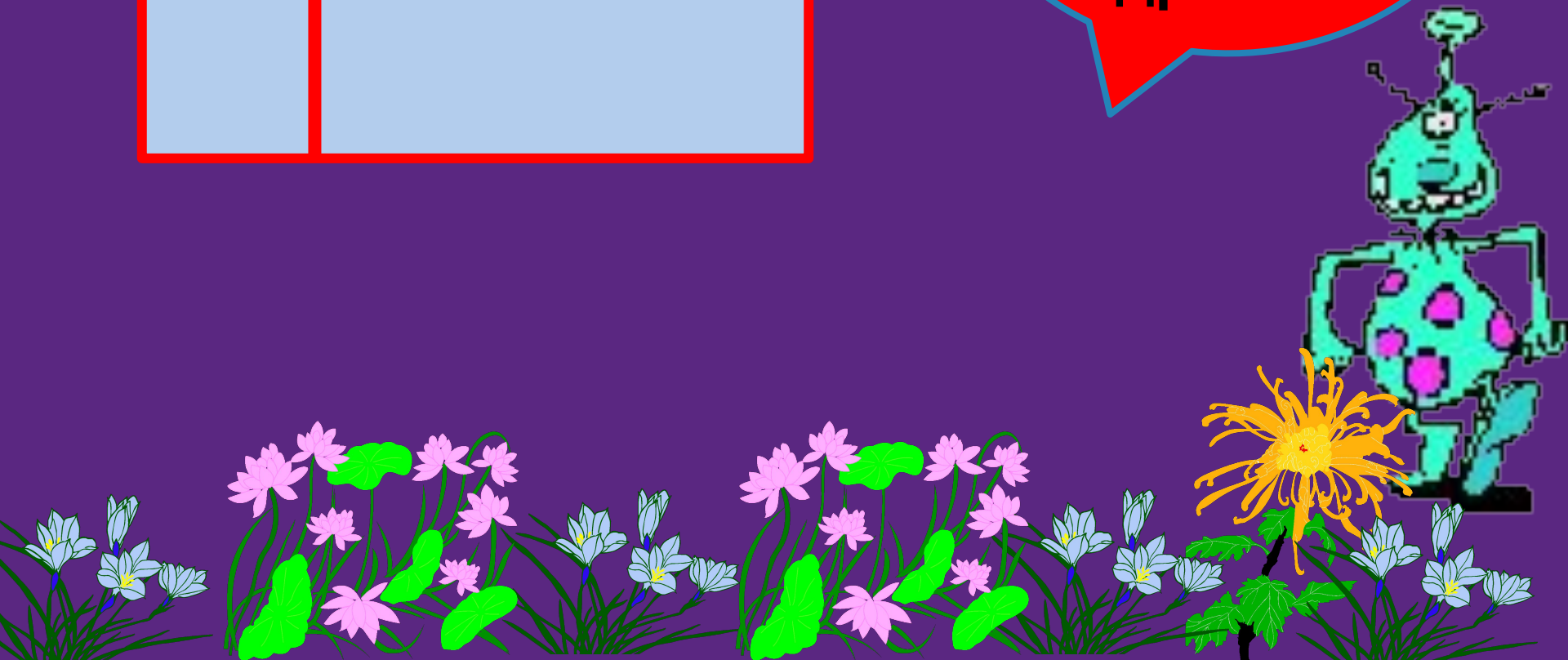

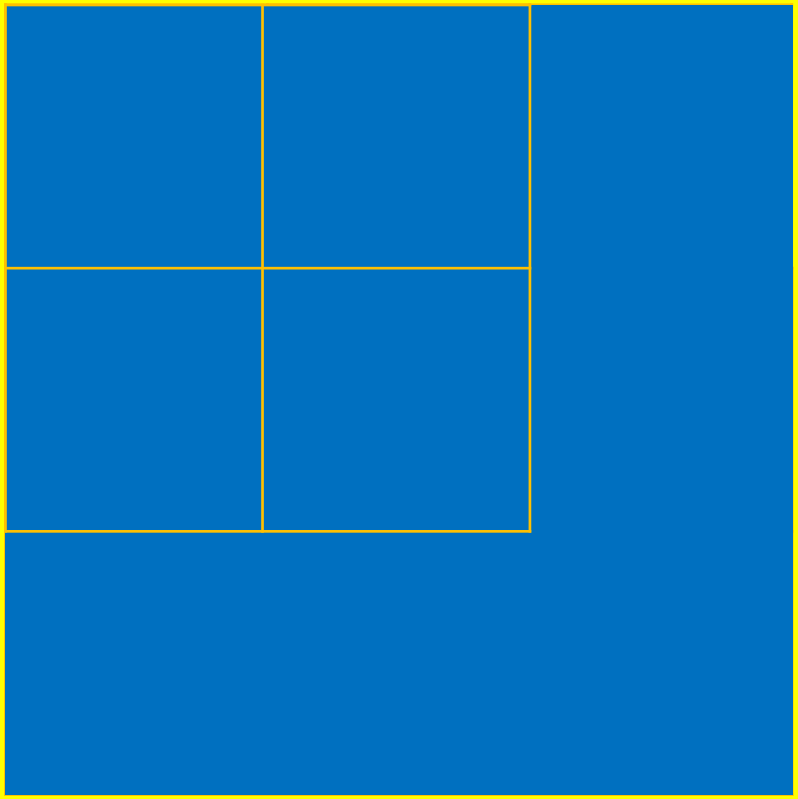

Сколько прямоугольников? Квадратов?

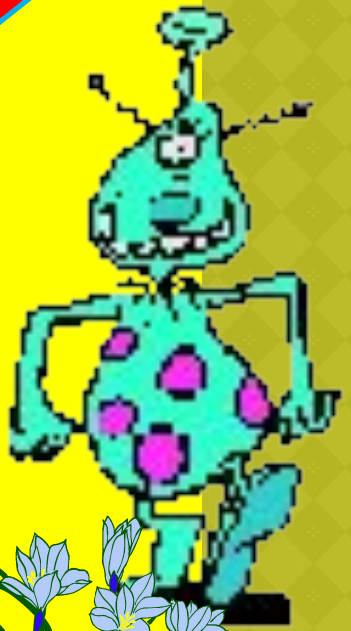

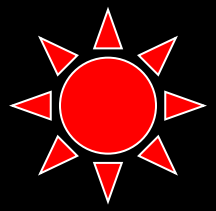

Сколько квадратов?

Вы считаете, что урок прошёл для вас плодотворно, с пользой. Вы научились и можете помочь другим.

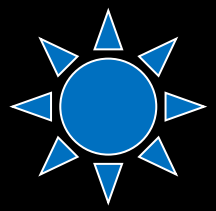

Вы считаете, что знаете определение геометрических фигур , но вам ещё нужна помощь.

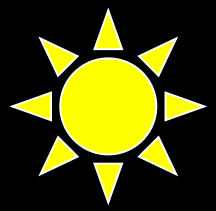

Вы считаете, что было трудно на уроке.

http://www.stspb.ru/shop.phtml?good_id=1763&dtl=1763&c2=11&m=1
http://www.pochta.uz/stampuz/catalogs/1999/185-191.html
http://www.mahnem.ru/?module=festival&view=search&page=4
http://mebel-ua.com.ua/t/3/cur/4/
http://www.formatd.belnet.ru/index.php?newsid=13807
Все остальные файлы мультимедиа и автофигуры взяты с сайта Office.com Поставщик Microsoft