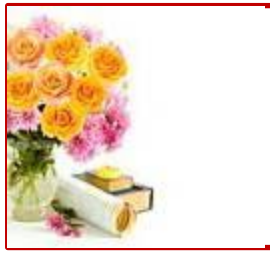

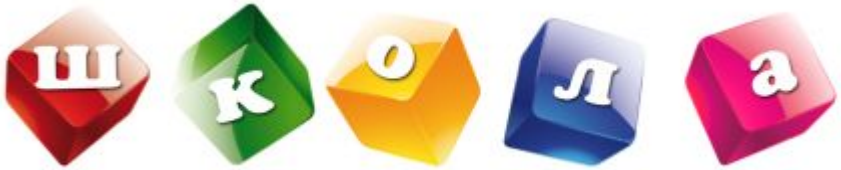

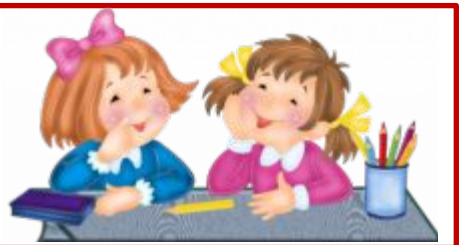

Презентация к уроку геометрии в 8 классе «Осевая и центральная симметрии»

Автор: учитель математики МБОУ СОШ №3 г.Донецка Вербицкая Н.В.

© Фокина Лидия Петровна

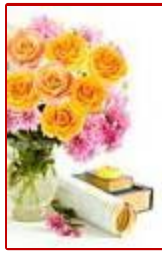

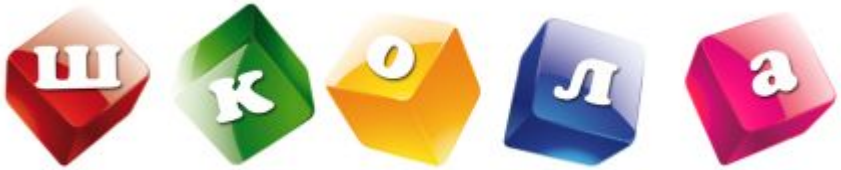

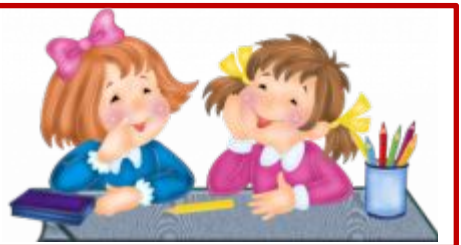

«Удовлетворение, которое мы испытываем, глядя на прекрасное произведение искусства, проистекает оттого, что в нем соблюдены правила и мера».

Ф.Блондель

© Фокина Лидия Петровна

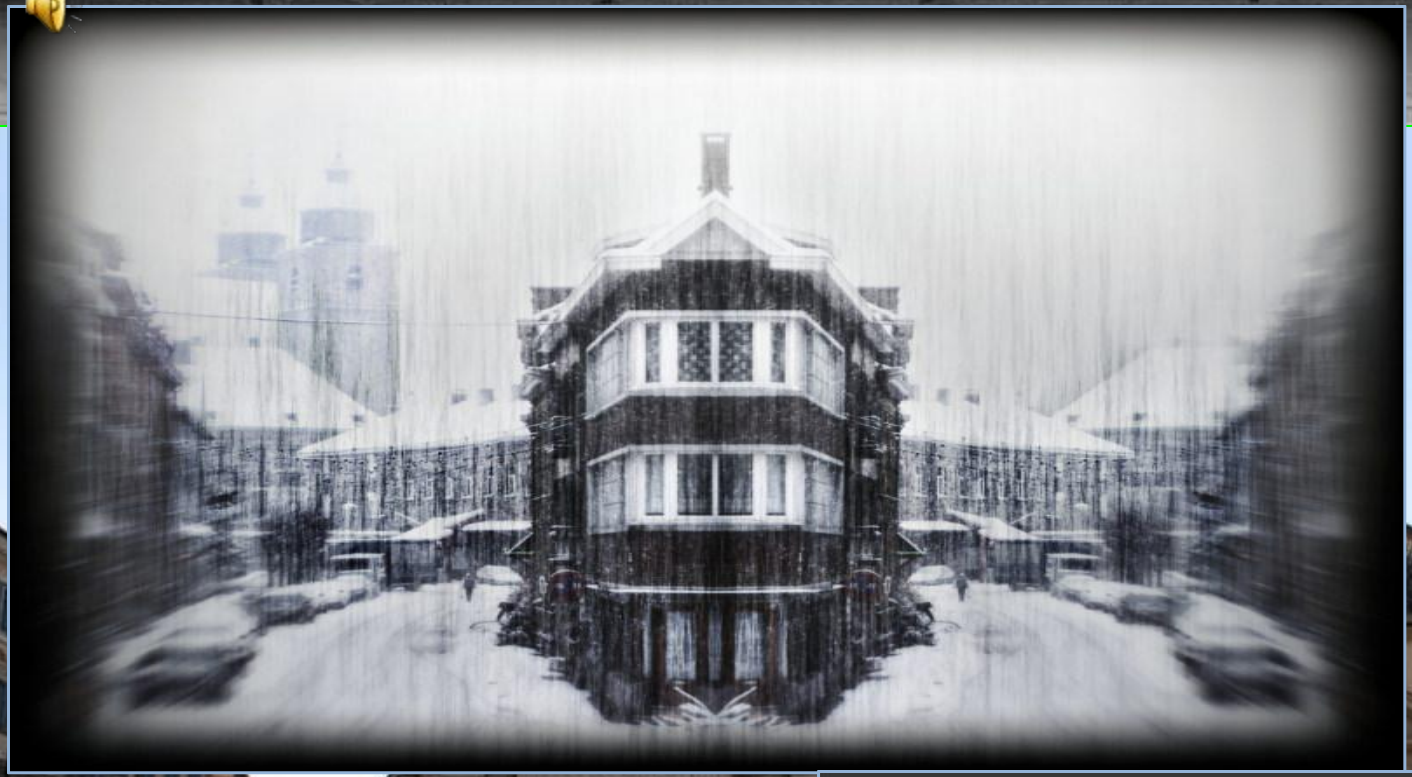

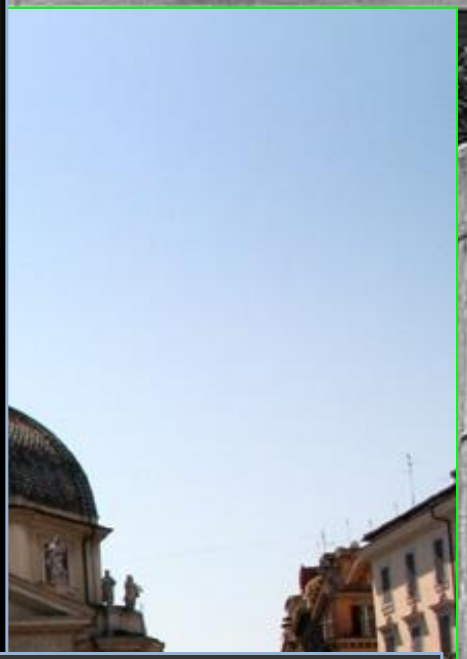

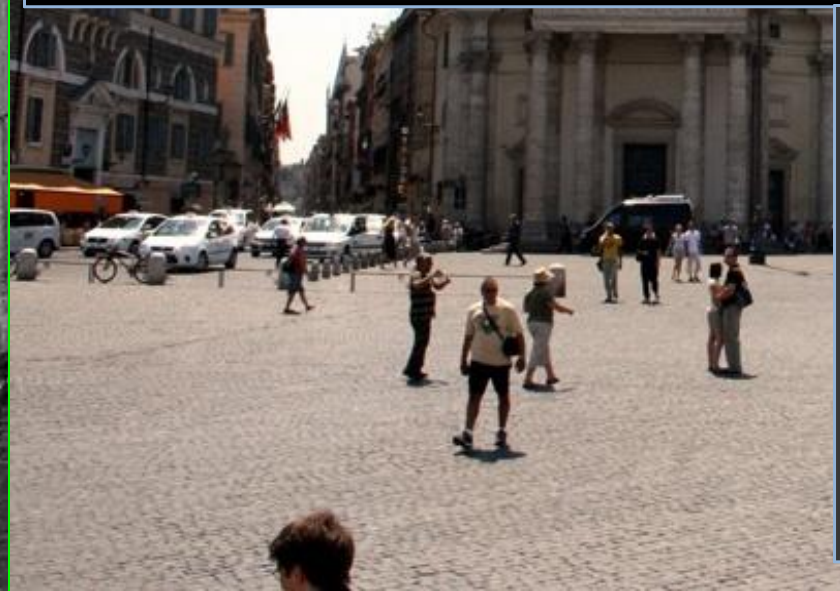

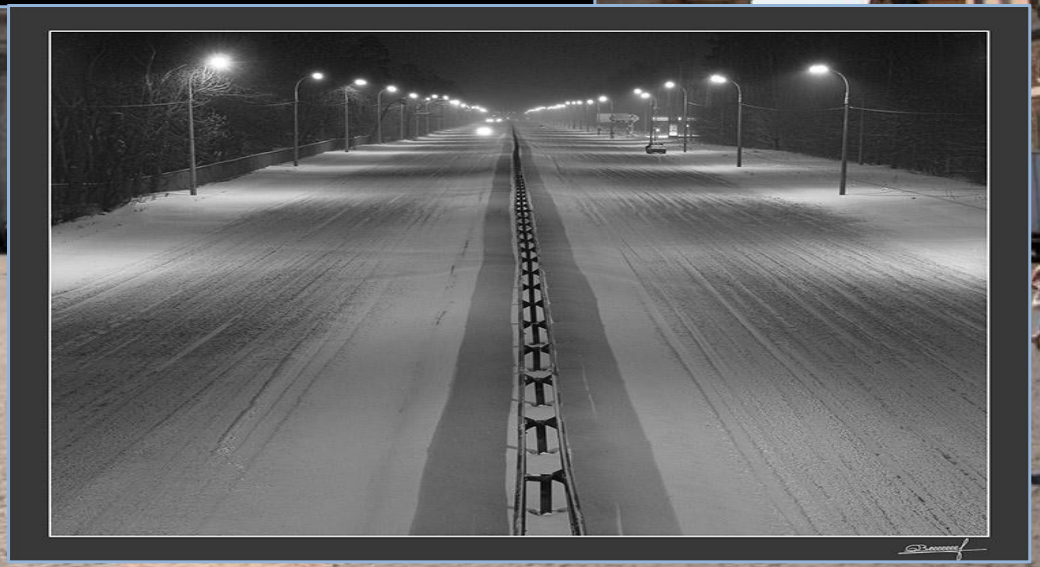

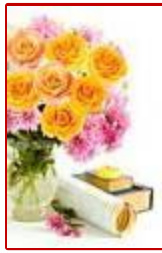

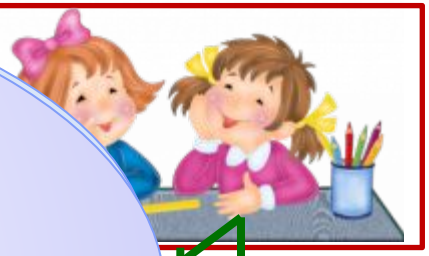

Ее подробно изучают дети,
Она у ромба и квадрата есть.

Но всех фигур с симметрией на свете

Нам все равно не перечесть.

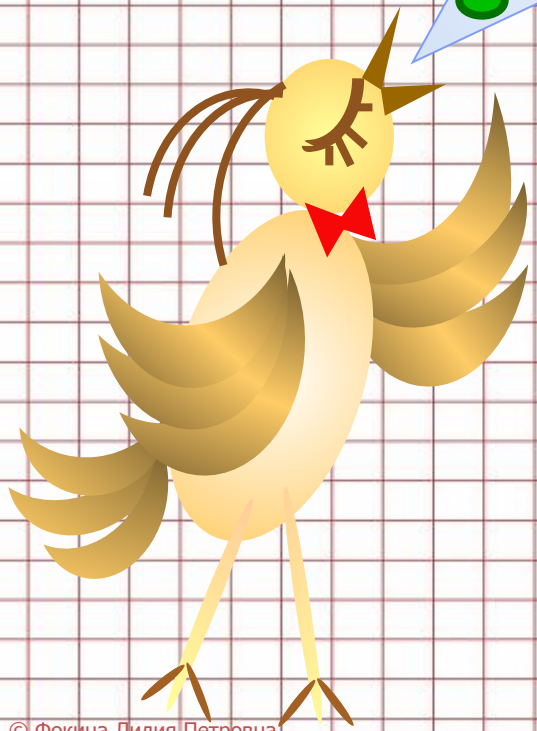

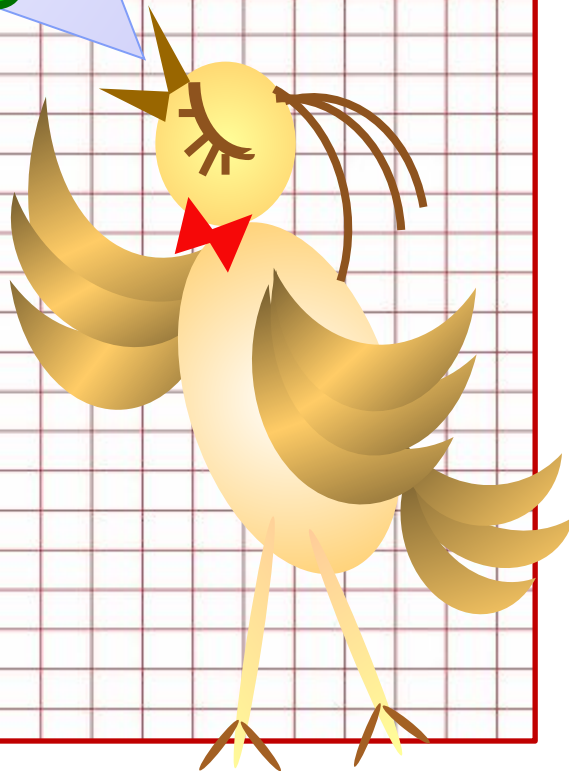

© Фокина Лидия Петровна

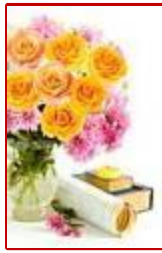

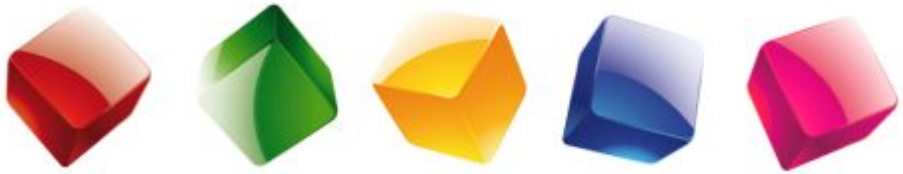

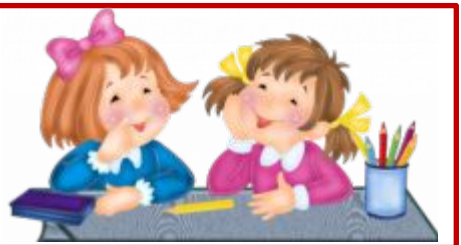

Тема урока:
«Осевая и центральная симметрия»

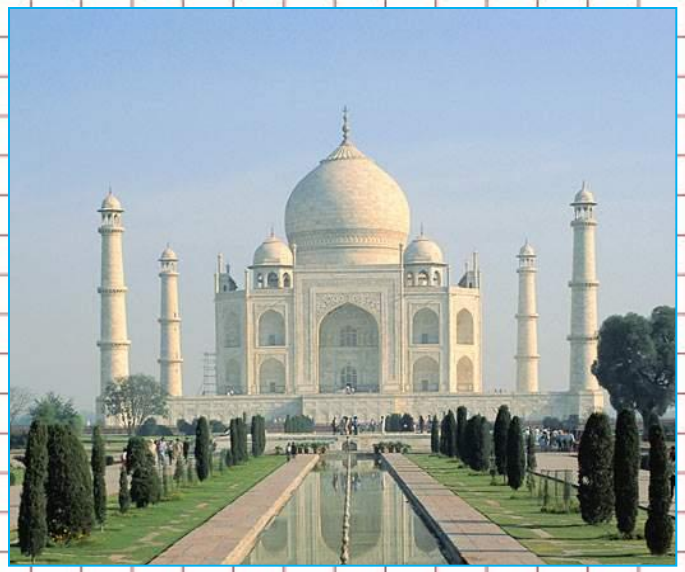

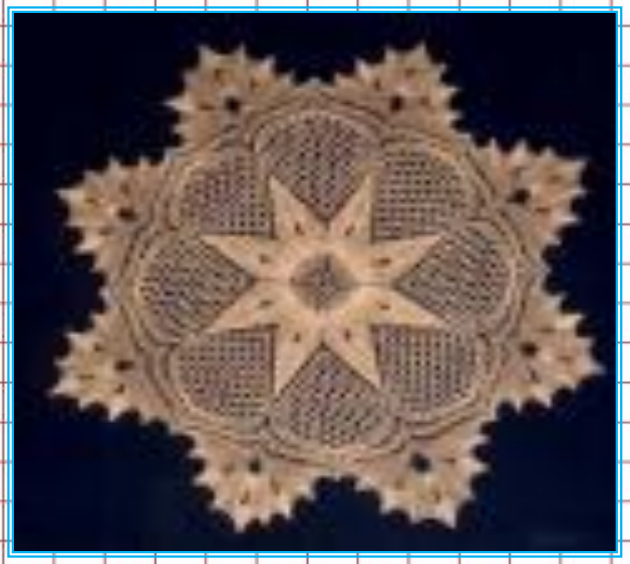

© Фокина Лидия Петровна

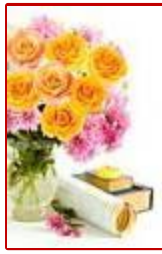

ш к о л а

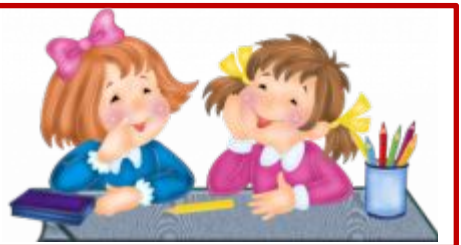

В математике рассматриваются различные виды симметрии

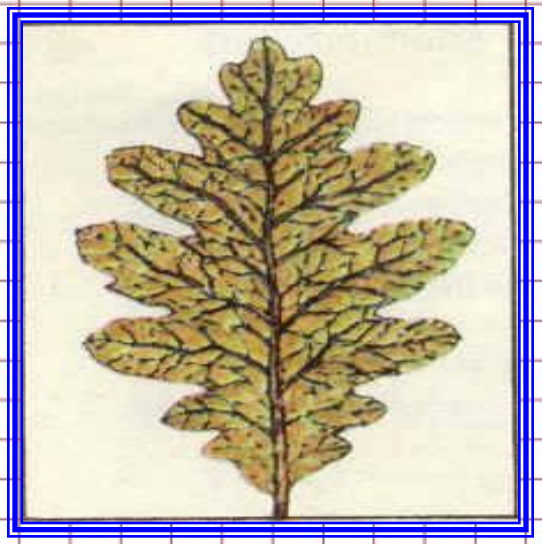

Осевая симметрия

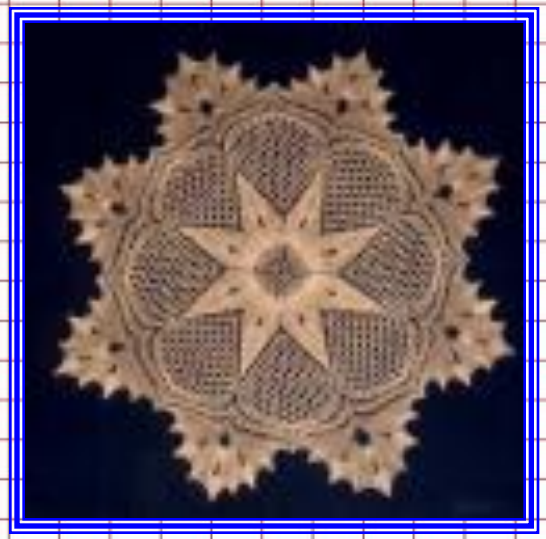

Центральная симметрия

«Симметрия» - слово греческого происхождения. Оно означает соразмерность, наличие определенного порядка, закономерности в расположении частей

© Фокина Лидия Петровна

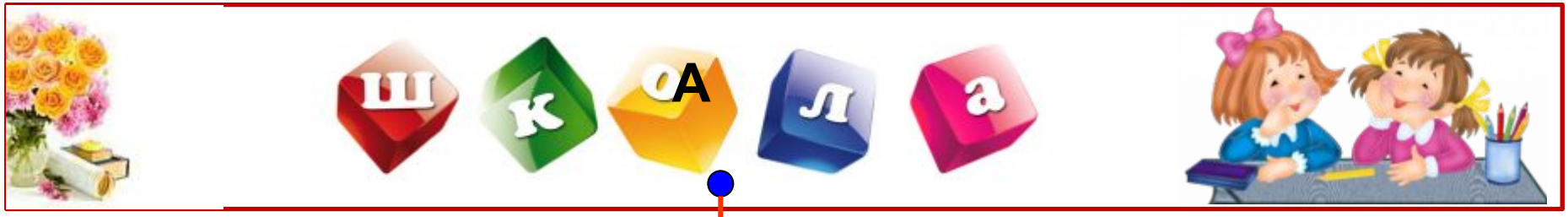

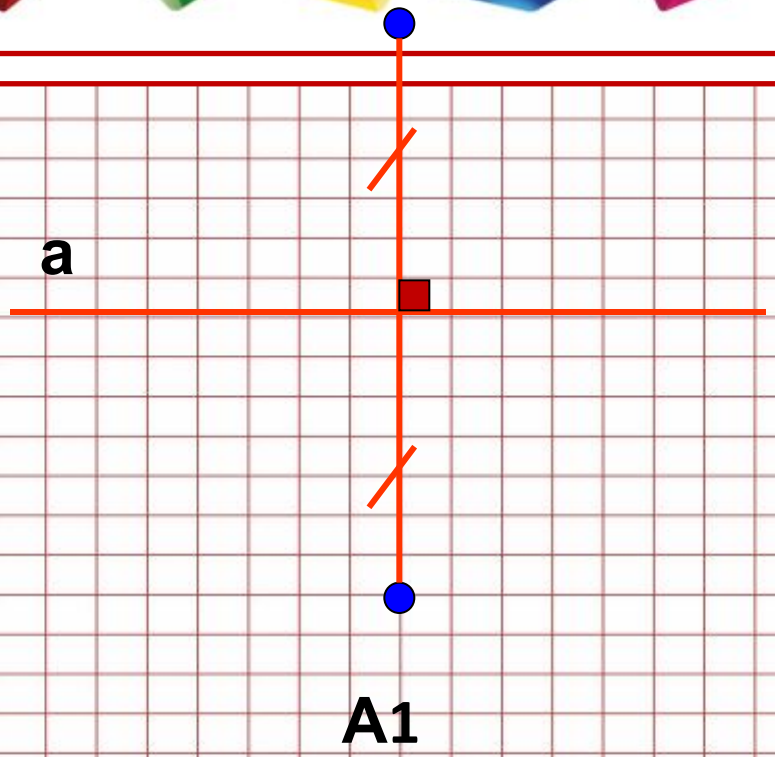

Точки А и А1 симметричны относительно прямой а.

© Фокина Лидия Петровна

Фигуры, симметричные относительно оси

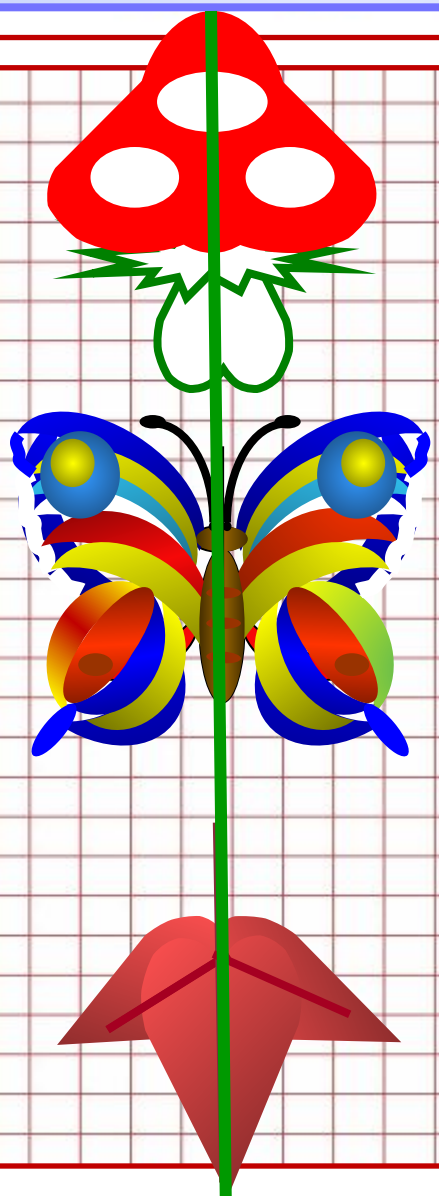

© Фокина Лидия Петровна

Осевая симметрия

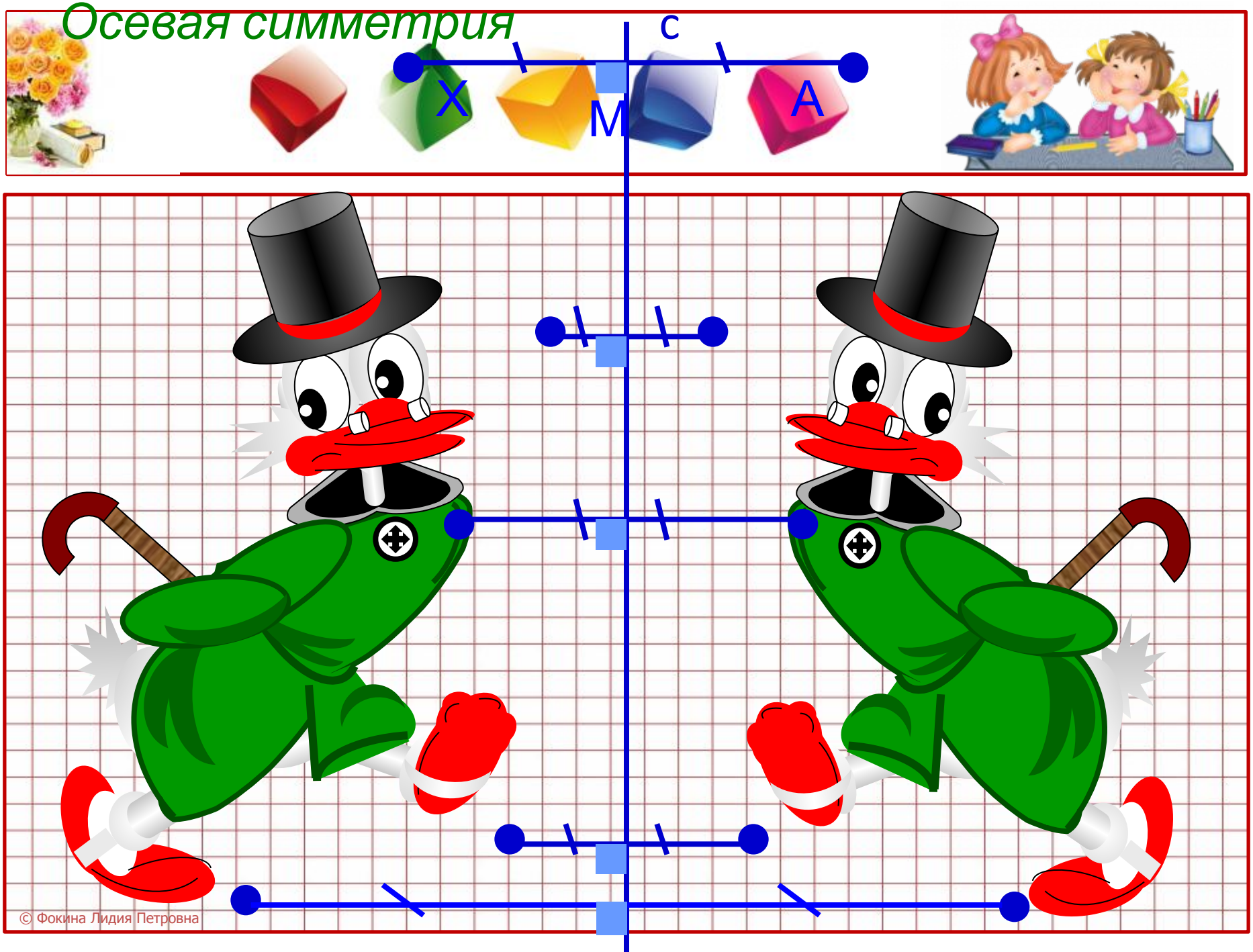

© Фокина Лидия Петровна

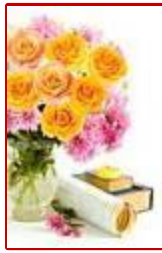

Подумай!

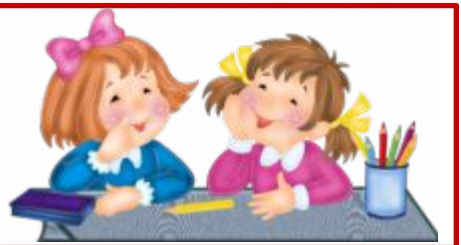

1)Какие из данных фигур имеют хотя бы одну ось симметрии?

2) Какие из данных фигур не имеют оси симметрии?

3) Какие фигуры имеют несколько осей симметрии?

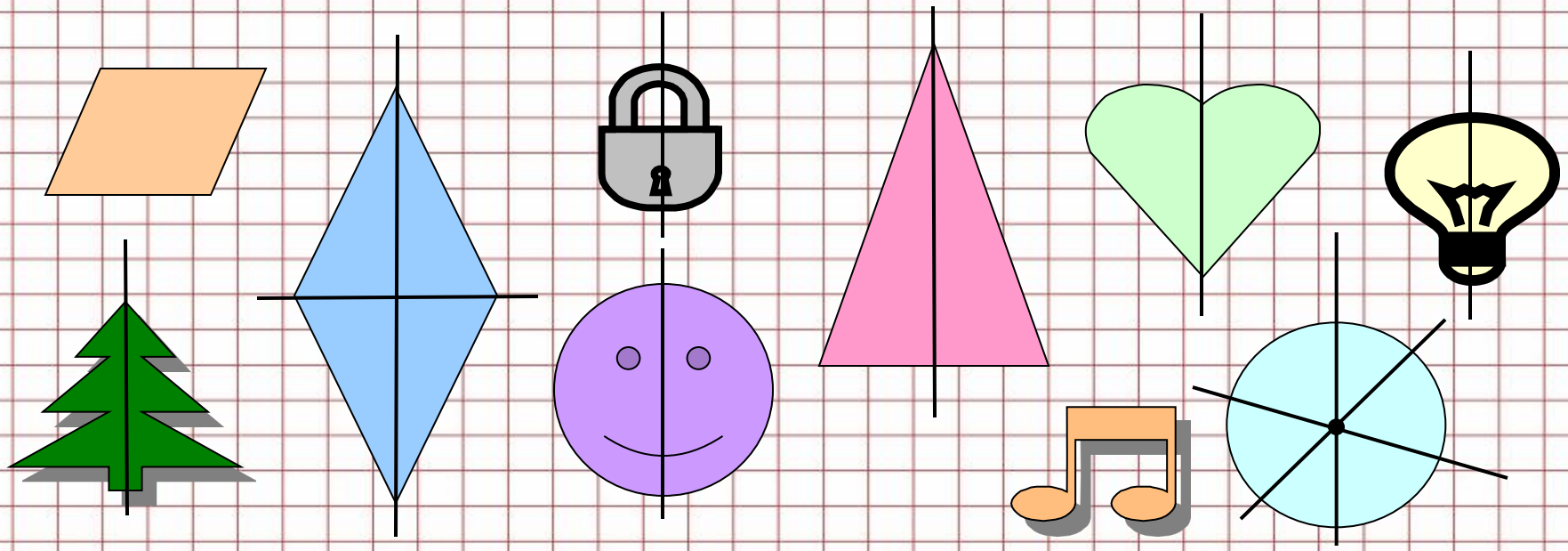

© Фокина Лидия Петровна

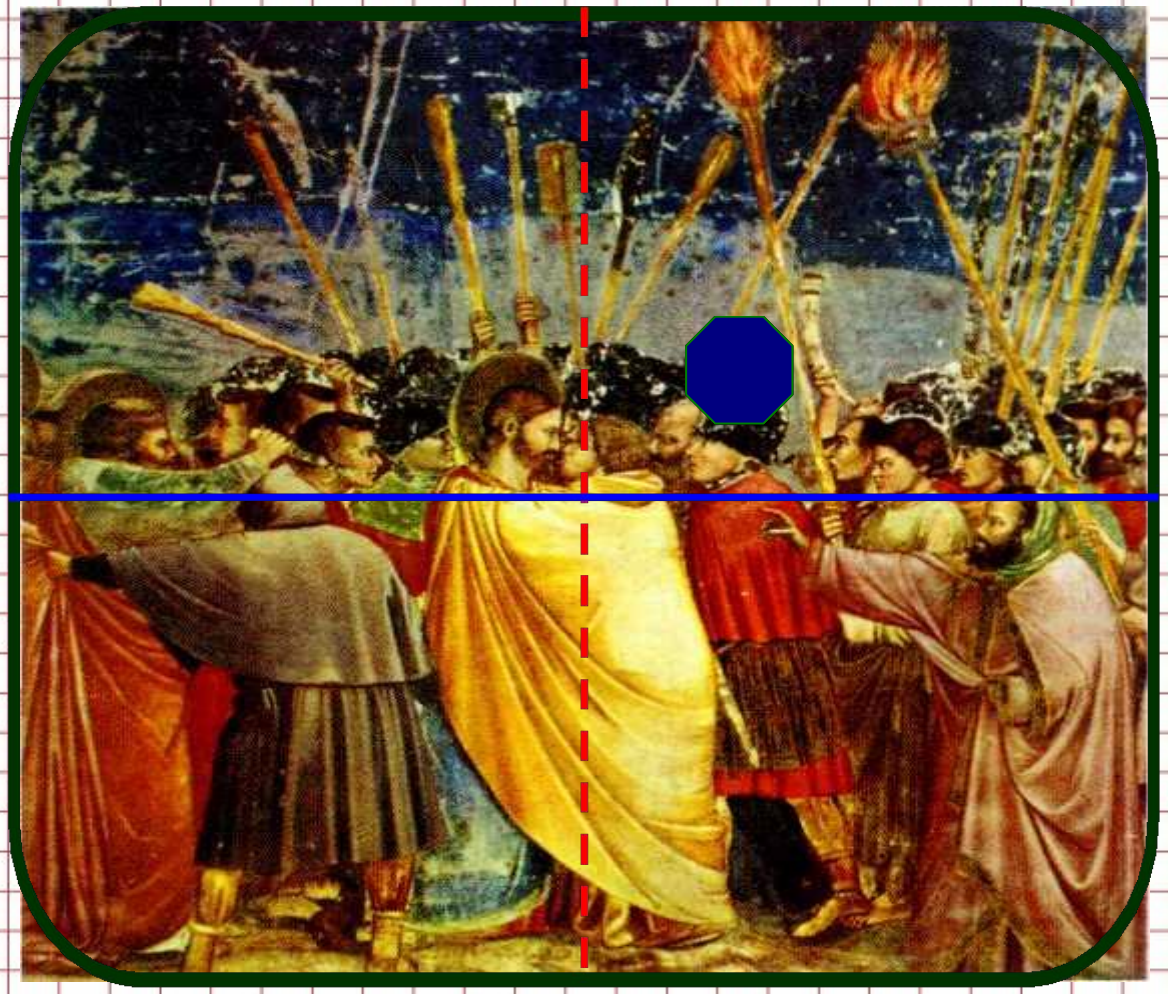

Джотто. Поцелуй Иуды

© Фокина Лидия Петровна

Русские художники

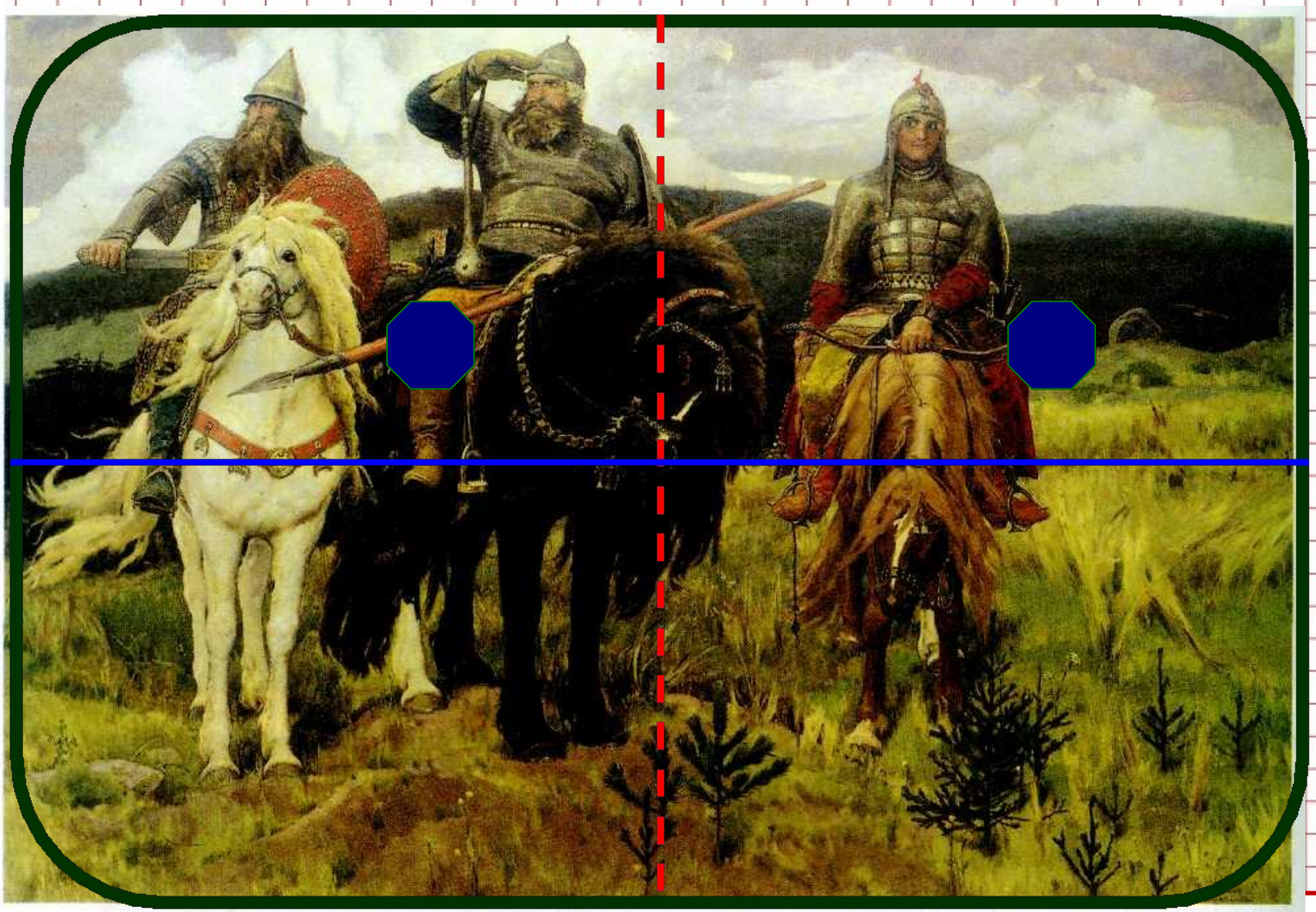

© Фокина

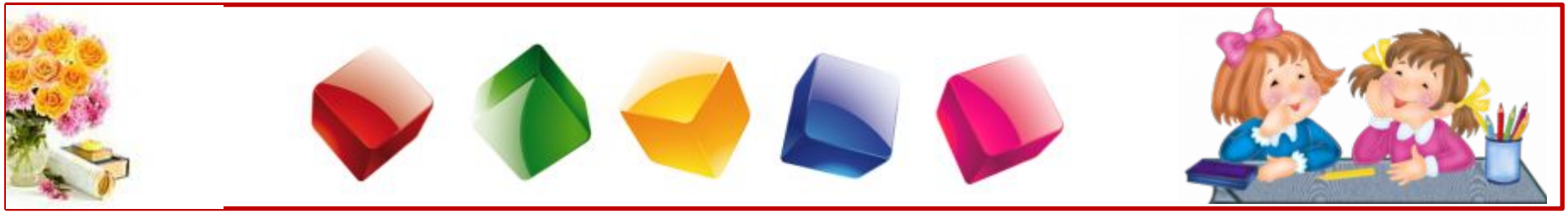

Точки А и А1 называются симметричными относительно точки О, если О – середина отрезка АА1

Точка О считается симметричной самой себе.

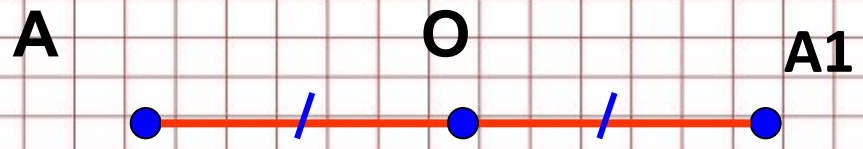

© Фокина Лидия Петровна

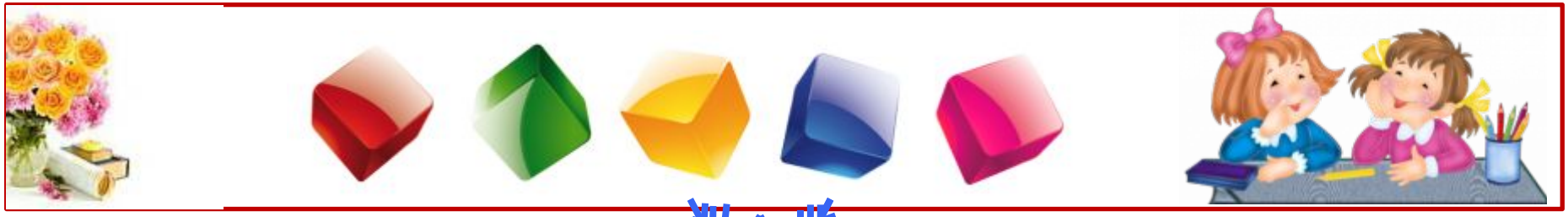

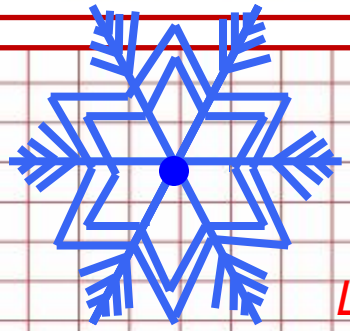

Центрально – симметричные фигуры

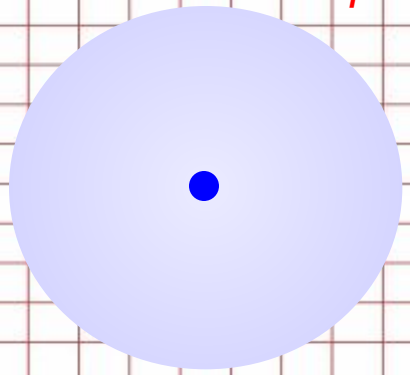

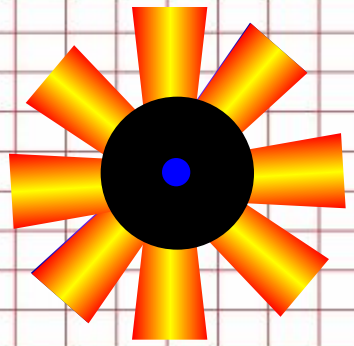

© Фокина Лидия Петровна

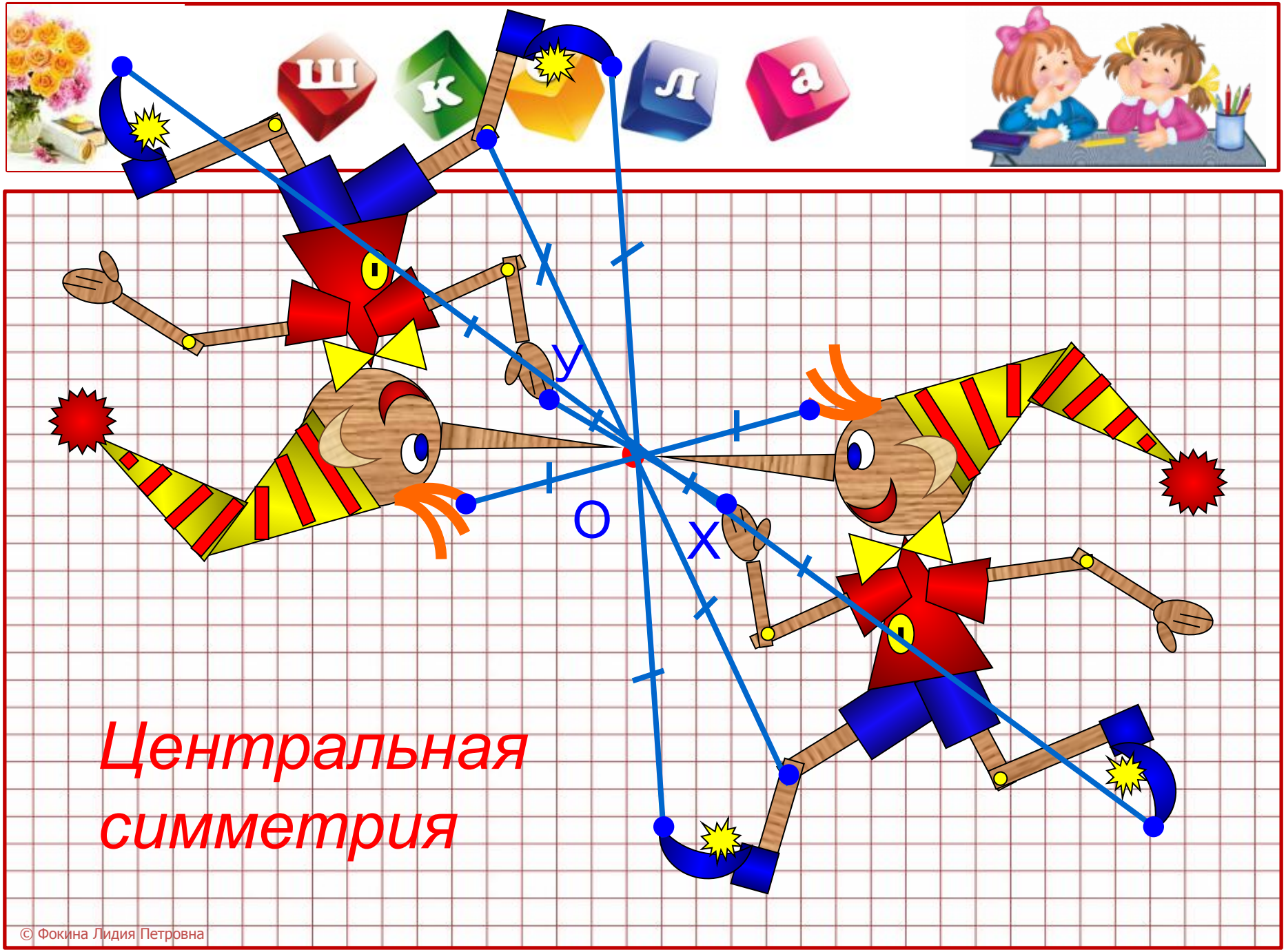

Центральная симметрия

© Фокина Лидия Петровна

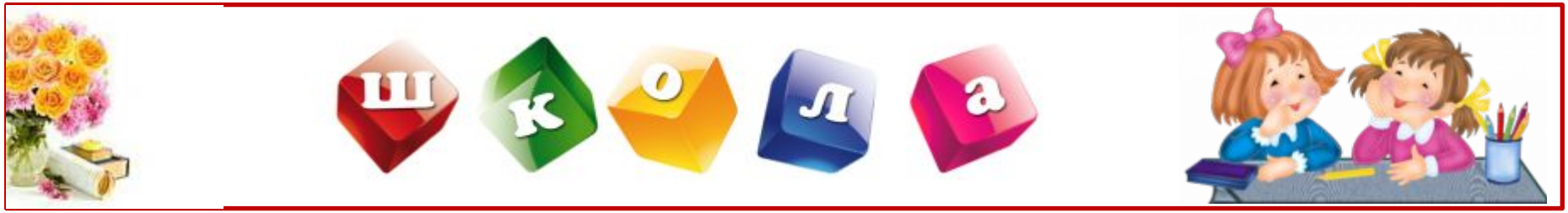

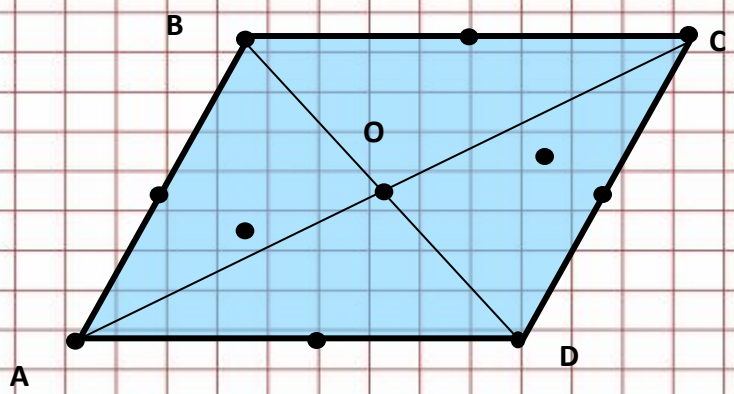

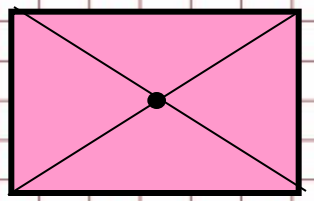

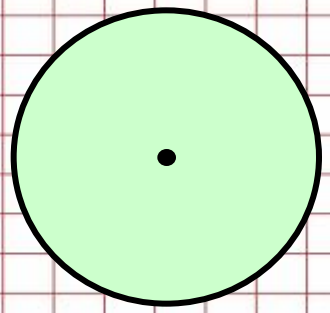

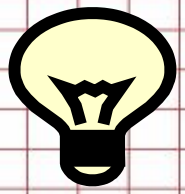

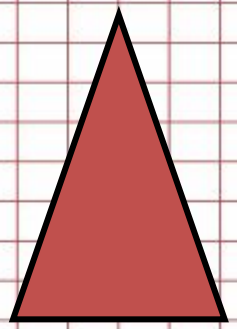

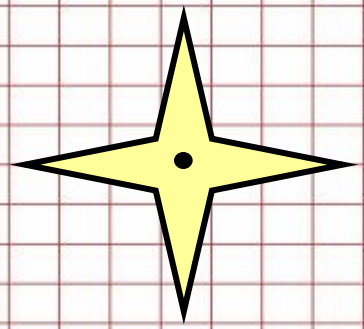

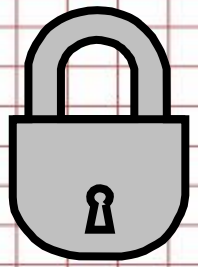

Какие из данных фигур имеют центр симметрии?

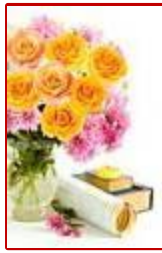

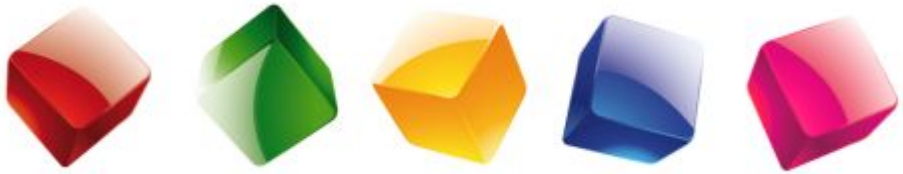

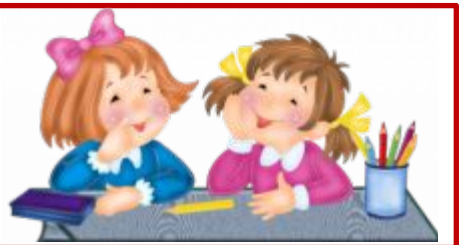

© Фокина Лидия Петровна

ТЕСТ

© Фокина Лидия Петровна

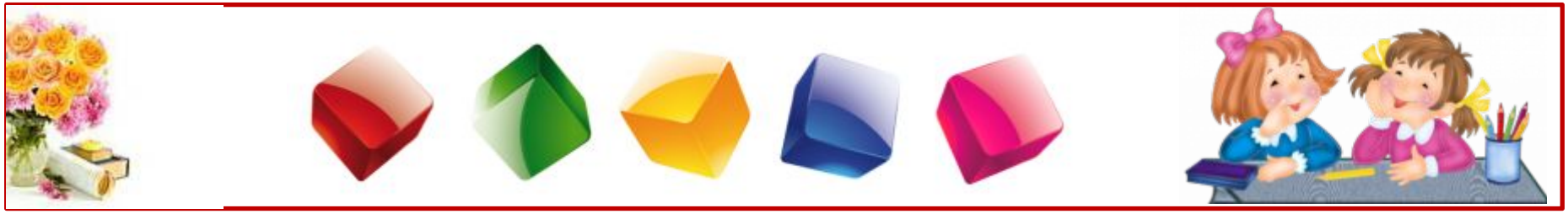

1. Каким видом симметрии обладает каждое из предложенных изображений?

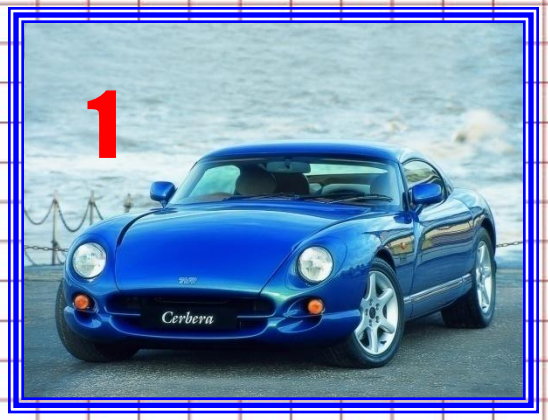

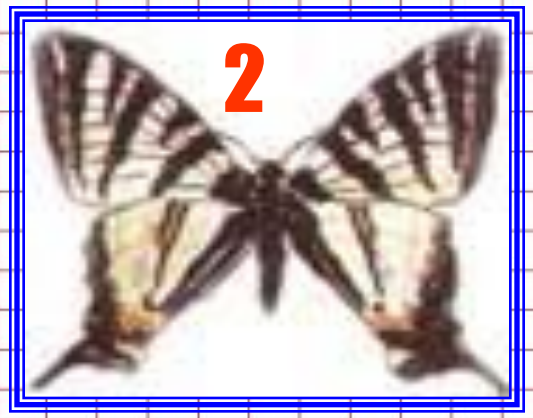

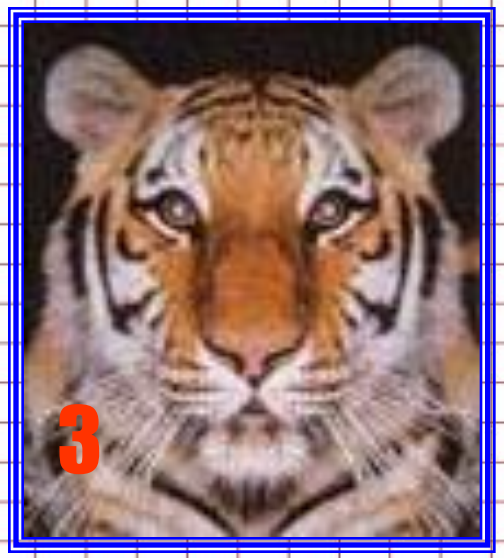

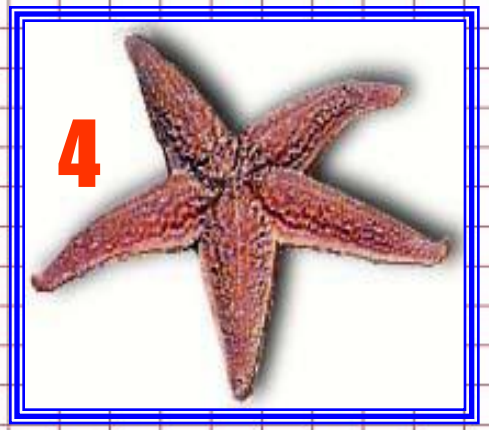

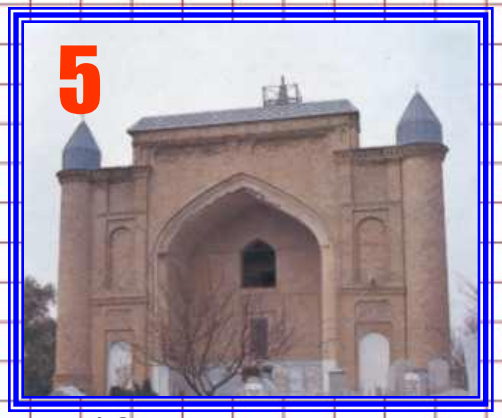

© Фокина Лидия Петровна

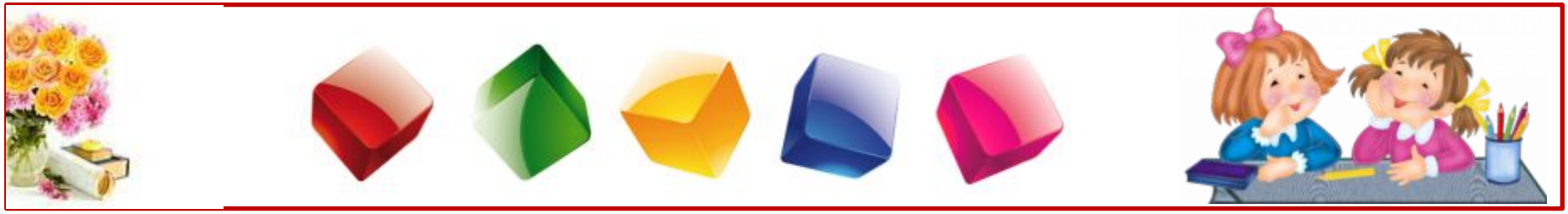

2. Проведи оси симметрии у фигур и предметов

1

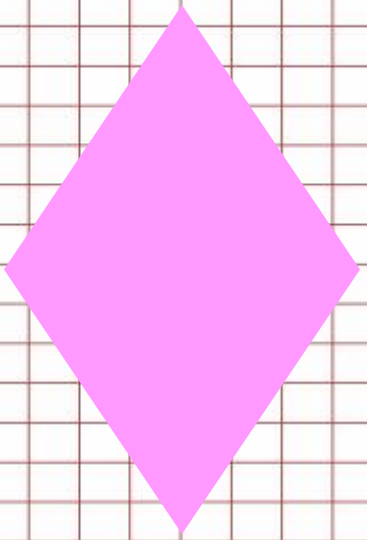

2

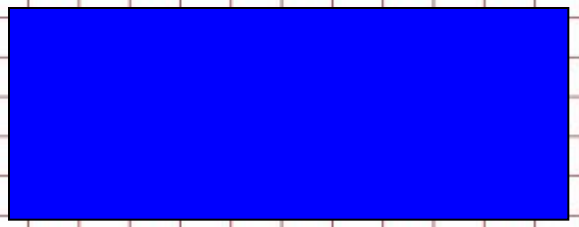

3

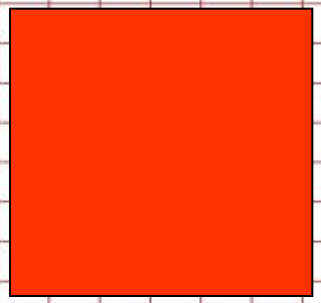

4

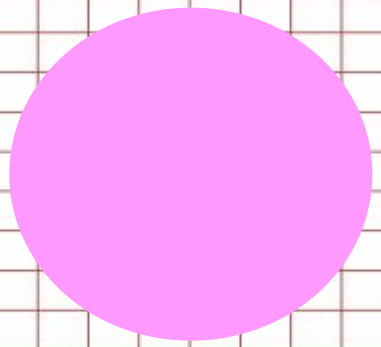

© Фокина Лидия Петровна

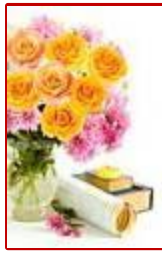

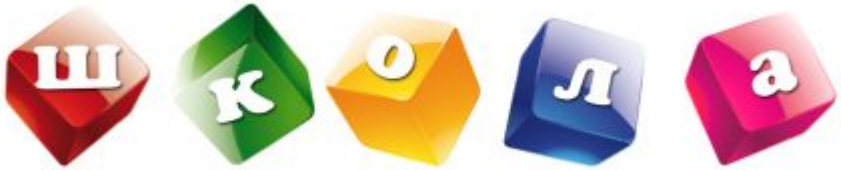

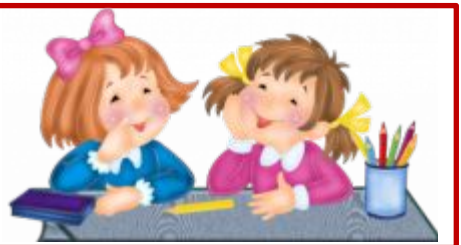

3. Запиши симметричные предметы

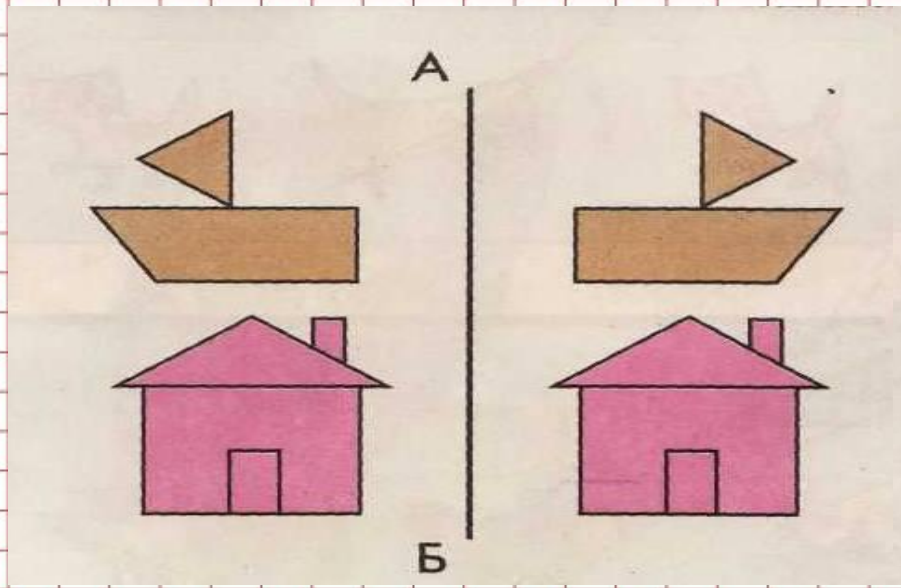

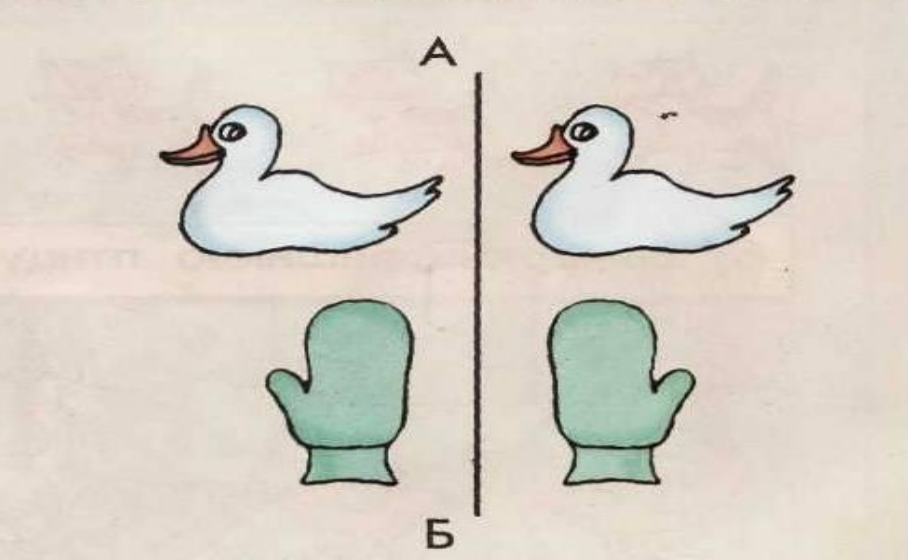

© Фокина Лидия Петровна

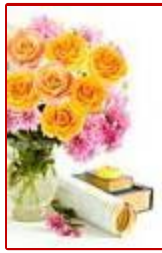

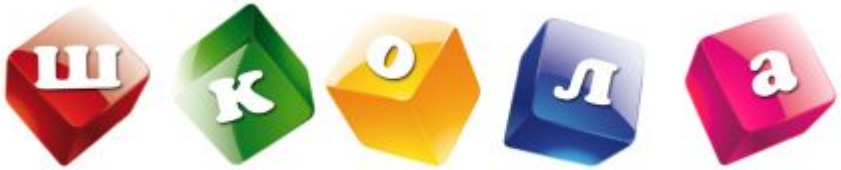

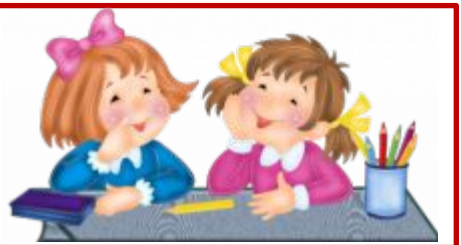

4.

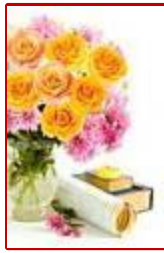

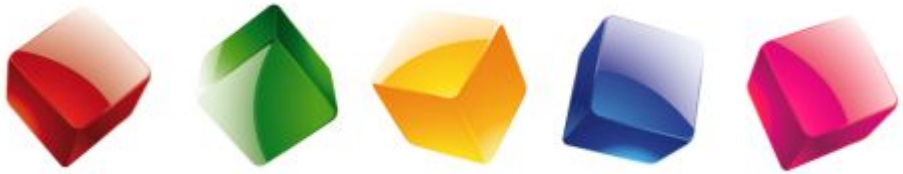

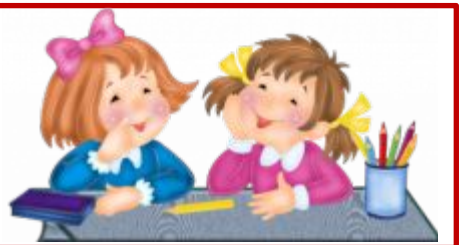

Какие фигуры имеют одну ось симметрии?

1) Равносторонний треугольник;

2) Параллелограмм;

3) Угол.

© Фокина Лидия Петровна

5.

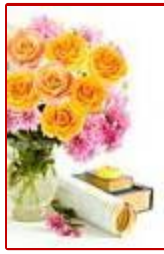

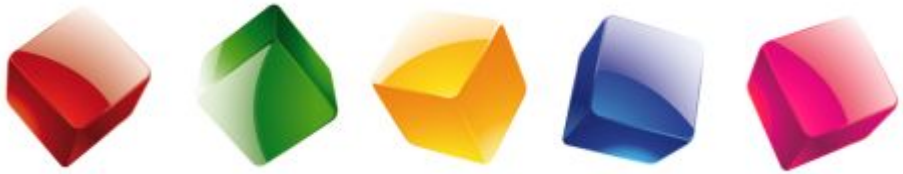

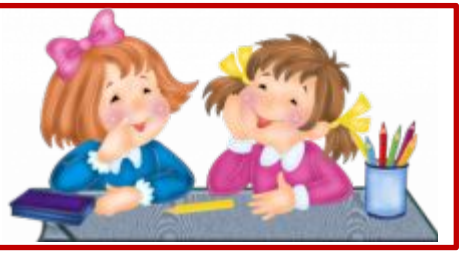

Какая из фигур имеет три оси симметрии?

1) Ромб;

2) Равносторонний треугольник;

3) Отрезок.

© Фокина Лидия Петровна

Вывод:

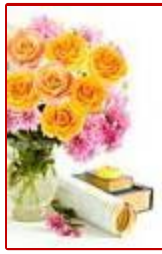

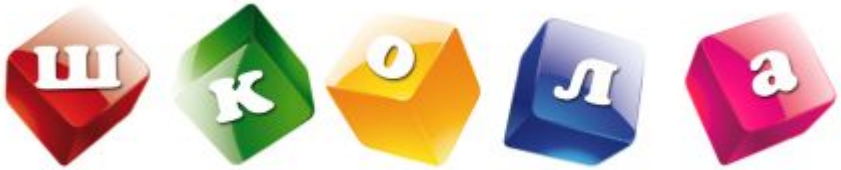

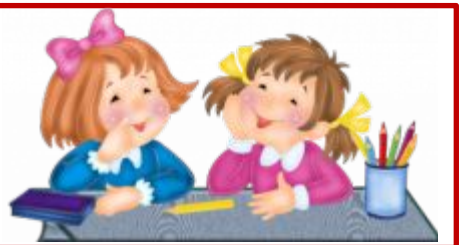

- **Симметрия определяет гармонию природы, мудрость науки и красоту искусства или архитектуры.**

- **Симметрия является одним из принципов гармоничного построения мира.**

© Фокина Лидия Петровна

«В природе существует внутренне присущая ей скрытая гармония, отражающаяся в наших умах в виде простых математических законов»

Г.Вейль

© Фокина Лидия Петровна