МАТЕМАТИКА

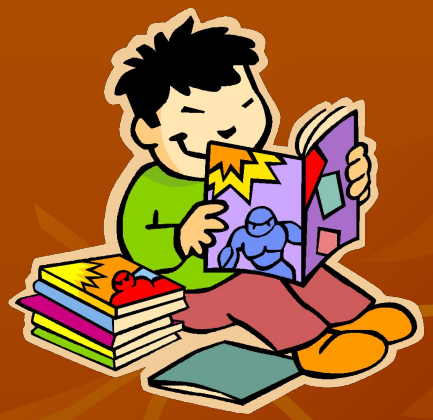

1
Сый
ныф

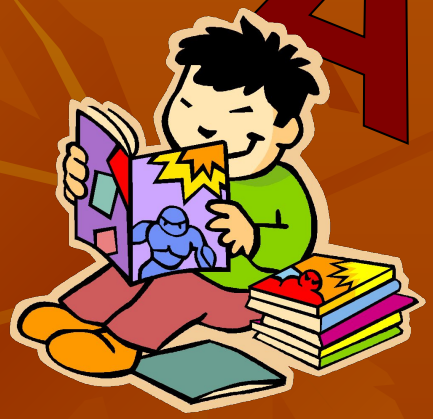

Минем кәефем

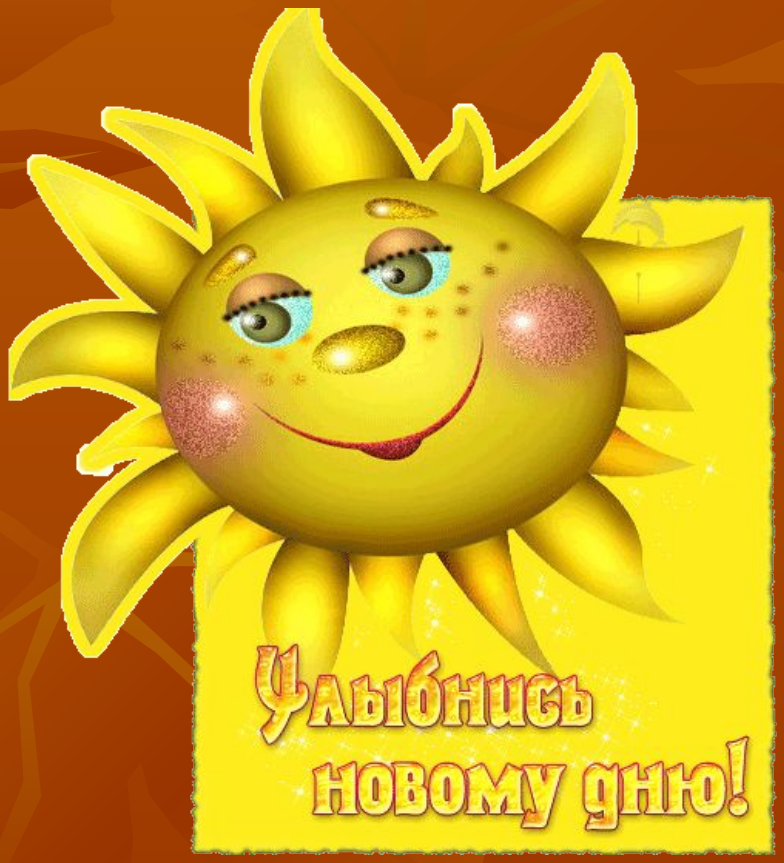

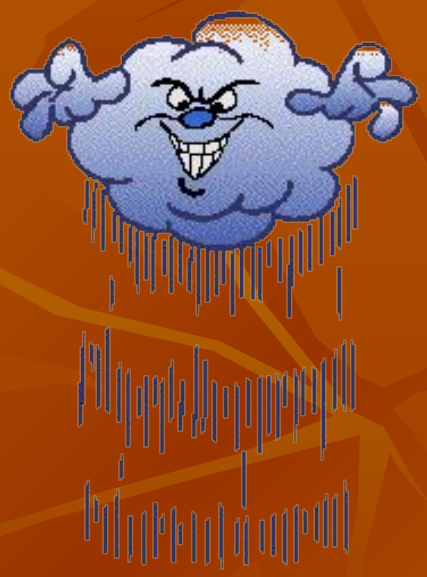

Без шат күңелле

Без тыныч, үз-үзебезгә ышанабыз

Без бераз гына тыныч түгел

Саннарны үсә бару тәртибендә сана.

13, 15, 12, 17, 14, 19, 18, 16.

Жауап.

12, **13,** 14, 15, **16,** **17,** 18, 19,

Саннарны кимү бару тәртибендә сана.

11, 4, 10, 3, 6, 9, 7, 5, 8.

Жауап.

11, 10, 9, 8, 7, 6, 5, 4, 3.

Төшеп калган саннарны әйт.

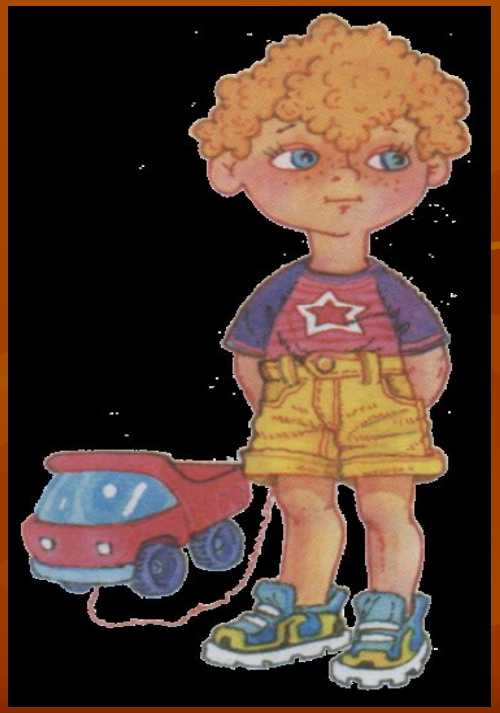

0,…,…,…,4,…,…, 7,…,…,…,11,…,13,…,…,…,17,18,…,20

Жавап.

0,1,2,3,4,5,6,7,8,9,10,11,12,13,14,15,16,17,18,19,20

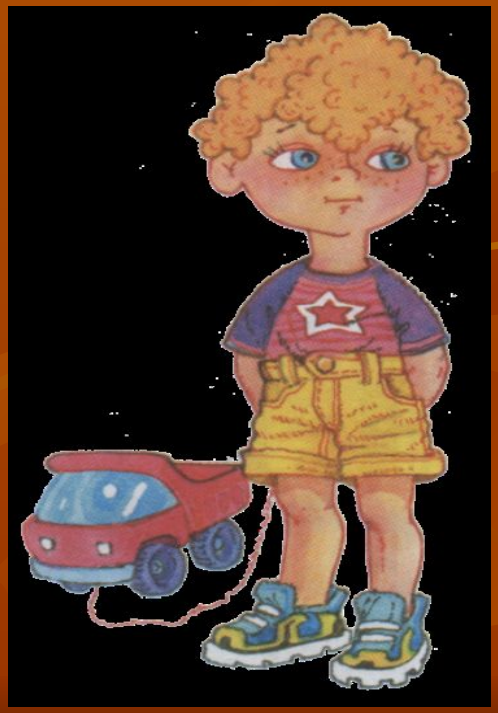

Матур язу

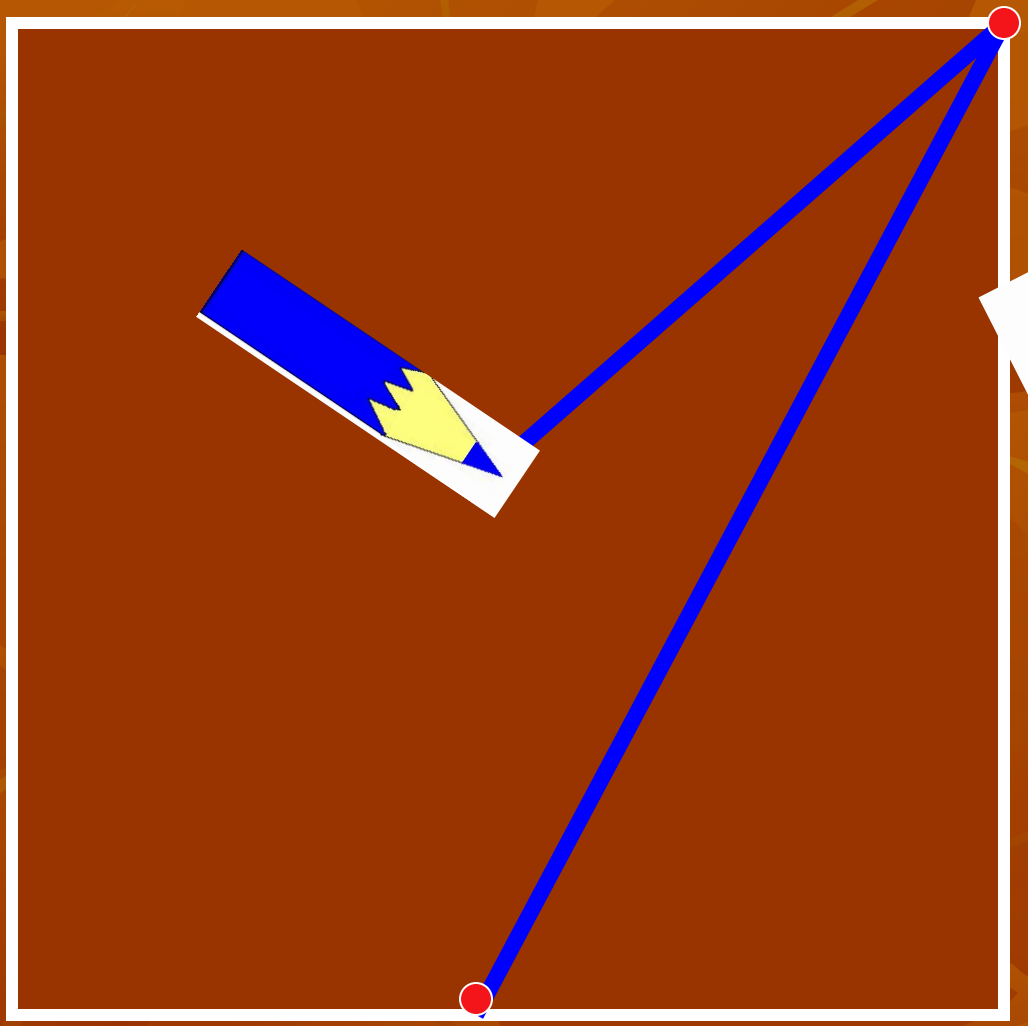

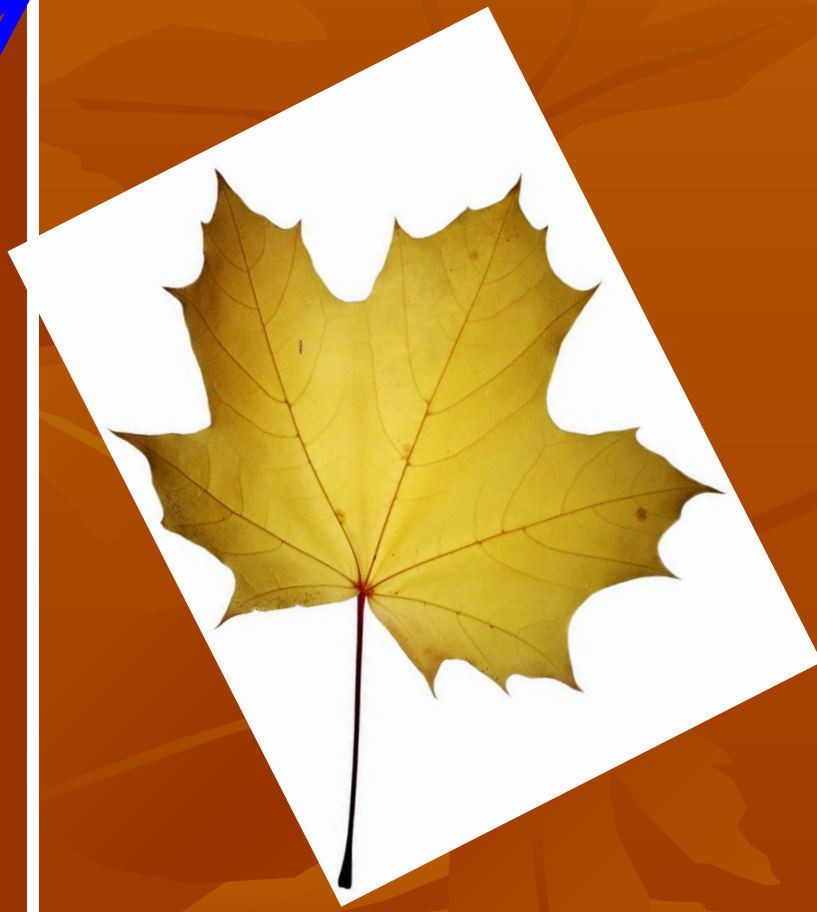

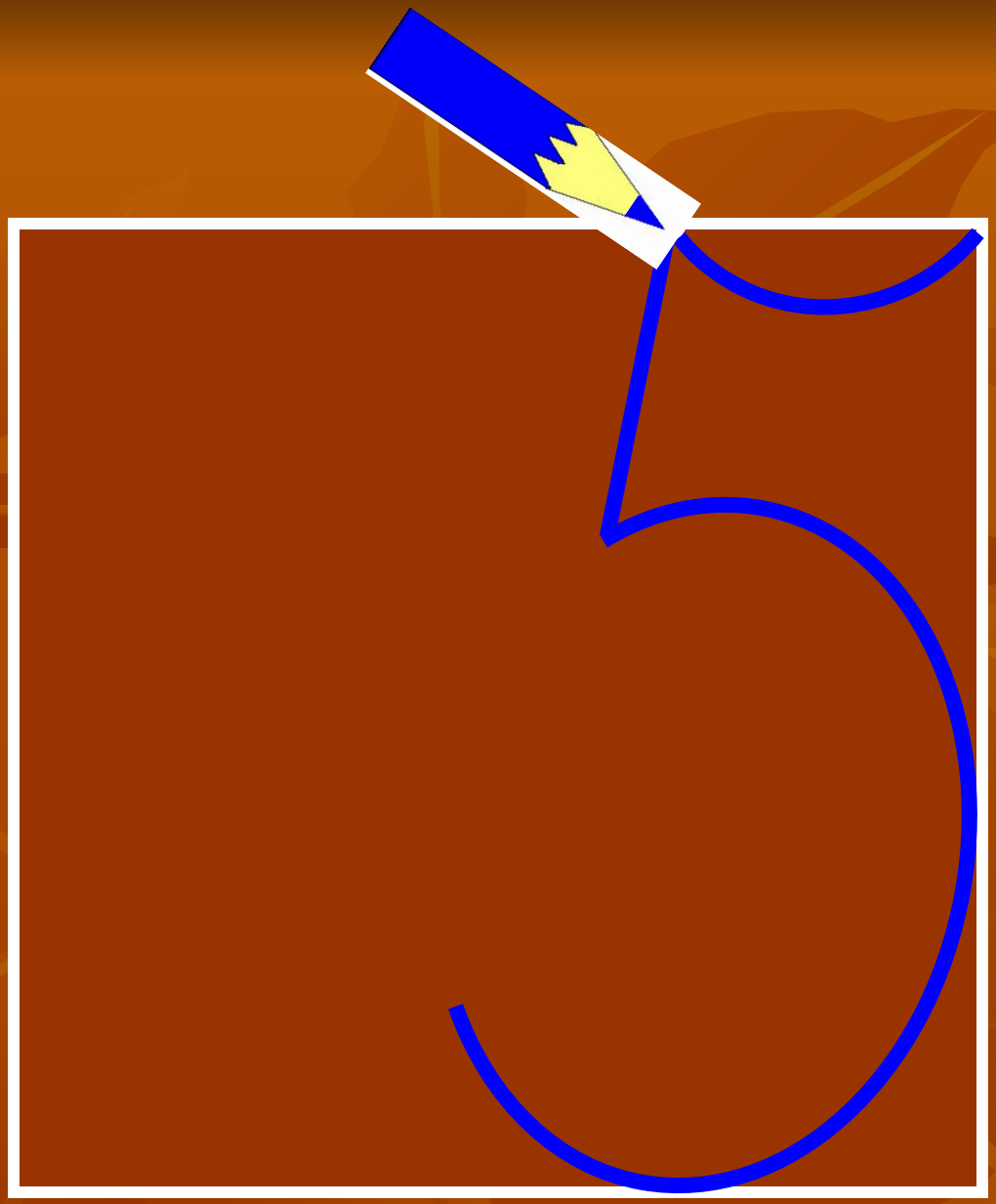

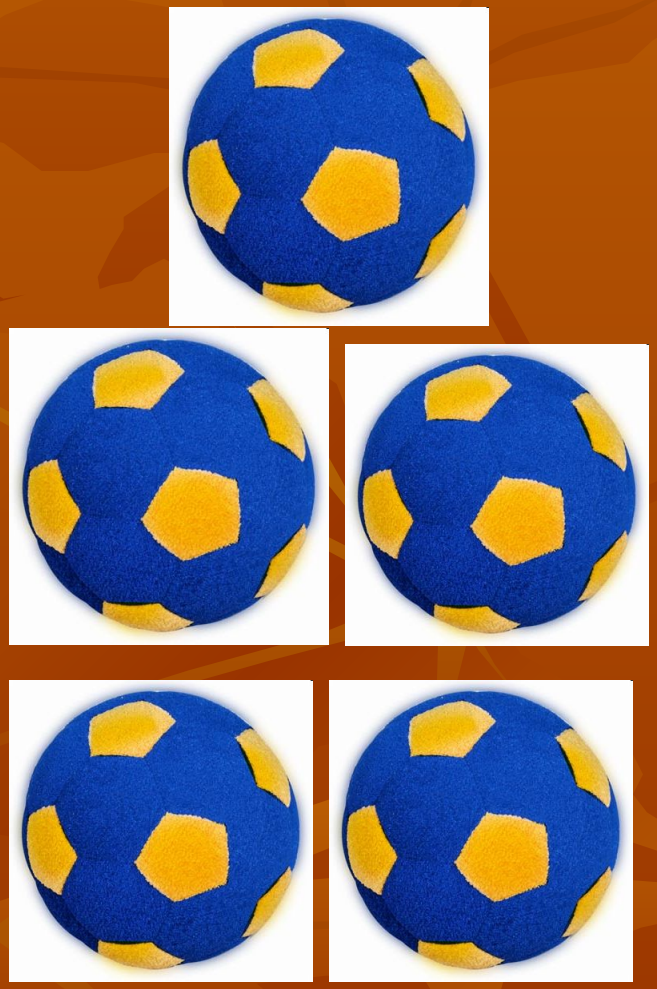

Физкультминутка

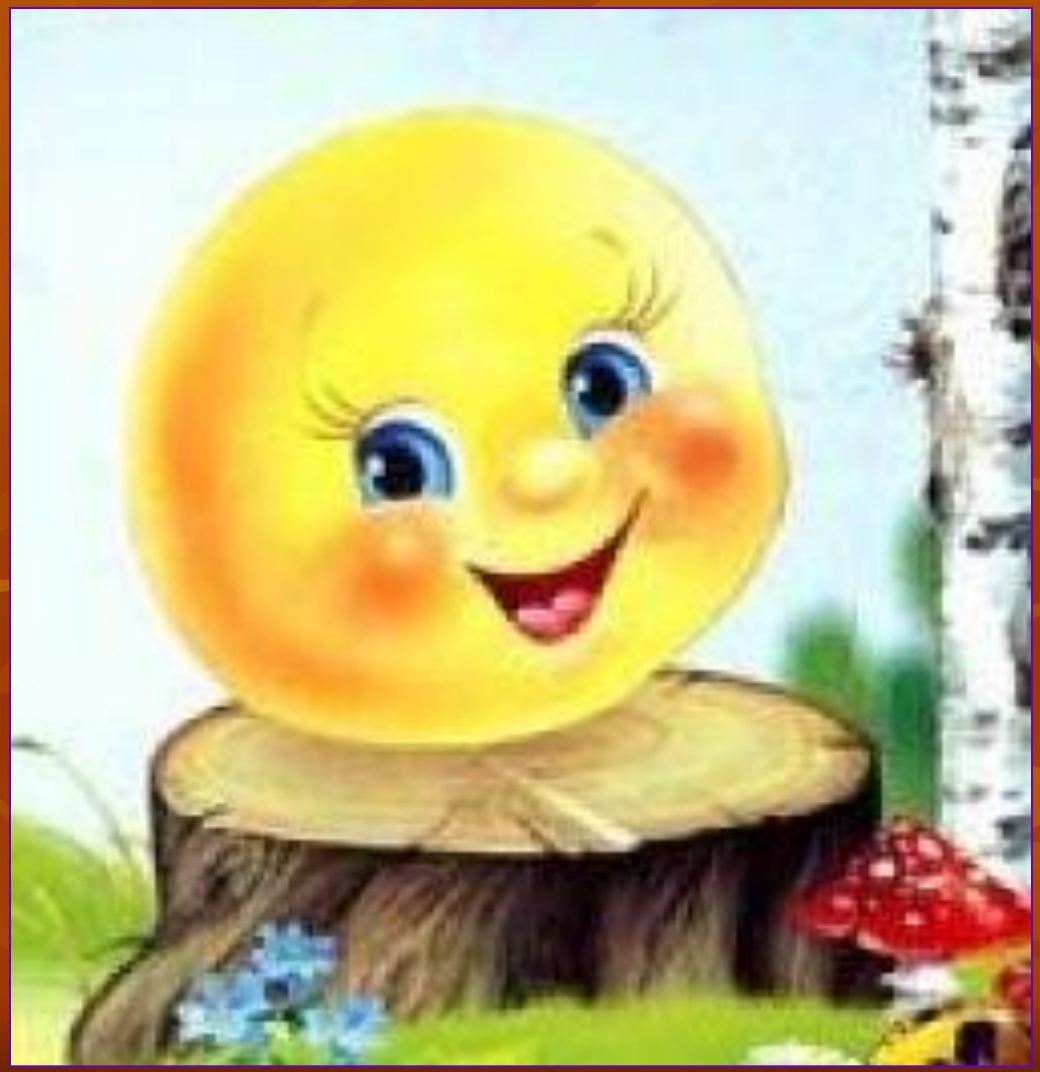

Мәсьәлә 2

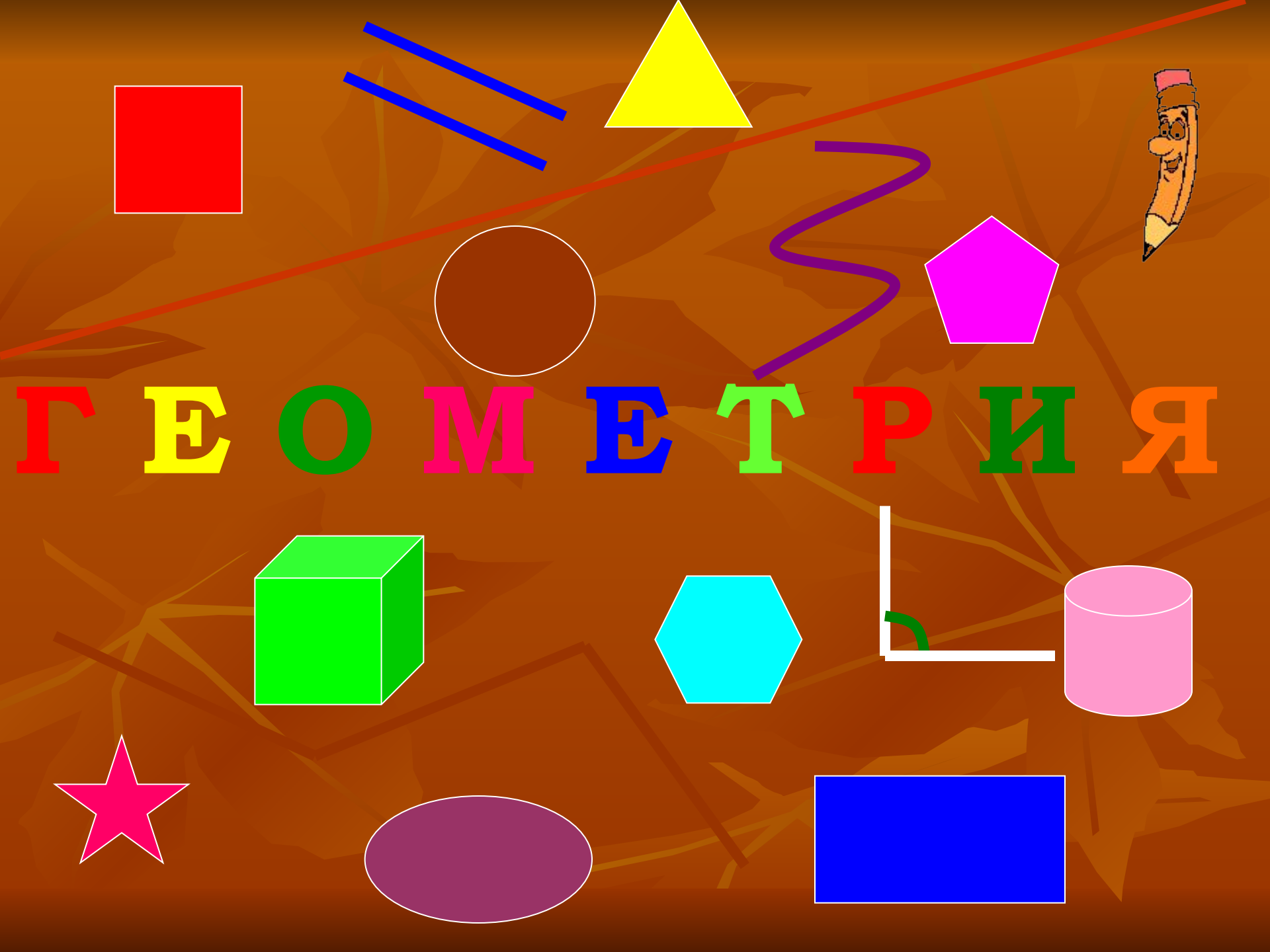

Кәстрүл- 7 литр

Бидон- 10 литр

Банка- 2 литр

?

ГЕОМЕТРИЯ

Тиешле фигураны куй.

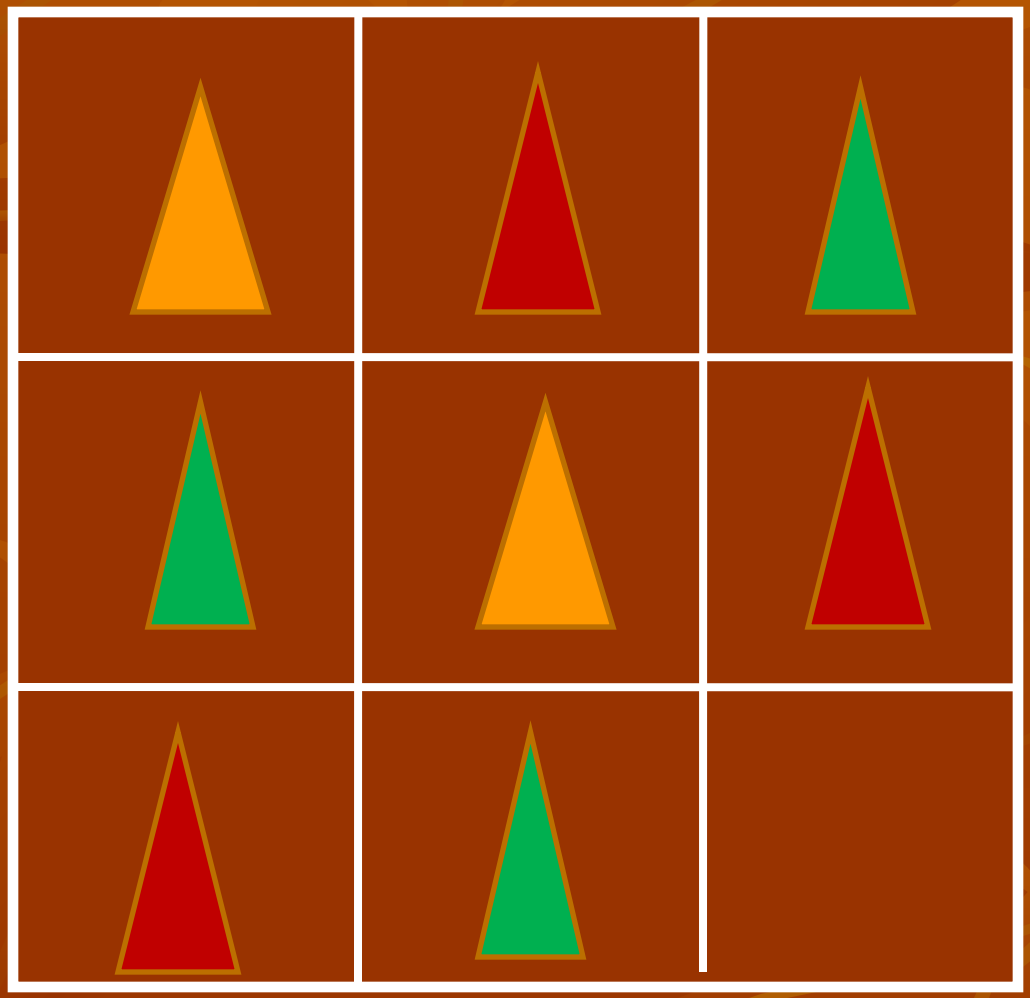

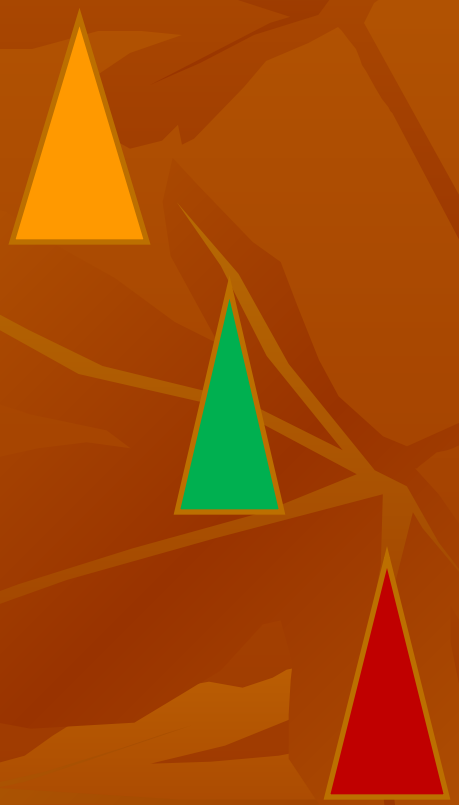

Тиешле фигураны куй.

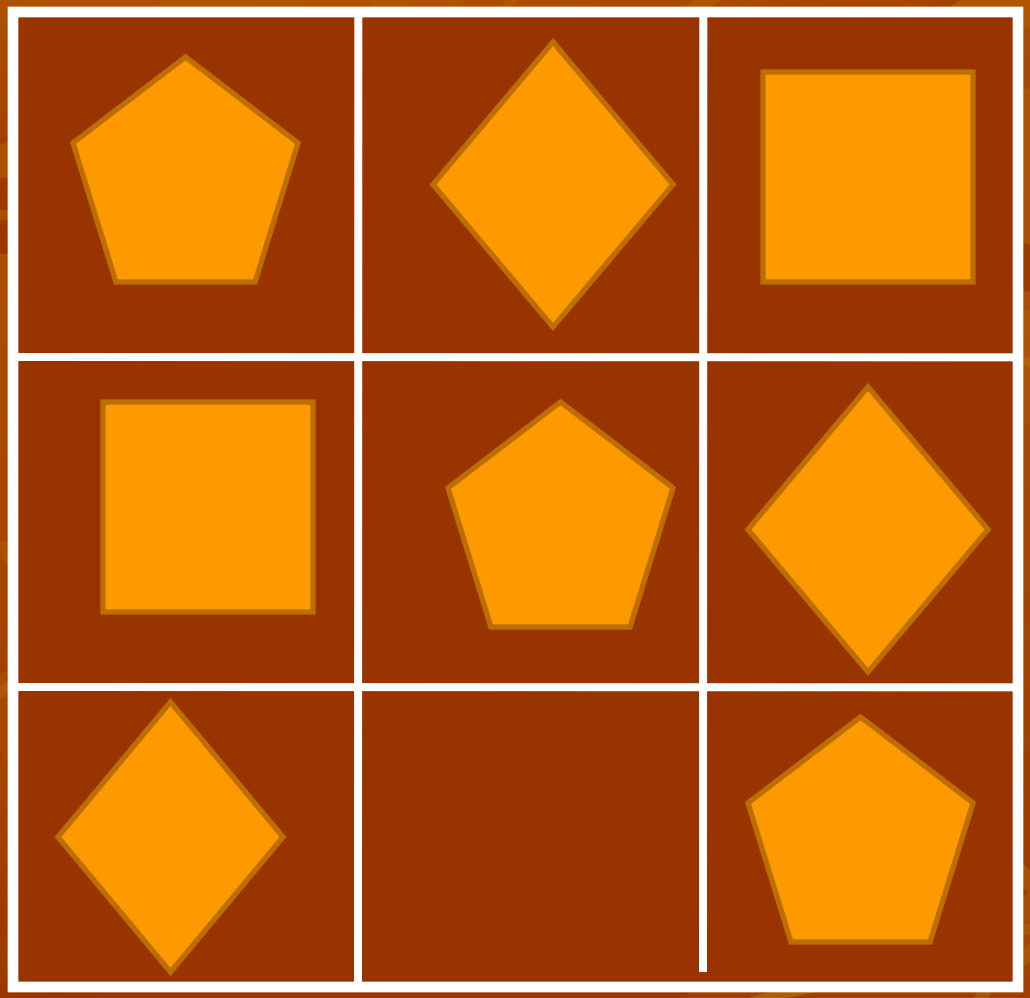

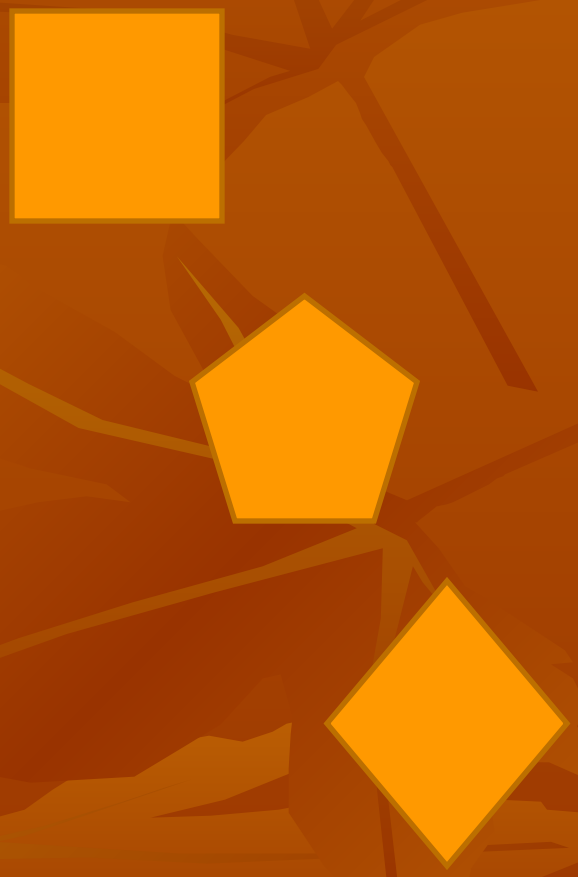

Күзләргә ял

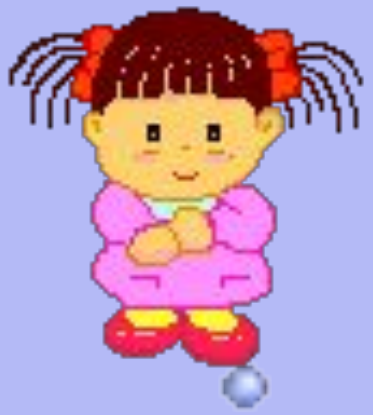

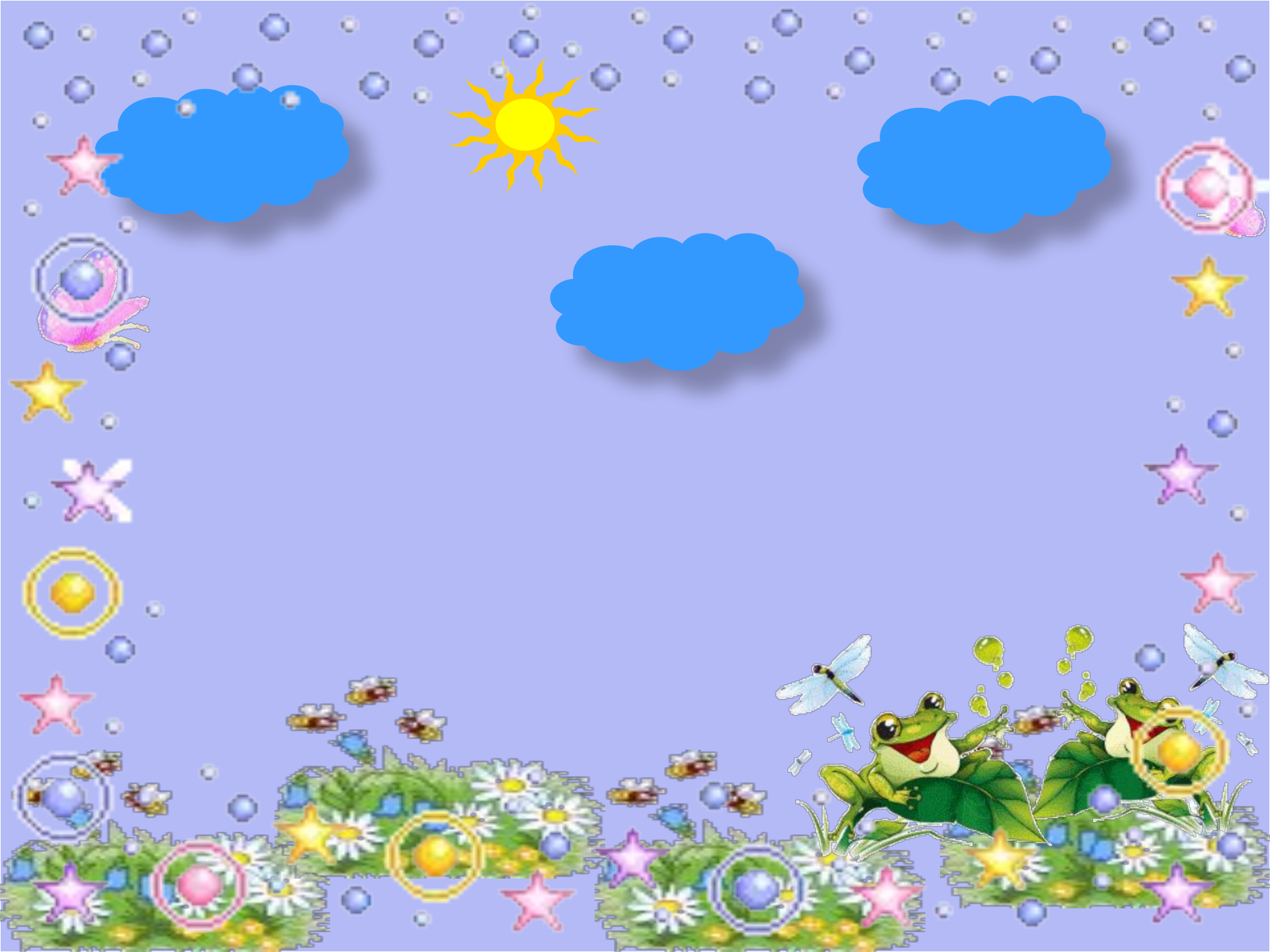

Балалар!

Күзләрегезне саклагыз!

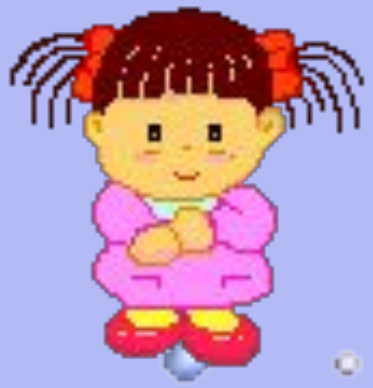

Тиешле фигураны куй.

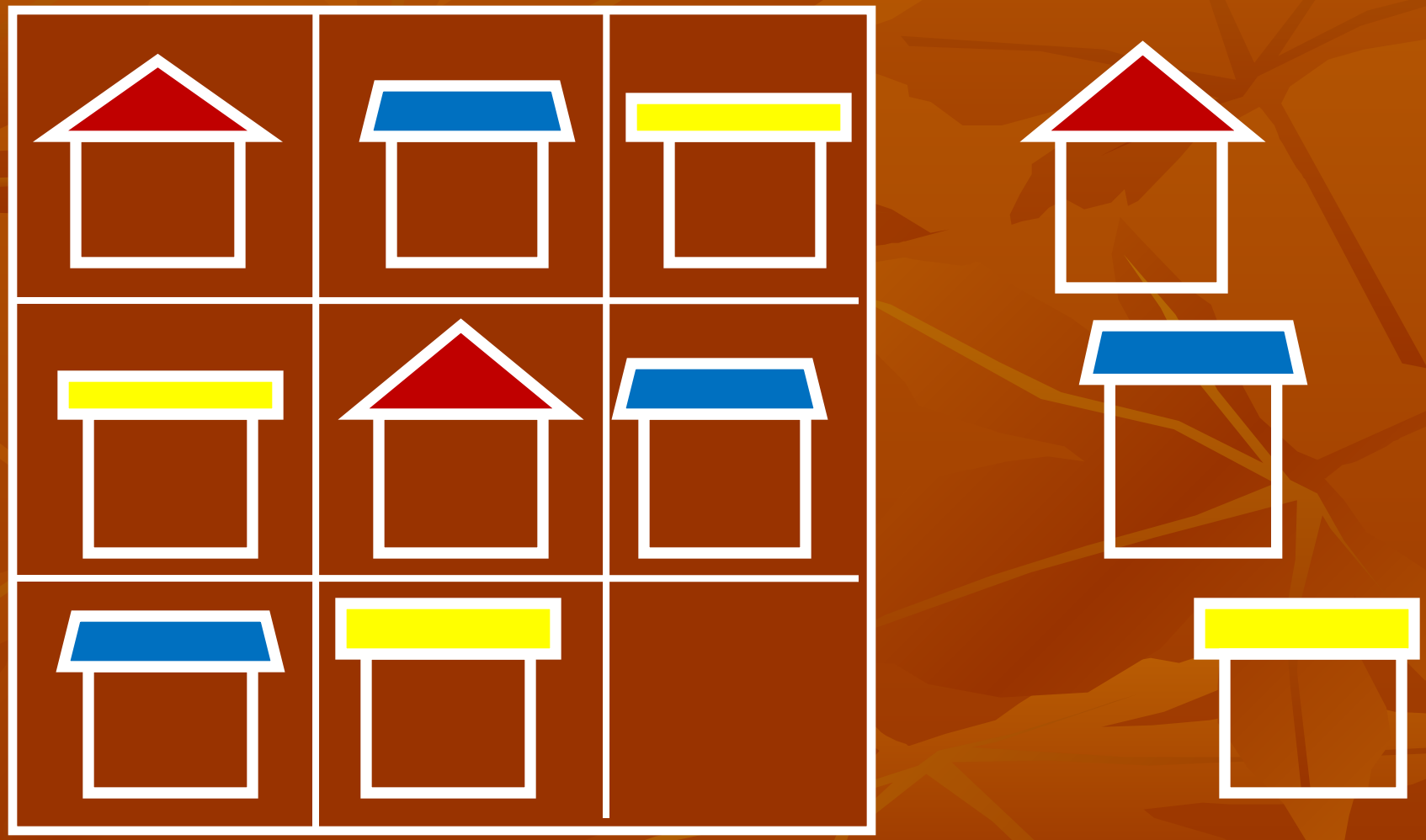

Тиешле фигураны куй.

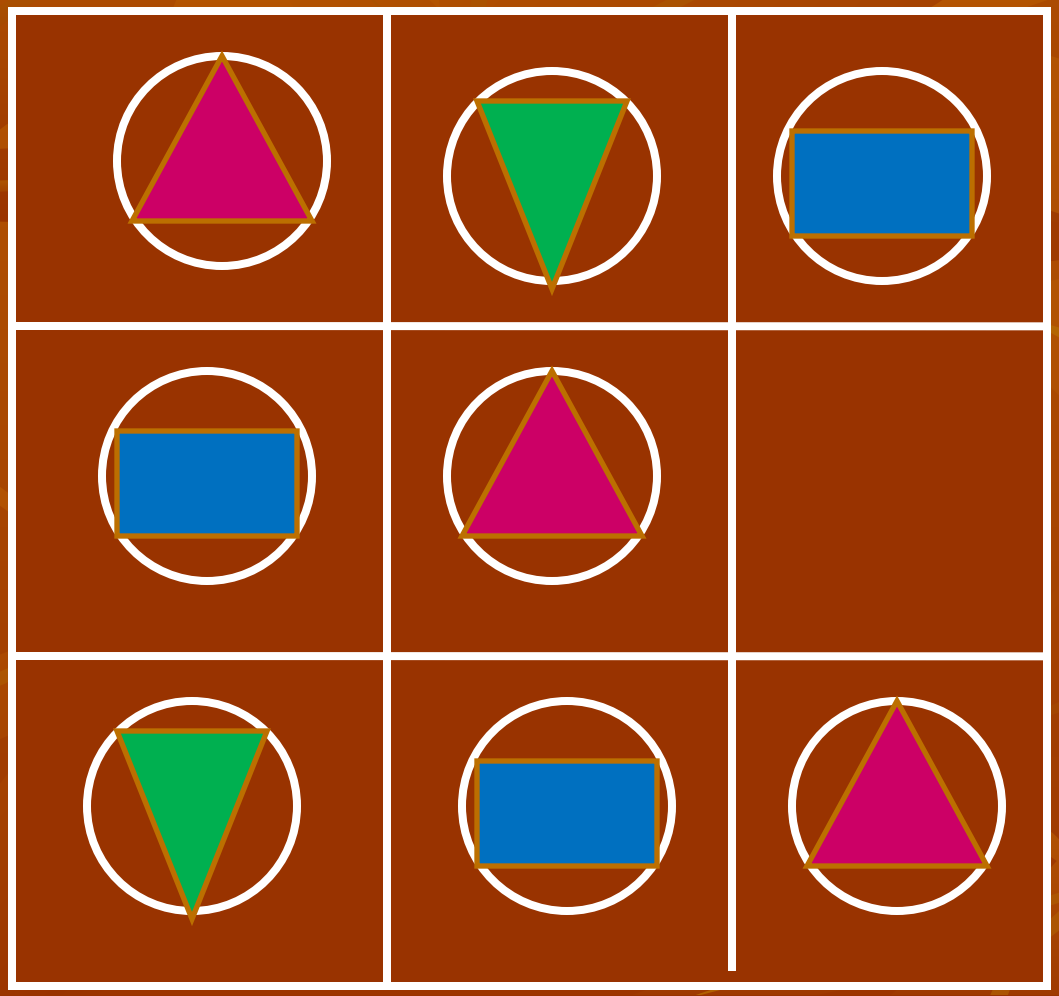

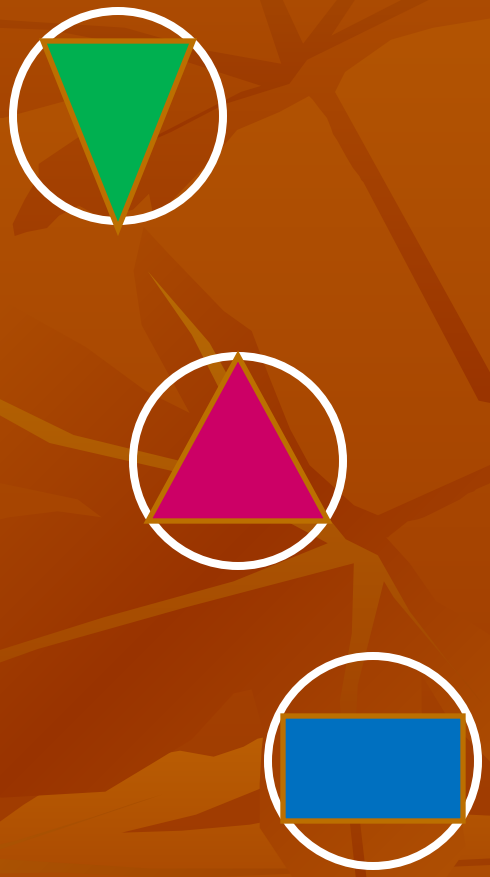

Бу рәсемдә ничә квадрат?

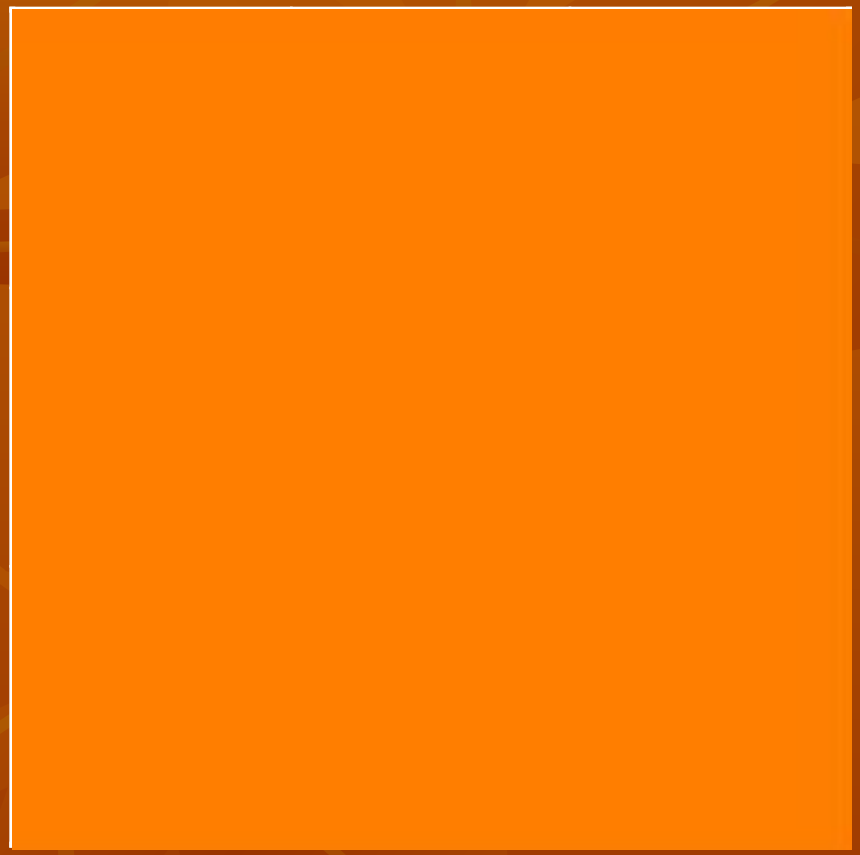

14

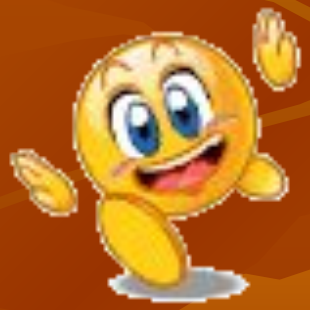

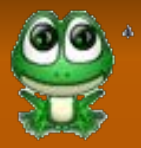

Уйлагыз…

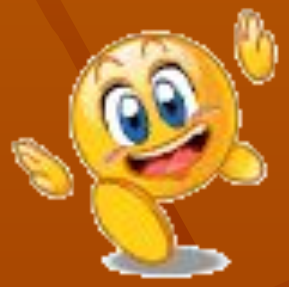

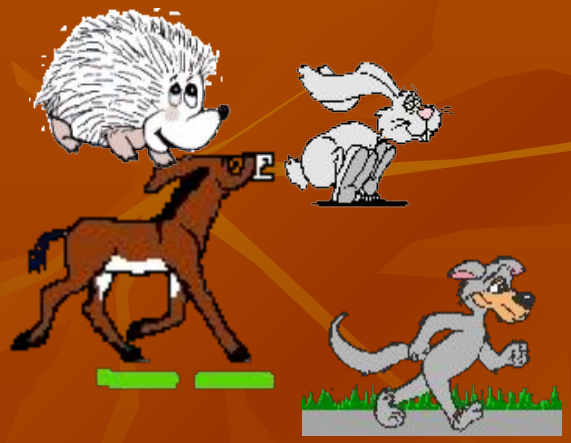

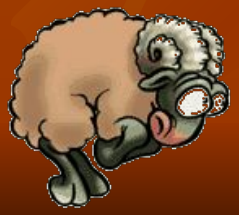

Безнең сыйныфка әкият геройлары килде. Ишәк сарыктан алда, бүре куяннан соңрак, куян алдыннан сарык, керпе бүредән соң килә.

Укучылар ,сезгә дәрес өчен зур рәхмәт!