Урок по математике в 1 классе

Учитель 1 класса

Сергеева Галина Михайловна

МБОУ «Средняя общеобразовательная школа №37 с углубленным изучением отдельных предметов»

города Чебоксары Чувашской Республики

2012 г.

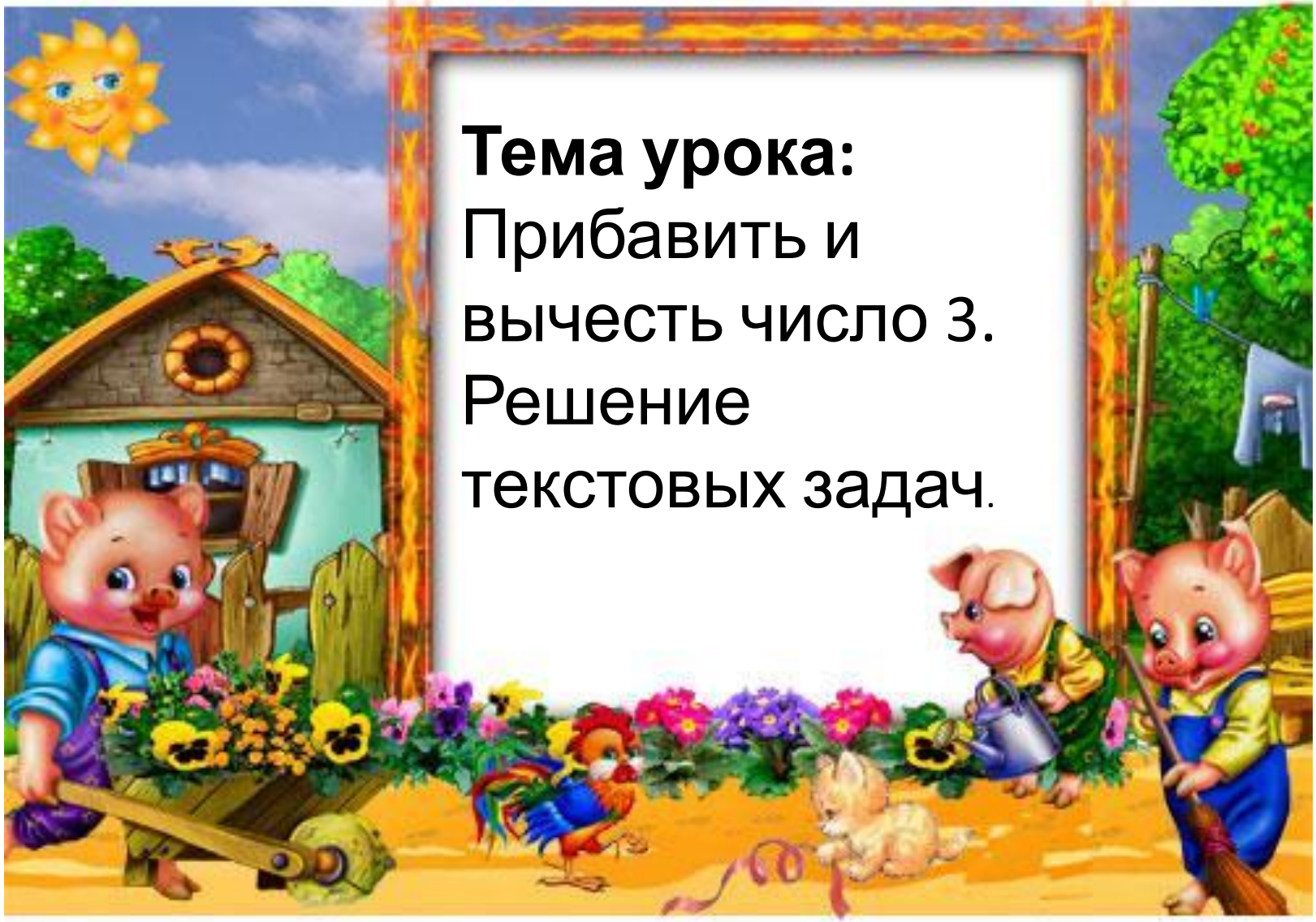

Тема урока:
Прибавить и вычесть число 3. Решение текстовых задач.

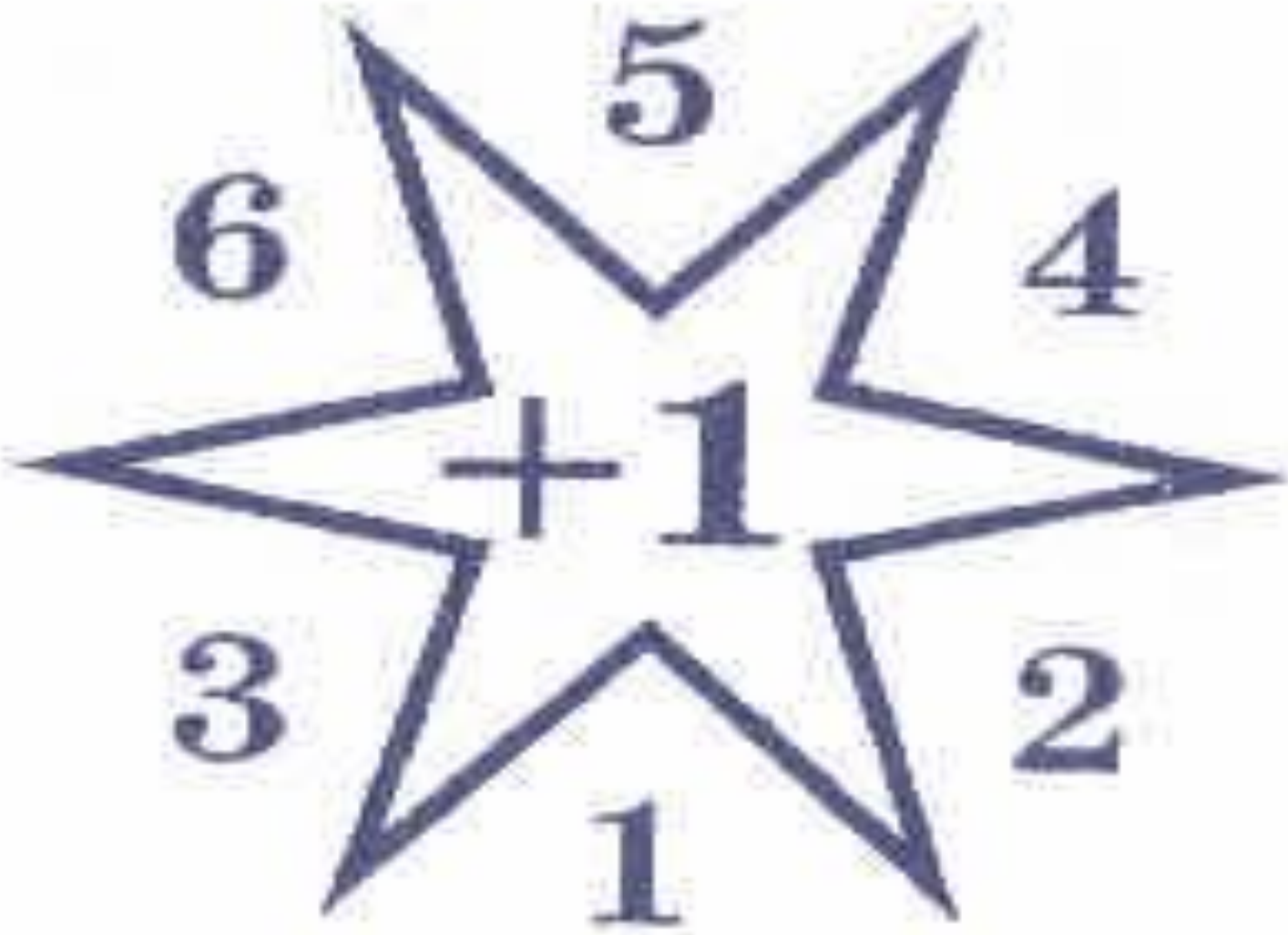
5
6
4
+1
3
2
1

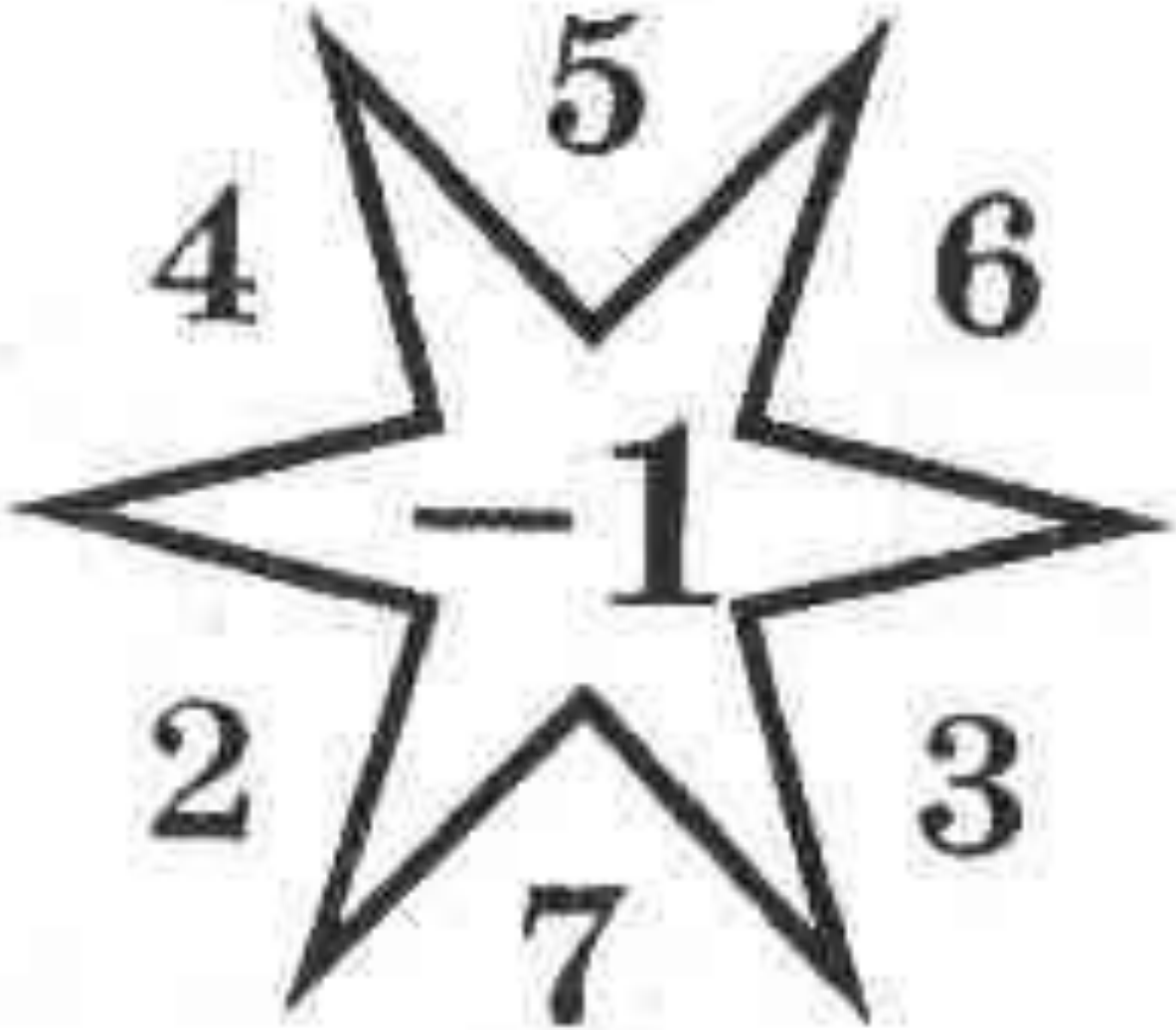
5
4
6
1
2
3
7

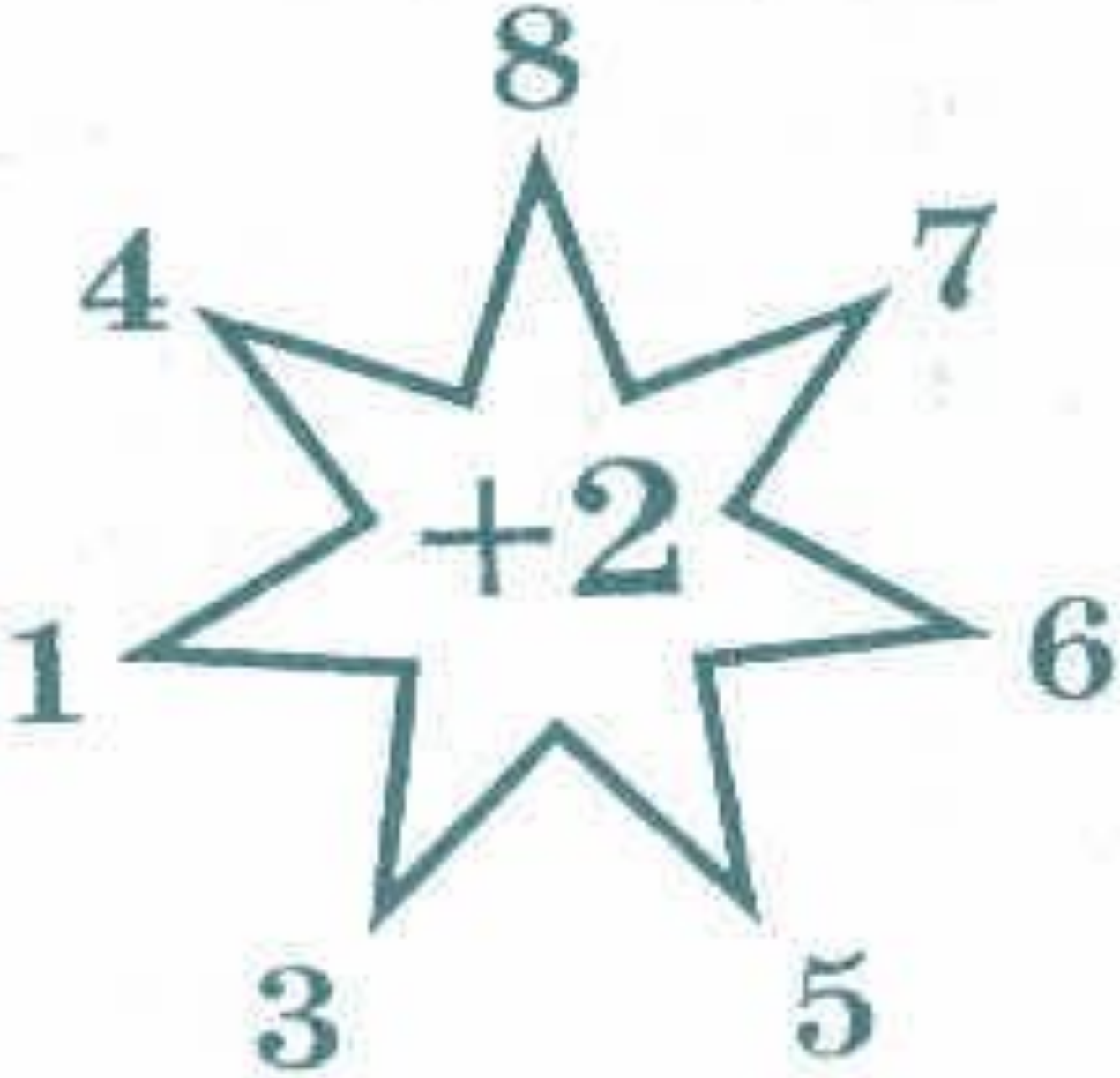
8
4
7
+2
1
6
3
5

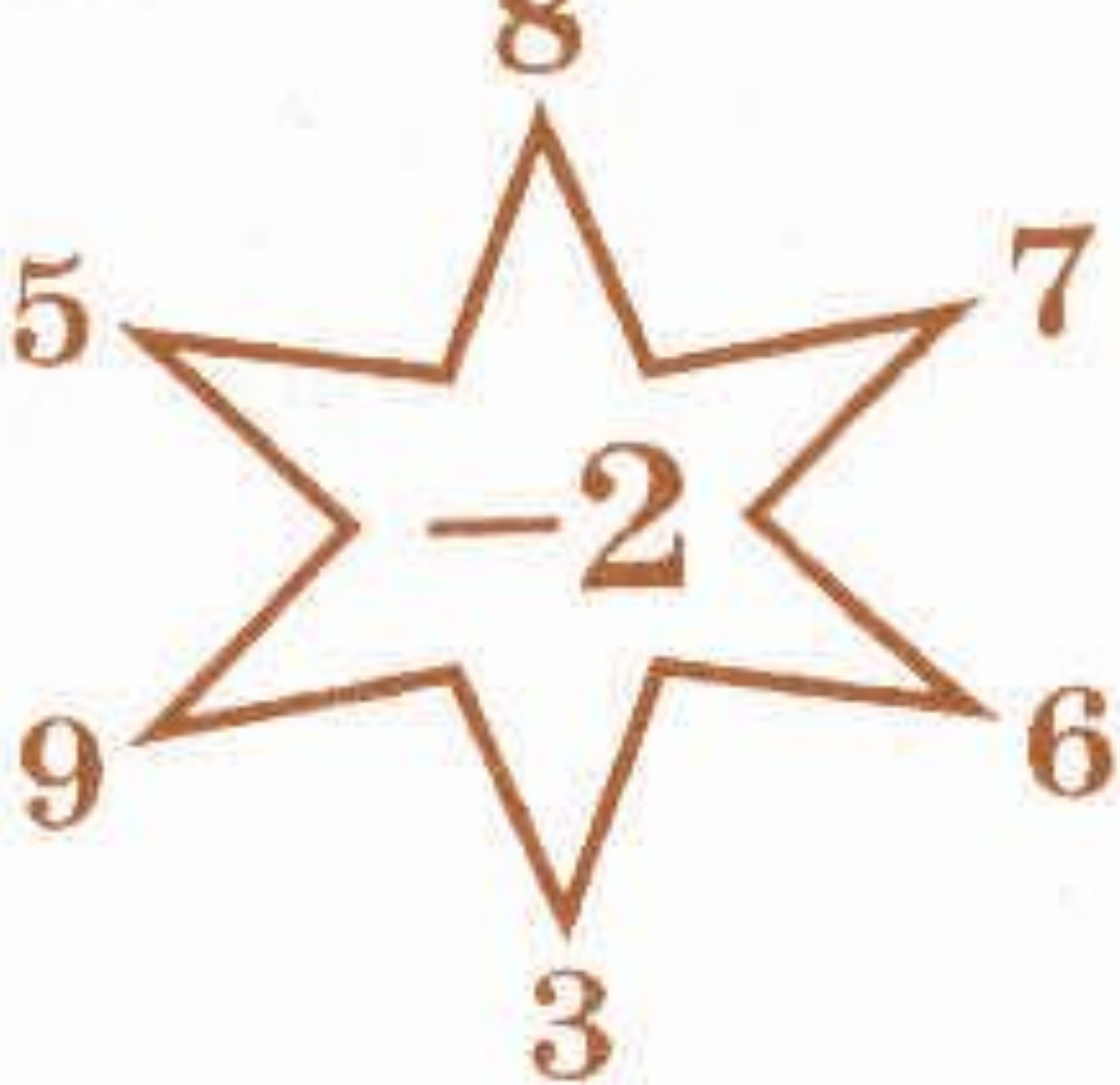
8
5
7
−2
9
6
3

3

2

1

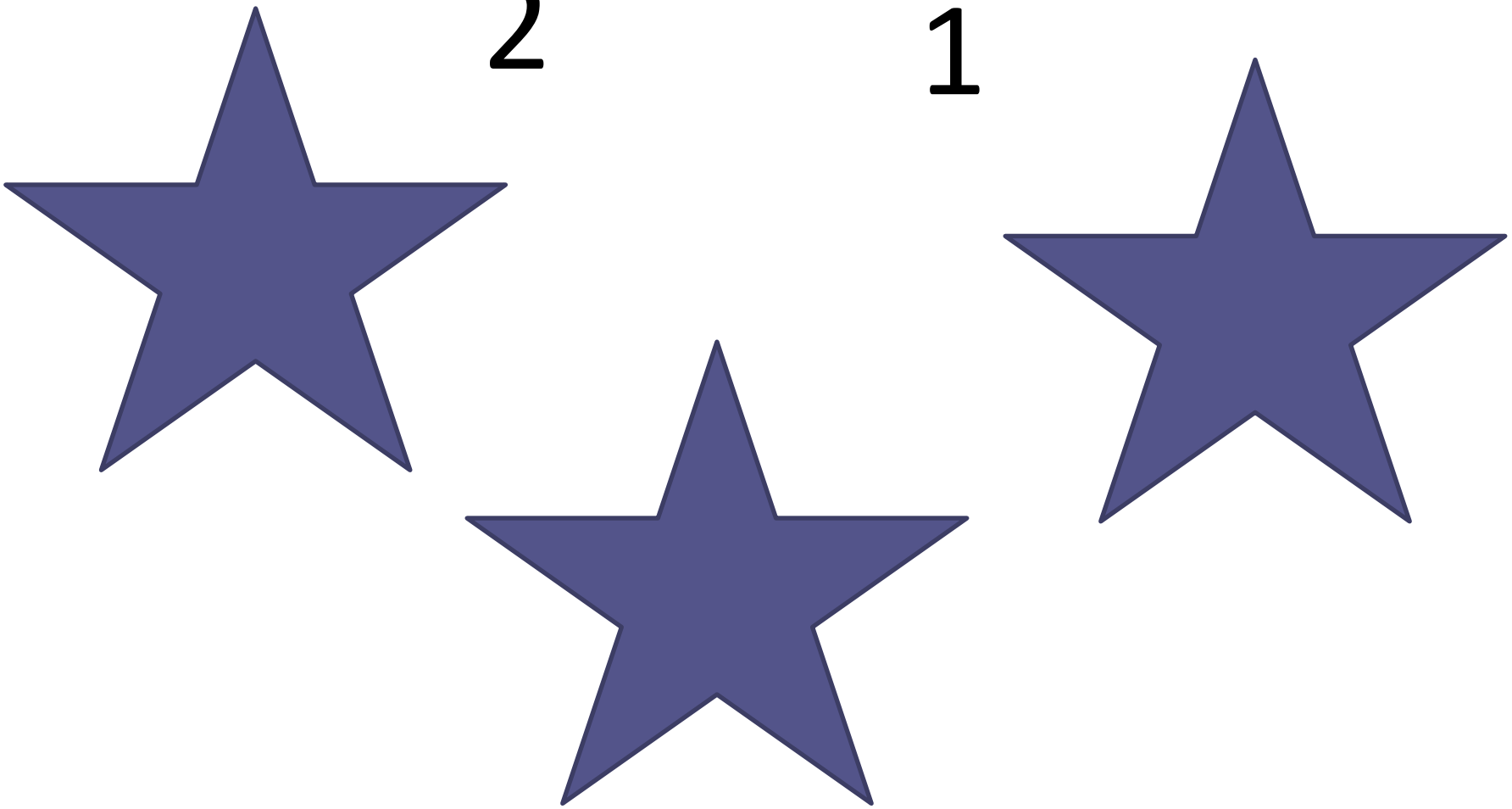

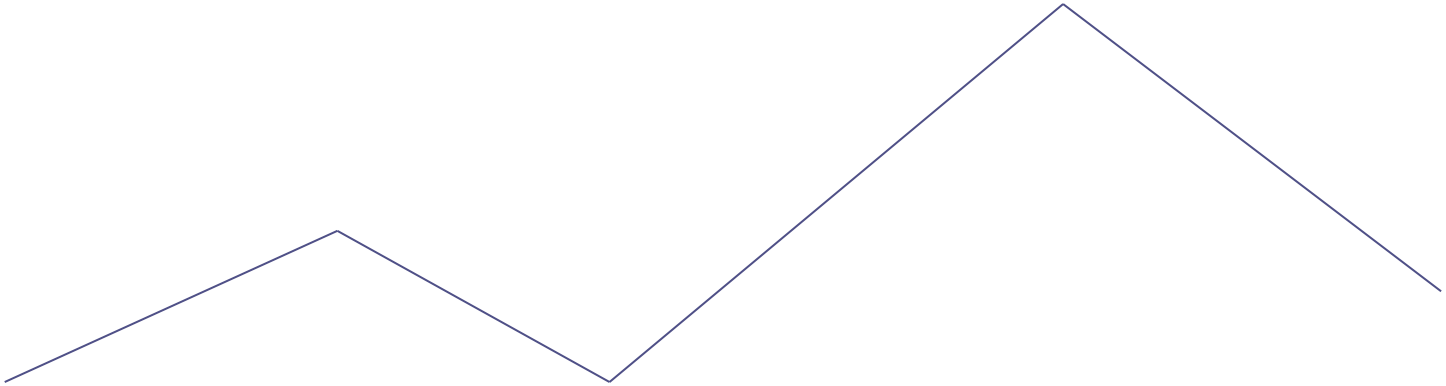

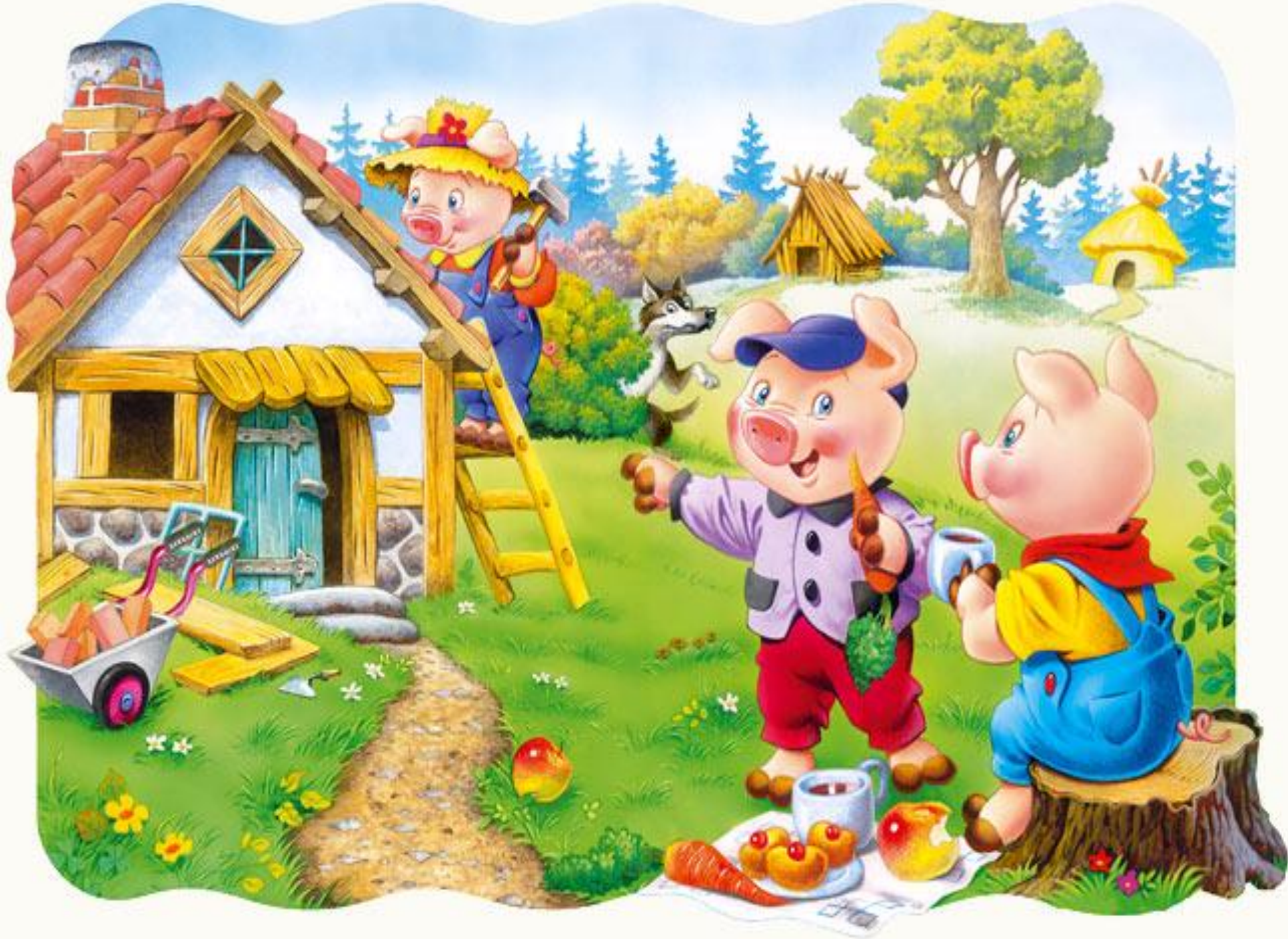

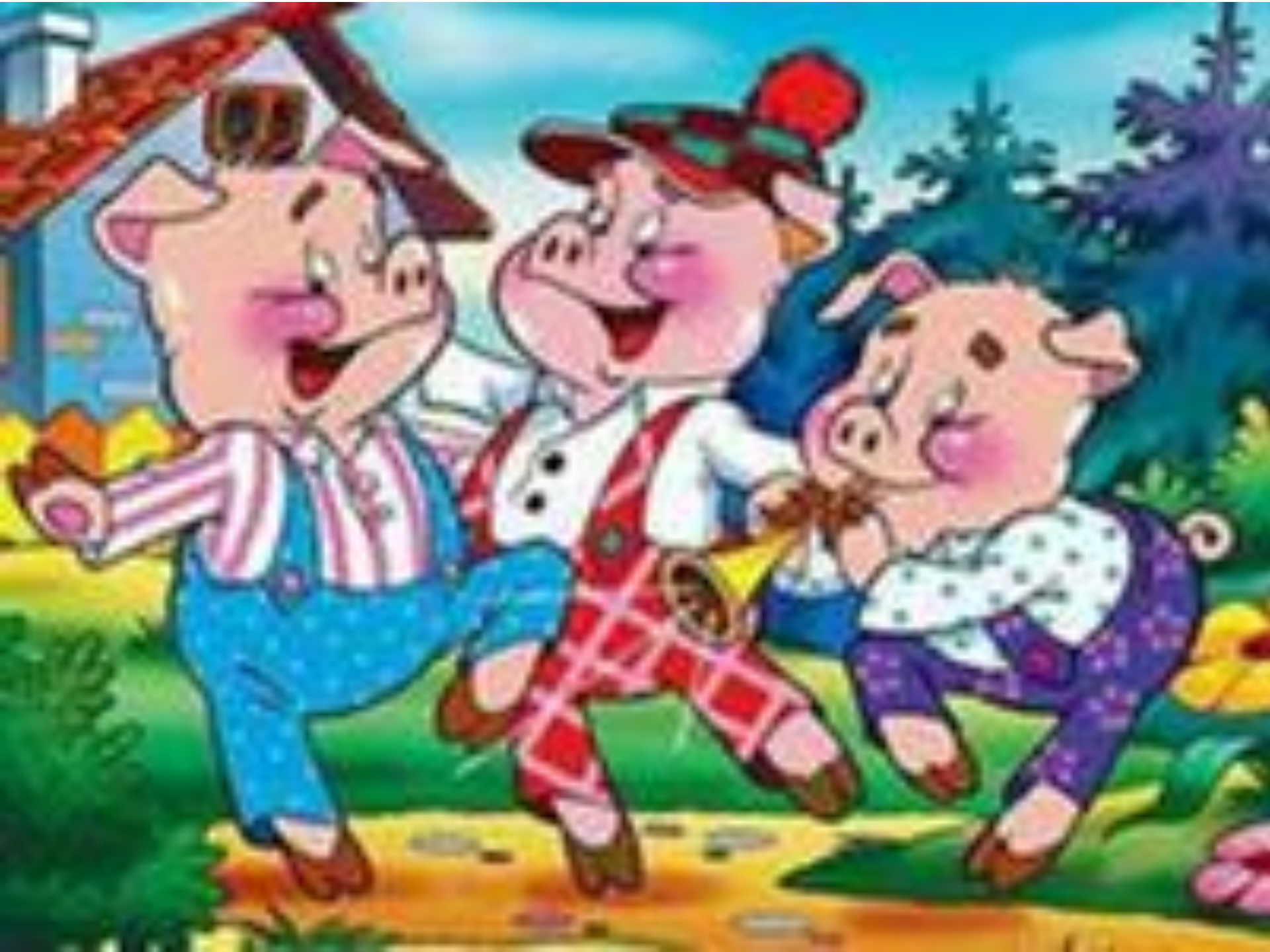

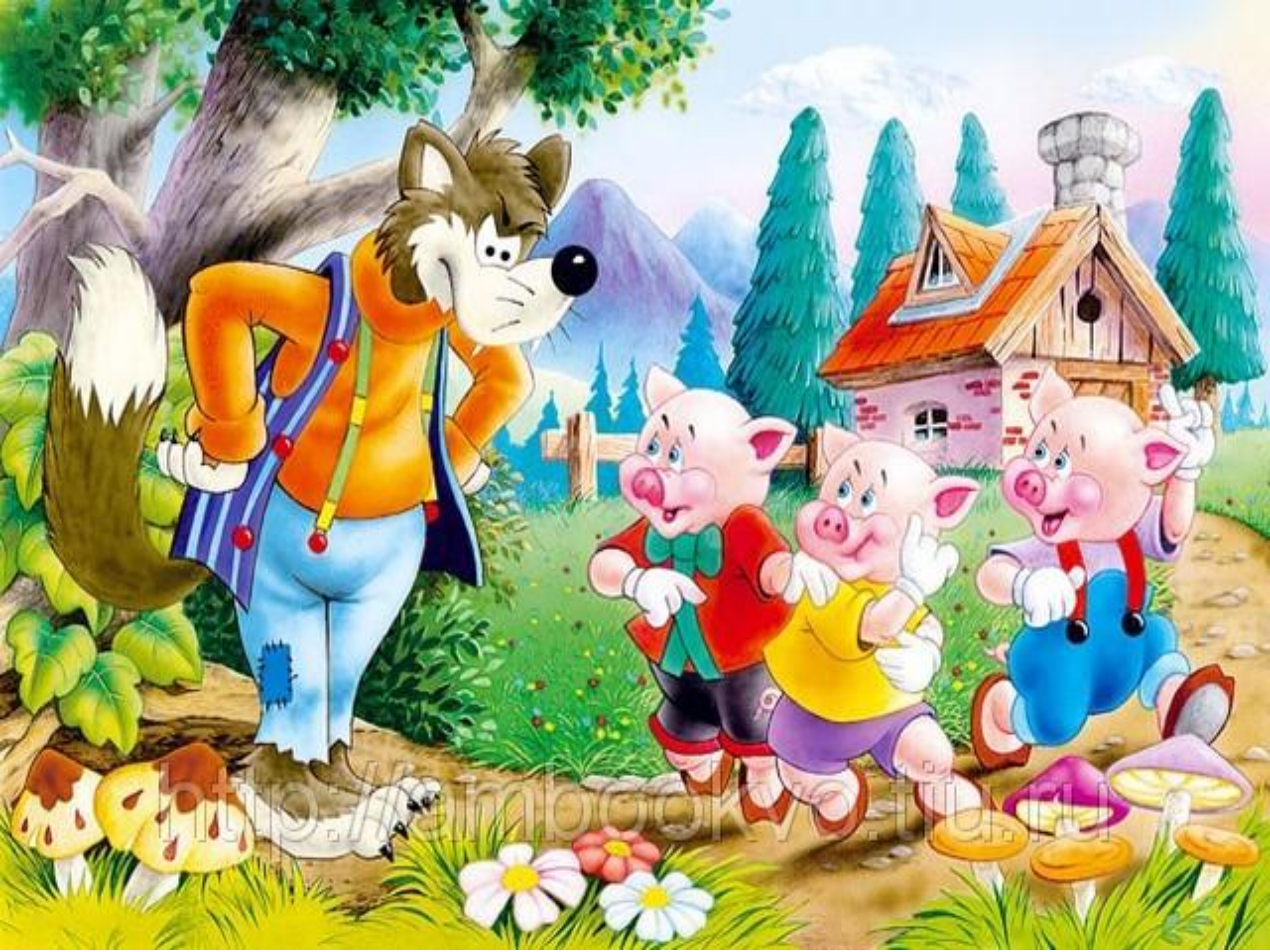
http://aimbookvo.tut.ru

$1+2+1=4$

$1+3=4$

Условие

Вопрос

Решение

Ответ

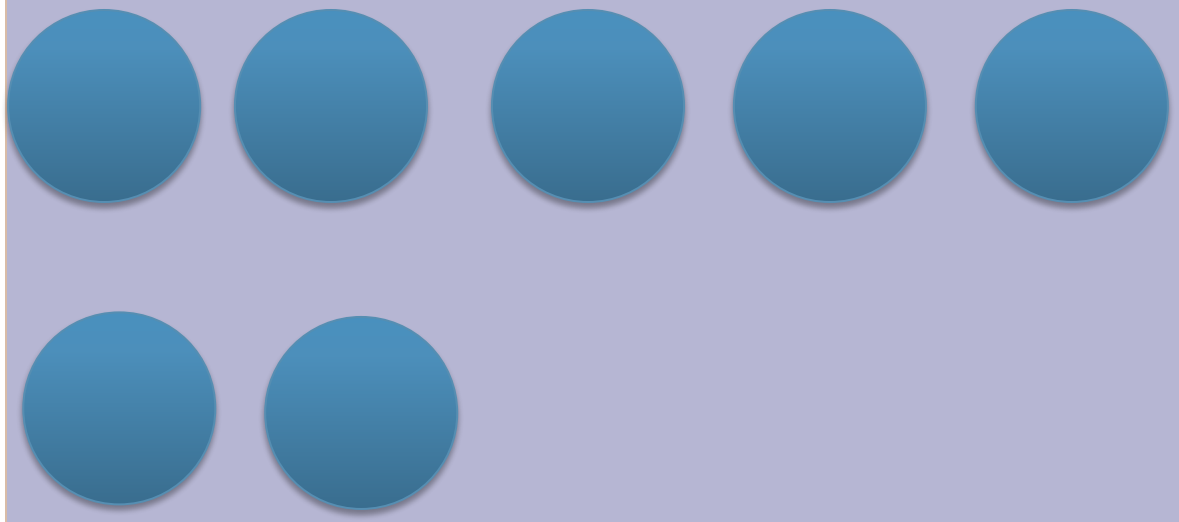

5+2=7

Ответ: 7 ш.

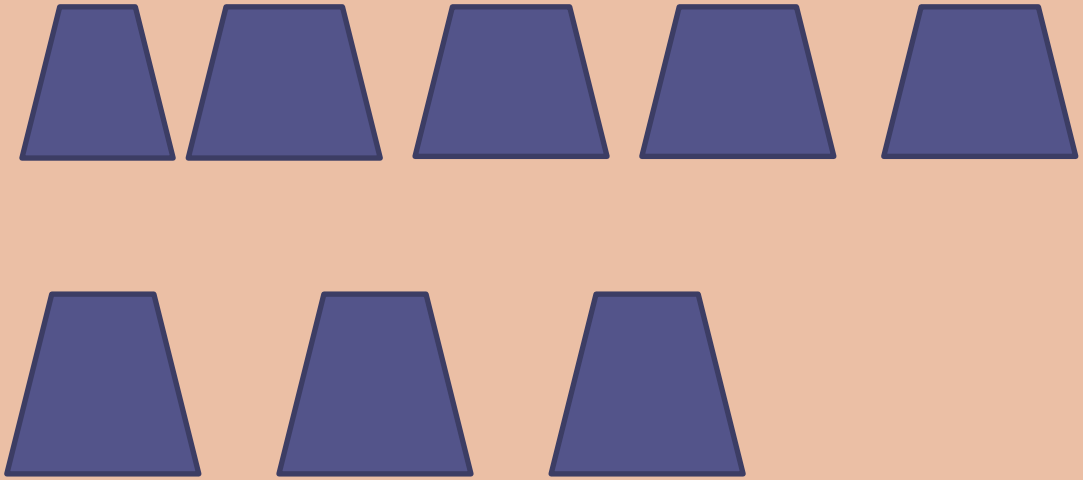

5+3=8

5+2+1=8

Ответ:8 ф.

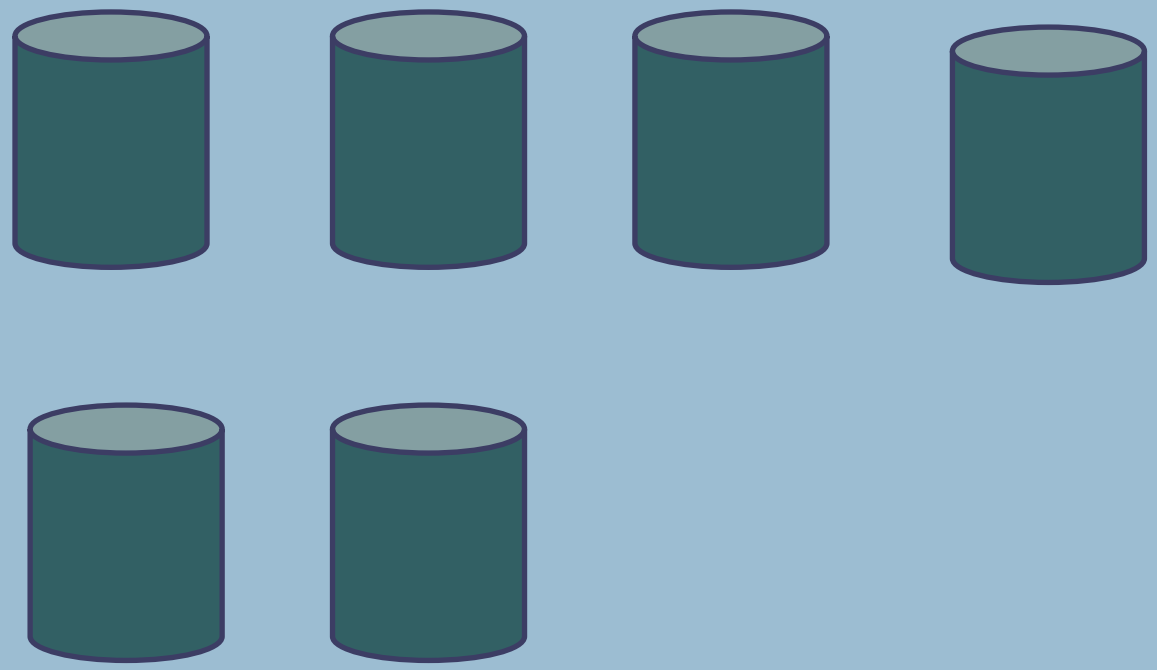

4+2=6

Ответ: 6 х.

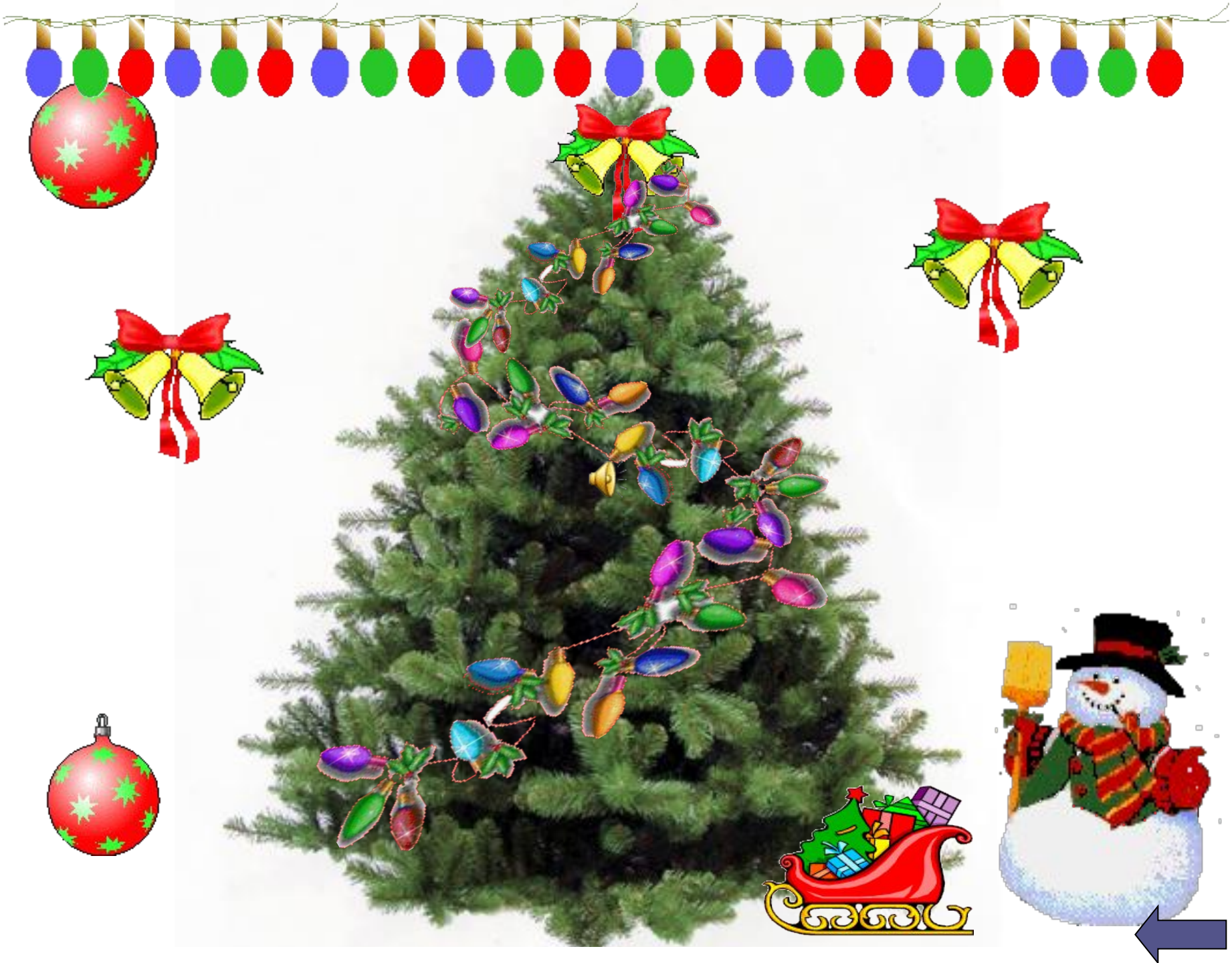

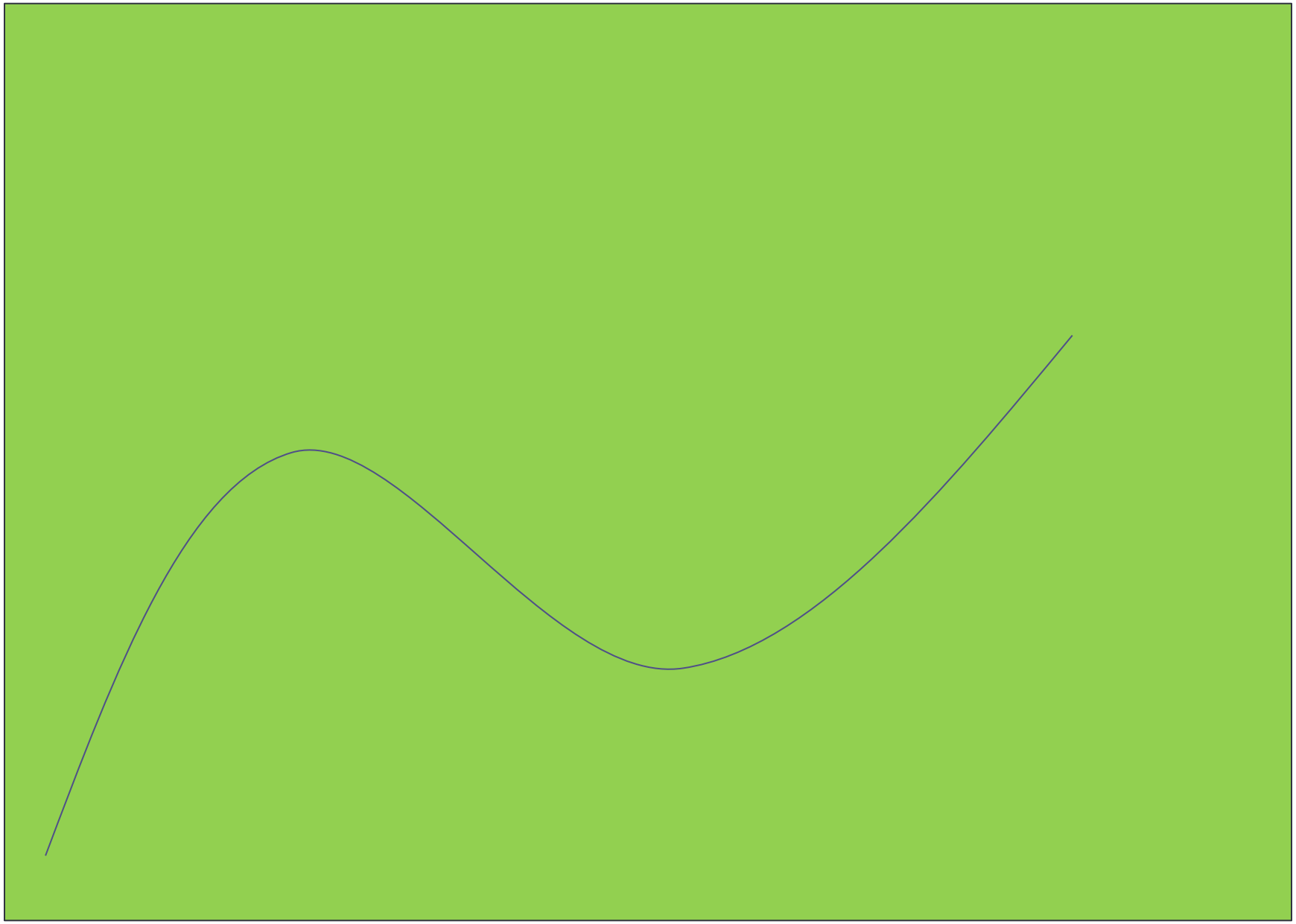

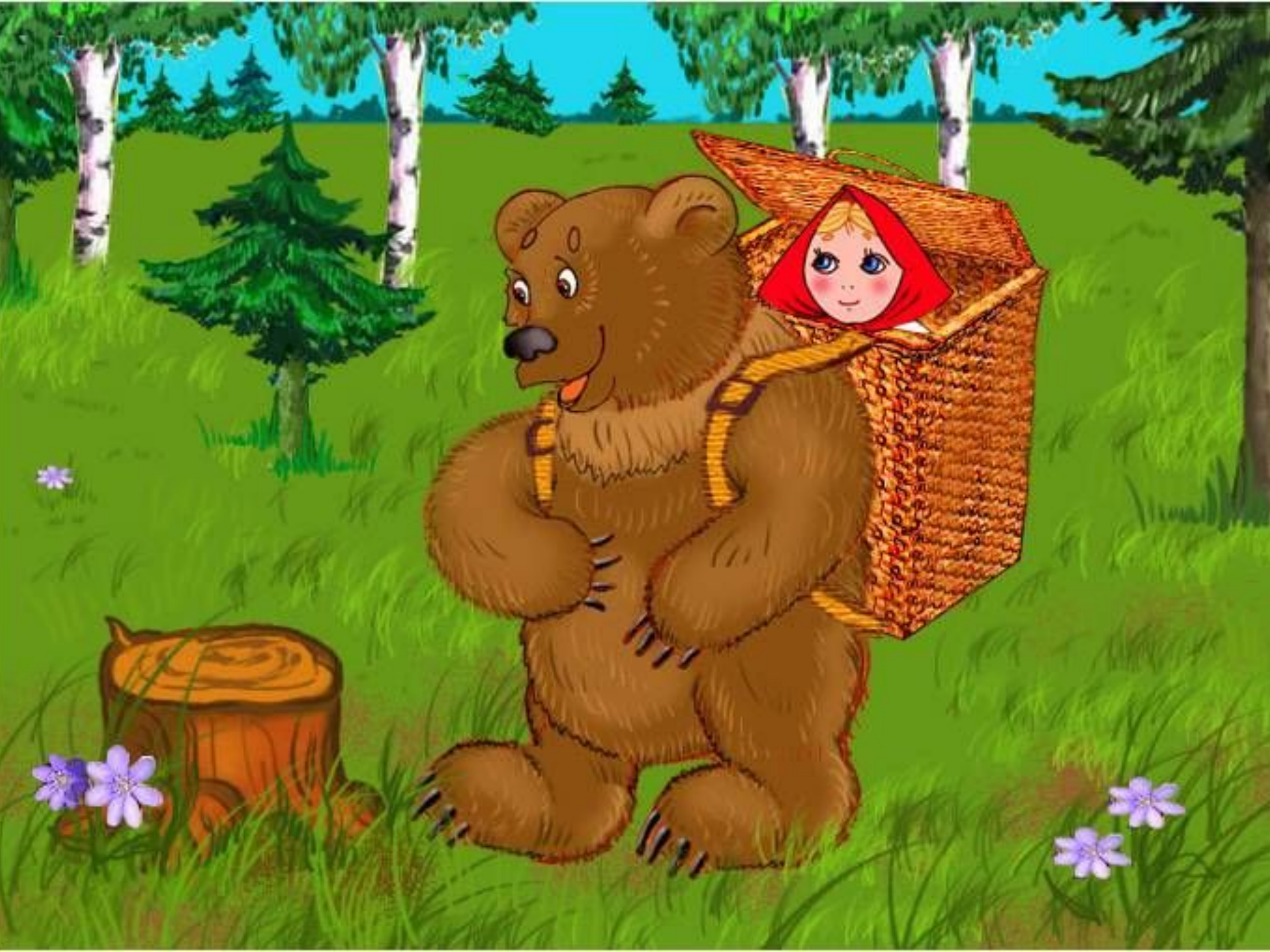

3+3

8-2-1

3-3

4+3

6+2+1

5-3

9-3

6-3

2+3

0+3

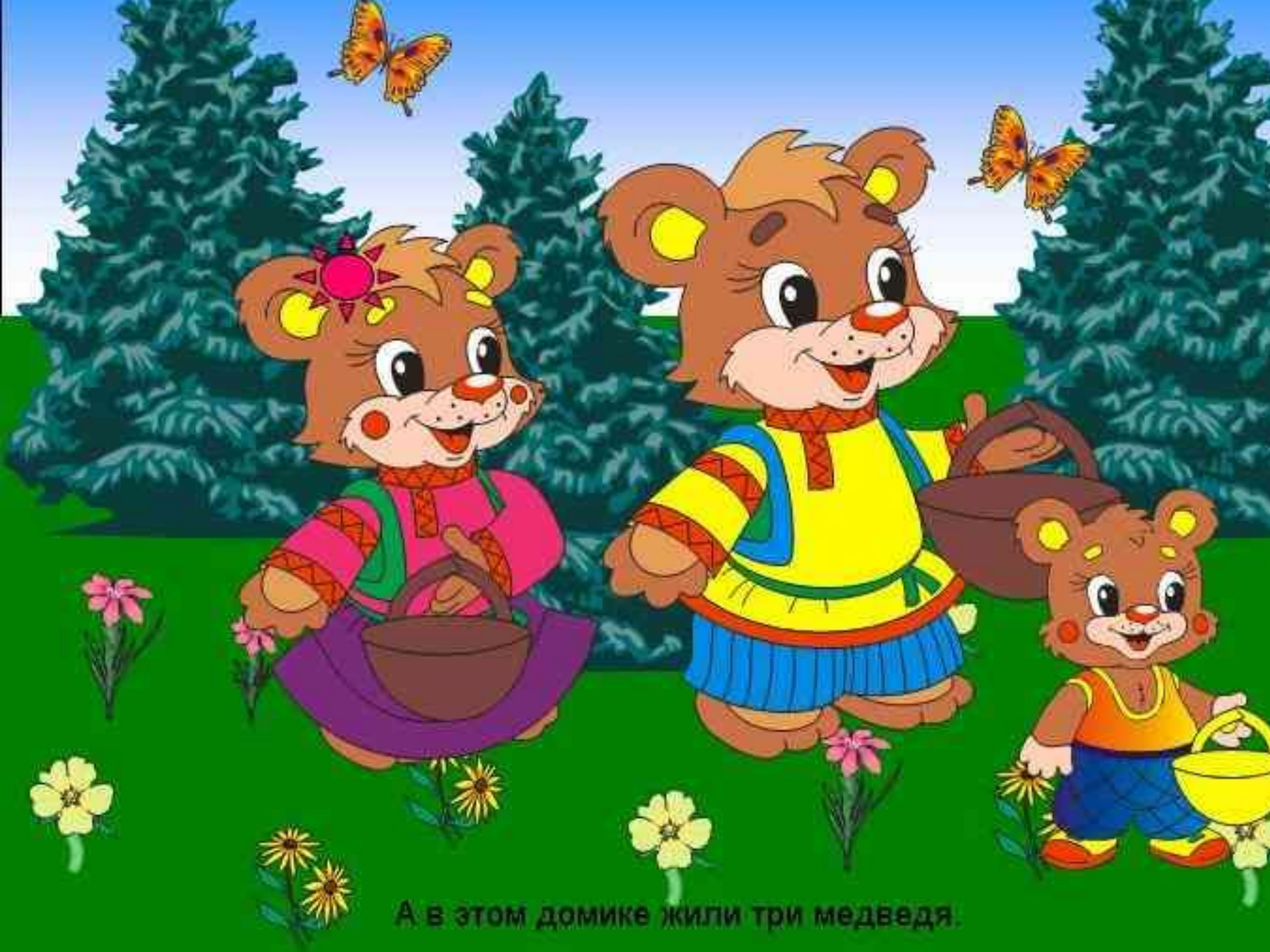

А в этом домике жили три медведя.

Дерево – лист
Волк – заяц
Нора – лиса
Зверь - хищник
Луна - звезды

Дерево-
Волк –
Нора –
Зверь-
Луна-

Дерево – лист
Волк –
Нора –
Зверь -
Луна -

Дерево – лист
Волк – заяц
Нора –
Зверь -
Луна -

Дерево – лист
Волк – заяц
Нора – лиса
Зверь -
Луна -

Дерево – лист
Волк – заяц
Нора – лиса
Зверь - хищник
Луна -

Дерево – лист
Волк – заяц
Нора – лиса
Зверь - хищник
Луна - звезды

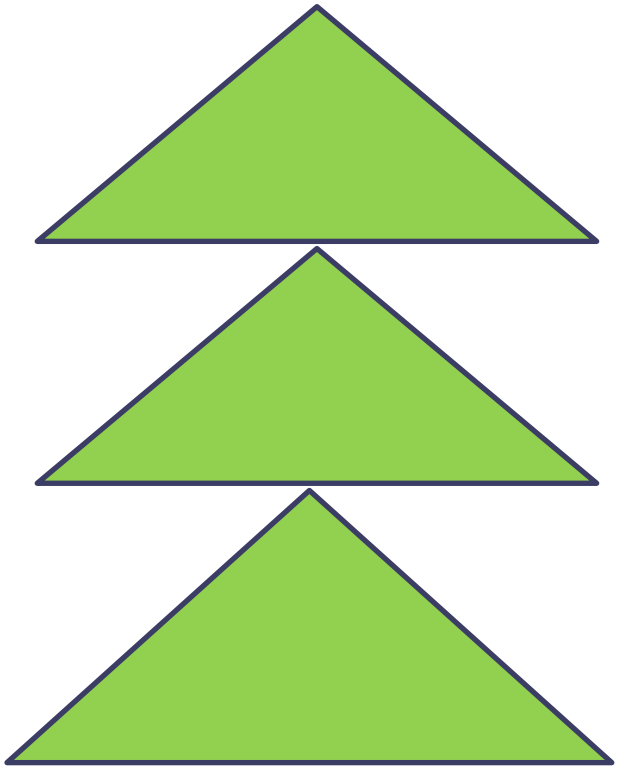

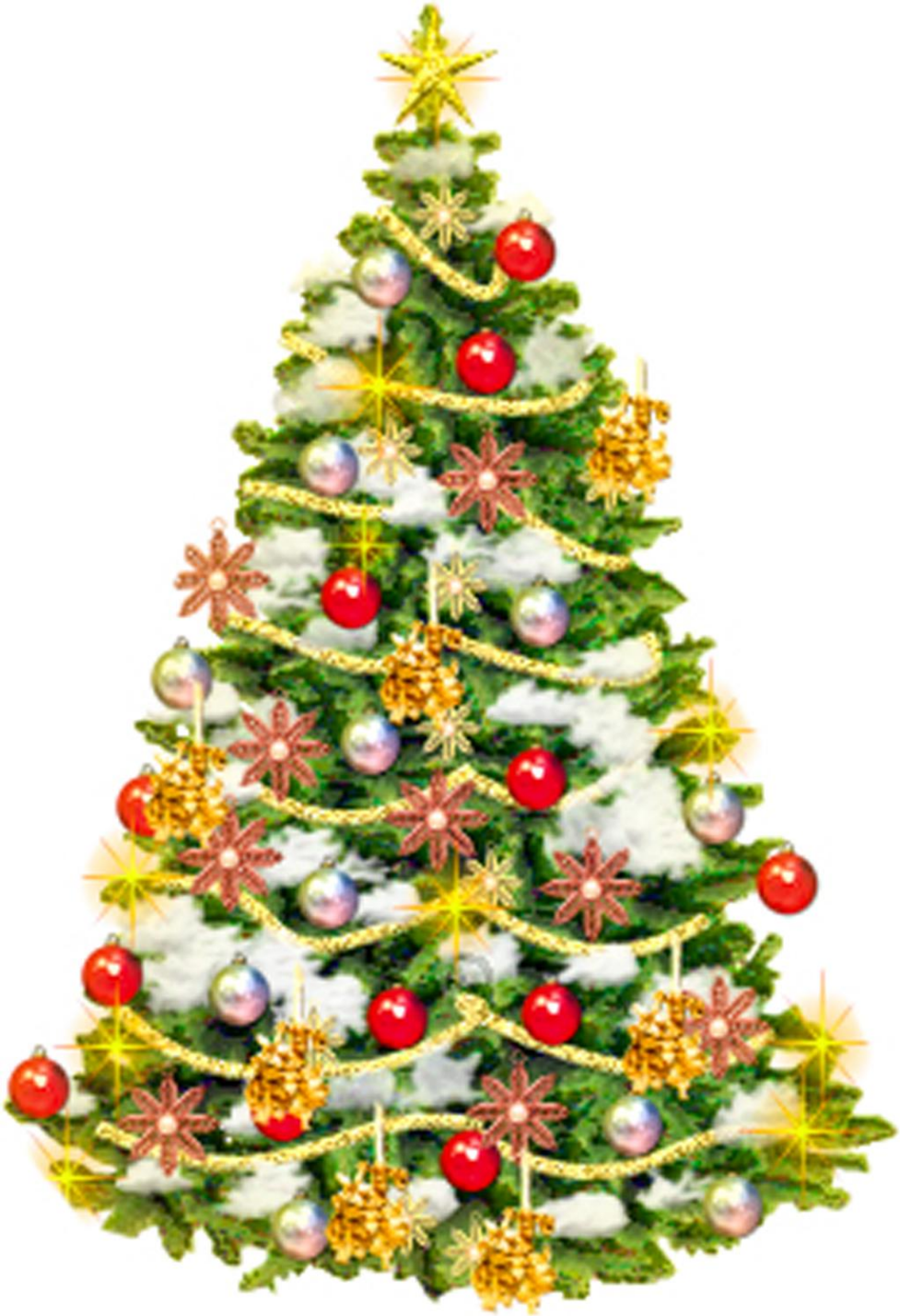

Источники:

- http://www.templeit.net/shablon.php?id=1221&section=22
- http://www.cirota.ru/forum/view.php?subj=22970
- http://www.xrest.ru/original/760841/
- http://all-toy.ru/vnal_kat/pazl_detskie.html
- http://bobrolet.ru/2010/12/3091-novogodnie-elki/
- http://zm228fbi-futbolka.ru/kukla-masha-iz-multfilma-masha-i-medved.html
- http://papa-vlad.narod.ru/photo/skazki-i-igry/Masha-i-medvedi.files/909-A-v-etom-domike-zhili-tri-medvedja.html