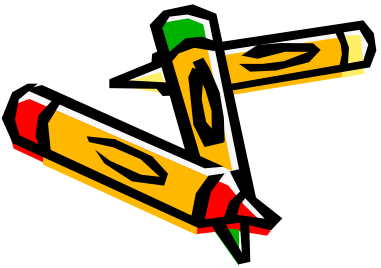

чистописание

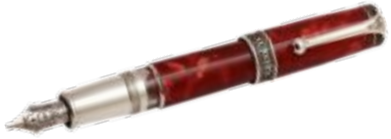

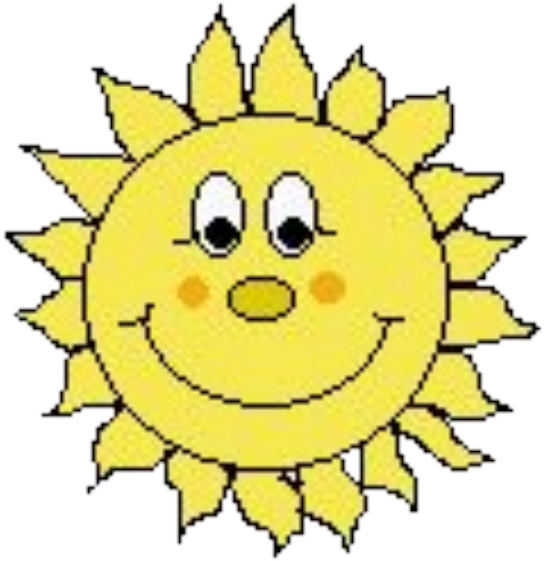

Математическая разминка

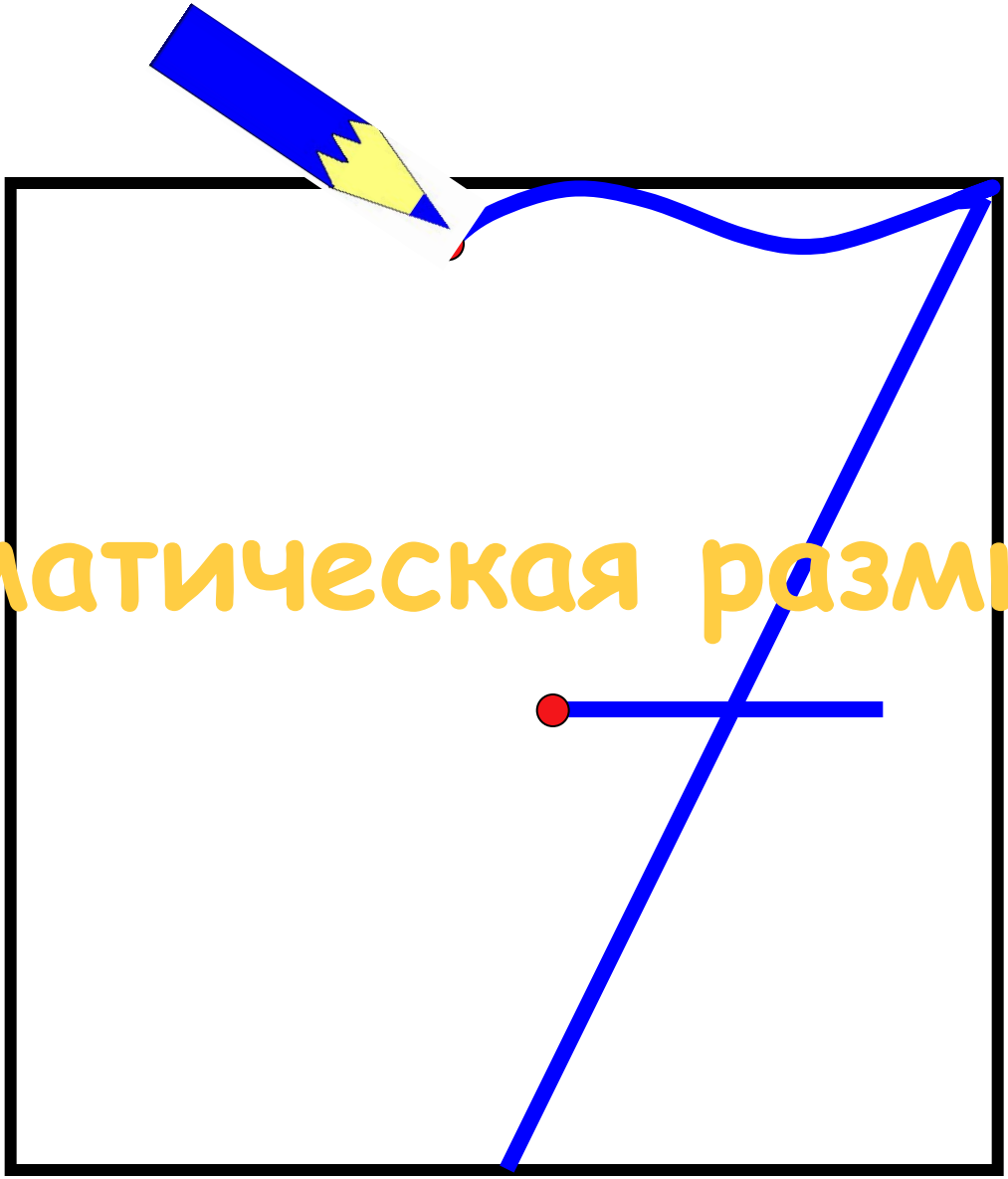

16, 20, 18, 17, 12

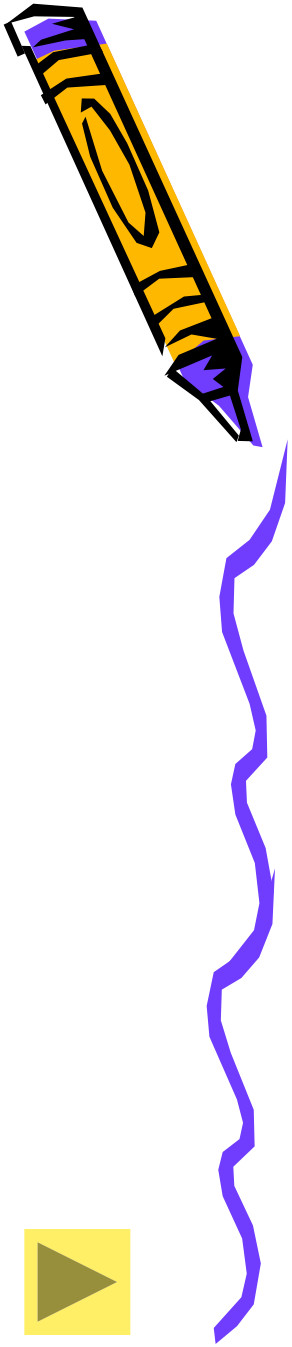

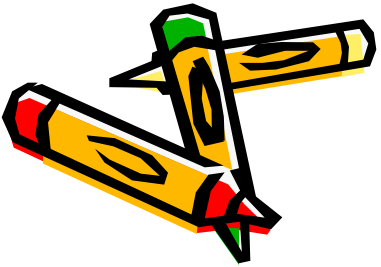

Найди лишнюю меру длины

1 см

9 см

2 дм

4 см

8 см

Д Е Ц И М Е Т Р

ДМ

1 ДМ = 10 СМ

Работа в парах

7 дм

парта

5 дм

Работа в парах

ШИРИНА ОБЪЕКТОВ:

- ШКАФ – 8 дм
- СТЕЛЛАЖ – 4 дм
- СТОЛ – 6 дм
- КАФЕЛЬ – 8дм

Работа по учебнику

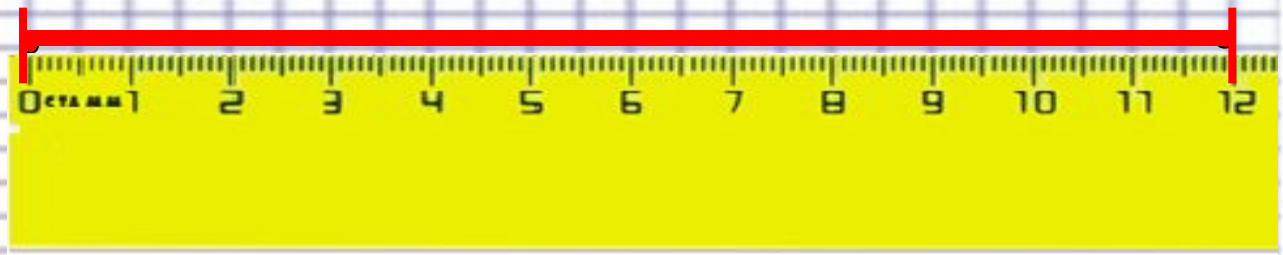

с.51 № 2

12 см

1 2 см = 1 дм 2 см

12 см

17см = 1дм 7см

19см = 1дм 9см

13см = 1дм 3см

2 дм + ? дм = 5дм

4 дм + ? дм = 7дм

8 дм - ? дм = 7дм

3 дм . < . 9 дм

1 дм . = . 10 см

6 дм . > . 4 дм

Самостоятельная работа

Учебник –

с. 51 № 3, 5

Я

- узнал

- научился

-могу похвалить себя за…

- могу похвалить другого человека за…

Спасибо за урок !