Карнавал геометрических фигур

Шаймуллина Зиля Василовна
учитель начальных классов
МБОУ «Школа№161»
Советского р-на, г.Казани

Кроссворд

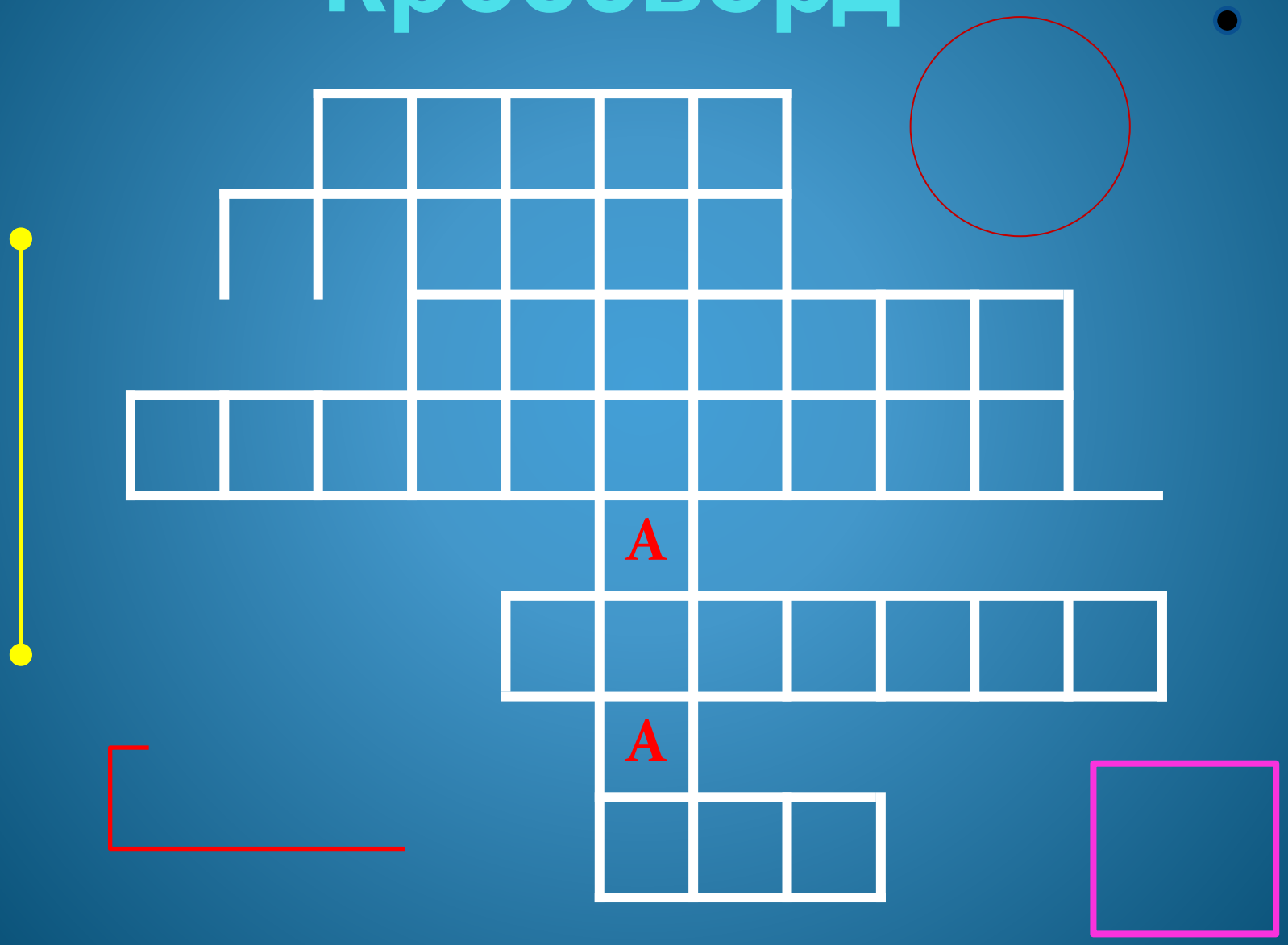

СТРАНА ГЕОМЕТРИИ

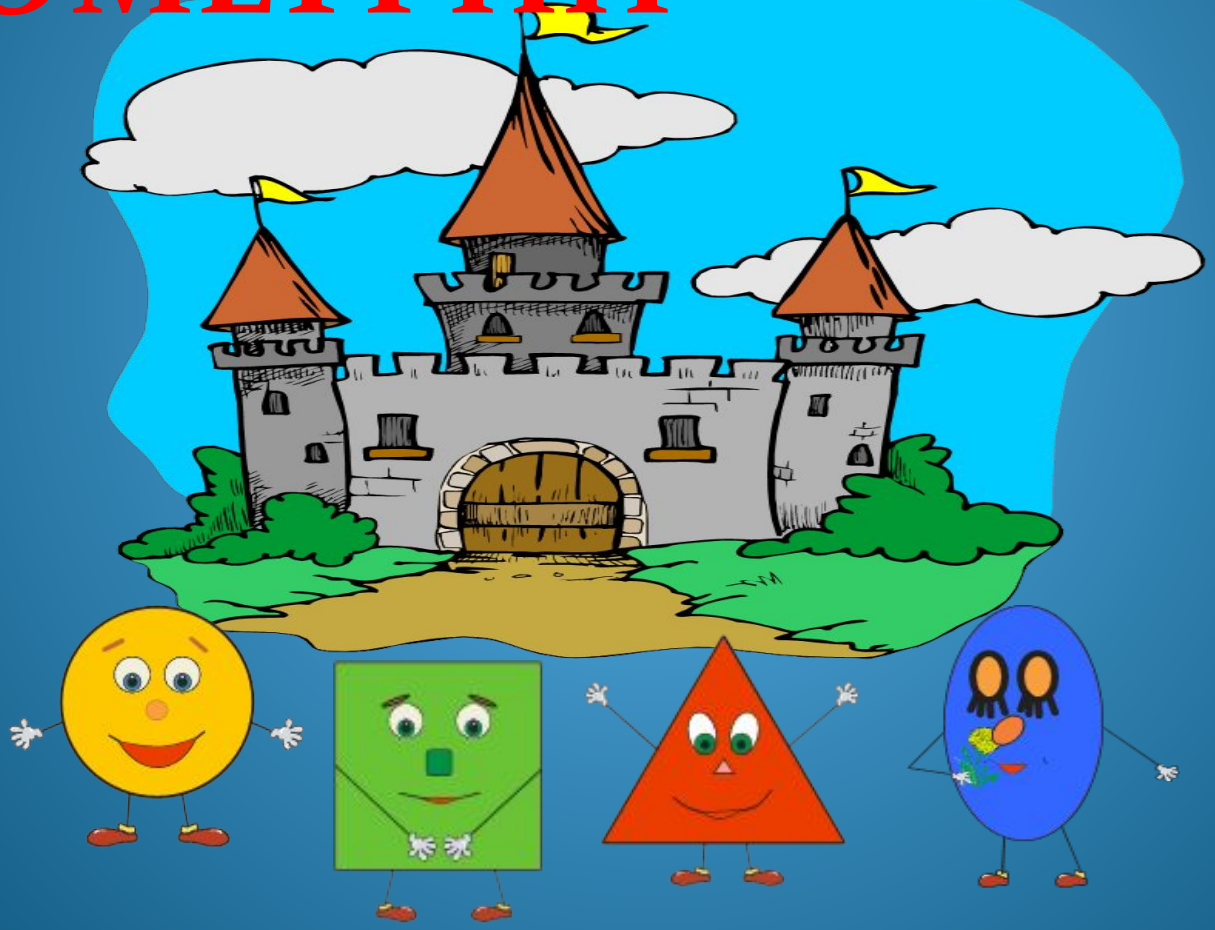

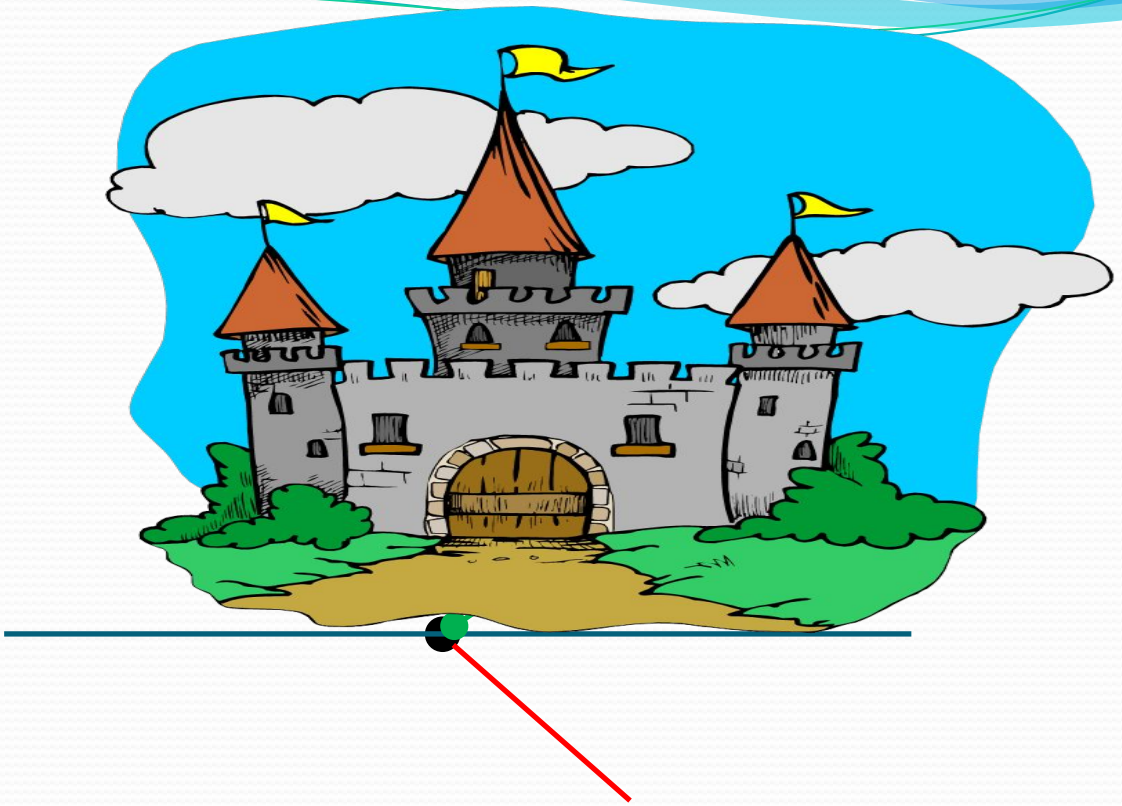

Сколько треугольников и четырехугольников?

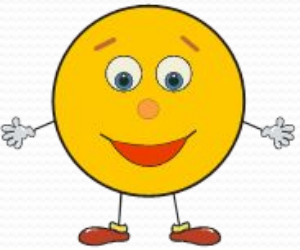

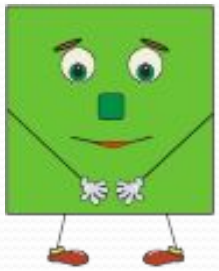

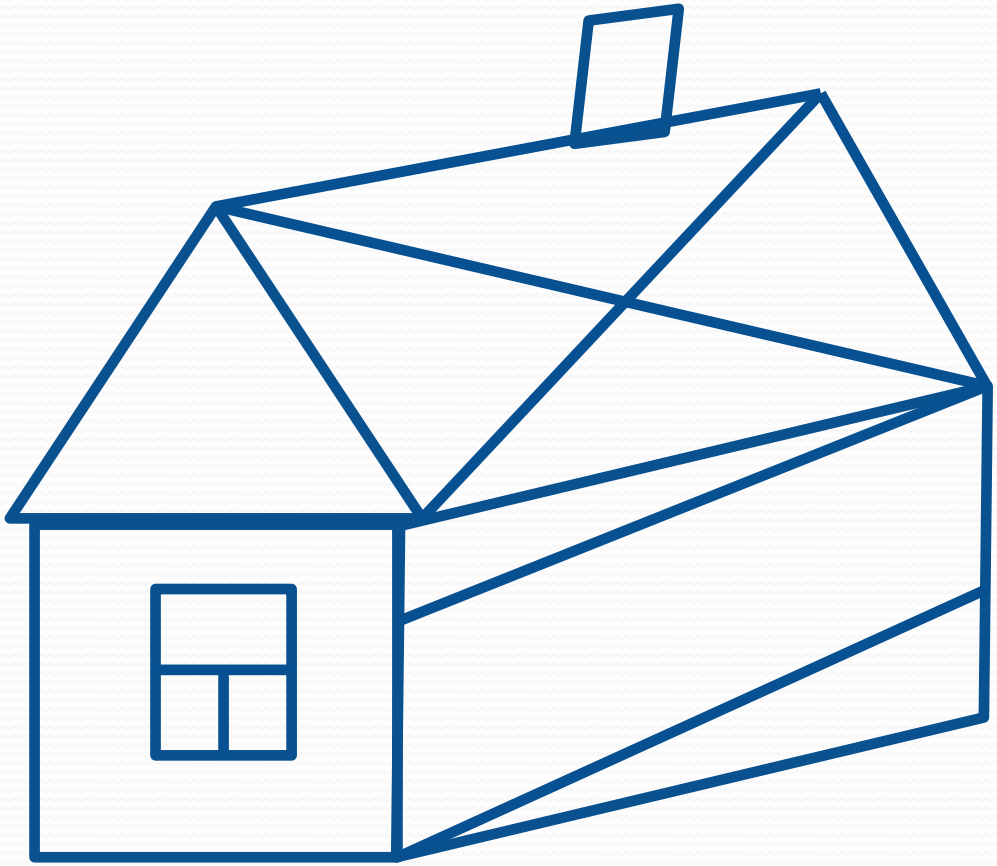

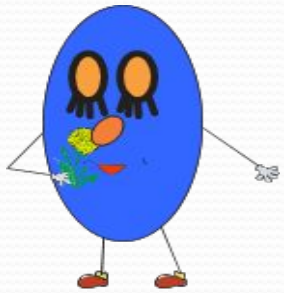

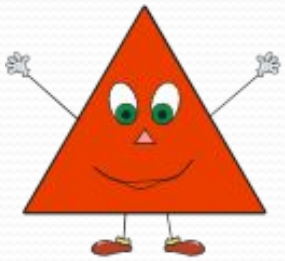

Где чей домик?

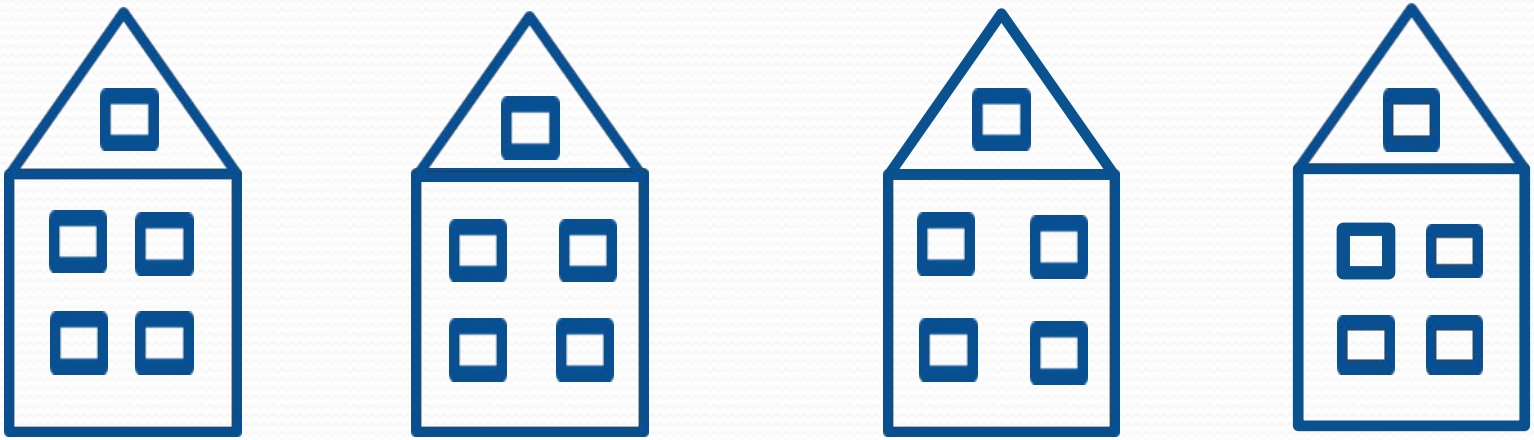

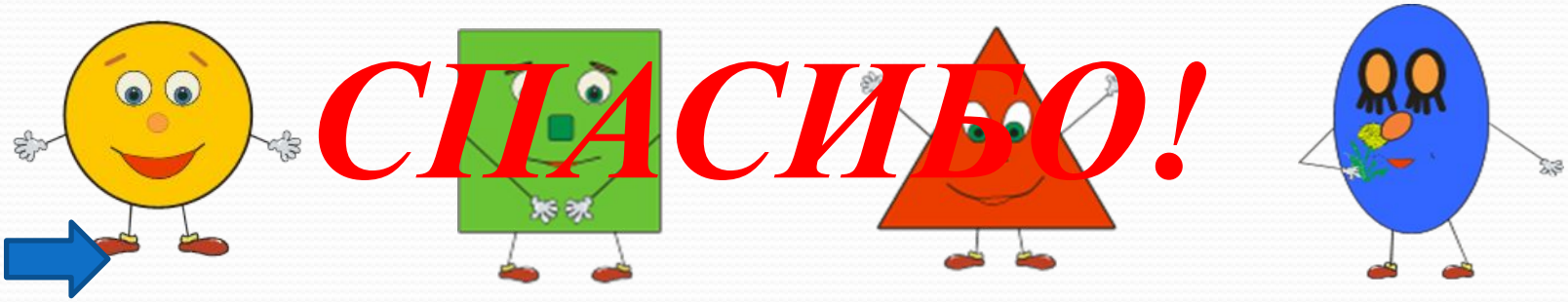

СПАСИБО!

Расположи ответы в порядке возрастания

15-8= (В)

9+9= (А)

5+14= (Л)

18-13= (О)

Расставьте четные числа в порядке возрастания

15,	8,	16,	10,	7,	19,	4,	12,	13,	2,	1,	20
(У)	(А)	(А)	(Д)	(П)	(Ч)	(В)	(Р)	(Ф)	(К)	(Ж)	(Т)

Расположи ответы в порядке убывания

12-5= (Г)

9+8= (Р)

7+11= (К)

20-10= (У)

Расставьте нечетные числа в порядке убывания

3, 10, 19, 1, 5, 2, 9 , 21, 11, 7, 4, 17, 13, 12, 15, 18

(И)(Ф)(Р)(К)(Н)(Ц)(Л)(Т) (О)(Ь)(С)(Е) (Г) (З) (У)(Ж)

ФИЗКУЛЬТМИНУТКА ДЛЯ ГЛАЗ

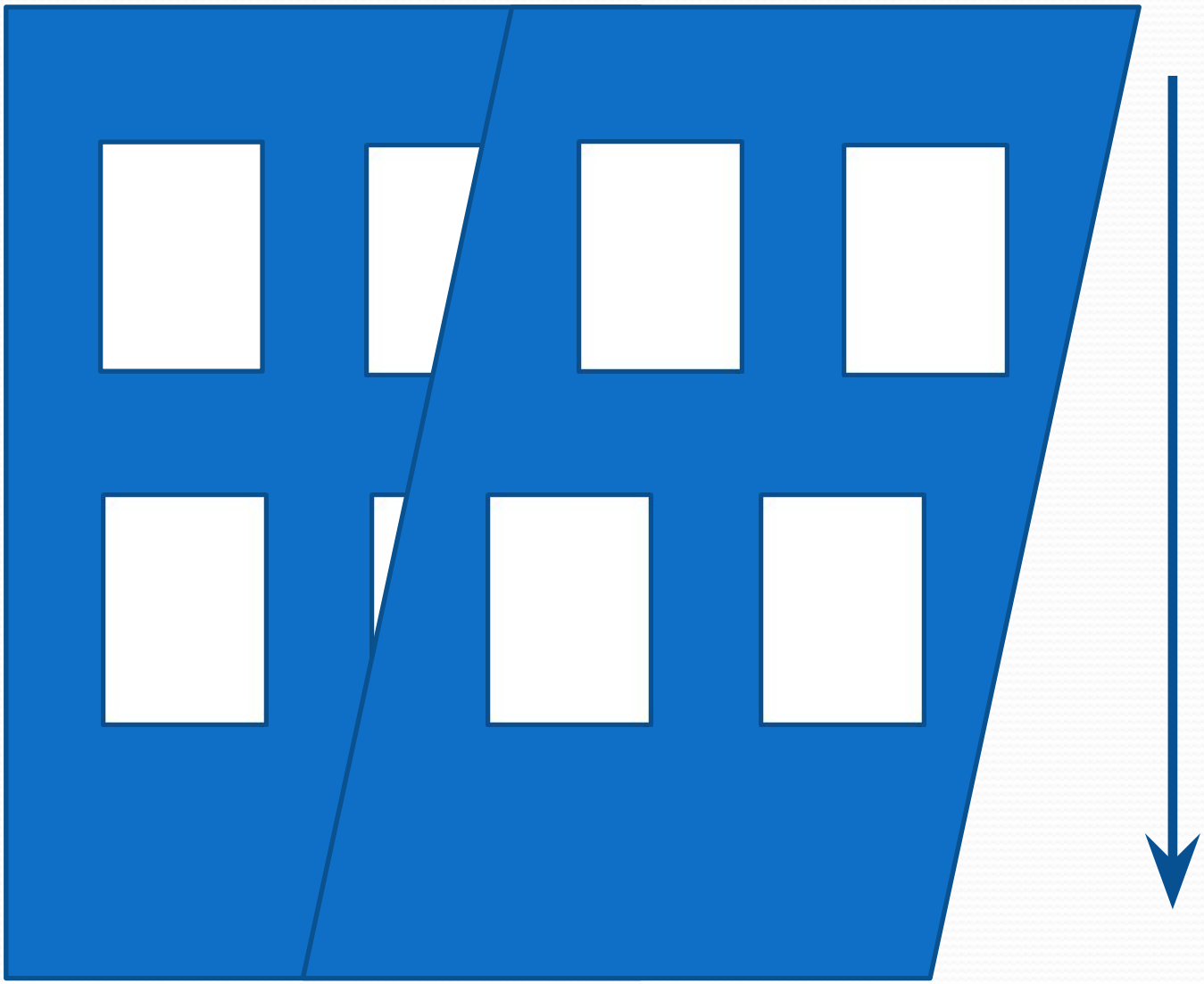

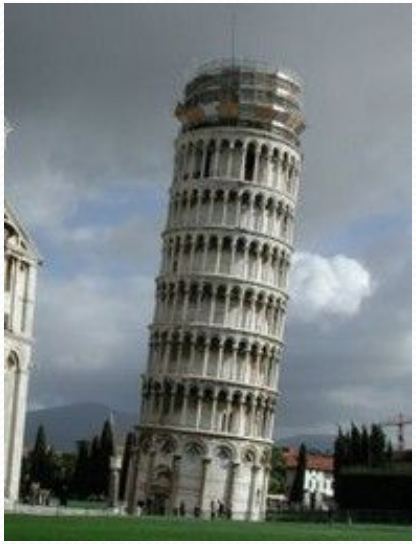

Пизанская башня-

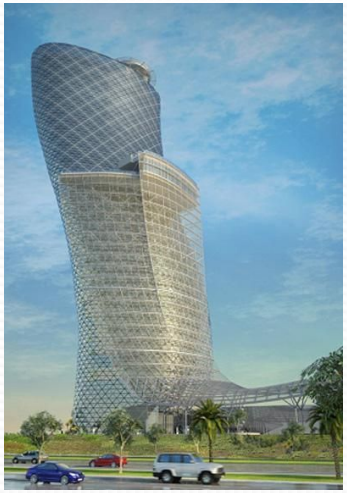

падающее чудо света

«Столичные врата» -новая Пизанская башня в Абу-Даби

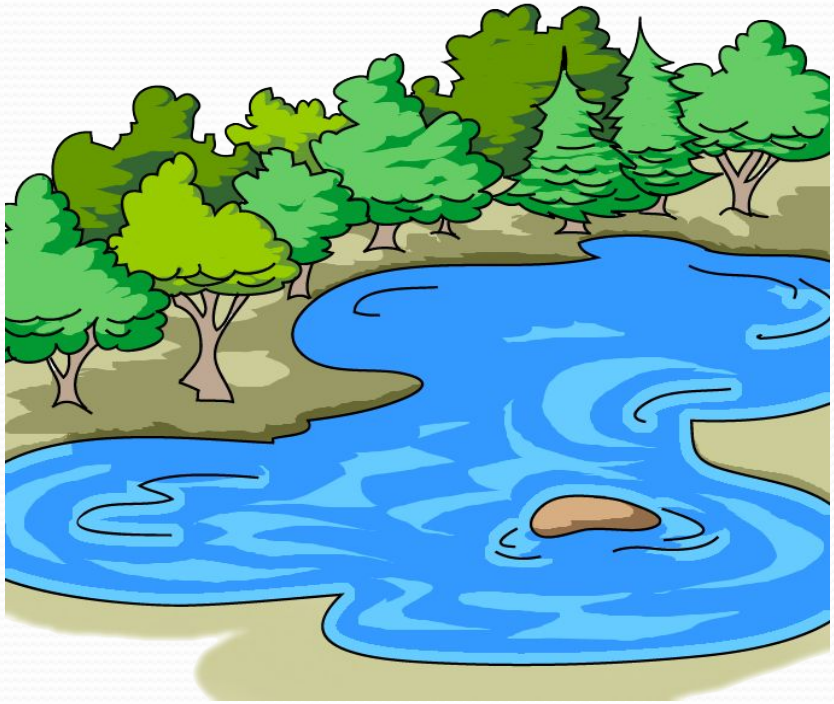

Графический диктант

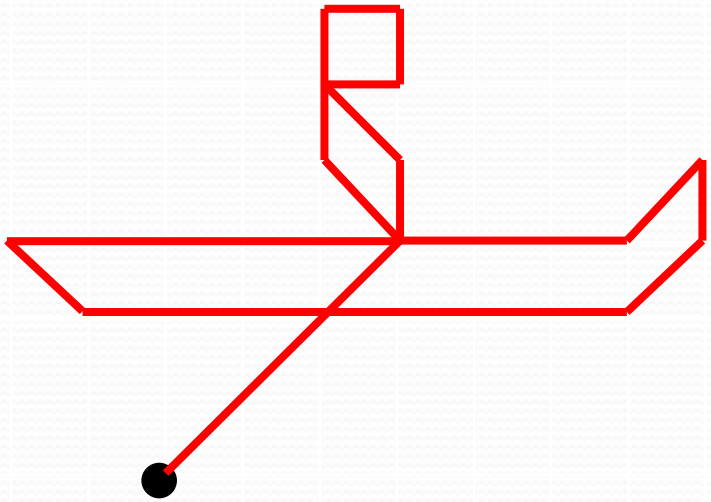

Добро пожаловать

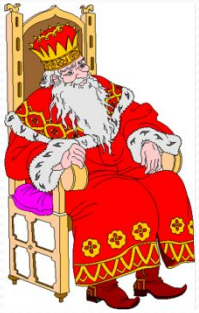

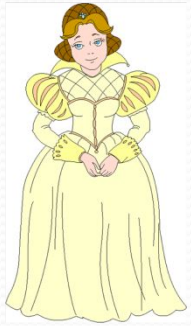

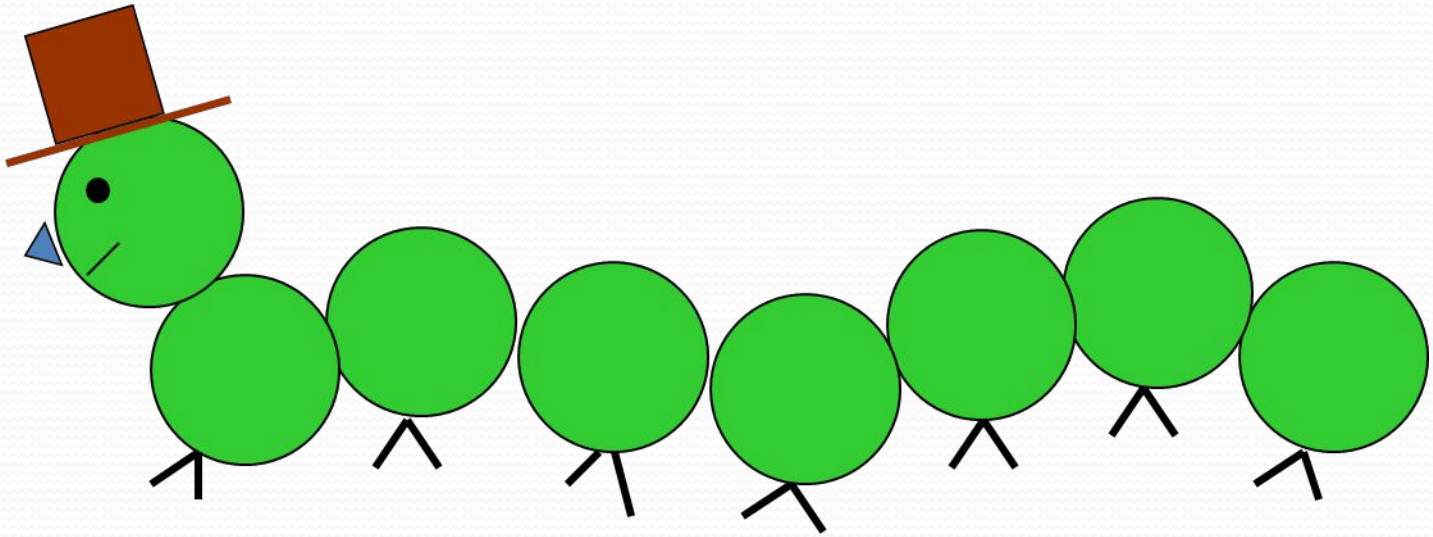

Домашнее задание.

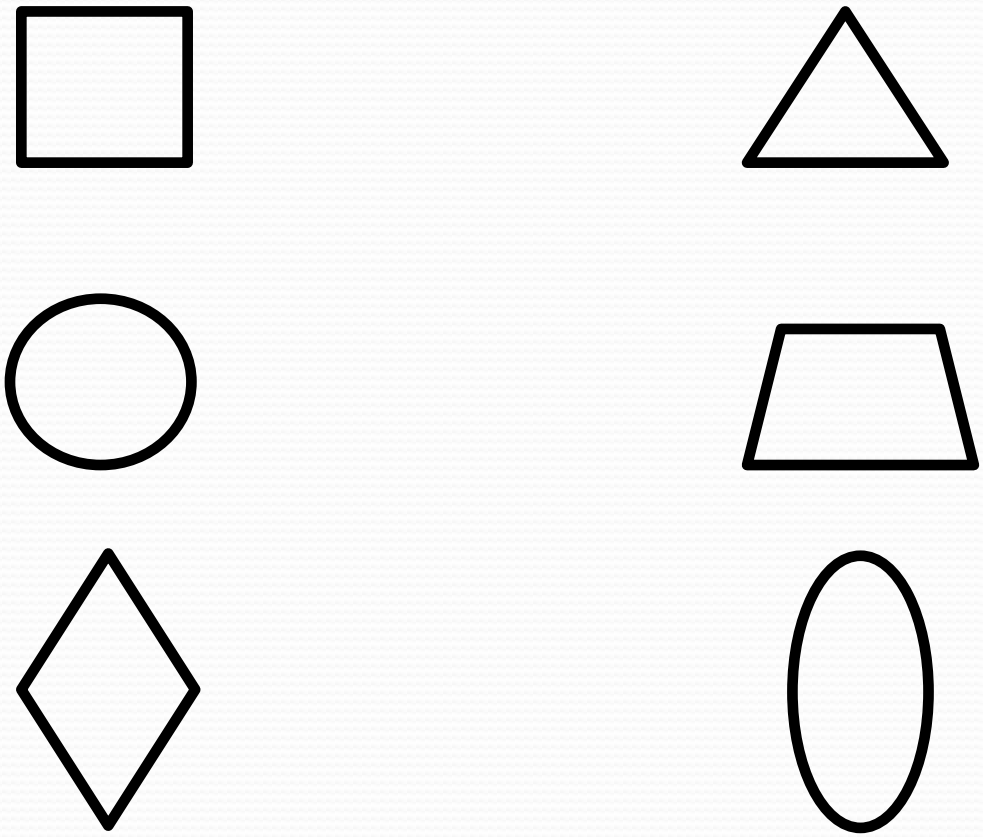

Дорисуй предметы.

Выбери по настроению!

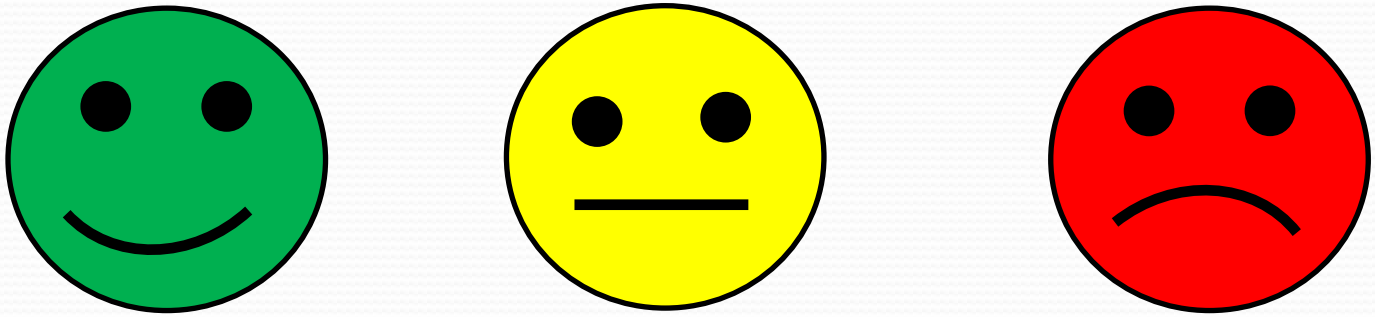