Как найти площадь?

Площадь **прямоугольника можно найти, умножив его длину на ширину.**

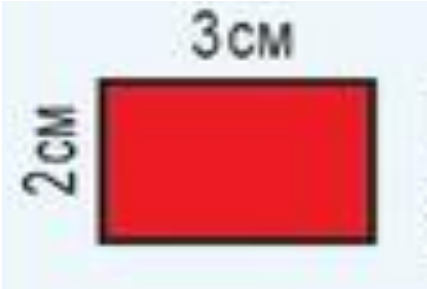

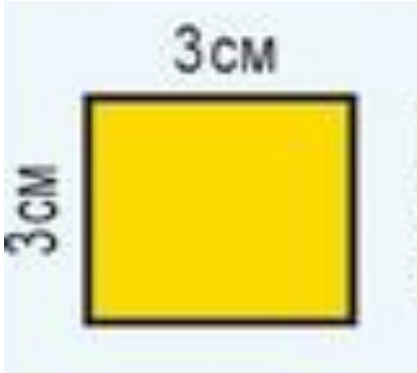

Площадь прямоугольника

$2см \cdot 3см = 6см^2$

Площадь квадрата

$3см \cdot 3см = 9см^2$

Магазин

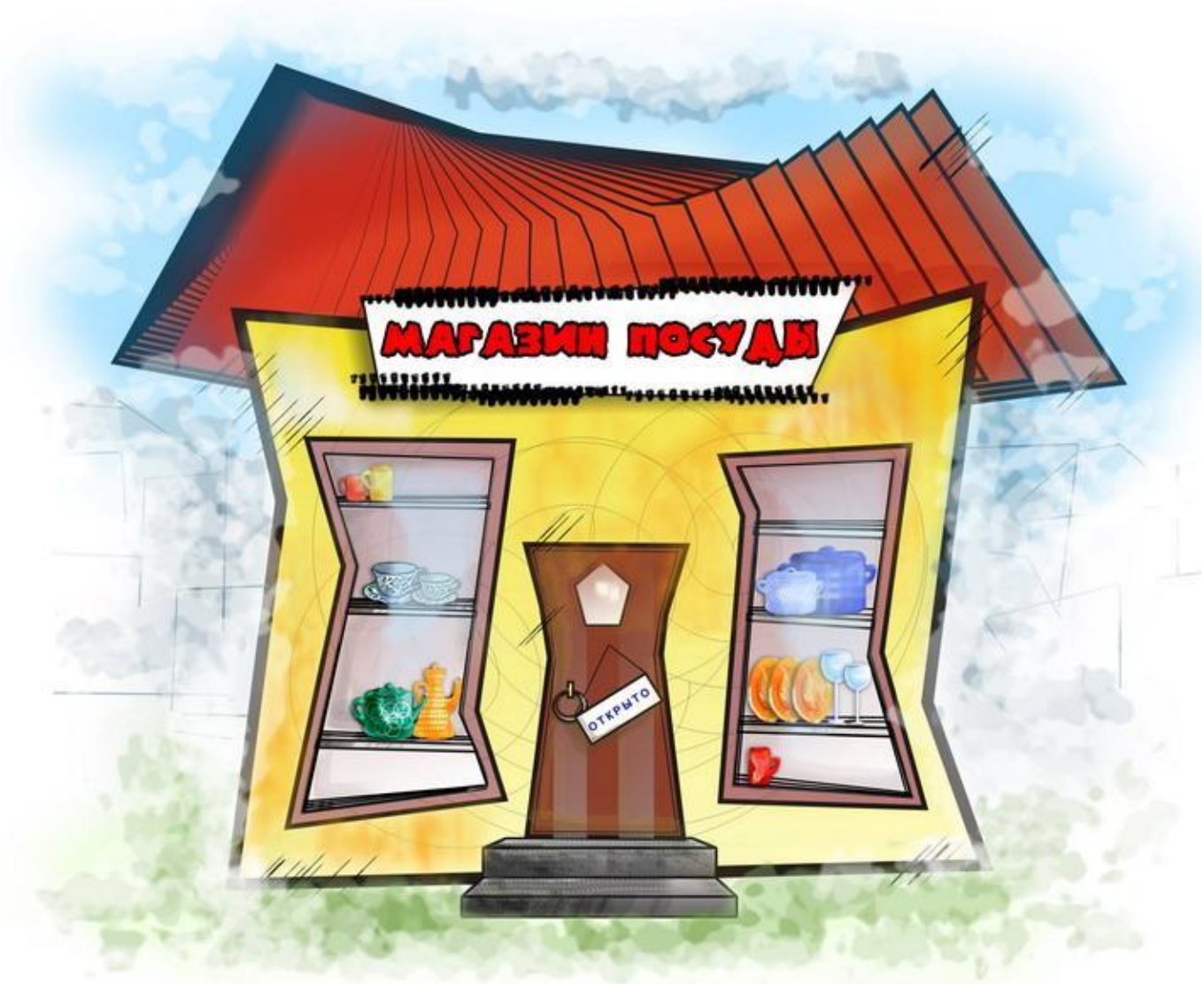

Нахождение стоимости

	Цена	Количество	Стоимость
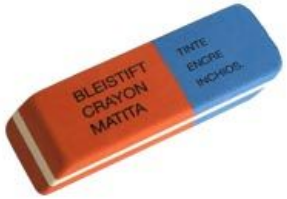	3 р.	2 шт.	? р.
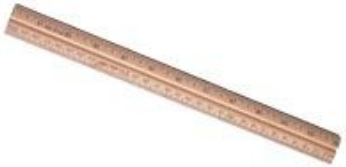	2 р.	5 шт.	? р.
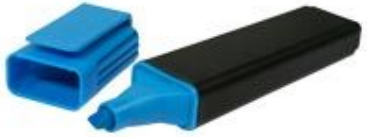	4 р.	2 шт.	? р.

Нахождение количества

	Цена	Количество	Стоимость
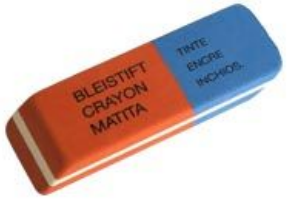	3 р.	? шт.	6 р.
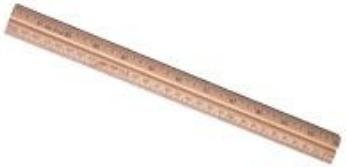	2 р.	? шт.	10 р.
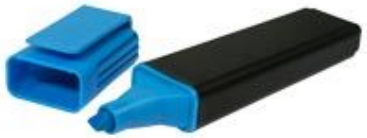	4 р.	? шт.	8 р.

Нахождение цены

	Цена :	Количество :	Стоимость •
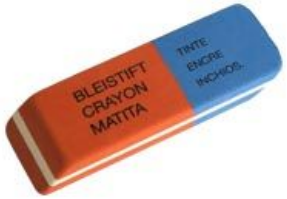	? р.	2 шт.	6 р.
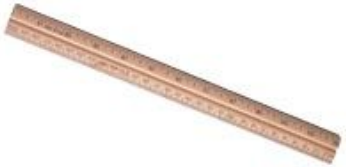	? р.	5 шт.	10 р.
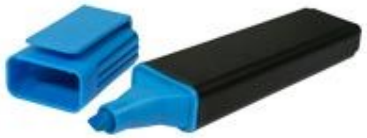	? р.	2 шт.	8 р.

Нахождение цены, количества, стоимости

	Цена :	Количество :	Стоимость •
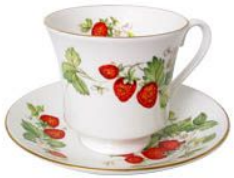	6 р.	2 шт.	? р.
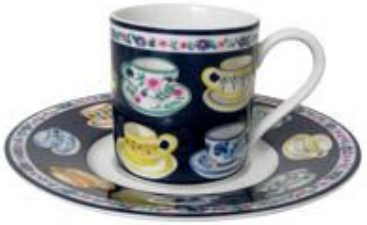	10 р.	? шт.	30 р.
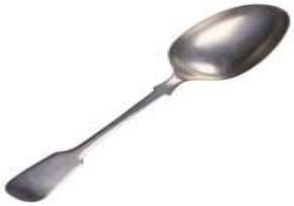	? р.	4 шт.	8 р.

Решить задачу

Одна свеча стоит 3 рубля. Сколько стоят 8 таких свечей?

	Цена	Количество	Стоимость
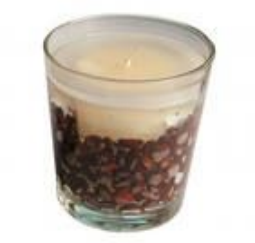	3 р.	8 шт.	? р.

$$3 \cdot 8 = 24 \text{ (р.)}$$

Ответ: 24 рубля стоят свечи.

Не имей сто рублей, а имей сто друзей.

Не в деньгах счастье.

Дерево успеха

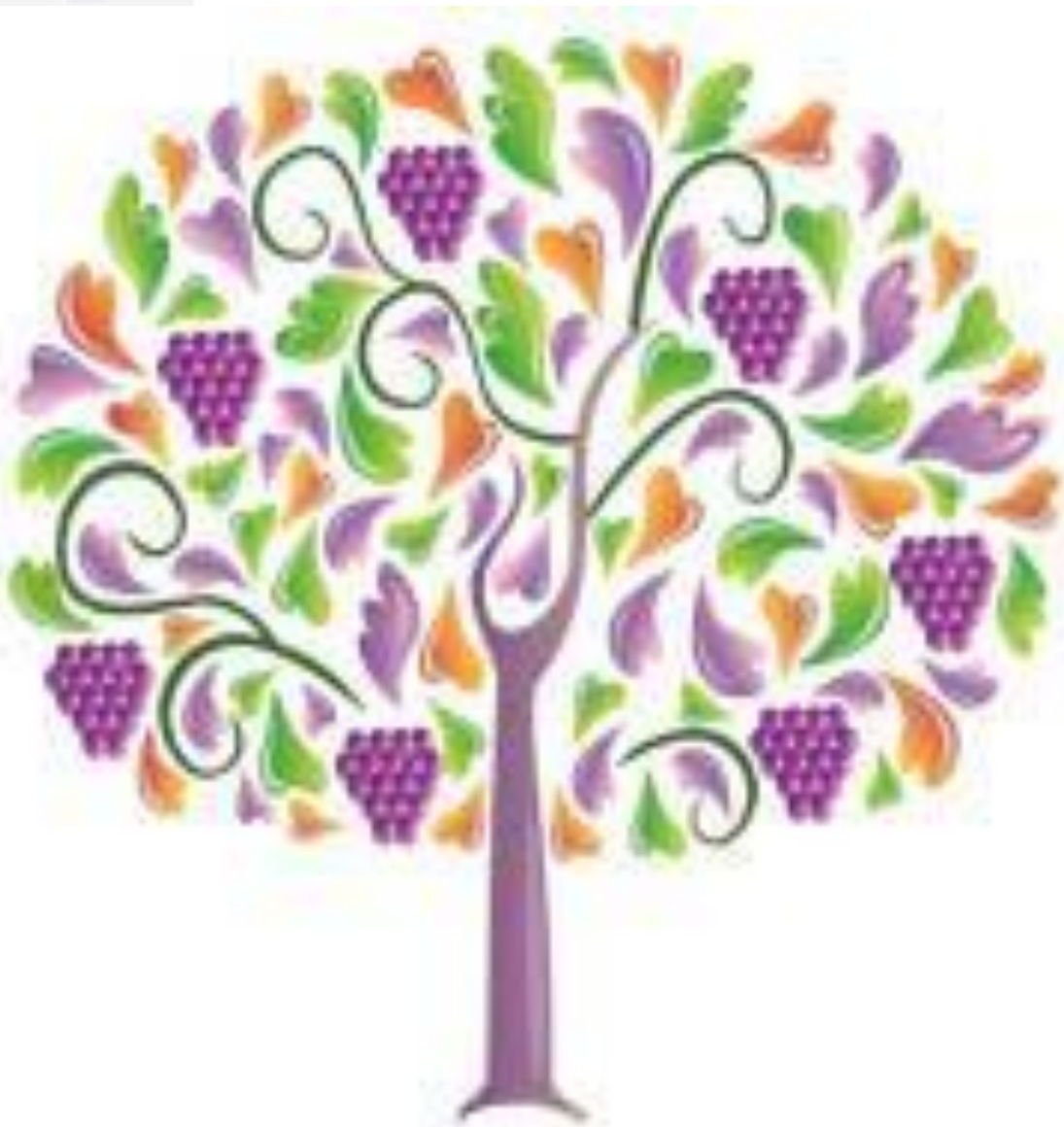

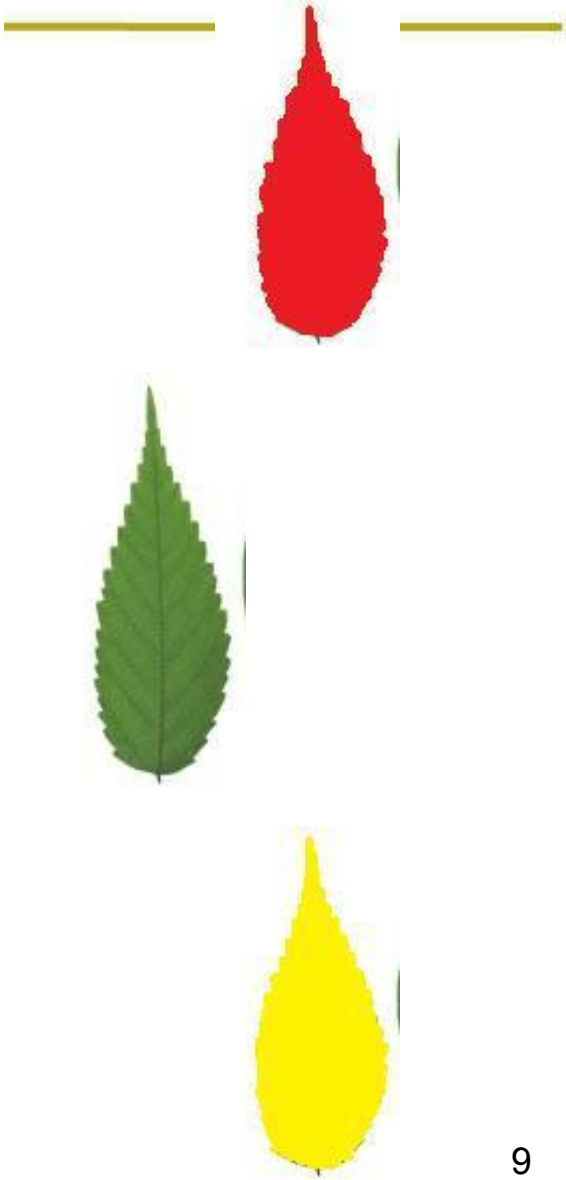

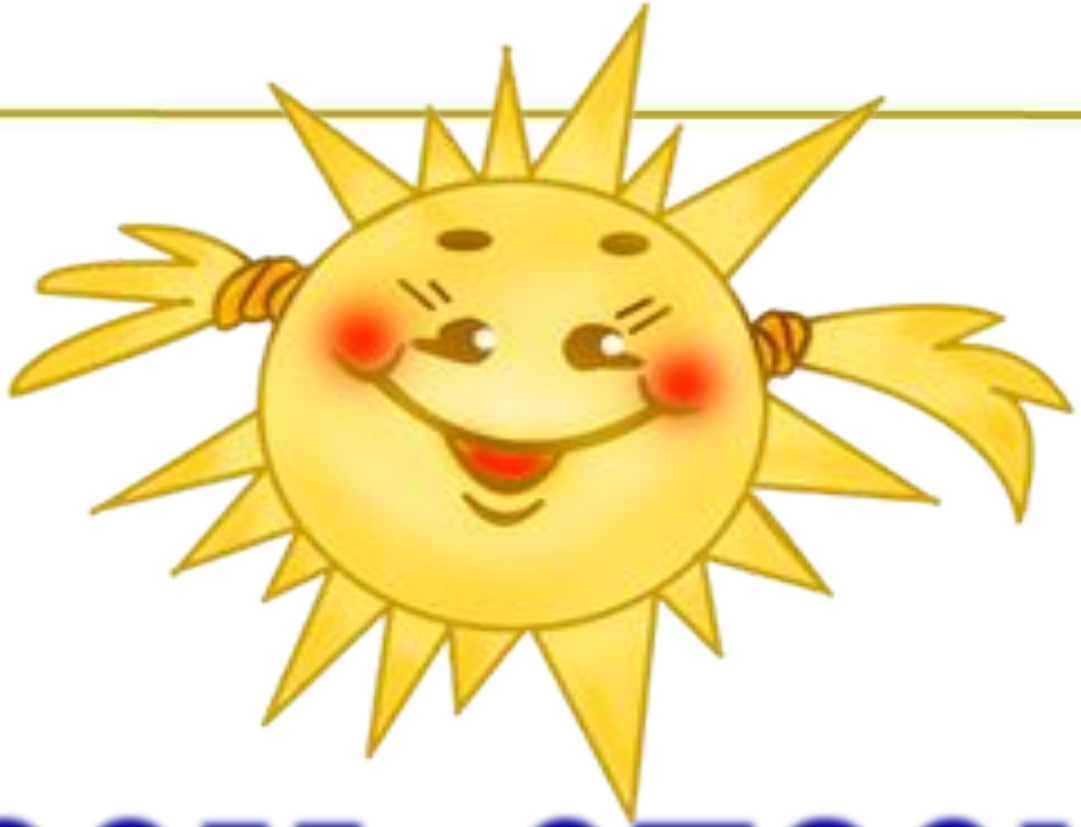

Всем спасибо!