Математика

Сделайте оценку площади фигуры

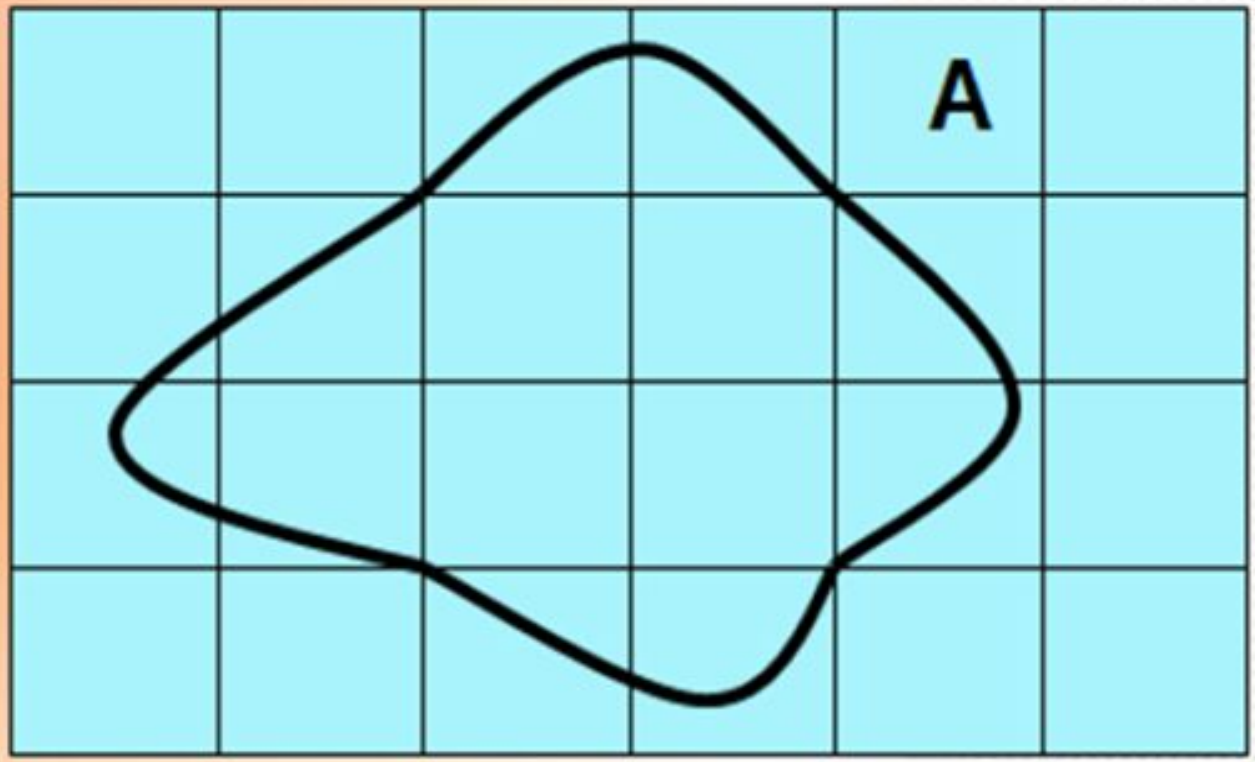

Самостоятельная работа

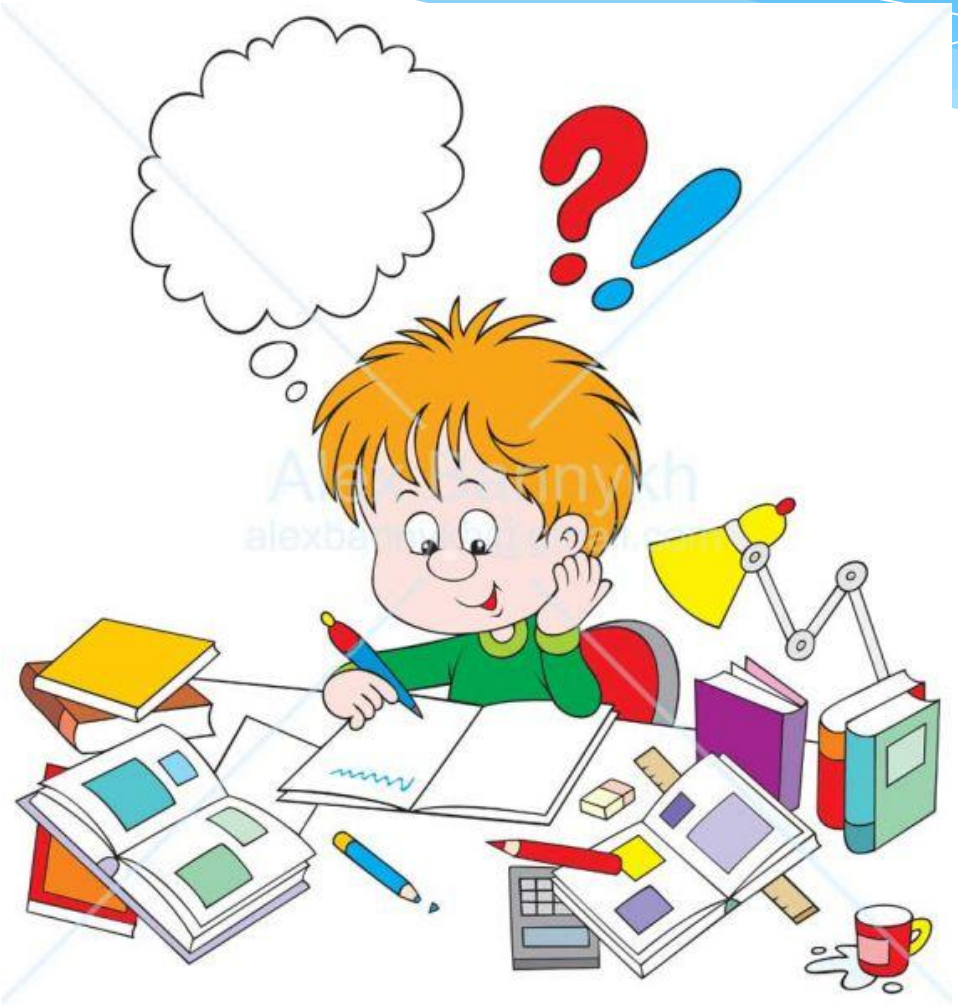

Один мастер делает 15 деталей за смену. Сколько деталей делает вся бригада за 8 дней, если в бригаде работает 6 человек?

11 За первые 14 рабочих дней квартала завод изготовил 560 одинаковых стиральных машин, а затем стал изготовлять в день на 5 таких машин больше. Сколько машин выпустил завод за первые 20 дней квартала?

На первой скорости станок изготавливает 200 деталей в час. На второй скорости 260 деталей в час. Станок работал 2 ч на первой скорости и 3 ч на второй. Сколько деталей было изготовлено за это время?

б) $27\,312 : 48 + (900 - 669) \cdot (8 \cdot 125) - 306 \cdot 580.$

Домашнее задание

* С. 51 № 8, 10, 11 (А)