ПАРАЛЛЕЛЬНОСТЬ ПРЯМЫХ В ПРОСТРАНСТВЕ

МОУ СОШ №256 г.Фокино

ВСПОМНИМ ПЛАНИМЕТРИЮ

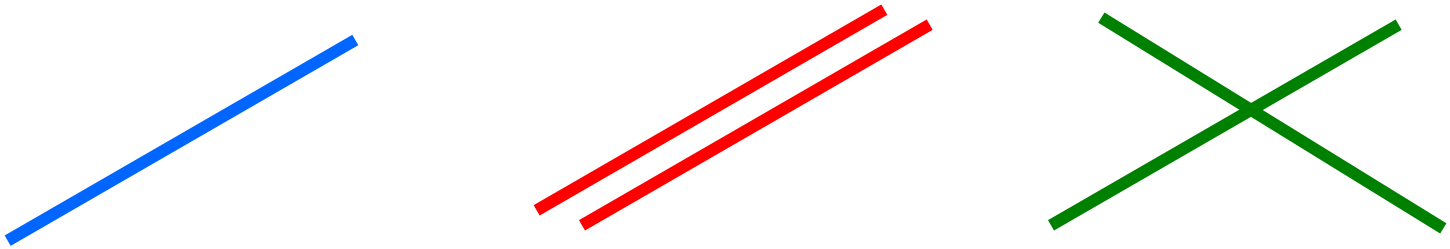

- Каково может быть взаимное расположение двух прямых на плоскости?

- Какие прямые в планиметрии называются параллельными?

ВСПОМНИМ ПЛАНИМЕТРИЮ

- Аксиома параллельных прямых - ?

Через точку, не лежащую на данной прямой, проходит прямая, параллельная данной и притом только одна

ВСПОМНИМ ПЛАНИМЕТРИЮ

- Следствия аксиомы параллельных прямых - ?

Если прямая пересекает одну из параллельных прямых, то она пересекает и другую.

Если две прямые параллельны третьей прямой, то они параллельны.

ВЕРНЕМСЯ В ПРОСТРАНСТВО.

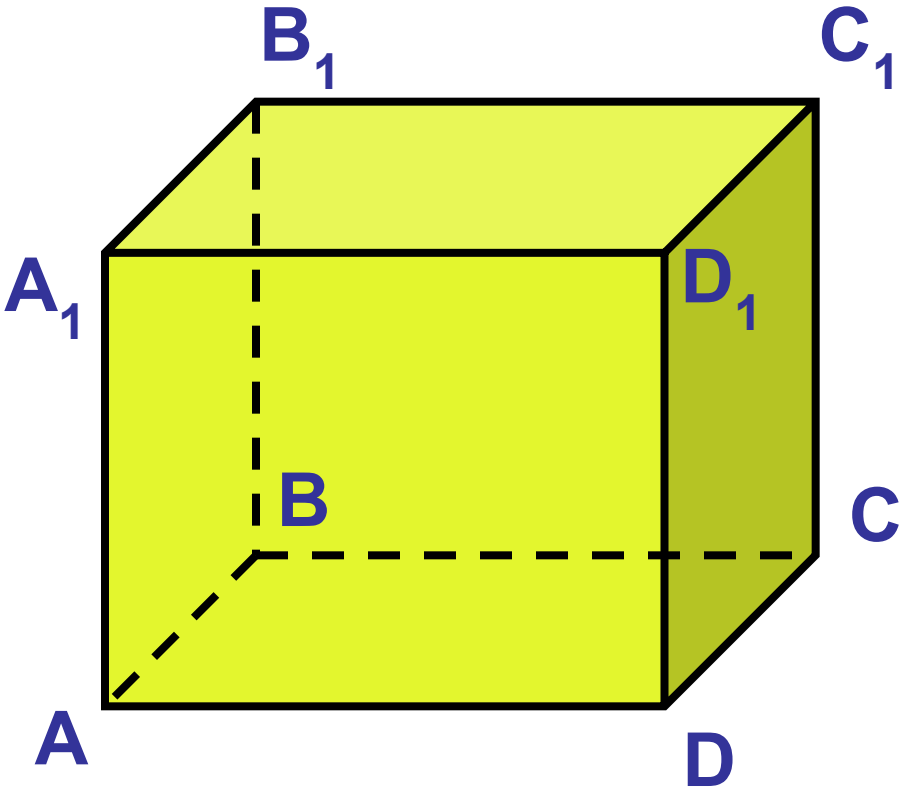

- Каково может быть взаимное расположение прямых в пространстве?

$AB \parallel CD$?

$B_1C \cap C_1C$?

$AD_1 \cap A_1D$?

BC и AA_1 ?

B_1C и A_1D ?

ВЕРНЕМСЯ В ПРОСТРАНСТВО

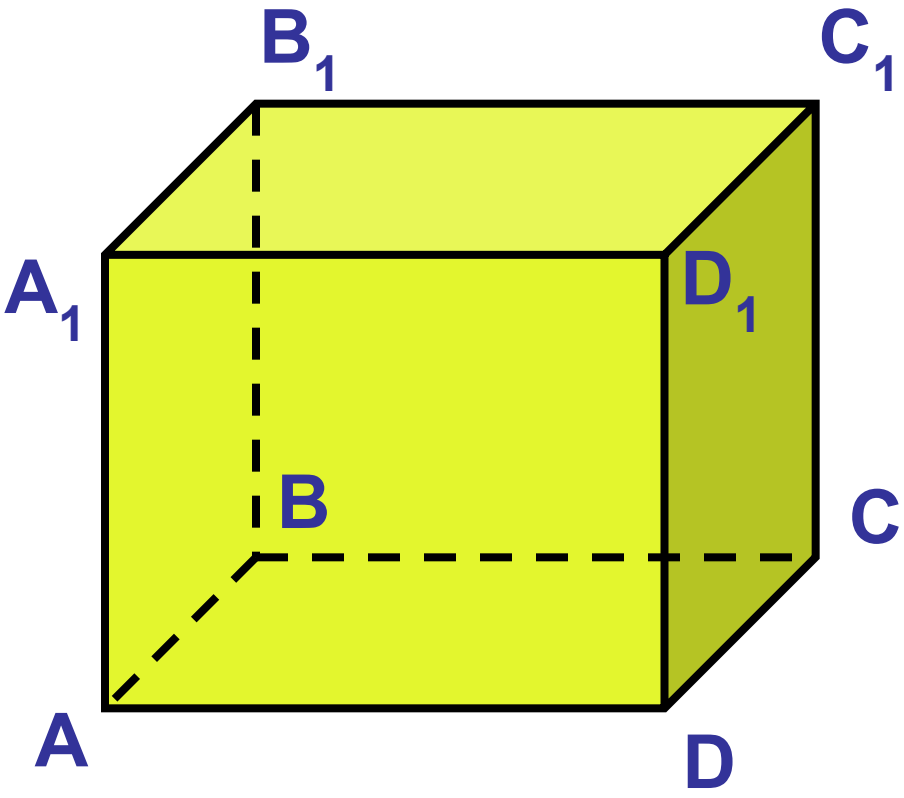

- Какие прямые в пространстве называются параллельными?

B_1C и A_1D

Параллельными называются прямые, лежащие в одной плоскости и не имеющие точек пересечения.

Теорема о параллельных прямых.

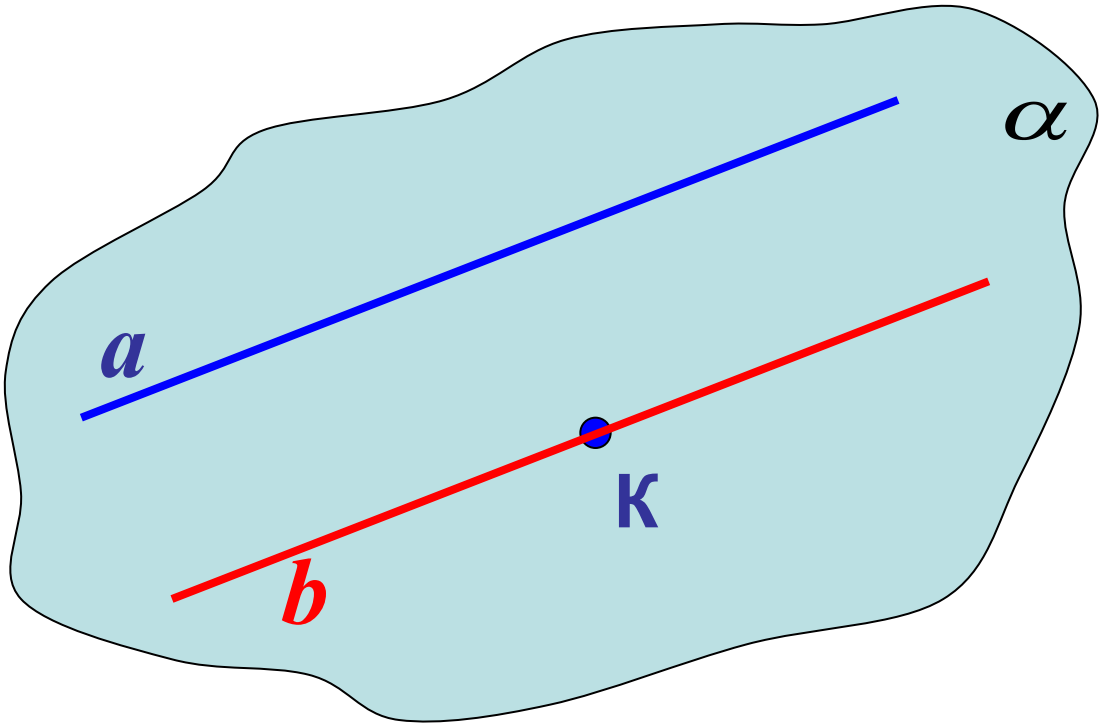

Через любую точку пространства, не лежащую на данной прямой, проходит прямая, параллельная данной, и притом только одна.

Параллельные отрезки, параллельные лучи в пространстве.

- Отрезки в пространстве называются параллельными, если …
- Лучи в пространстве называются параллельными, если …

…они лежат на параллельных прямых

Лемма о параллельных прямых

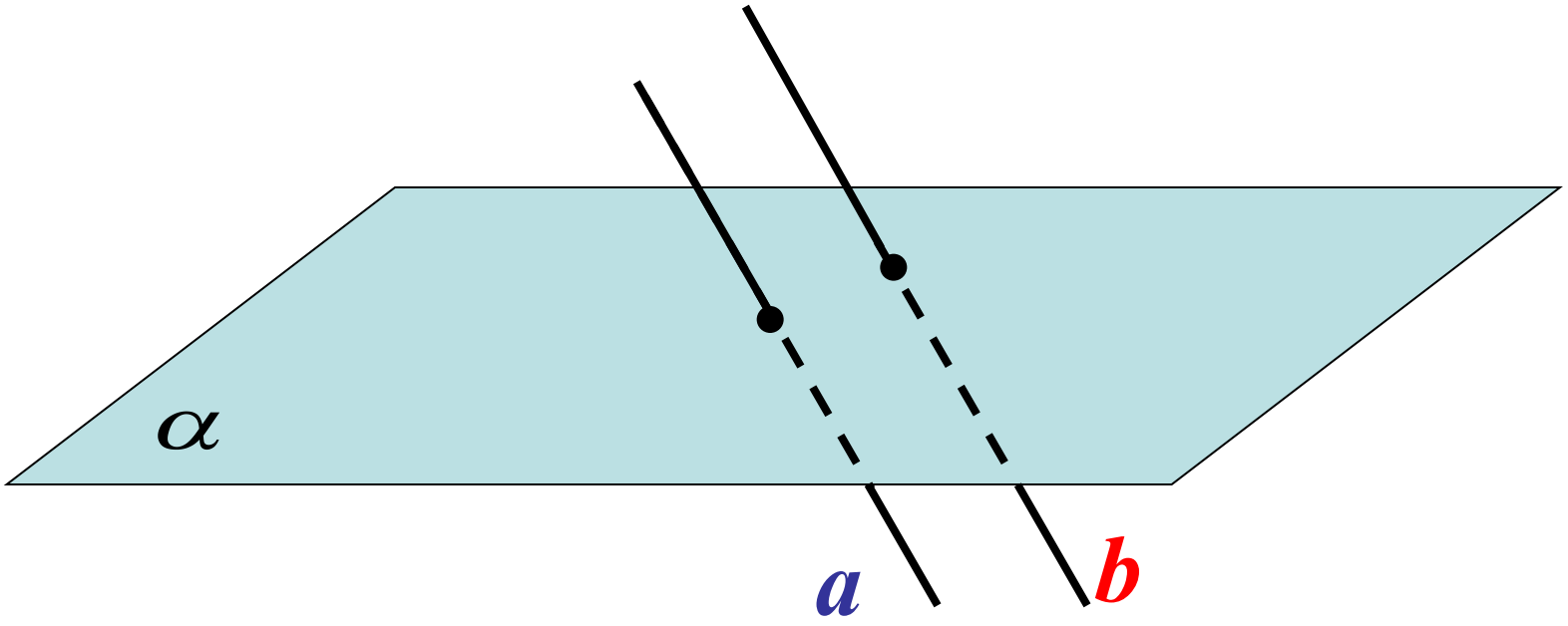

Если одна из параллельных прямых пересекает плоскость, то и вторая прямая также пересекает эту плоскость?

Лемма о параллельных прямых

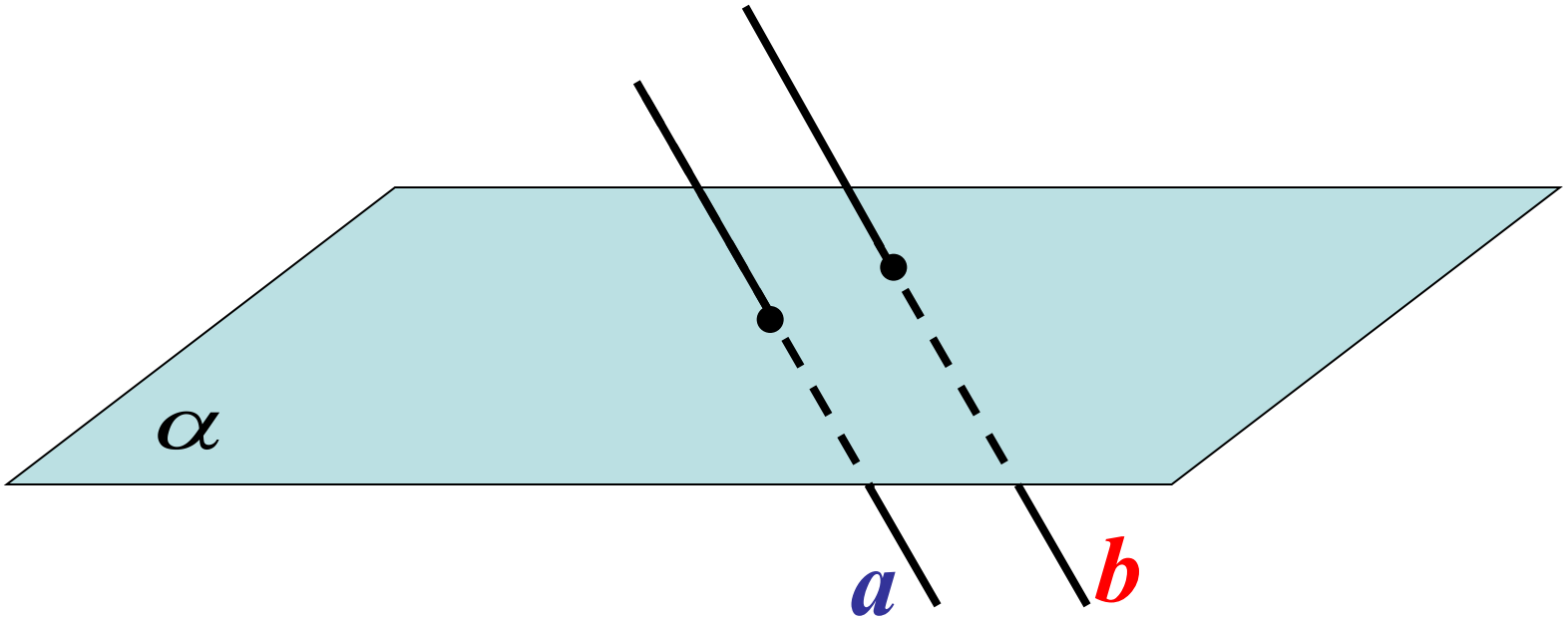

Дано: $a \parallel b$

Доказать: b и α имеют общую точку, причем она единственная

Лемма о параллельных прямых

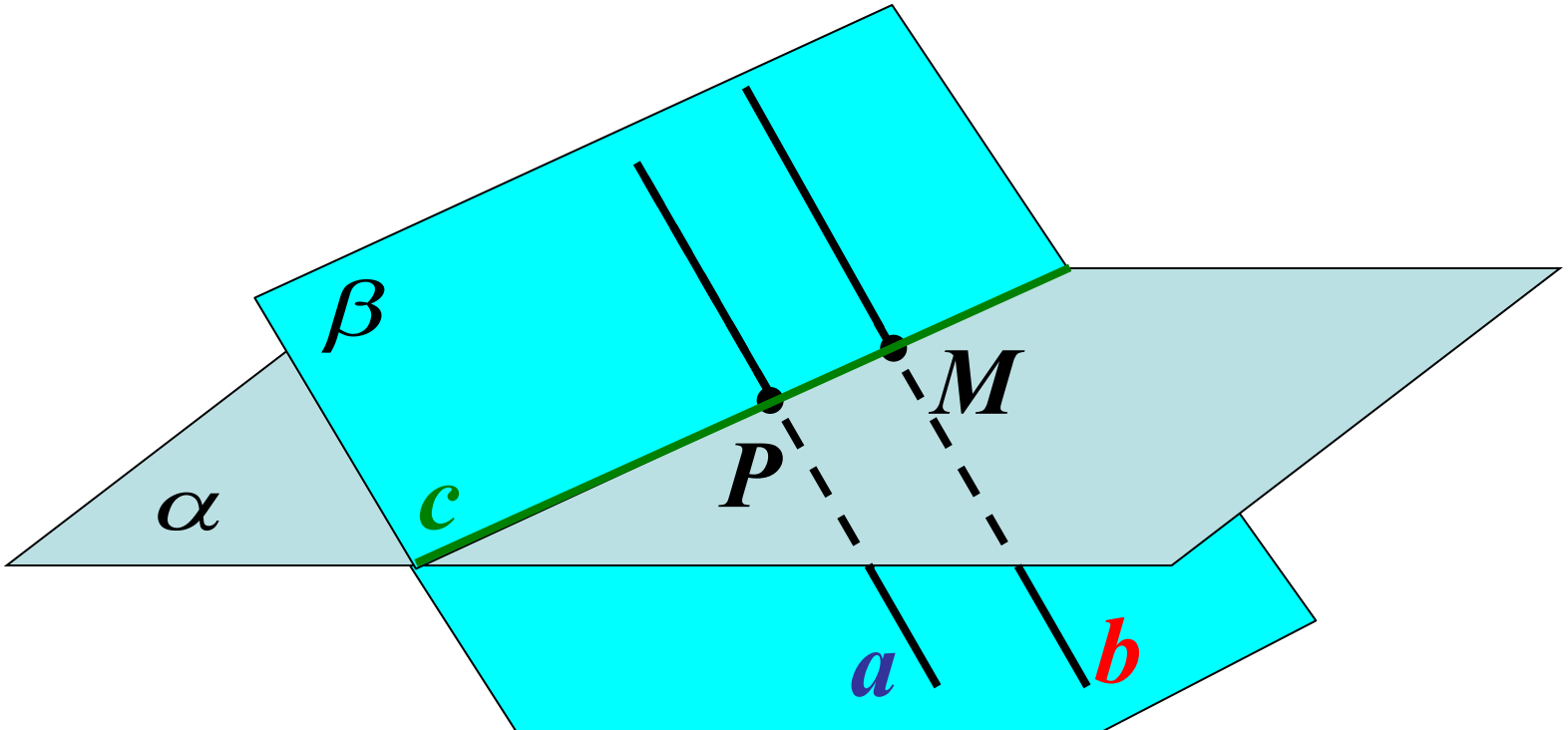

Дано: $a \parallel b$

Доказать: b и α имеют общую точку, причем она единственная

Теорема о параллельности трех прямых в пространстве.

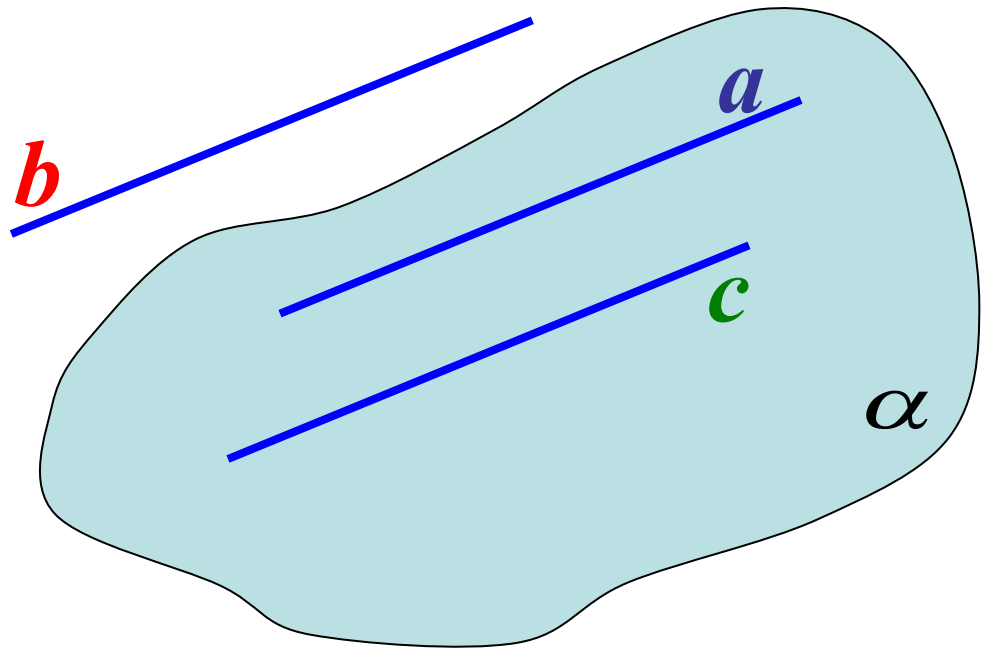

Если две прямые параллельны третьей прямой, то они параллельны

Дано: $a \parallel b$ и $c \parallel b$

Доказать: $a \parallel c$

Теорема о параллельности трех прямых в пространстве.

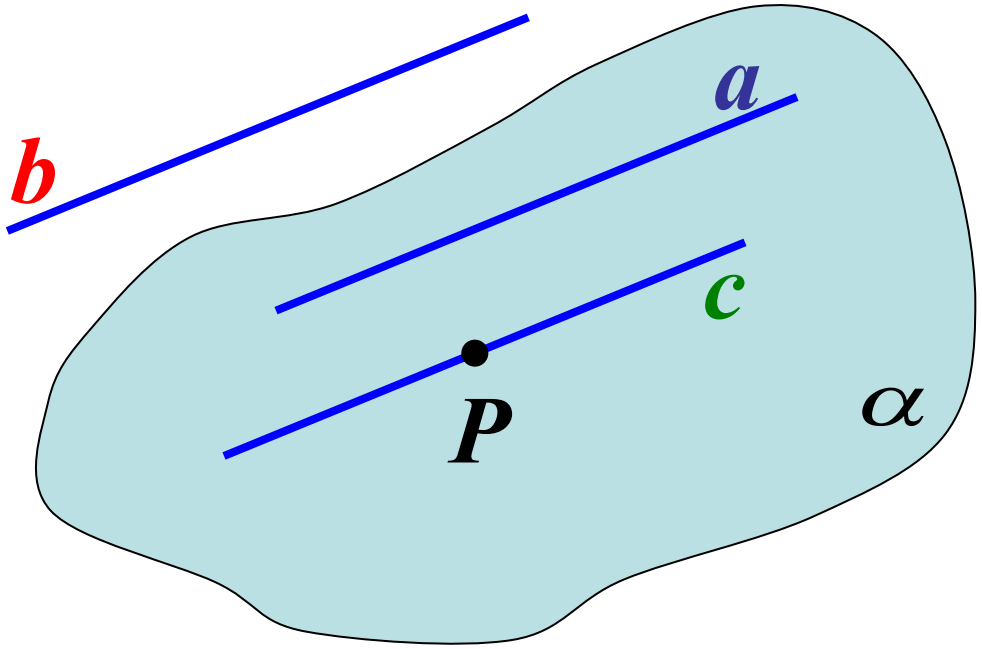

Если две прямые параллельны третьей прямой, то они параллельны

Доказать:

1) Прямые a и b лежат в одной плоскости.
2) Не пересекаются.

Задача №17.

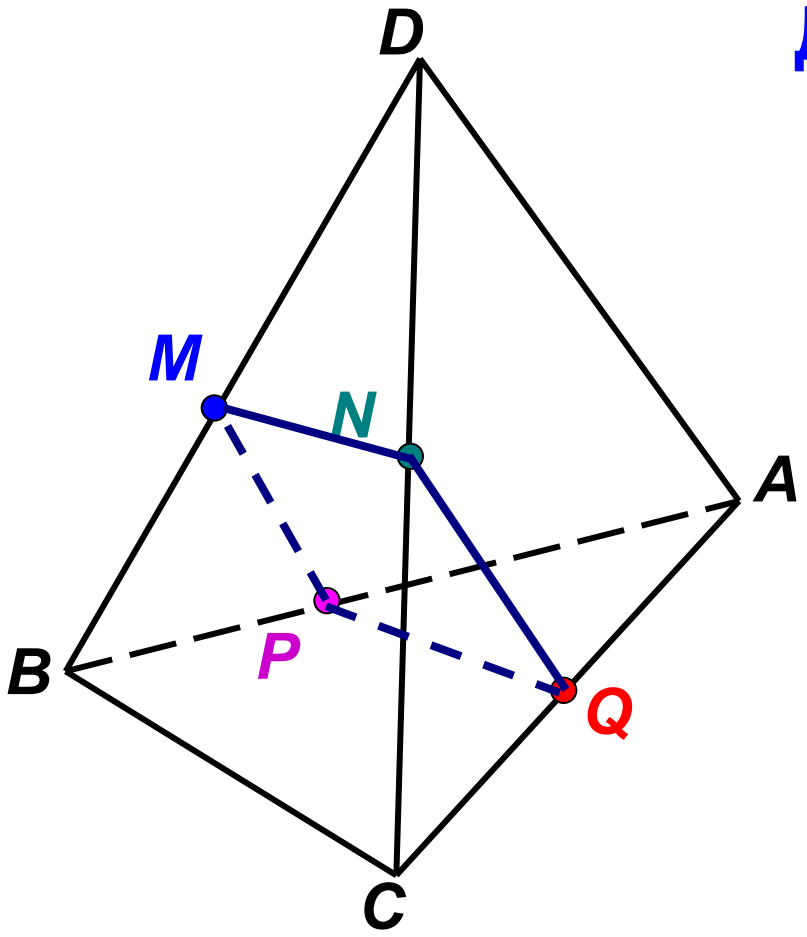

Дано: M – середина BD

N – середина CD

Q – середина AC

P – середина AB

AD = 12 см; BC = 14 см

Найти: P_{MNQP} .

Ответ: 26 см.