У меня сегодня всё получится!

Презентацию подготовила
Учитель начальных классов
МБОУ СОШ № 24
Бабаянц А.А.

Устный счёт

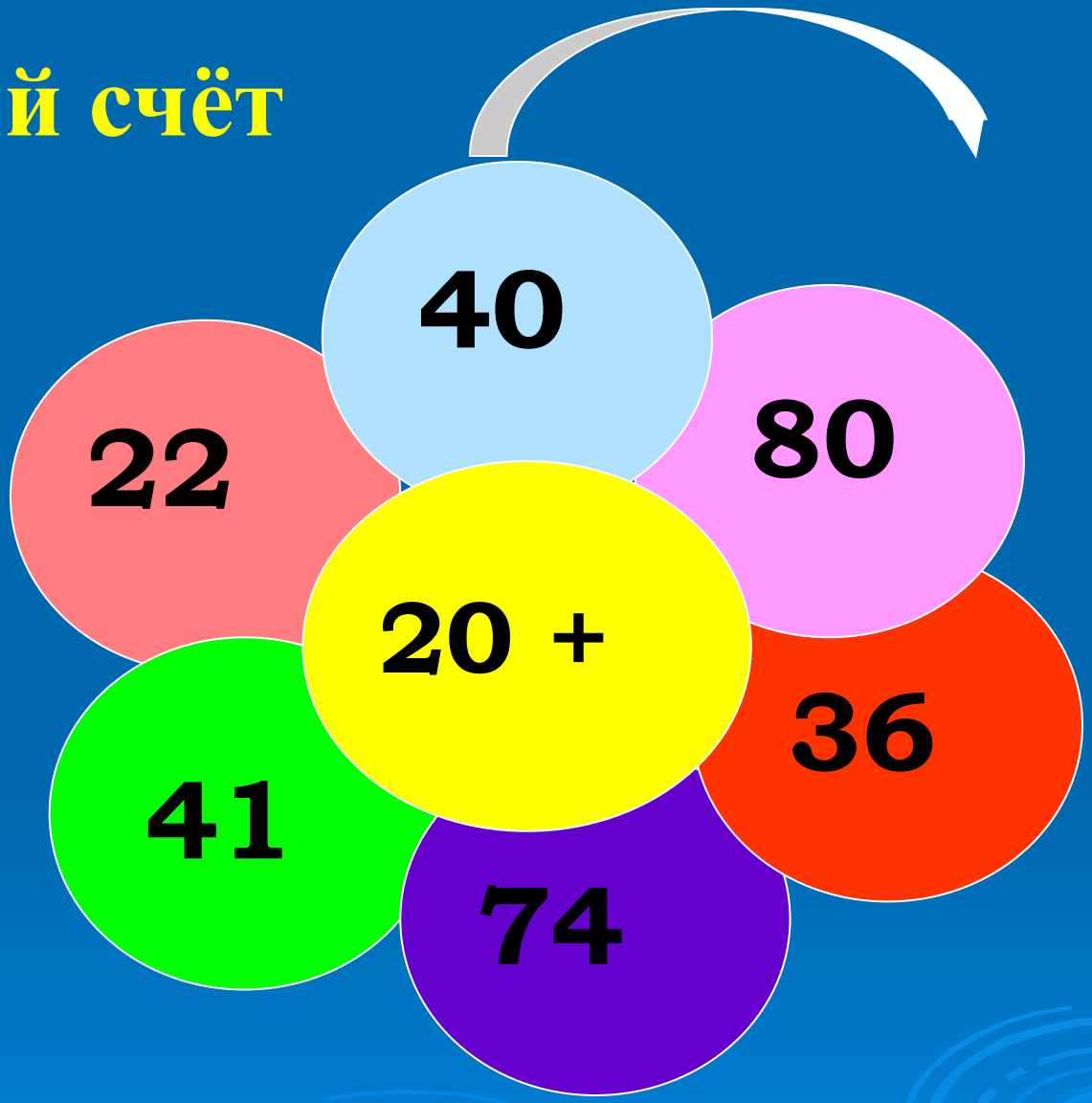

60, 100, 56, 94, 61, 42.

Устный счёт

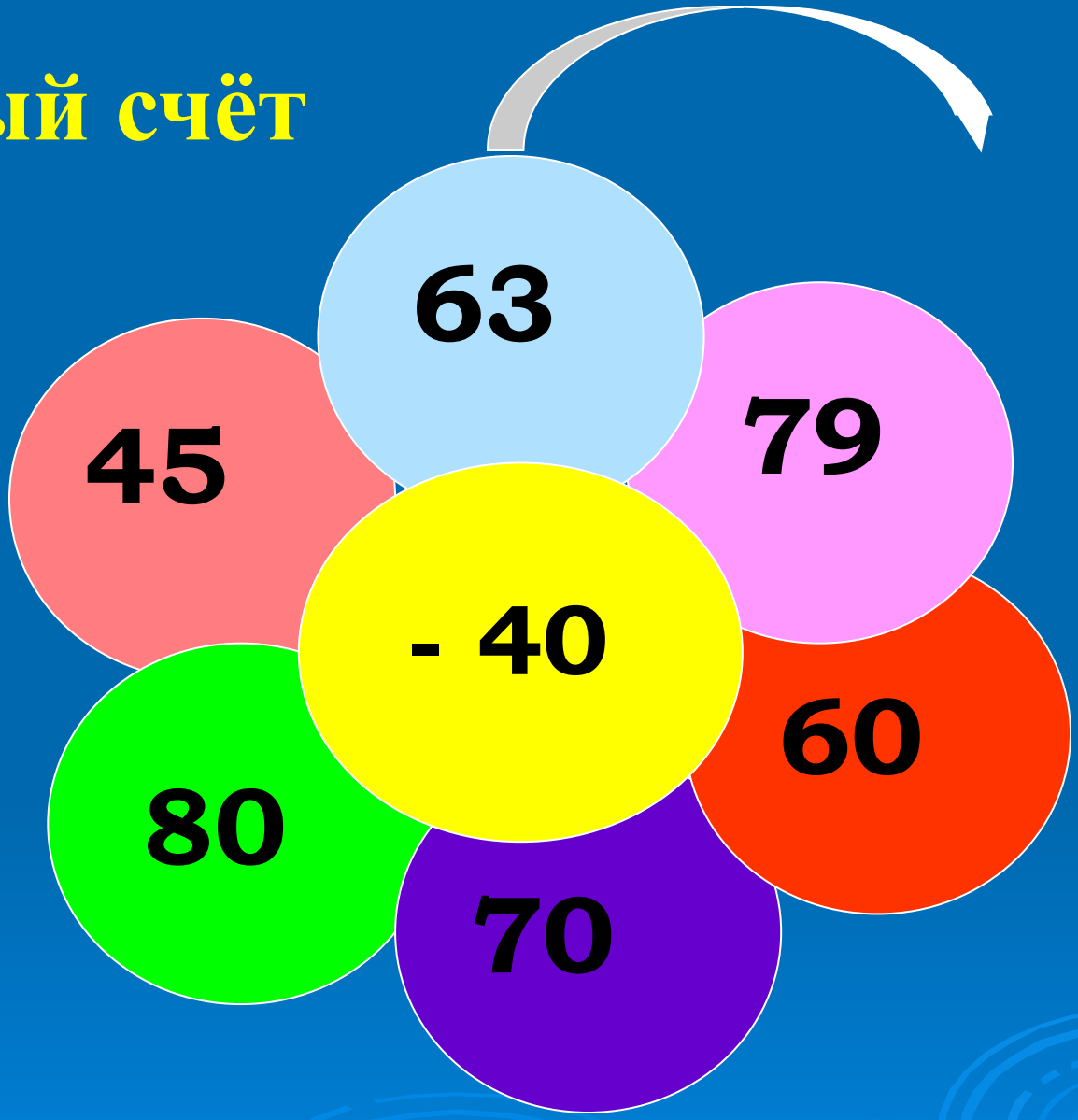

23, 39, 20, 30, 40, 5.

Как называются эти фигуры?

1)

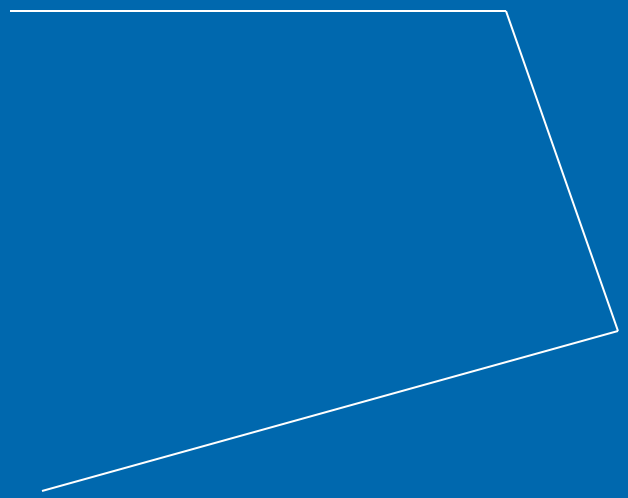

2)

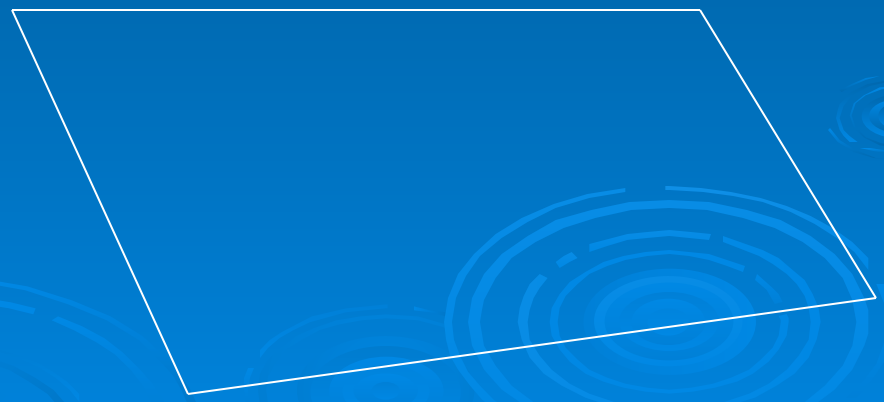

Что изображено?

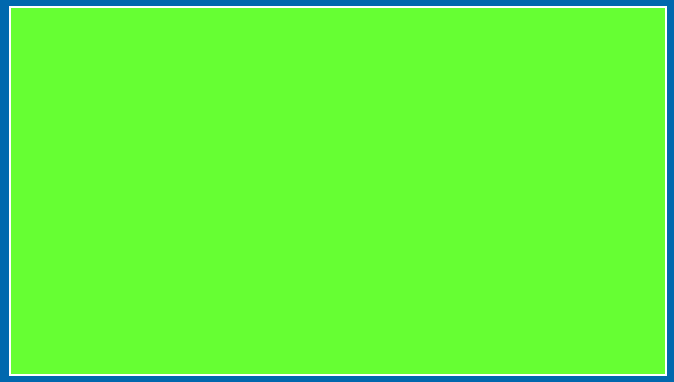

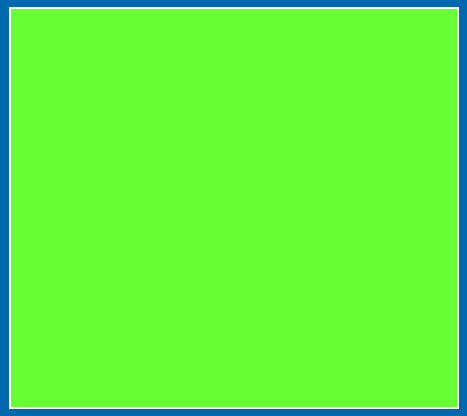

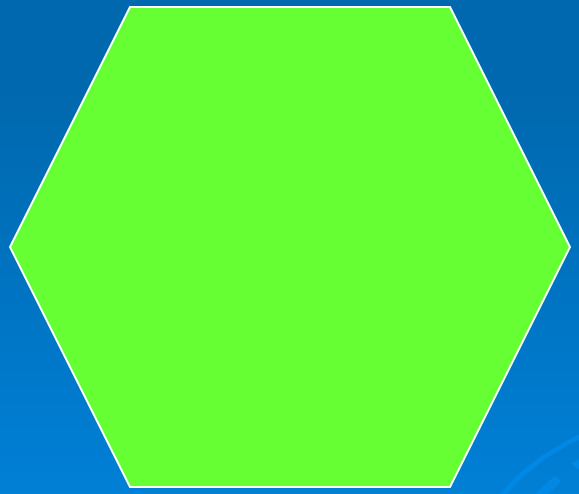

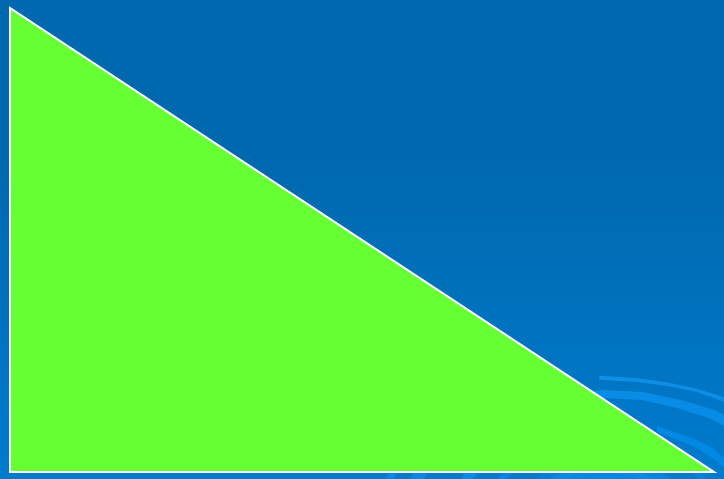

Найти длину маршрута «Школа – дом - стадион»

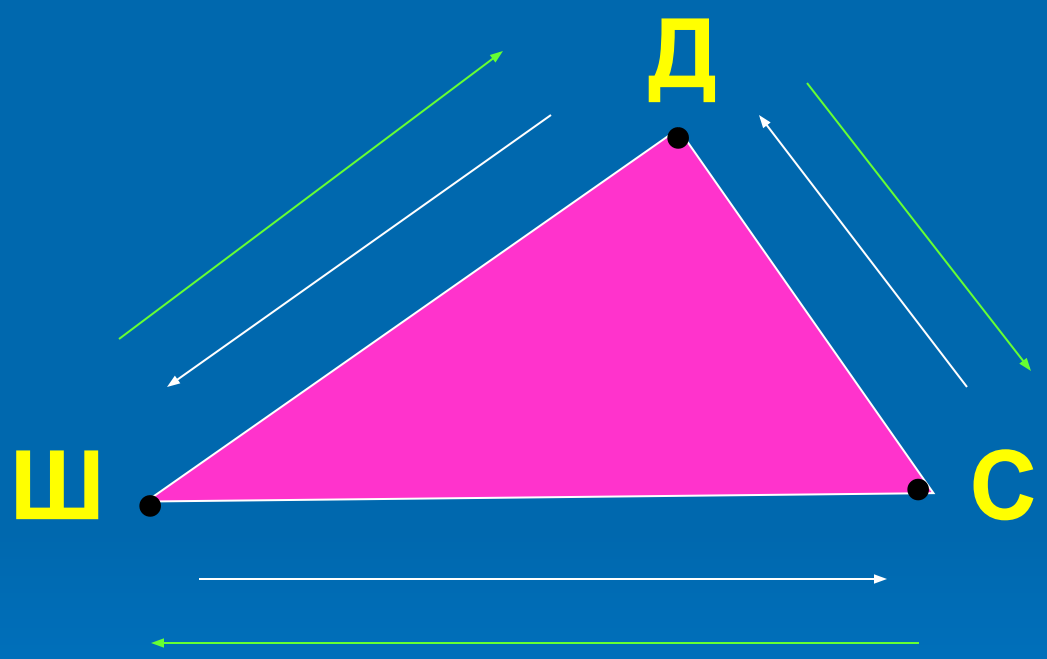

Как представить длину пройденного пути, если ученик побывал везде?

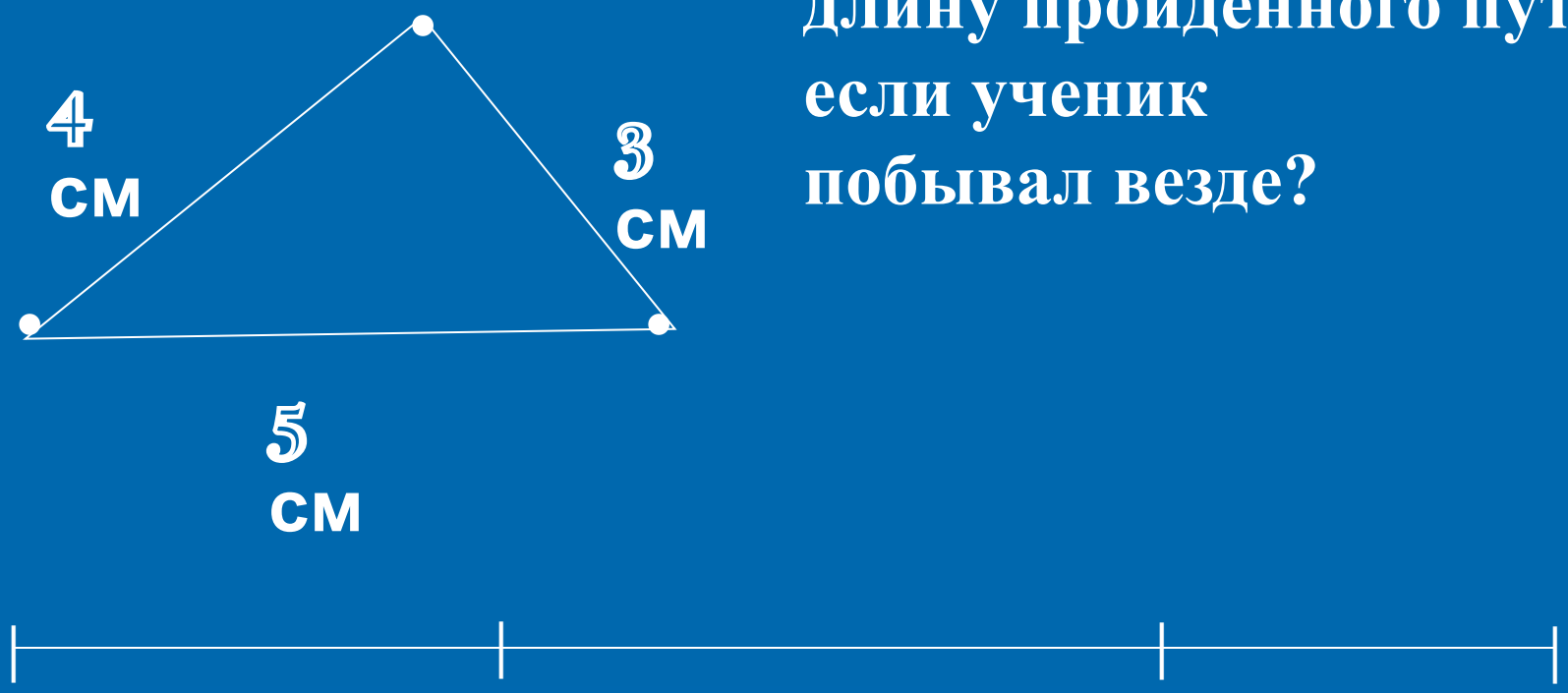

4 см + 5 см + 3 см = 12 см –

такова длина пройденного пути

ПЕРИМЕТР МНОГОУГОЛЬНИКА

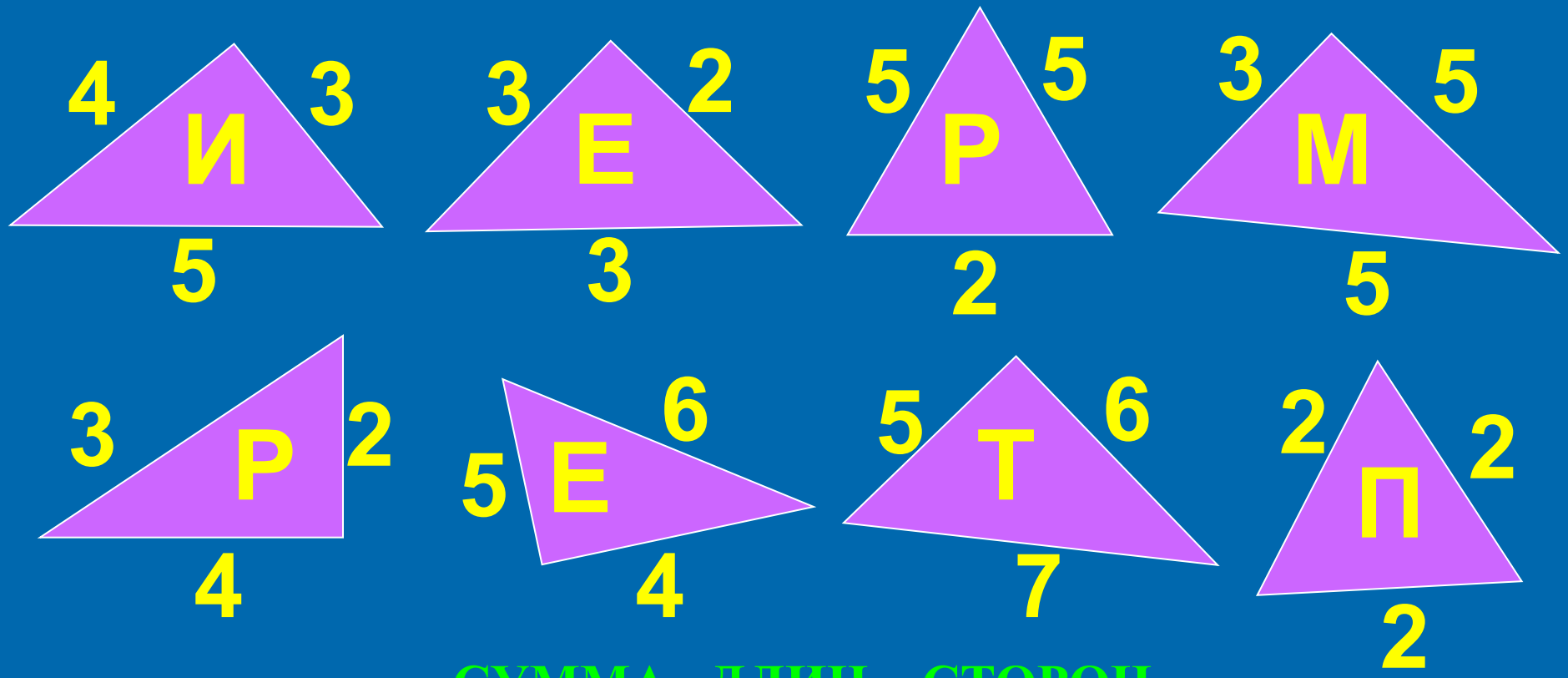

P - периметр

СУММА ДЛИН СТОРОН

6	8	9	12	13	15	18	12

Вычислите периметр многоугольников

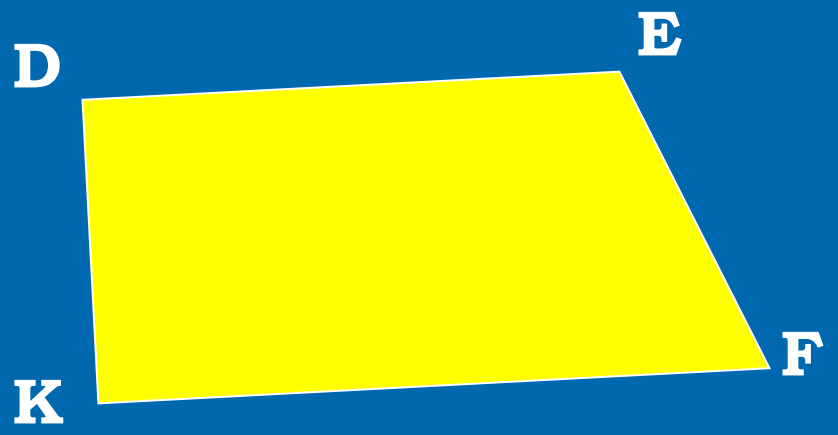

Результаты измерений:

KD = 2 см

DE = 3 см

EF = 2 см

FK = 4 см

Решение:

2 + 4 + 2 + 3 = 11 (см) - таков периметр четырёхугольника KDEF

Ответ: 11 сантиметров.

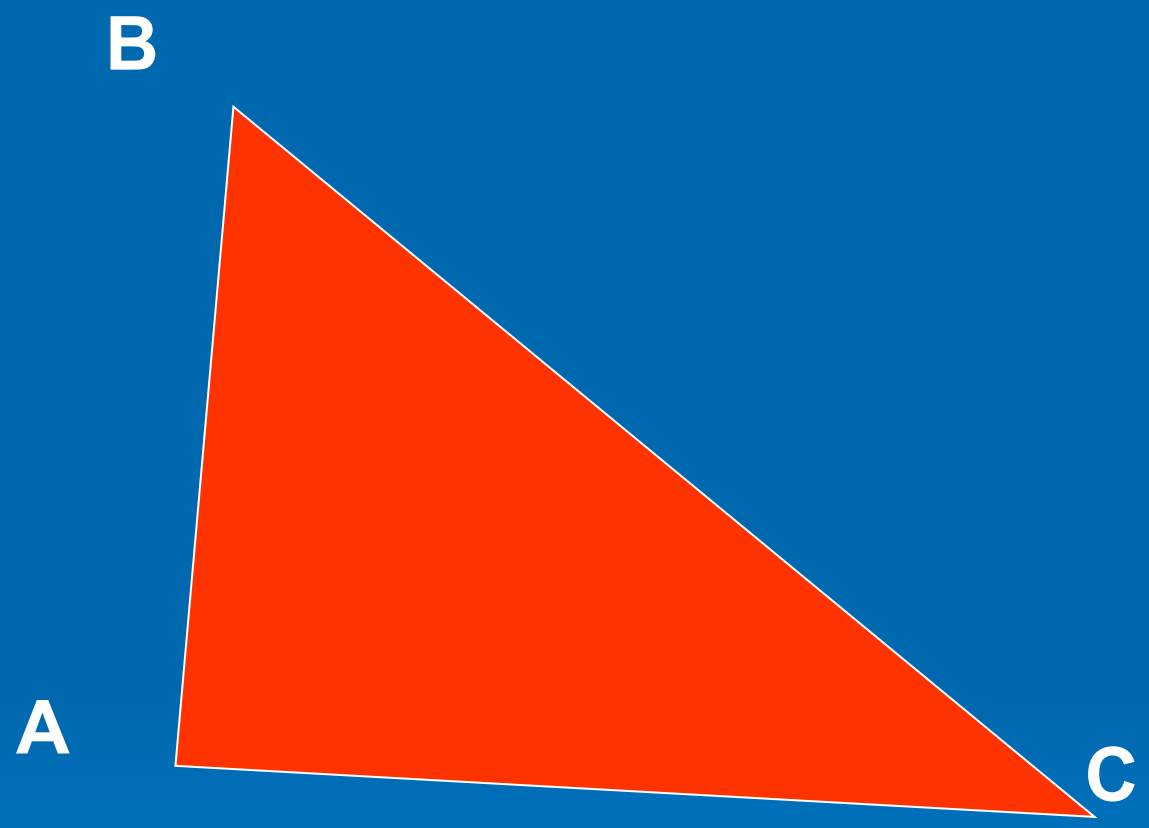

проверить

Результаты измерений:

AB = 3 см

BC = 5 см

CA = 4 см

Решение:

3 + 5 + 4 = 12 (см) – таков периметр треугольника ABC.

Ответ: 12 сантиметров.

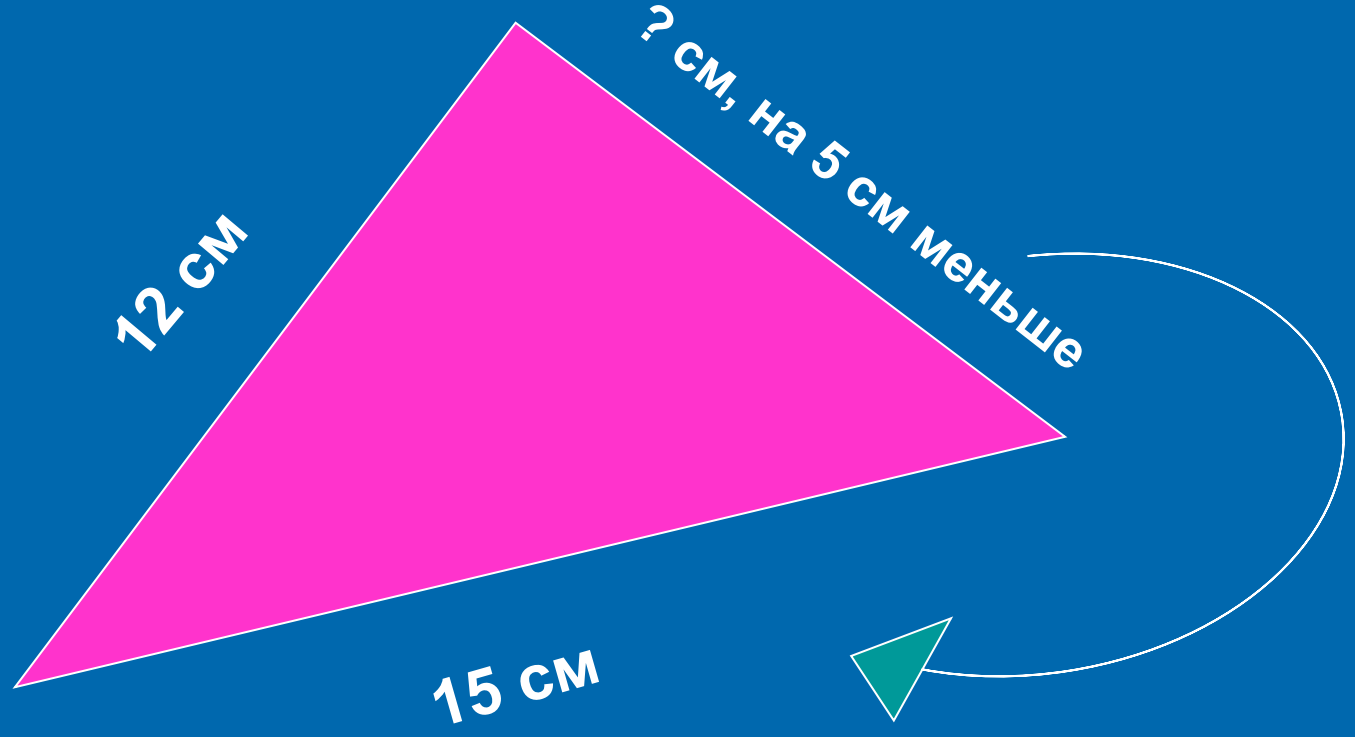

Решение:

1) 15 – 5 = 10 (см) – такова длина третьей стороны.
2) 12 + 15 + 10 = 37 (см) – таков периметр треугольника.

Ответ: 37 сантиметров.

Расшифруй запись

6	5	30	10	16	7	1	11

П	13 - * = 7	40 - * = 39	Т
Е	20 + * = 25	* + 60 = 90	Р
И	* + 5 = 15	* - 6 = 10	М
Р	* - 3 = 8	7 + * = 14	Е

Молодцы!

Спасибо за урок!