Периметр. Площа

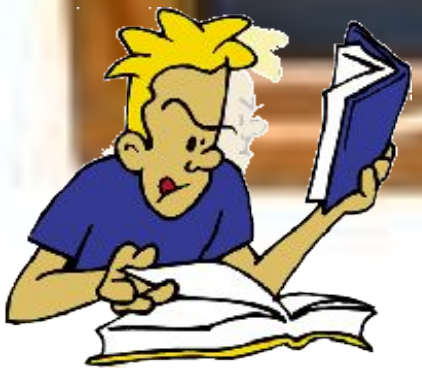

7 см

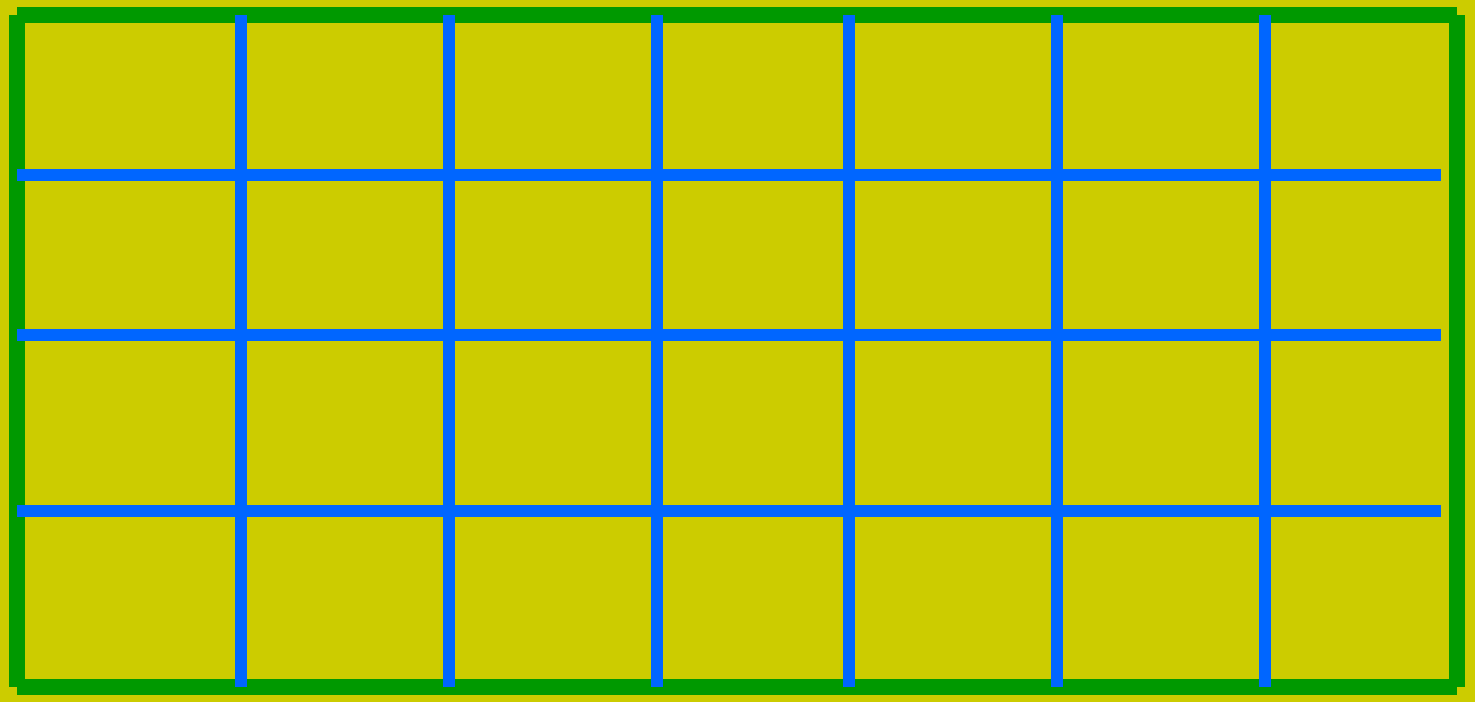

4 см

P = 2 *(7 + 4) =22 см

S =7 * 4 = 28 кв.см

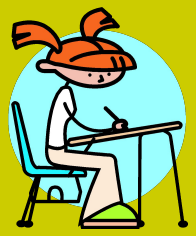

6 см

2 см

Знайти площу і периметр

8

24 см^2

?

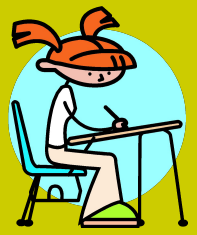

Знайти периметр

?

40 см

5 см

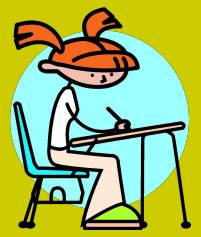

Знайти площу

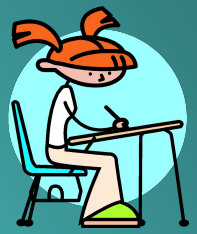

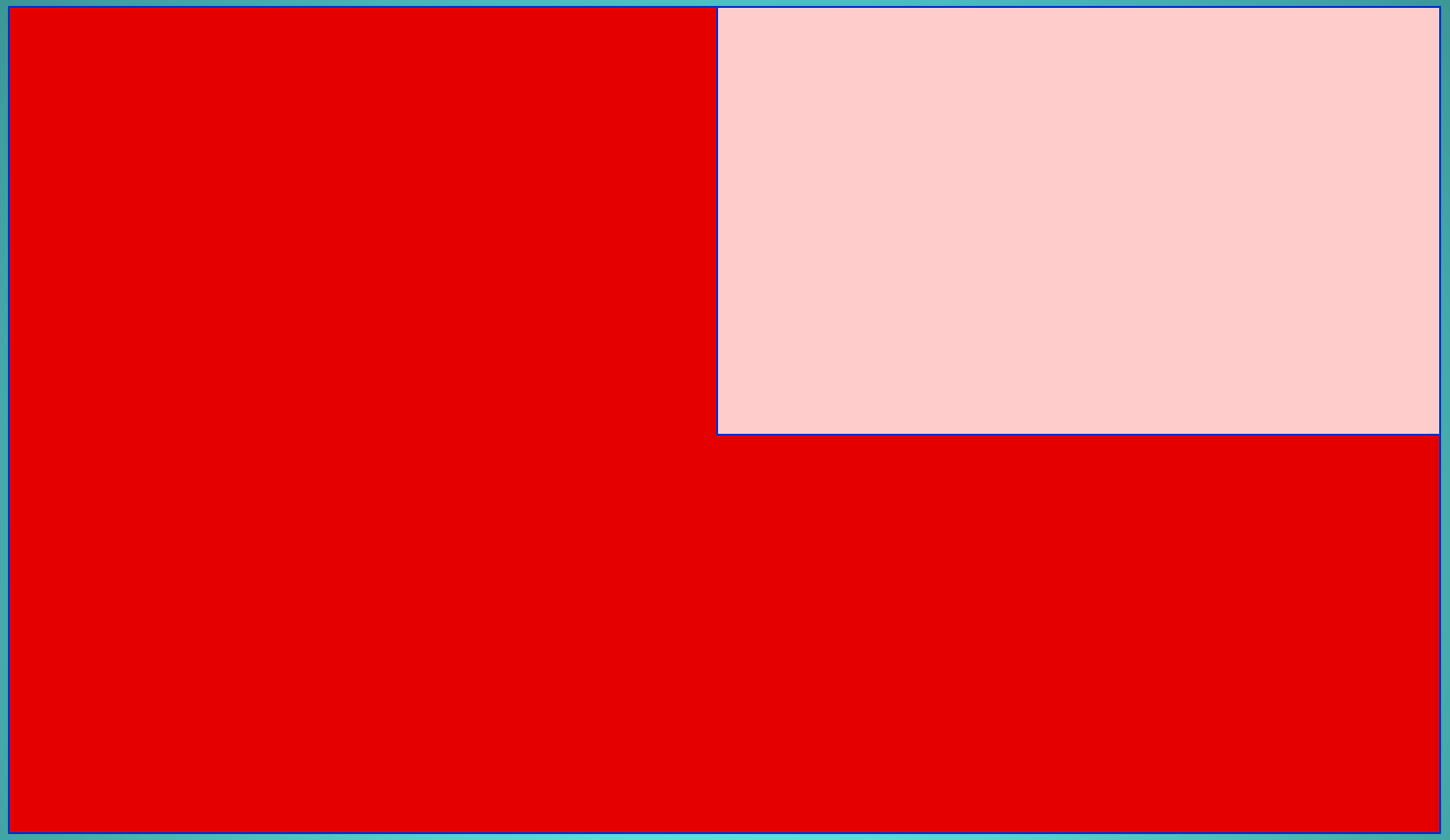

Розміри великого прямокутника 6 і 8 см, а малого – 4 і 3 см. Знайти площу і периметр червоної фігури.

Презентацію підготувала:
вчитель математики
Зеленогірської ЗОШ І-ІІІ ст.
Косюга Л.І.

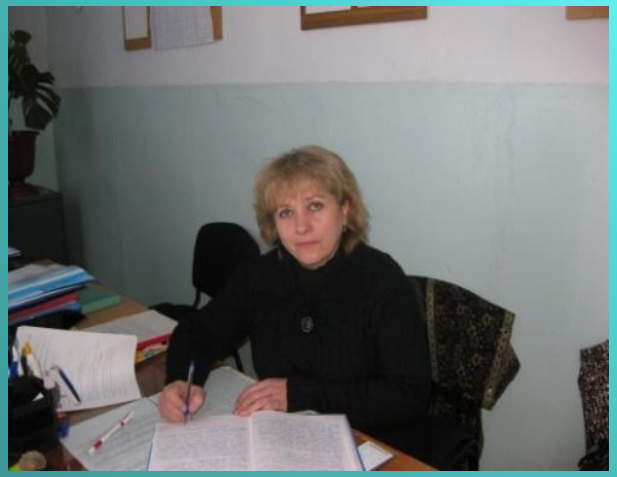

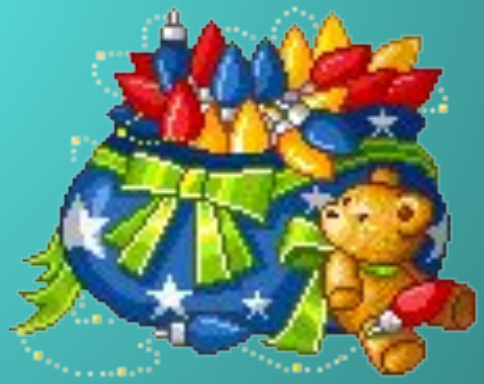