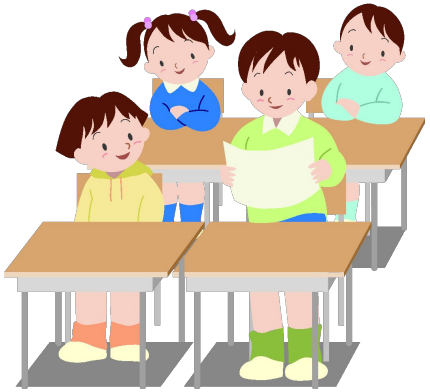

ПЕРИМЕТР МНОГОУГОЛЬНИКА

Математика, 3 класс
УМК «ГАРМОНИЯ»
Войло Л.А.

Страна «Геометрия»

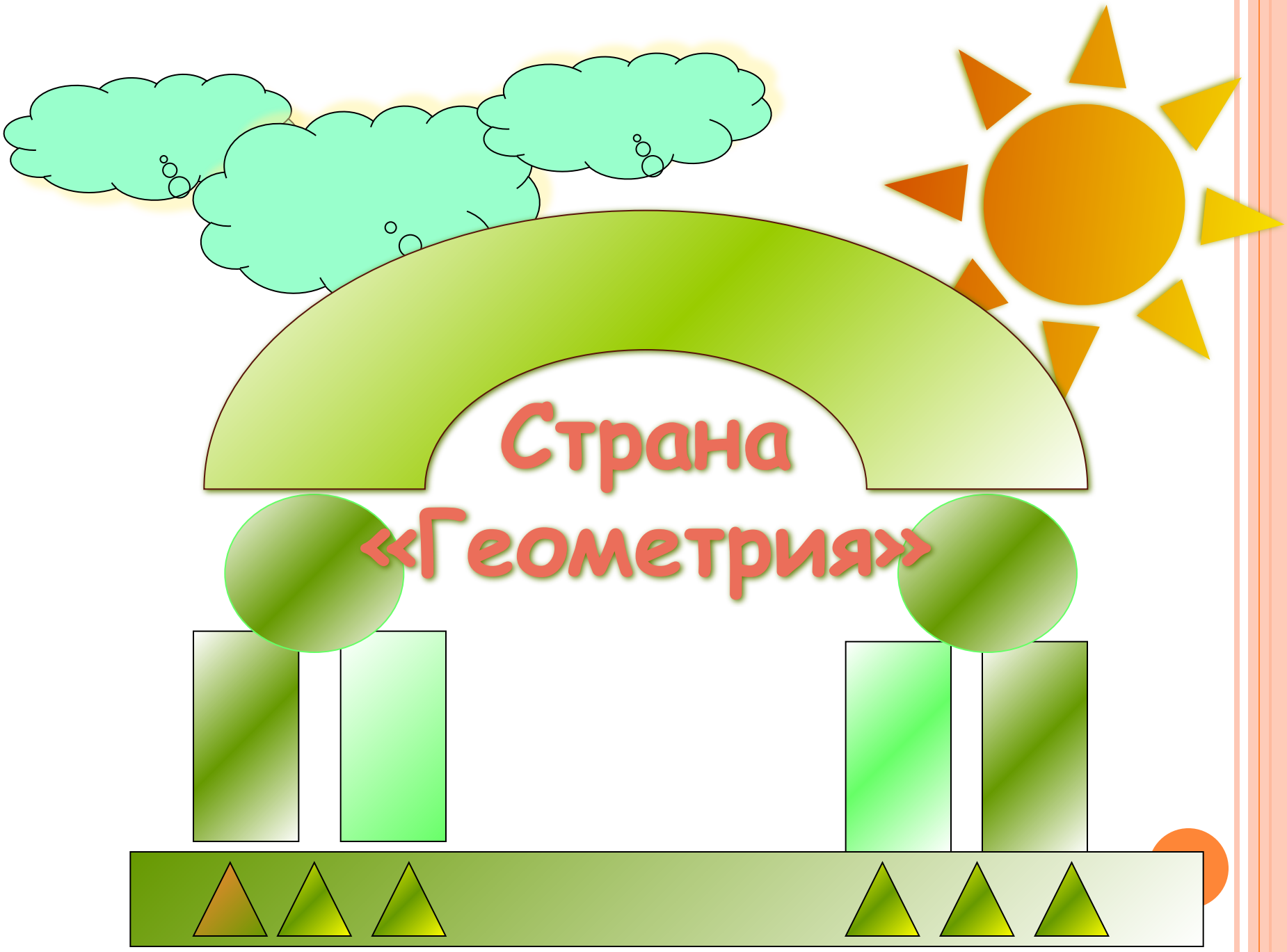

УСТНЫЙ СЧЁТ:

36 -	30	=6	и
58	+40	=98	е
75	+20	=95	м
48-	8	=40	п
16+(5+5)=		26	е
(60-20)-30=		10	т
5+5+5=		5·3	р
4+4+4+4=		4·4	р

периметр

ГЕОМЕТРИЧЕСКИЙ МАТЕРИАЛ:

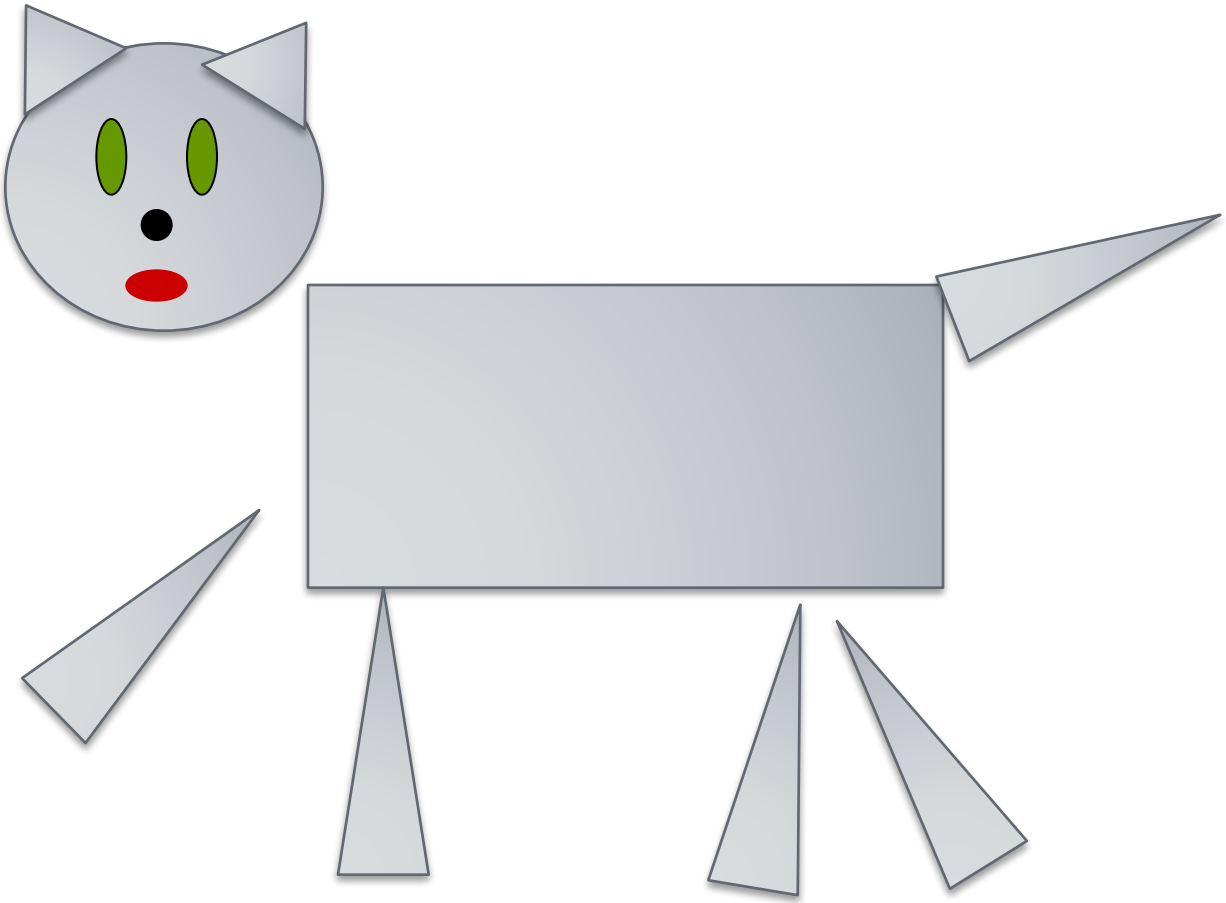

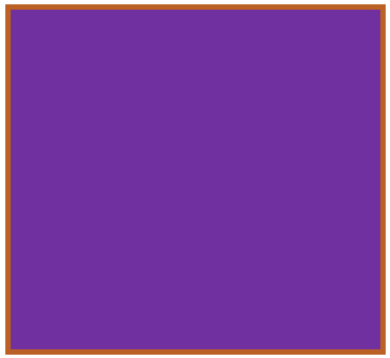

4 угла

Все углы прямые

4

Все стороны равны

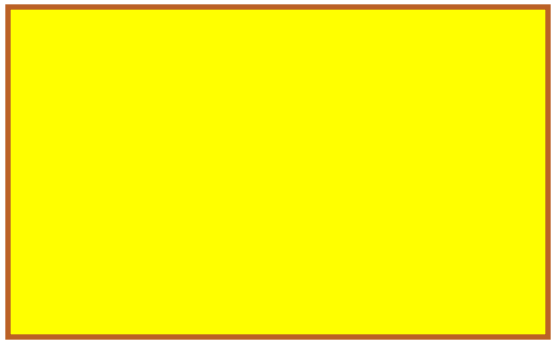

Квадрат

4 угла

Все углы прямые

4

Противоположные стороны равны

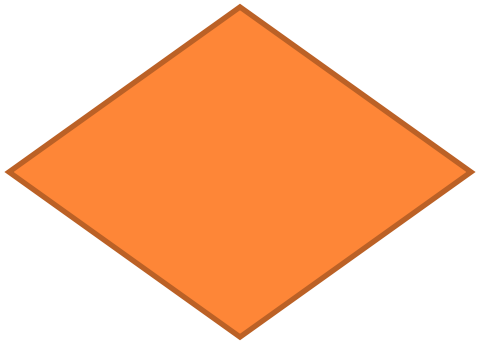

Прямоугольник

4 угла

4 стороны

Четырехугольник

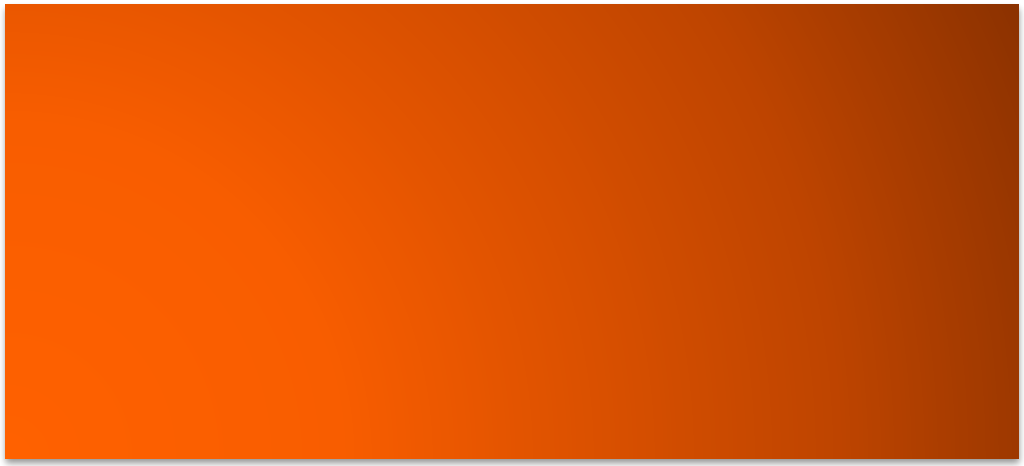

- Начертите прямоугольник со сторонами 5 см и 3 см

5 см

3 см

Что такое периметр многоугольника?

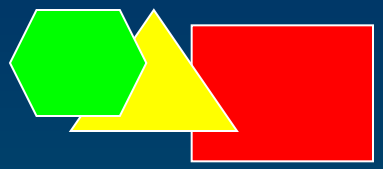

- Сумма длин всех сторон многоугольника называется периметром.
- Периметр многоугольника обозначается заглавной буквой **P** латинского алфавита.

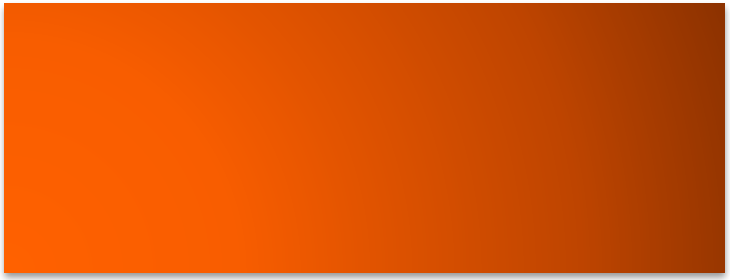

4 см

3 см

$P=4+3+4+3=14$ см

$P=4\cdot2+3\cdot2=14$ см

$P=(4+3)\cdot2=14$ см

$$P=(a+b)\cdot 2,$$

a- длина прямоугольника

b- ширина прямоугольника

НАЙДИТЕ ПЕРИМЕТР ЭТИХ ФИГУР.

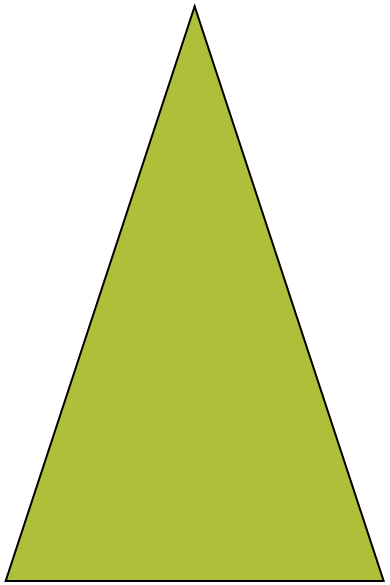

Фигура№1

$7 + 7 + 4 = 18$ см

$7 \cdot 2 + 4 = 18$ см

Фигура №2

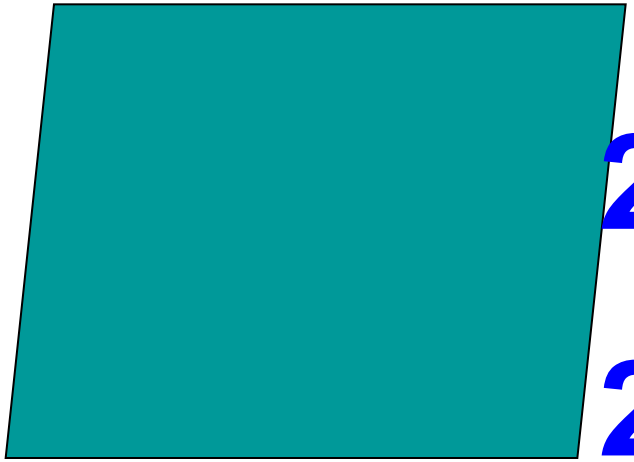

$2 + 2 + 6 + 6 = 16$ см

$2 \cdot 2 + 6 \cdot 2 = 16$ см

Фигура №3

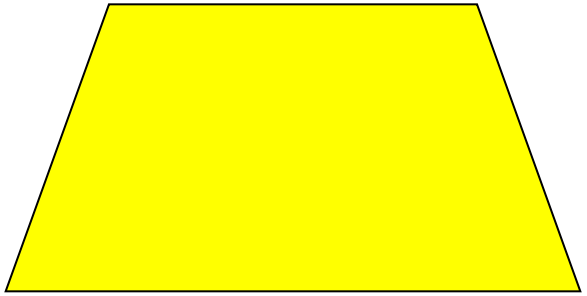

$4 + 4 + 4 + 7 = 19$ см

$4 \cdot 3 + 7 = 19$ см

Фигура №4

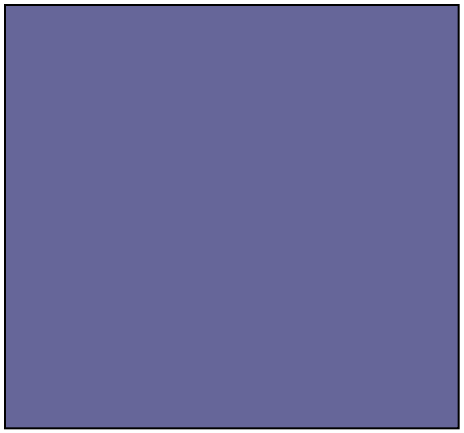

$3 + 3 + 3 + 3 = 12$ см

$3 \cdot 4 = 12$ см

Фигура №5

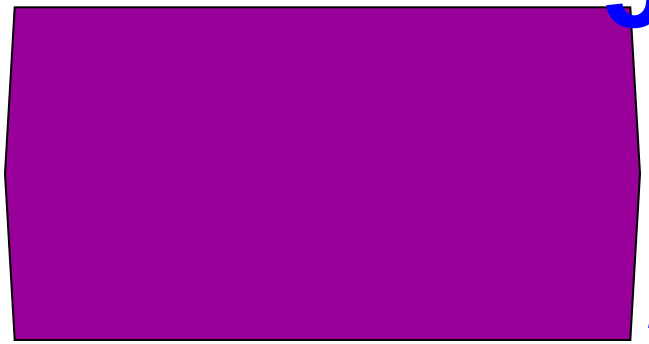

$5 + 2 + 2 + 5 + 2 + 2 =$

18 см

$5 \cdot 2 + 2 \cdot 4 =$ 18 см

Фигура №6

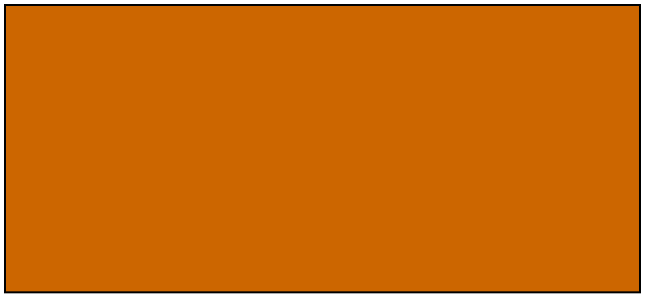

$7 + 2 + 7 + 2 = 18$ см

$7 \cdot 2 + 2 \cdot 2 = 18$ см

$(7 + 2) \cdot 2 = 18$ см

МОЛОДЦЫ!