Урок математики во 2 классе по теме:
«Длина ломаной. Периметр»

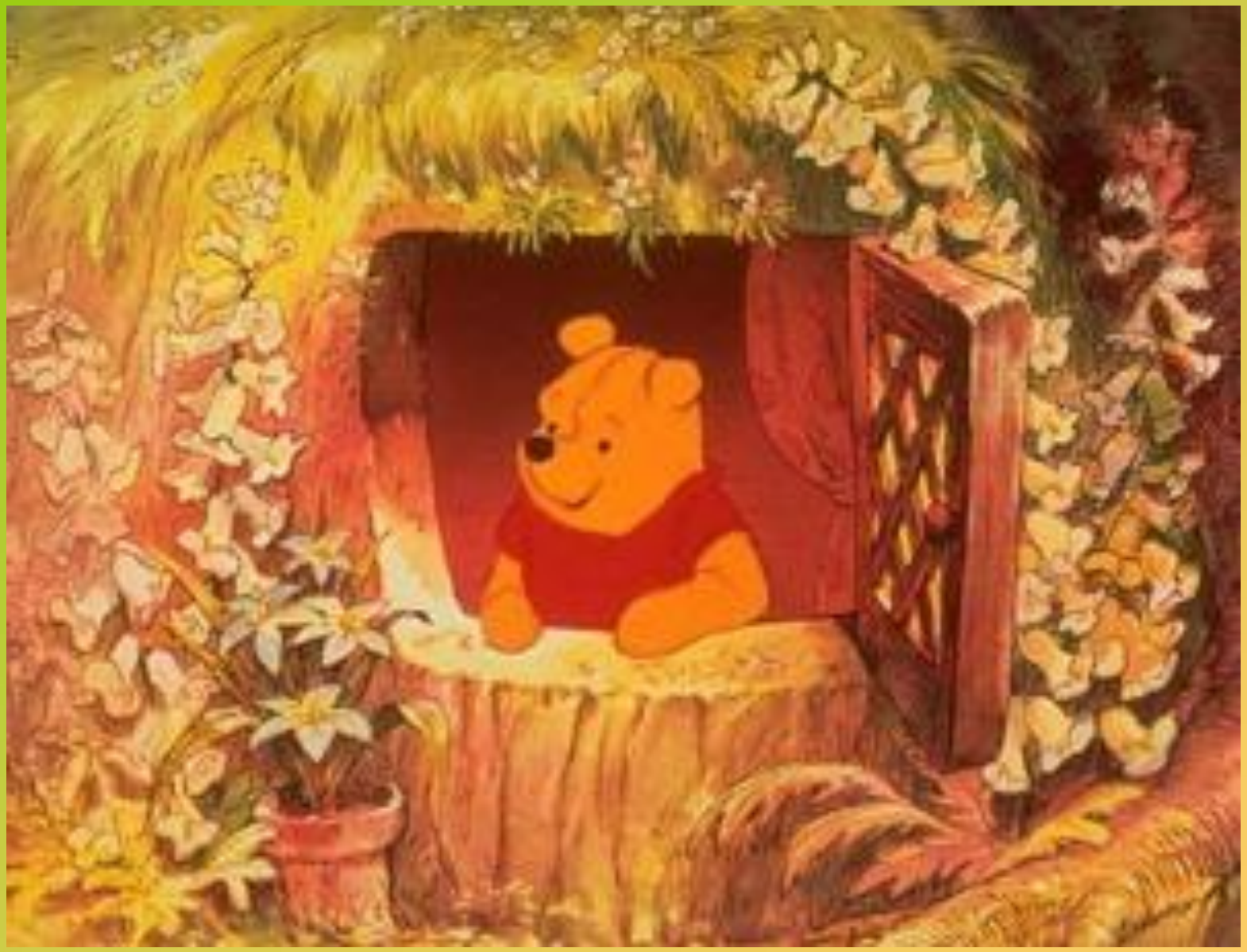

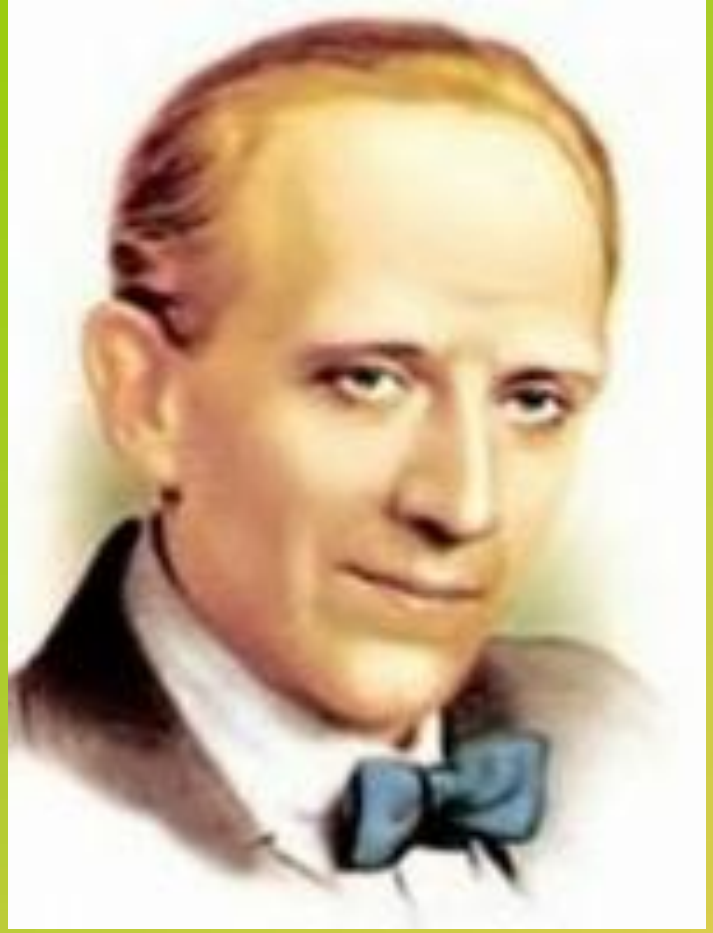

Алан Милн

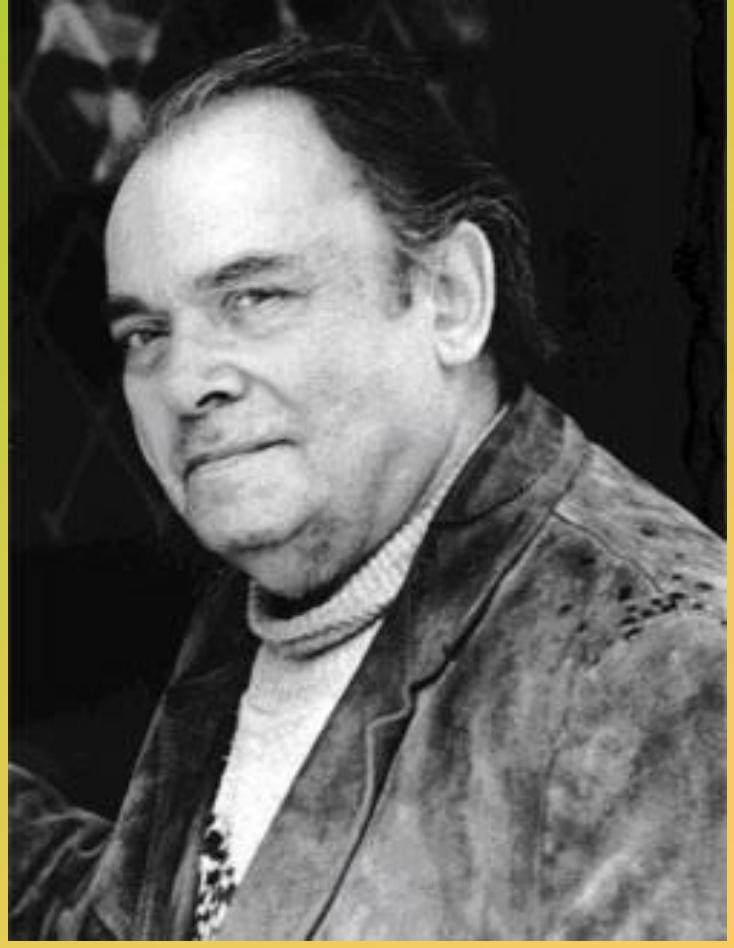

Борис Заходер

Устный счет «Игра в мяч»

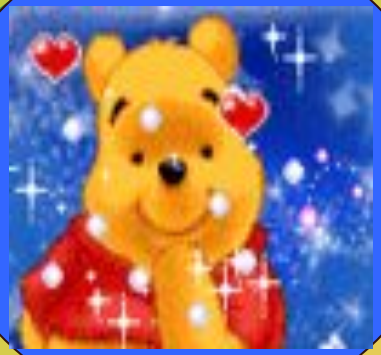

71 60 50 38 6 23 83 71

81

73

44

71

70

МОЛОДЦЫ!

16

23

Выполни программу действий
Считай без ошибок

+30 +9 -30 -8 +26

48 → 78 → 87 → 57 → 49 → 75

МОЛОДЦЫ!

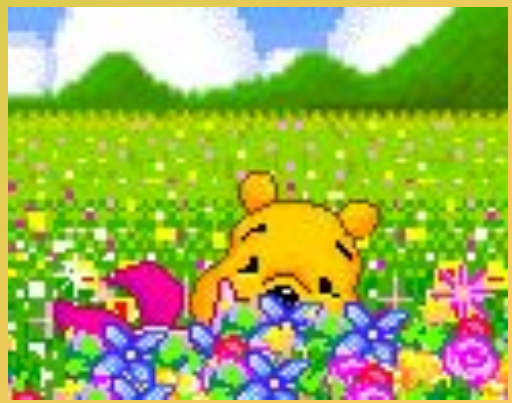

Игра «Четвёртый лишний»

Разделите фигуры на две группы

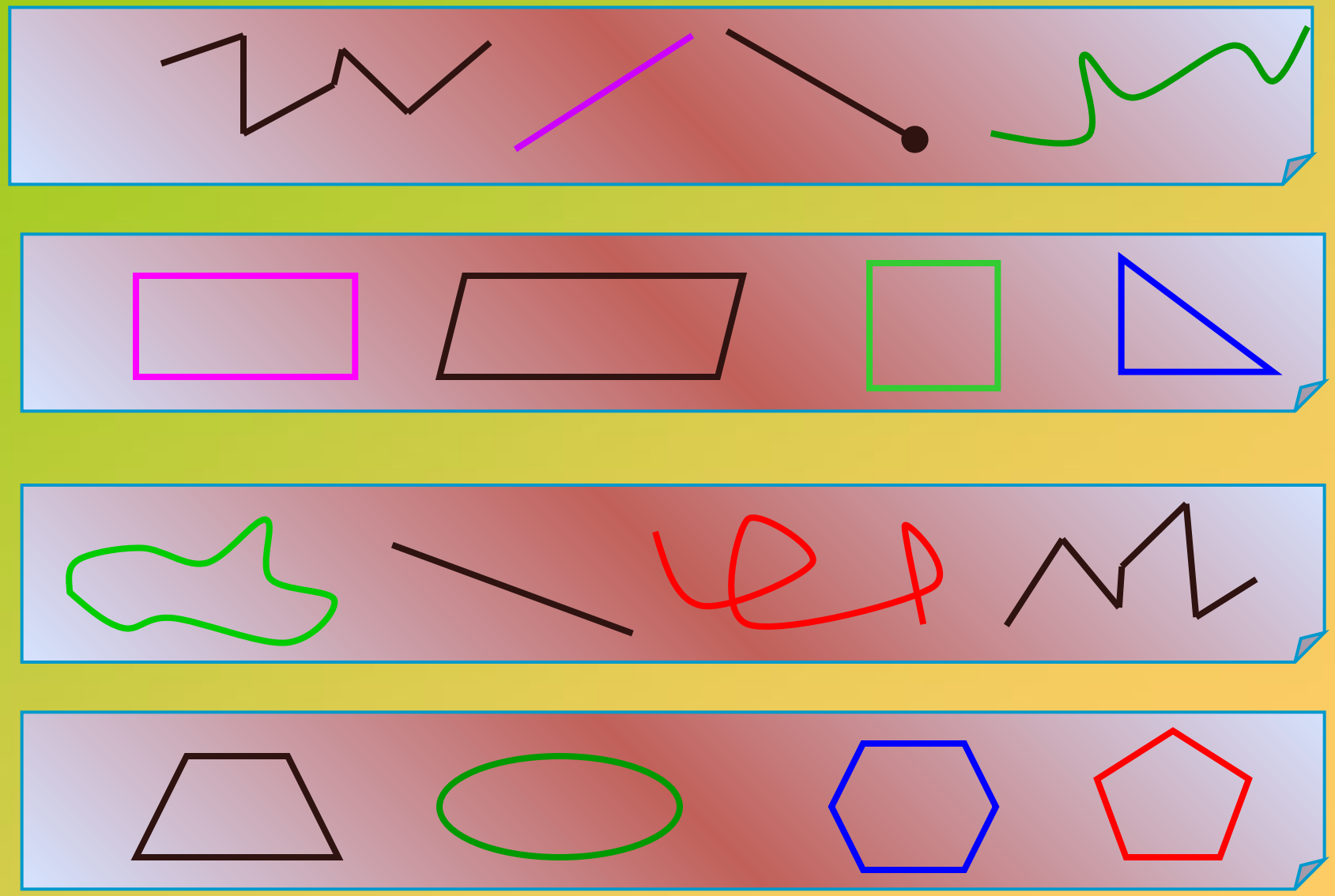

Линии

Молодцы!

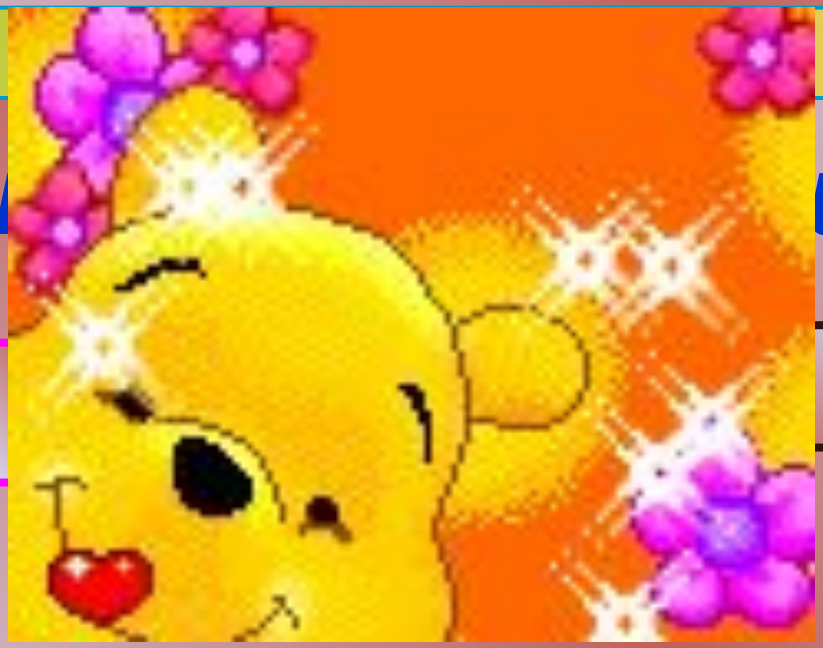

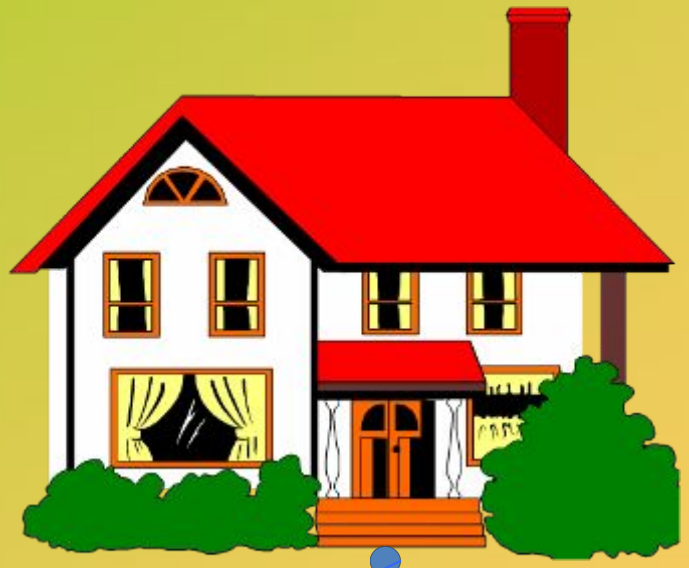

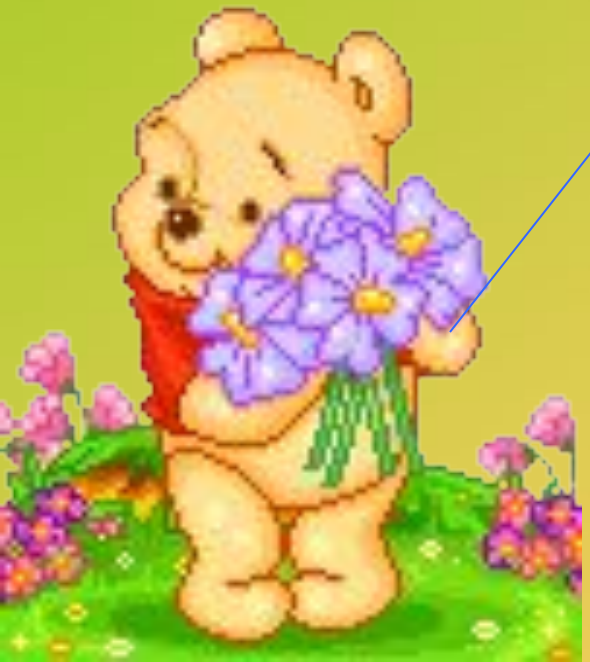

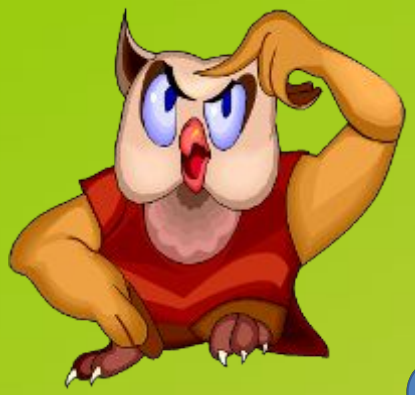

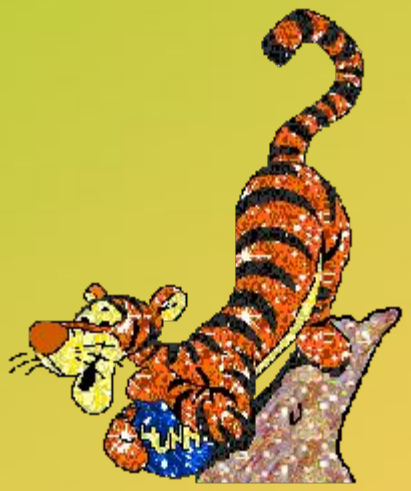

6м

5м

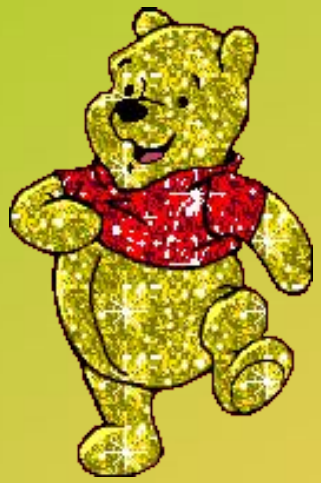

7м

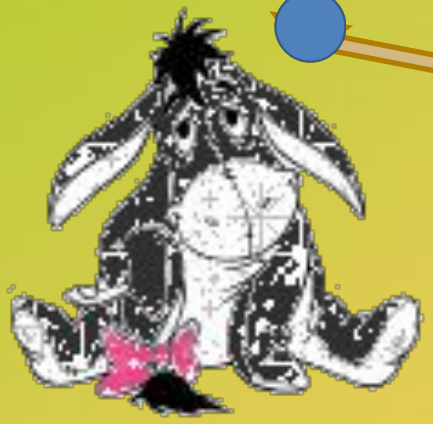

9м

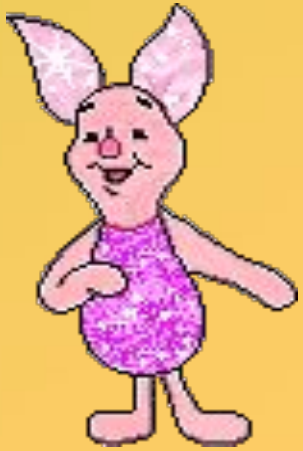

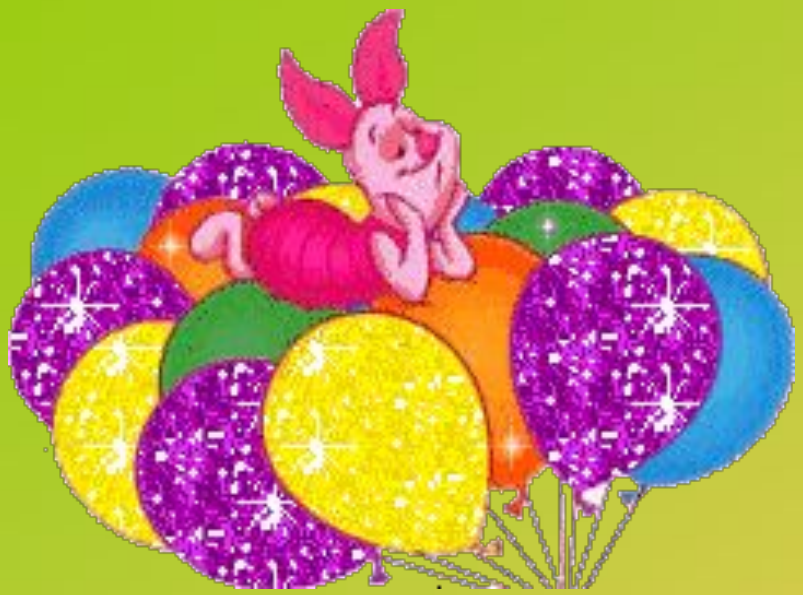

Молодцы!

6+7+9+5= 27(м)-Р

Что такое периметр многоугольника?

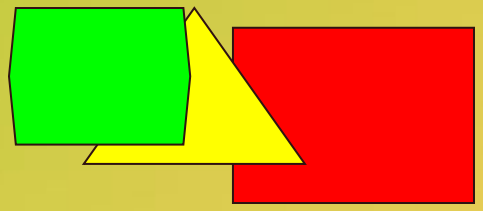

Сумма длин всех сторон многоугольника называется периметром.

Периметр многоугольника обозначается заглавной буквой Р латинского алфавита.

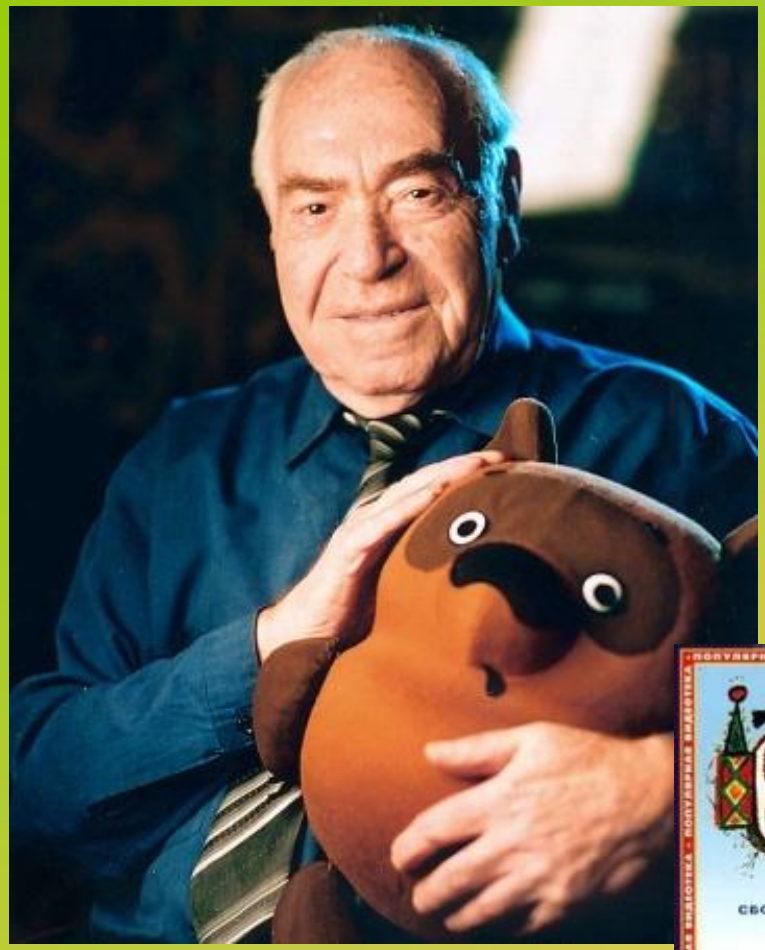

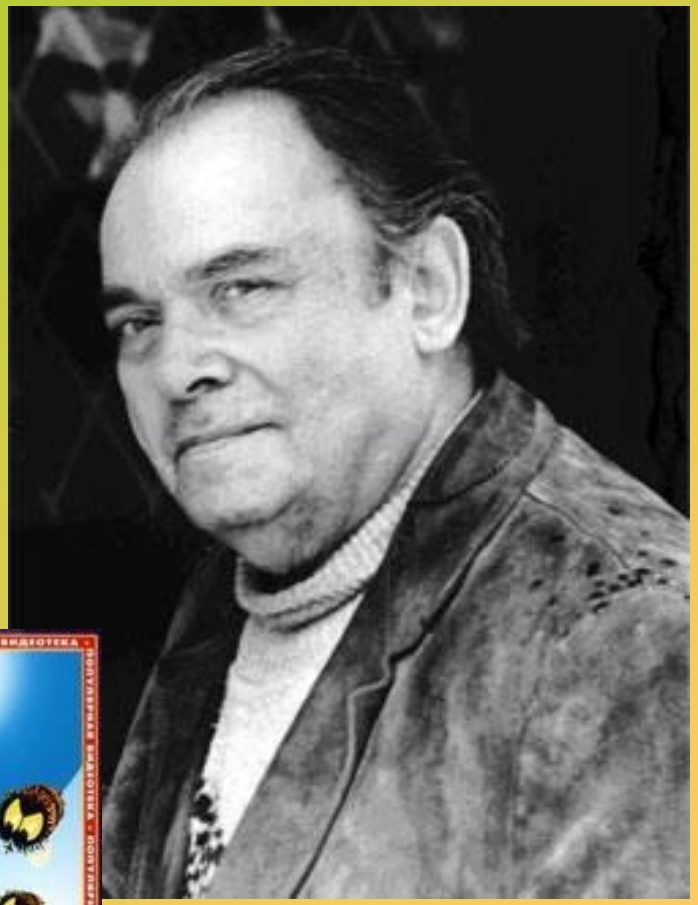

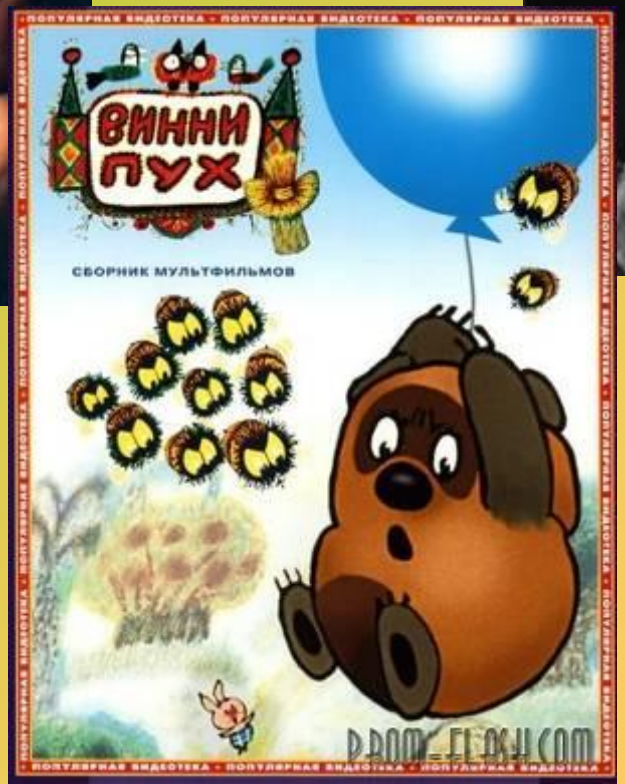

Ф. Хитрук

Б. Заходер

1. *Вымой лапы.*
2. *Открой кран*
3. *Сядь за стол*
4. *Закрой кран*
5. *Вытри лапы полотенцем.*
6. *Съешь мёд.*
7. *Возьми ложку*

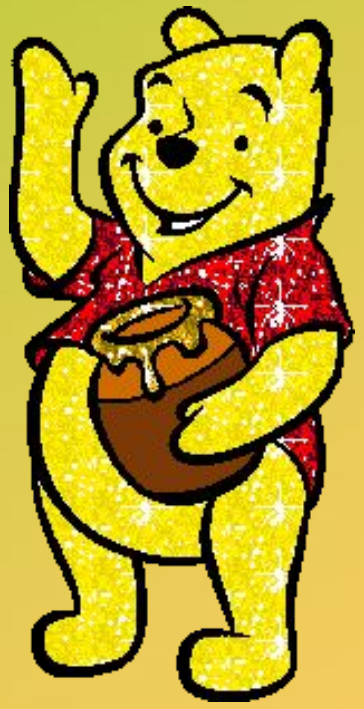

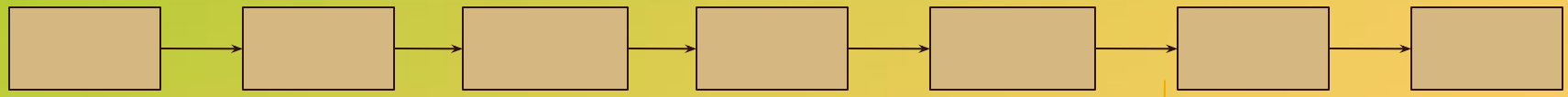

УЗЕЛОК НА ПАМЯТЬ

- ***Как найти длину ломаной?***

Измерить длины звеньев

и результаты сложить.

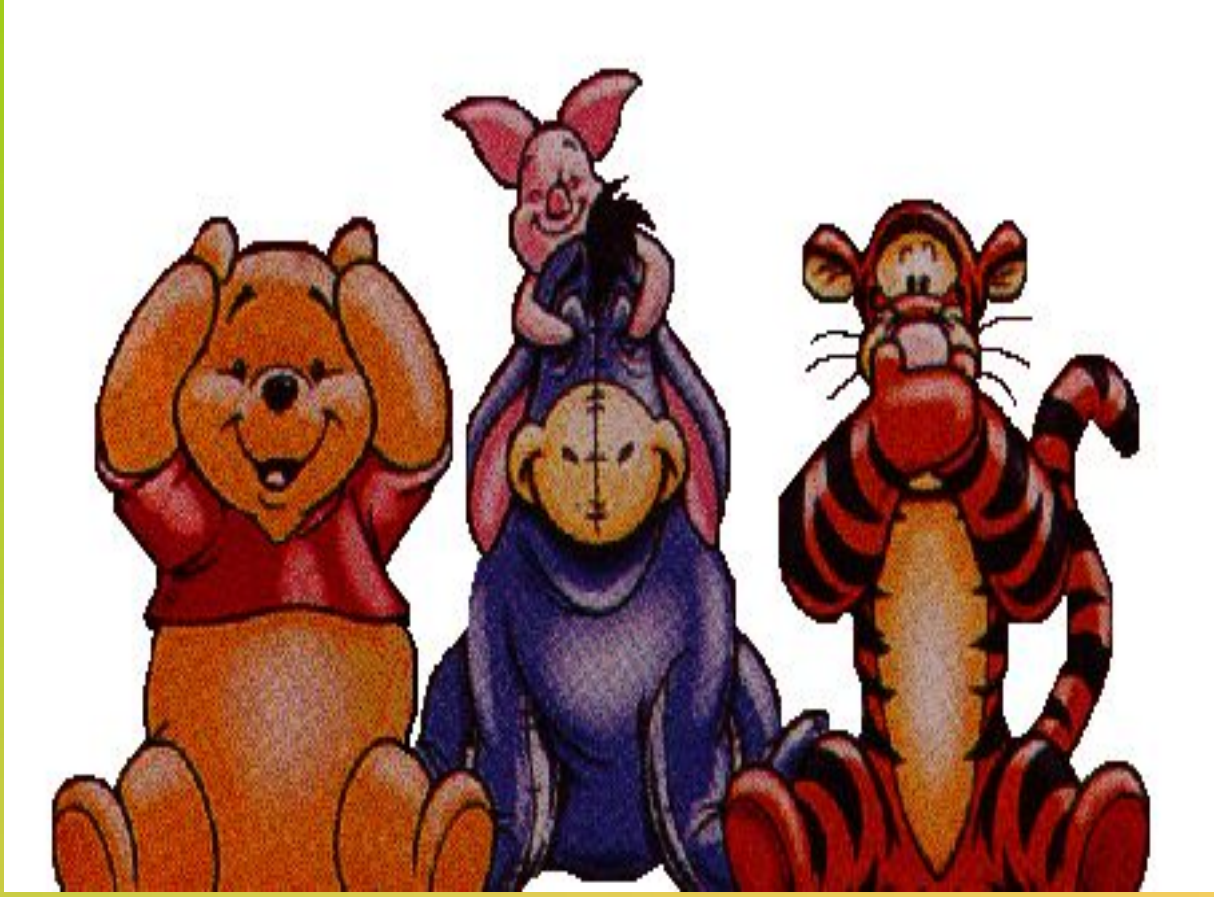

- ***Что такое периметр?***

Сумма длин всех сторон многоугольника.

Молодцы, ребята!

Спасибо за урок!