Здравствуйте, ребята!

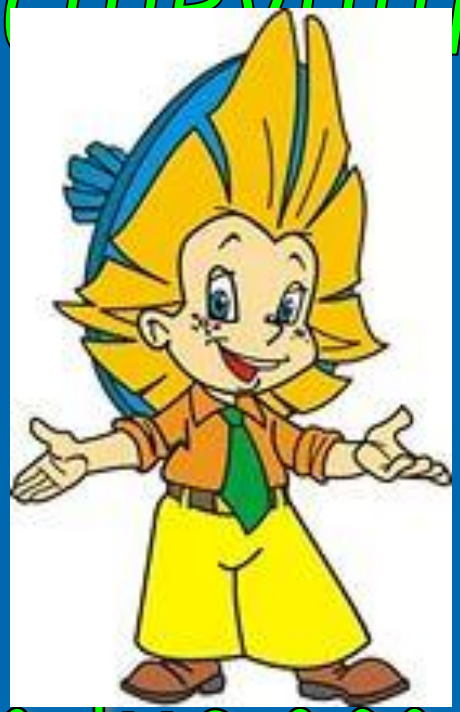

У нас сегодня все получится!

Разминка

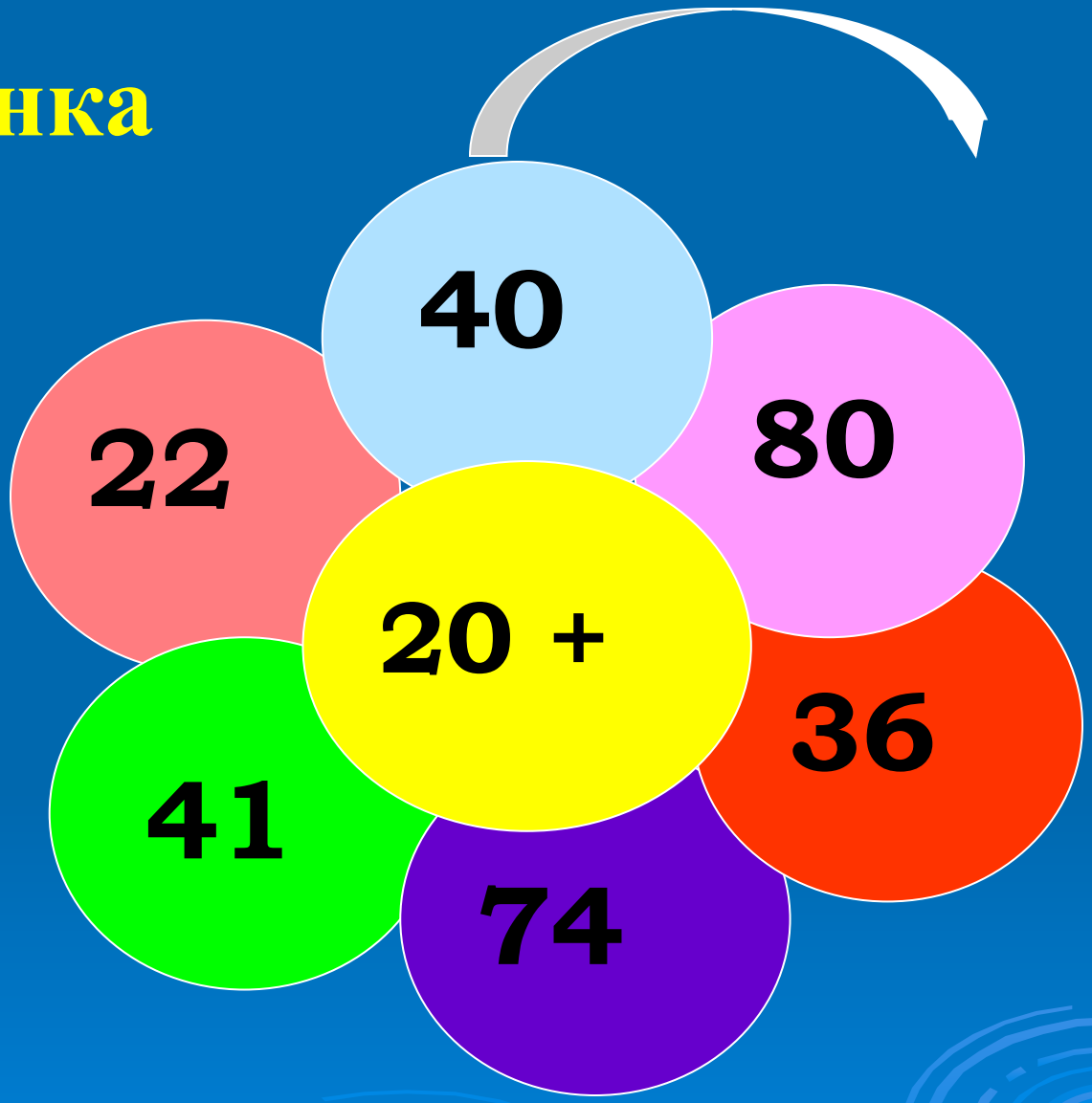

Разминка

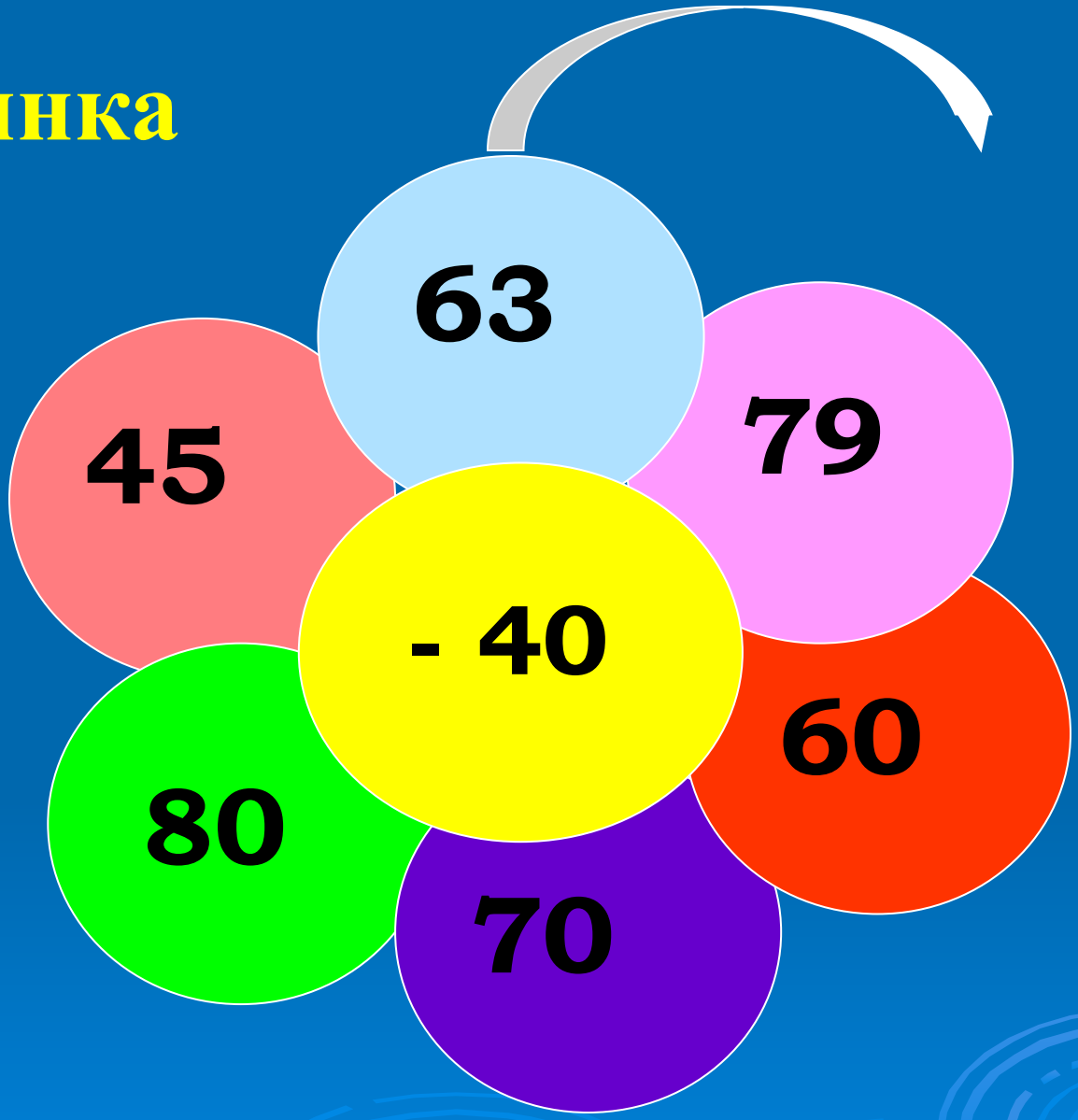

Как называются эти фигуры?

1)

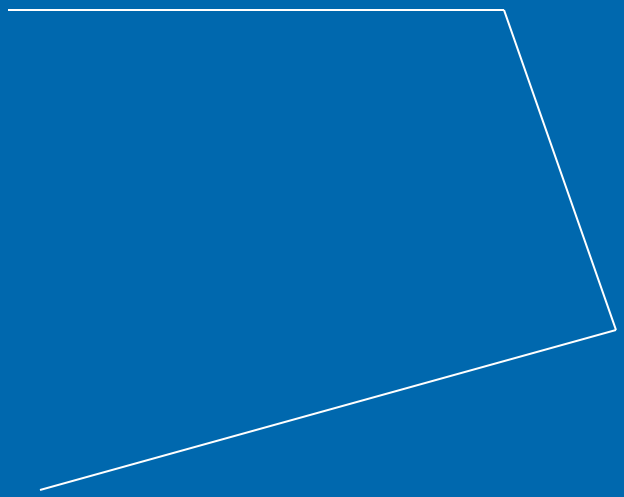

2)

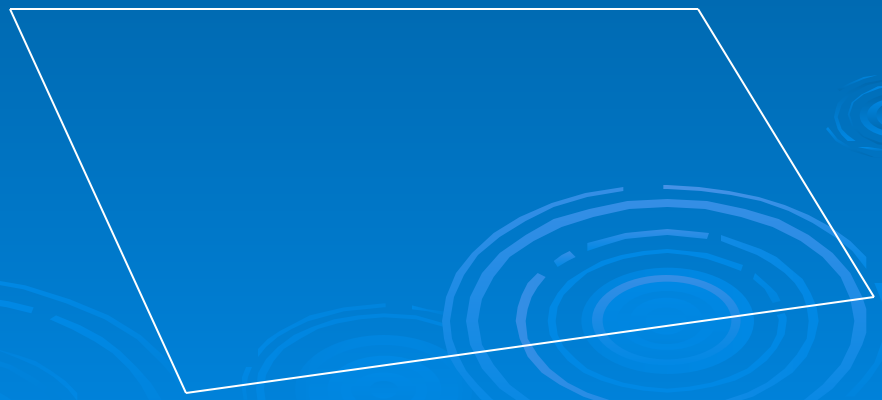

Наша детская площадка

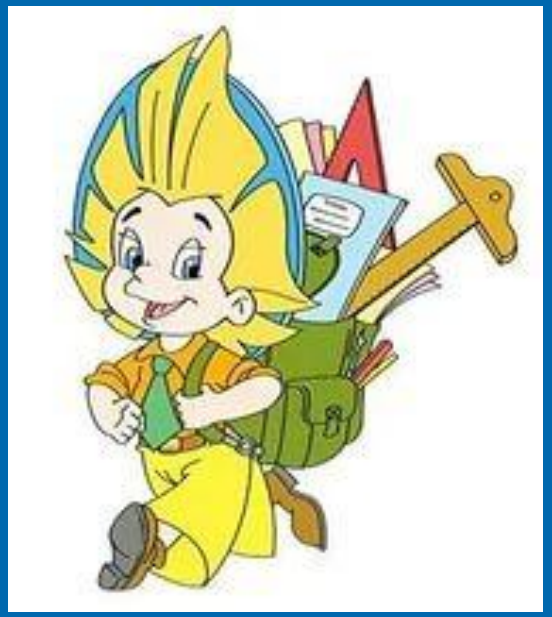

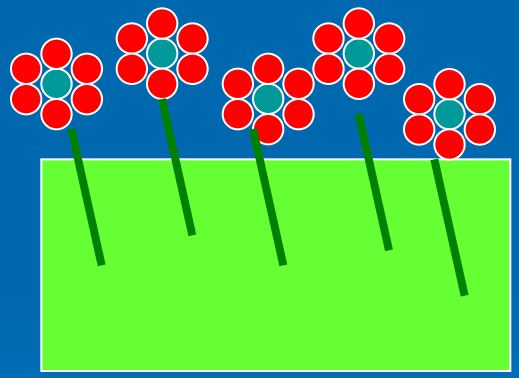

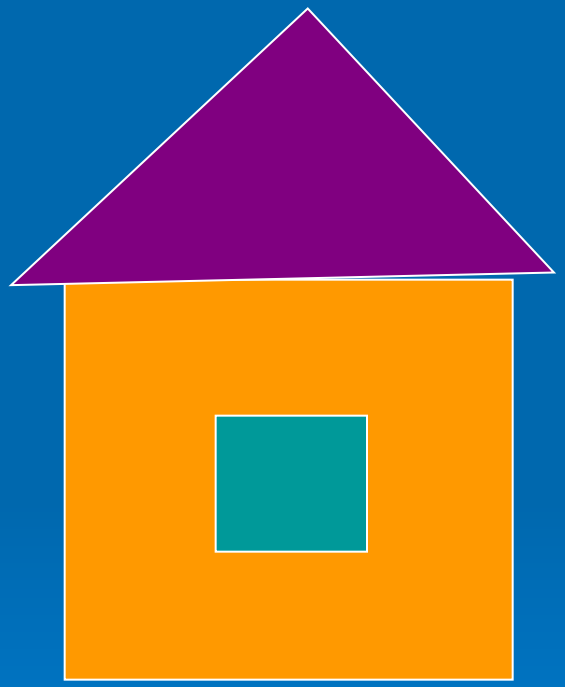

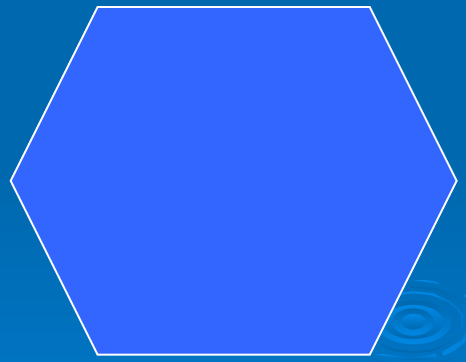

Найди длину крыши дома Незнайки

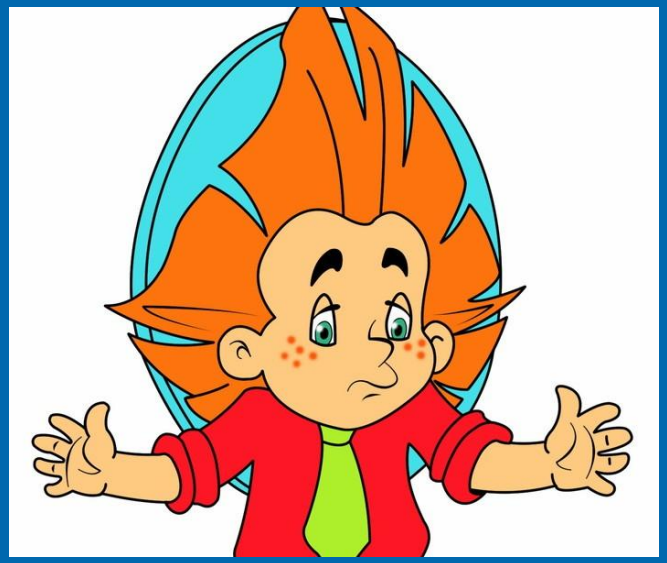

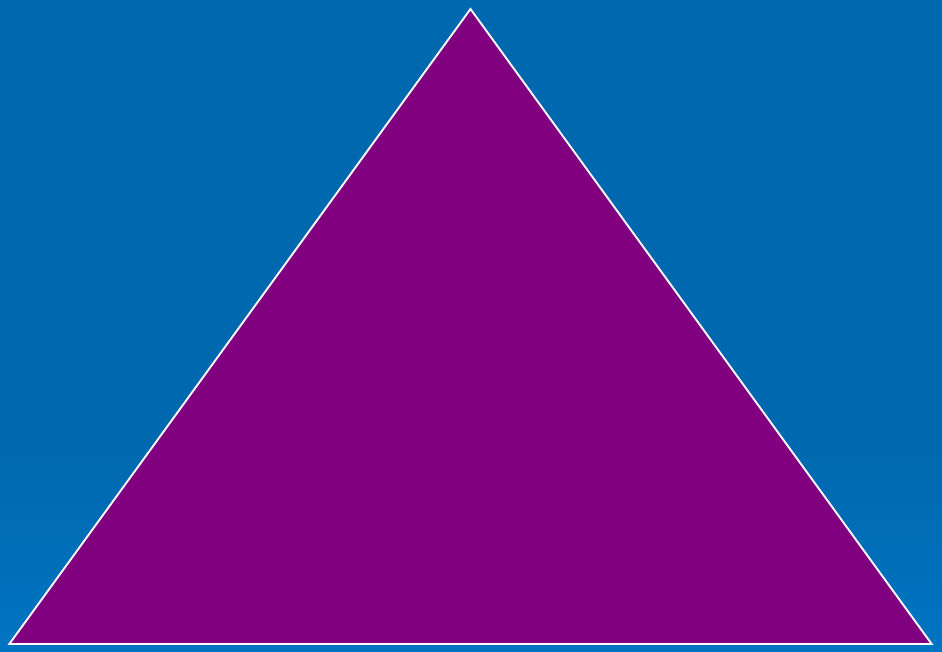

Как представить длину крыши дома Незнайки ?

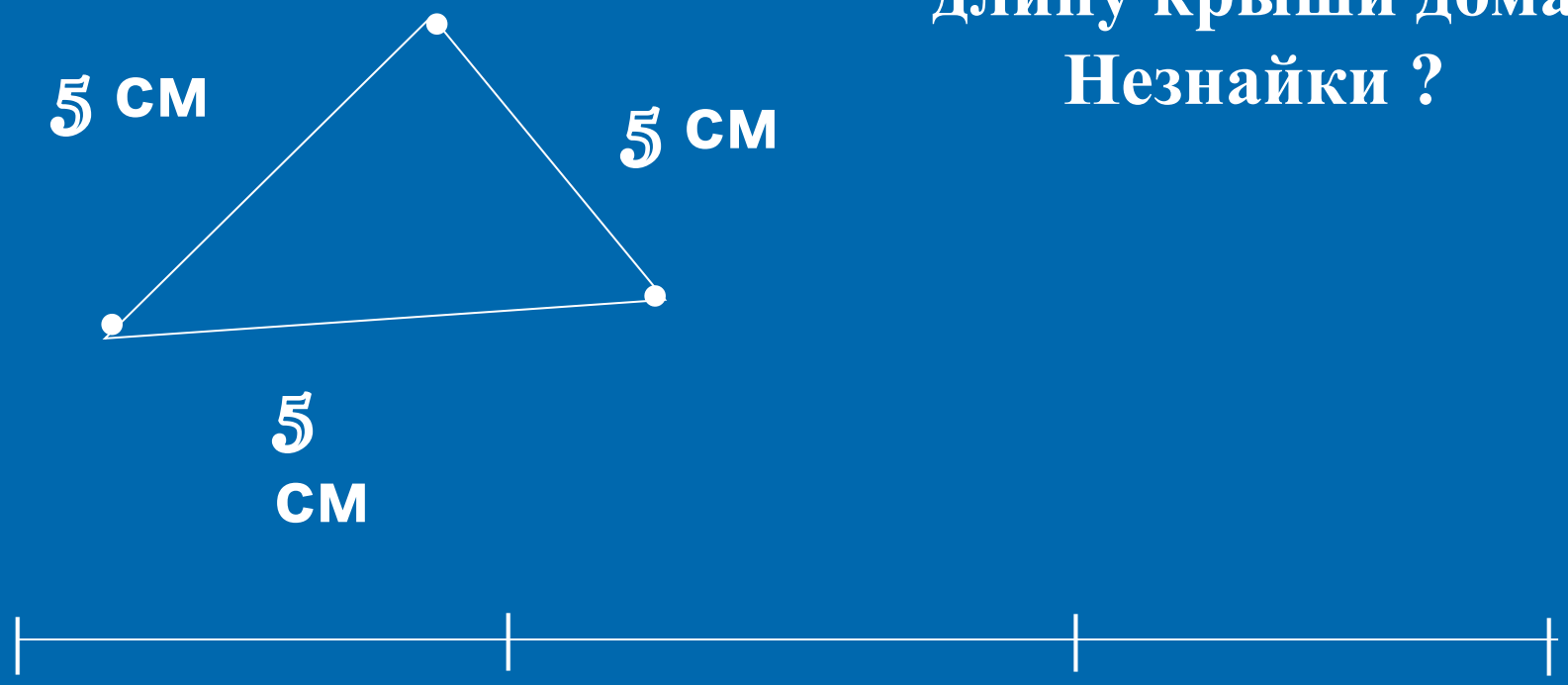

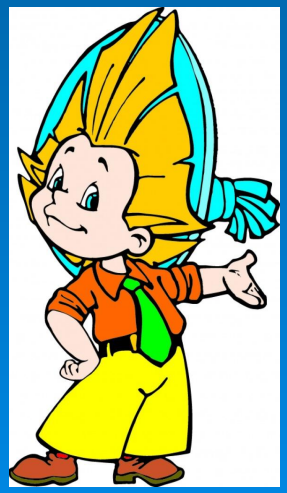

5 см + 5 см + 5 см = 15 см
такова длина крыши

ПЕРИМЕТР МНОГОУГОЛЬНИКА

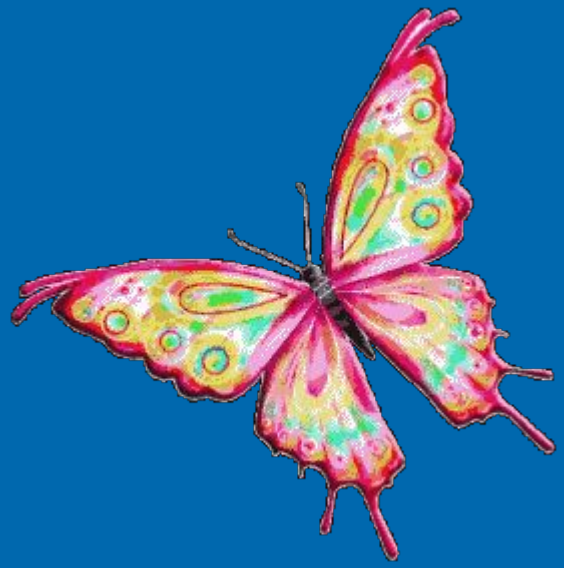

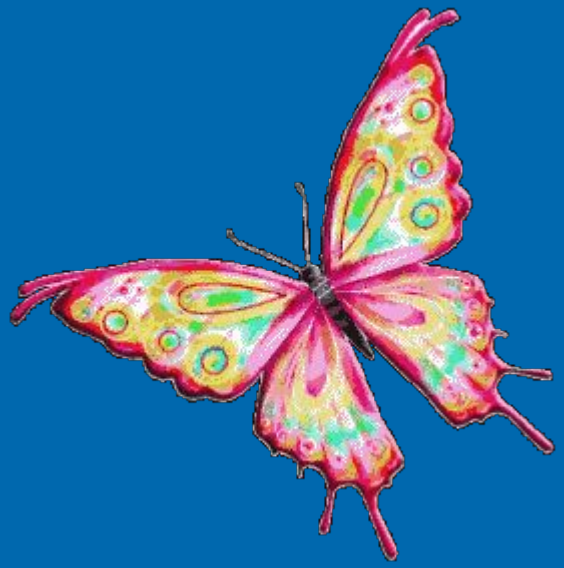

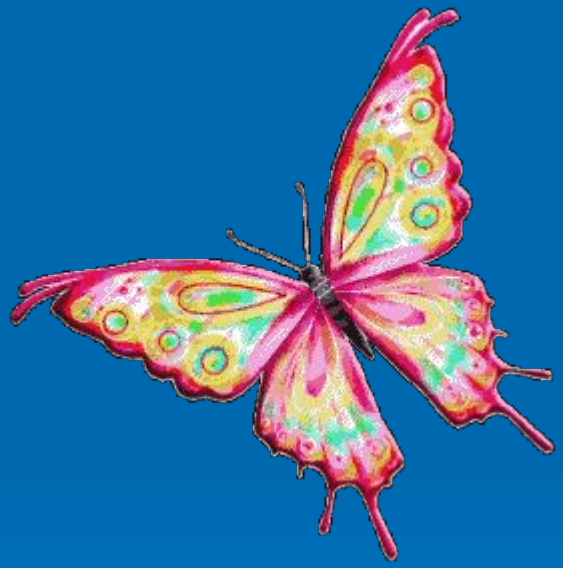

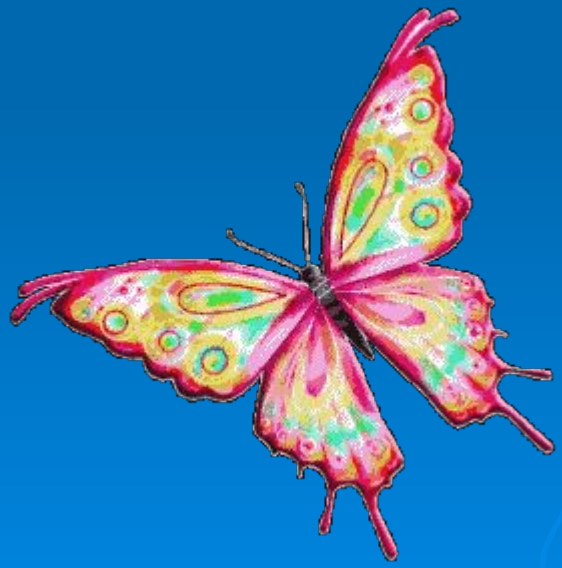

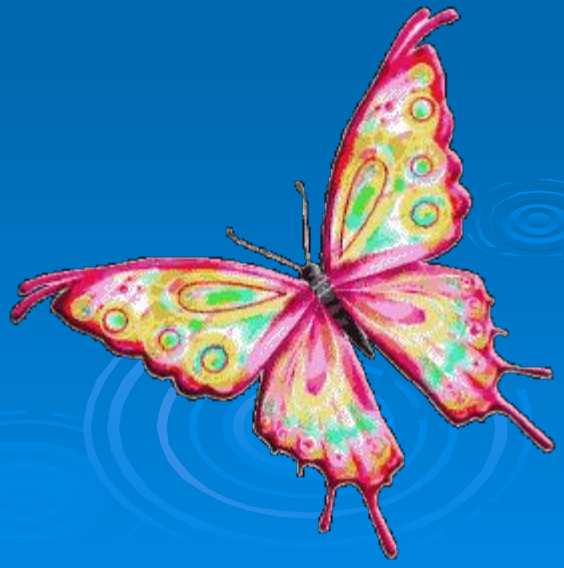

P - периметр

МОЛОДЦЫ!!!

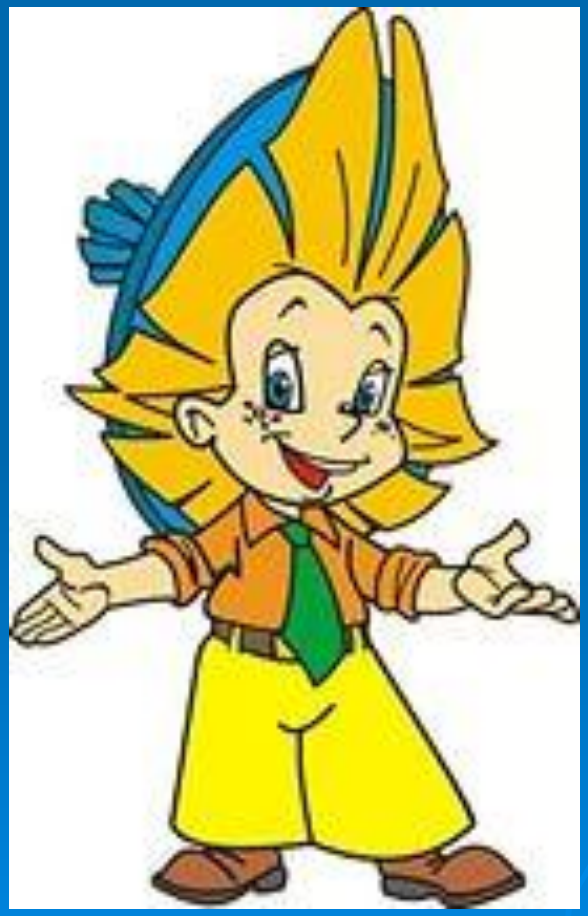

Спасибо за урок!