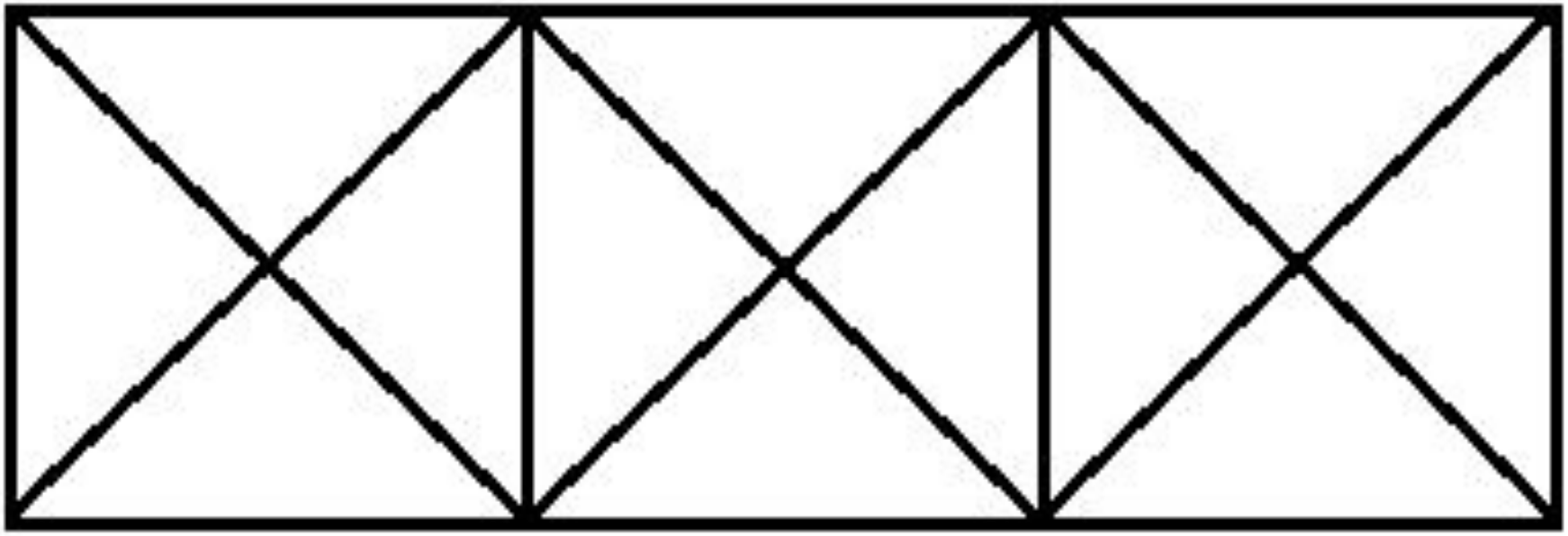

Какие фигуры изображены на рисунке?
Сколько на нем треугольников?

Что такое периметр?

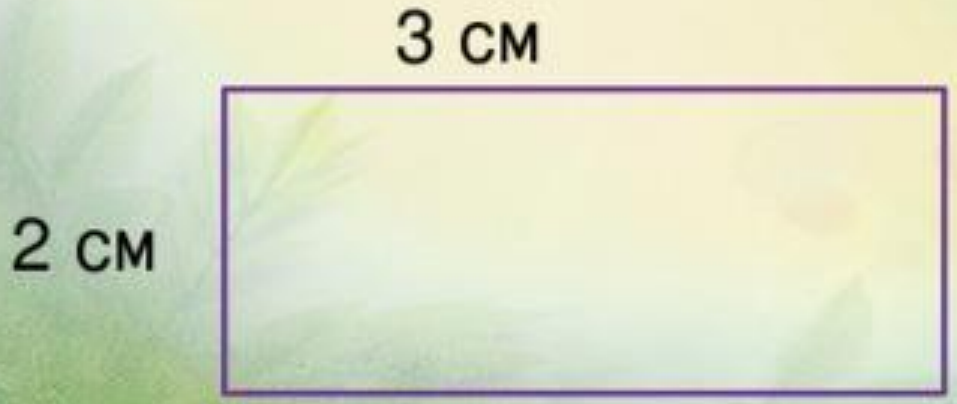

Периметр – это сумма всех длин сторон многоугольника.

Периметр обозначается буквой латинского алфавита – Р (пэ), измеряется в мм, см, дм, м, км.

Чему равен периметр прямоугольника?

Формулы периметра.

- $P = a+b+c$ – периметр треугольника;
- $P=2(a+b)$ – периметр прямоугольника;
- $P=4a$ – периметр квадрата.

MyShared

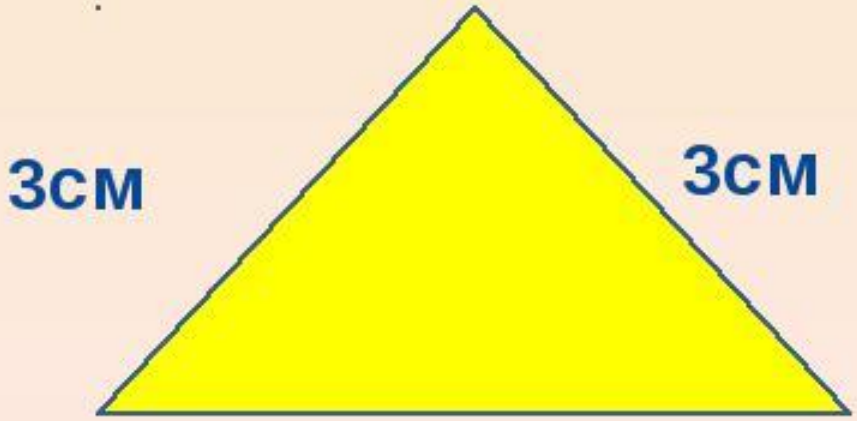

Вычисли периметр треугольника. Выбери правильный ответ.

10 см

11 см

45 см

Сторона квадрата равна 3 см. Чему равен периметр?

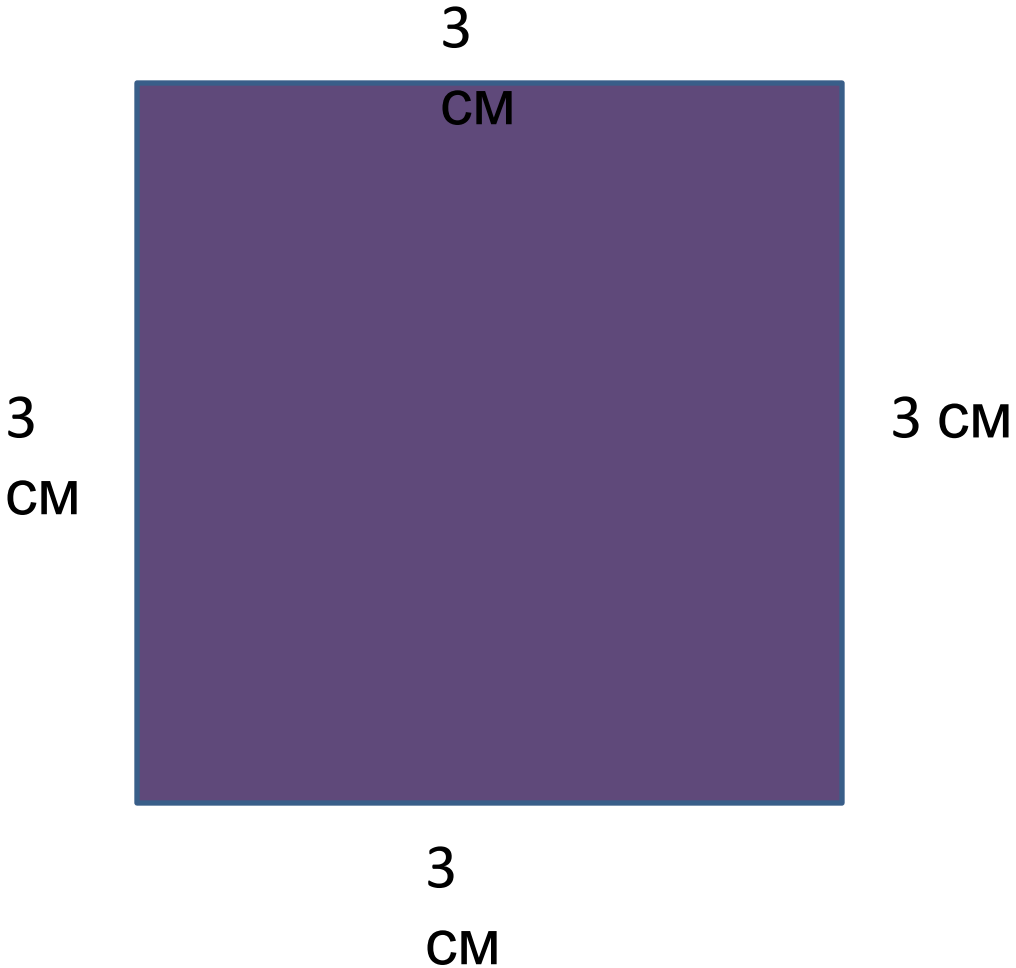

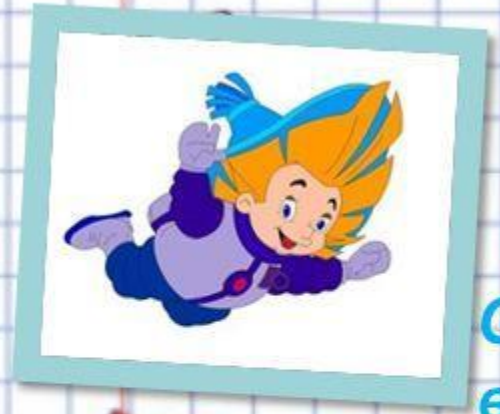

Помогите Незнайке решить задачу.

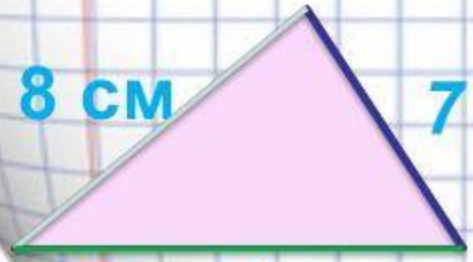

Одна сторона треугольника равна 7 см, вторая – 8 см, а третья – на 4 см больше второй стороны. Найди периметр треугольника.

Решение:

1) 8 + 4 = 12 (см)

2) 7 + 8 + 12 = 27 (см)

Ответ: периметр треугольника равен 27 см.

MyShared

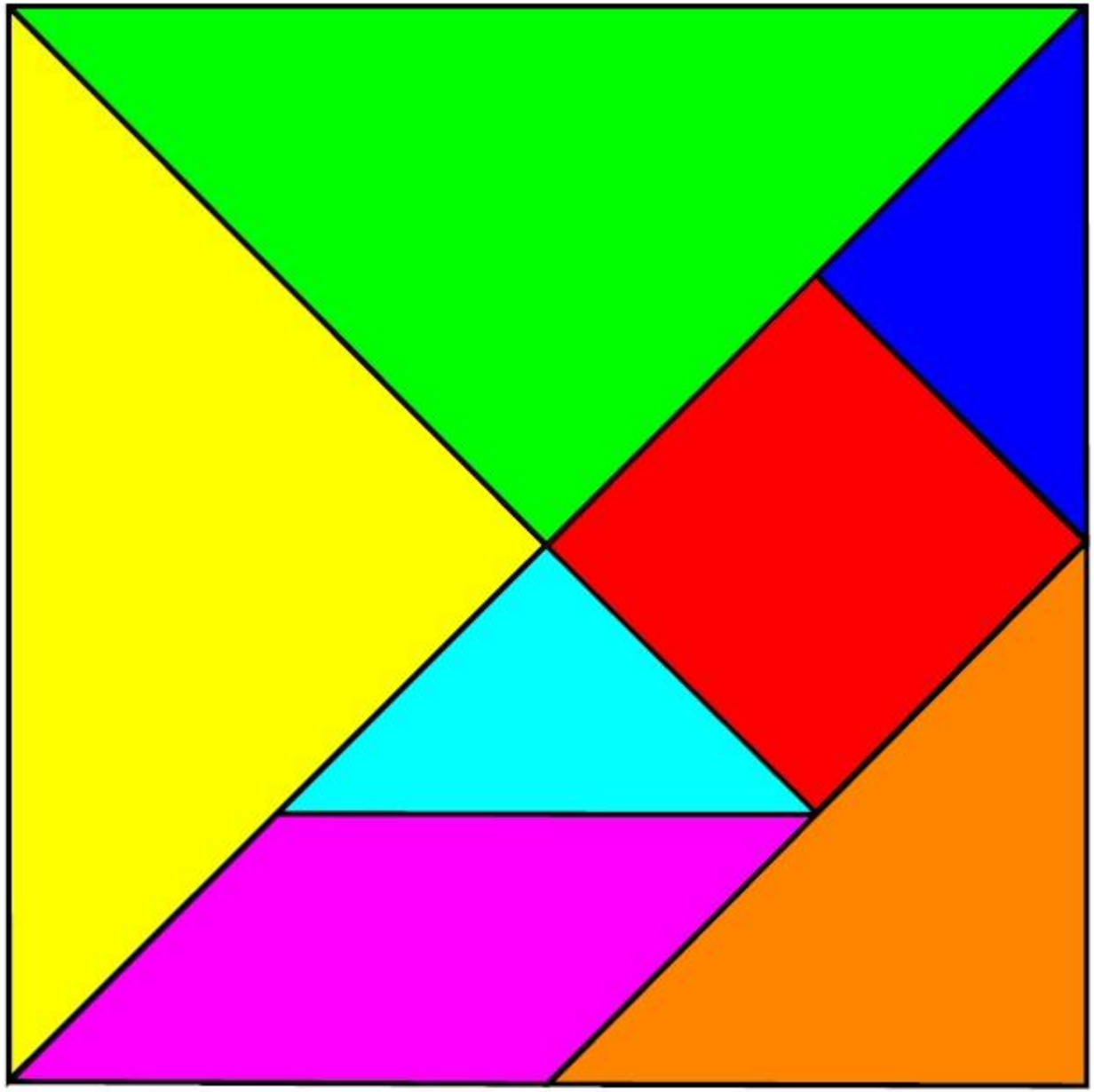

Танграм

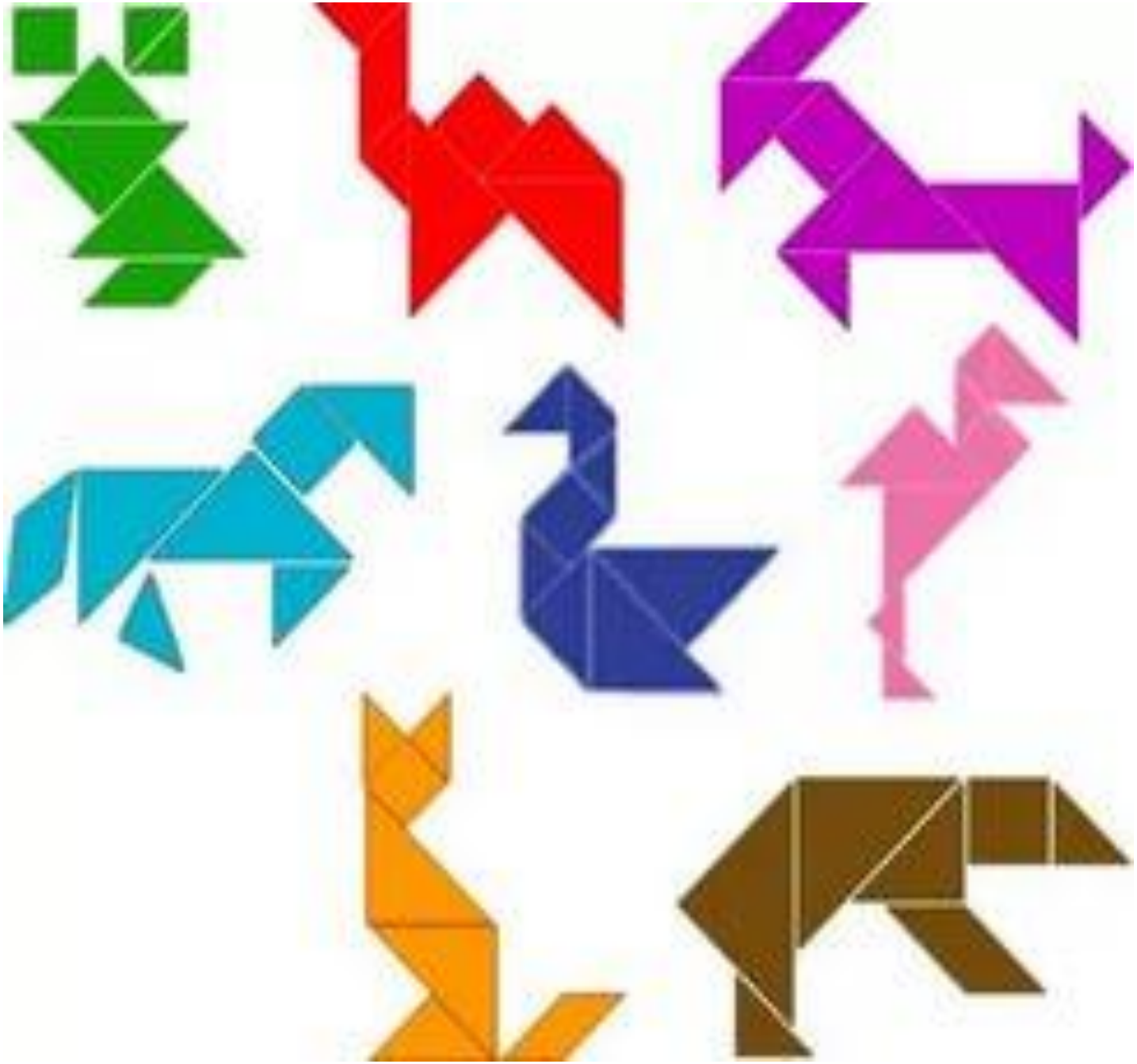

Закончи предложение

- 1. На уроке я узнал (а)……
- Своей работой на уроке я …….
- Теперь я умею……
- За урок я……..

http://linda6035.ucoz.ru/