# ГЕОМЕТРИЯ

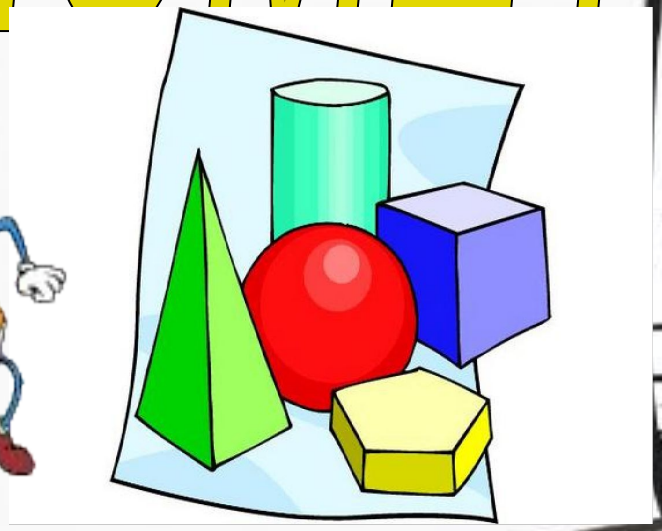

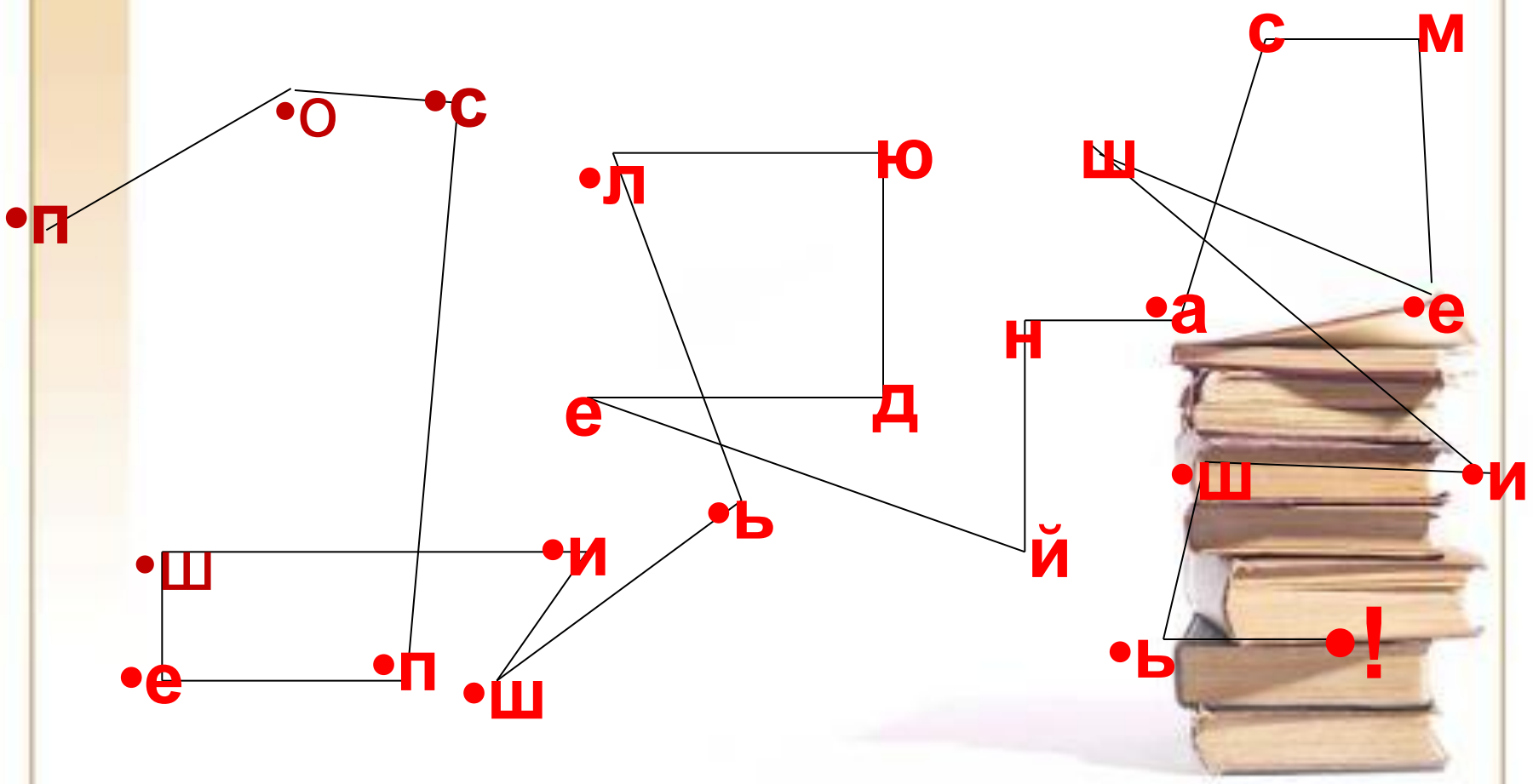
с
м
о
с
ю
ш
л
п
а
е
н
е
д
ш
и
ь
ш
и
й
ь
!
е
п
ш

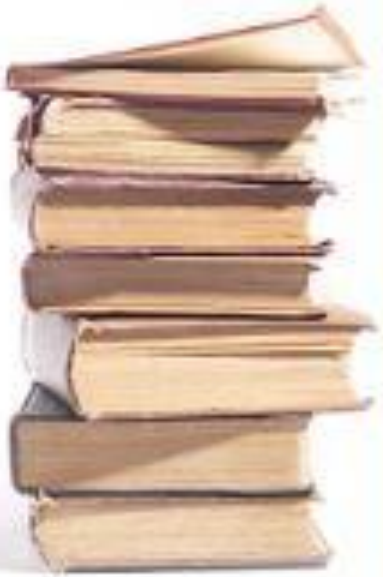

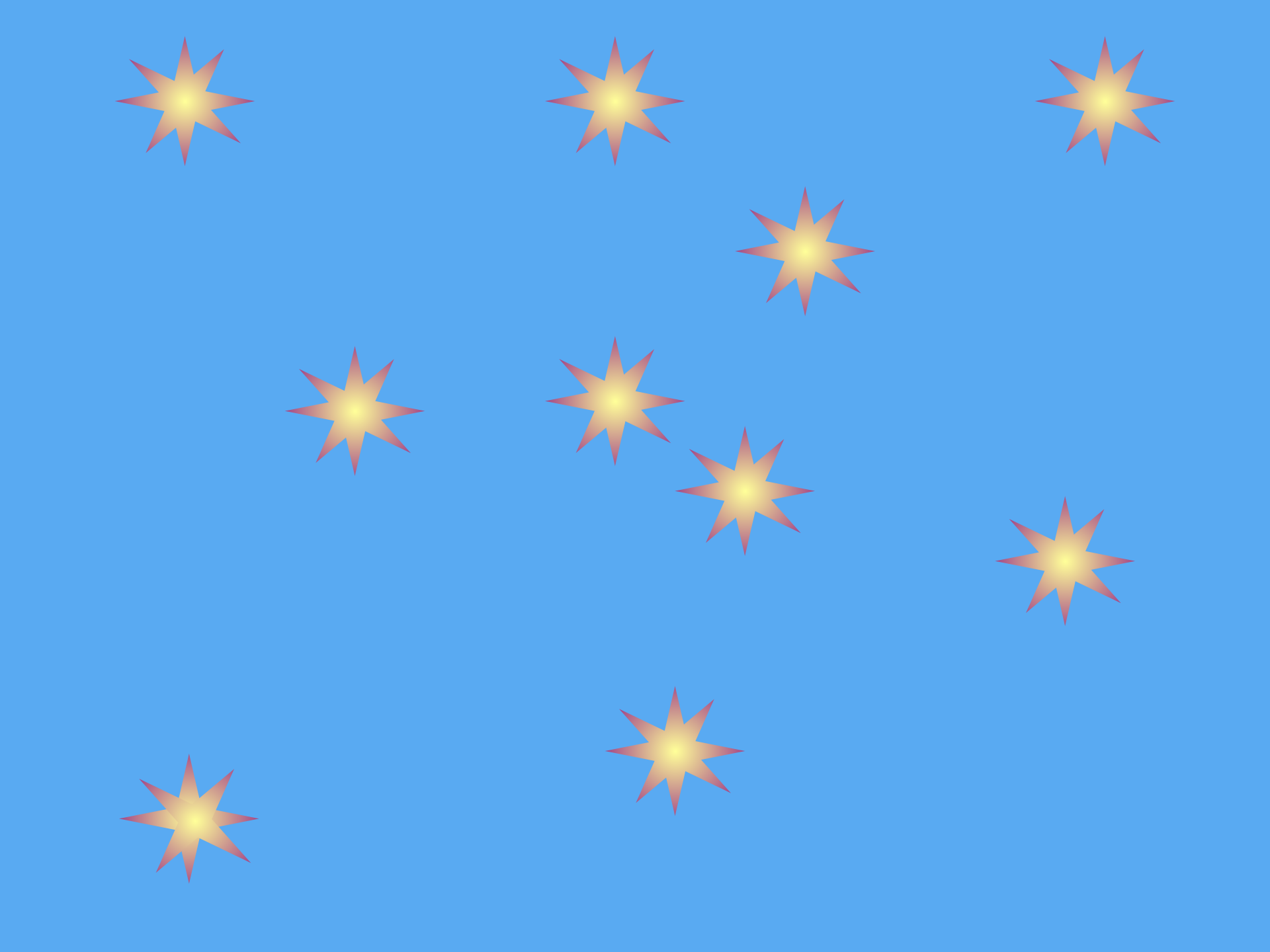

# Какие геометрические фигуры нарисовал карандаш?

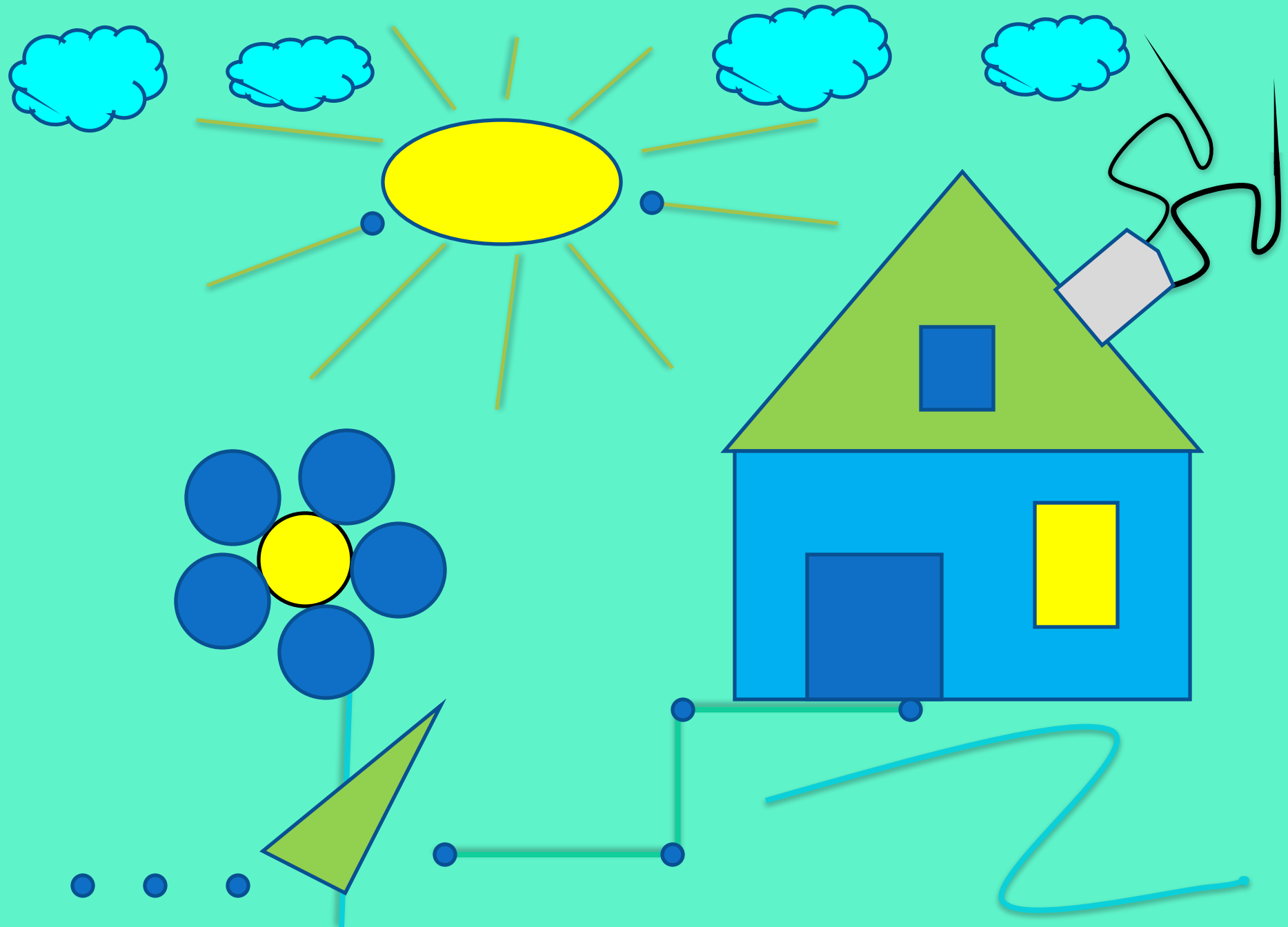

# Какие из данных фигур являются ломанными линиями?

V O N S

Z C M

# Какая ломаная длиннее?

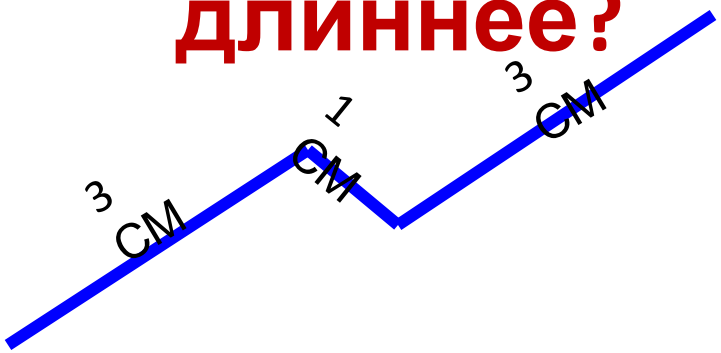


**3 см + 1 см + 3 см = 7 см**

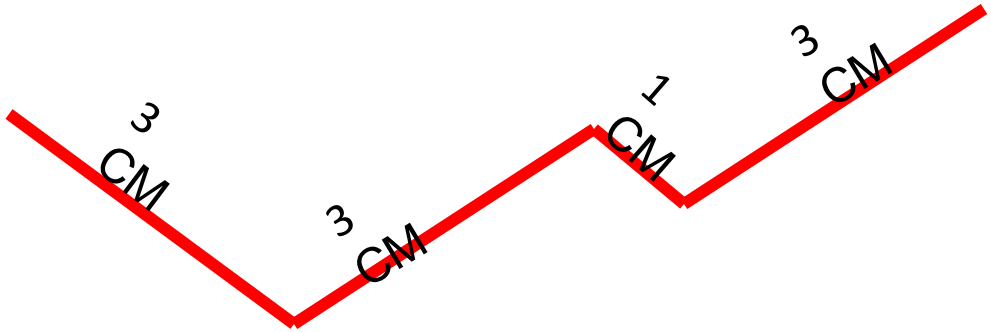


**3 см + 3 см + 1 см + 3 см = 10 см**

**10 см > 7 см**

# ГЕОМЕТРИЯ

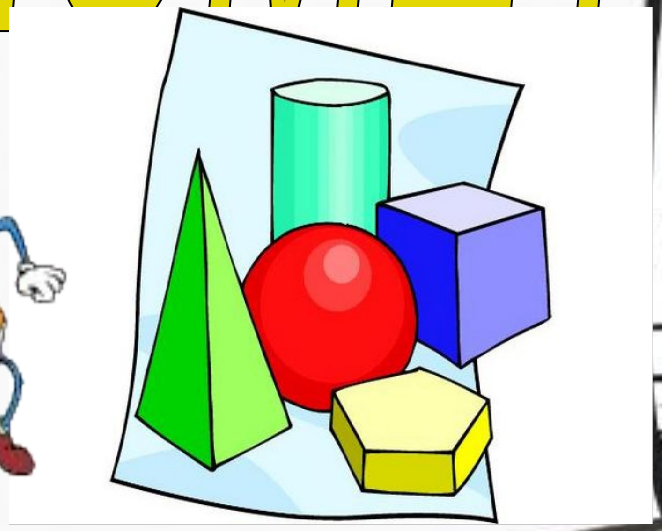

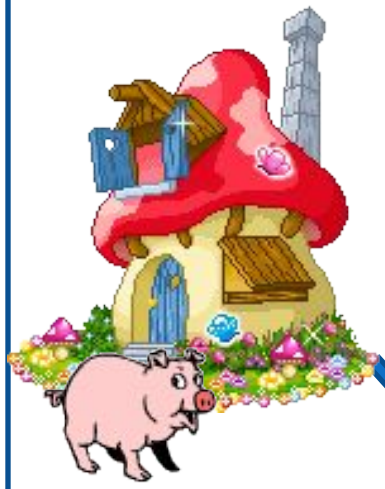

Ниф-ниф

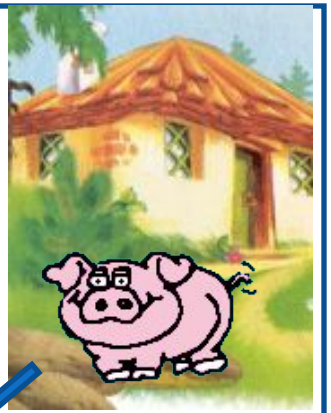

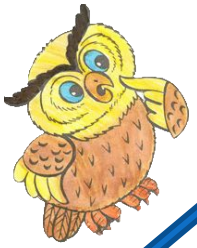

Наф-наф

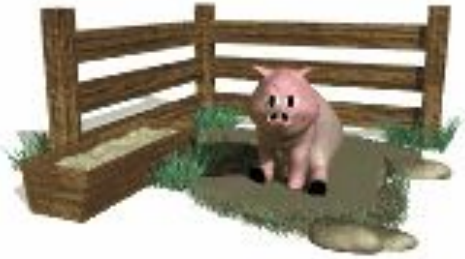

Нуф-нуф

***Под какими углами пересекаются тропинки возле совы?***

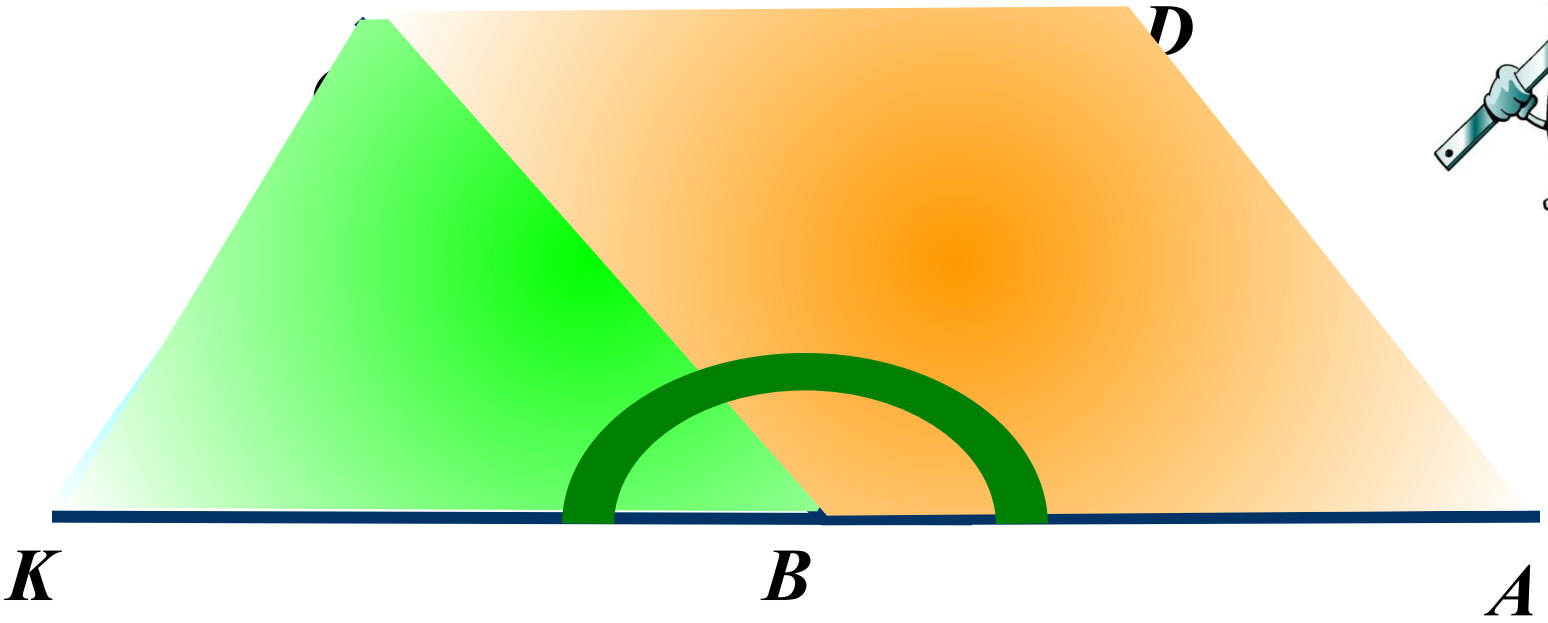

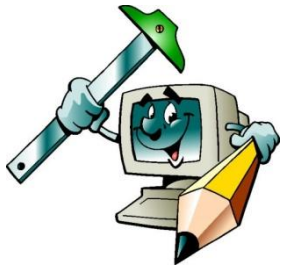

**Дан неразвёрнутый угол *ABC*. Проведите лучи с началом в точке *B* так, чтобы образовалось шесть углов, один из которых был бы развёрнутым**

**Проверка**

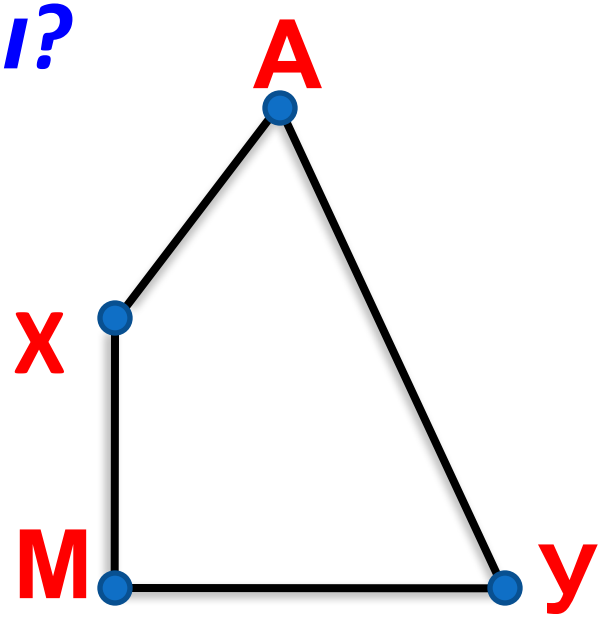

- Как называются углы у фигуры?

**Сколько всего прямоугольников?**

**9**

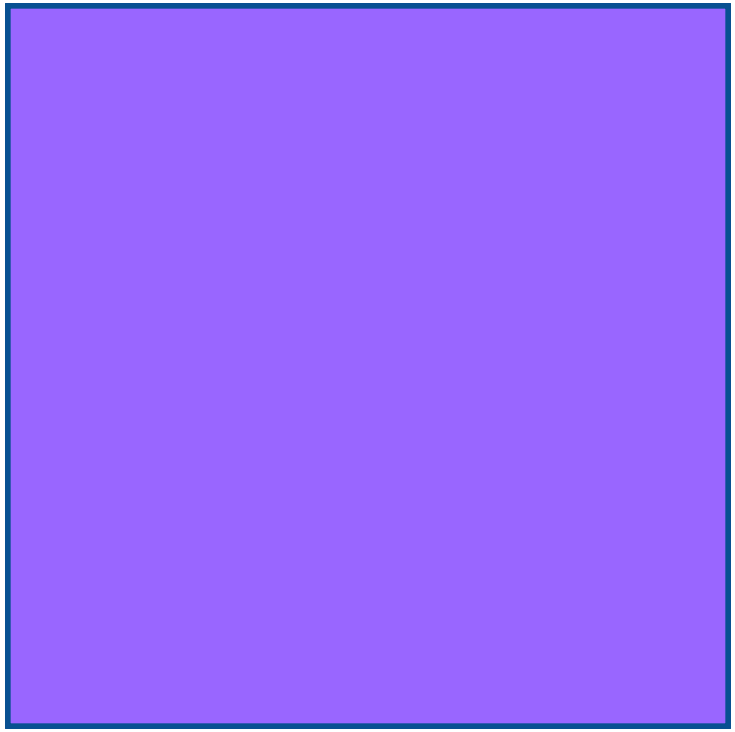

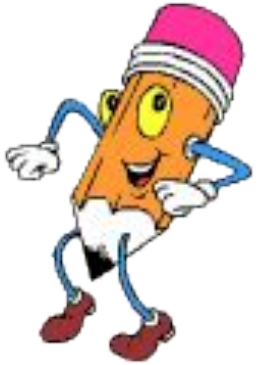

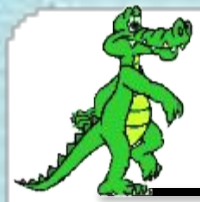

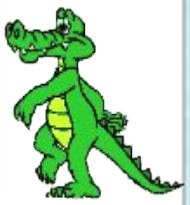

**Дорисуй каждую из этих фигур так, чтобы превратить её в тот или иной предмет?**

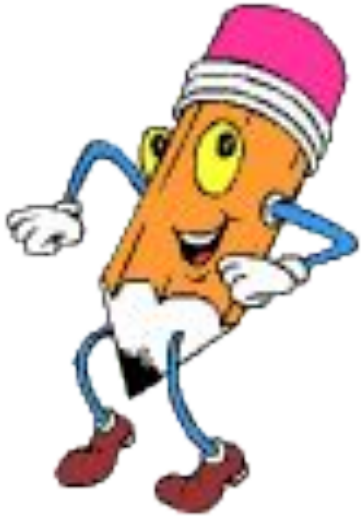

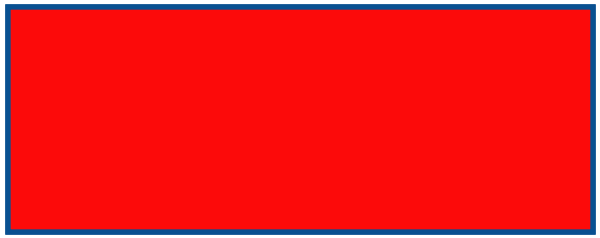

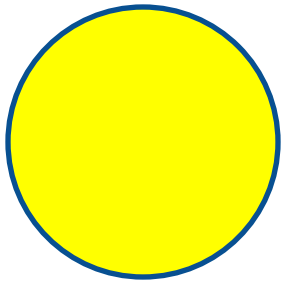

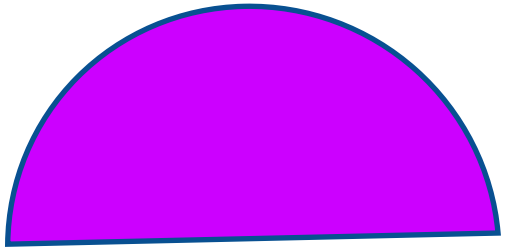

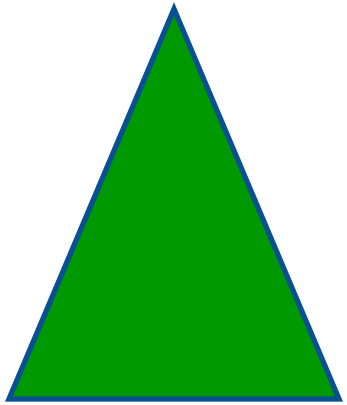

прямоугольный треугольник

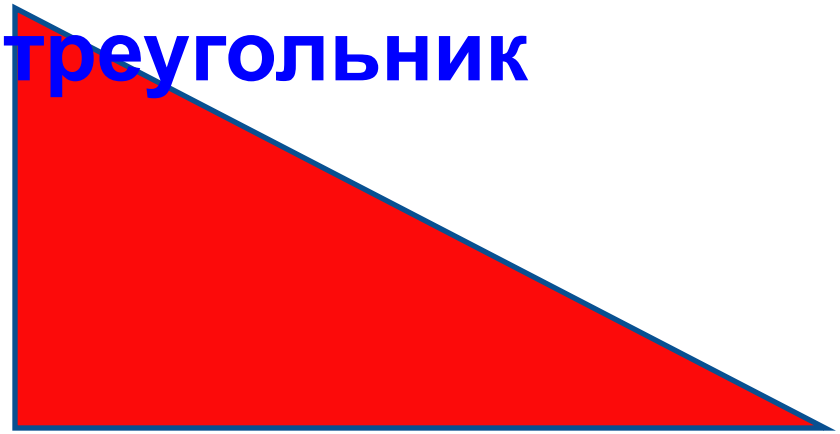

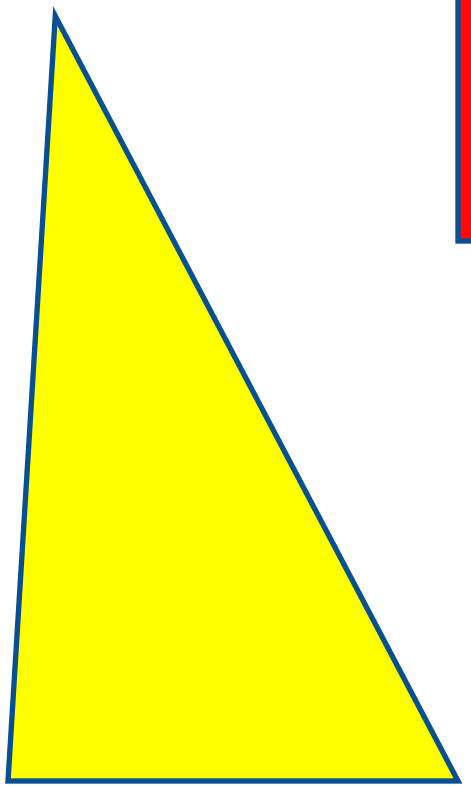

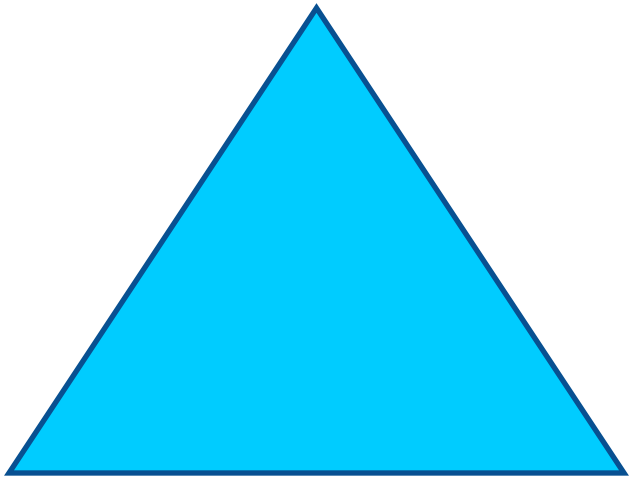

равнобедренный треугольник

равносторонний треугольник

# Распределите названия в нужный столбик.

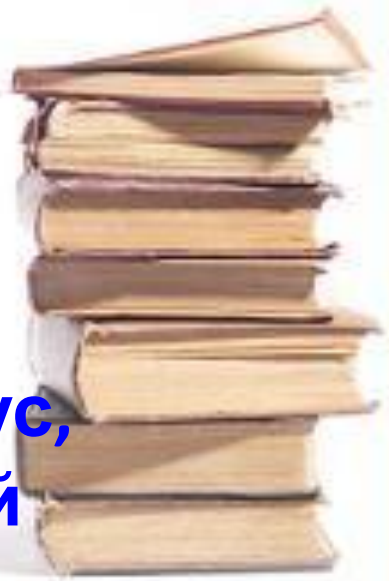

***ГЕОМЕТРИЧЕСКИЕ ФИГУРЫ ПРОСТРАНСТВЕННЫЕ***

***ГЕОМЕТРИЧЕСКИЕ ФИГУРЫ ПЛОСКИЕ***

**Цилиндр, шестиугольник, шар, конус, квадрат, пирамида, прямоугольный параллелепипед, круг, куб**

# ПРОВЕРЬ

***ГЕОМЕТРИЧЕСКИЕ ФИГУРЫ ПРОСТРАНСТВЕННЫЕ***

**Цилиндр**

**шар**

**Конус**

**Пирамида**

**куб**

**прямоугольный параллелепипед**

***ГЕОМЕТРИЧЕСКИЕ ФИГУРЫ ПЛОСКИЕ***

**Шестиугольник**

**Квадрат**

**треугольник**

**Круг**

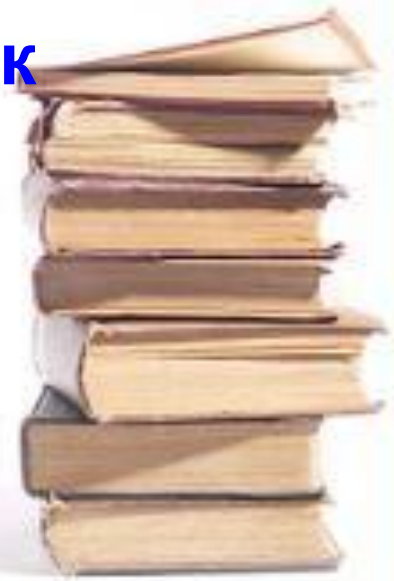

# Что такое *периметр?*

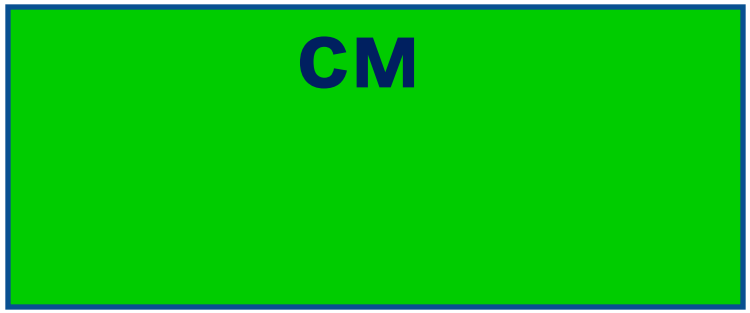

***Периметр*** **– это**

5 см

2 см

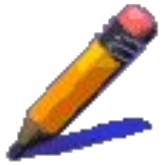

**Чему равен периметр прямоугольника?**

**P=5+5+2+2=** **14**

# «Страна Геометрия»

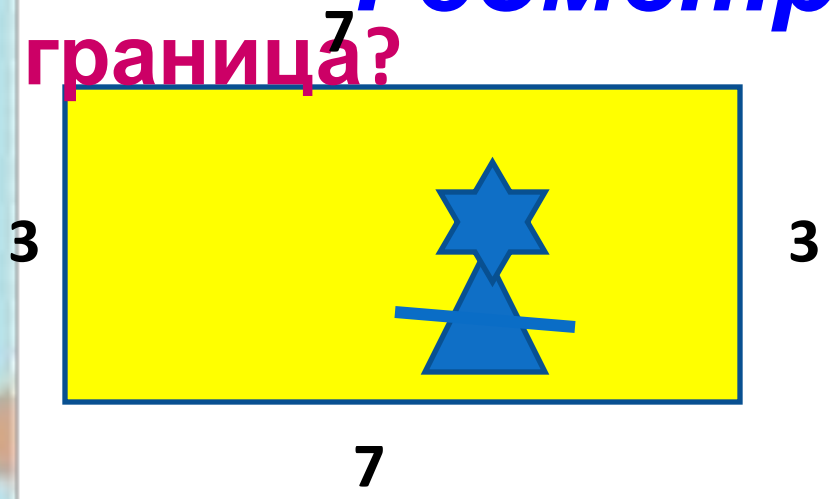

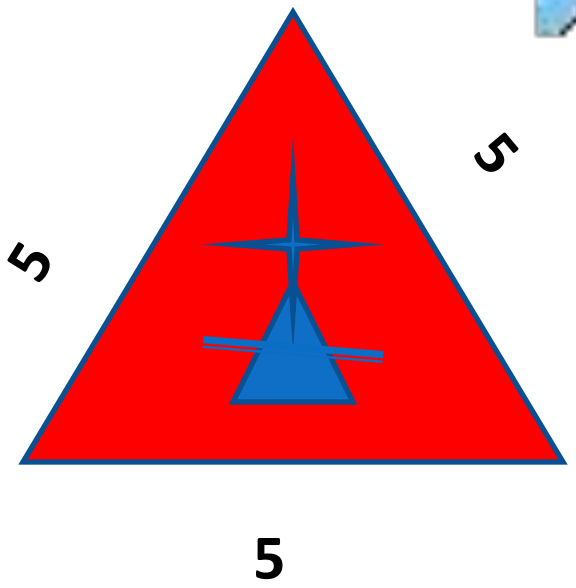

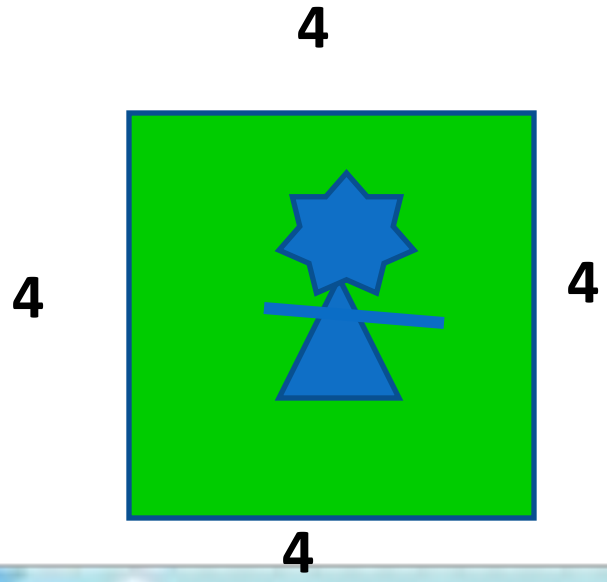

**У какого королевства самая длинная граница?**

# Треугольник и Квадрат

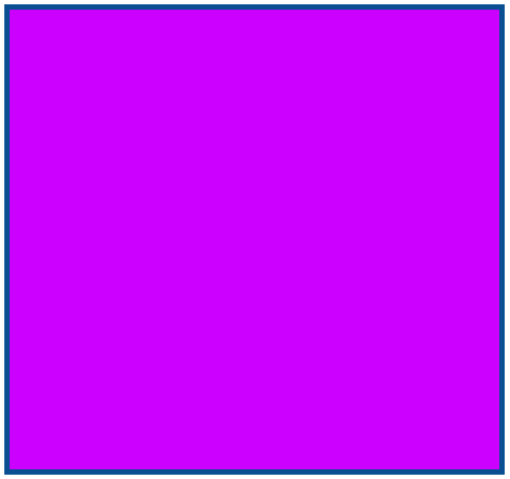

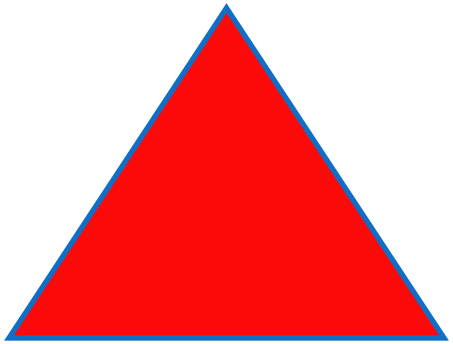

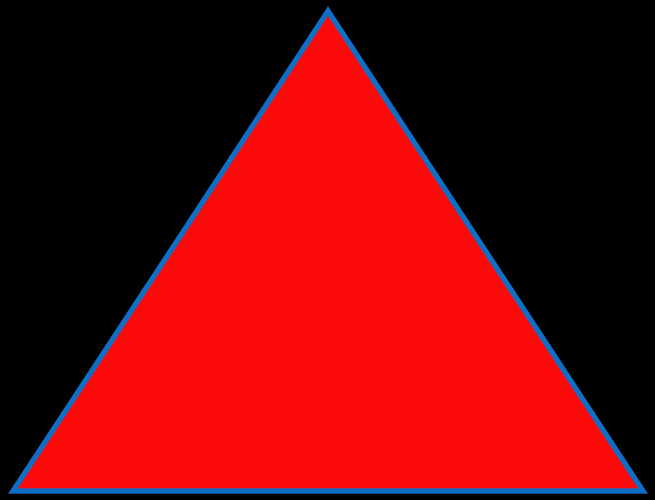

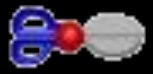

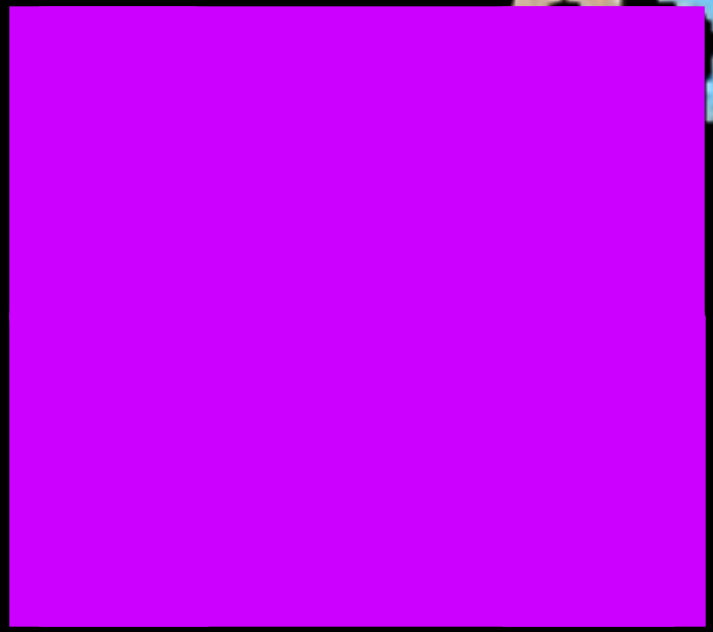

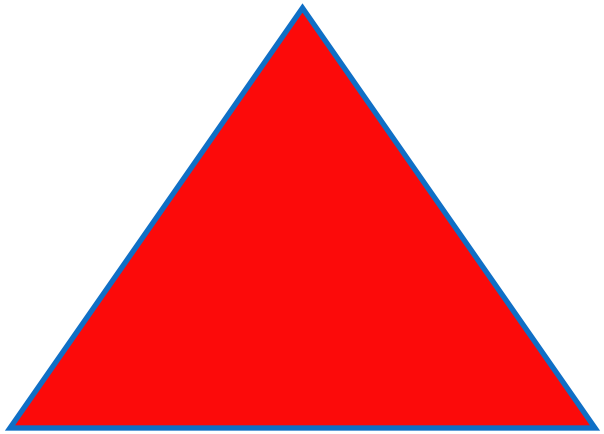

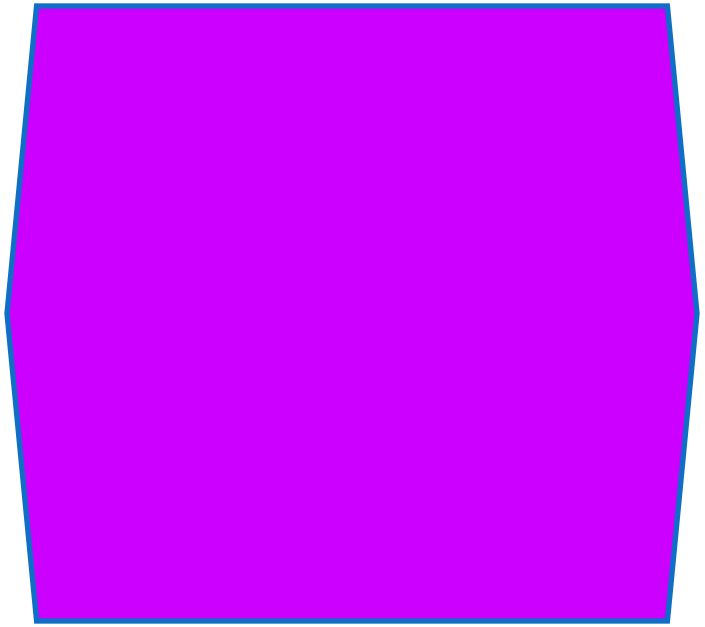

# Спасибо!

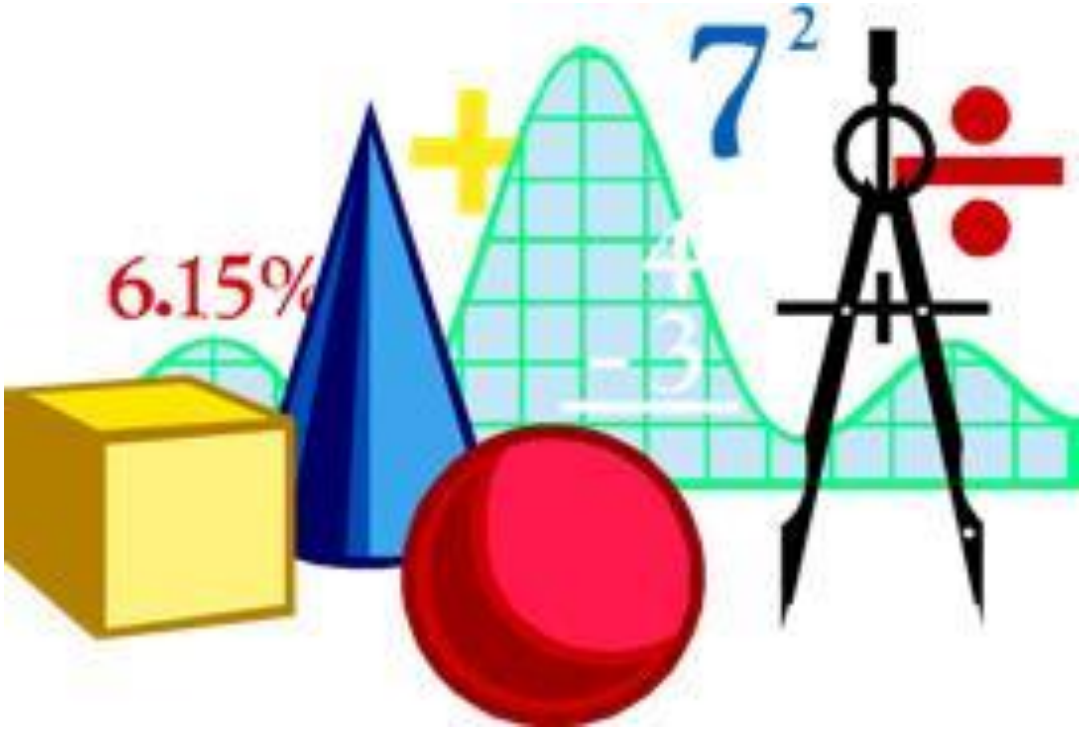