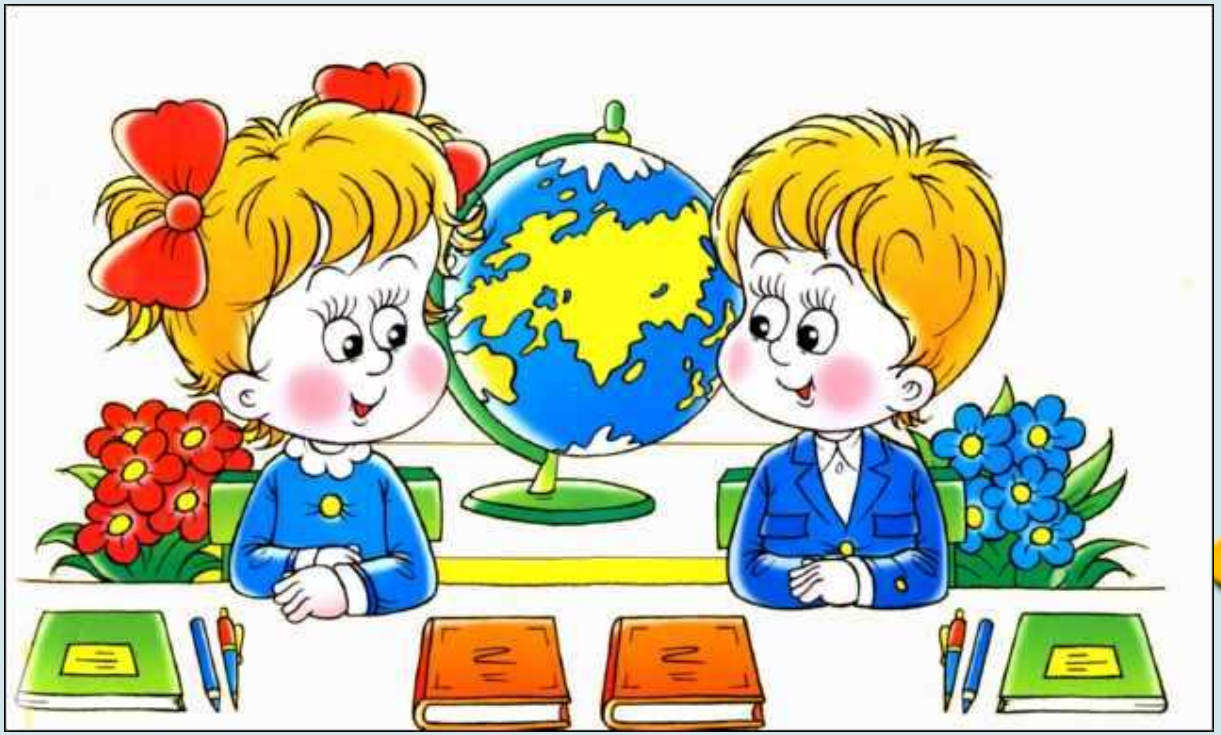

# Устный счёт

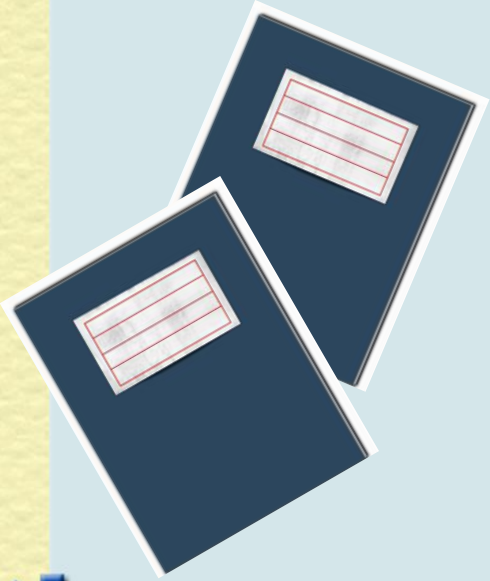

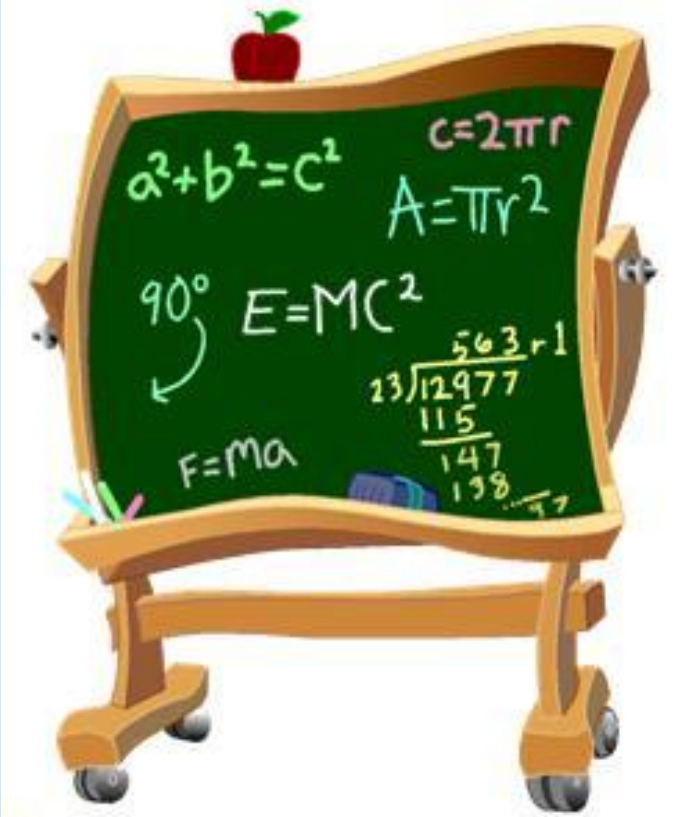

# Запишите числа, в которых:

8сот. 7дес. 5ед.

9ед. 6дес. 4сот.

7сот. 6ед.

5сот. 3дес.

60дес.

875, 469, 706, 530, 600

575, 169, 406, 230, 300

595, 189, 426, 250, 320

Молодцы!

# С какими величинами мы знакомы?

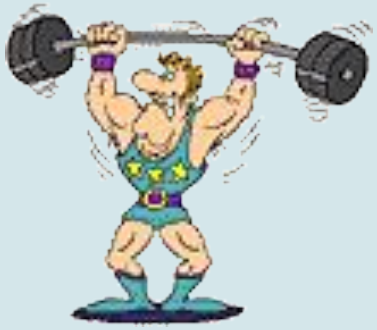

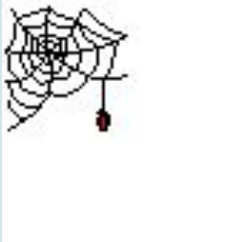

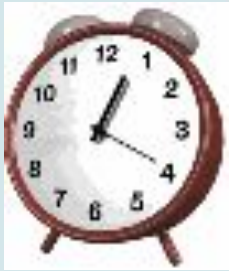

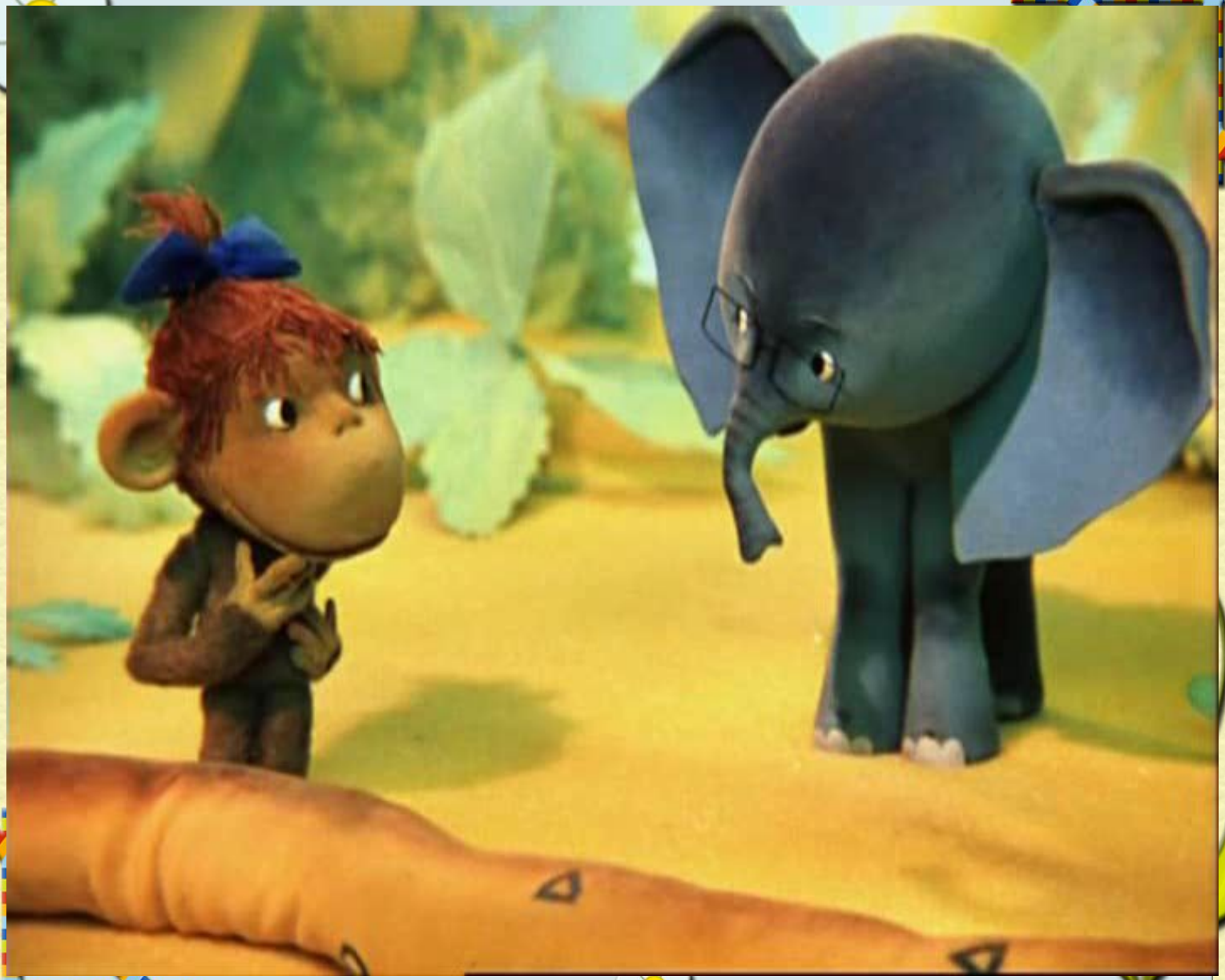

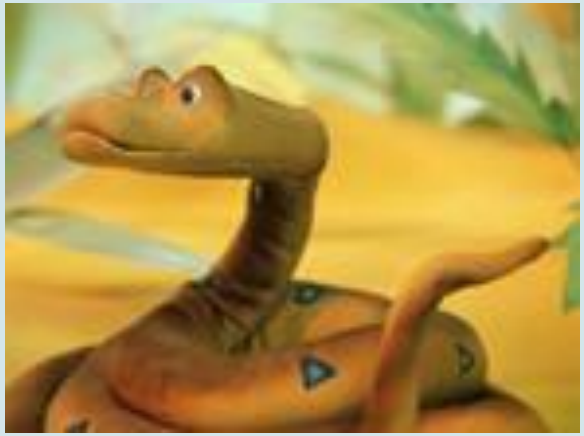

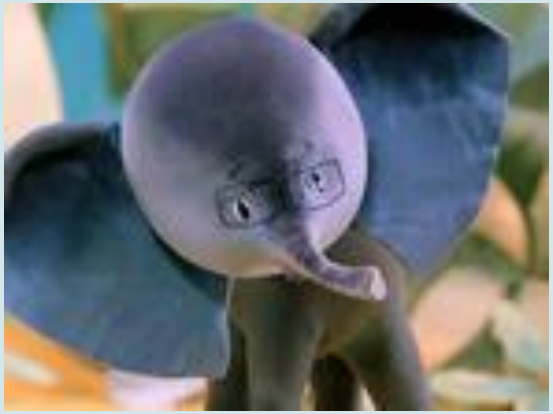

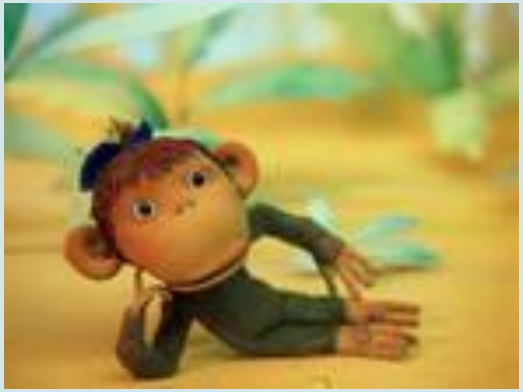

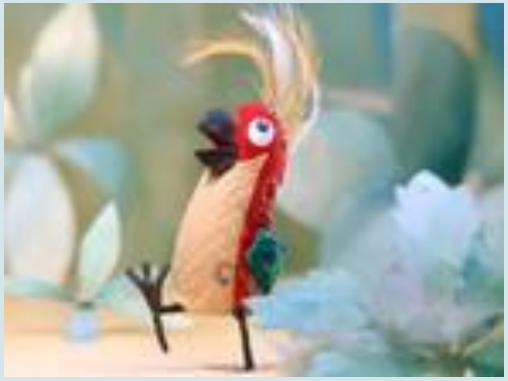

масса

длина

время

# Давным-давно...

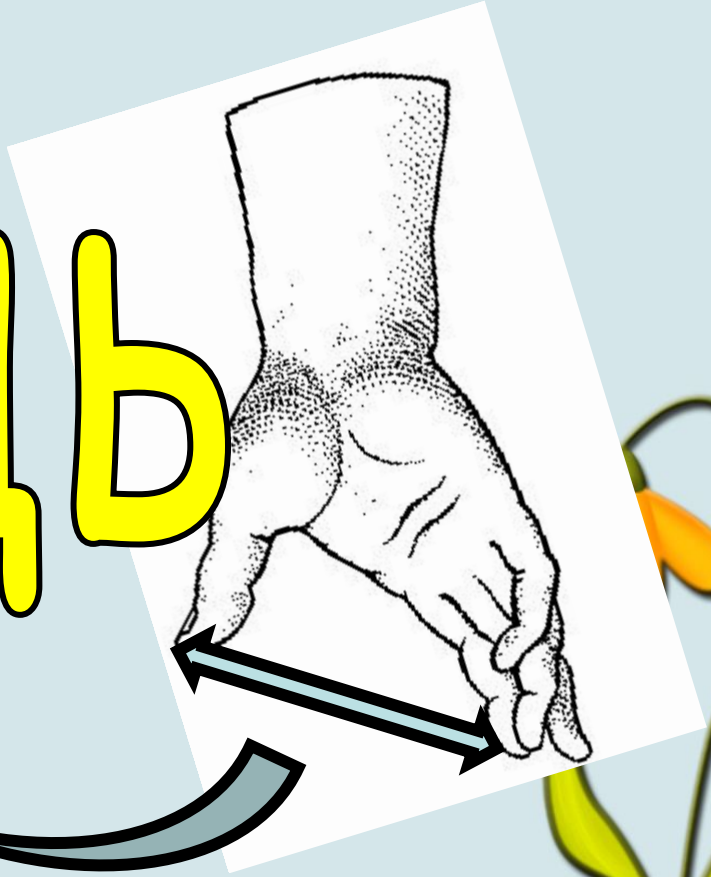

# ПЯДЬ

# Давным-давно...

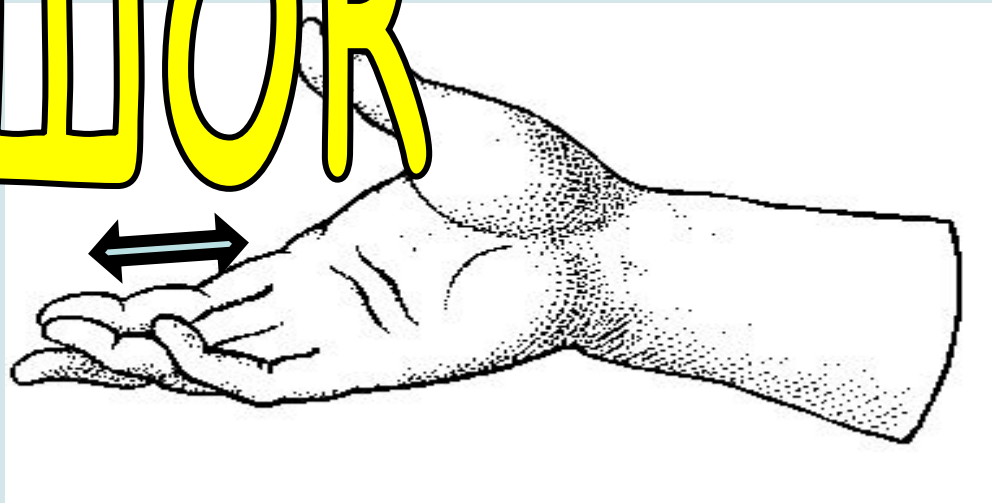

# вершок

# Давным-давно...

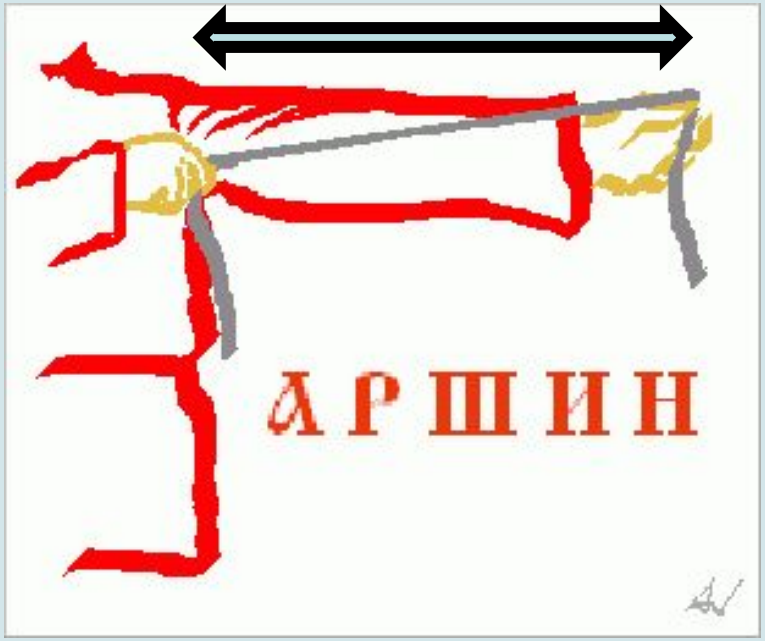

# Давным-давно...

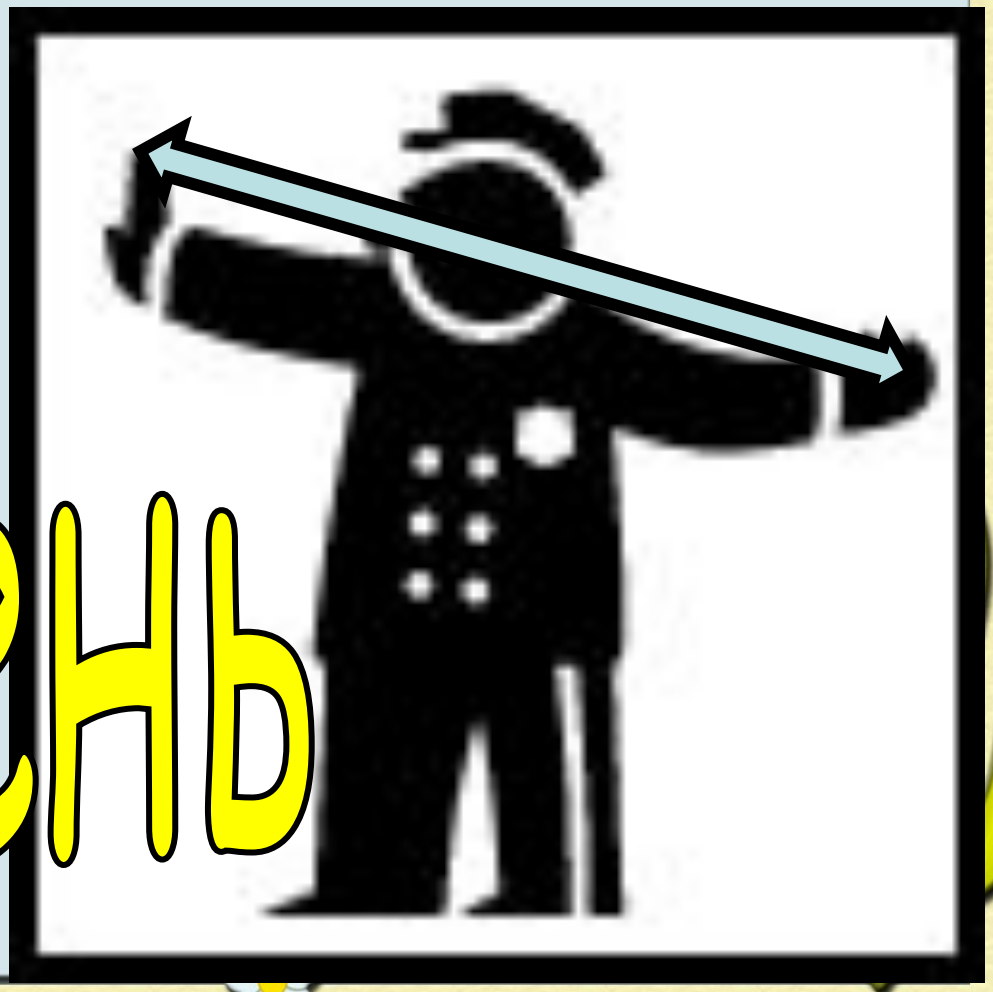

# сажень

# Давным-давно...

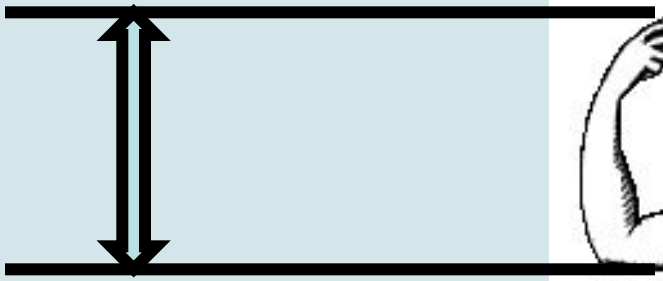

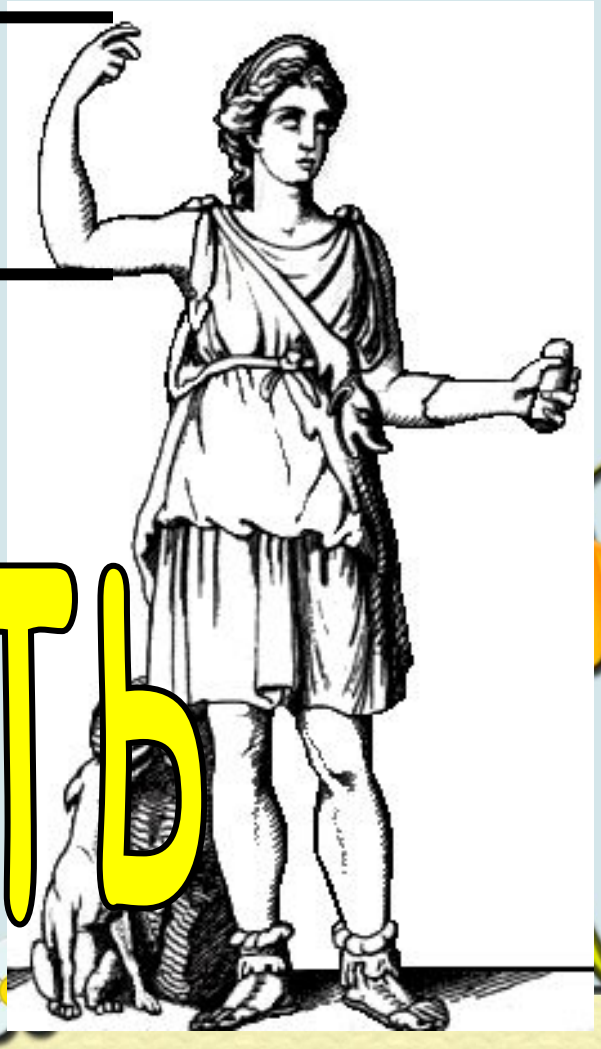

# ЛОКОТЬ

# Локти у всех разные...

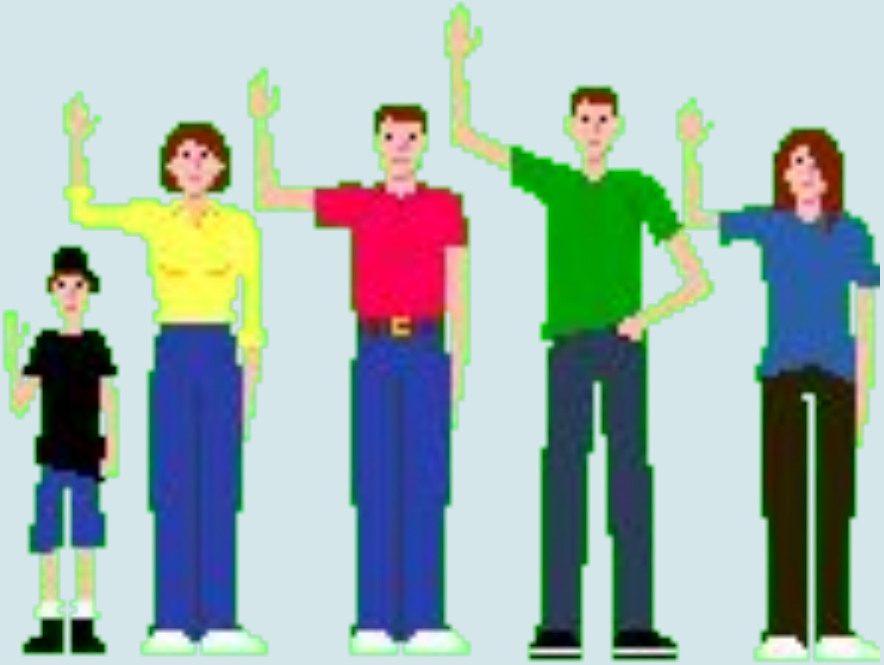

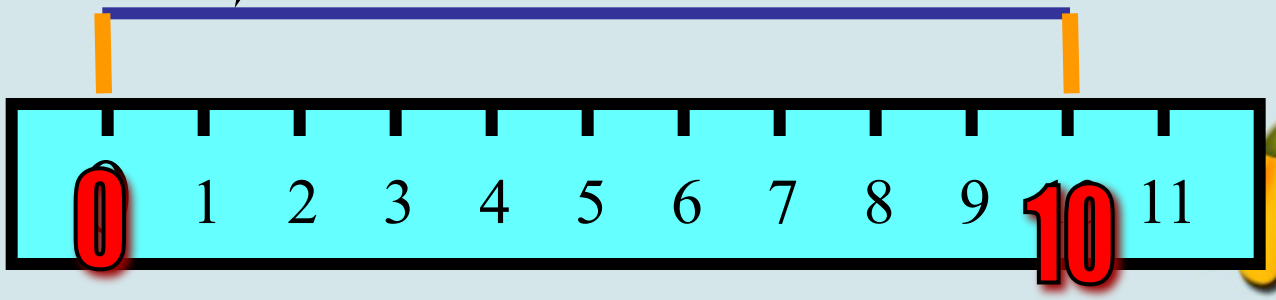

10 см

1 дм

# Единицы измерения длины и их соотношения:

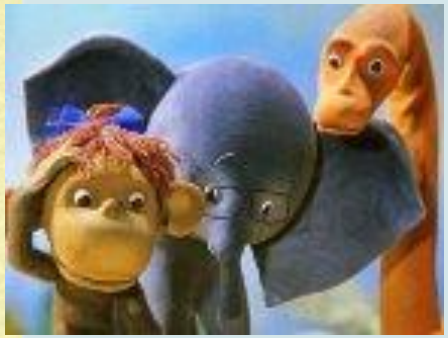

1 дм = 10 см

М Е Т Р

1 м = 10 дм = 100 см

# Зарядка для глаз

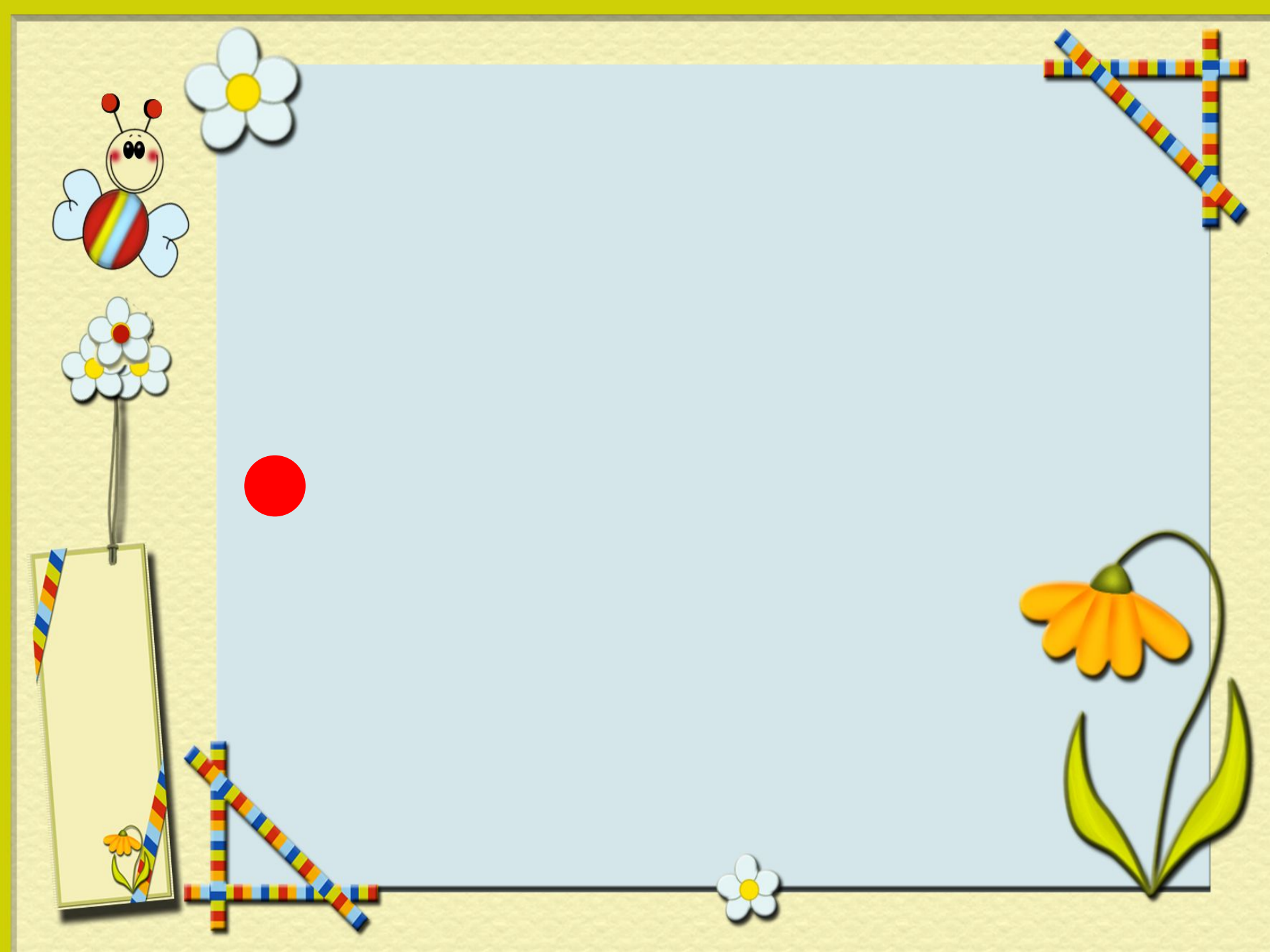

# Единицы измерения длины и их соотношения:

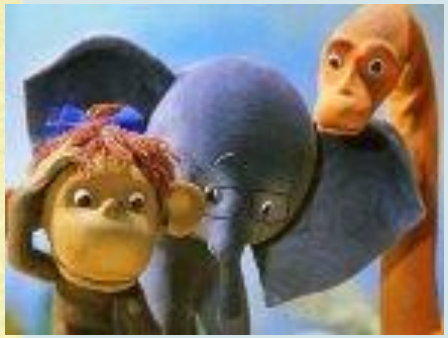

1 дм = 10 см

М Е Т Р

1 м = 10 дм = 100 см

# Работаем в парах

Ключ:

6 м Е

470 см Р

30 см С

900 дм А

300 см М

90 дм Т

# Измерительные инструменты

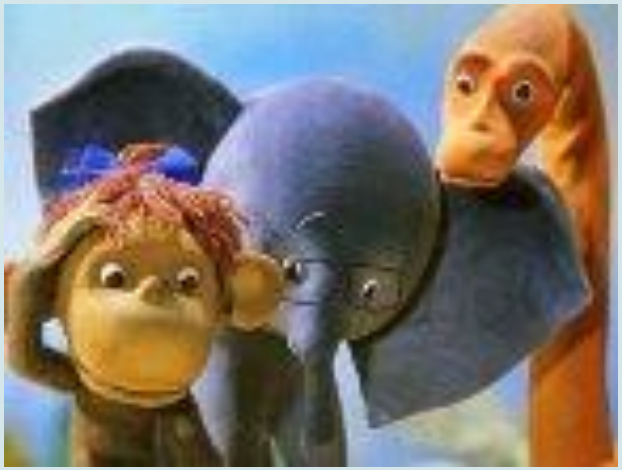

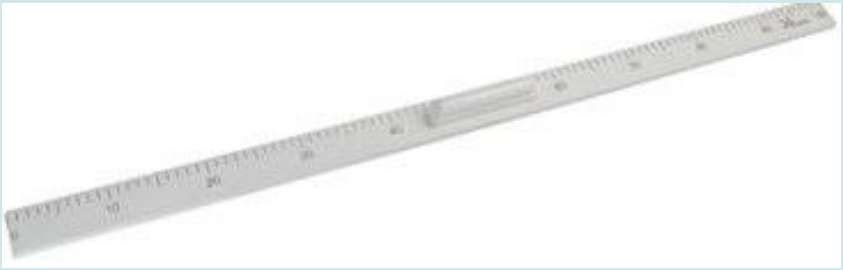

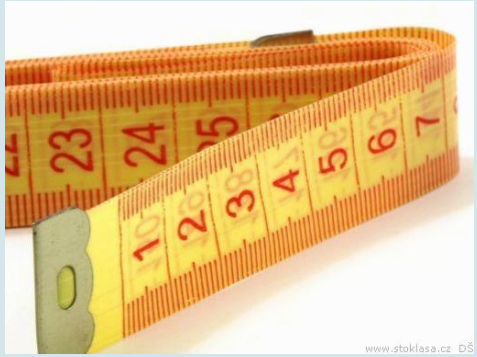

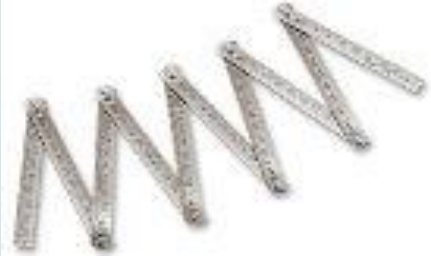

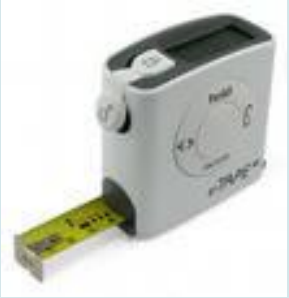

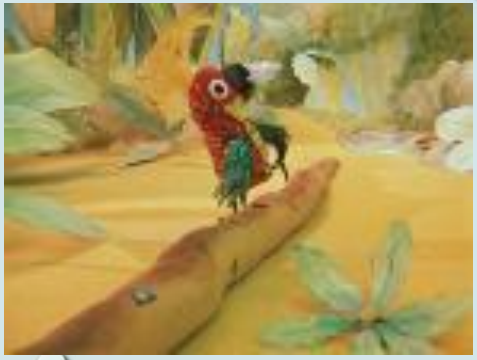

# Решим задачу

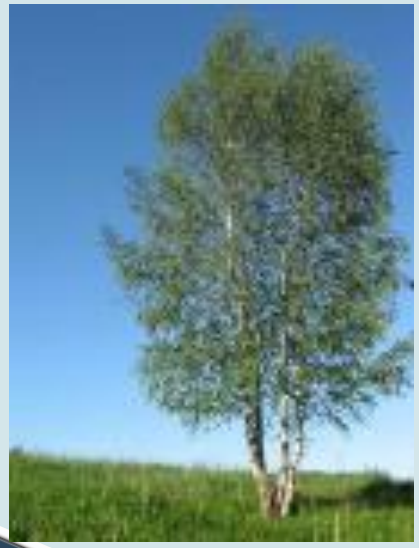

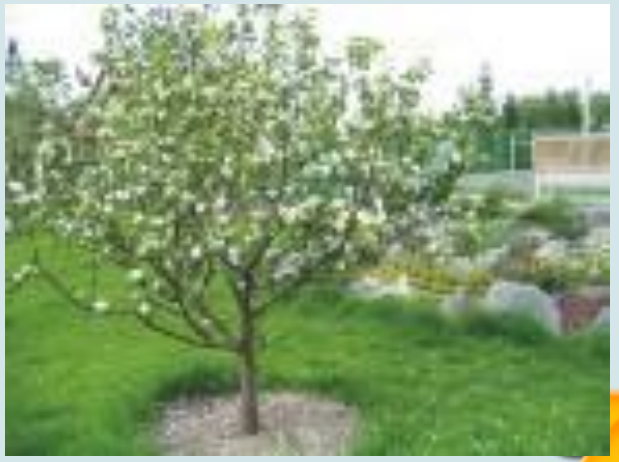

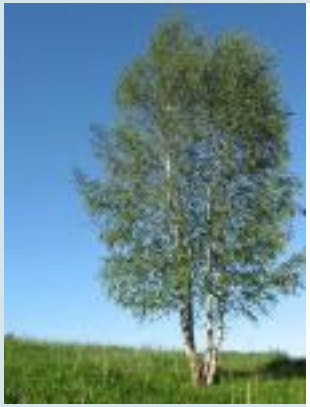

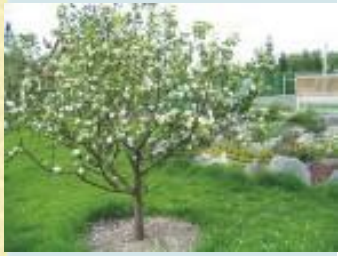

I - а, нав д.

II - ?

# Итог урока

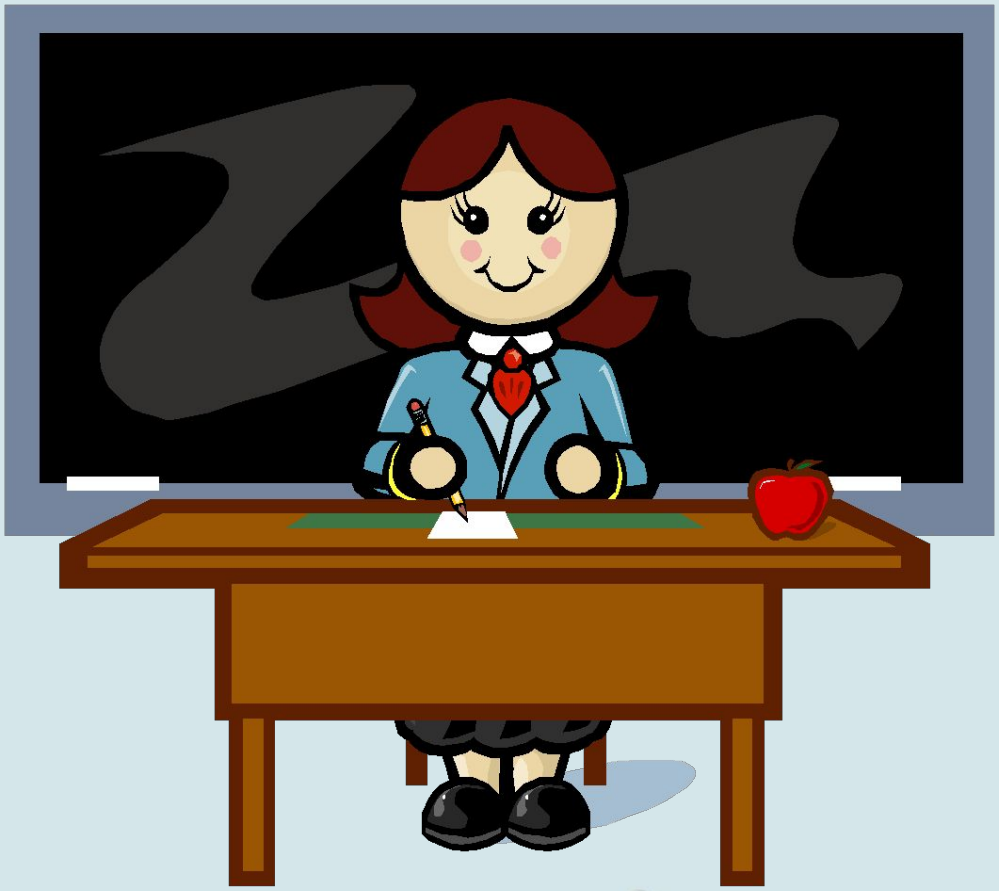

1. С какой величиной работали?

масса длина время

2. Что не является единицей измерения длины?

сантиметр метр диаметр дециметр

3. В какой единице удобнее измерять путь от "маленькой" школы до "большой"?

в дециметрах в сантиметрах в метрах

4. В какой единице удобнее измерить длину крышки стола?

в дециметрах в сантиметрах в метрах

# Спасибо за работу!

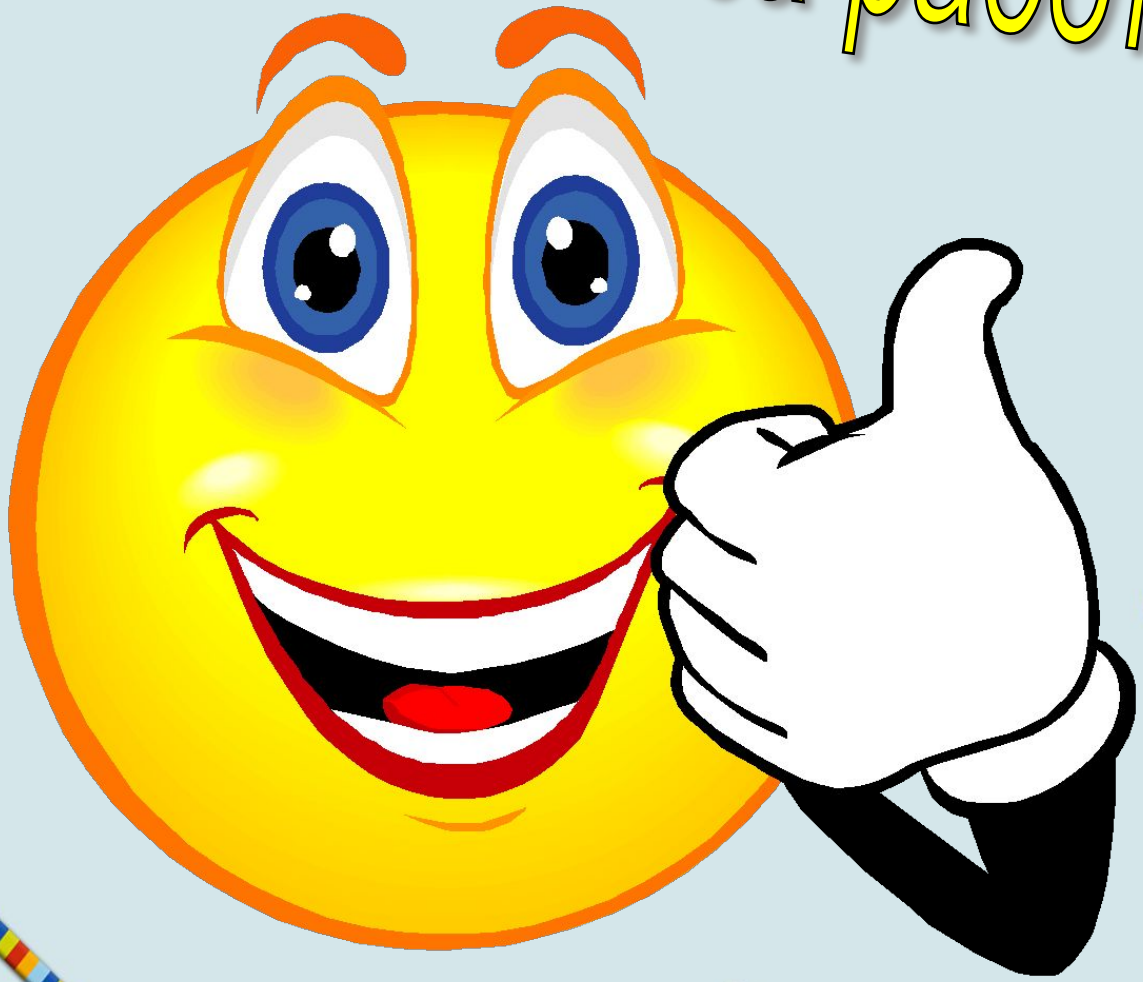