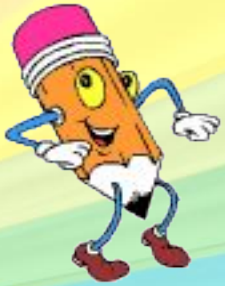

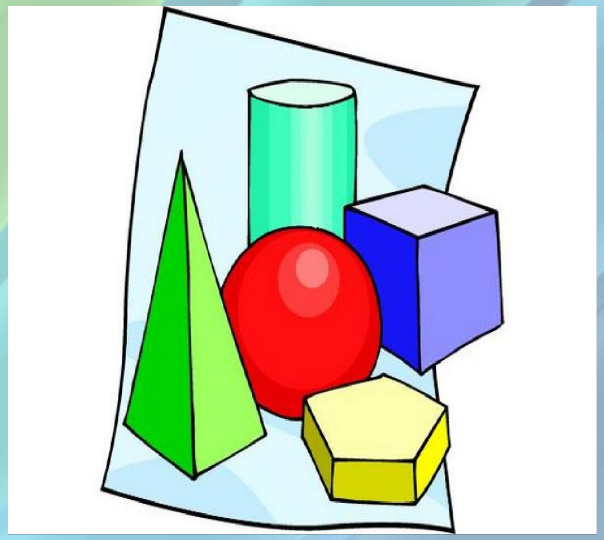

Страна Геометрия

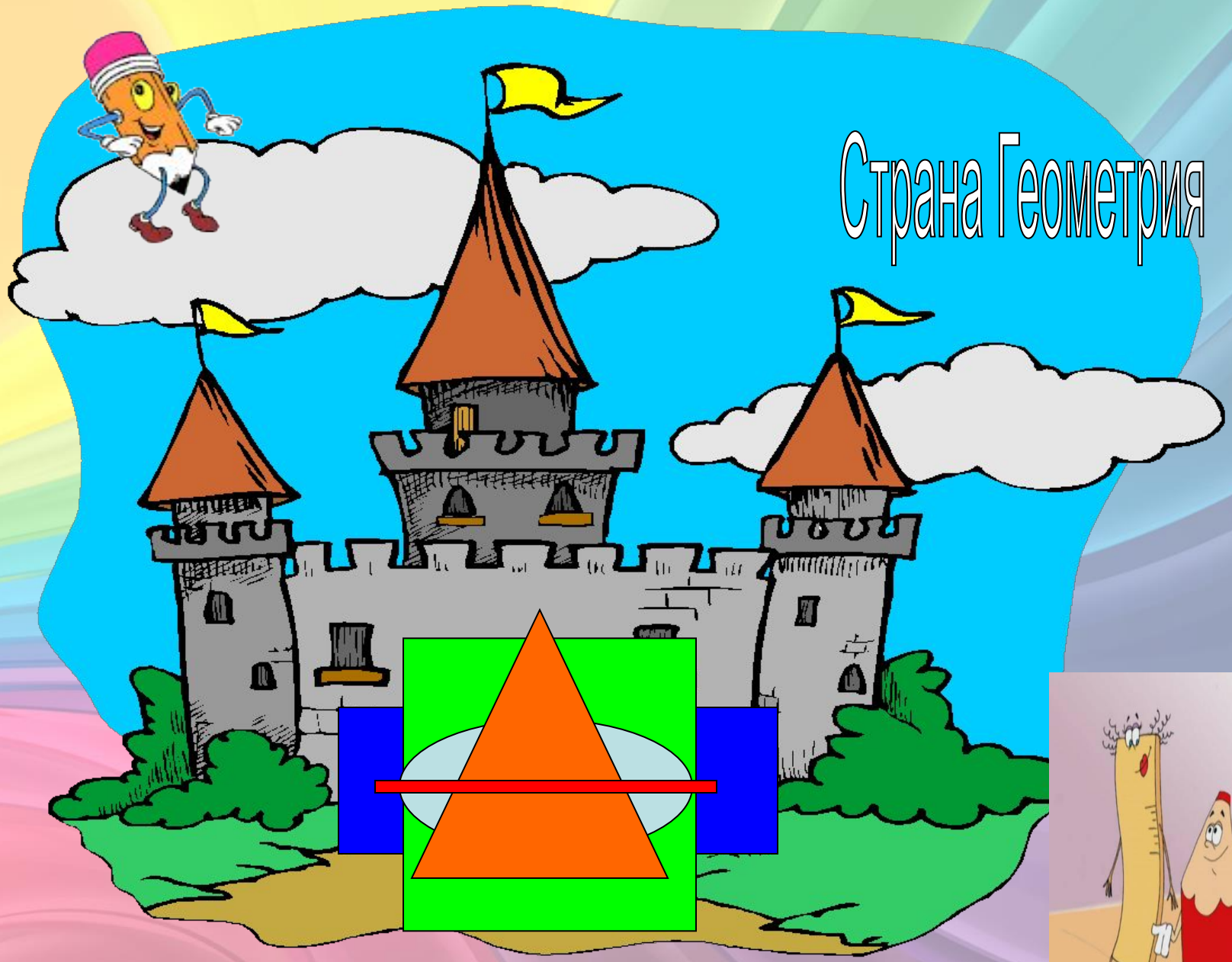

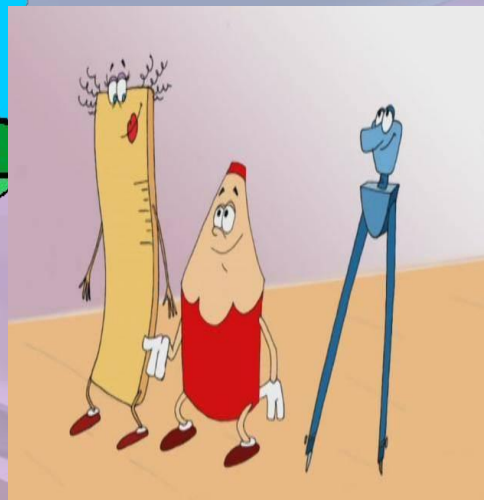

Какие геометрические фигуры нарисовал карандаш?

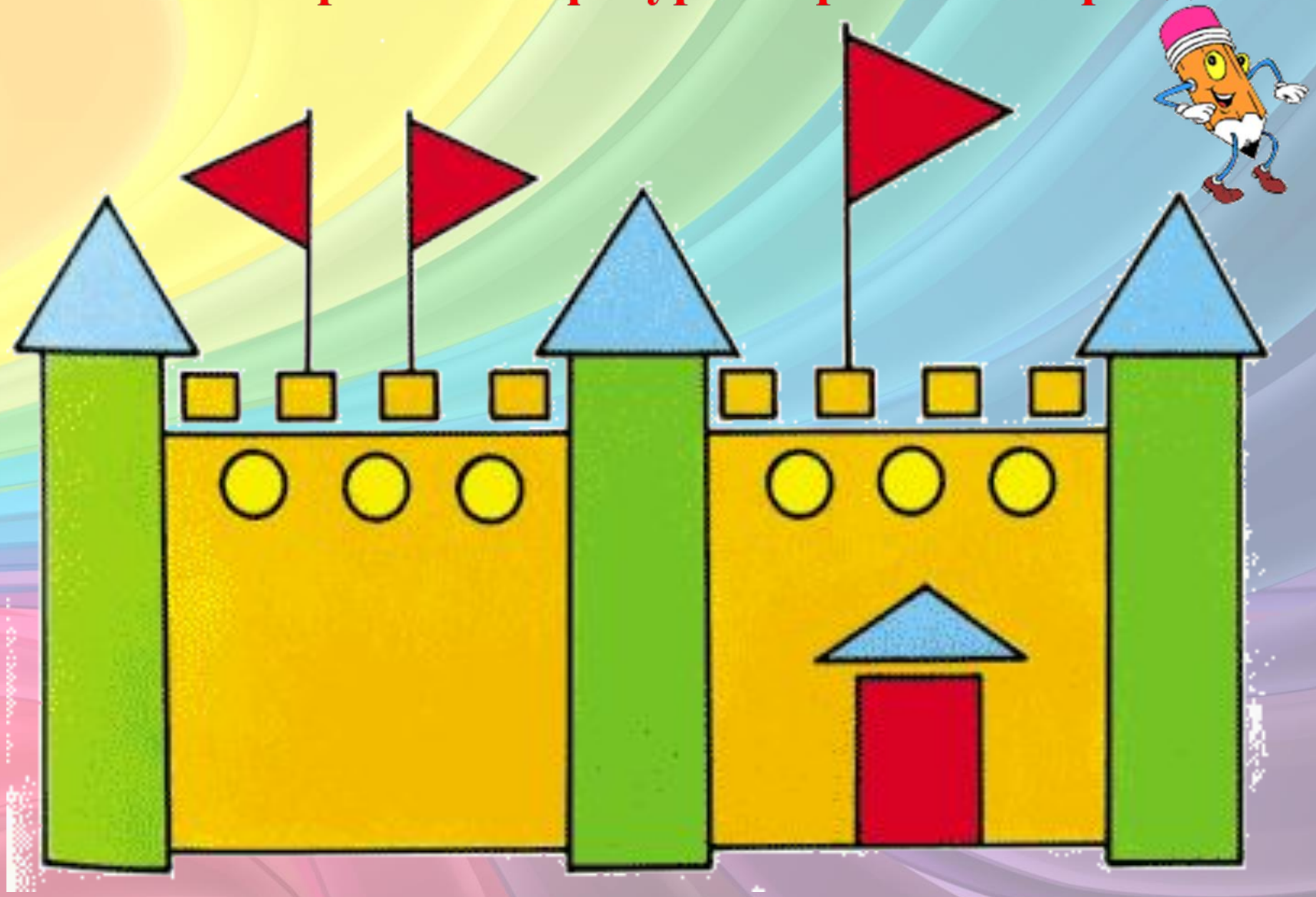

Отгадайте загадку:

И понимает каждый школьник,
Что очень нужен мне угол.
Угол может быть: прямой, тупой, острый.

Угольник

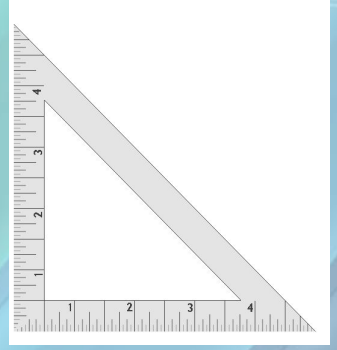

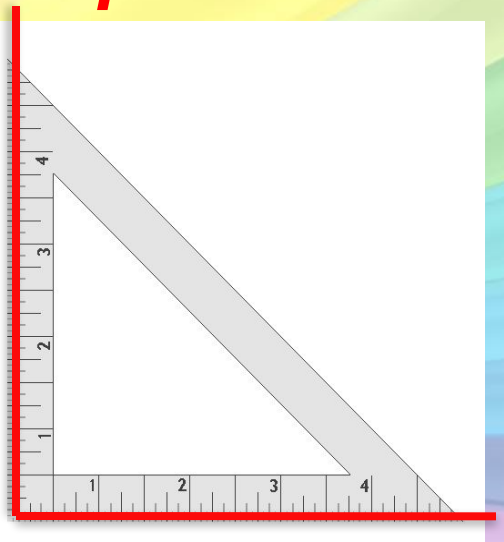

прямой угол

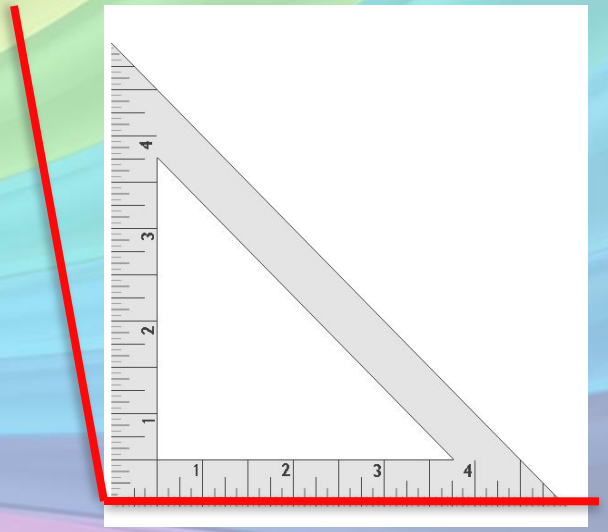

тупой угол

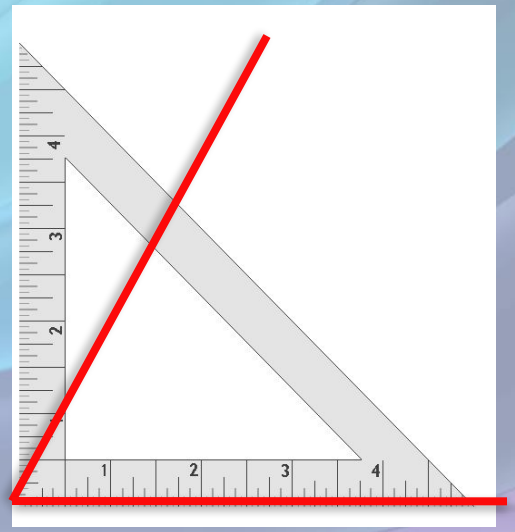

острый угол

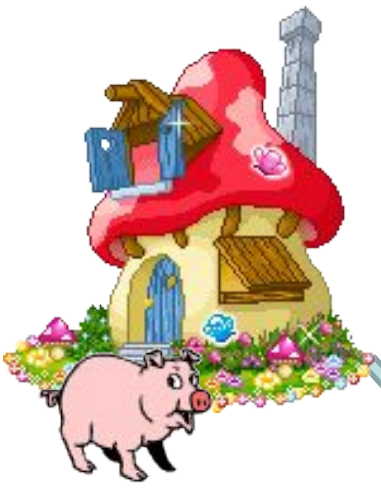

Ниф-ниф

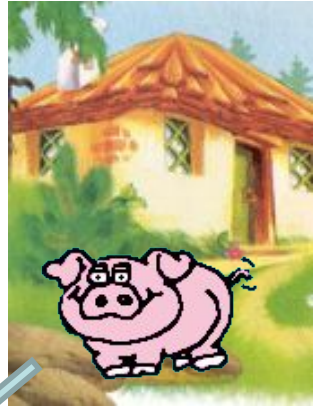

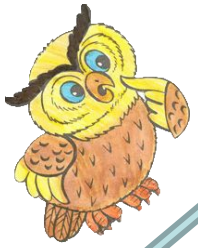

Наф-наф

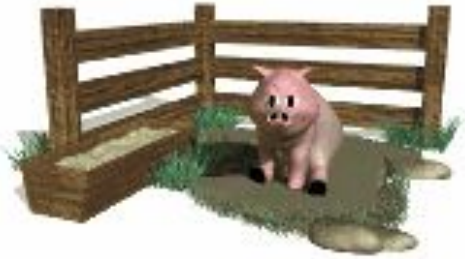

Нуф-нуф

Под какими углами пересекаются тропинки возле совы?

Назовите фигуру с прямым углом

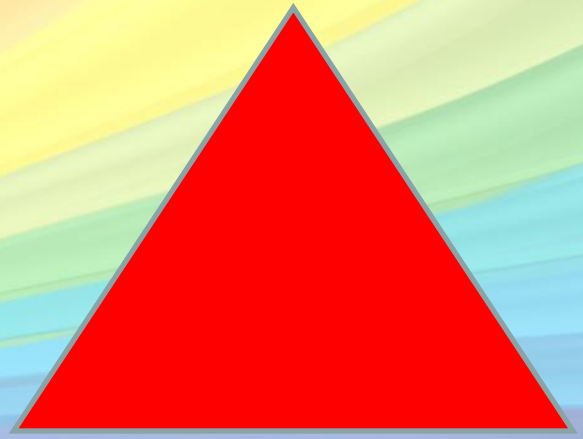

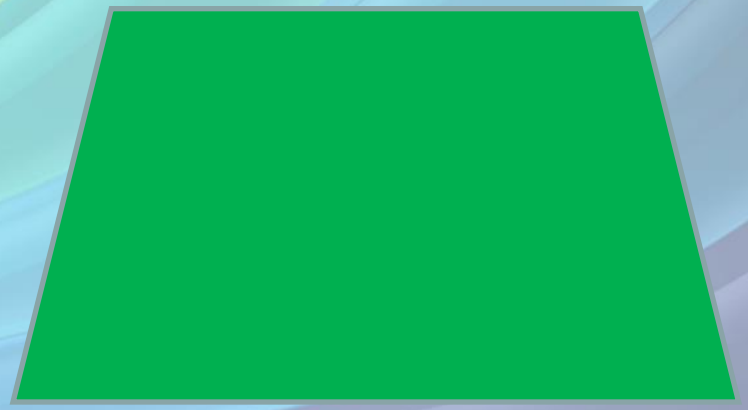

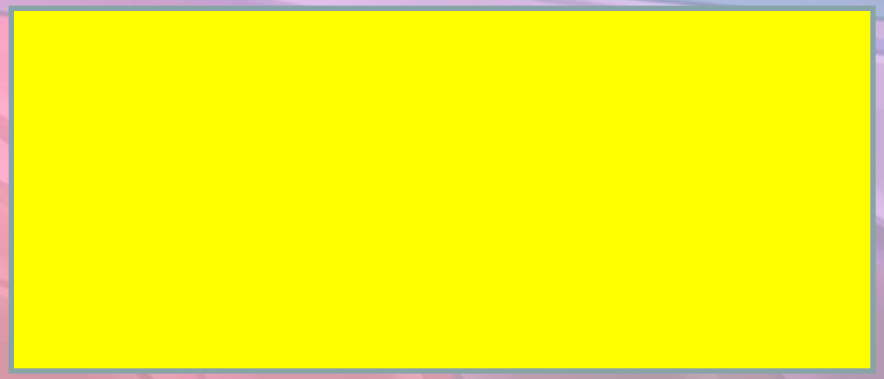

Среди фигур найди прямоугольников. Докажи свой выбор.

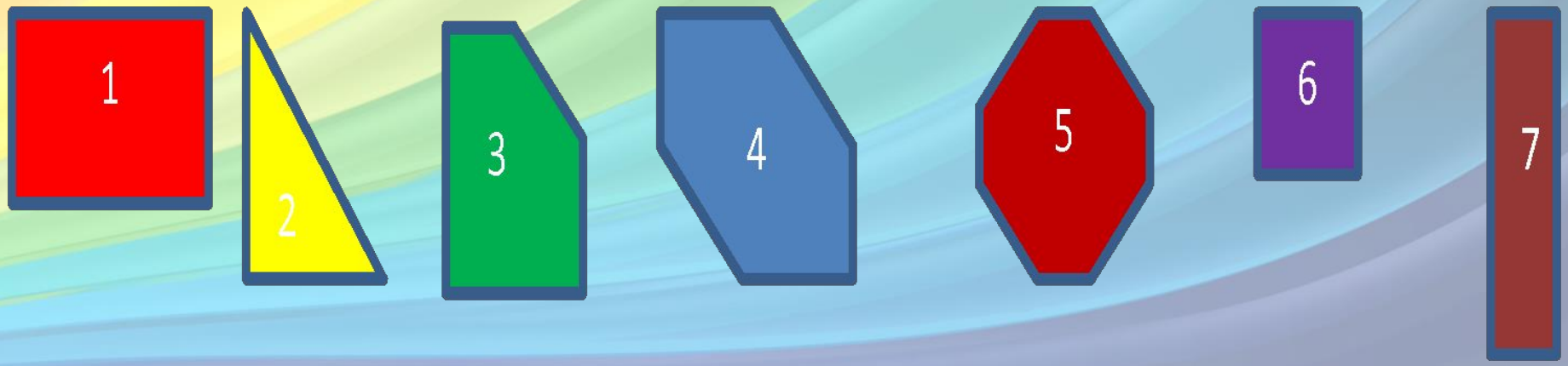

Работа в паре

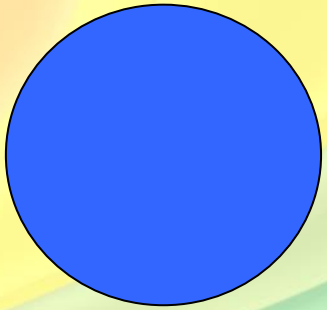

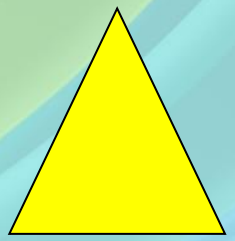

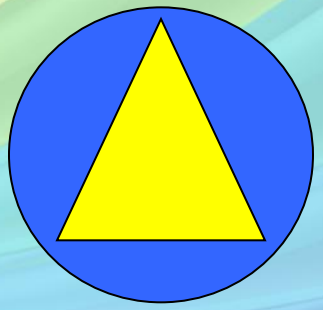

Какая фигура занимает больше места на плоскости?

.

Какая фигура занимает меньше места на плоскости?

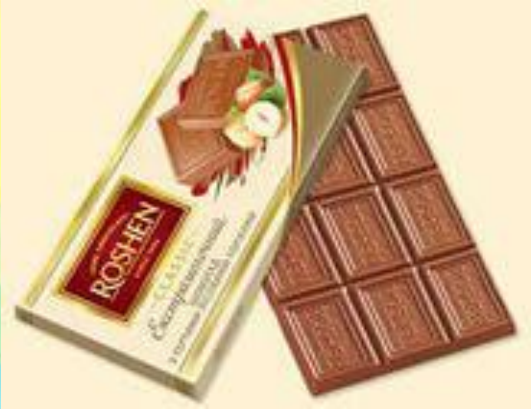

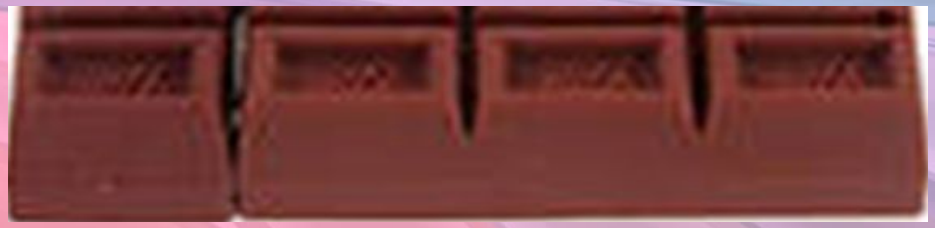

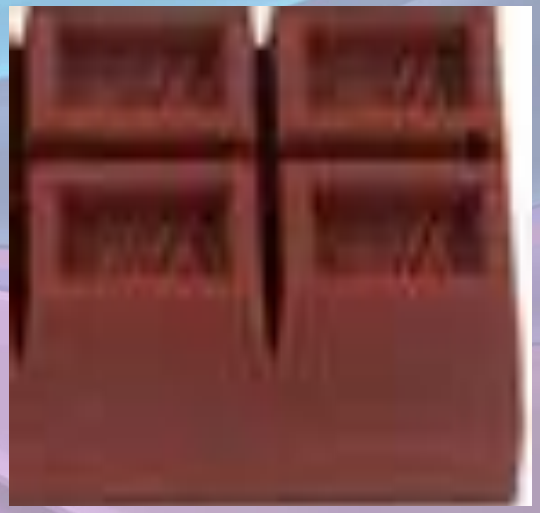

Капа угостила Лунтика и Кузю шоколадом. Дала им по кусочку шоколада. Можно утверждать, что у них кусочки равные?

Реши задачу.

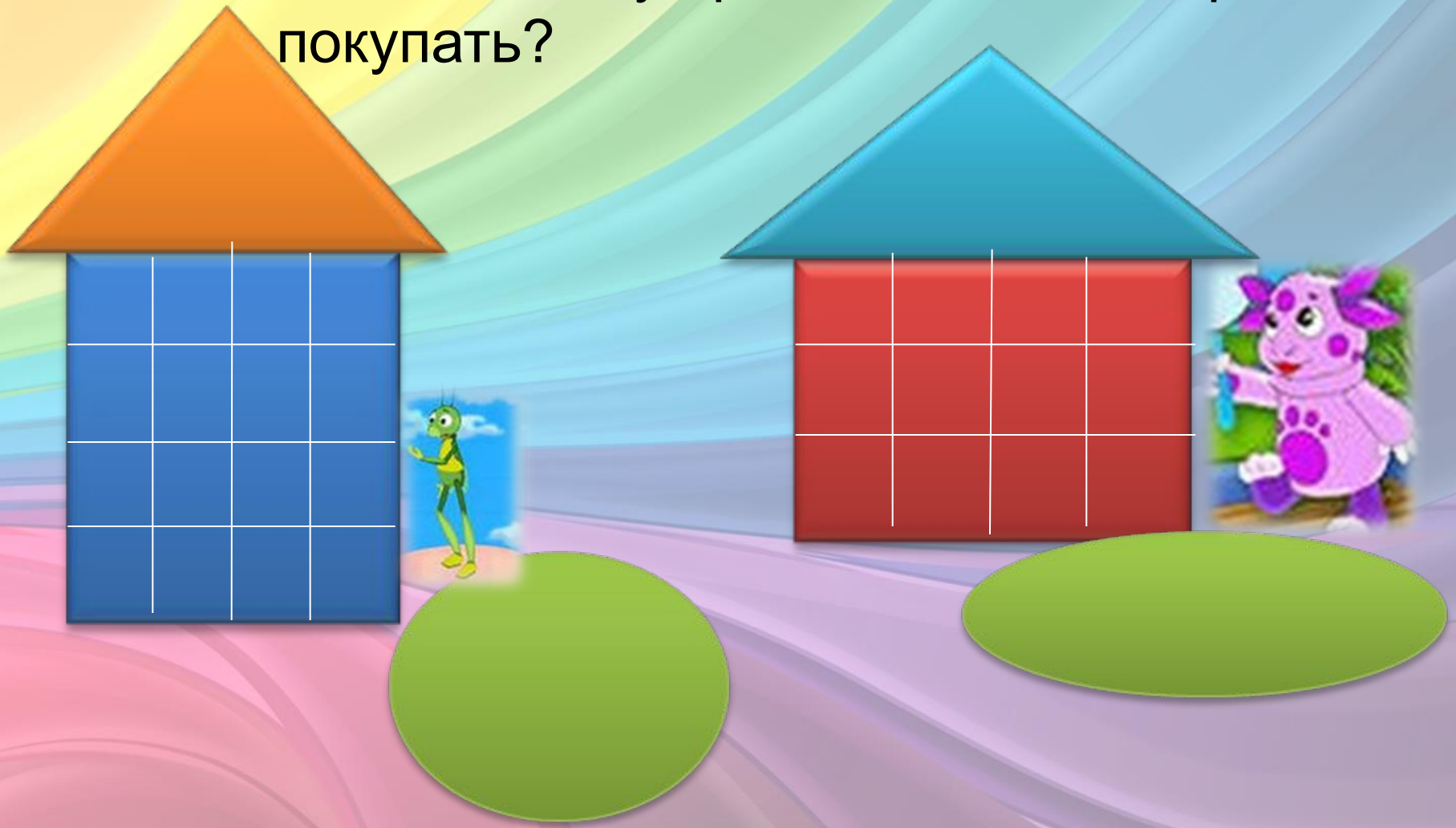

Лунтик и Кузя решили покрасить стены своего дома. У кого площадь стены больше. Кому придется больше красок покупать?

Чей участок больше ?

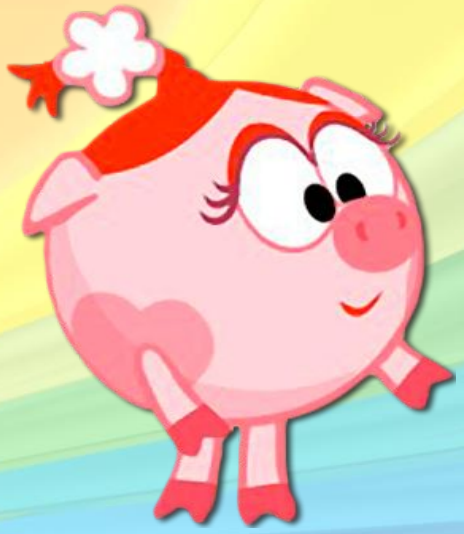

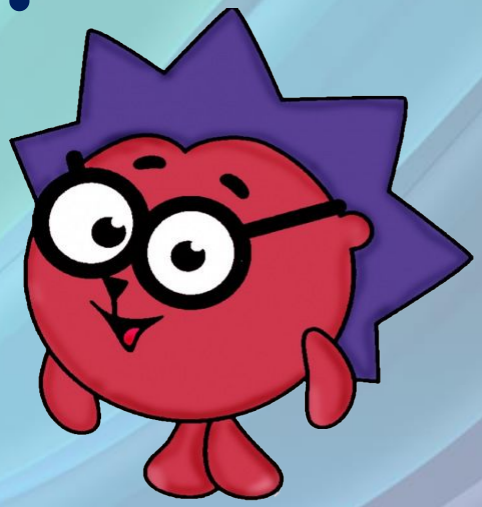

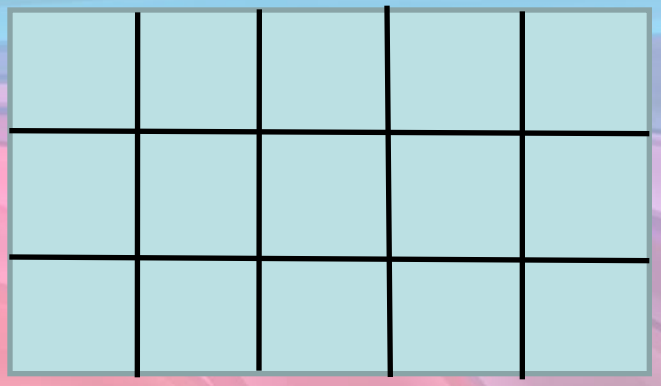

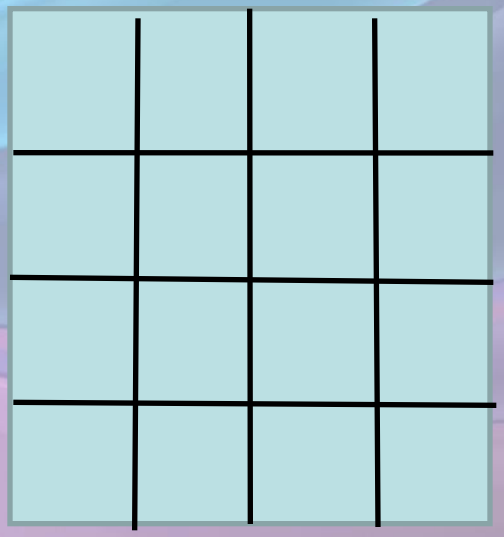

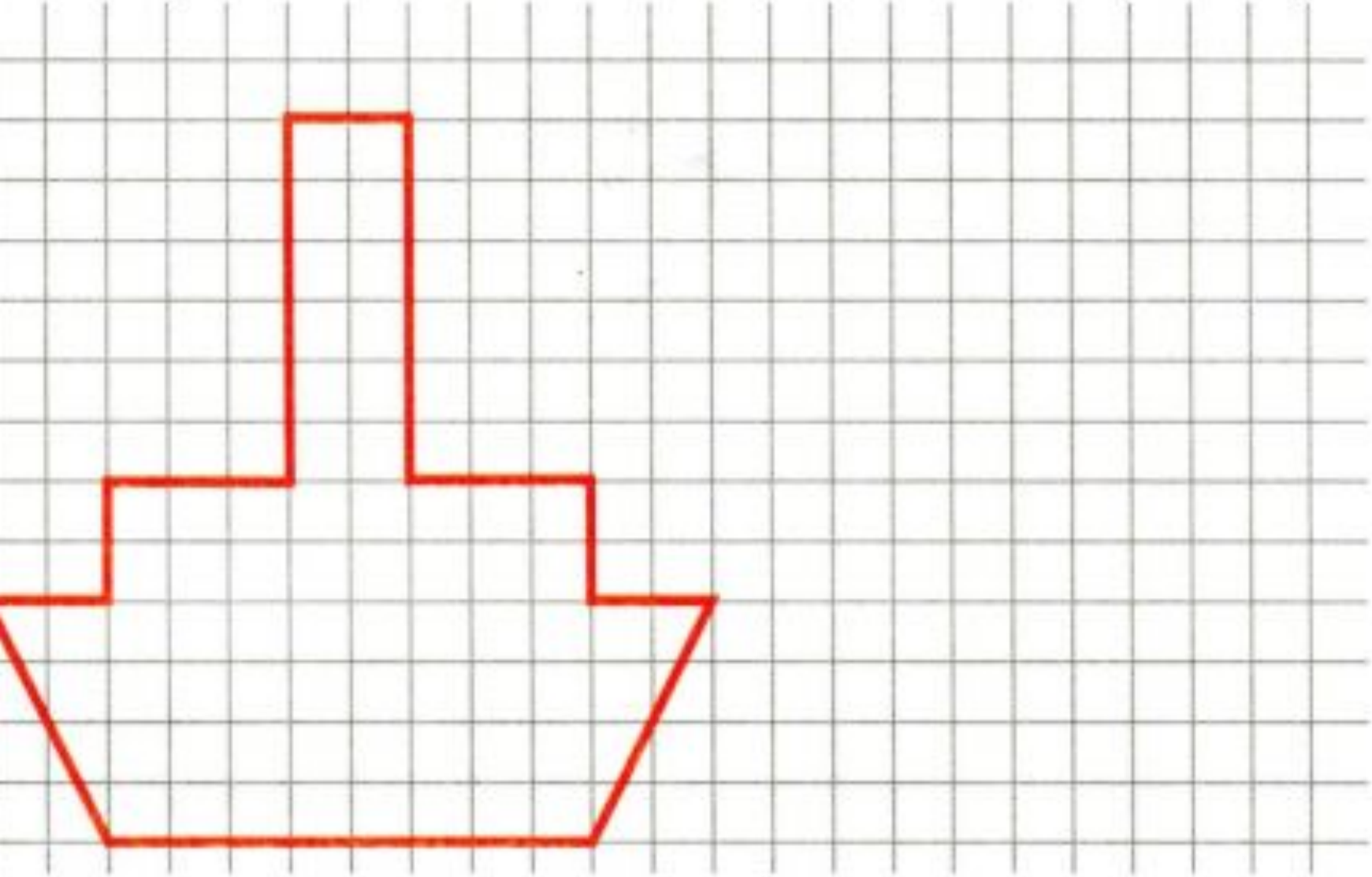

Раздели его отрезками на знакомые
ебе геометрические фигуры (постарайся при
том провести как можно меньше отрезков).

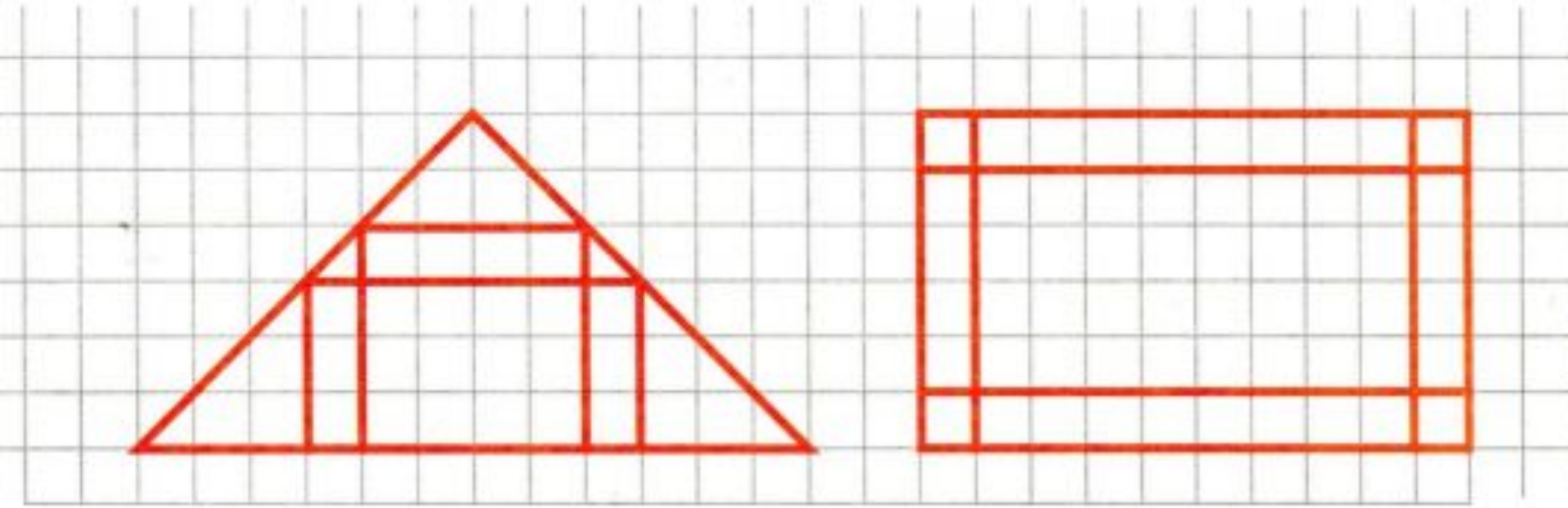

Сколько прямоугольников на каждом чертеже?