Площадь многоугольника

Геометрия

8 Класс

Автор: учитель математики и информатики
школы №25 г.Томска, учитель I категории
Цибульская Елена Васильевна

Свойства фигур

Тесты I уровня

Задачи I уровня

Формулы

Тесты II уровня

Задачи II уровня

Это интересно

Свойства фигур

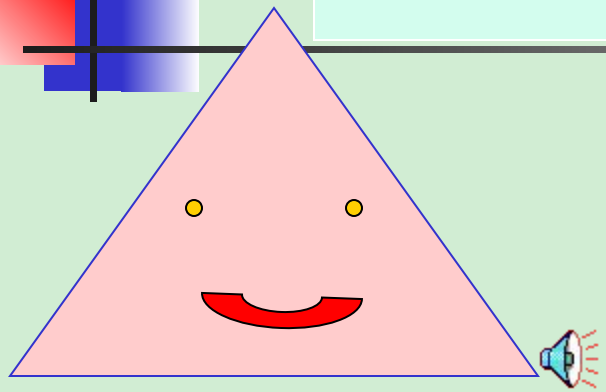

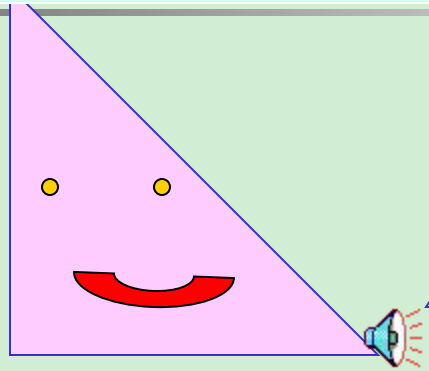

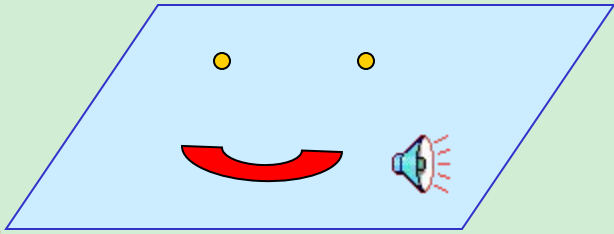

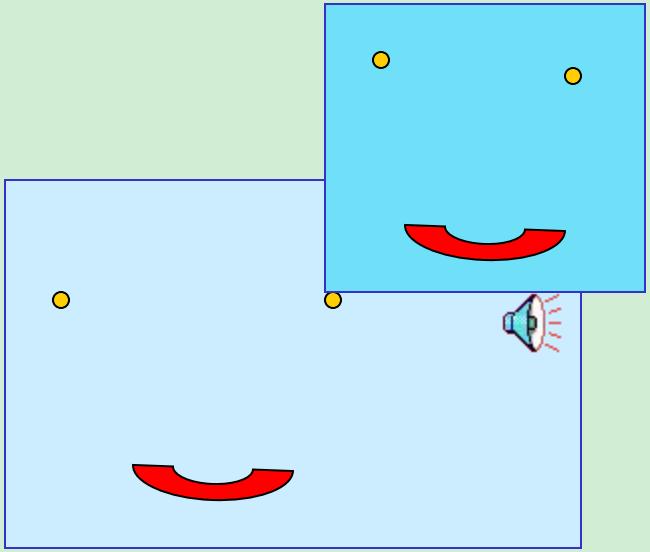

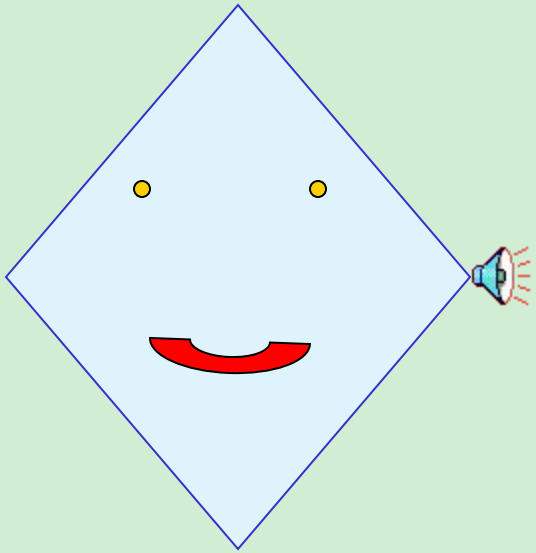

Вопрос 1

Найти площадь треугольника, если одна из его сторон равна 7 см, а высота, проведенная к ней 6 см.

- А. 42 см^2
- Б. 21 см^2
- В.21 см

Вопрос 2

Найти высоту параллелограмма, если его площадь 18 см^2, а основание 3 см.

- А. 6 см
- Б. 54 см
- В. 6 см^2

Вопрос 3

Основания трапеции 6 см и 10 см, высота 4 см. Чему равна площадь трапеции?

- А. 64 см^2
- Б. 32 см
- В. 32 см^2

Вопрос 4

Площадь прямоугольника равна 48 см^2. Одна из сторон равна 3 см. Найти другую сторону прямоугольника.

- А. 16 см^2
- Б. 16 см
- В. 8 см

Вопрос 5

Периметр квадрата 60 см. Чему равна его площадь?

- А. 225 см
- Б. 15 $см^2$
- В. 225 $см^2$

Вопрос 6

Площадь квадрата 64 см^2. Найдите его периметр.

- А.32 см^2
- Б. 32 см
- В.16 см^2

Вопрос 1

Основание треугольника равно $2\sqrt{3}$ см, а высота $\sqrt{3}$ см. Найдите площадь треугольника.

- А. 3 см^2
- Б. 3 см
- В. 9 см^2

Вопрос 2

Гипотенуза прямоугольного треугольника равна 25 дм, а один из катетов 24 дм. Чему равна площадь данного треугольника?

- А. 84 $дм^2$
- Б. 49 $дм^2$
- В. 7 $дм^2$

Вопрос 3

Диагональ прямоугольника равна 10 см, а угол между диагональю и одной из сторон прямоугольника, равен 30^0. Найдите площадь прямоугольника.

- А. $5\sqrt{3}$ см^2
- Б. $25\sqrt{3}$ см^2
- В. 25 см^2

Вопрос 4

Стороны параллелограмма 8 см и 10 см, угол между ними 30^0. Найдите площадь параллелограмма.

- А. 20 $дм^2$
- Б. 40 $см^2$
- В. 80 $см^2$

Вопрос 5

В равнобедренной трапеции высота и длина меньшего основания равны по 4 см. Длина боковой стороны 5 см. Найдите площадь трапеции.

- А. 28 см^2
- Б. 14 см^2
- В. 7 см^2

Решить задачу.

- 1.Площади двух аэродромов, каждый из которых имеет форму квадрата, относятся как 16:9. Сторона первого аэродрома на 60 м больше стороны второго. Найдите сторону второго аэродрома.

Решить задачу

- 2. Основание постамента памятника имеет форму квадрата со стороной 6 м. Вокруг памятника проходит аллея шириной 2 м. Найдите площадь аллеи.

Решить задачу

- 3. Из листа жести, длина которого 1,2 м, а ширина 0,25 м, требуется изготовить открытый сверху прямоугольный желоб так, чтобы его поперечное сечение было равно 0,5 м^2, а длина 1,2 м. Какой ширины следует отогнуть под прямыми углами края листа жести, чтобы изготовить требуемый желоб?

Решить задачу

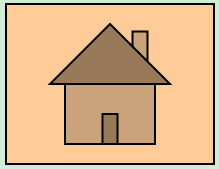

- 4.Ребята решили пристроить к стене школы физкультурный зал прямоугольной формы. Оказалось, что кирпича хватит только на 100 м стены (по периметру трех новых стен). Зал должен быть как можно больше по площади. Какие размеры пристройки выбрать?

Это интересно

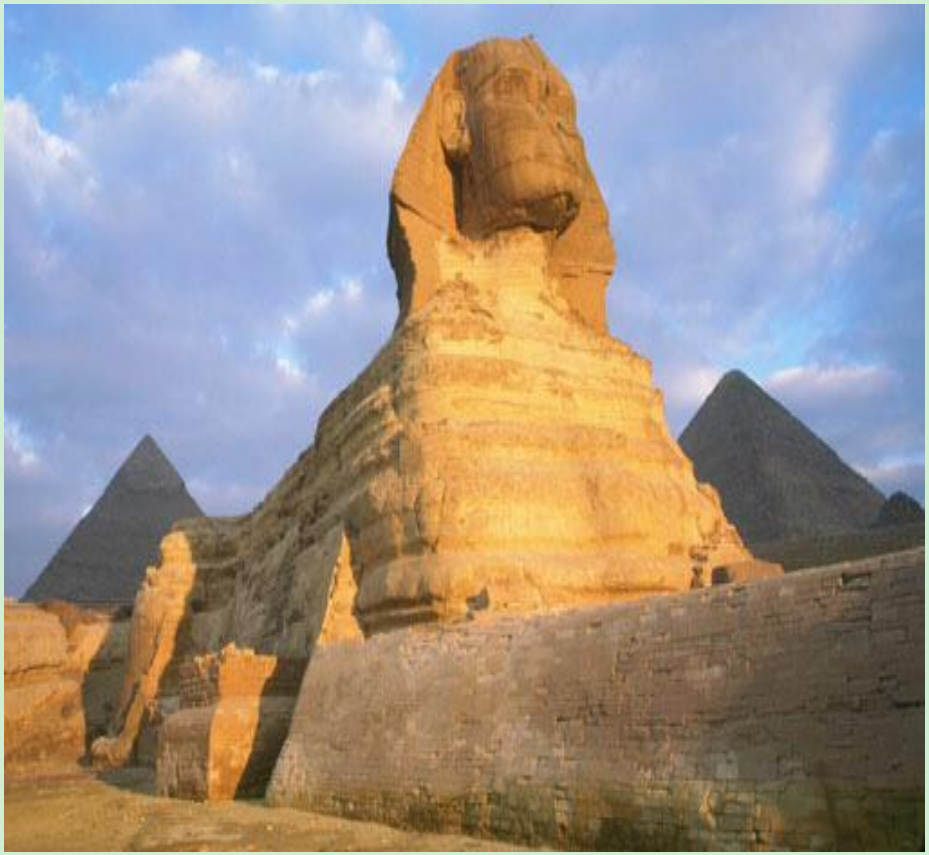

Большая пирамида Хуфу имеет в основании квадрат, сторона которого 233 м, а пирамида Хафра имеет в основании квадрат со стороной 215 м. На сколько меньше площадь основания пирамиды Хафра, чем площадь основания пирамиды Хуфу?

scross.starropol.net

Молодец! Ответ верный!

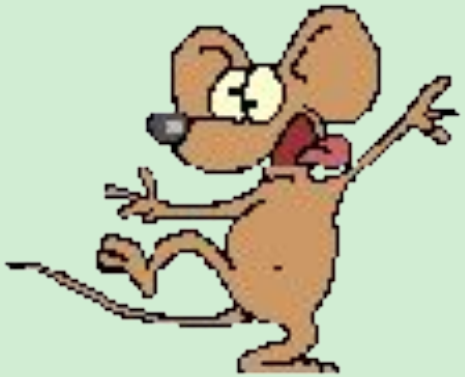

Ответ неверный!
Попробуй еще раз!

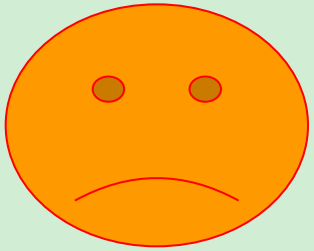