Математика в 3 классе по теме «Площадь прямоугольника»

УМК «Школа России»

Устный счёт

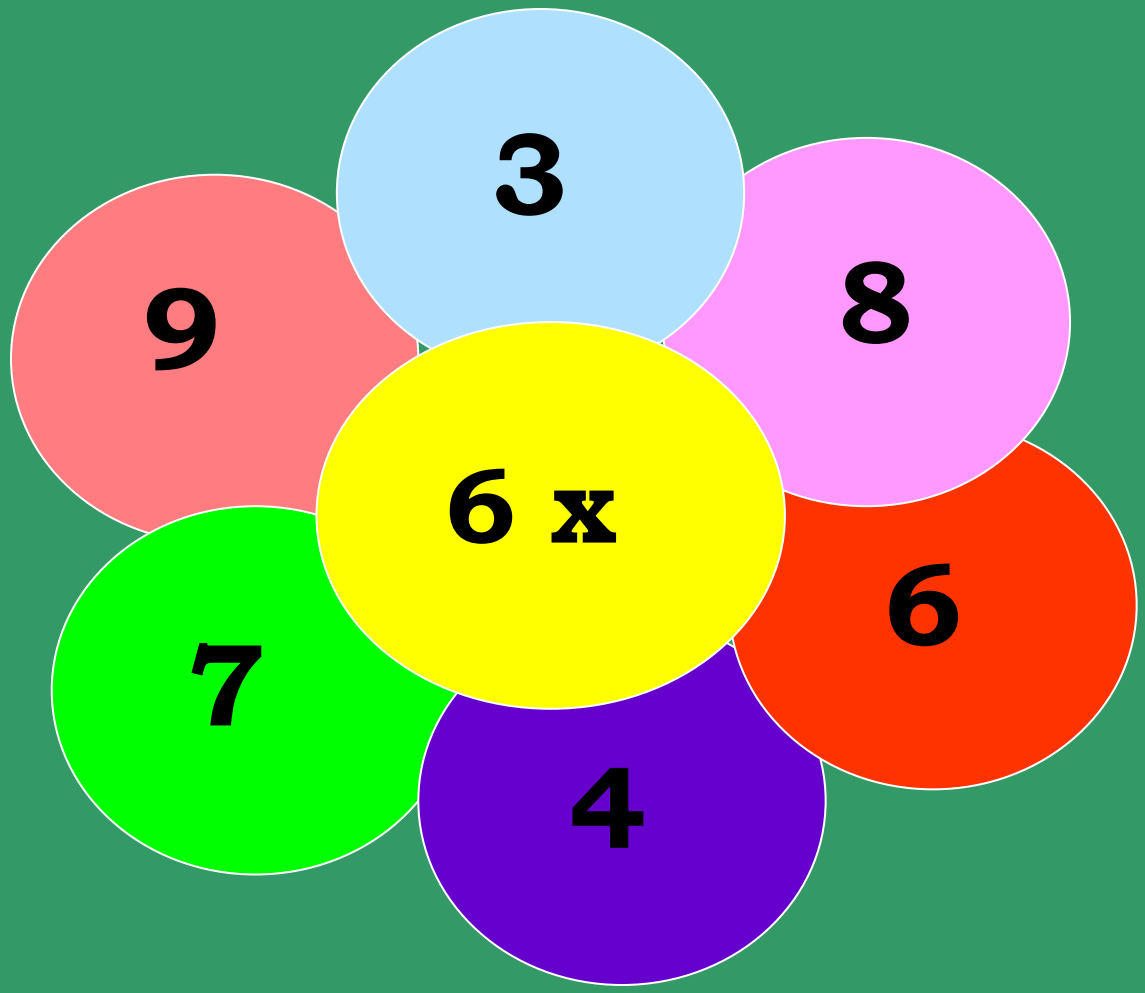

18, 48, 36, 24, 42, 54.

Устный счёт

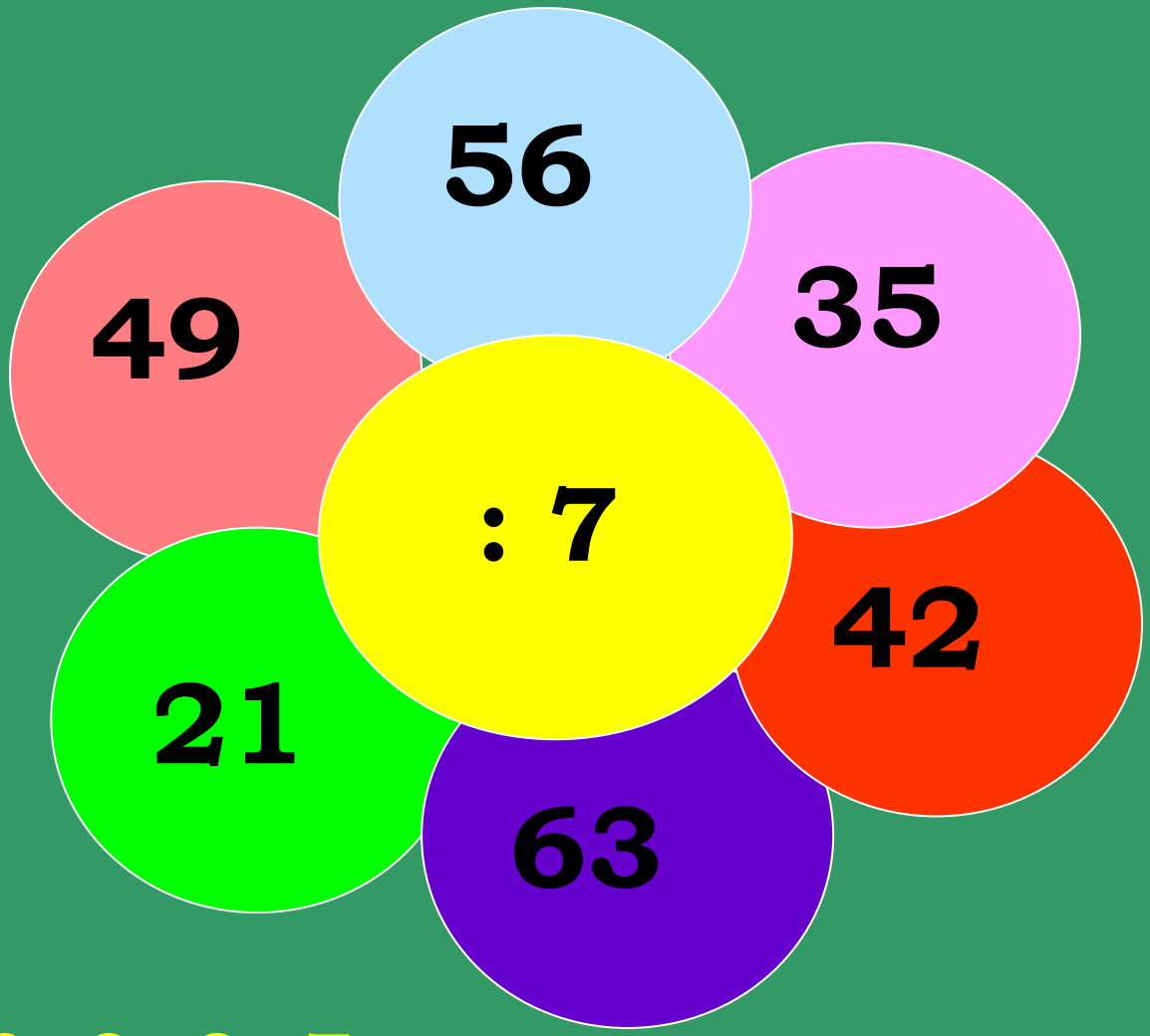

8, 5, 6, 9, 3, 7.

Устный счёт

Блиц опрос

- 6 увеличить в 5 раз
- 6 увеличить на 5
- 7 умножить на 3
- Первый множитель 8, второй – 4. Чему равно произведение?
- Делимое 35, делитель 7. Чему равно частное?
- Найти произведение чисел 6 и 8.
- Во сколько раз 60 больше 10?
- На сколько 60 больше 10?

Среди данных фигур найдите прямоугольники.

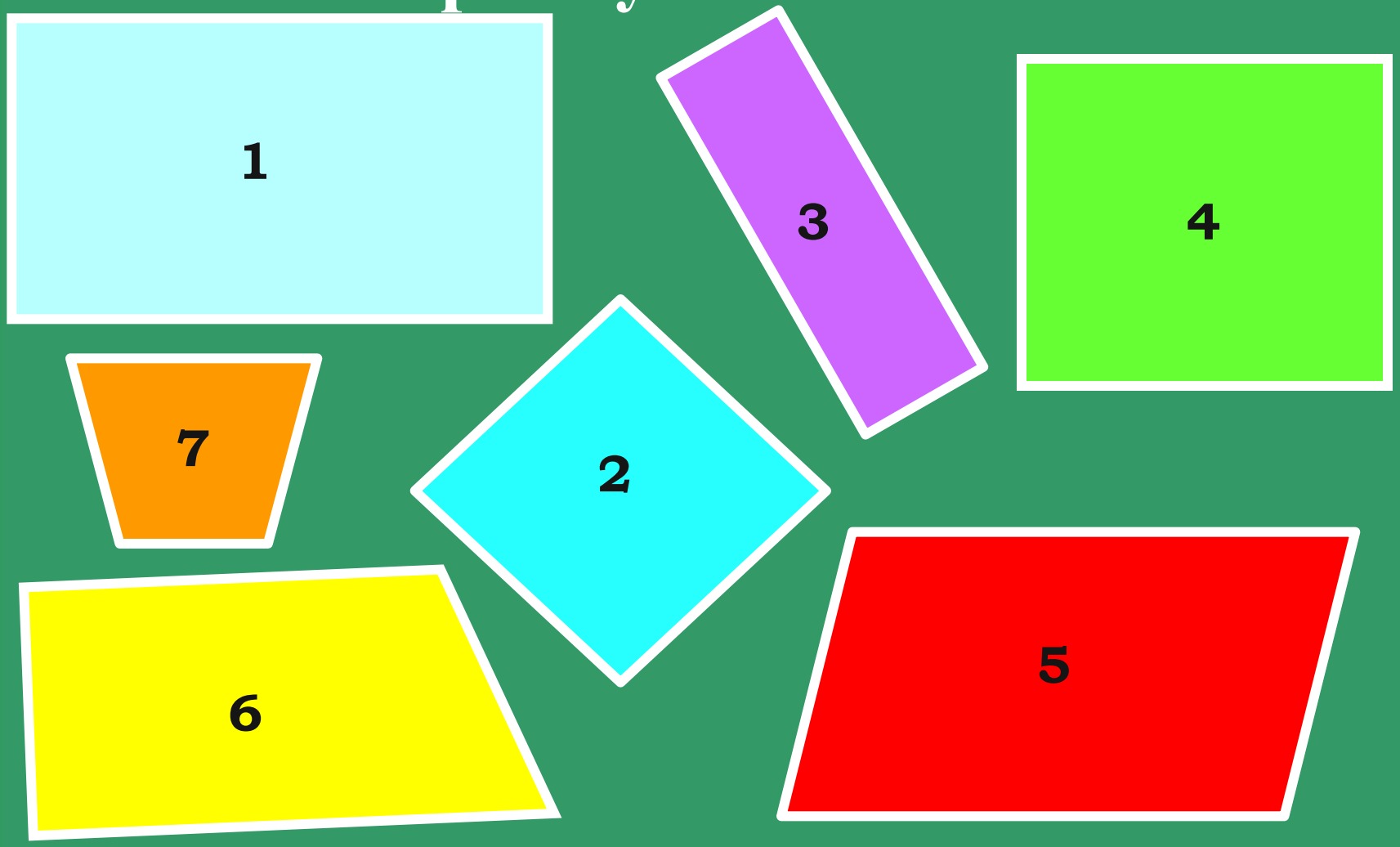

Это прямоугольники.

Какими свойствами отличаются прямоугольники от других фигур?

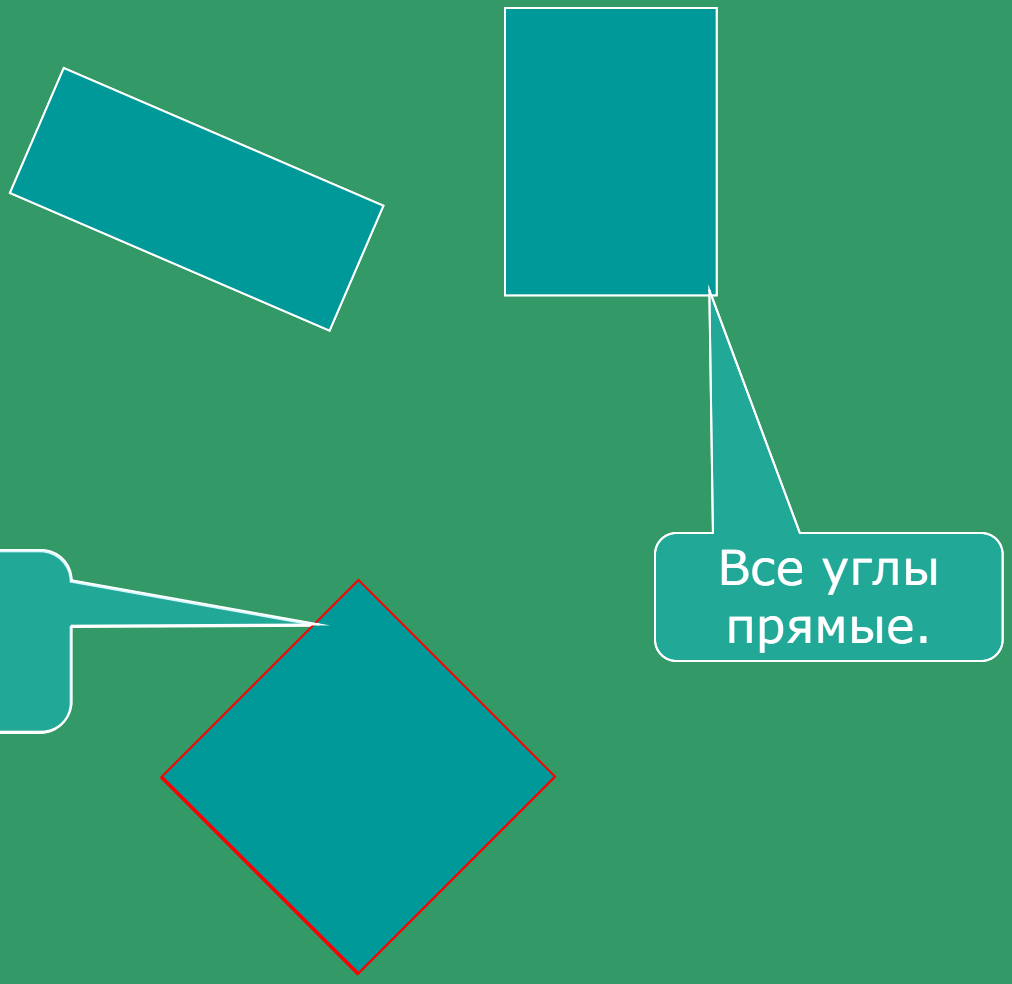

Начертите прямоугольник со сторонами 6см и 4 см. Найдите его периметр.

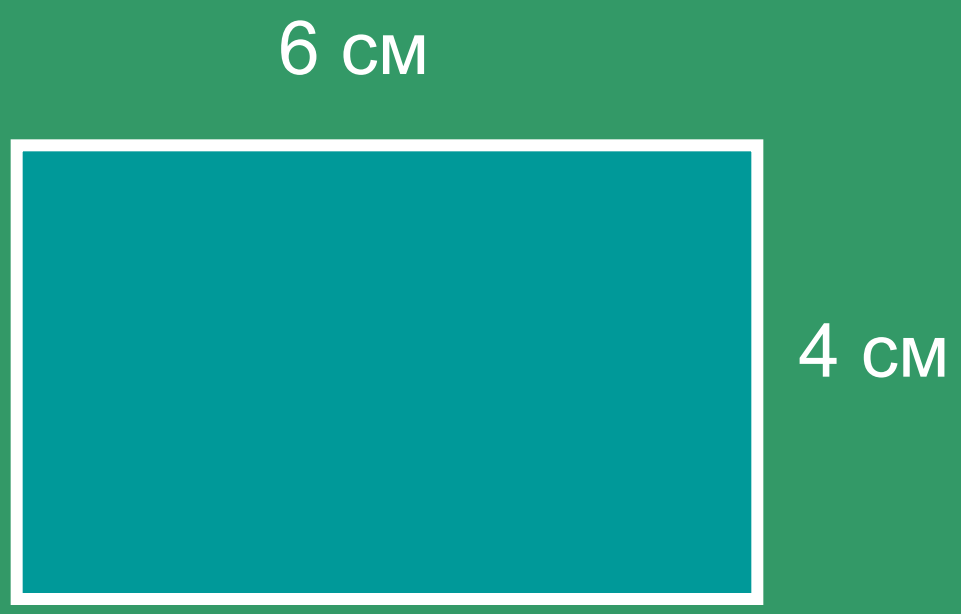

Периметр

Формула периметра?

- P= (a+в)x2
- P= (6+4)x2 = 20 см

Какие единицы измерения площади вы знаете?

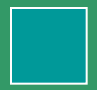

Что значит квадратный сантиметр?

1 см ^{2}

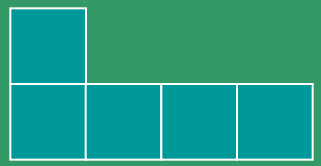

Найдите площади данных фигур.

1.

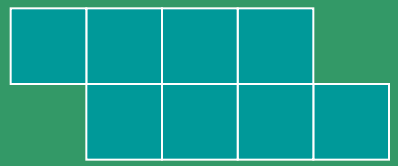

2.

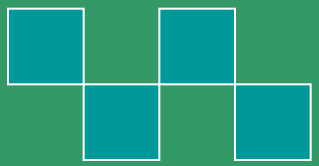

3.

Это прямоугольник со сторонами 6 см и 4 см.

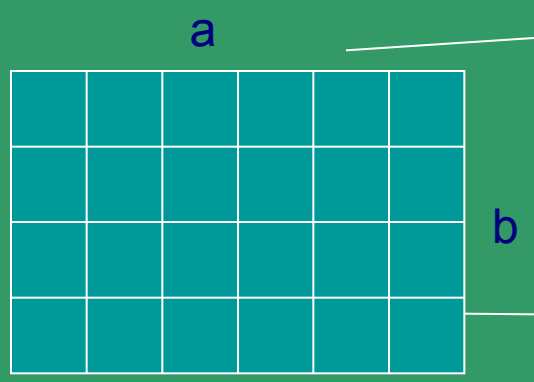

Разделим его на квадратные сантиметры

Длина прямоугольника

6

Ширина прямоугольника

4

Сколько полос с квадратами получилось?

Сколько квадратов в каждой полосе?

Как узнать, сколько всего квадратов?

Что такое 6?

Что такое 4?

Сделайте вывод, как найти площадь прямоугольника?

$$S = a \cdot b$$

a-длина, b-ширина

$$S = a \cdot b$$

Площадь прямоугольника

1.Чтобы найти площадь прямоугольника, измеряют его длину и ширину (в одинаковых единицах) и находят произведение полученных чисел.

2.Чтобы найти площадь прямоугольника, надо его длину умножить на ширину.

Найдите площадь прямоугольника

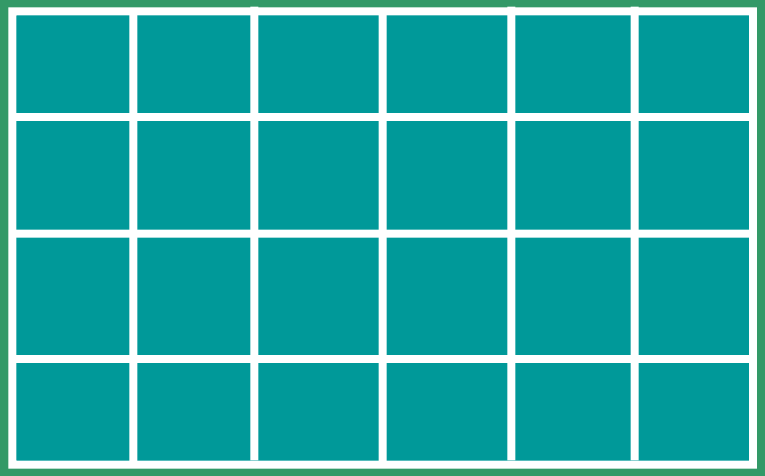

6 см

4 см

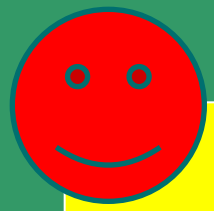

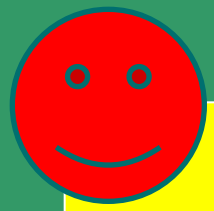

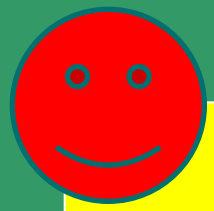

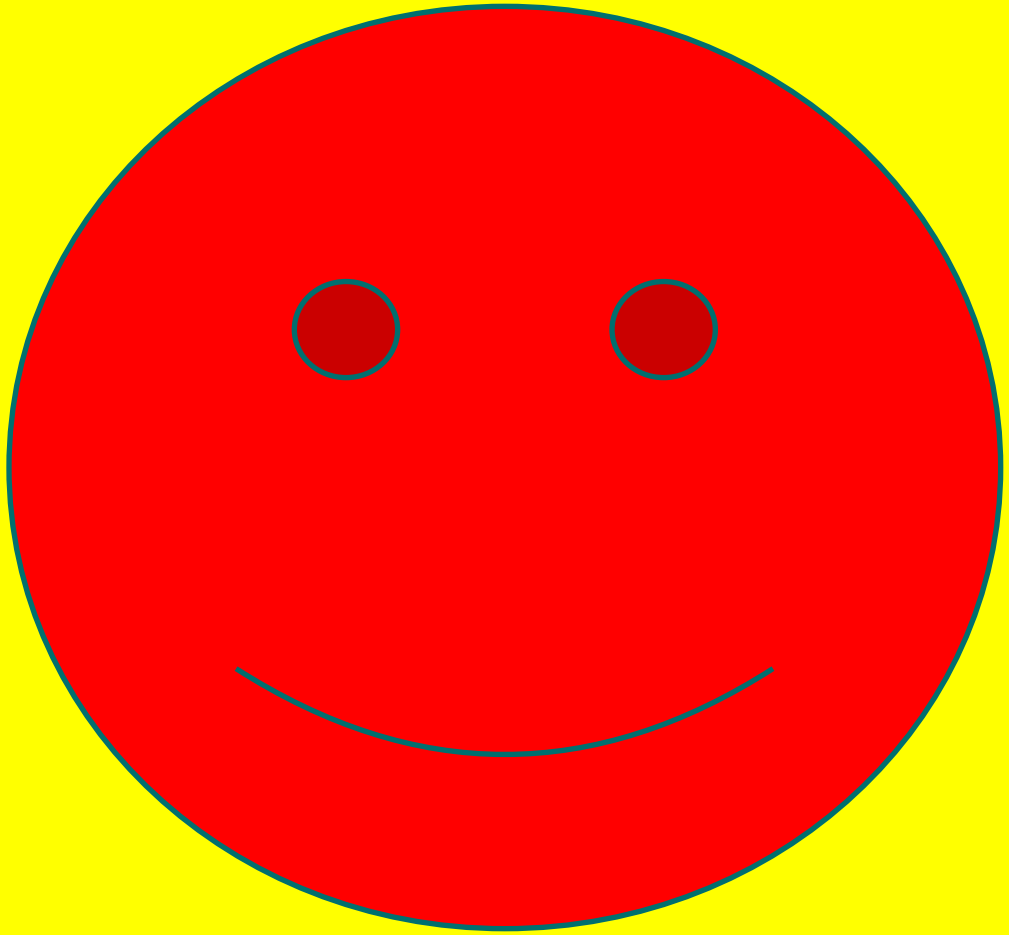

$S=a \cdot b$

$S = 6 \cdot 4 = 24$ см²

Задача

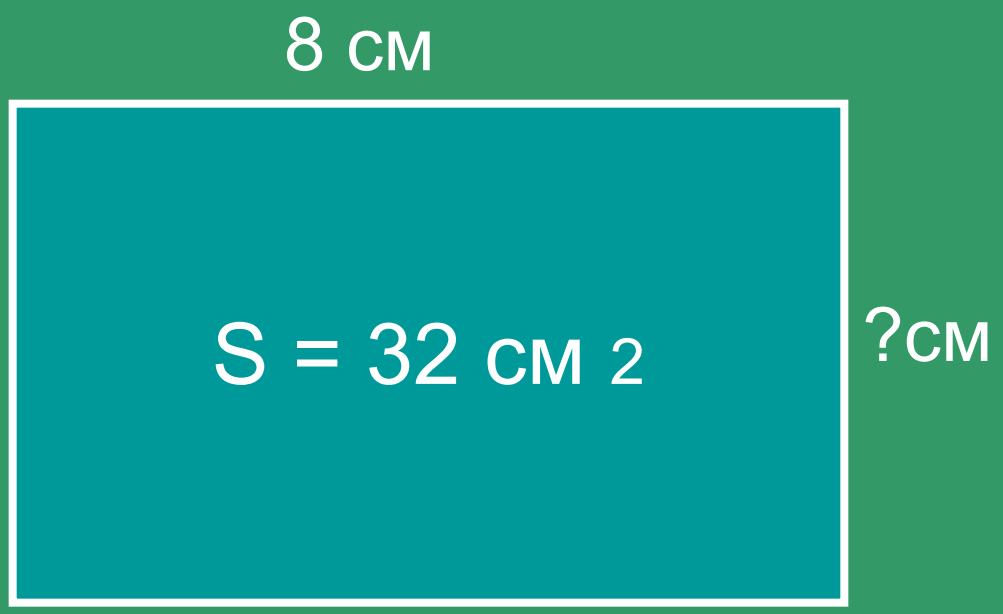

Ширина прямоугольника равна 4см, его длина в 2 раза больше ширины. Чему равна площадь прямоугольника?

Проблема: как найти ширину по площади и длине?

Спасибо!

Урок закончен!

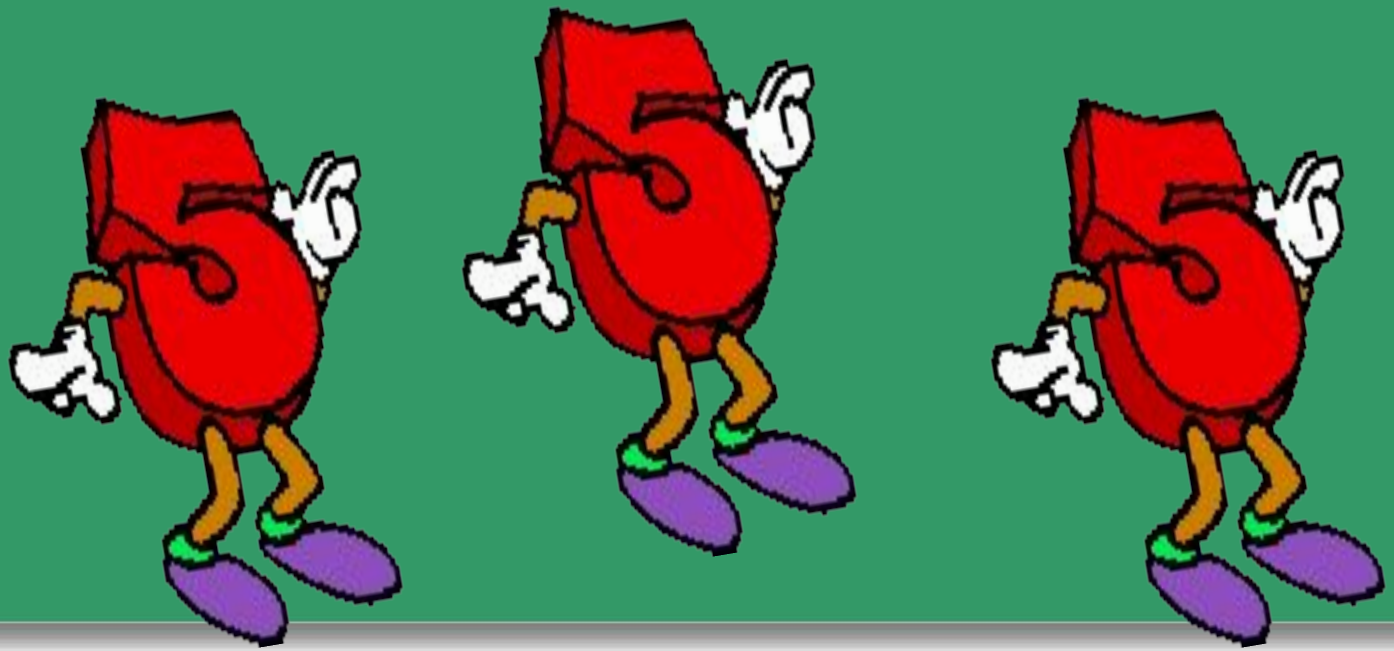