ПЛОЩАДЬ ПРЯМОУГОЛЬНИКА

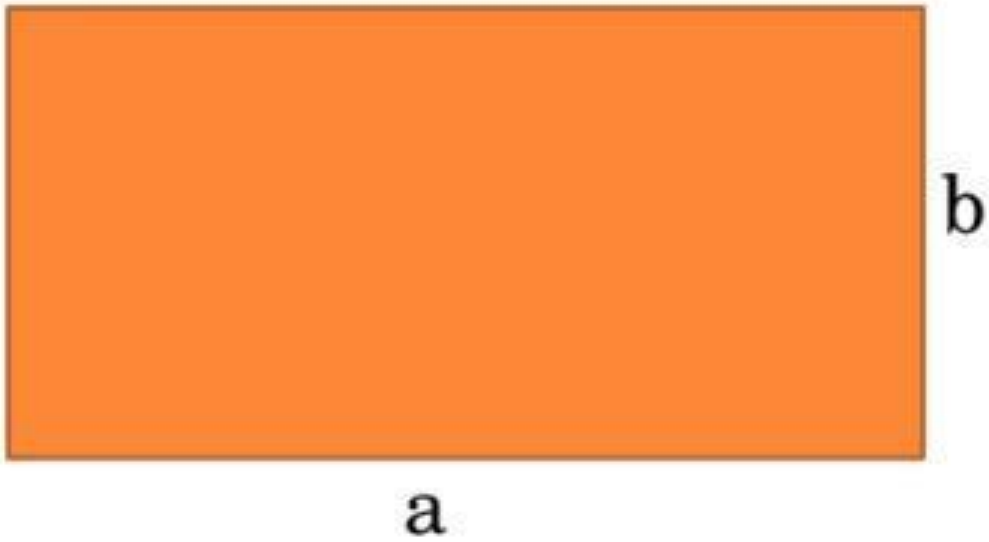

$$S = a \cdot b$$

Найдите площадь прямоугольника

1) 13 $см^2$

2) 18 $см^2$

3) 26 см

4) 36 $см^2$

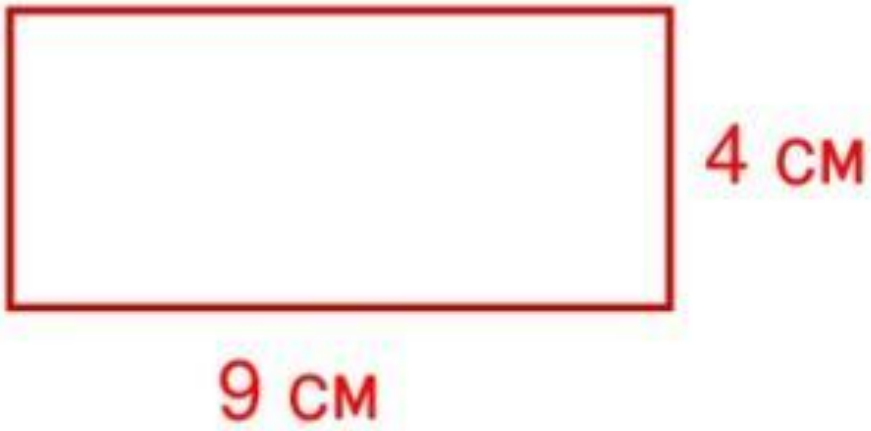

Найдите площадь прямоугольника

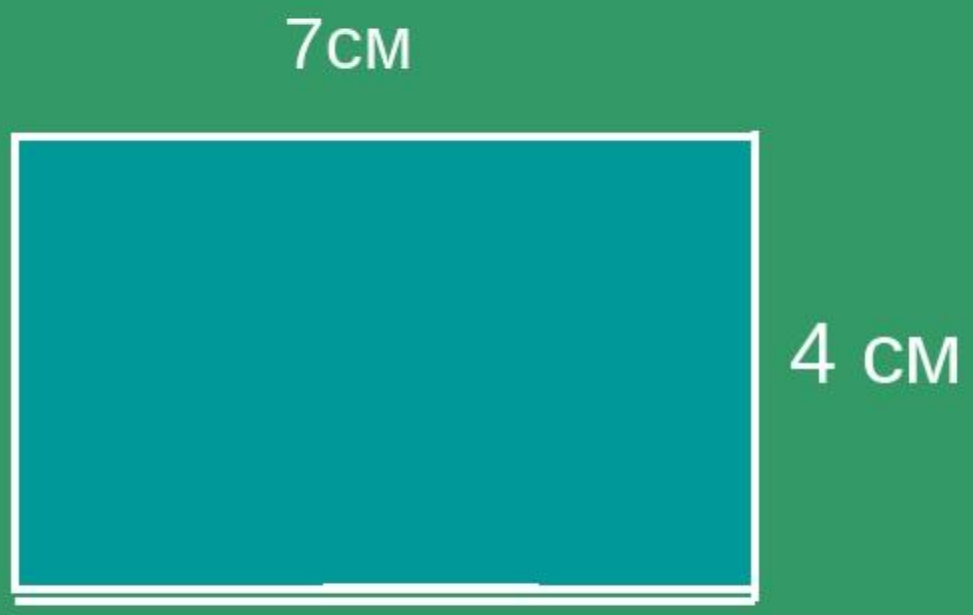

Найди площадь прямоугольника

8см

S = ?

4см

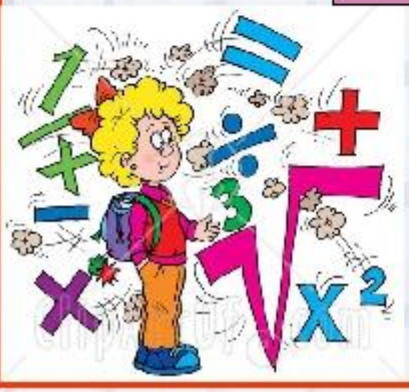

Одна сторона прямоугольника 4 см, а вторая – 3см. Чему равна площадь прямоугольника?

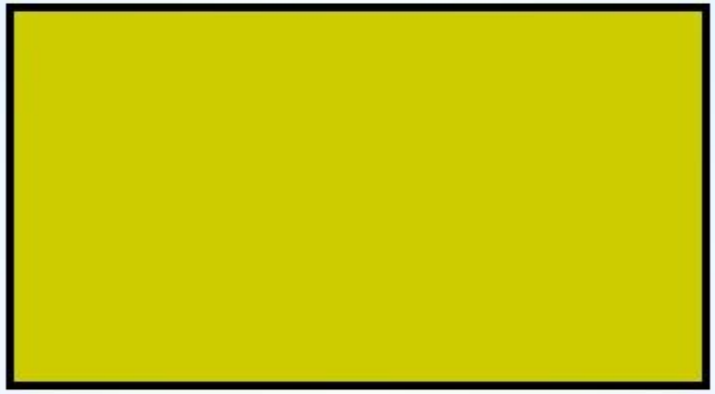

?

Площадь какого прямоугольника больше?

8 см

3 см

6 см

4 см