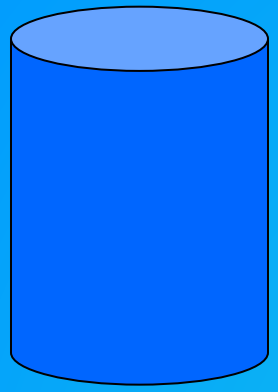

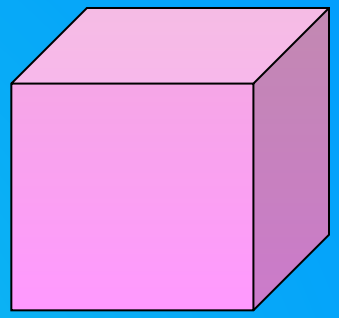

Урок математики
4 класс

Тема: «Площадь прямоугольного треугольника»

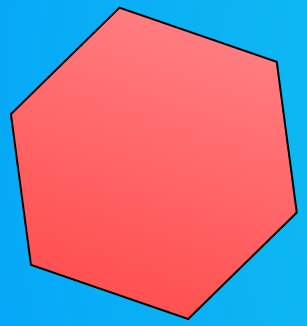

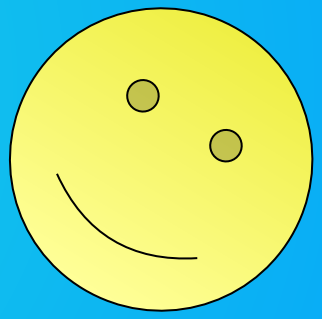

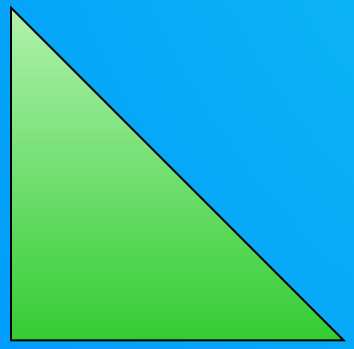

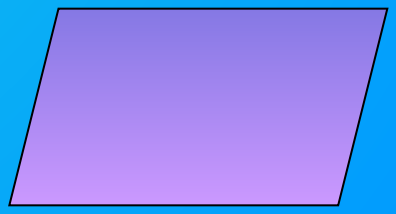

Цели:

- познакомить с алгоритмом нахождения площади прямоугольного треугольника;
- учить находить площадь прямоугольного треугольника по его катетам;
- развивать логическое мышление, речь и память учащихся;
- воспитывать активную самостоятельную личность.

Начинаем ровно в срок,
Математики урок.
За работу мы возьмёмся,
И друг другу улыбнёмся.
На уроке пусть для всех
Нам сопутствует успех!

«Геометрия – правительница всех мыслительных изысканий.»

(М.В. Ломоносов)

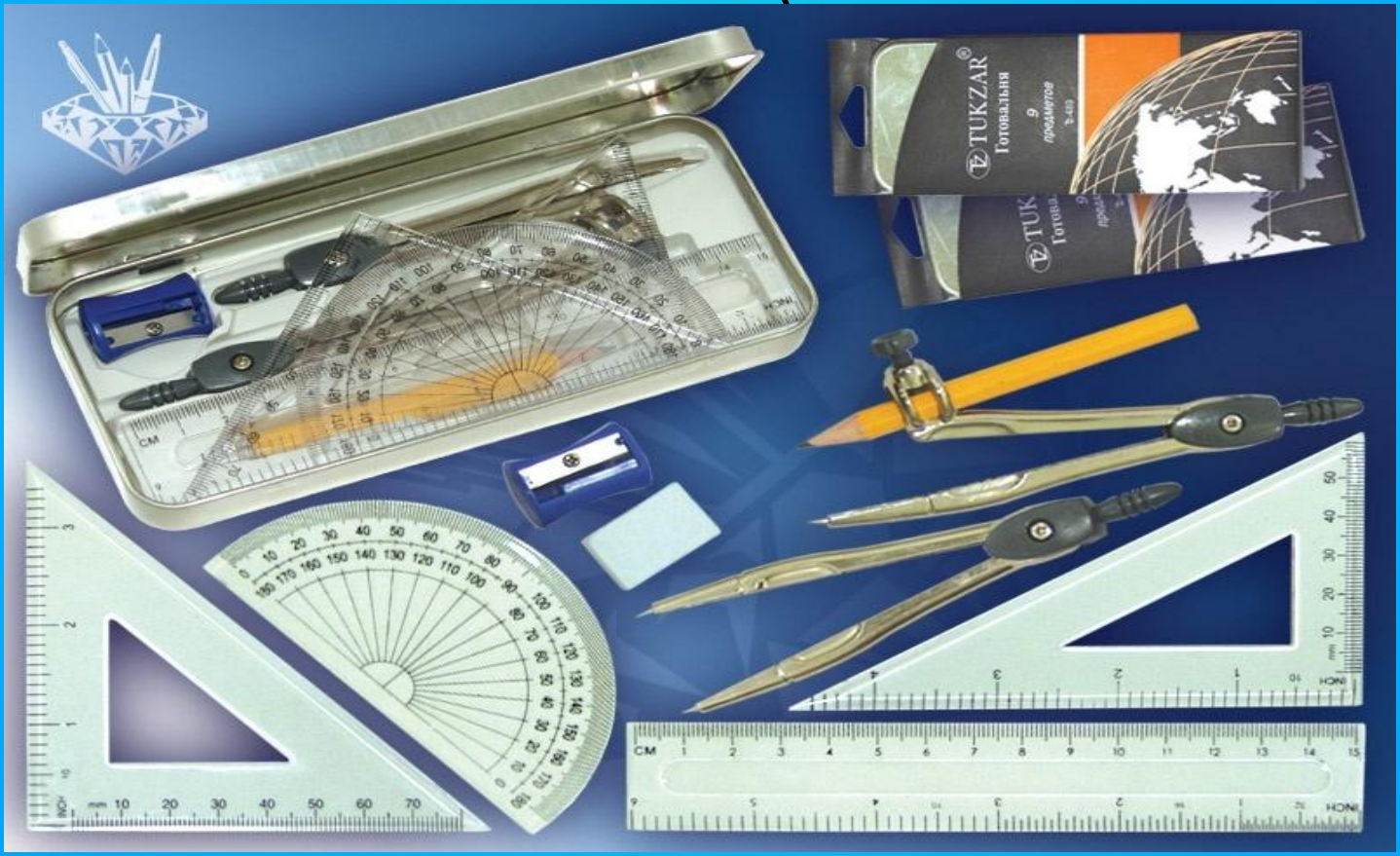

найти ошибку:

- 1см< 1дм
- 1дм< 1м
- 1м < 100см

10 см = 1дм

10 дм = 1м

100 м =10 км

записать ответы

- 8 а = … м²
- 5 га = … а
- 760.000 м² = … га
- 2 а 65 м² = … м²

проверяем

- 8 а = 800 м²
- 5 га = 500 а
- 760.000 м² = 76 га
- 2 а 65 м² = 265 м²

Назовите фигуры

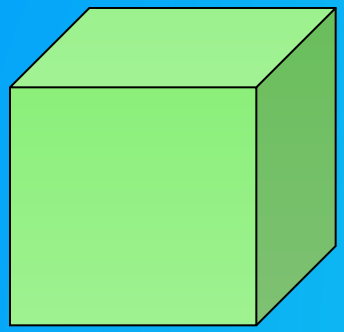

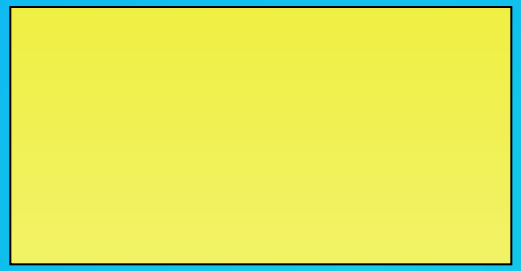

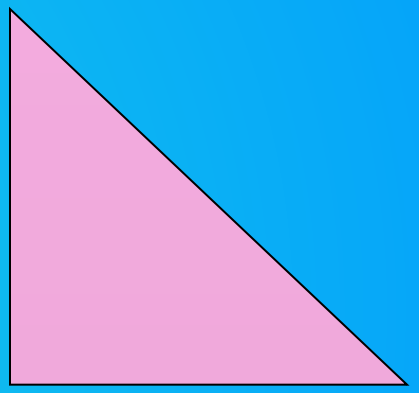

По условию составь задачу и реши ее

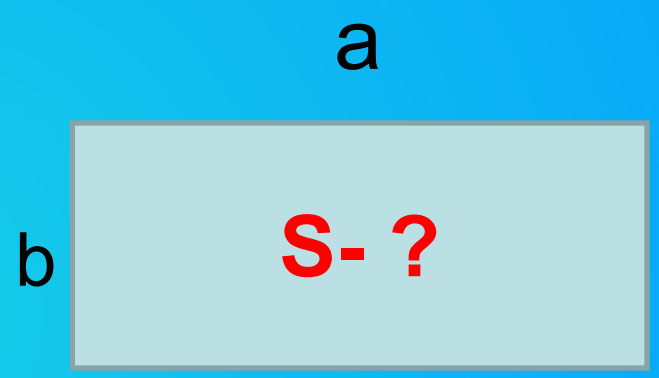

a = 16см

b- составляет $\frac{1}{2}$ от a

b- составляет $\frac{1}{2}$

По условию составь задачу и реши ее

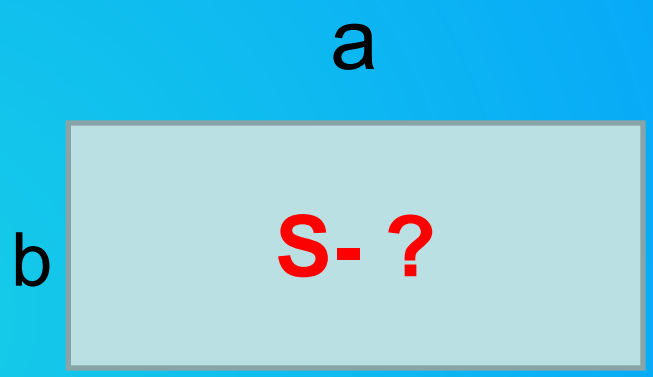

a = 16см

b- составляет $\frac{1}{2}$ от a

b- составляет $\frac{1}{2}$

Практическая работа

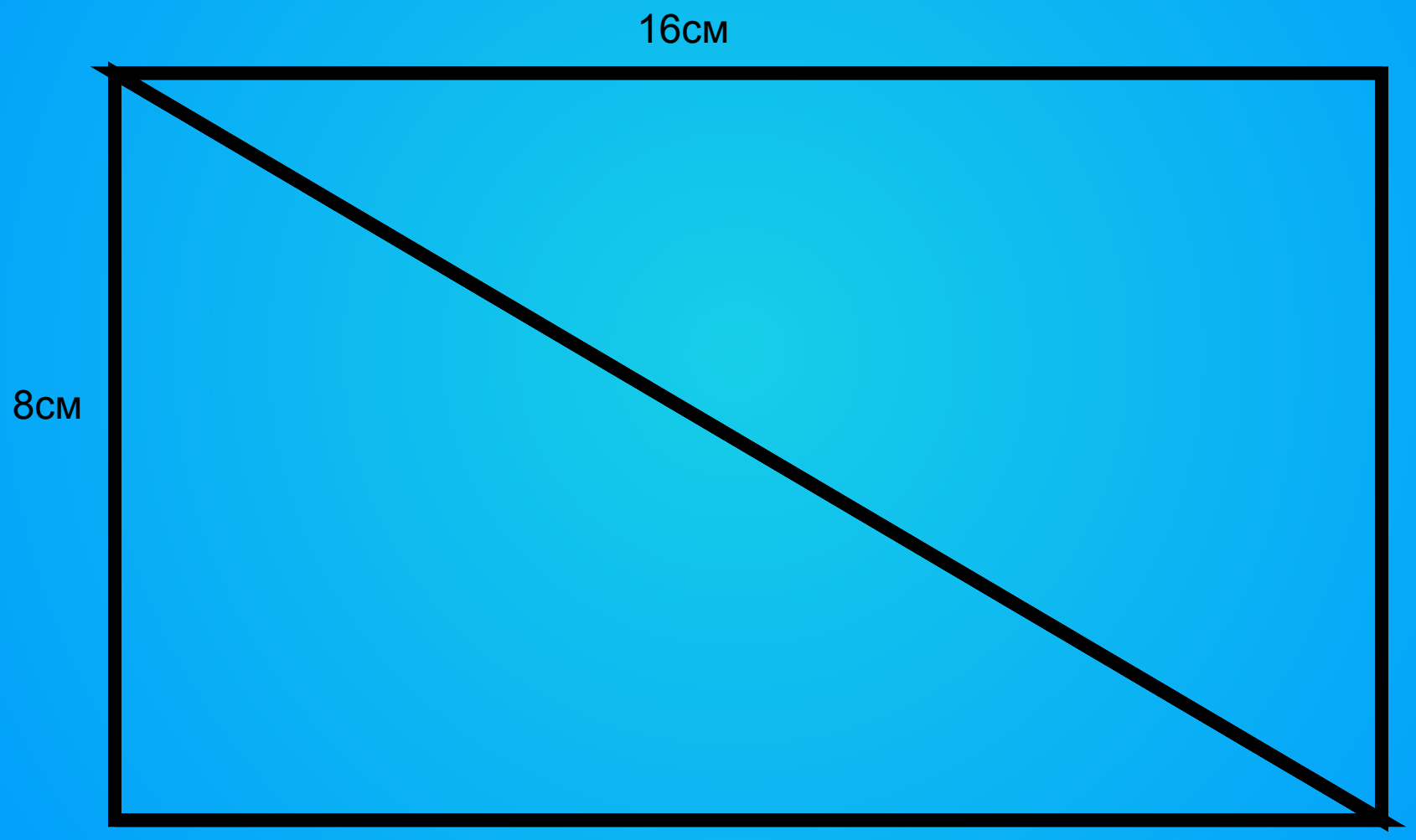

Прямоугольный треугольник

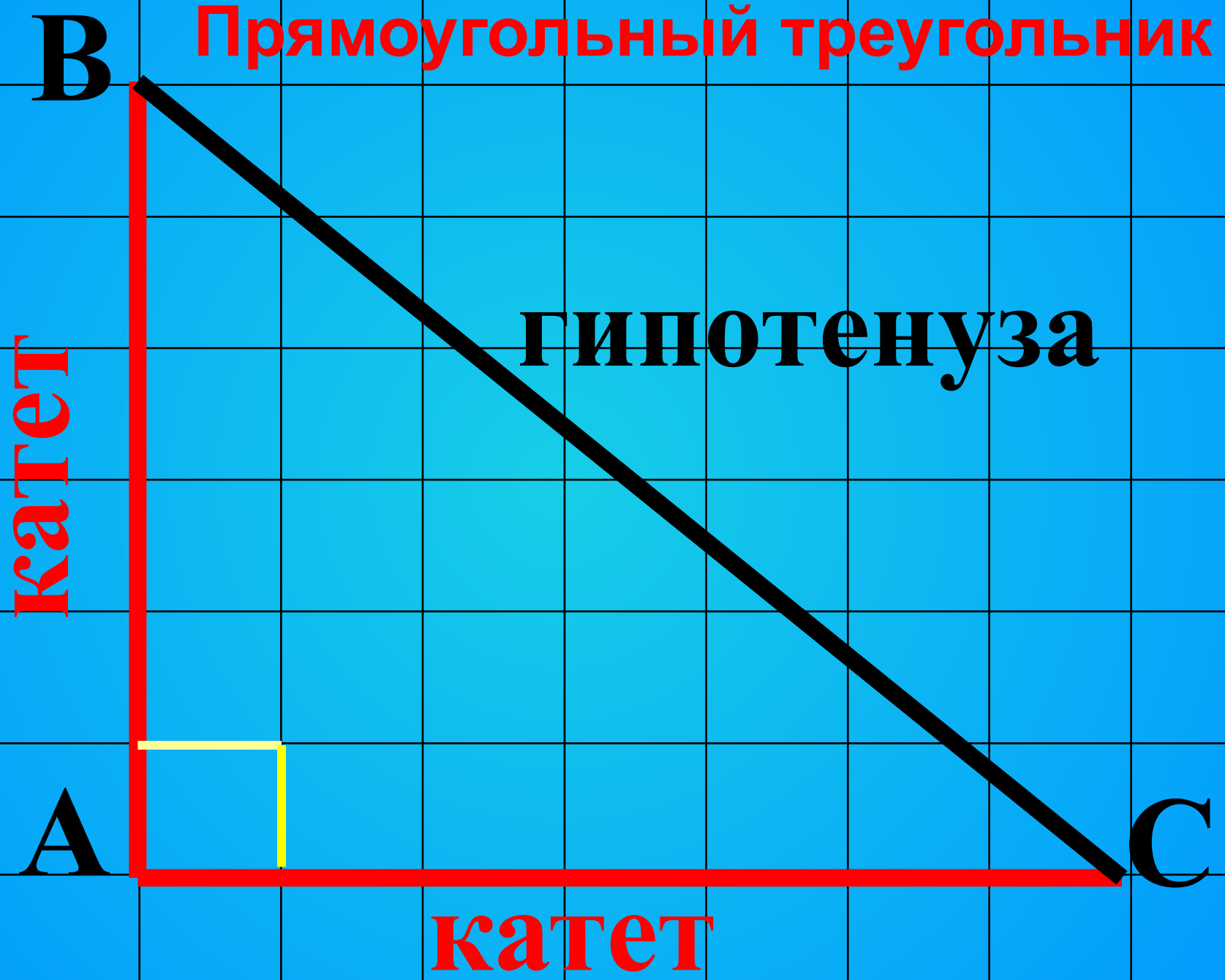

Применяем знания

Стр.94, № 2

Стр.94, №2

ПРОВЕРЬ СЕБЯ

1) В △ ABC: катеты – AB, AC, гипотенуза – BC

2) В △ NKT: ?_____

3) В △ MLD: ?_____

4) В △ OPR : катеты – OP, PR, гипотенуза – OR

Выполни гимнастику для глаз по схеме:

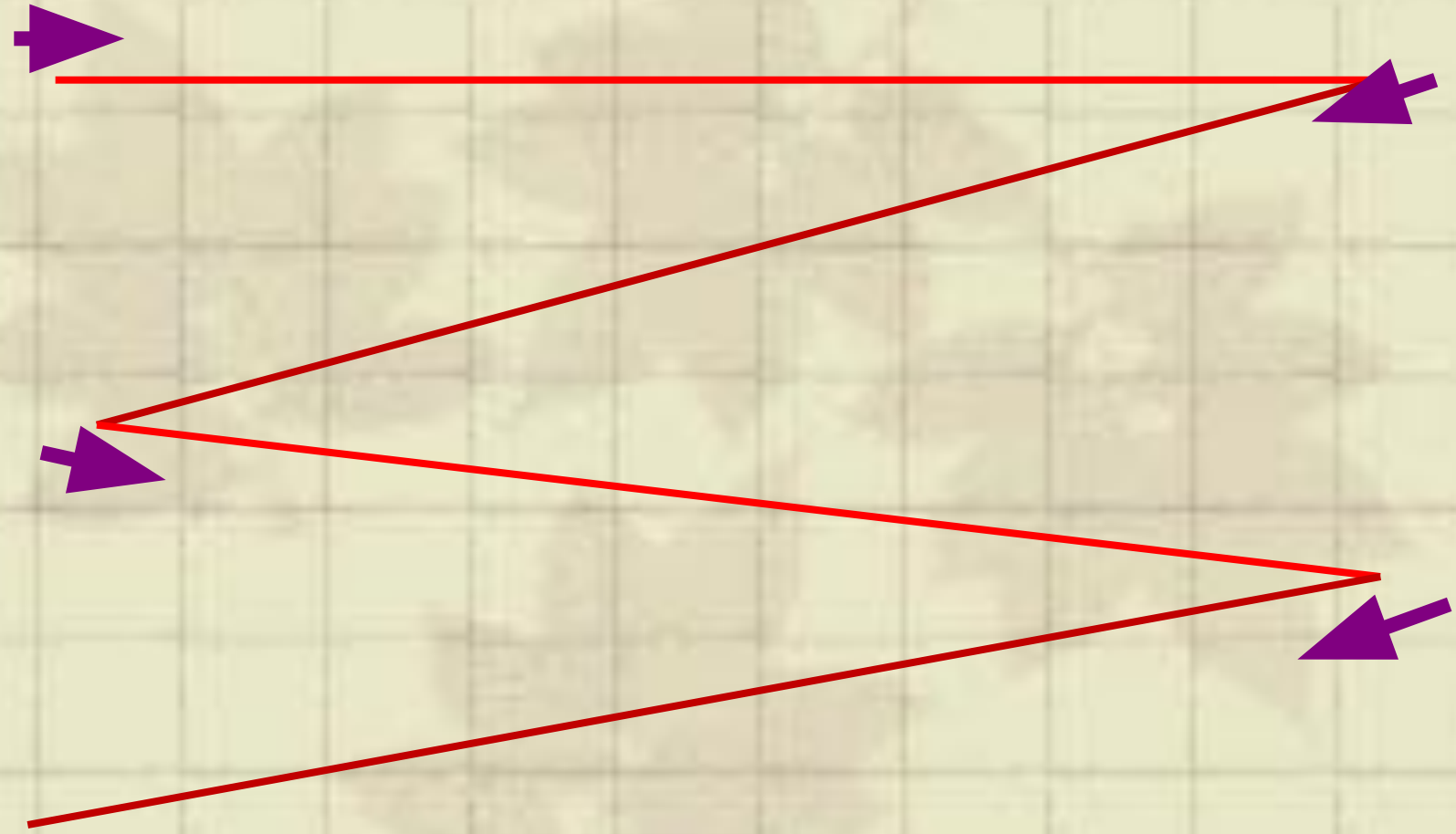

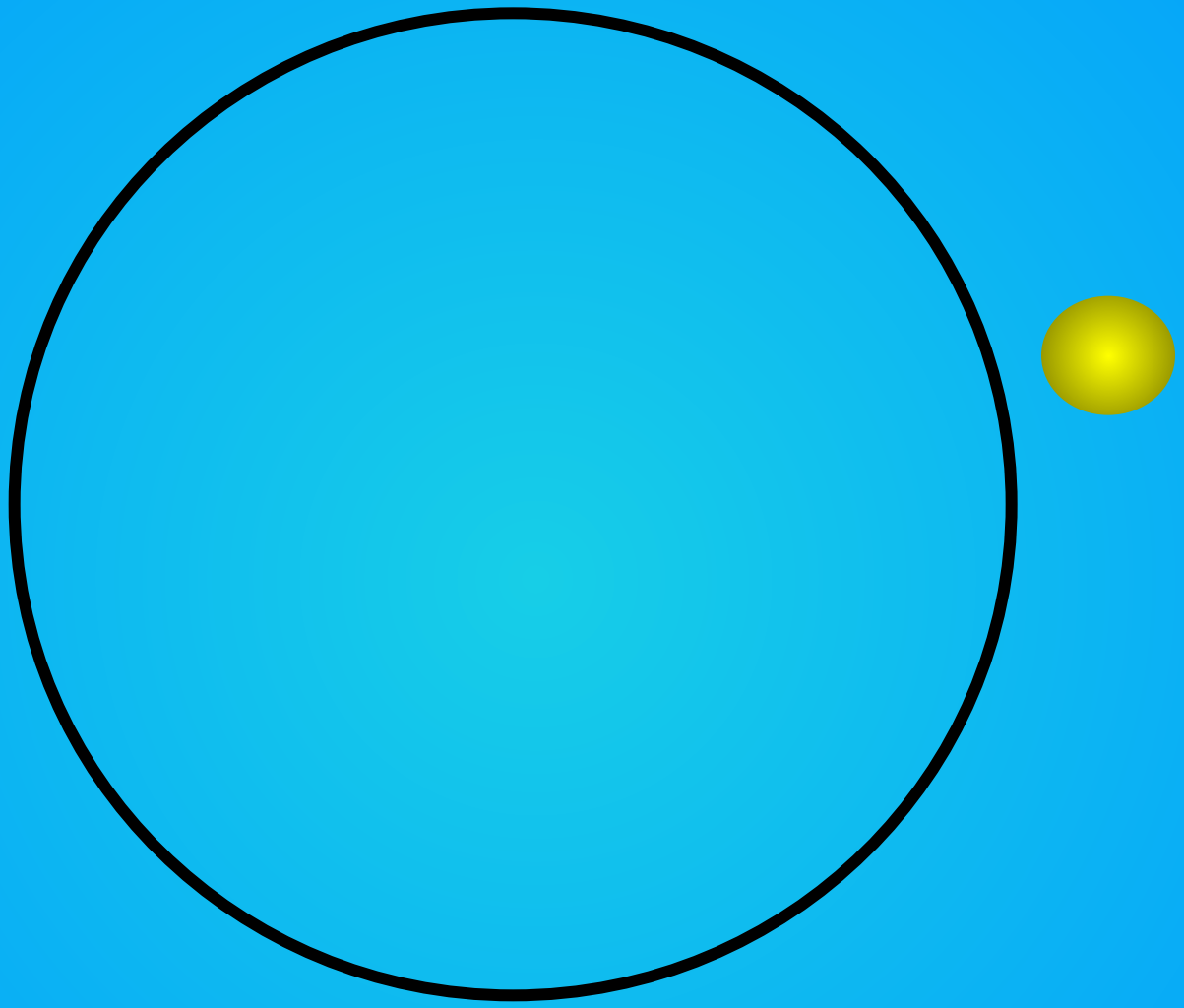

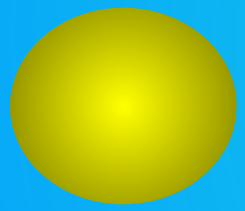

длина

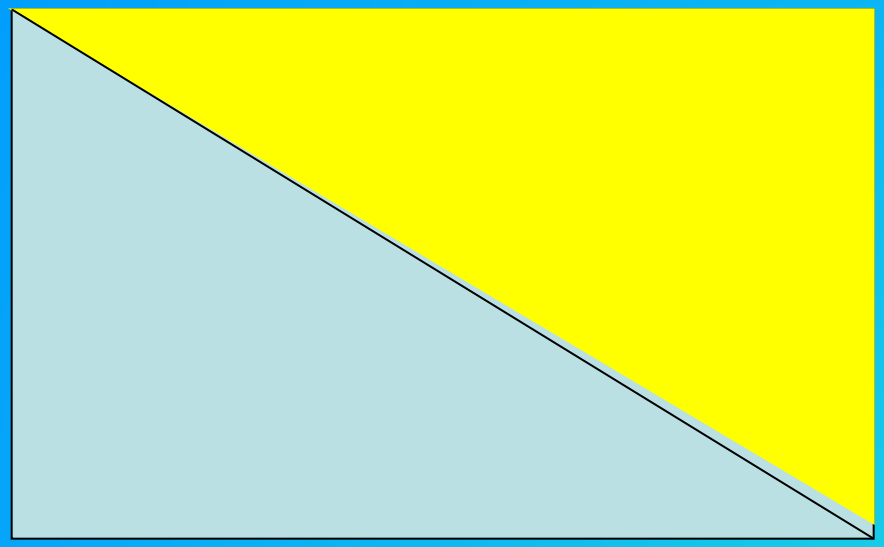

ширина

катет

катет

Найти площадь прямоугольного треугольника?

Тема: Площадь прямоугольного треугольника

S = (a x b):2

S = a x b

S = (a x b):2

Применяем новые знания

Работа в группах

проверка

6 b- составляет $\frac{1}{2}$

8 b- составляет $\frac{1}{2}$

30 b- составляет $\frac{1}{2}$

40 b- составляет $\frac{1}{2}$

Для самых сообразительных

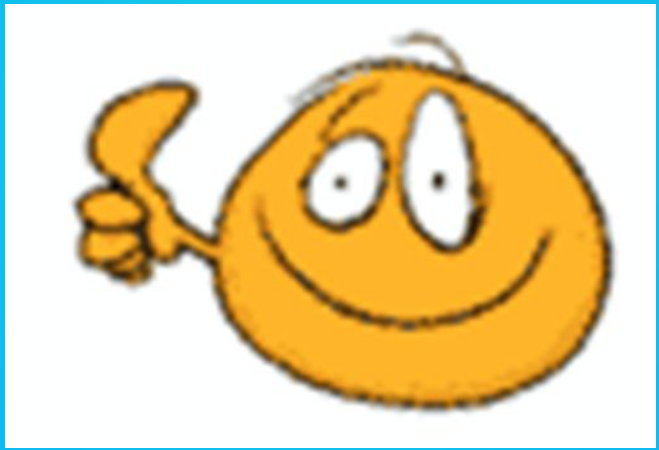

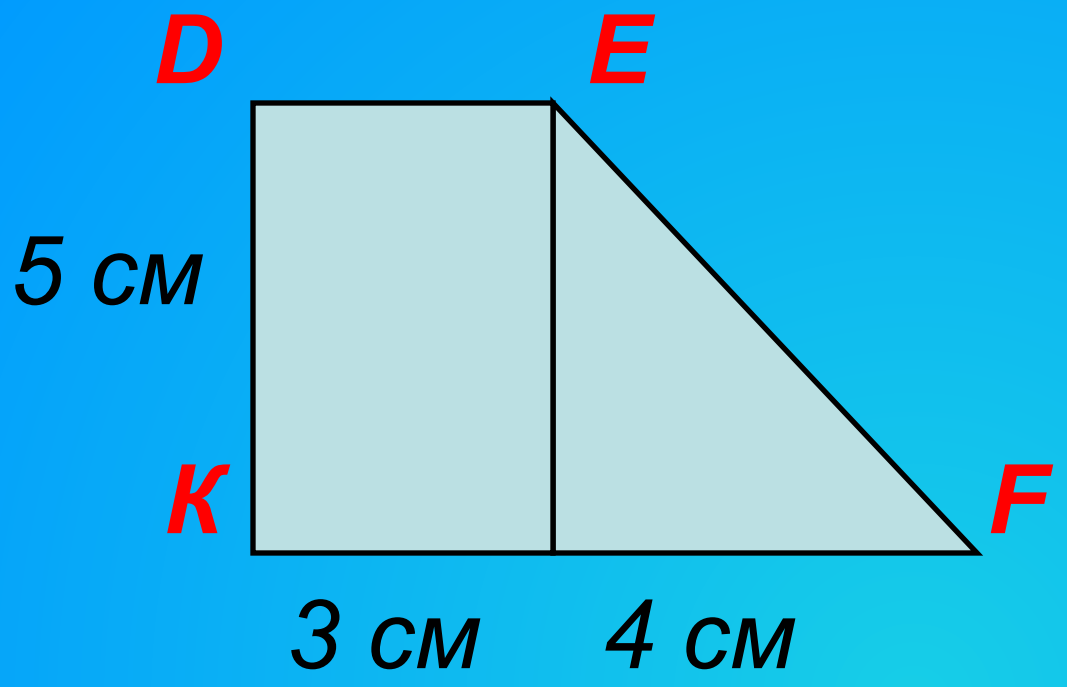

НАЙТИ S KDEF - ?

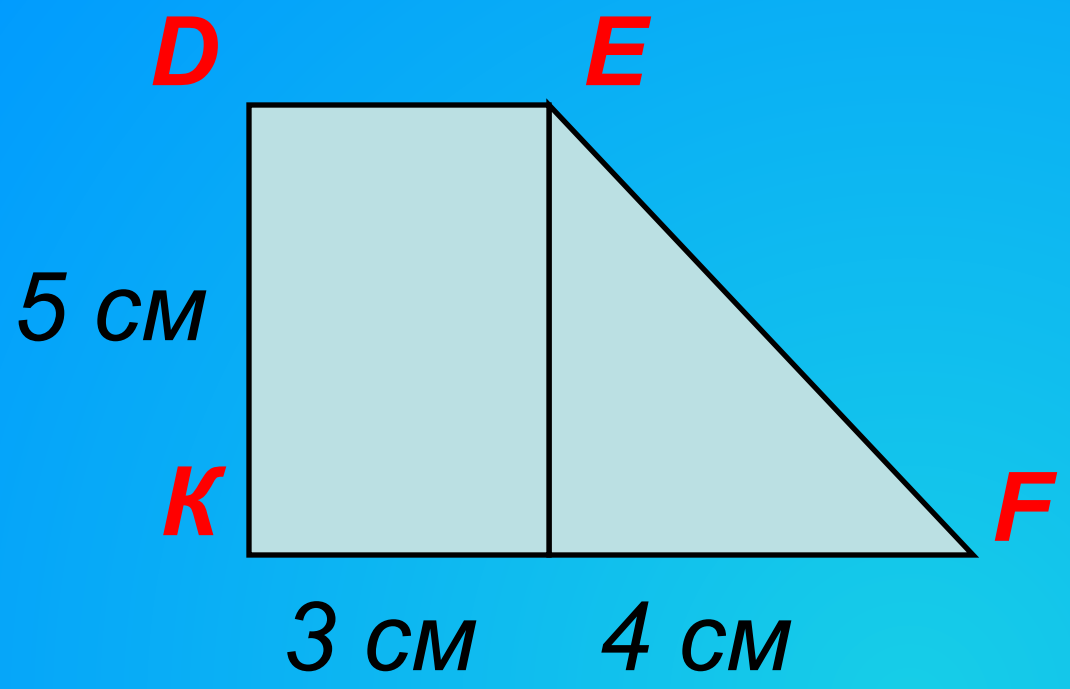

- b- составляет $\frac{1}{2}$

Подведение итогов урока

- -Чему учились?
- -Как в жизни может пригодиться знание нахождения площади прямоугольного треугольника?

ДОМАШНЕЕ ЗАДАНИЕ:

с. 93, №3