Математика 1 класс
I полугодие
I четверть
Раздел: «Подготовка к изучению чисел и действий с ними»
к УМК М. И. Моро, С. И. Волковой

Разработала учитель начальных классов
МОУ Ступинская СОШ
Буряк С. В.

2010-2011 г.

Тема урока: «Счет предметов»

Цель урока:

выявить умения учащихся вести счет, учить практически выполнять счет предметов, используя количественные и порядковые числительные.

Что изучает математика?

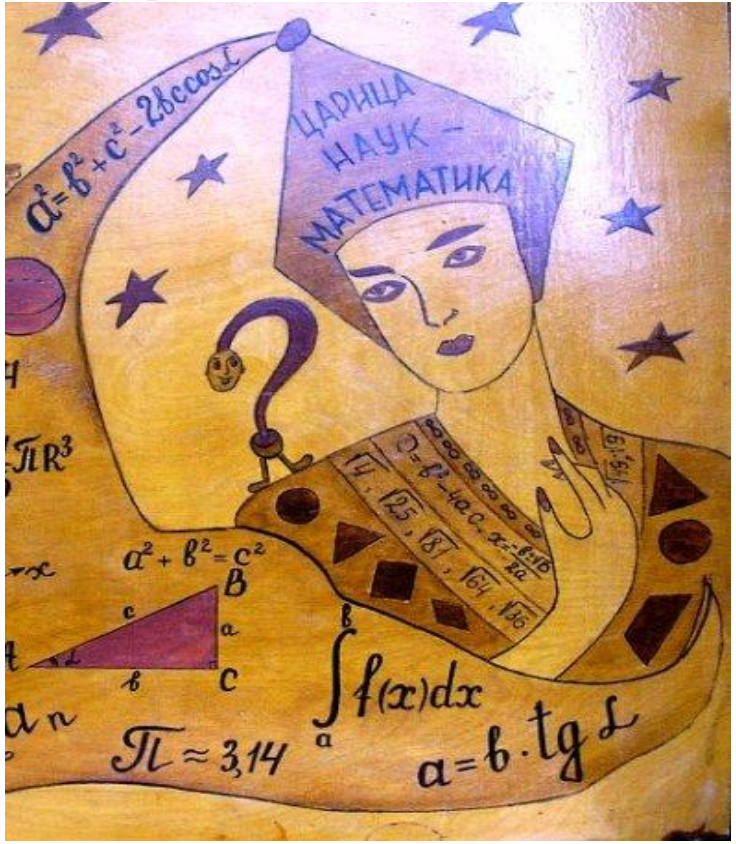

- ***Математика – царица наук.***
- ***Будьте внимательны!***

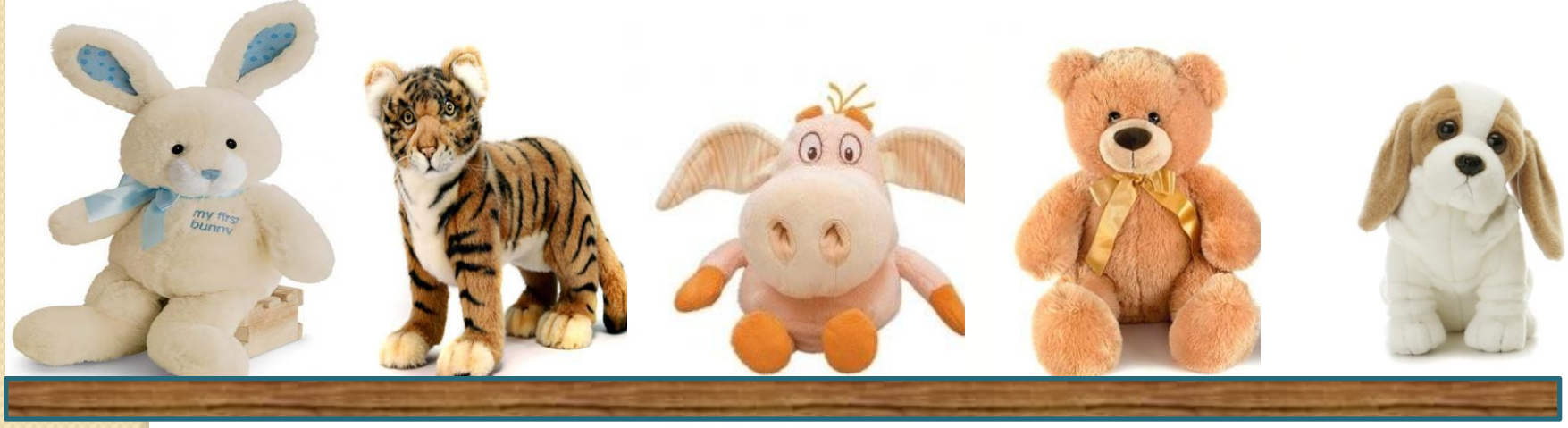

Что вы видите на полке?

Сколько игрушек на полке?

Как догадались, что игрушек 5?

5 **игрушек**

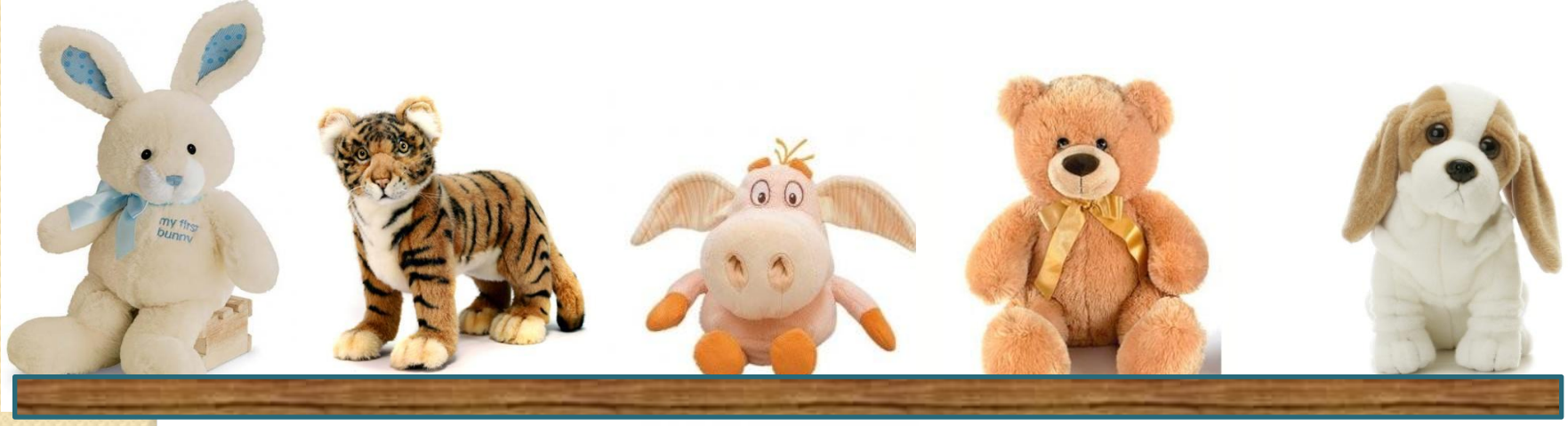

Проверим, так ли это?
Посчитаем вслух вместе.

5 игрушек

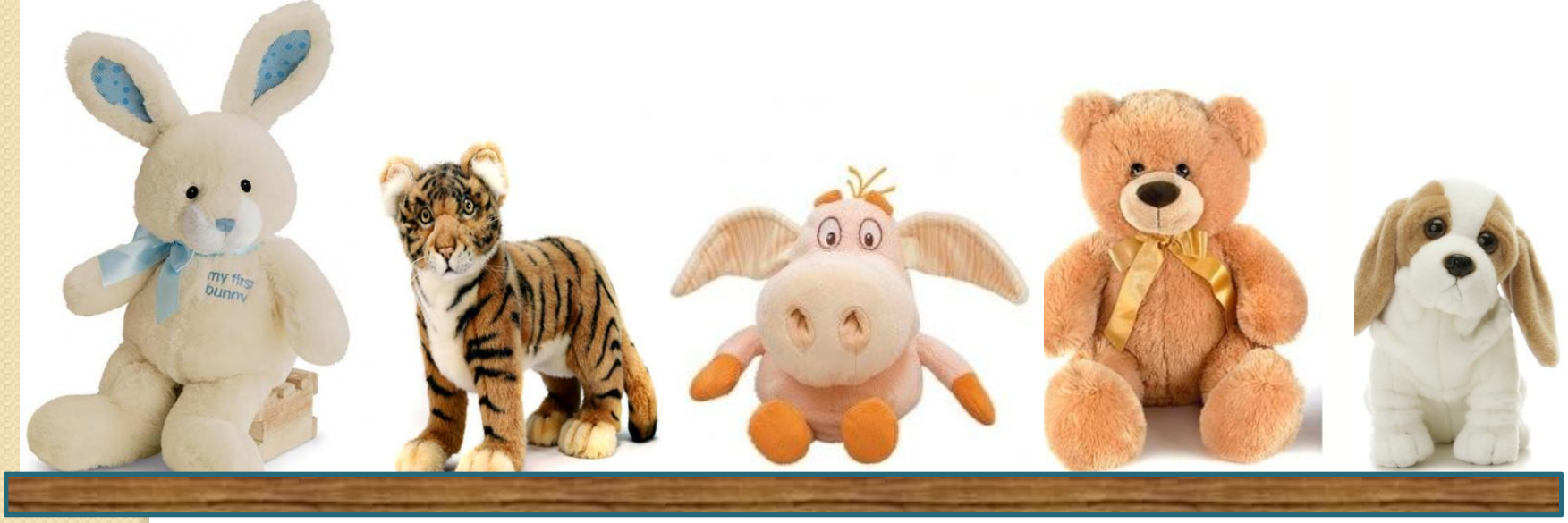

Каким по счету стоит зайка?

Каким по счету стоит медвежонок?

Можно ли сказать, что собачка первая в ряду?

1 5 4 4 3 2 1

Каким по счету с конца ряда стоит тигренок?

Сосчитайте игрушки, начиная с собачки.

Почему количество игрушек не изменилось?

- **Вывод:**
- **Мы не добавляли и не убирали игрушки.**
- **Считать можно как угодно, количество не изменится.**

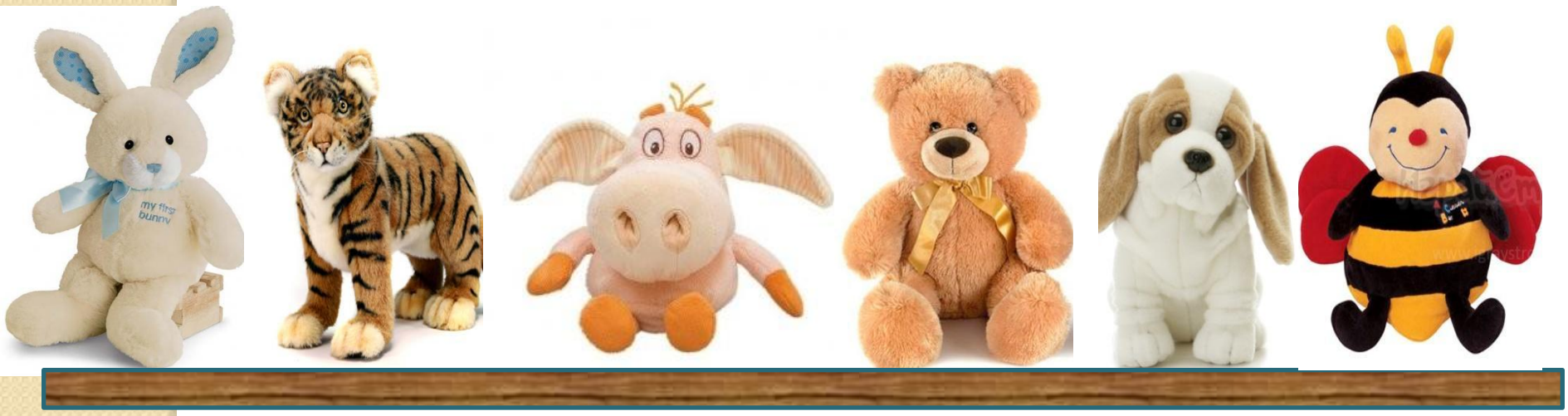

Посмотрите внимательно на этот ряд игрушек.

Закройте глаза.

Что изменилось?

1 2 3 4 5 6

6 игрушек

Сосчитайте игрушки про себя.
А сейчас сосчитайте хором.

А сейчас мы отправимся на прогулку в лес.

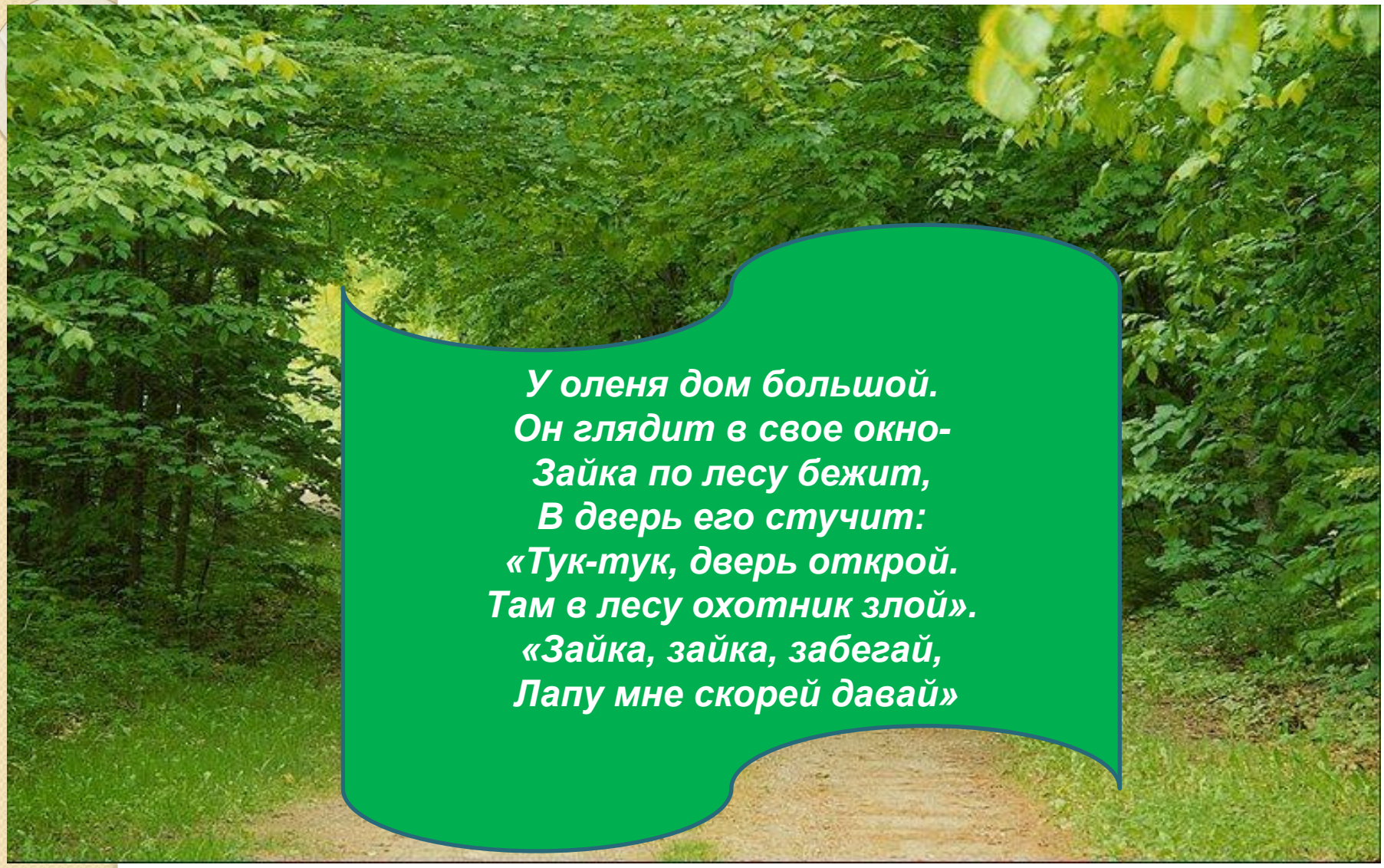

Проведем физкультминутку.
Все дружно встаньте.

У оленя дом большой.
Он глядит в свое окно-
Зайка по лесу бежит,
В дверь его стучит:
«Тук-тук, дверь открой.
Там в лесу охотник злой».
«Зайка, зайка, забегай,
Лапу мне скорей давай»

Закрепление изученного материала.

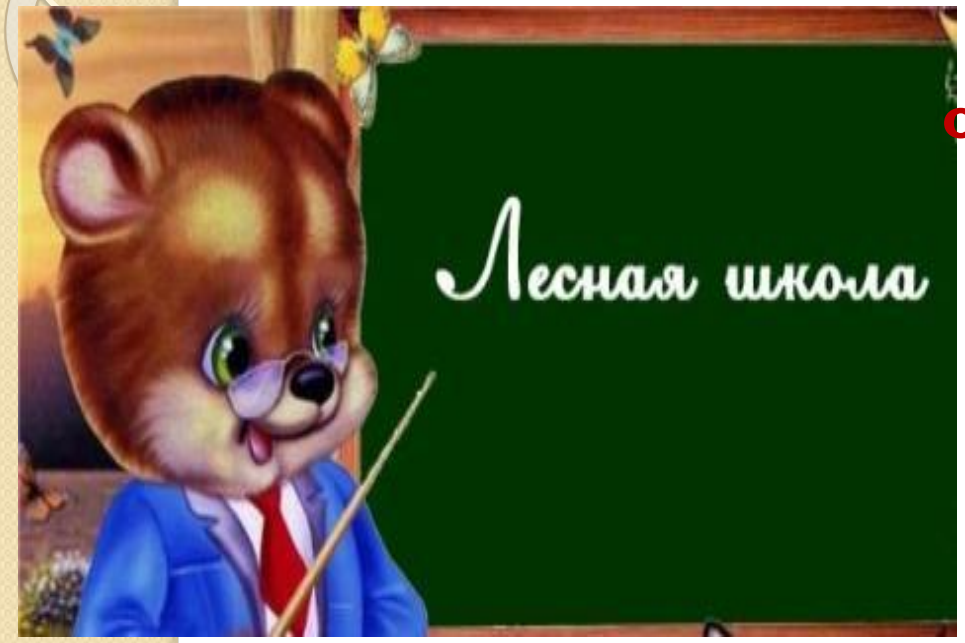

- Гуляя по лесу, мы с вами оказались в необычной школе.

Чем эта школа отличается от нашей?

Чем похожи?

Давайте напомним друг другу правила поведения в школе.

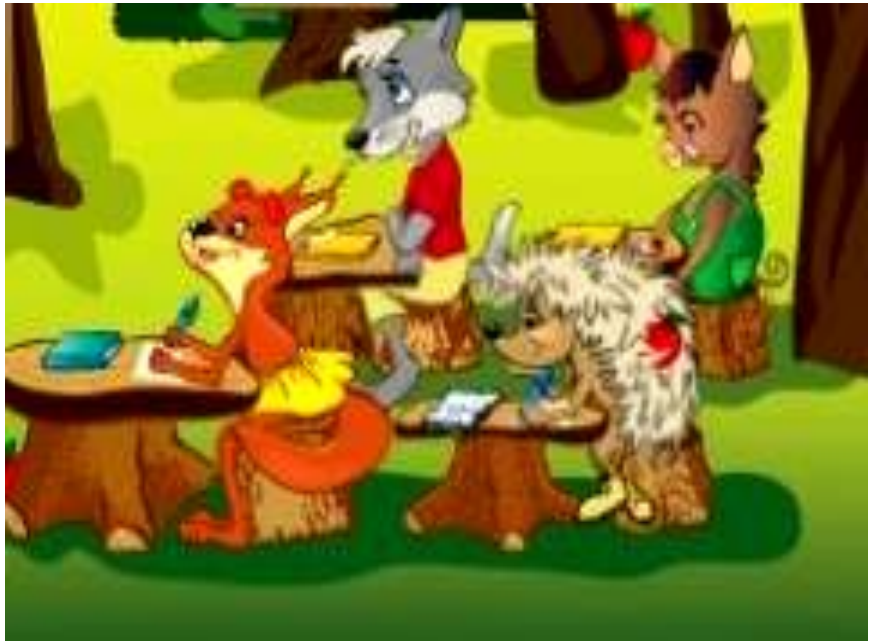

Посмотрите на картинку.
Что вы на ней видите?
Кто будет ехать в первом вагоне, если прицепить зеленый паровоз?
Каким по счету будет последний вагон?
А если прицепить красный паровоз, кто будет ехать в первом вагоне?
Кто будет ехать в последнем вагоне?
Сколько всего вагонов?

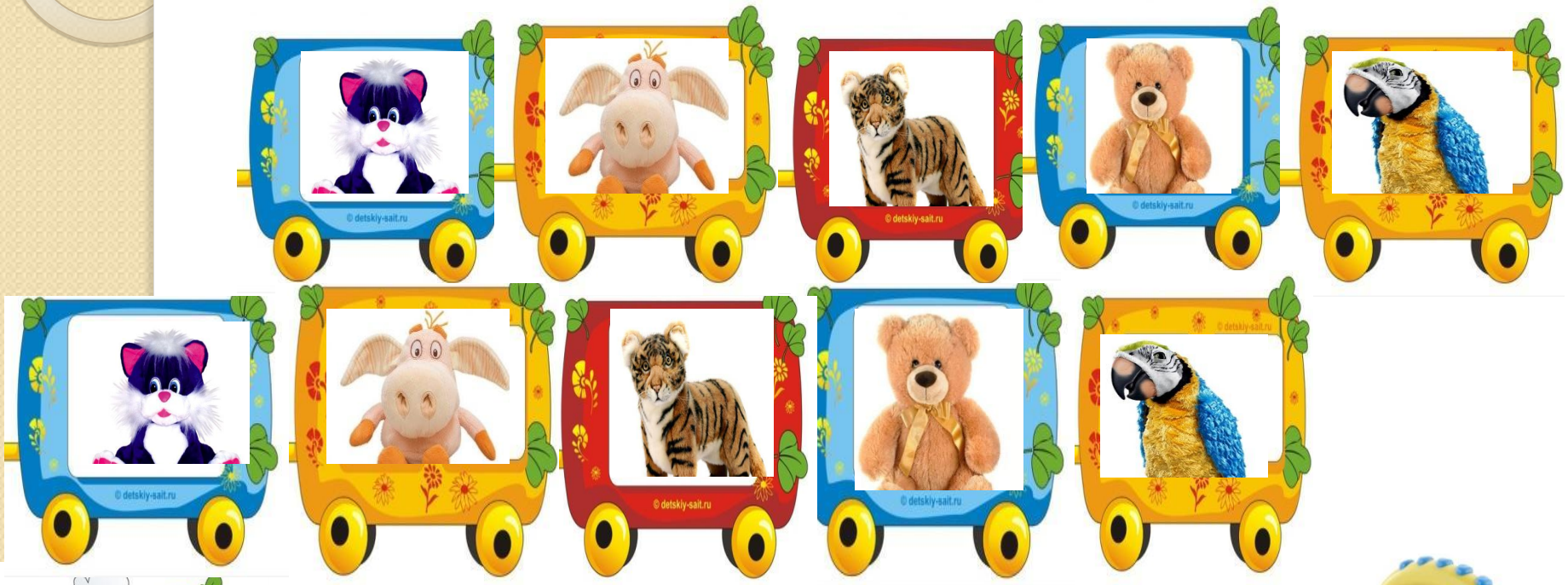

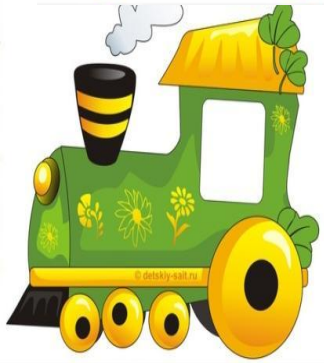

5 вагонов

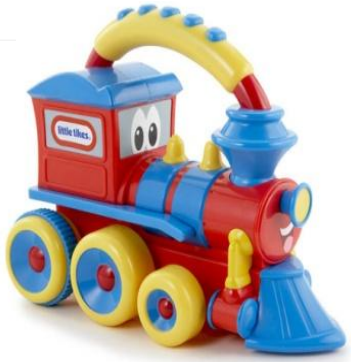

Посмотри на фигуры.
Найди ошибку, которую допустил Незнайка.

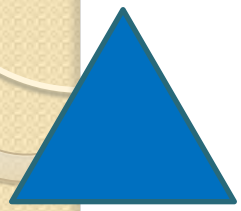

треугольник

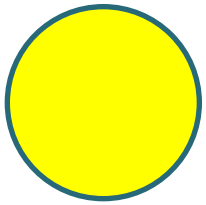

четырехугольник

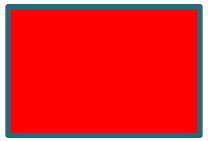

круг

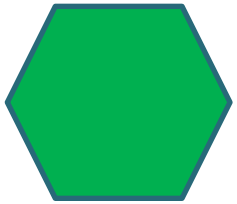

многоугольник

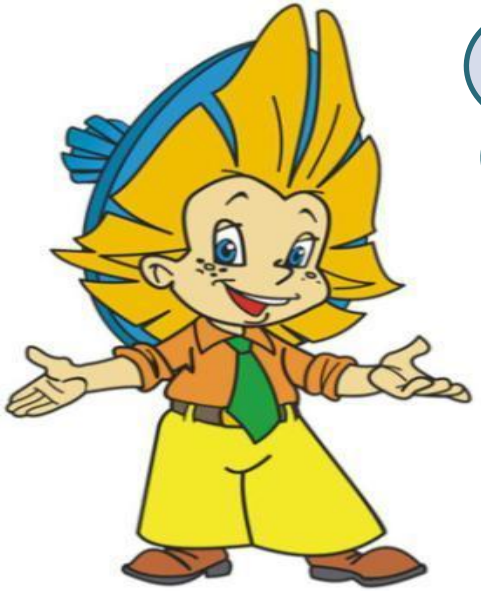

Молодцы!

Выполните задание в рабочей тетради.

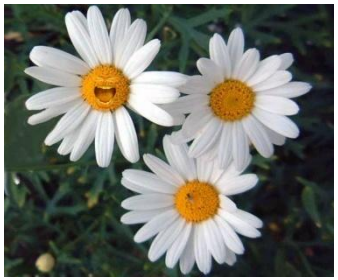

- **I задание**

Раскрасьте столько кружочков, сколько ромашек в букете.

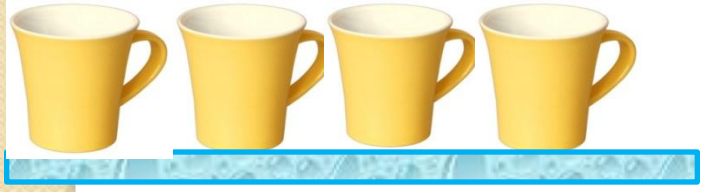

2 задание

Раскрасьте столько квадратиков, сколько чашек на полке.

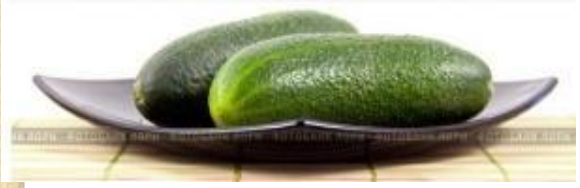

3 задание

Раскрасьте столько четырехугольников, сколько огурцов на тарелке.

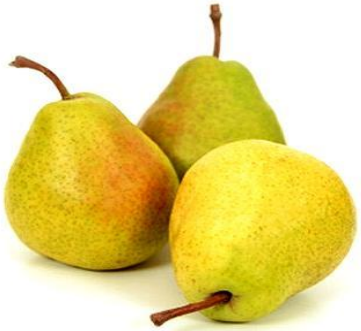

4 задание

Раскрасьте столько треугольников, сколько груш на рисунке.

Итог урока.

Чему мы учились сегодня на уроке?

Учились выполнять счет предметов.

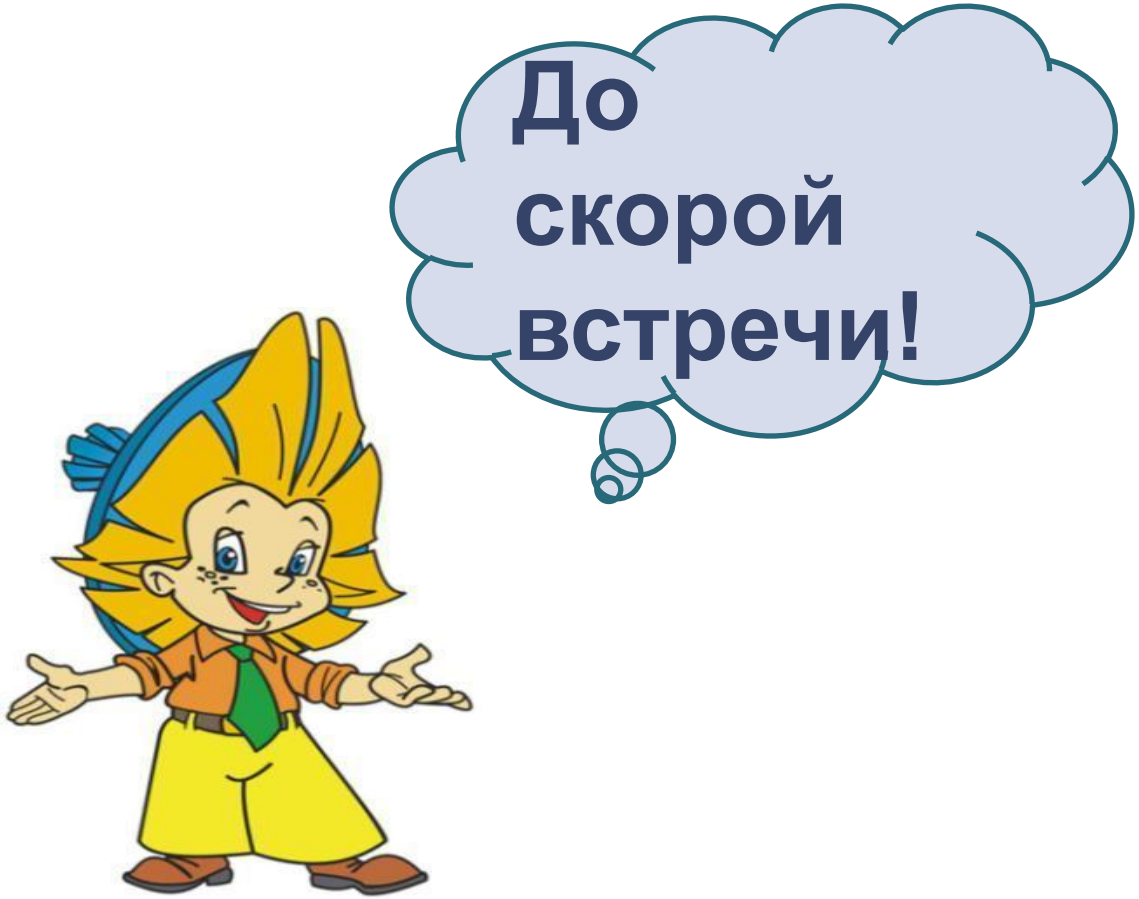