Подготовка к решению задач

урок математики

1 класс

Устный счет

- +2
- 8
- 6
- 5
- 4

Сосчитай

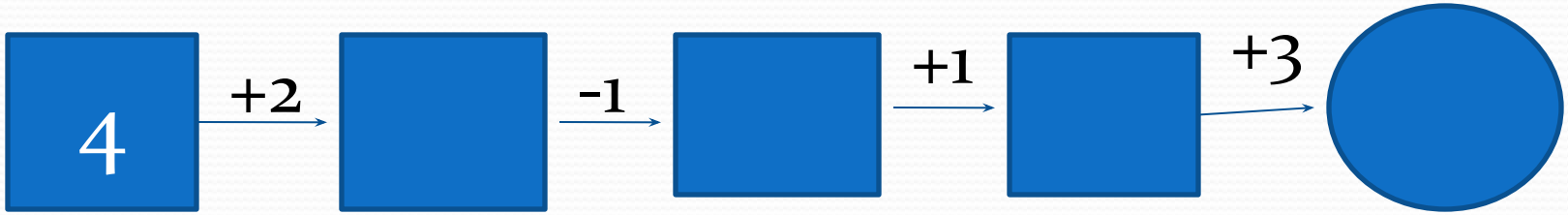

Выбери и вставь нужную фигуру

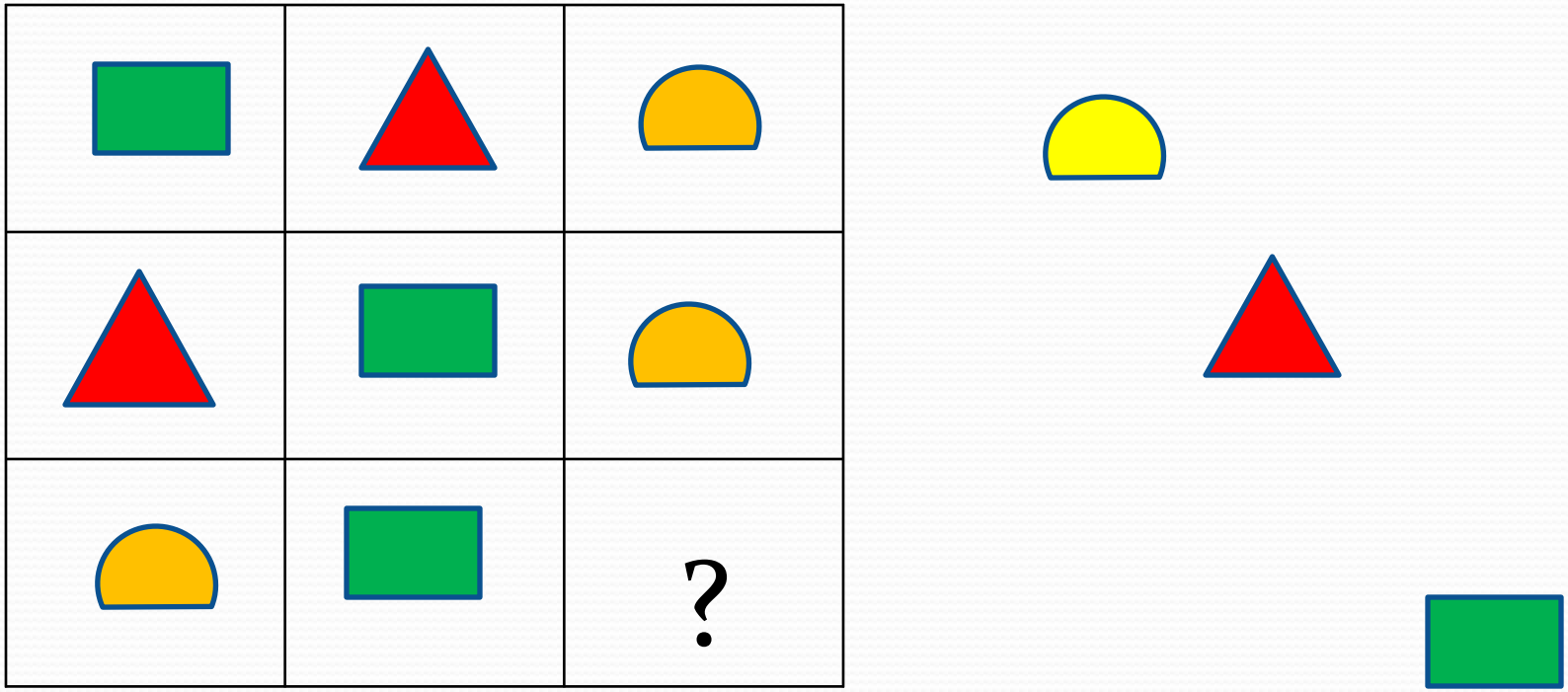

Рассмотри, что изменилось?

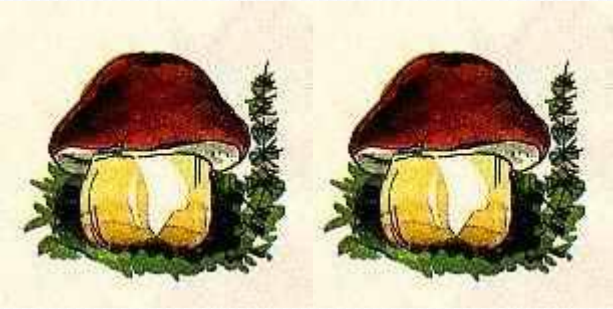

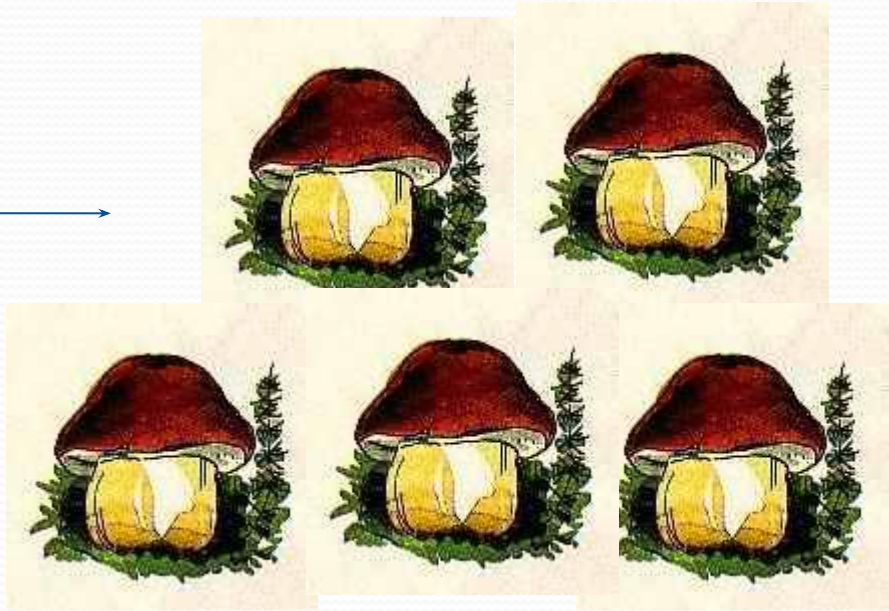

2

+3

2+3

Запиши недостающие числа и выражения

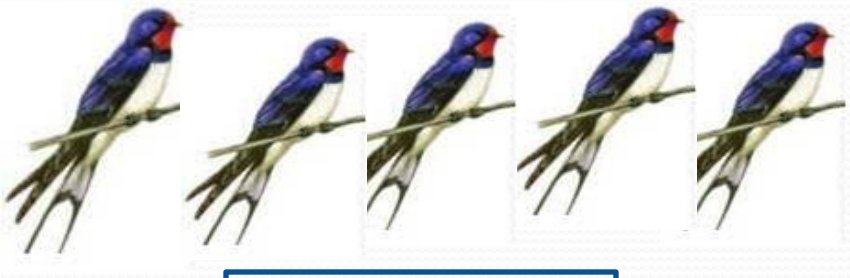

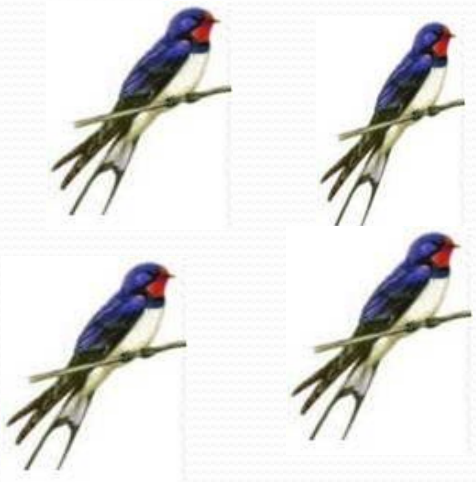

Объясни, что обозначает выражение

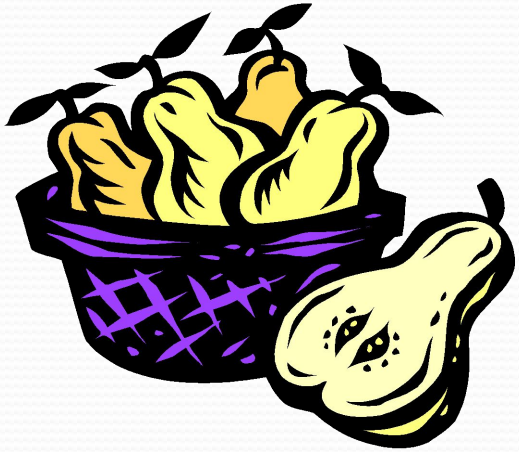

4 + 1

1 + 4

5 – 1

5 – 4

Запиши к рисунку все возможные выражения.

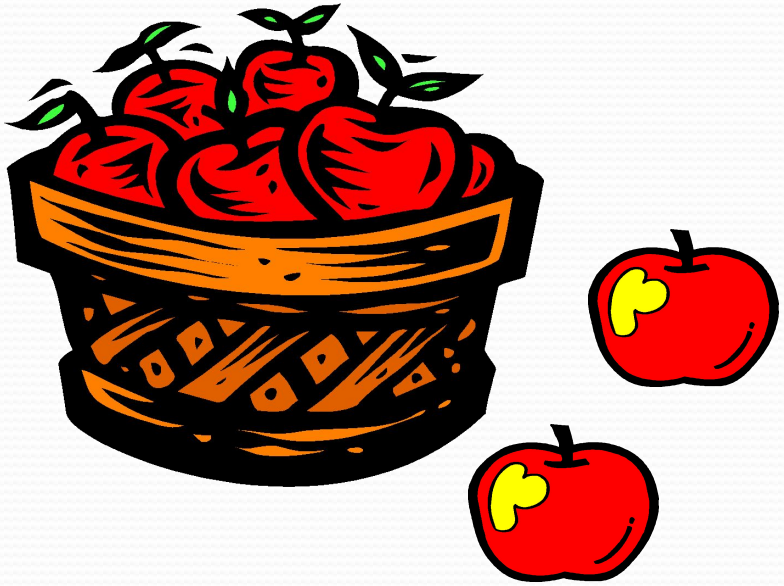