Подобие двух существ того же вида, но различных размеров, имеет ту же самую природу, как и подобие двух геометрических фигур.

К. Гаусс

Признаки подобия треугольников

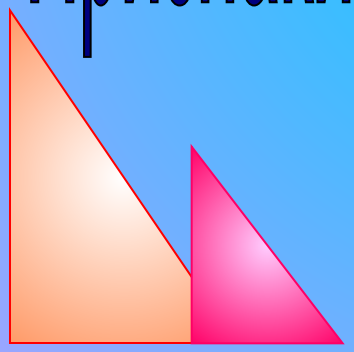

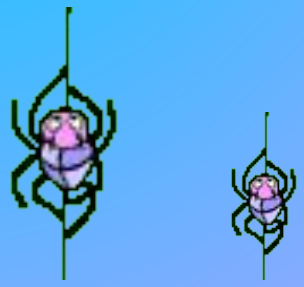

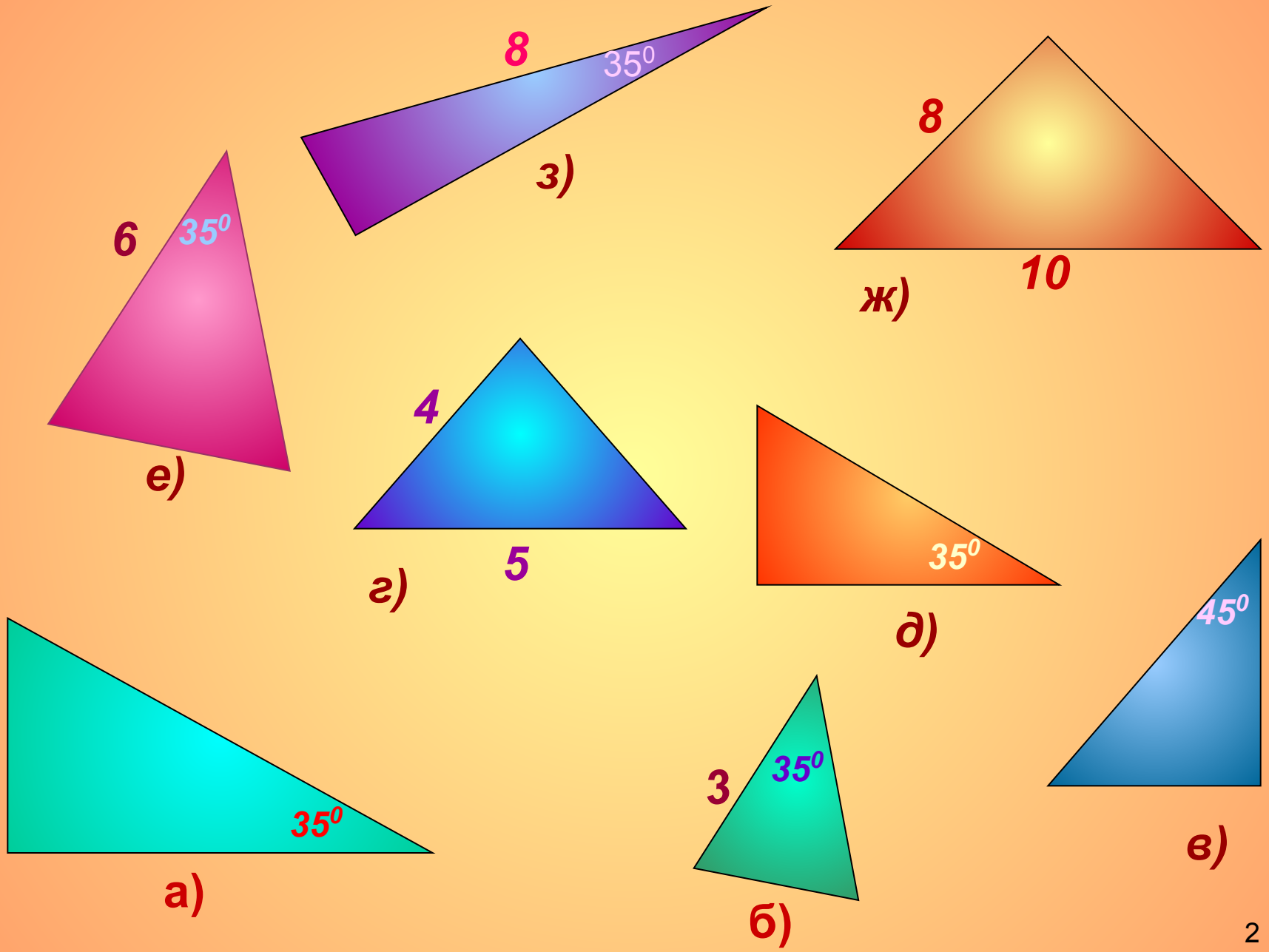
8
35⁰
з)
8
10
ж)
6
35⁰
е)
4
5
г)
35⁰
д)
45⁰
35⁰
а)
3
35⁰
б)
в)

Проверь себя

Вариант №1

1). Если стороны одного треугольника пропорциональны сторонам другого треугольника, то треугольники:

а) равны | б) подобны | в) нет ответа

2). Если треугольники подобны, то……

а) стороны равны | б) углы пропорциональны | в) углы равны

3). Углы треугольника равны 20°, 40°, A°. Угол, соответствующий углу A подобного треугольника, равен….

а) 40^0 | б) 120^0 | в) 60^0 | г) 20^0

4).

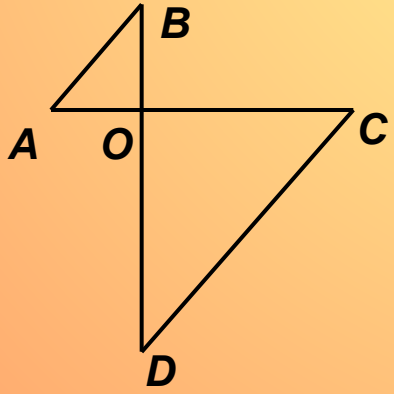

По какому признаку ΔABO подобен ΔCDO, если $\angle B = \angle D$

а) II | б) I | в) III

5). Отношение $\frac{S_{CDO}}{S_{ABO}} = \ldots$, если AB=4, CD=12

а) 9 | б) 8 | в) 4

Вариант №2

Проверь себя

1). Если углы одного треугольника равны углам другого треугольника, то треугольники…

а) подобны | б) нет ответа | в) равны

2). Если треугольники подобны, то…

а) стороны пропорциональны | б)стороны равны | в) углы пропорциональны

3). Стороны одного треугольника равны 15см, 21см, 30см. Две стороны подобного ему треугольника – 10см и 5см. Длина третьей стороны…

а)7см | б)3см | в)12см | г)10см

4).

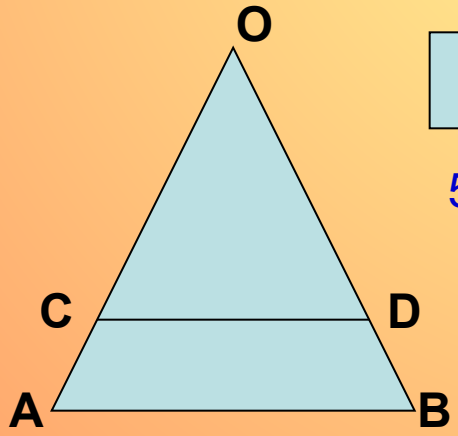

По какому признаку ΔABO подобен ΔCDO, если $\angle B = \angle D$

а) II | б) I | в) III

5). Отношение $\frac{S_{CDO}}{S_{ABO}} = \ldots$, если AB=6, CD=4

а) $\frac{4}{9}$ | б) $\frac{9}{4}$ | в) $\frac{2}{3}$

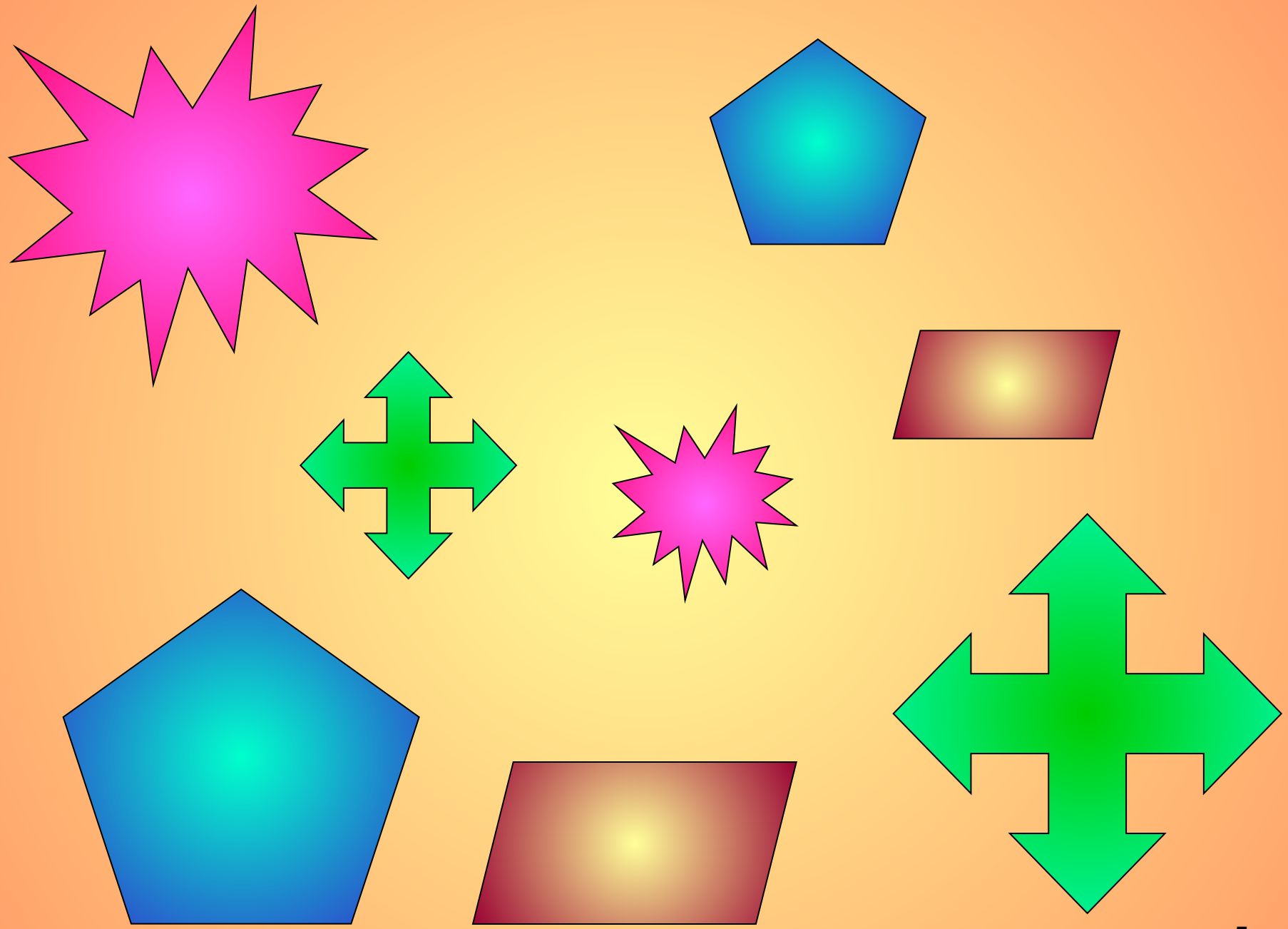

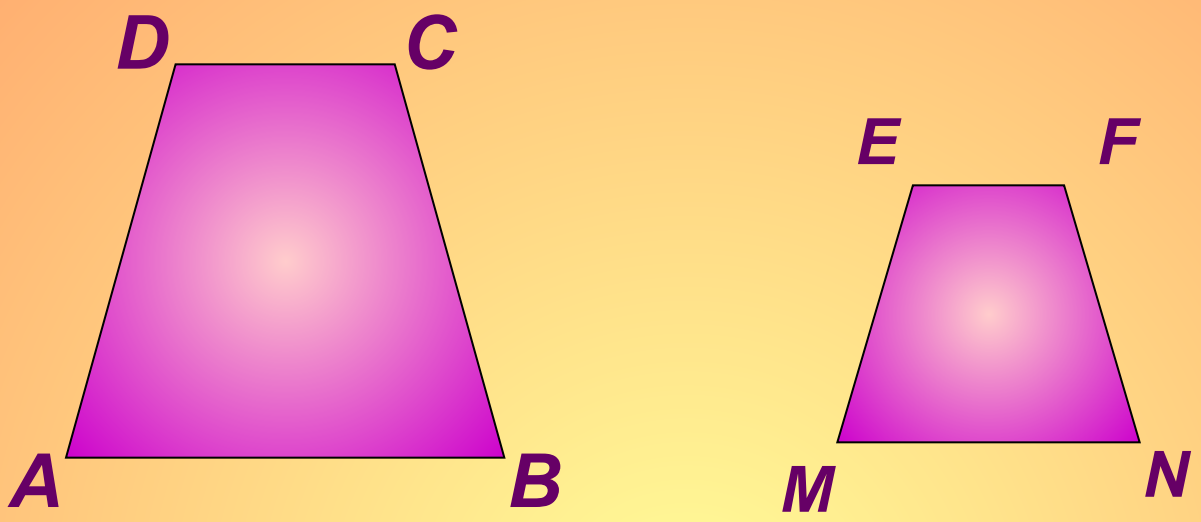

ABCD ∞ MNFE

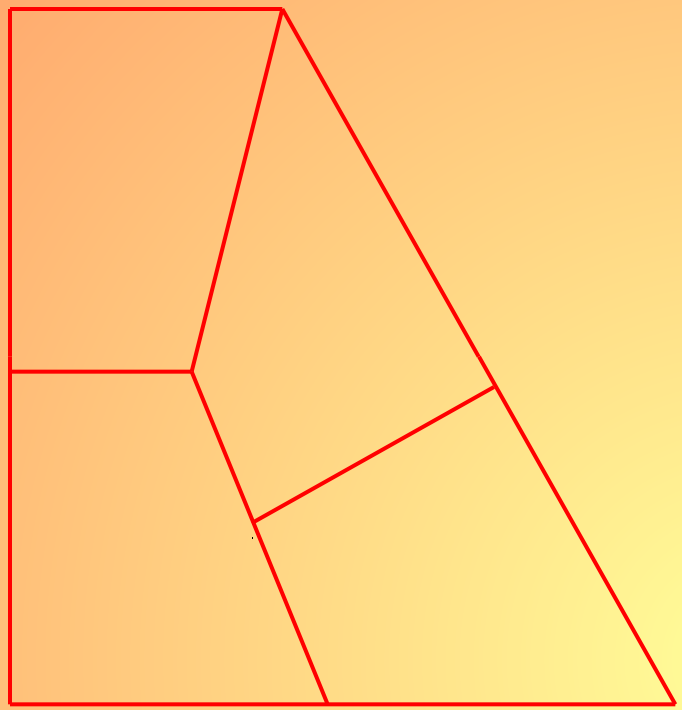

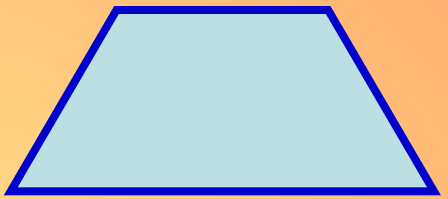

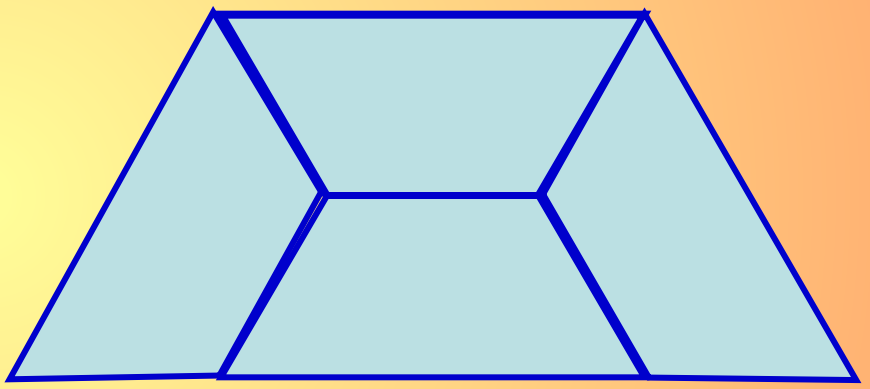

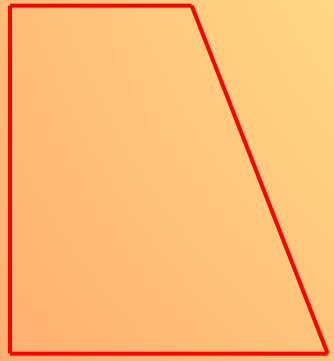

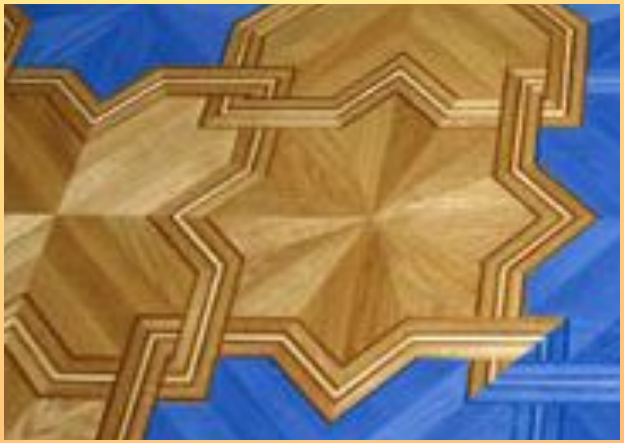

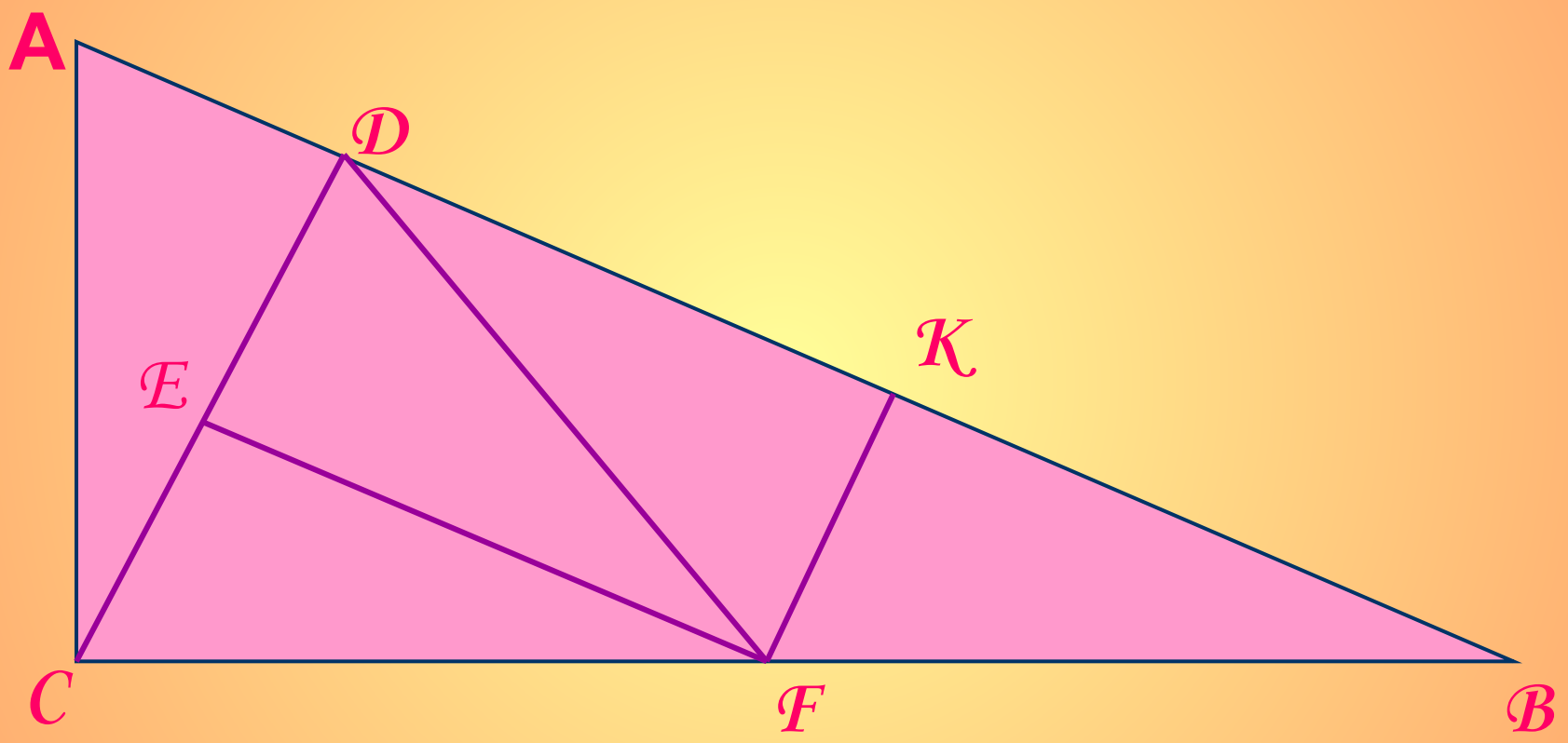

Если трапеции подобны, то их сходственные стороны пропорциональны.

A
D
K
E
C
F
B

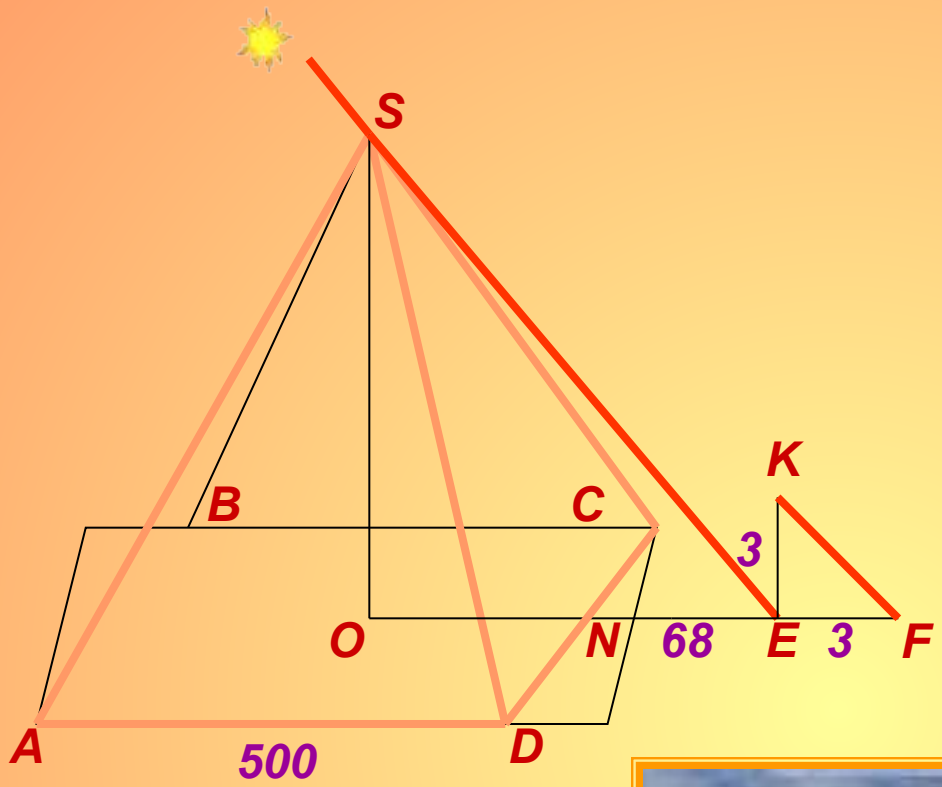

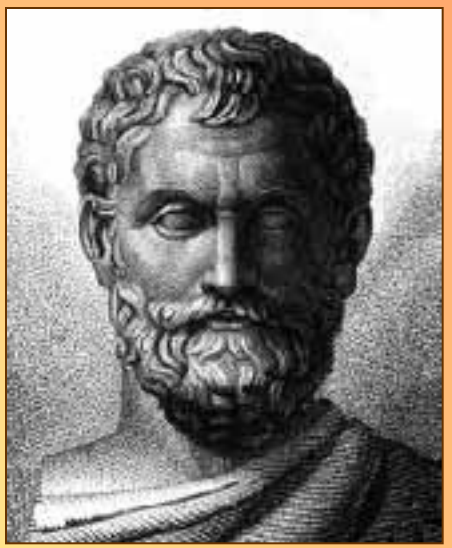

Фалес Милетский

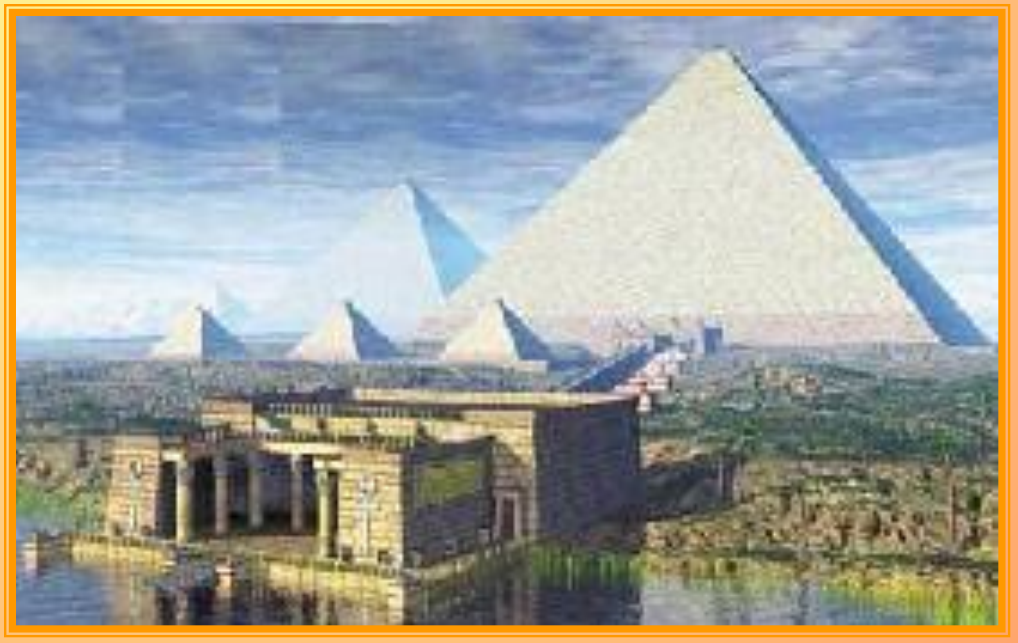

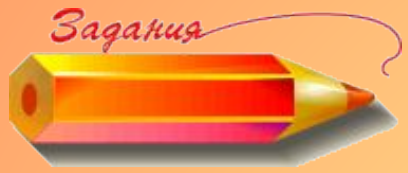

(ок. 624 - ок. 546до н.э.)

Домашнее задание

1. Какова высота египетской пирамиды в метрах, если 1 локоть ≈ 462 мм?
2.

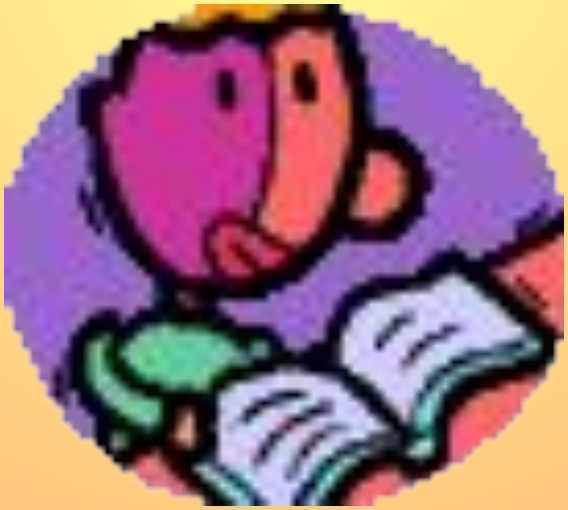

Используя признаки подобия (§2), вычислите высоту здания своей школы.

Лабораторная работа

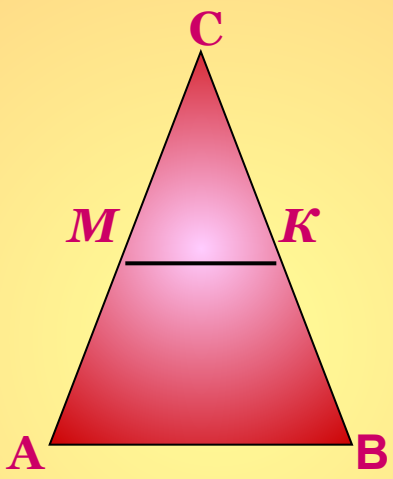

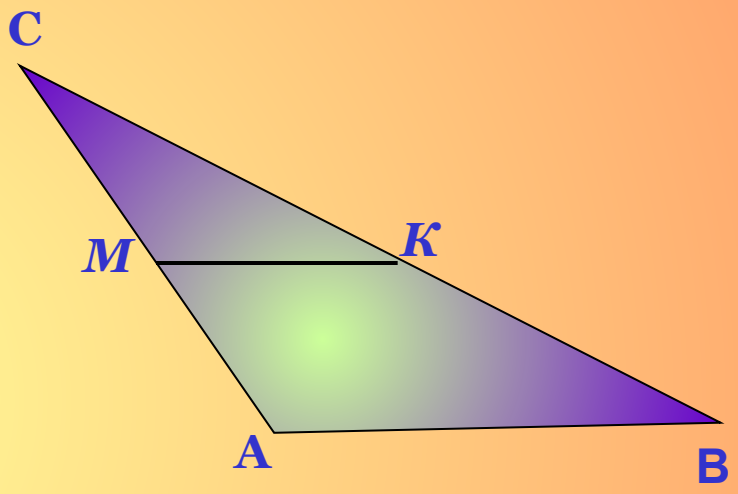

АВ=……см

АС=……см

ВС=……см

МК=……см

МК<АВ в …….раз

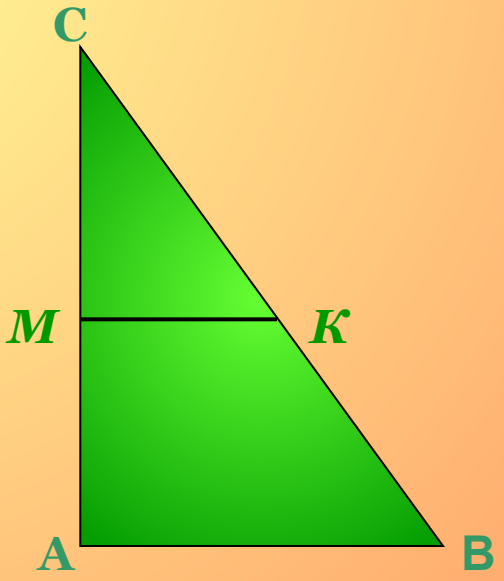

Отрезок, соединяющий середины двух сторон треугольника, называется средней линией треугольника.

Вывод: ***средняя линия треугольника равна половине одной из его сторон.***

Автоподобные фигуры

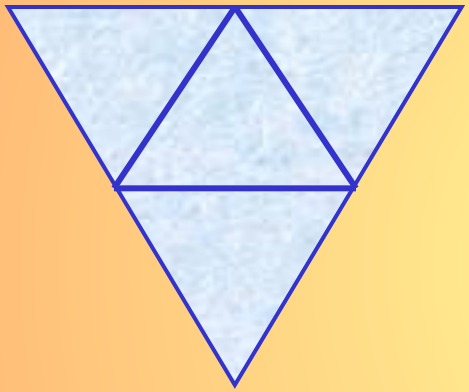

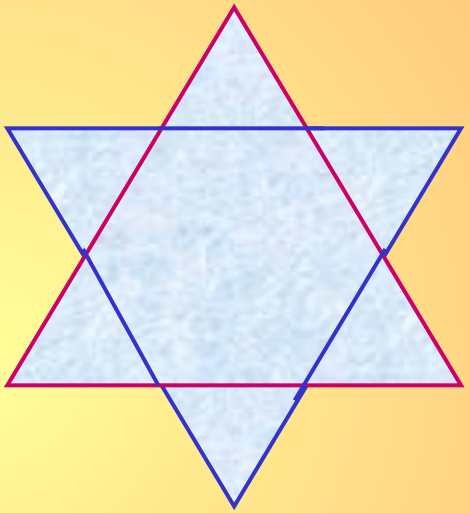

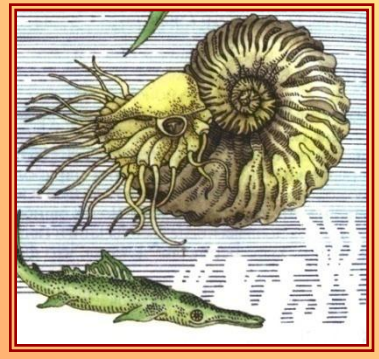

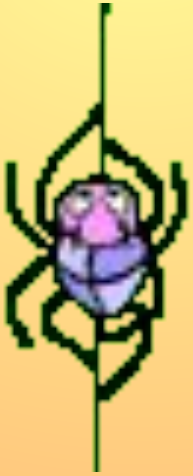

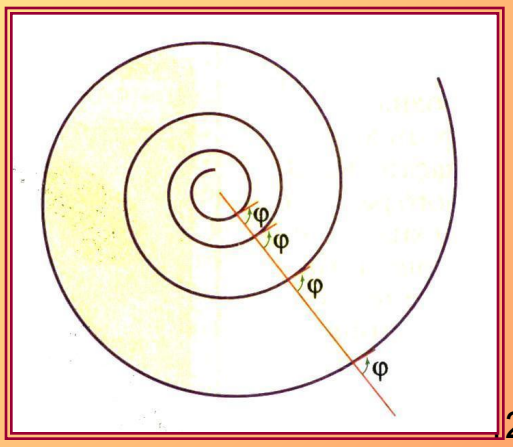

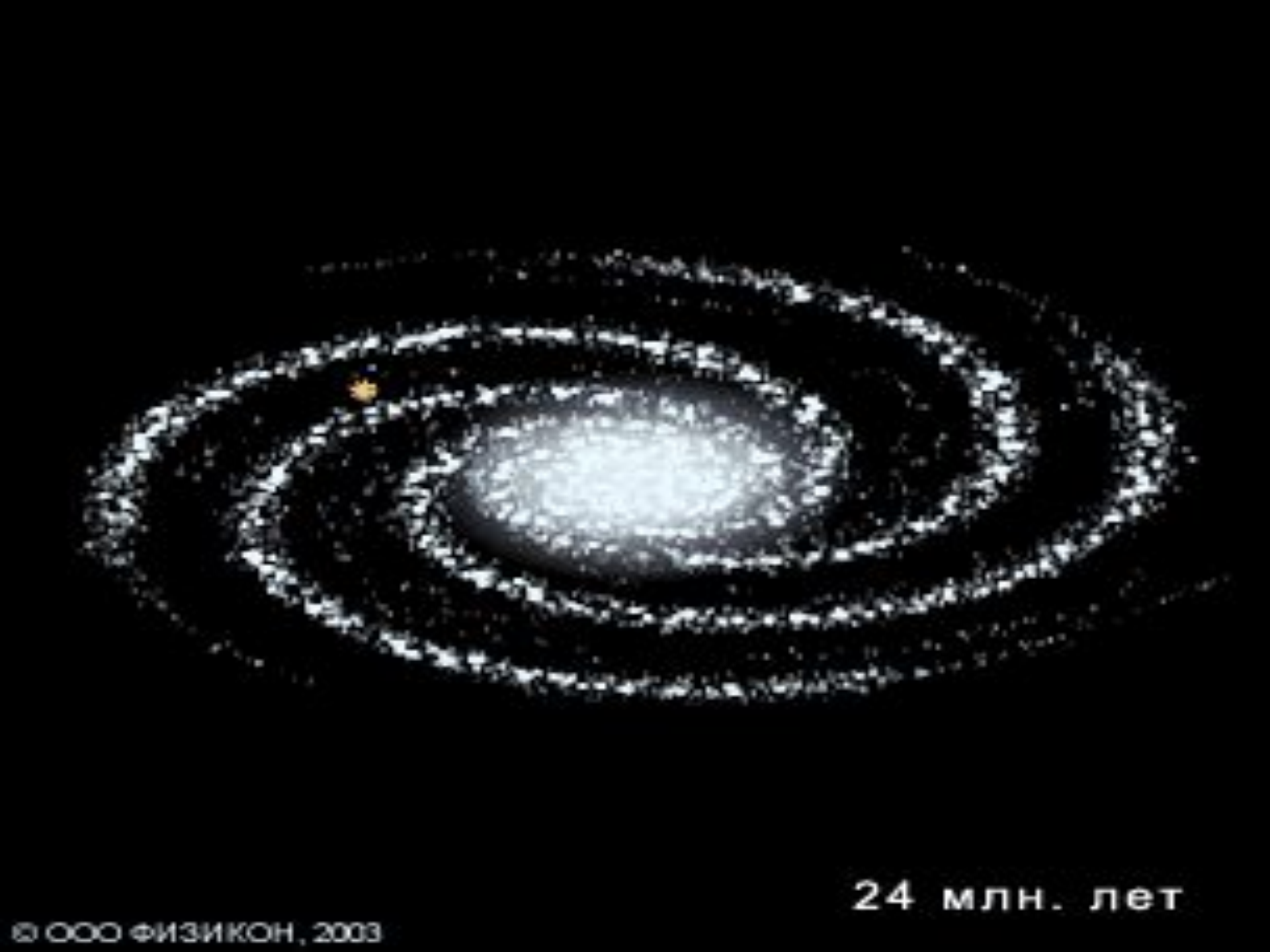
24 млн. лет
© ООО ФИЗИКОН, 2003

Что вы узнали нового?
Чему научились?
Что показалось особенно трудным?

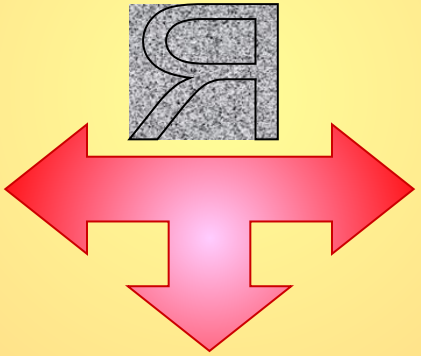

Знаю

Не могу

Умею

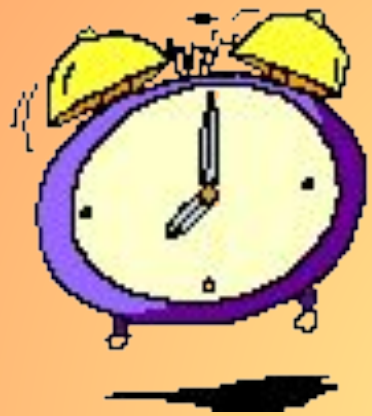

УДАЧИ!

Спасибо за урок!