Геометрия.
Подобие фигур вокруг нас.

Презентацию подготовил ученик 8 «Б» класса
Пьянков Матвей и
Исакова Евгения

Подобные треугольники. Какие треугольники называются подобными?

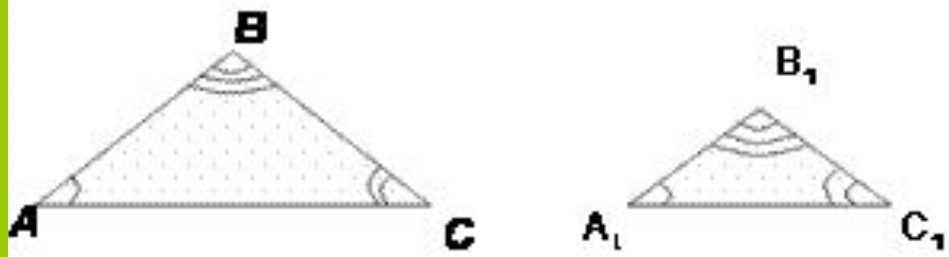

- **Определение:** Два треугольника называются подобными, если их углы соответственно равны и стороны одного треугольника пропорциональны сходственными сторонами другого треугольника.

$$\Delta ABC \sim \Delta A_1B_1C_1$$

1. $\angle A = \angle A_1, \angle B = \angle B_1, \angle C = \angle C_1$
2. $$\frac{AB}{A_1B_1} = \frac{BC}{B_1C_1} = \frac{CA}{C_1A_1} = k$$

k – коэффициент подобия

Подобие плоских фигур

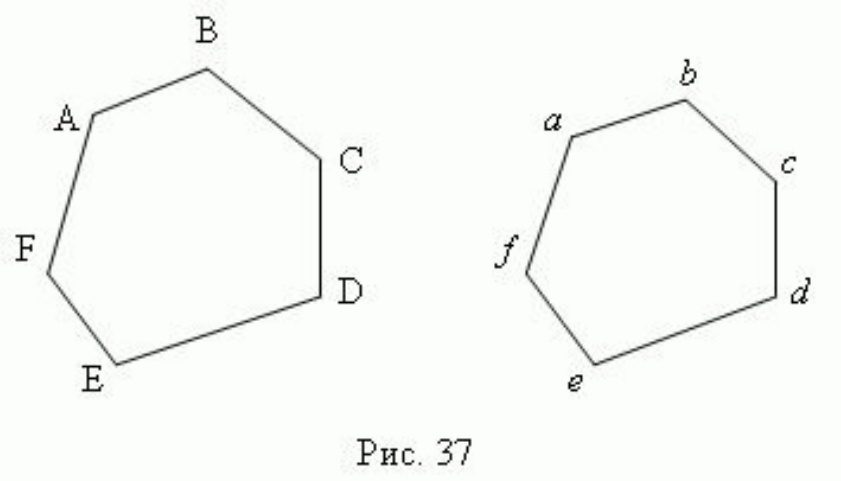

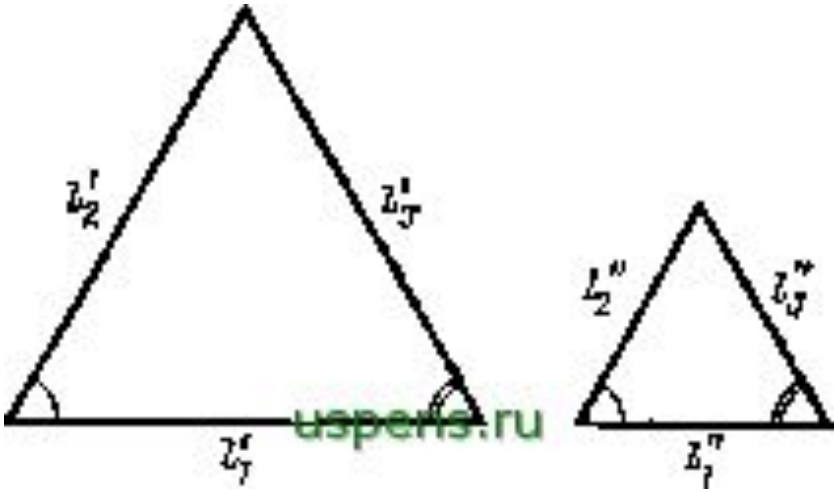

Подобие в нашей жизни

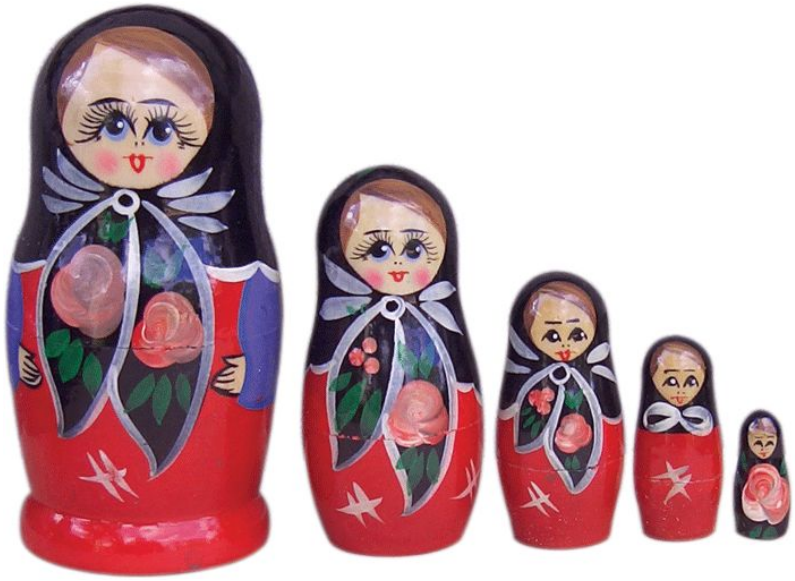

Вокруг нас великое множество подобных фигур. Подобие нас окружает. Вот некоторые примеры из нашей жизни.

Игрушки

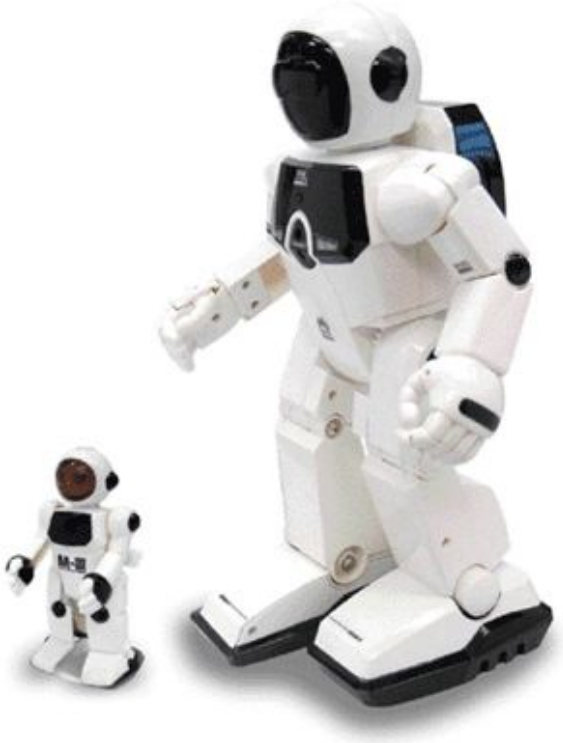

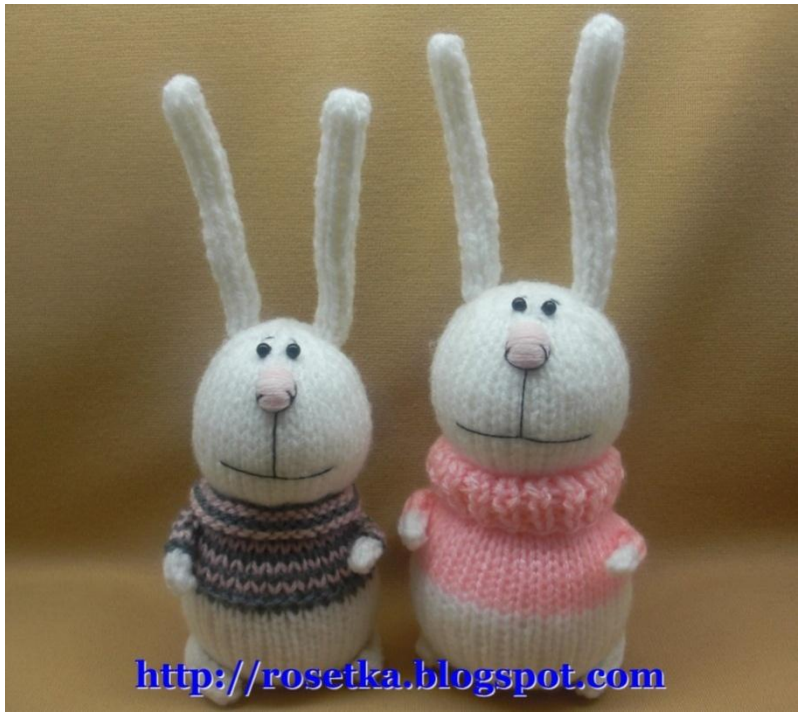

Растения

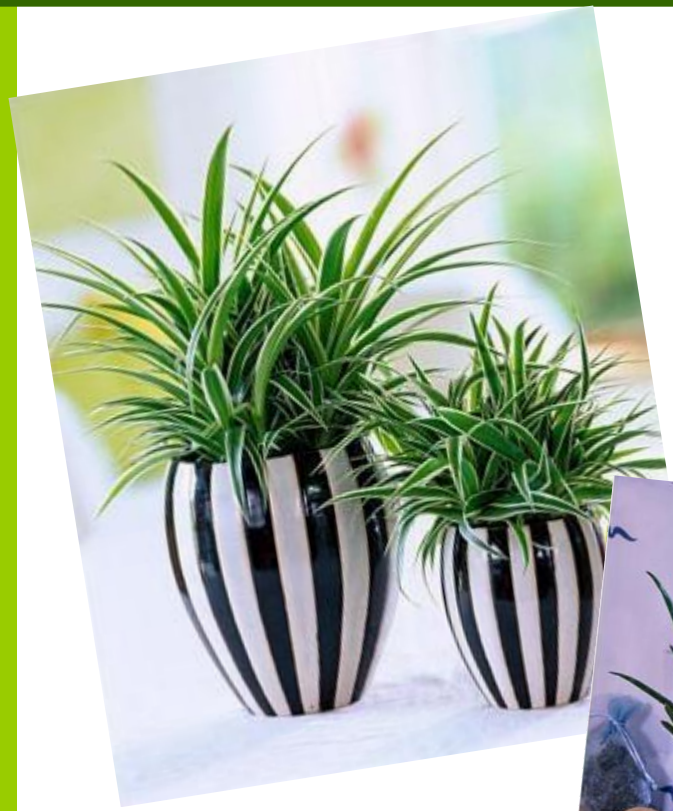

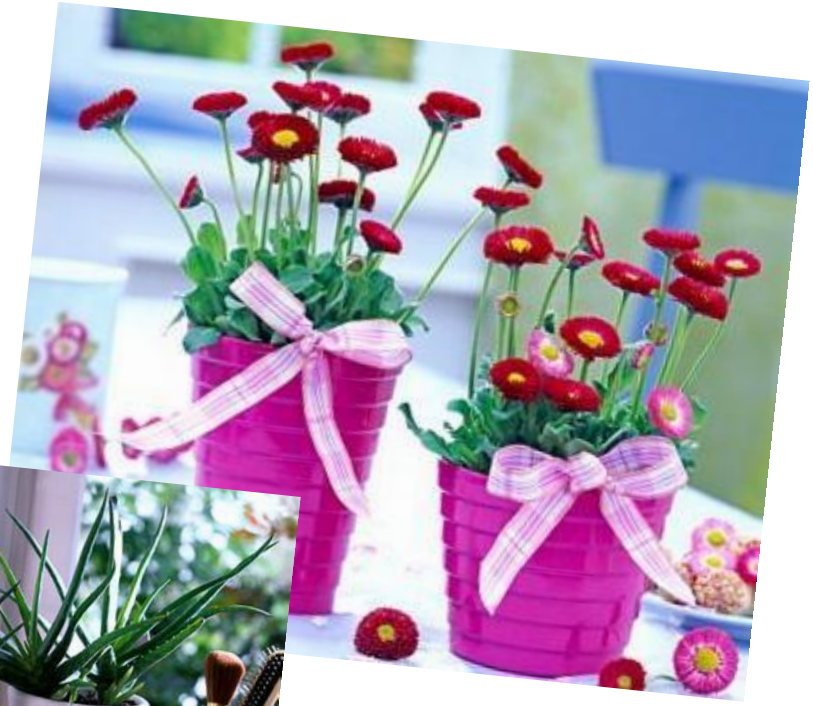

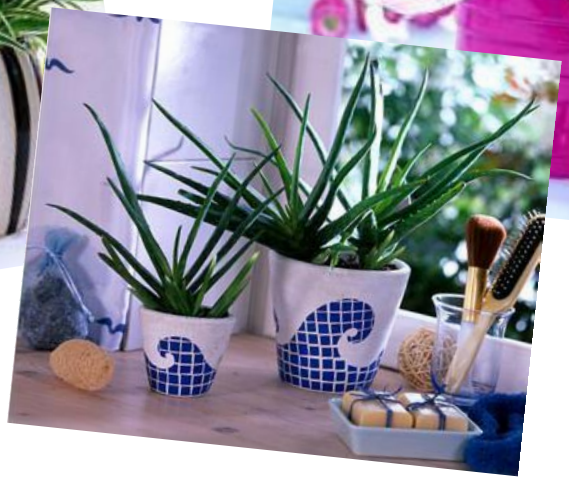

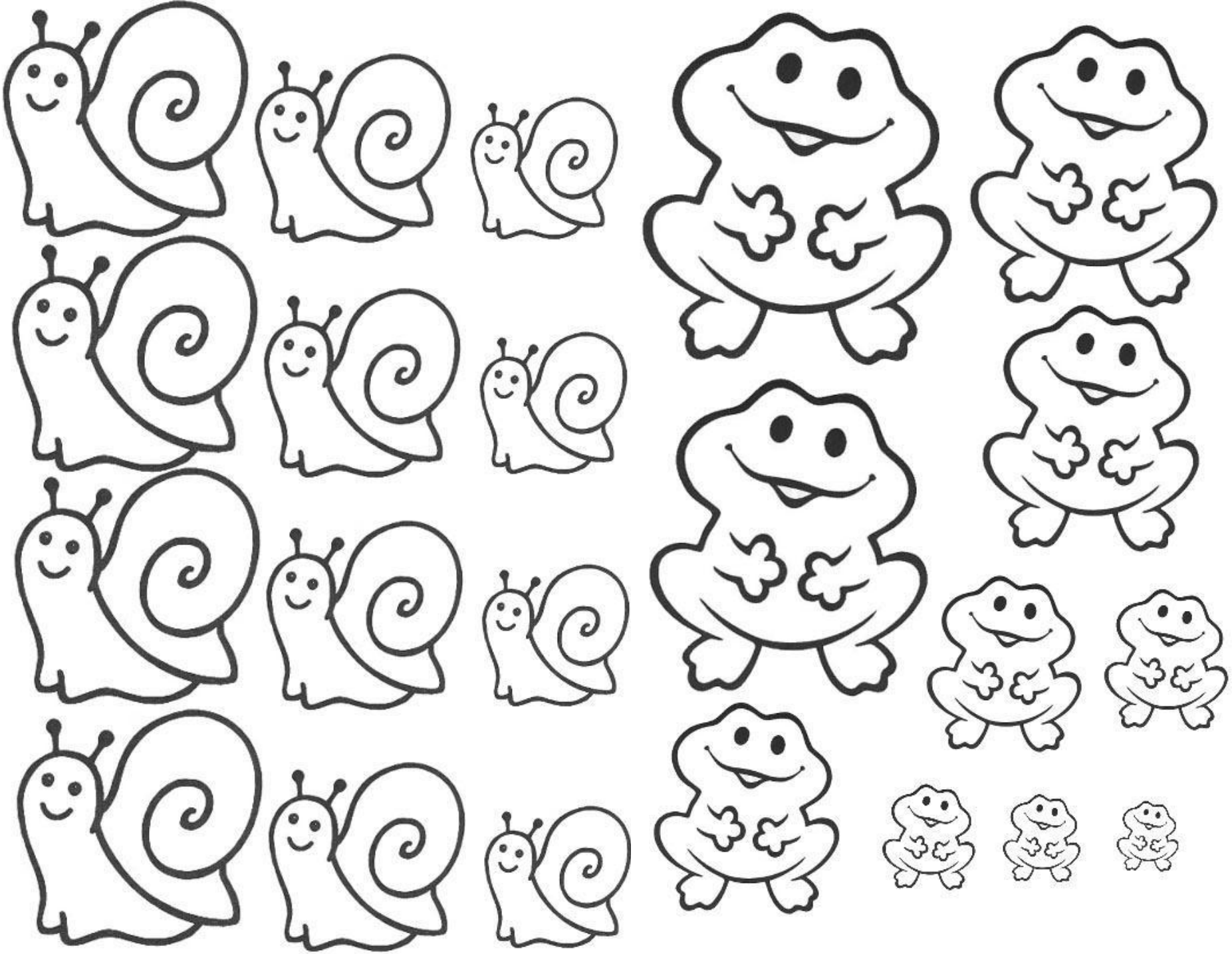

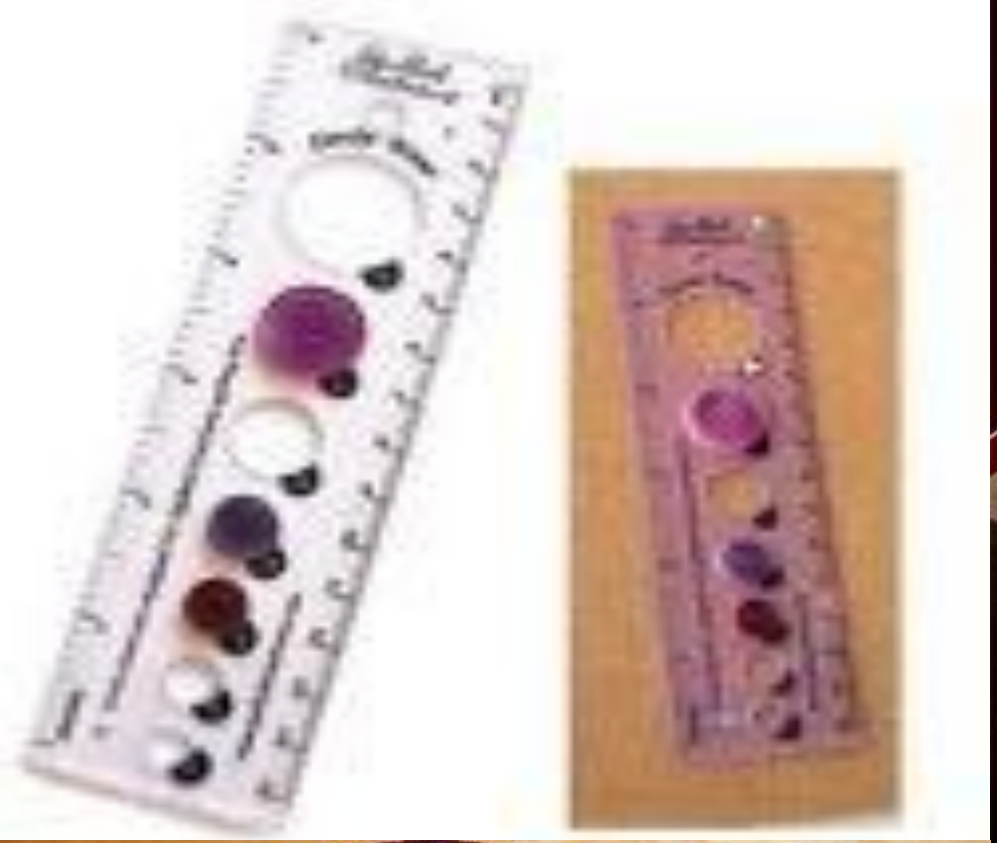

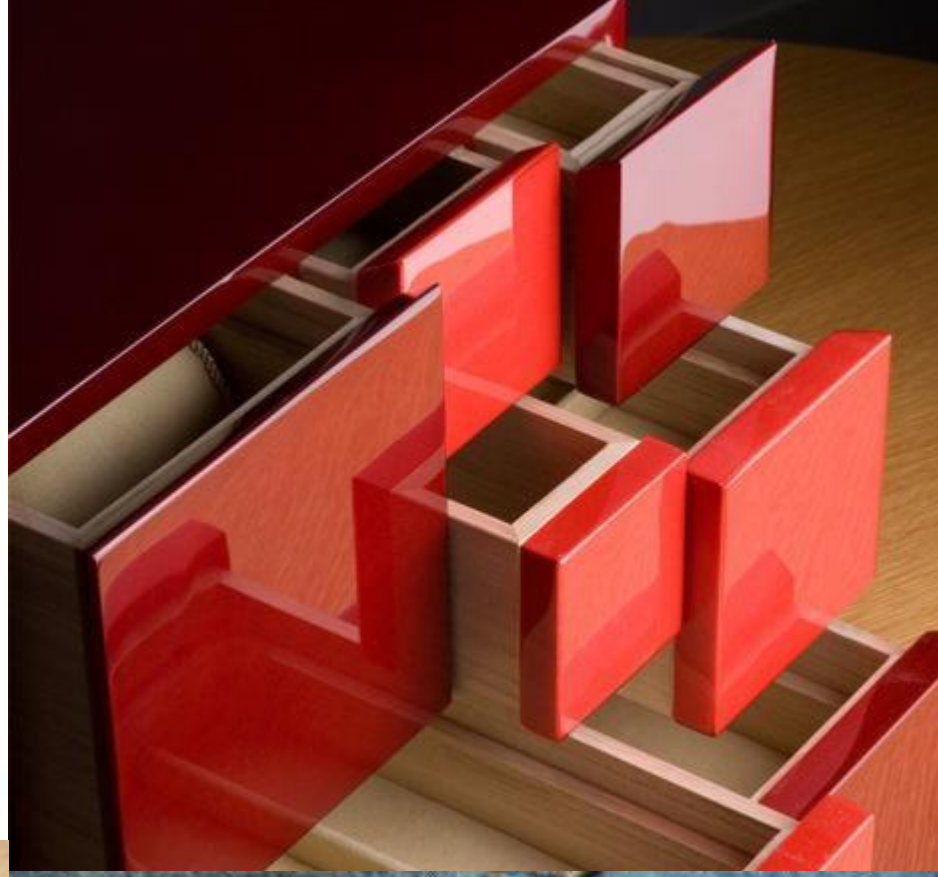

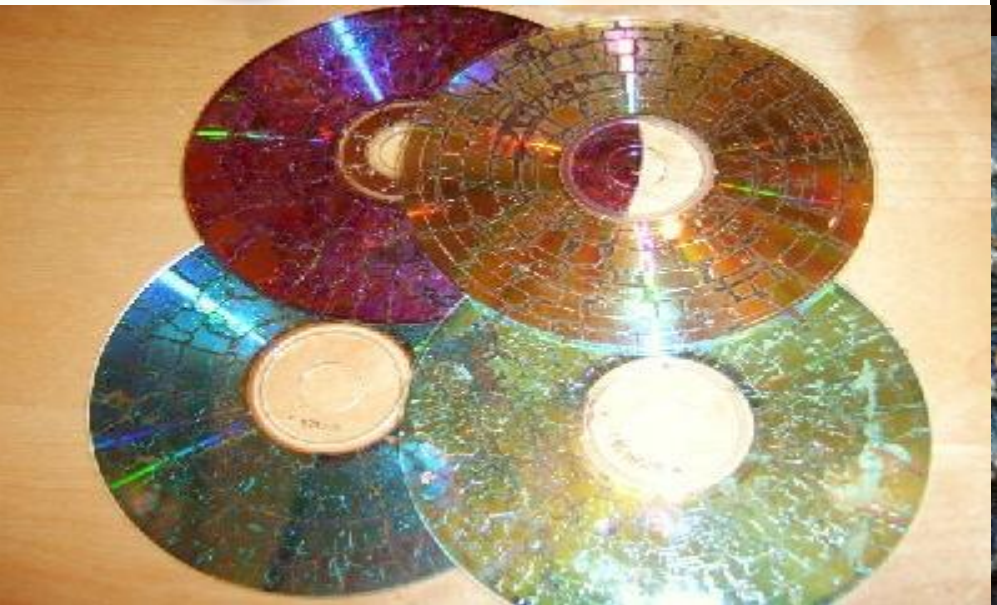

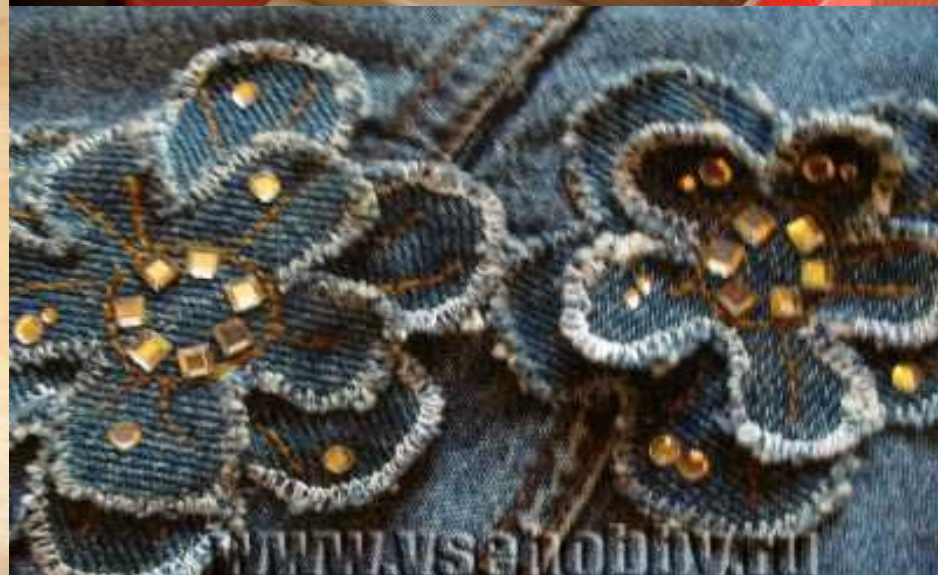

Всё это ПОДОБИЕ!

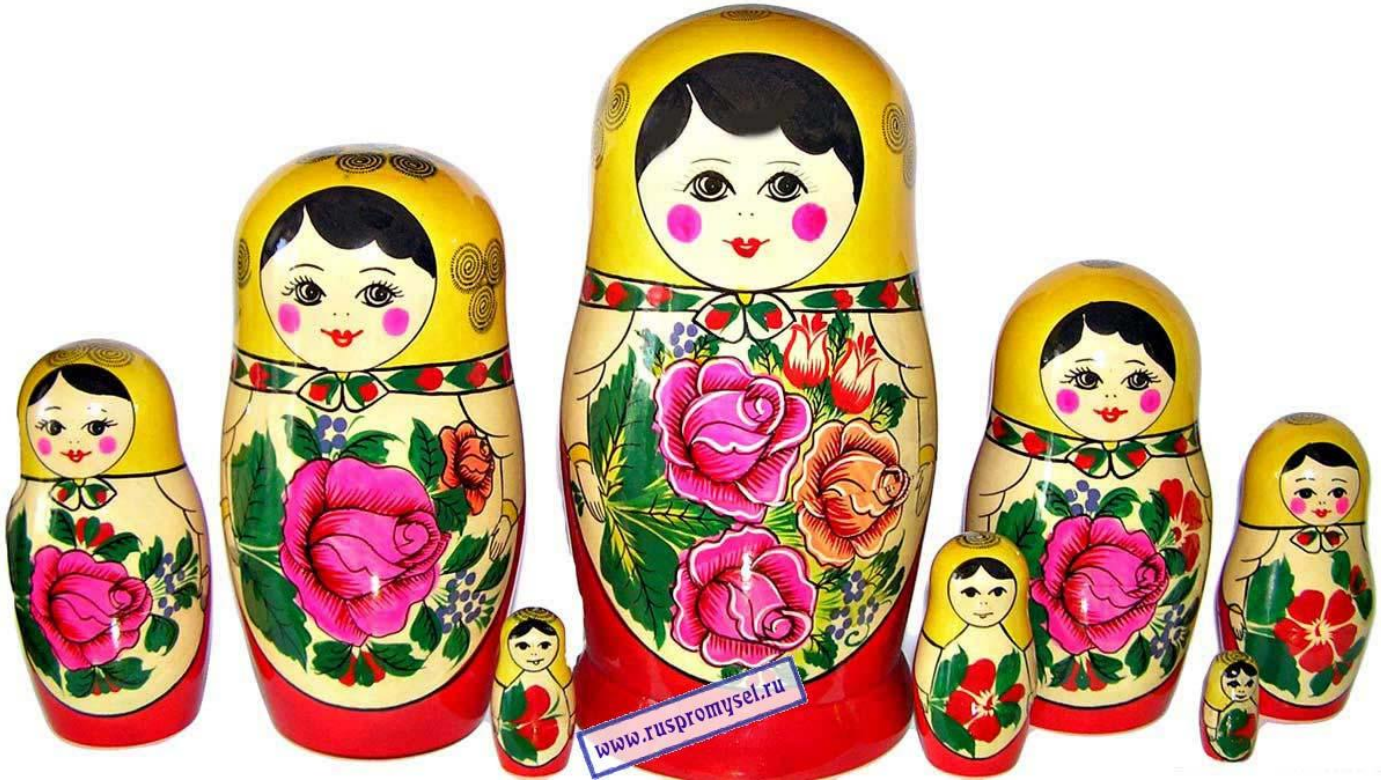

КОНЕЦ)))

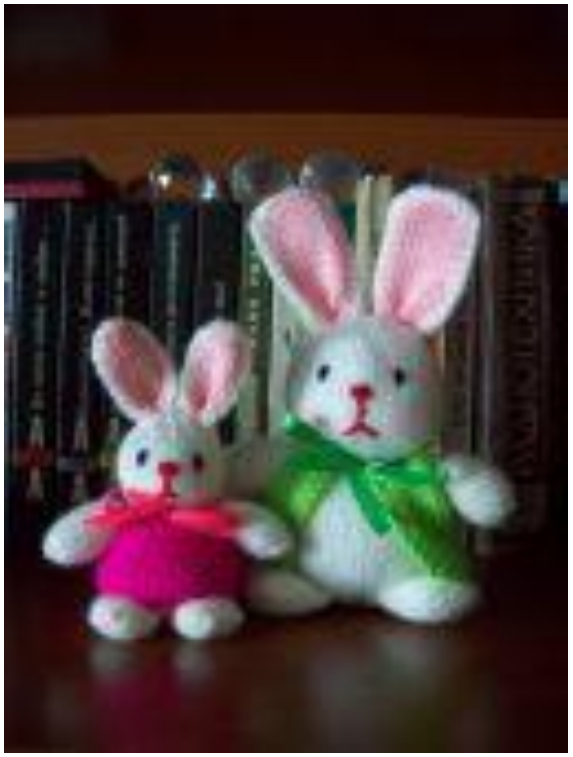

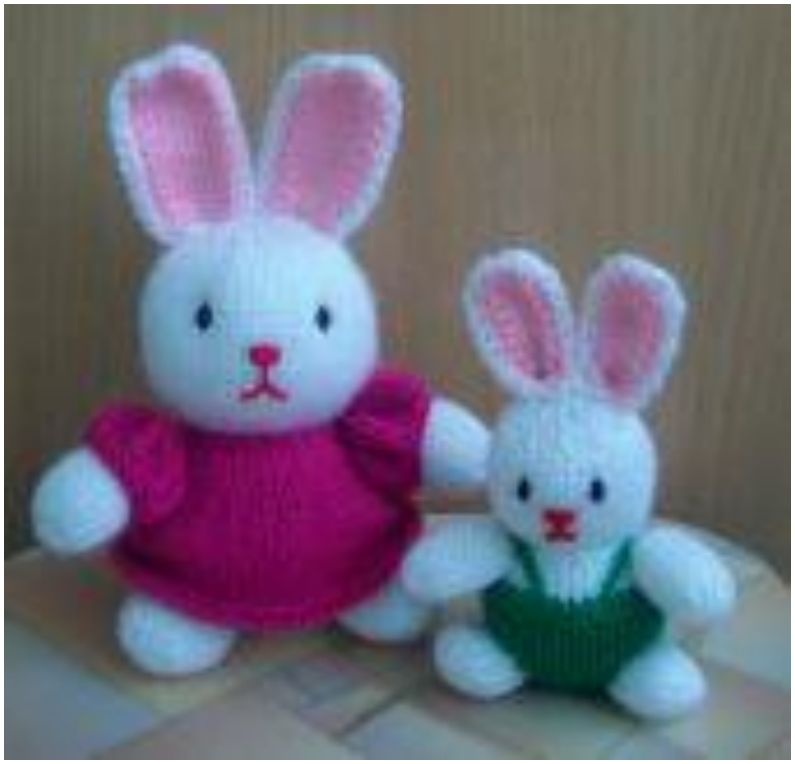