Презентация на тему:

Построение сечений многогранника.

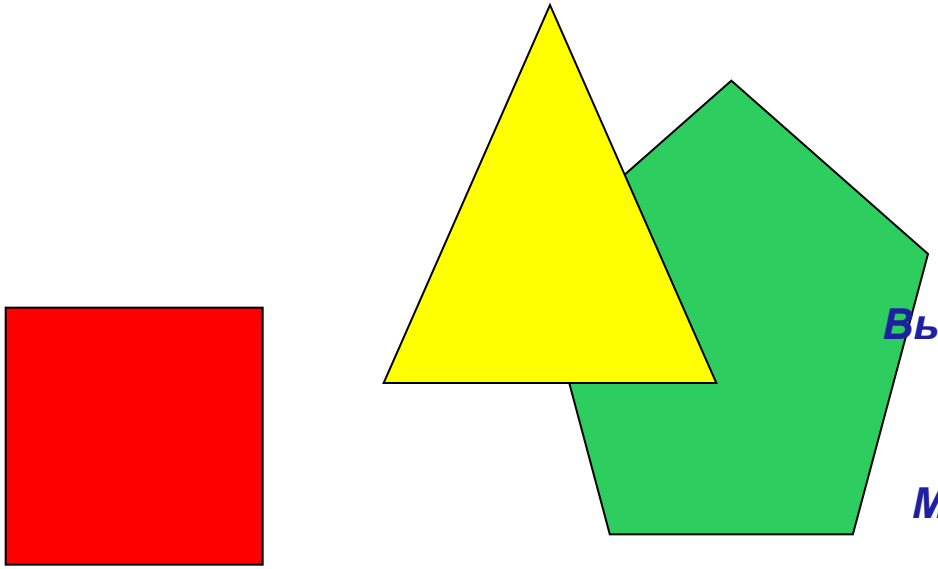

Выполнила ученица 10 класса
Пименова Ксения.
Учитель математики:
Мазалова Лариса Сергеевна.

Содержание

- ***Определение.***
- ***Примеры построений сечений.***
- ***Задания на построение сечений.***

Определение

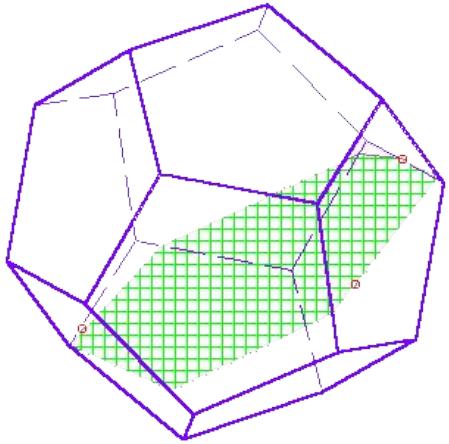

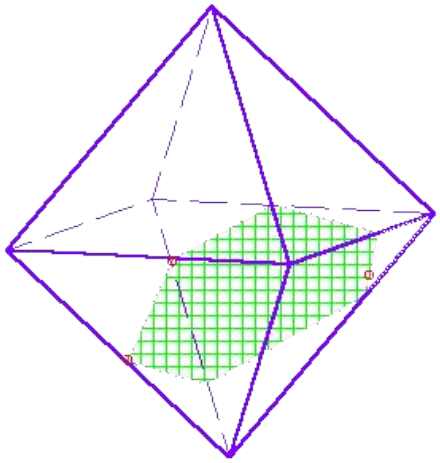

Если пересечением многогранника и плоскости является многоугольник, то он называется сечением многогранника указанной плоскостью

Сечение пирамид.

Пирамида – это многогранник, одна из граней которого – произвольный многоугольник.

Тетраэдр - это многогранник, одна из граней которого – произвольный треугольник.

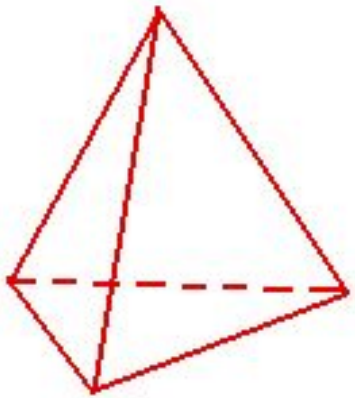

Так как тетраэдр имеет четыре грани, то его сечениями могут быть только треугольники и четырехугольники.

Дано:

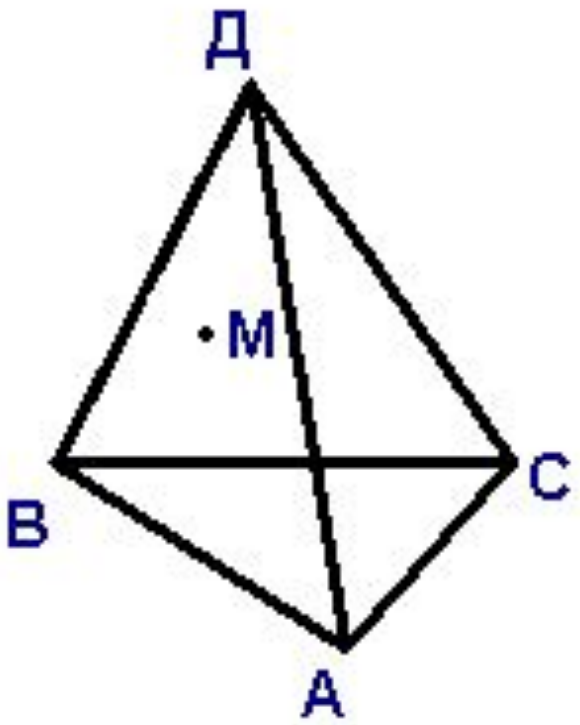

ABCD – пирамида

Точка M принадлежит грани ABD.

Построить сечение, проходящее через точку M // плоскости основание.

Решение:

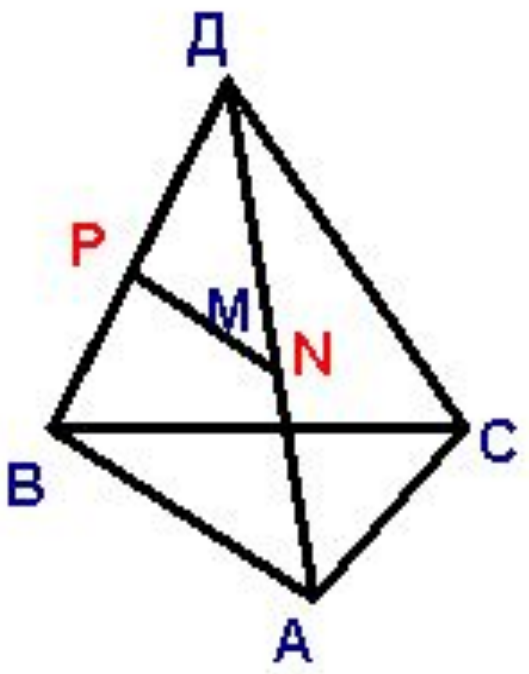

- Через точку M проведем прямую PN // AB

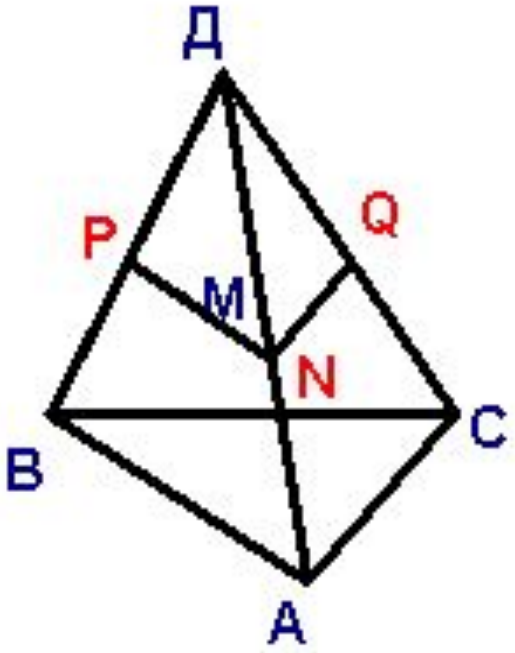

- *Проведем прямую NQ // AC*

- *Соединим точки P и Q.*

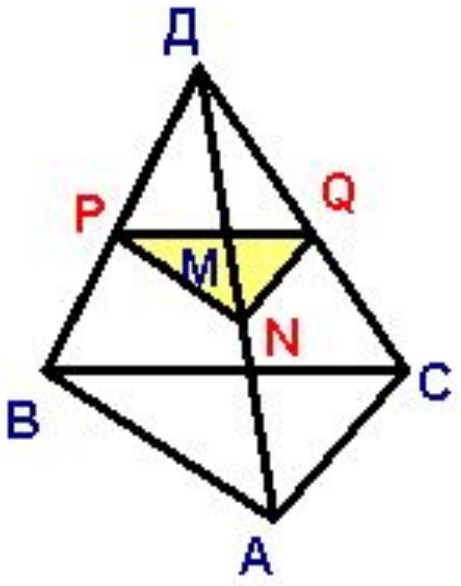

PNQ- искомое сечение.

Дано:

Пирамида MABCD. Постройте сечение пирамиды, проходящее через точки P, Q, R. Известно, что точка P ∈ MB, точка R ∈ MA, Q ∈DC.

ВАЖНО!

Если секущая плоскость пересекает противоположные грани, то она пересекает их по **параллельным** отрезкам.

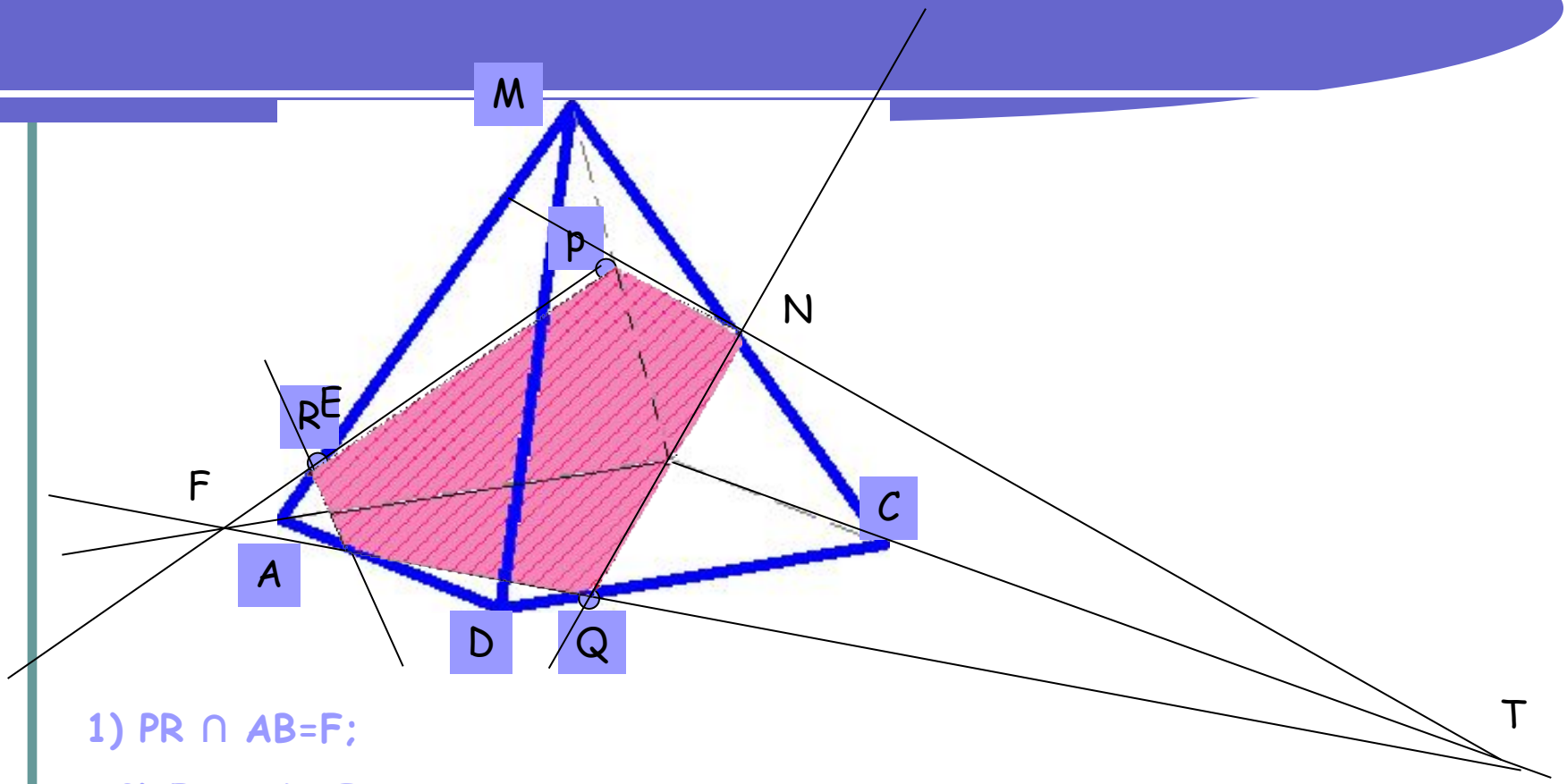

1) PR ∩ AB=F;

2) FQ∩AD=E;

3)FQ∩BC=T;

4)PT∩MC=N;

5)PREQNP – ИСКОМОЕ СЕЧЕНИЕ

Сечение куба

Прямоугольный параллелепипед, у которого все три измерения равны, называется **кубом.**

Куб имеет 6 граней. Его сечениями могут быть треугольники, четырехугольники, пятиугольники и шестиугольники.

Дано:

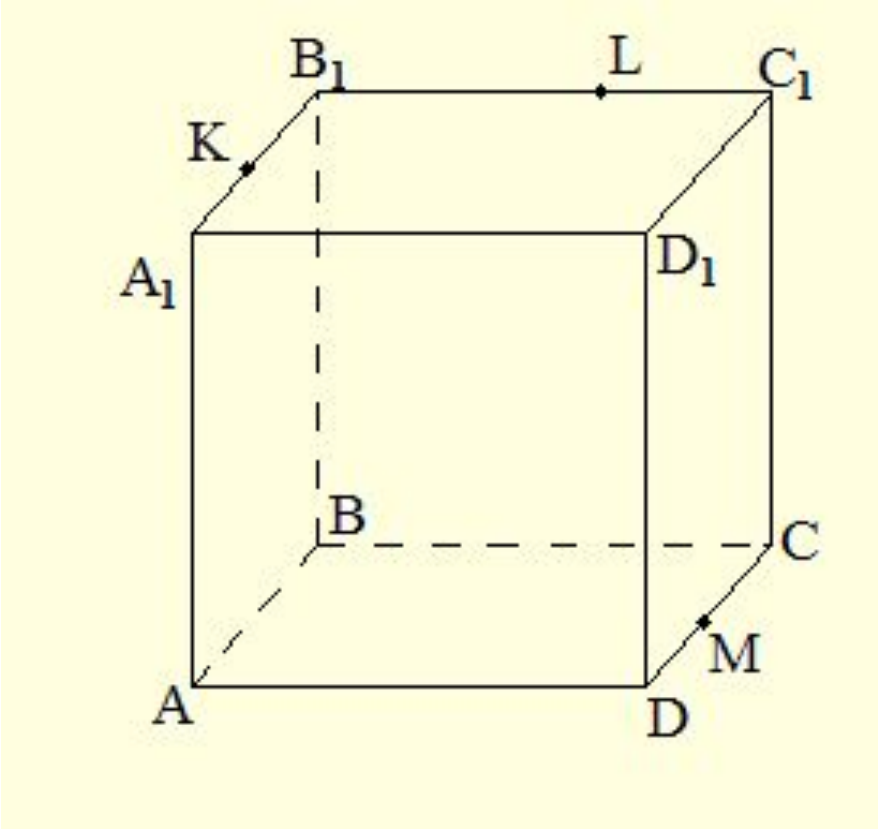

$ABCDA_1B_1C_1D_1$ -куб, точка К принадлежит ребру A_1B_1, точка L принадлежит ребру B_1C_1 , точка М принадлежит ребру DC.

Построить:

сечение куба плоскостью.

Решение:

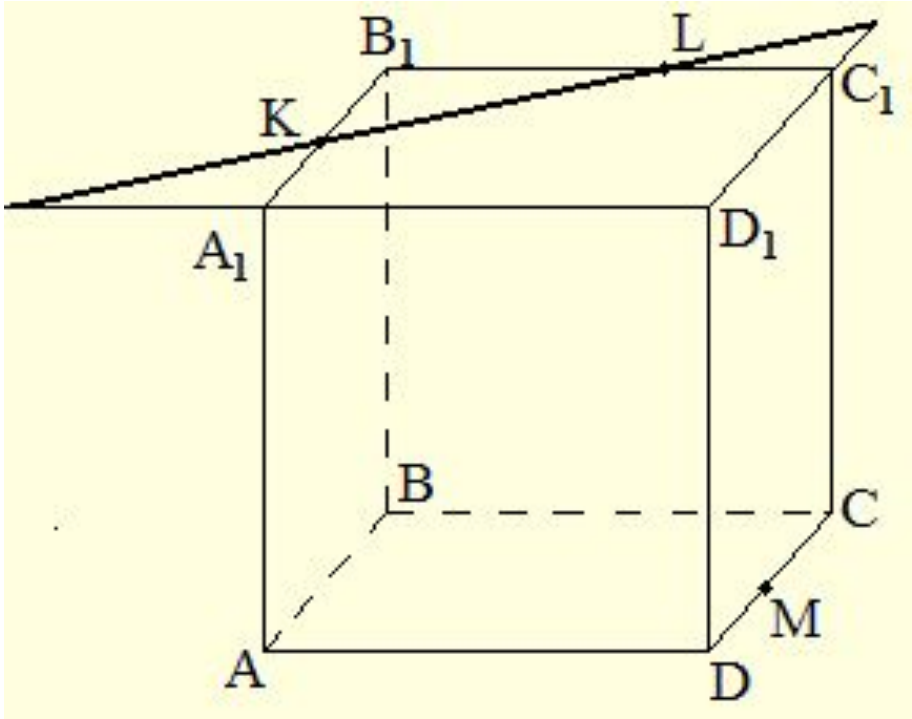

Проведем прямую KL и отметим точки ее пересечения с продолжениями соответствующ их ребер куба.

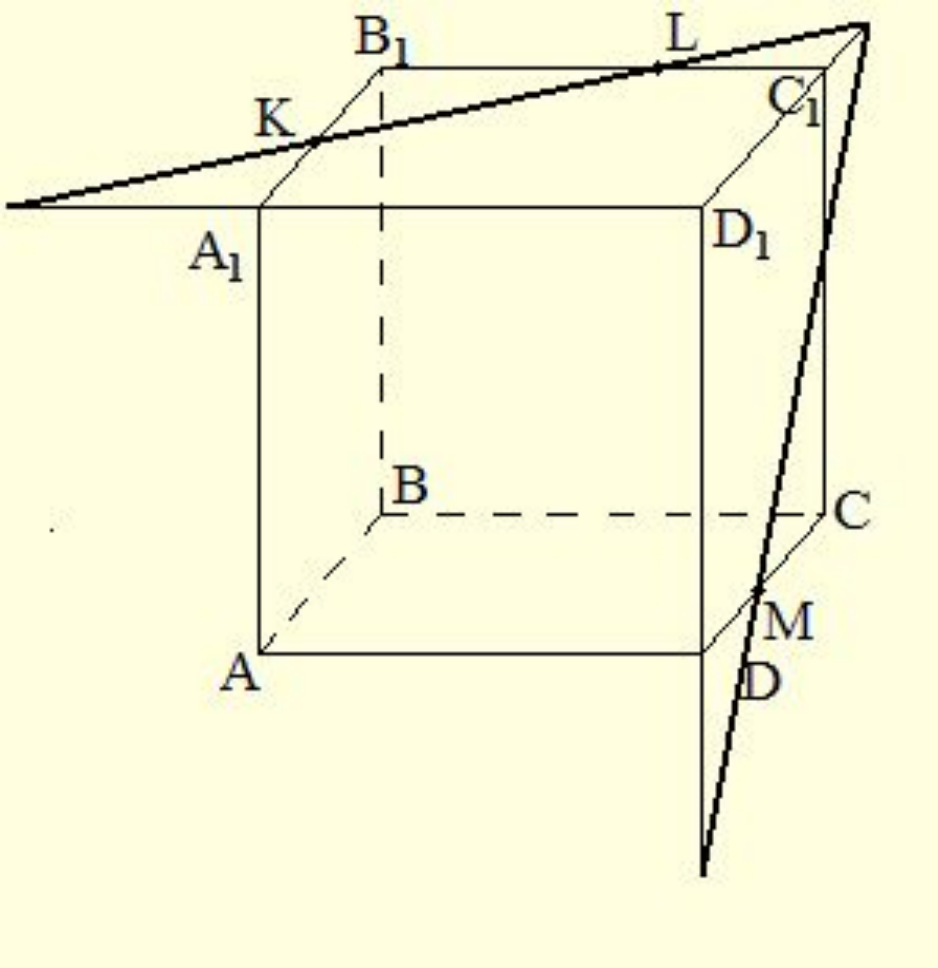

Получим еще две точки, лежащие в плоскости сечения и на продолжениях ребер куба.

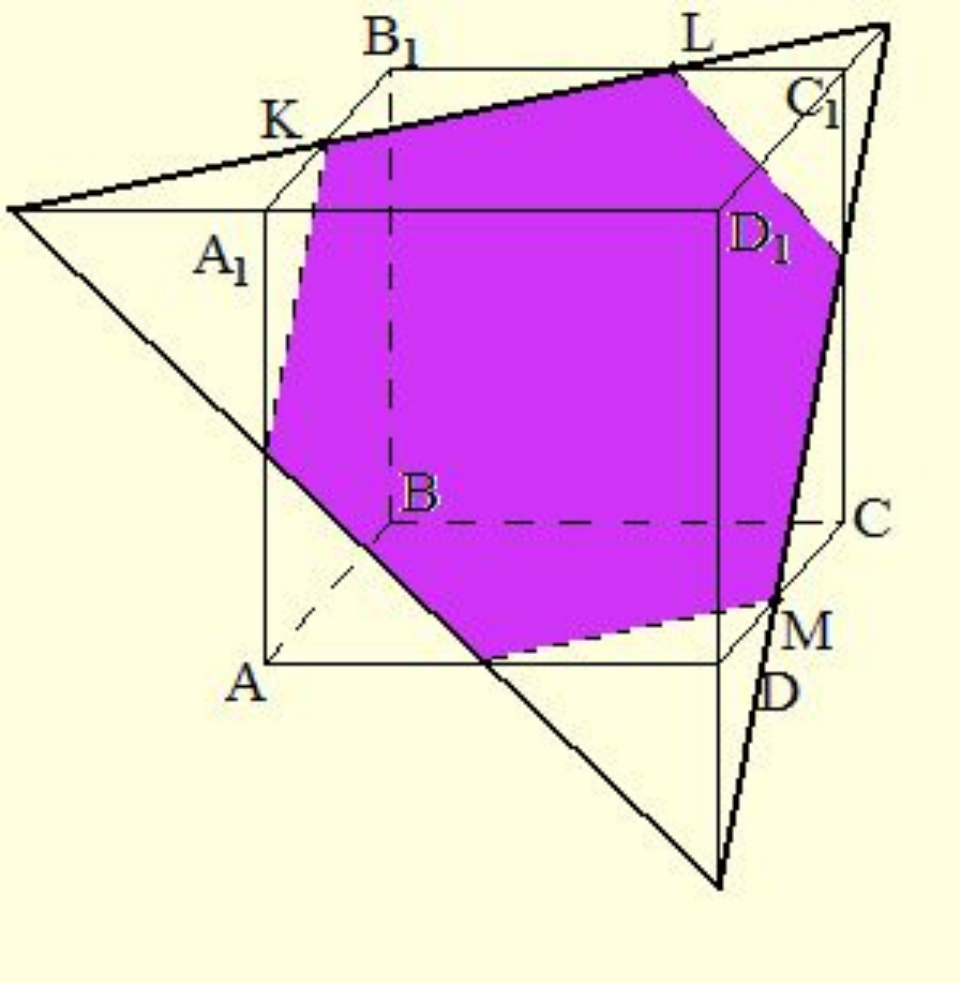

Проводя аналогичным образом прямые в плоскостях других граней куба мы построим все сечение.

Дано:

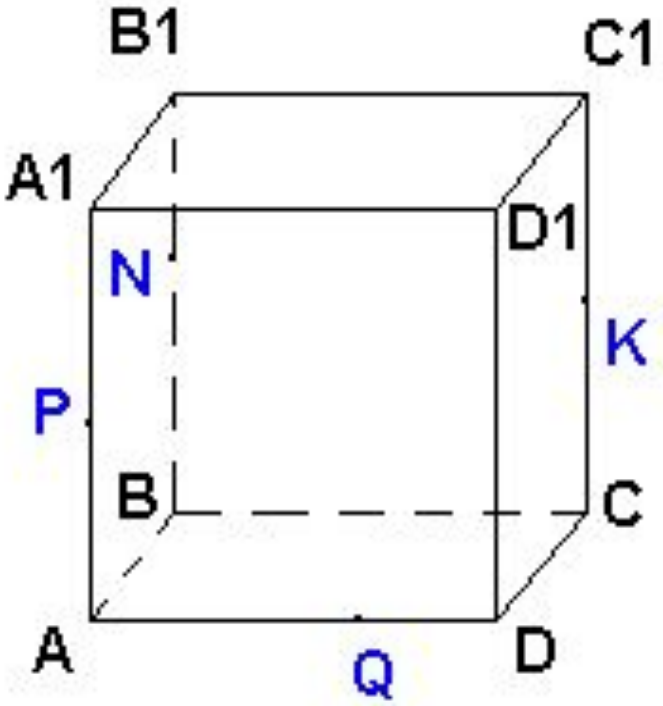

$ABCDA_1B_1C_1D_1$ – куб.

Точки PNKQ принадлежат ребрам.

Построить сечение куба плоскостью.

Решение:

- Соединим точки P и N

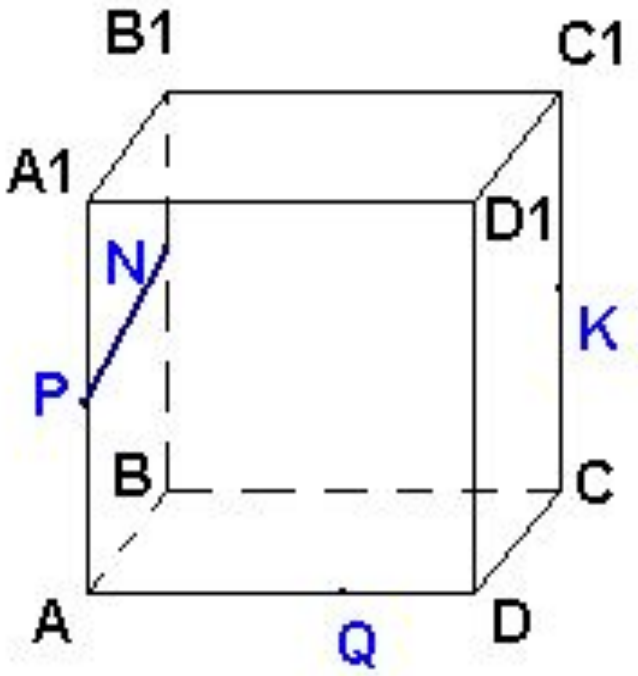

- *M – точка пересечения прямых PQ и DD_1*

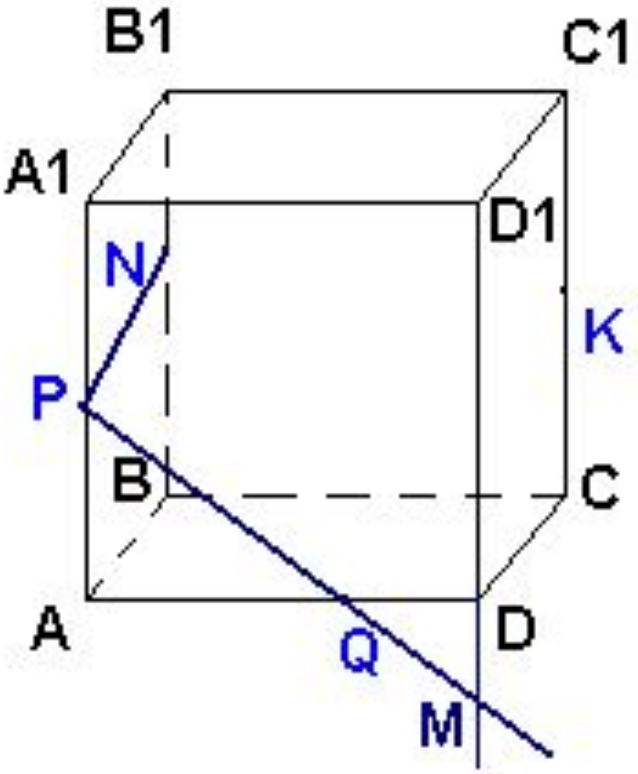

- *Проведем прямую MK*

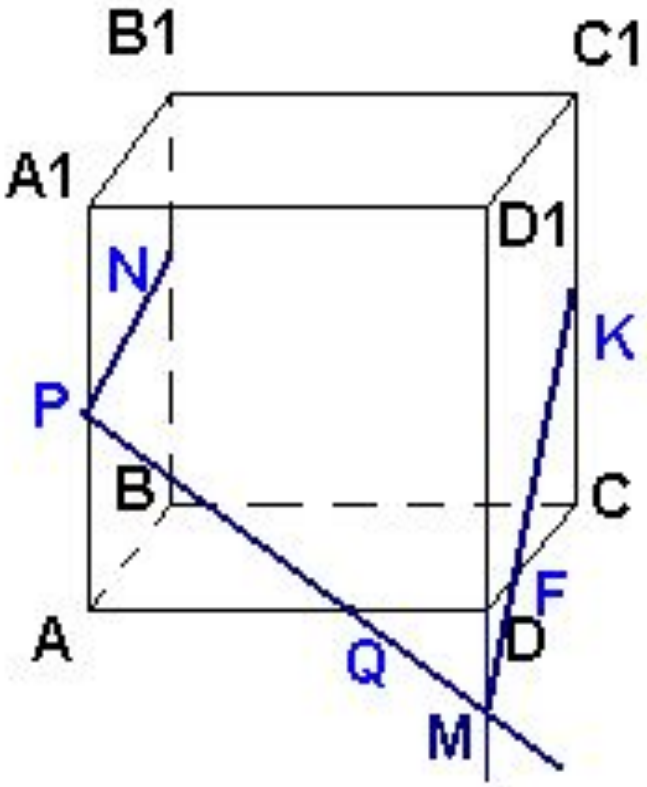

- *Соединим точки NK.*

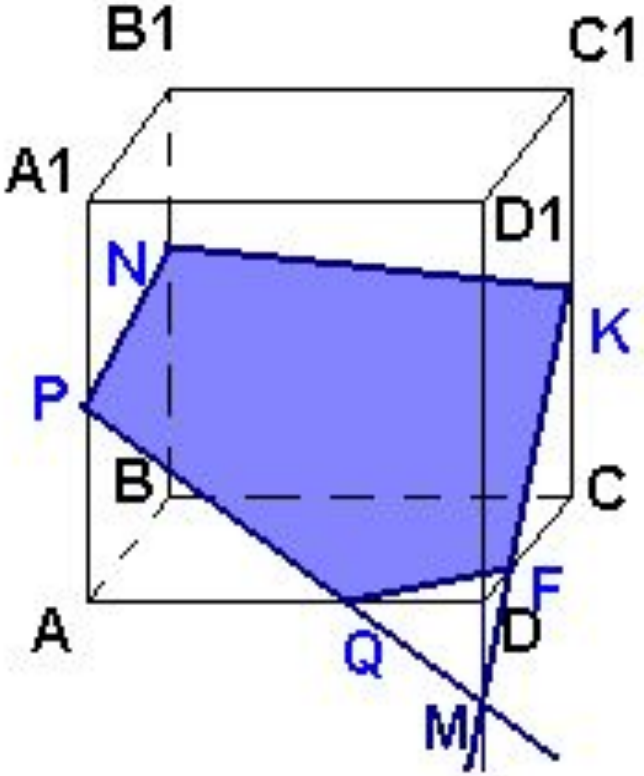

NPQFK – искомое сечение.

Задание:

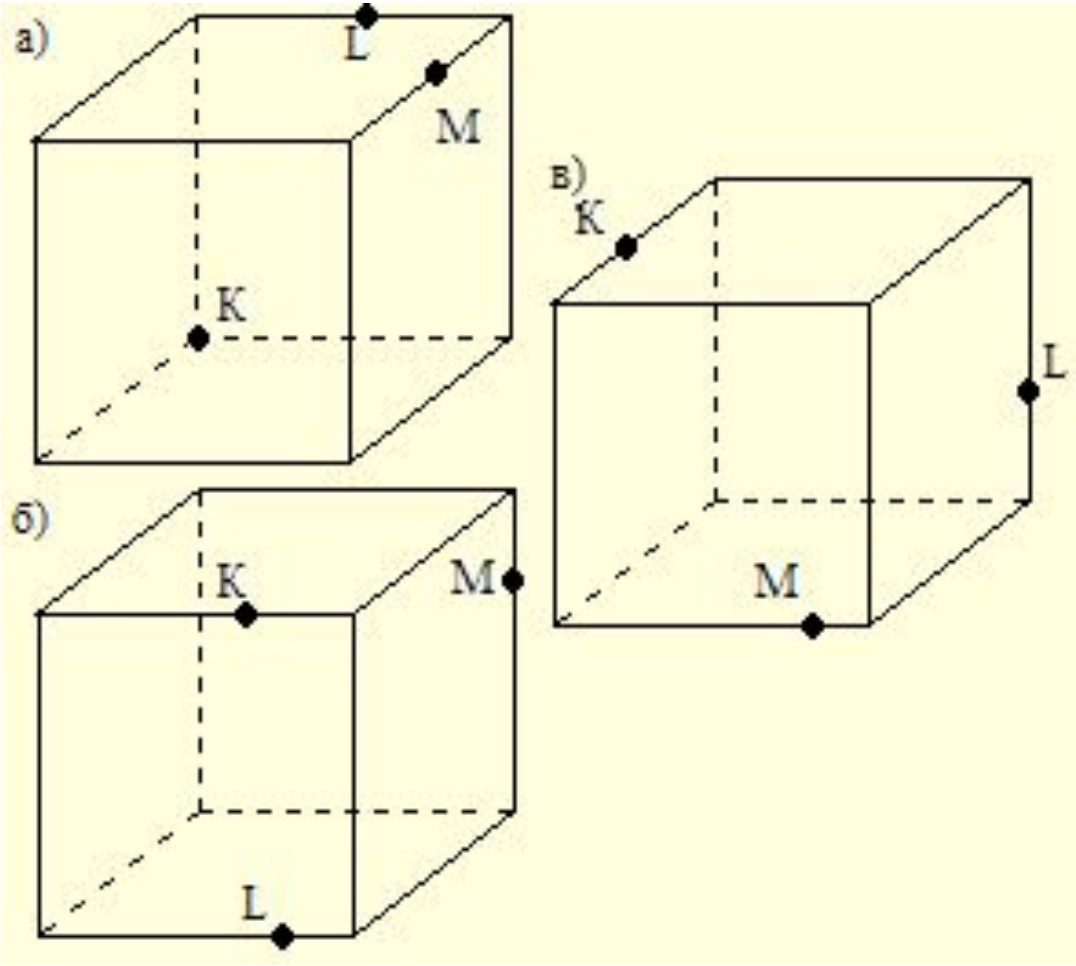

На ребрах взяты точки K, L и M, как показано на рисунках. Постройте сечение куба плоскостью, проходящей через эти точки.

Ответ к заданию:

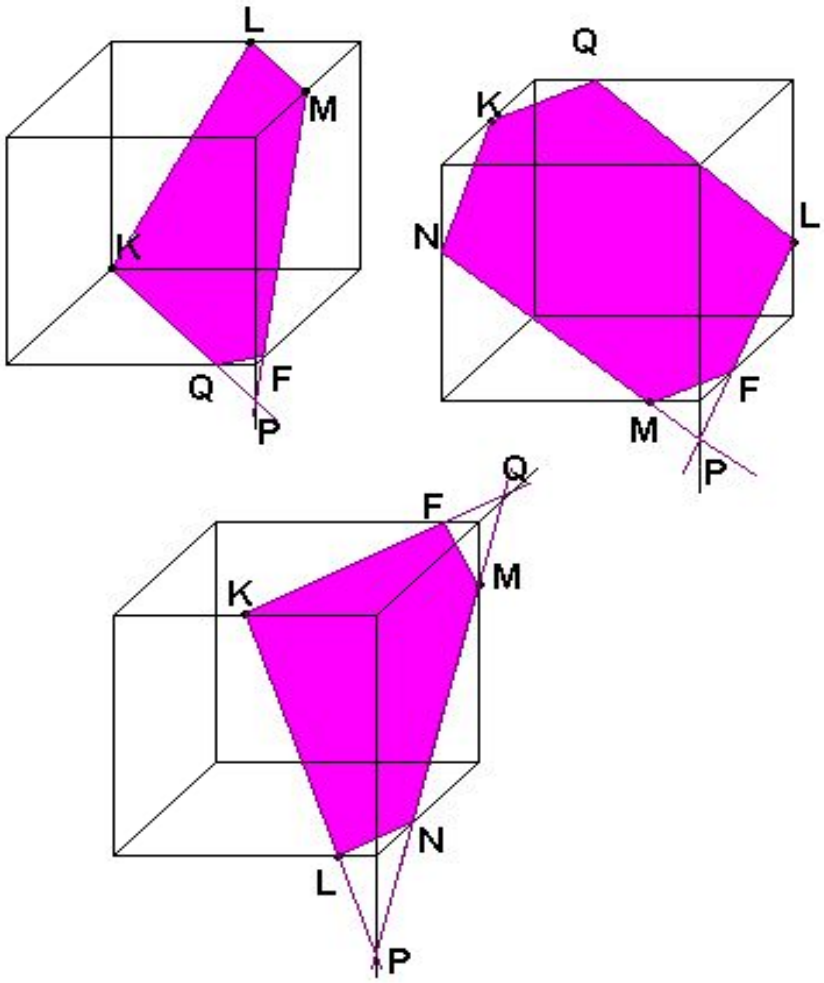

Мир многогранников!

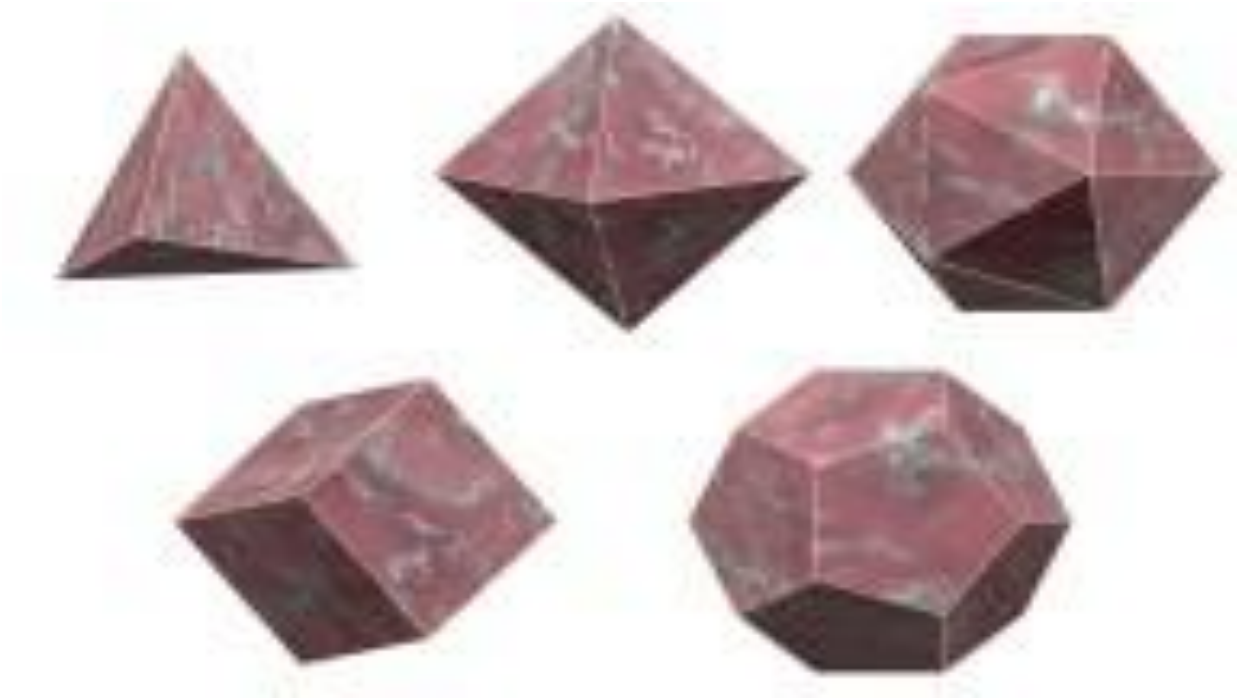

«Правильных многогранников вызывающе мало, но этот весьма скромный по численности отряд сумел пробраться в самые глубины различных наук» Л. Кэрролл

- За каждым многогранником закреплено его значение, НАПРИМЕР:

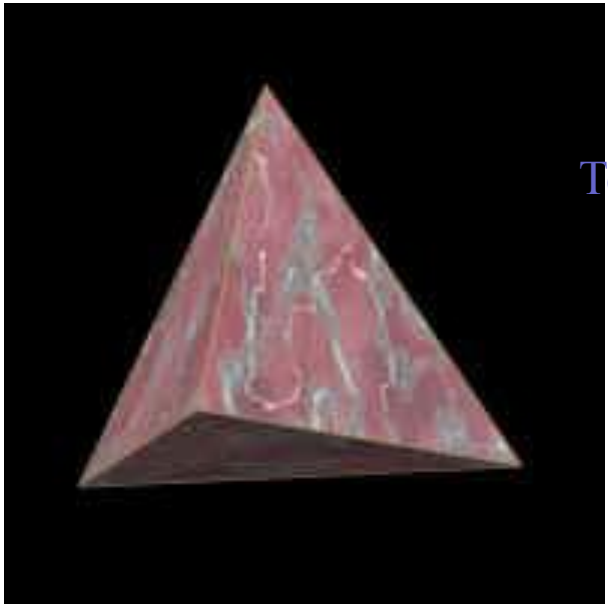

Тетраэдр является огнём!

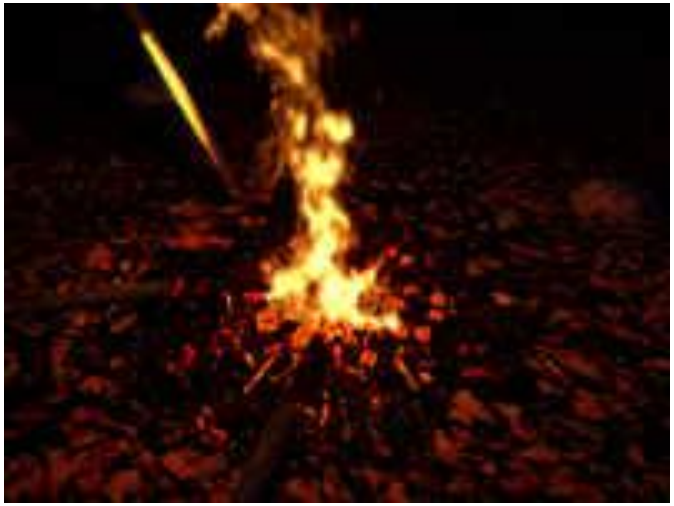

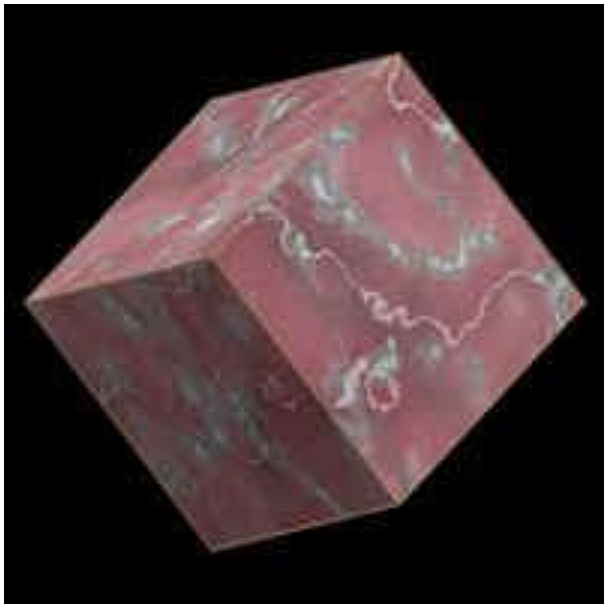

куб-земля

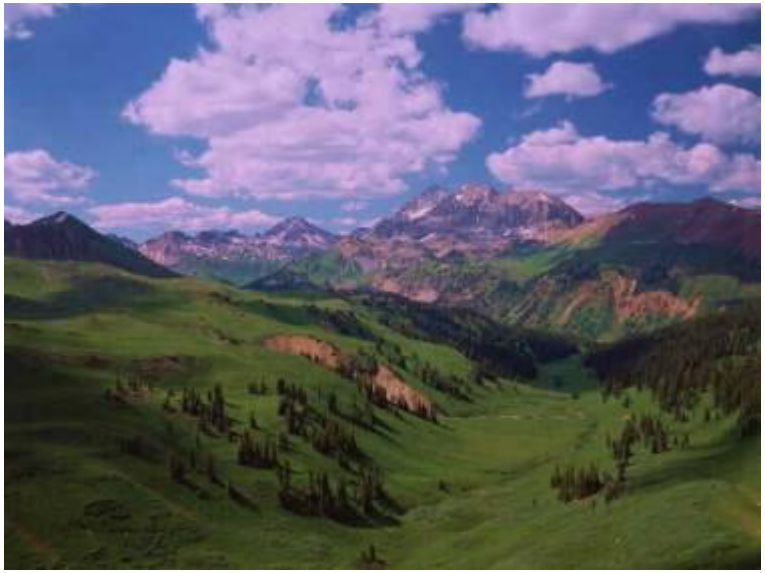

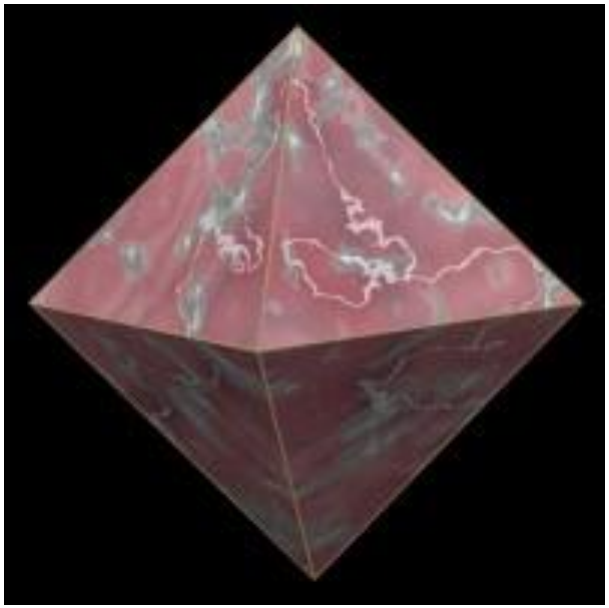

октаэдр-воздух

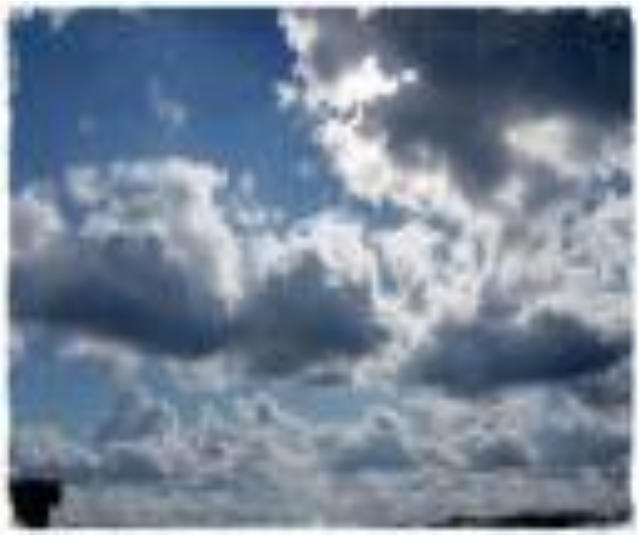

Даже пчёлы знакомы с понятием многогранник!!!

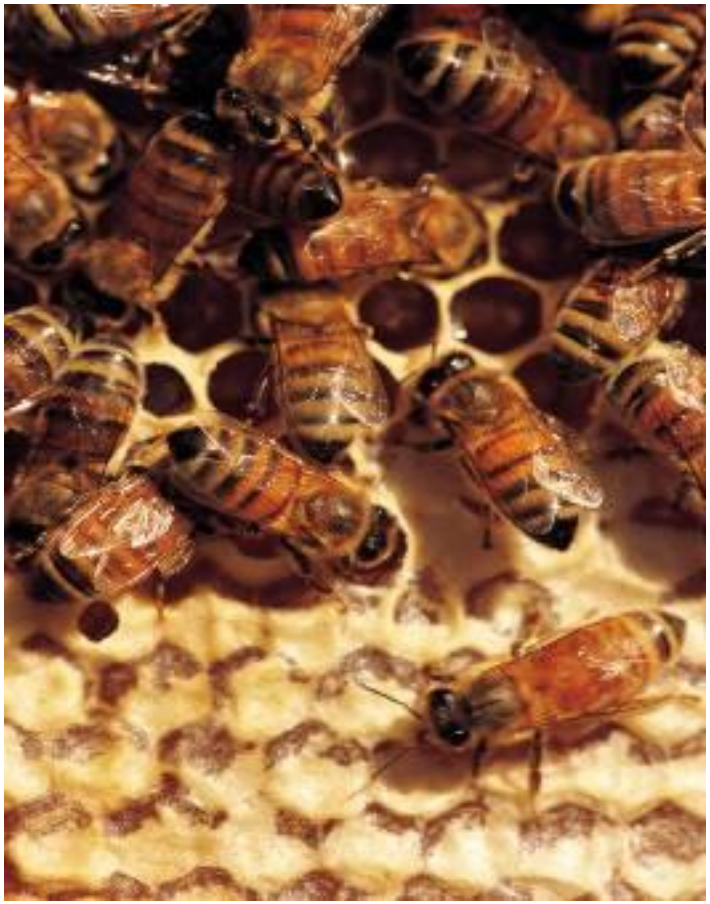

Многогранники в архитектуре.

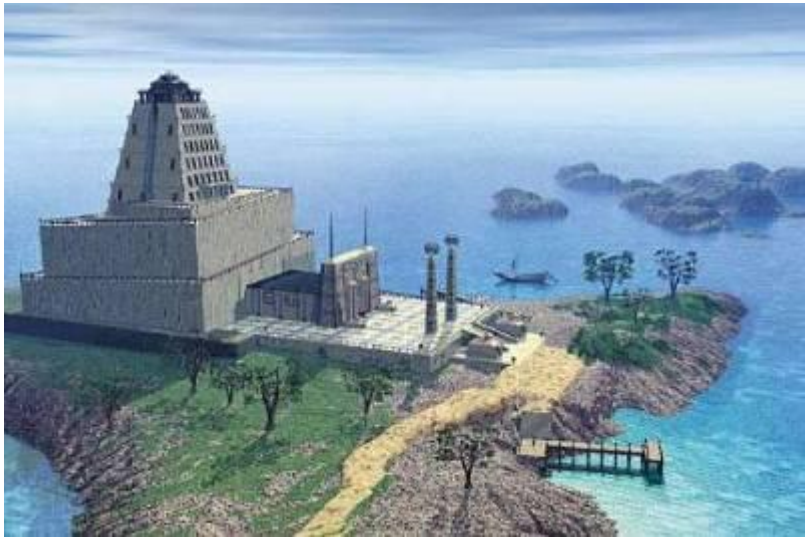

Александрийский маяк

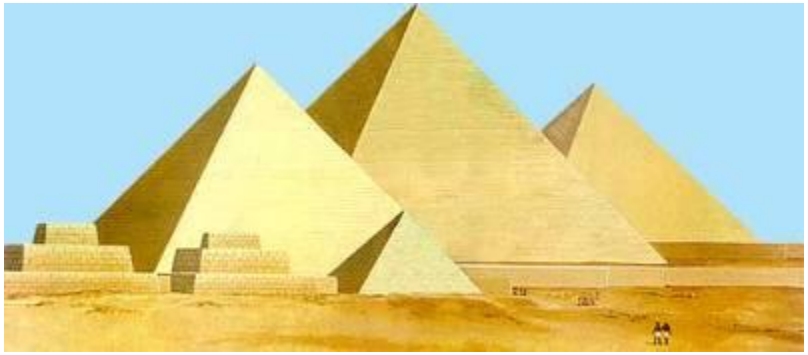

Великая пирамида в Гизе