МОУ «Инсарская средняя общеобразовательная школа №1»

ПОСТРОЕНИЕ СЕЧЕНИЙ МНОГОГРАННИКОВ

Урок обобщения и систематизации знаний учащихся по геометрии в 10 классе.

Чудаева Елена Владимировна,

г. Инсар, Республика Мордовия

Что изучает стереометрия ?

Стереометрия *знакомит с разнообразием геометрических тел, формирует необходимые пространственные представления.*

Стереометрия *дает метод научного познания, способствует развитию логического мышления.*

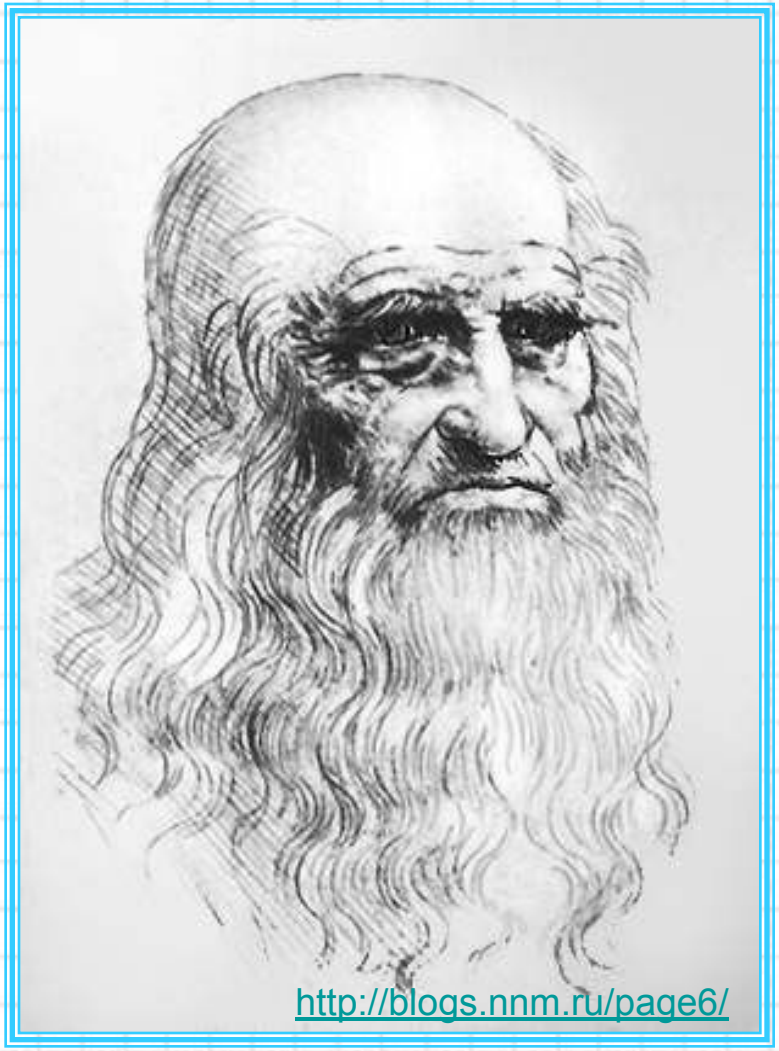

Стереометрия *– сама по себе очень интересна. Она имеет яркую историю, связанную с именами знаменитых ученых*

"Те, кто влюбляются в практику без теории, уподобляются мореплавателю, садящемуся на корабль без руля и компаса и потому никогда не знающему, куда он плывет".

Леонардо да Винчи

Аксиомы стереометрии

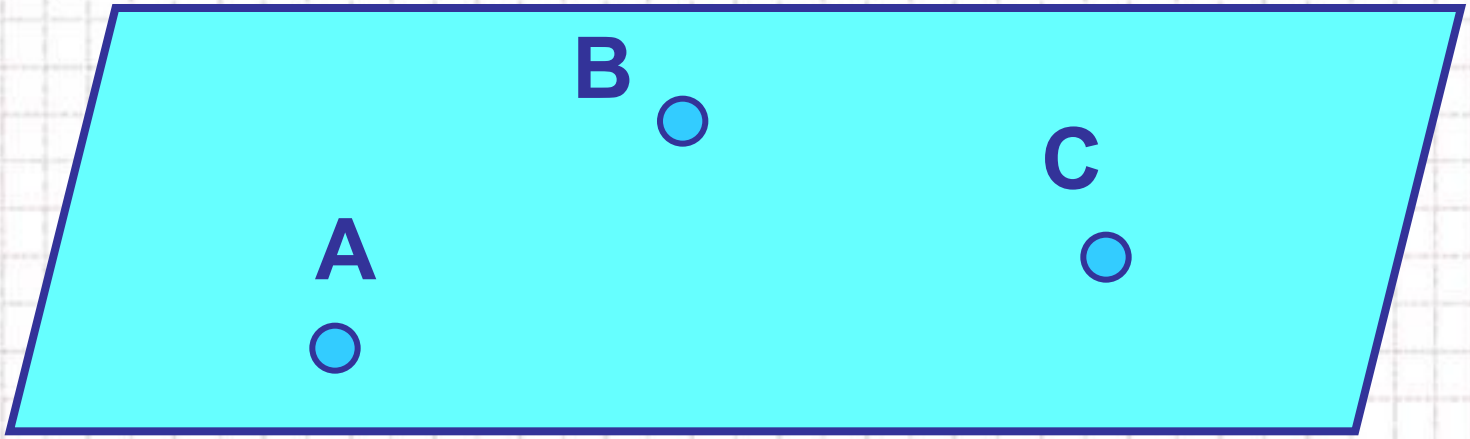

Аксиома 1.

Через любые три точки, не лежащие на одной прямой, проходит плоскость, и притом только одна.

$A, B, C \notin$ одной прямой $\Rightarrow$

$$\Rightarrow \exists!\alpha : A \in \alpha, B \in \alpha, C \in \alpha$$

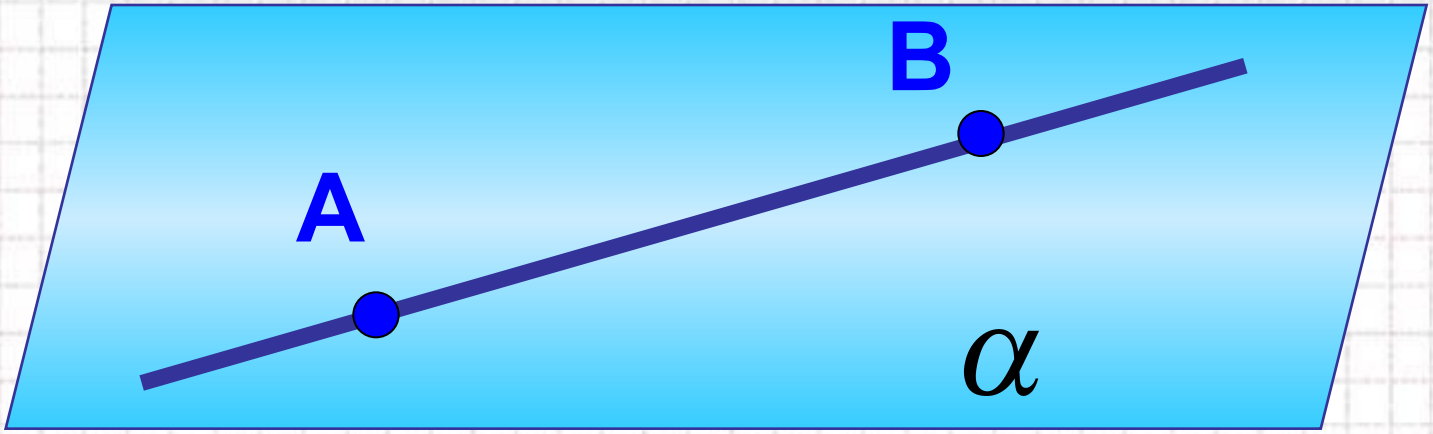

Аксиома 2: Если две точки прямой лежат в плоскости, то все точки прямой лежат в этой плоскости.

$A \in \alpha, B \in \alpha \Rightarrow AB \in \alpha$

прямая

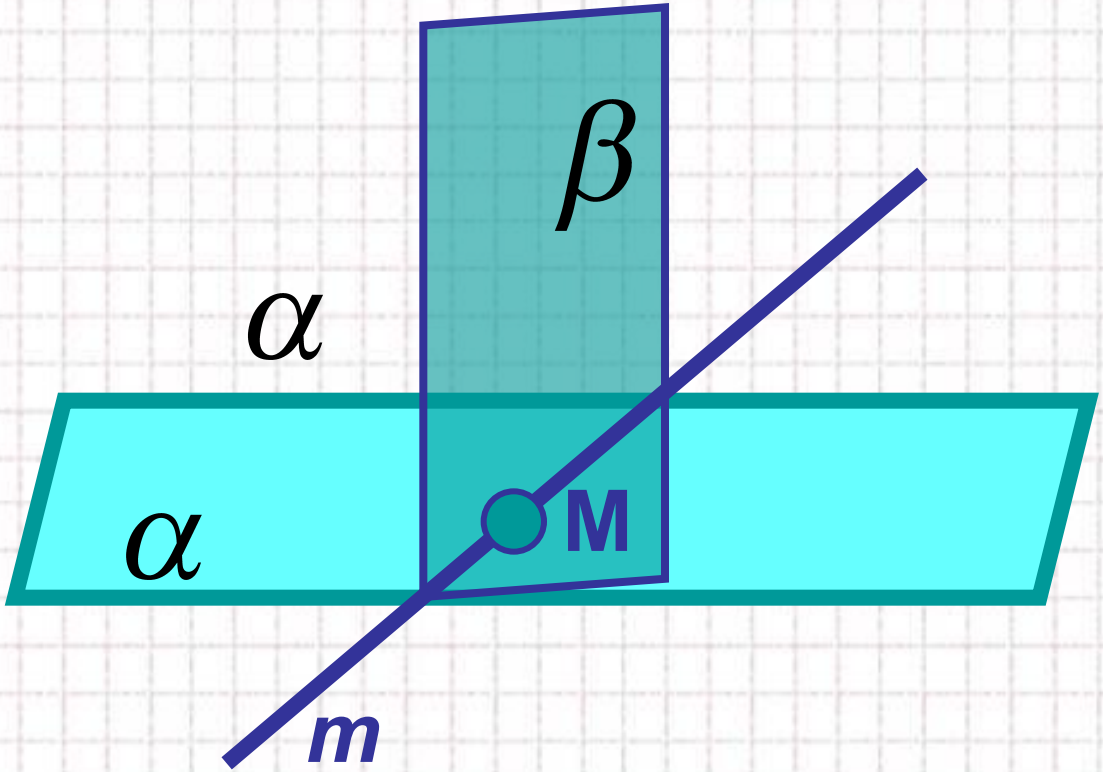

Аксиома 3:

Если две плоскости имеют общую точку, то они имеют общую прямую, на которой лежат все общие точки этих плоскостей.

$$M \in \alpha,$$

$$M \in \beta,$$

$$\Rightarrow \alpha \cap \beta = m$$

В таком случае говорят, что плоскости пересекаются по прямой

Следствия из аксиом стереометрии

1.

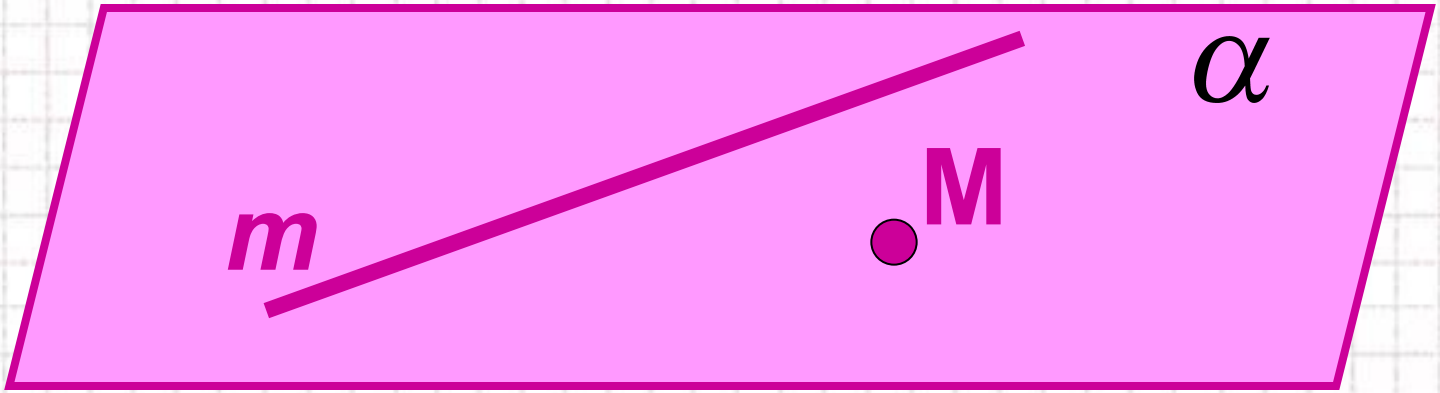

Через прямую и не лежащую на ней точку проходит плоскость, и притом только одна.

$$M \notin m \Rightarrow \exists! \text{плоскость} \quad \alpha$$

2.

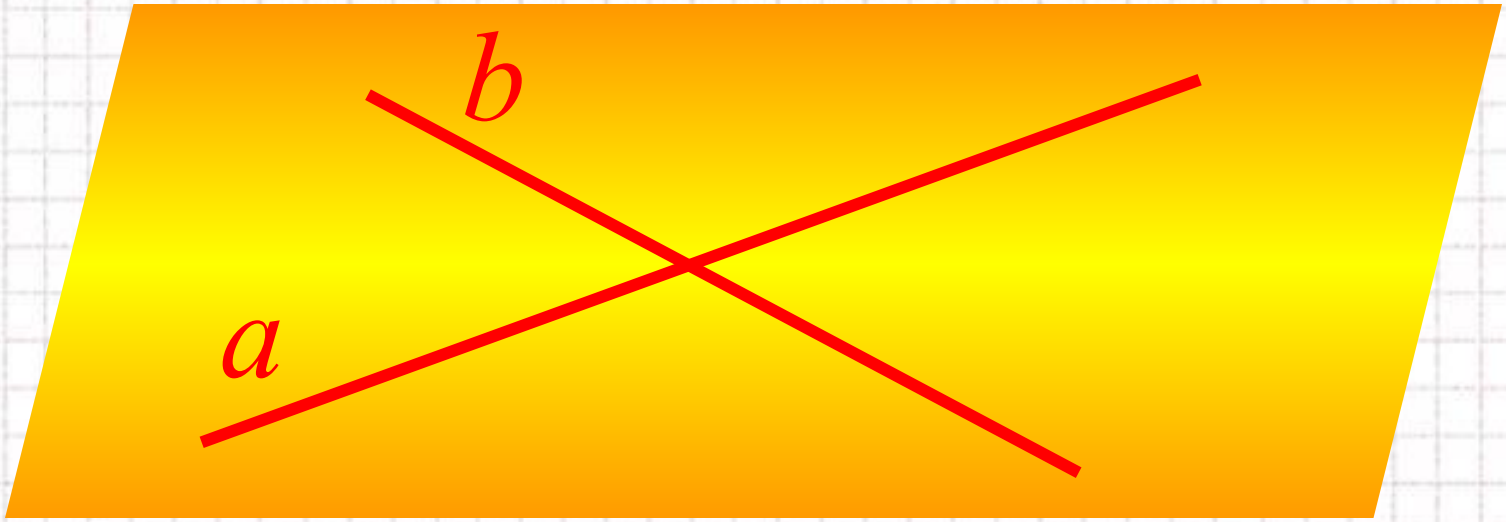

Через две пересекающиеся прямые проходит плоскость, и притом только одна.

$$a \cap b \Rightarrow \exists! \text{плоскость} \quad \alpha$$

Взаимное расположение в пространстве двух прямых

Две прямые лежат в одной плоскости

1.

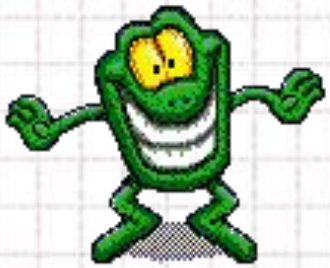

Прямые параллельны

2.

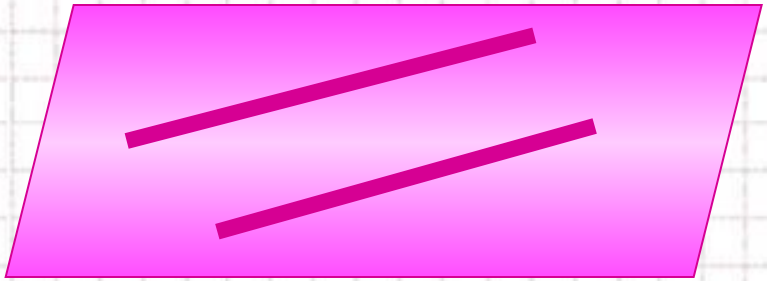

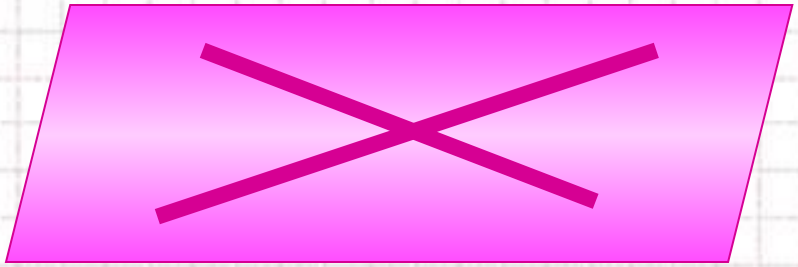

Прямые пересекаются

Нет общих точек

Одна общая точка

Взаимное расположение в пространстве двух прямых

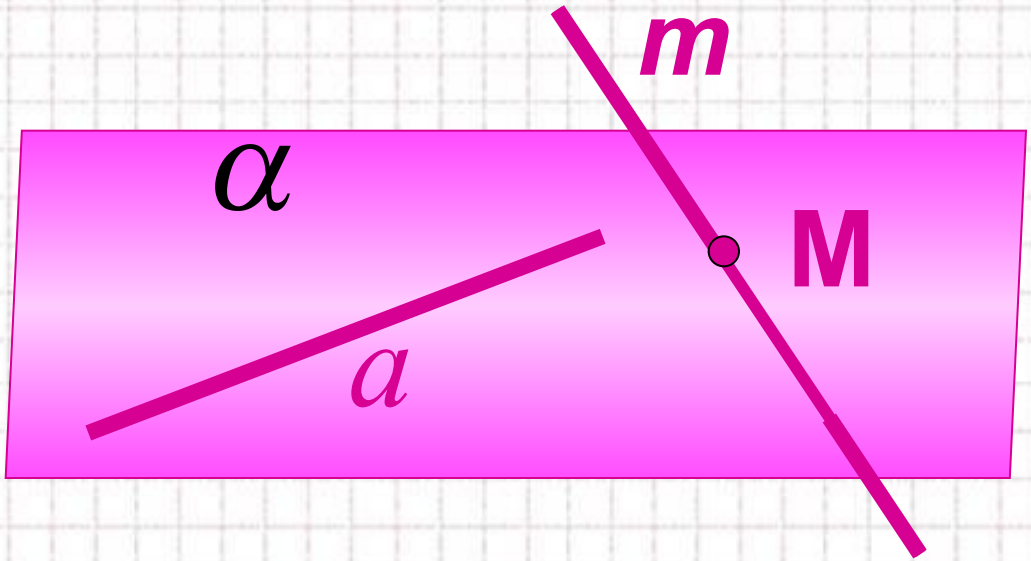

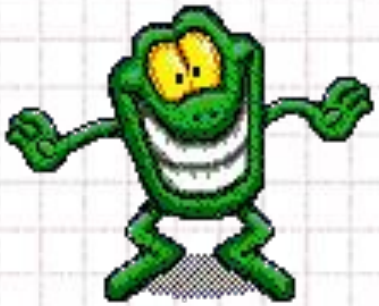

Не лежат в одной плоскости: являются скрещивающимися

$$a \in \alpha, m \cap \alpha = M, M \notin a \Rightarrow a \div m$$

Взаимное расположение в пространстве прямой и плоскости

1.

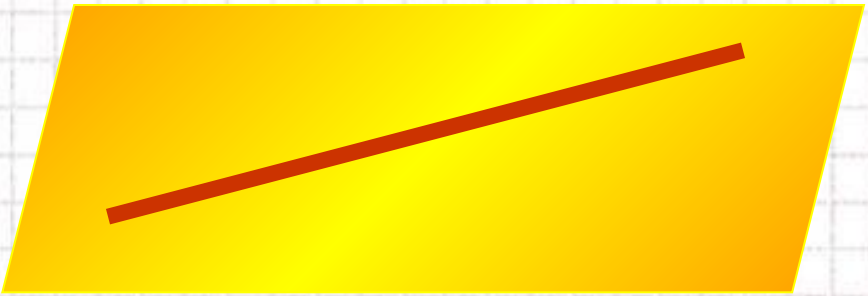

Прямая лежит в плоскости

Бесконечно много общих точек

2.

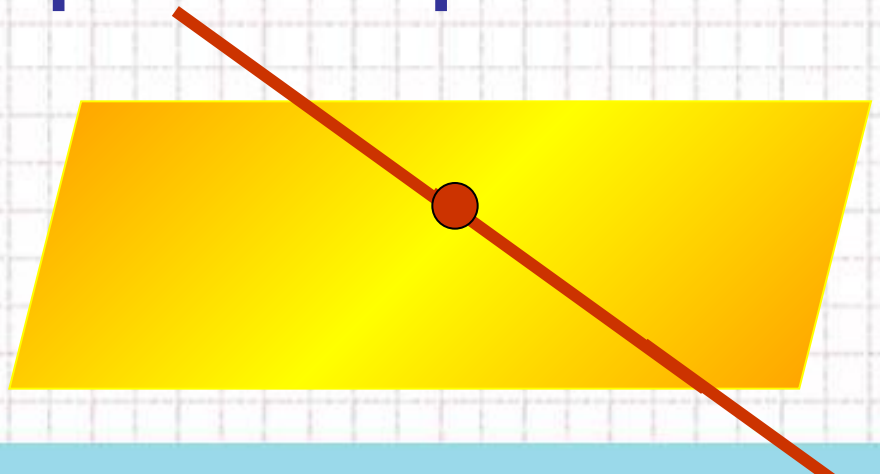

Прямая пересекает плоскость

Одна общая точка

3.

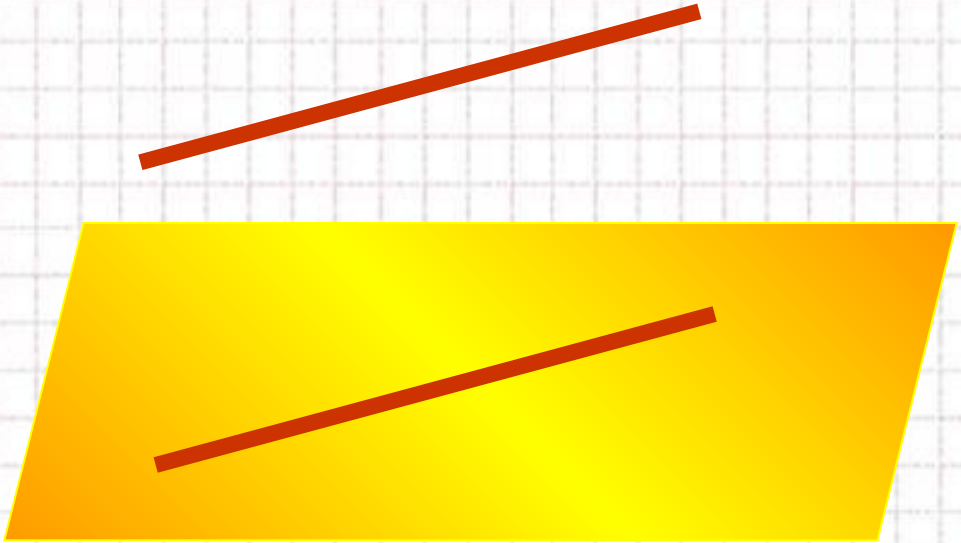

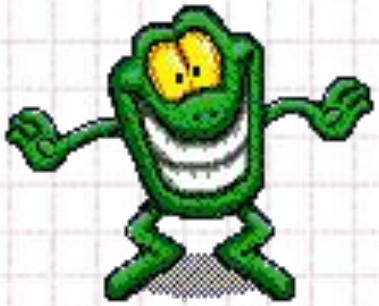

Прямая параллельна плоскости.

Нет общих точек

<u>Признак параллельности прямой и плоскости:</u>

Если прямая, не лежащая в данной плоскости, параллельна какой-нибудь прямой, лежащей в этой плоскости, то она параллельна данной плоскости.

Способы задания плоскостей

По трем точкам (аксиома 1)

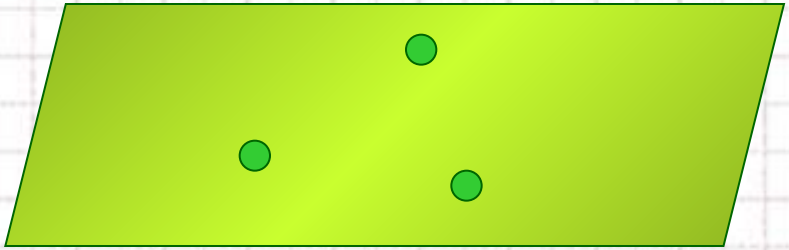

По прямой и не лежащей на ней точке (следствие 1)

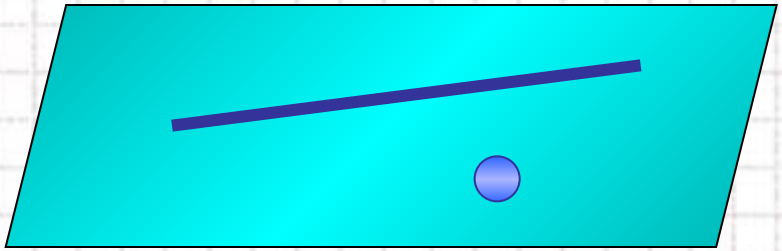

По двум пересекающимся прямым (следствие 2)

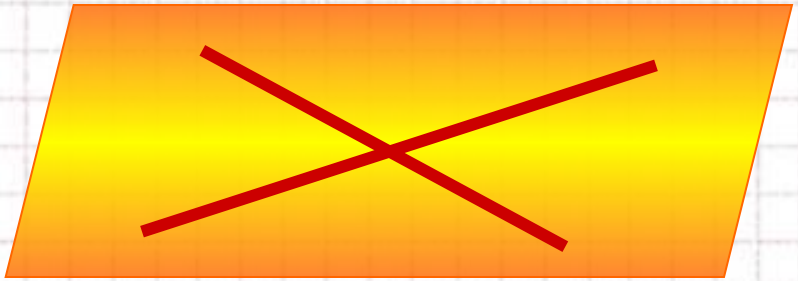

По двум параллельным прямым (по определению параллельных прямых)

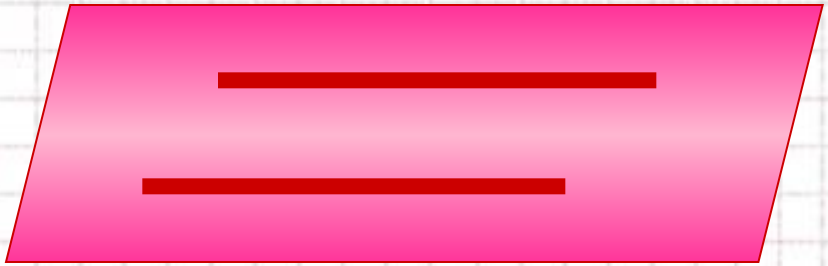

Взаимное расположение плоскости и многогранника

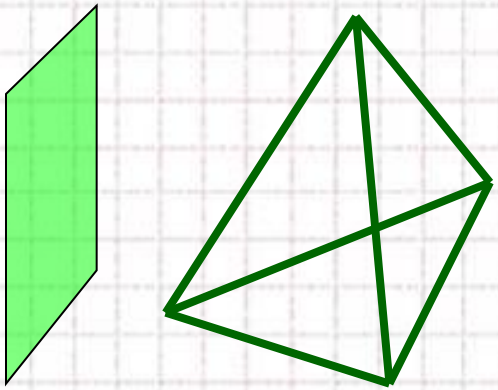

Нет точек пересечения

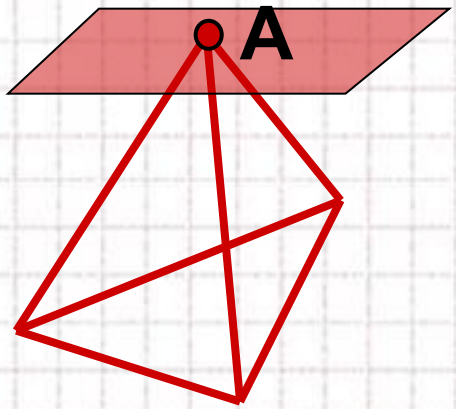

Одна точка пересечения

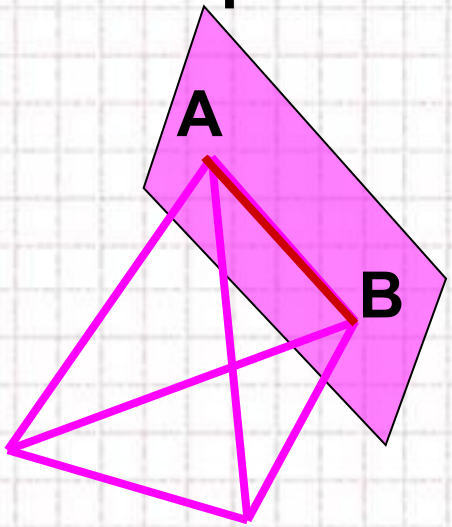

Пересечением является отрезок

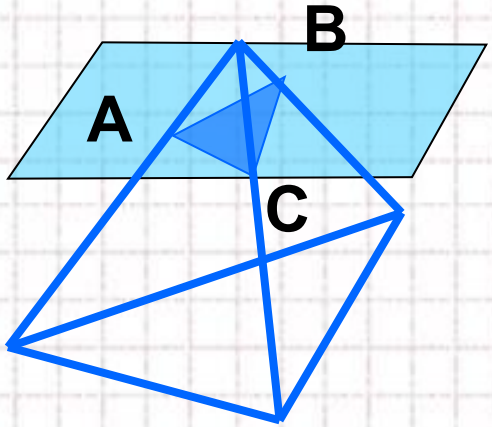

Пересечением является ***плоскость***

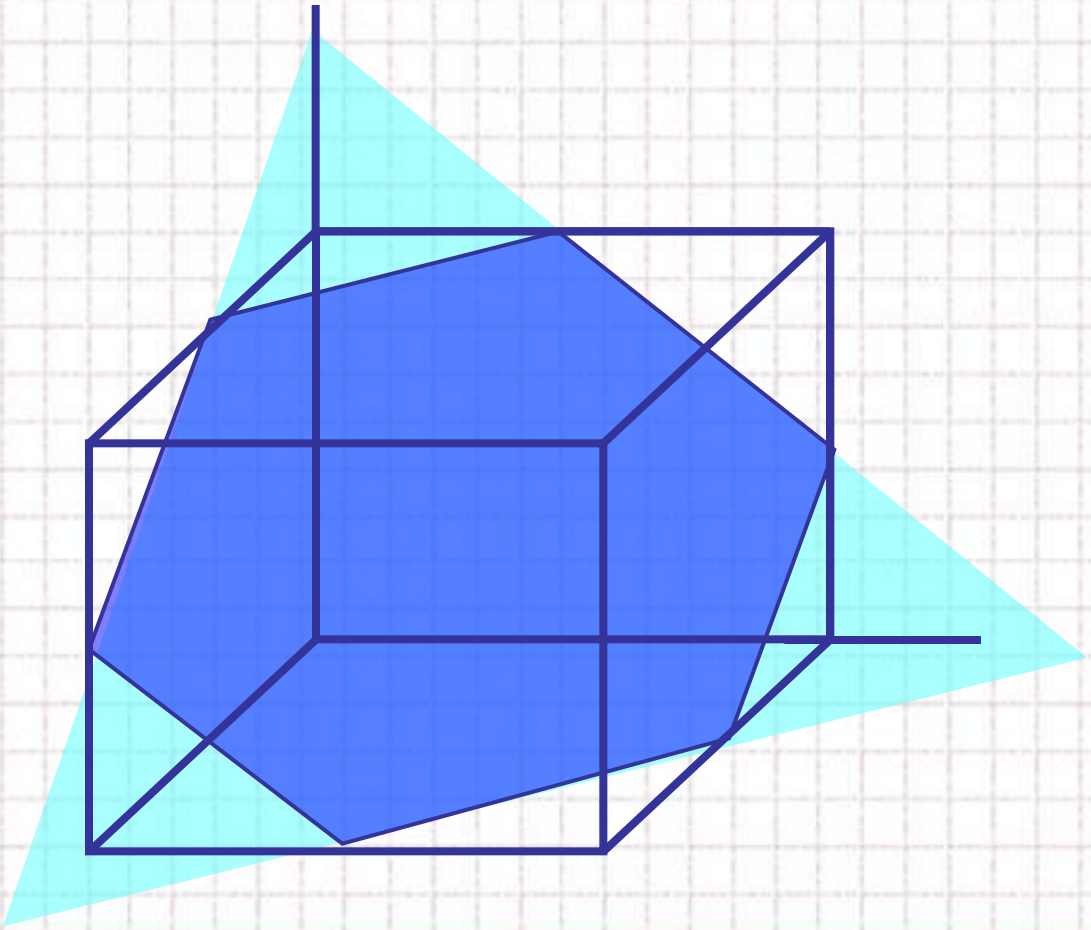

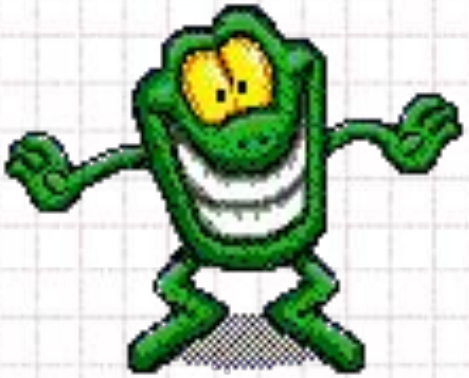

Многоугольник, полученный при пересечении многогранника и плоскости, называется сечением многогранника указанной плоскостью

Как научиться решать задачи?

Умение решать задачи – практическое искусство, подобное плаванию, или катанию на лыжах … : научиться этому можно лишь подражая избранным образцам и постоянно тренируясь..

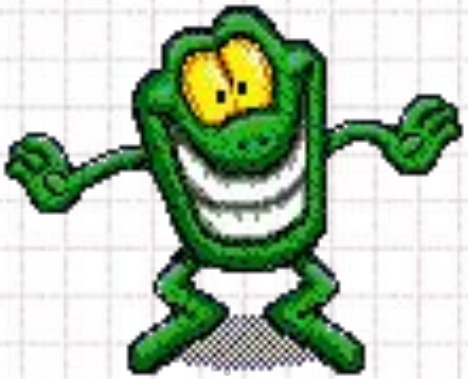

Д. Пойа

№1.

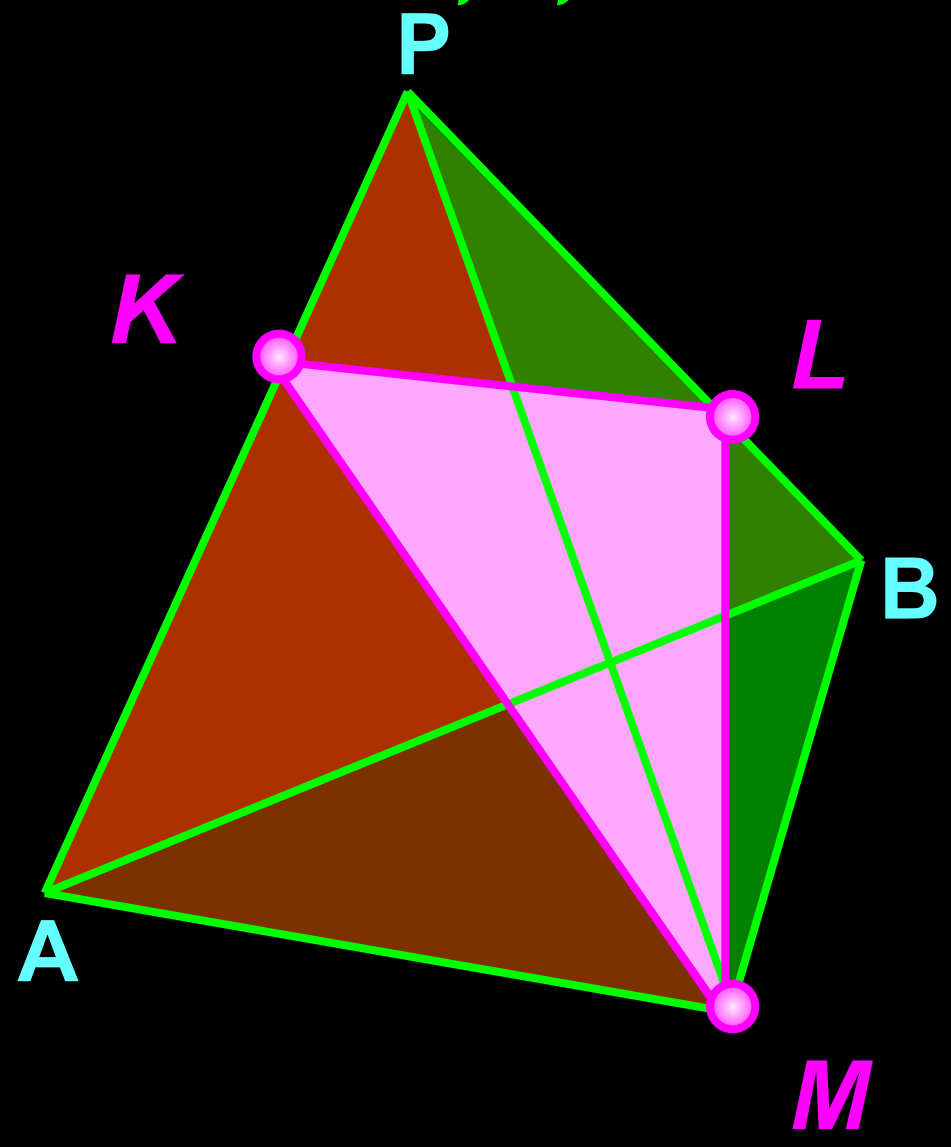

Построить сечение, определенное точками *K, L, M.*

1. Прямая КМ
2. Прямая ML
3. Прямая КL

КML –сечение

?

(аксиома 1)

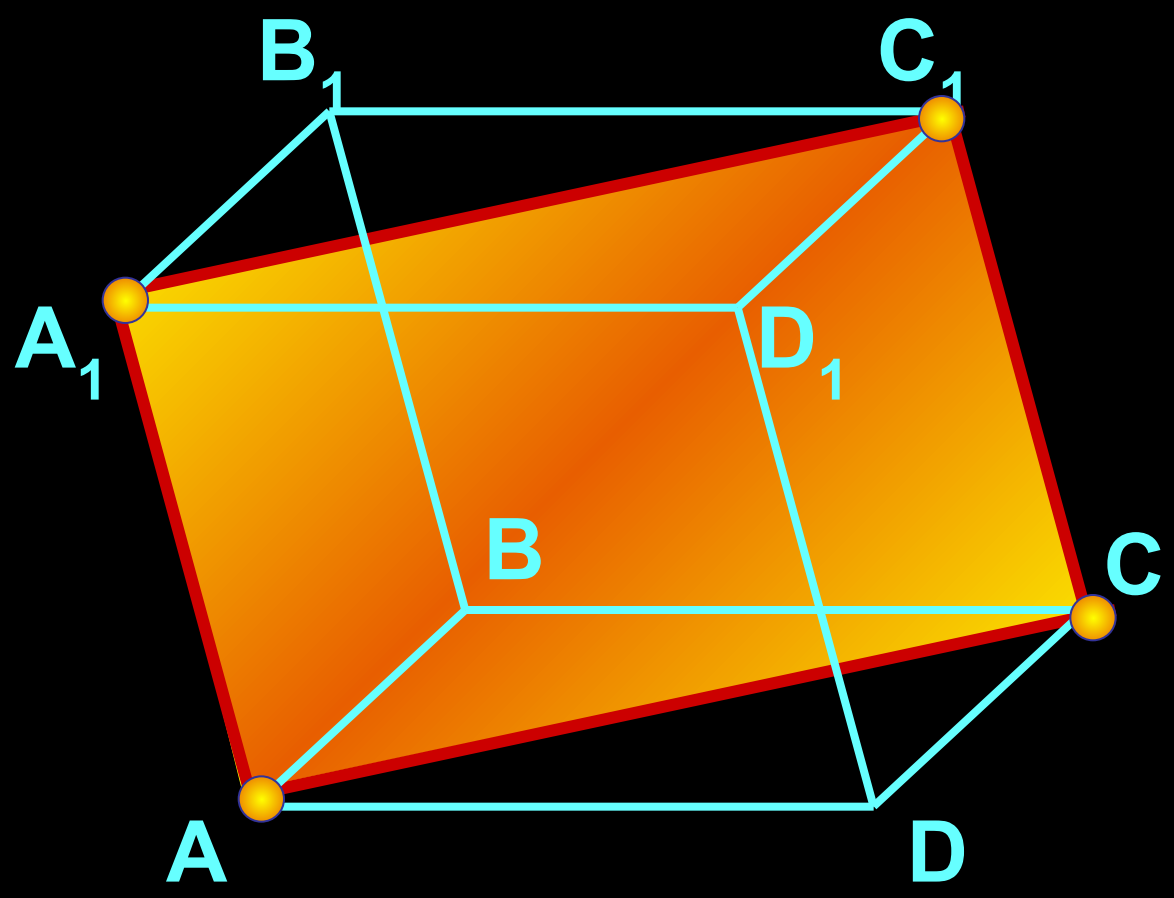

N2. Построить сечение, определяемое параллельными прямыми AA_1 и CC_1.

1. Прямая A_1C_1

2. Прямая AC

<u>AA_1C_1C - сечение</u>

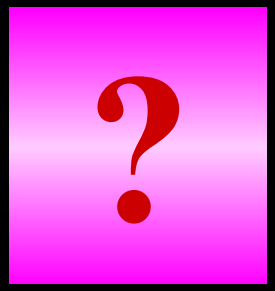

N3. Построить сечение, определяемое пересекающимися прямыми AC_1 и A_1C.

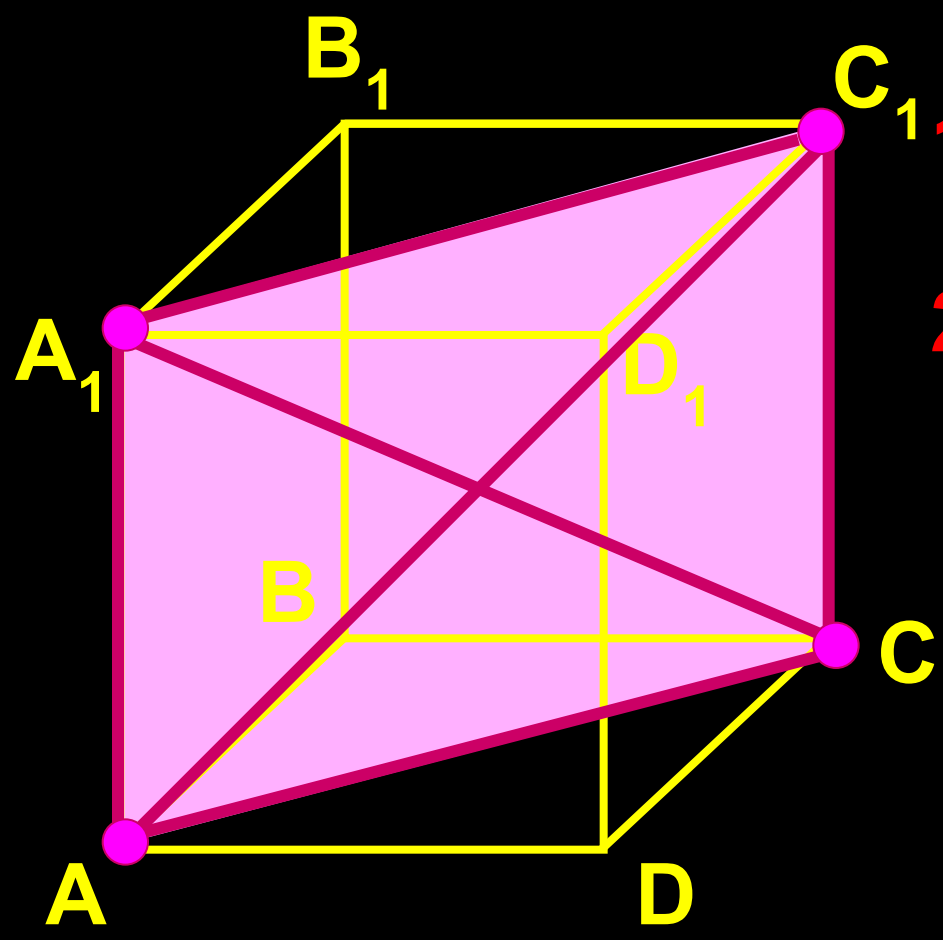

1. Прямые A_1C_1 и AC

2. Прямые AA_1 и CC_1

<u>AA_1C_1C - сечение</u>

?

(следствие 2)

N4. Построить сечение по прямой *BC* и точке *M*.

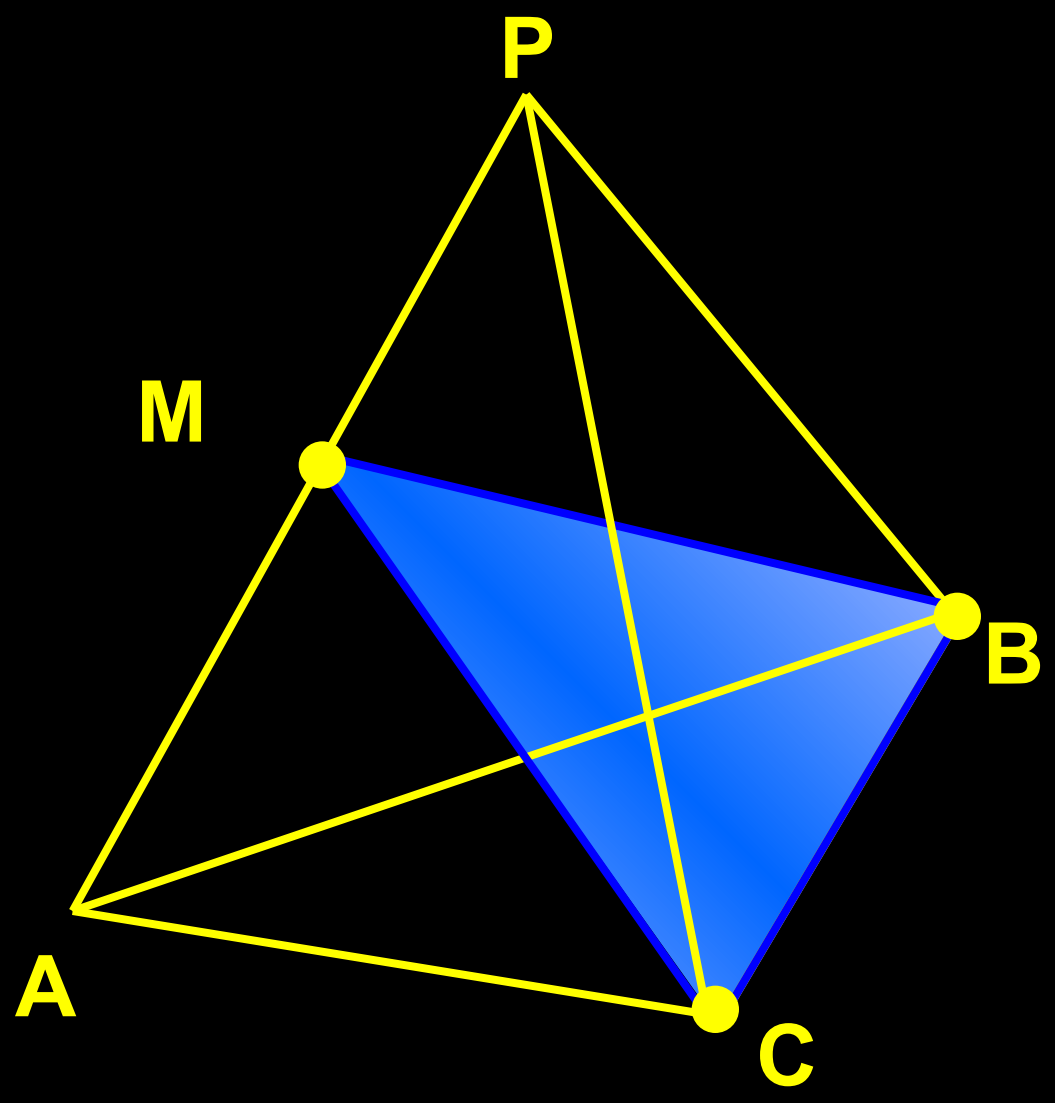

1. Прямая BC

2. Прямая CM

3. Прямая BM

<u>BCM - сечение</u>

?

(следствие 1)

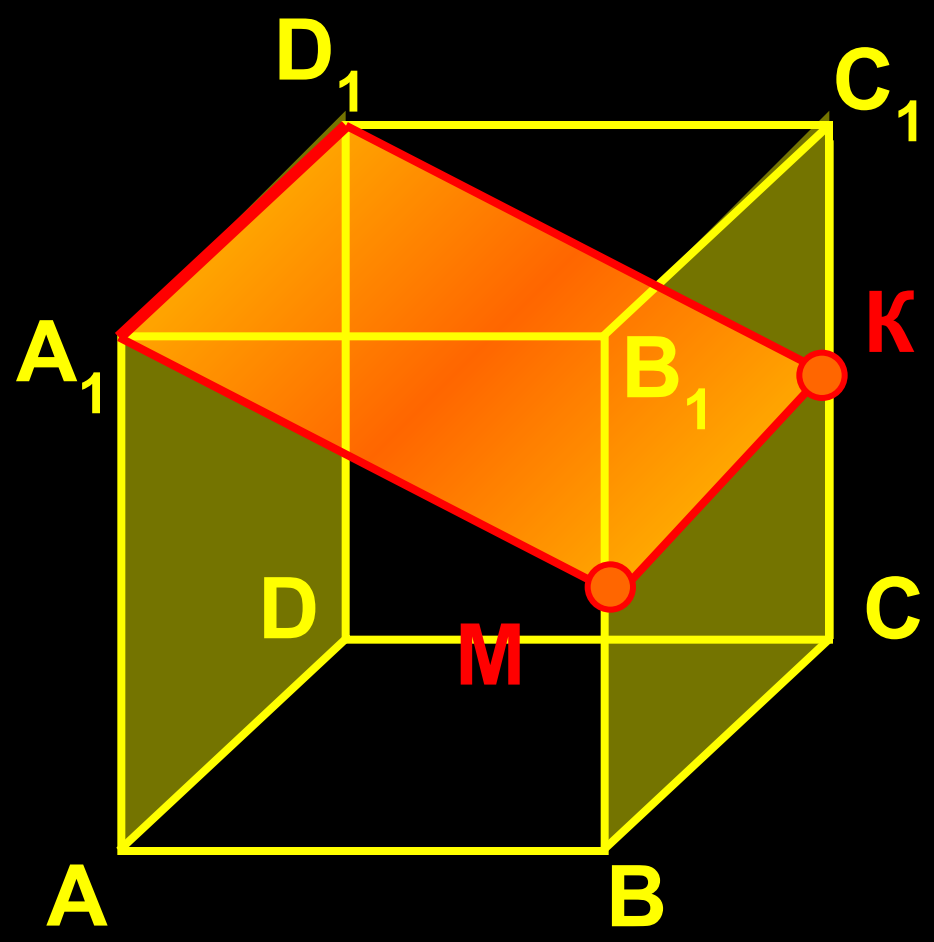

N5. Определите вид сечения куба *АВСДА$_1$В$_1$С$_1$Д$_1$* плоскостью, проходящей через ребро *А$_1$Д$_1$* и середину ребра *ВВ$_1$*.

1. Прямая A_1M
2. Прямая МК $\parallel A_1D_1$
3. Прямая D_1K

<u>A_1D_1KM - сечение</u>

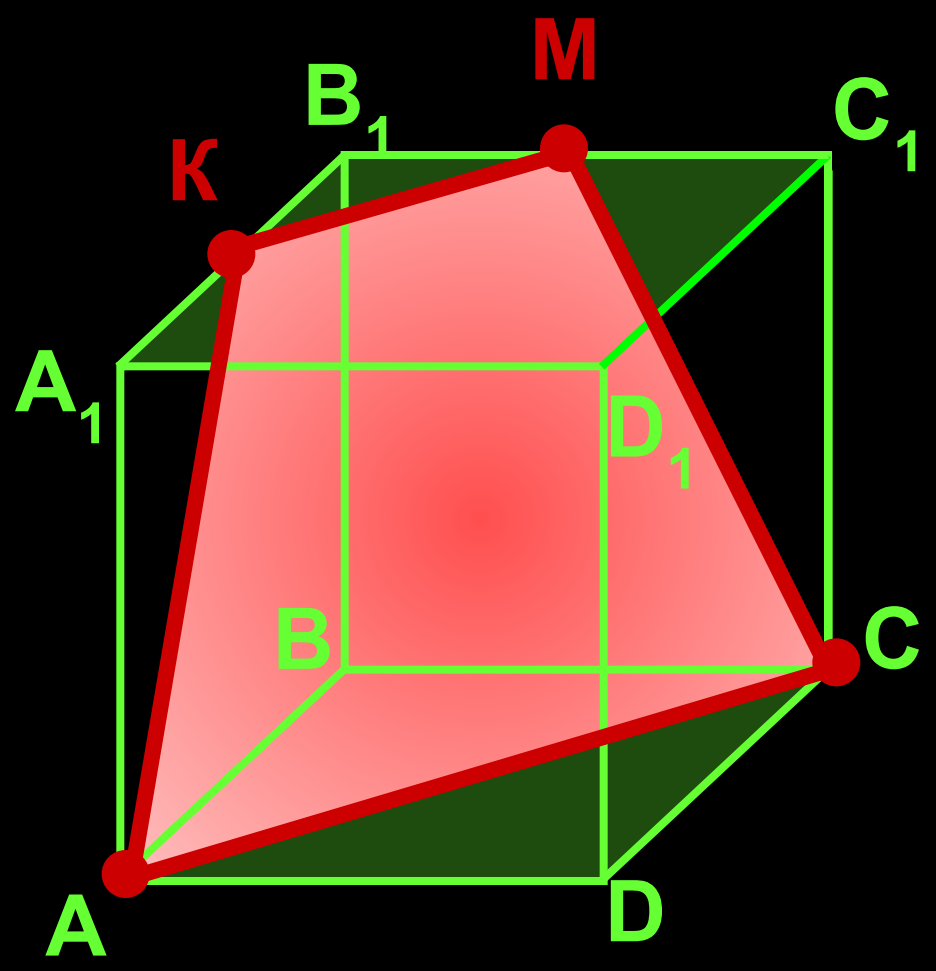

N6. Постройте сечение куба плоскостью, проходящей через точку М и прямую АС .

1. Прямая СМ

2. Прямая МК II АС

3. Прямая АК

АКМС - сечение

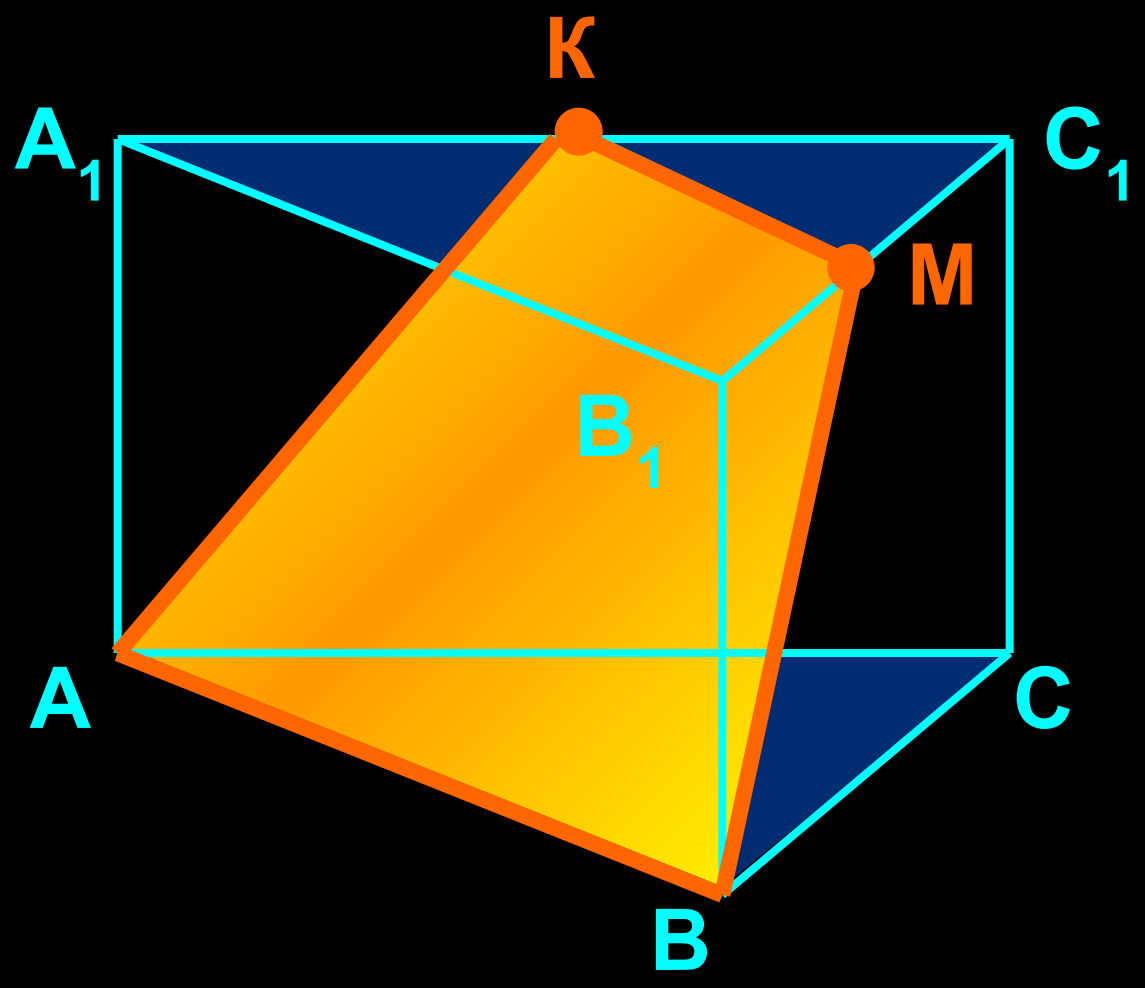

N7. Построить сечение правильной призмы плоскостью, проходящей через ребро *AB* и точку *M* середину ребра B_1C_1.

1. Прямая ВМ
2. Прямая МК параллельно АВ
3. Прямая АК

<u>АКМВ - сечение</u>

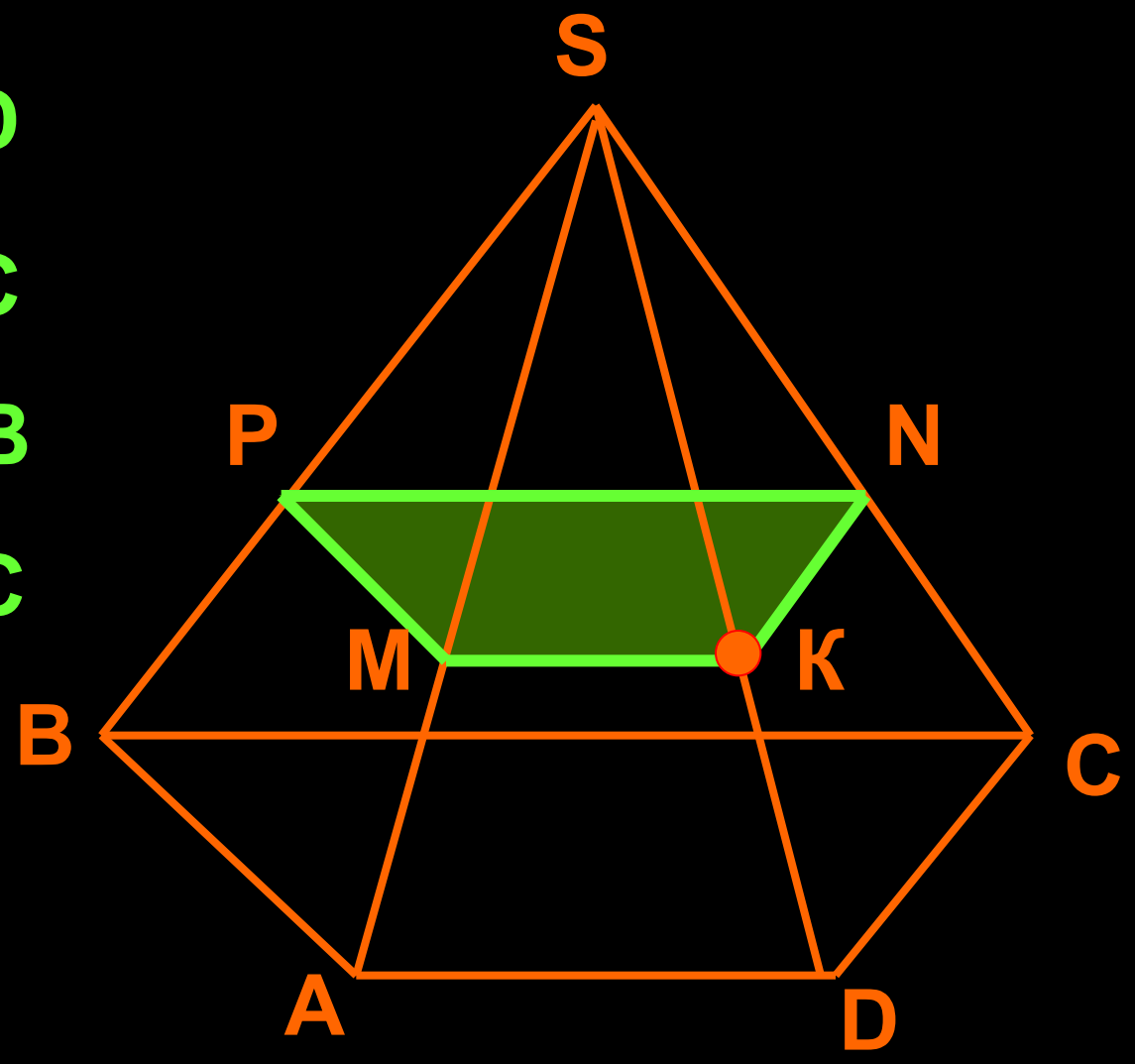

N8. Построить сечение пирамиды плоскостью, проходящей через точку *К* и параллельно плоскости основания пирамиды.

1. Прямая КМ II AD
2. Прямая КN II DC
3. Прямая МР II АВ
4. Прямая РN II ВС

<u>KMPN - сечение</u>

МЕТОД СЛЕДОВ

<u>Суть метода:</u> построение вспомогательной прямой, являющейся линией пересечения секущей плоскости с плоскостью грани фигуры.

Эту линию называют *следом* секущей плоскости.

Просмотр учебного видеофильма.

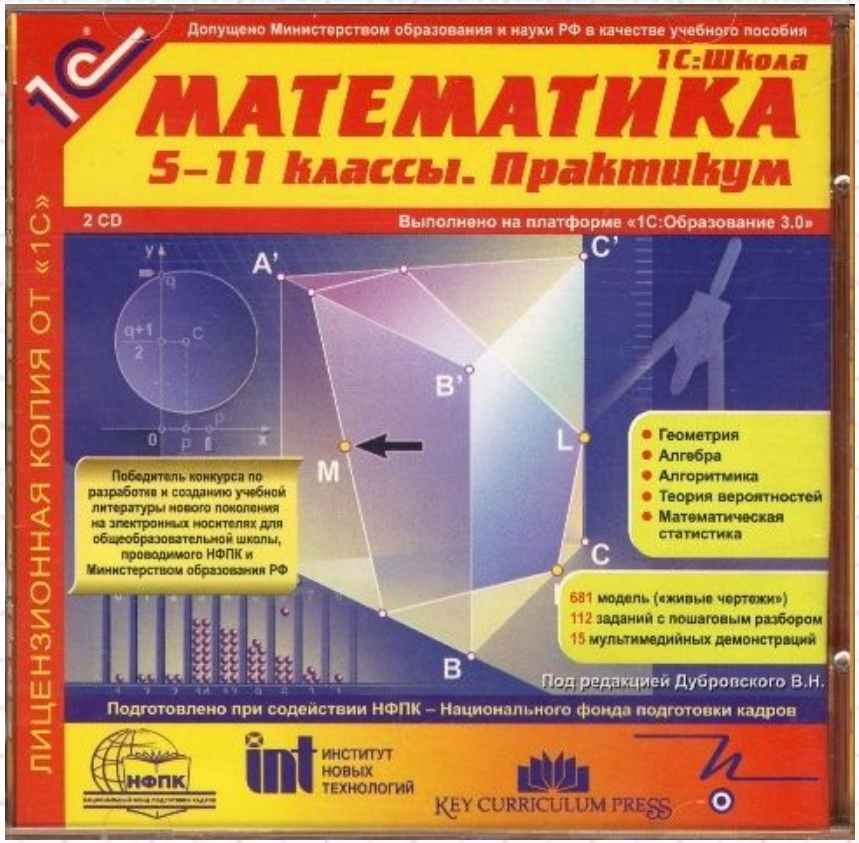

Постройте сечение куба, проходящее через точки Р, М, К.

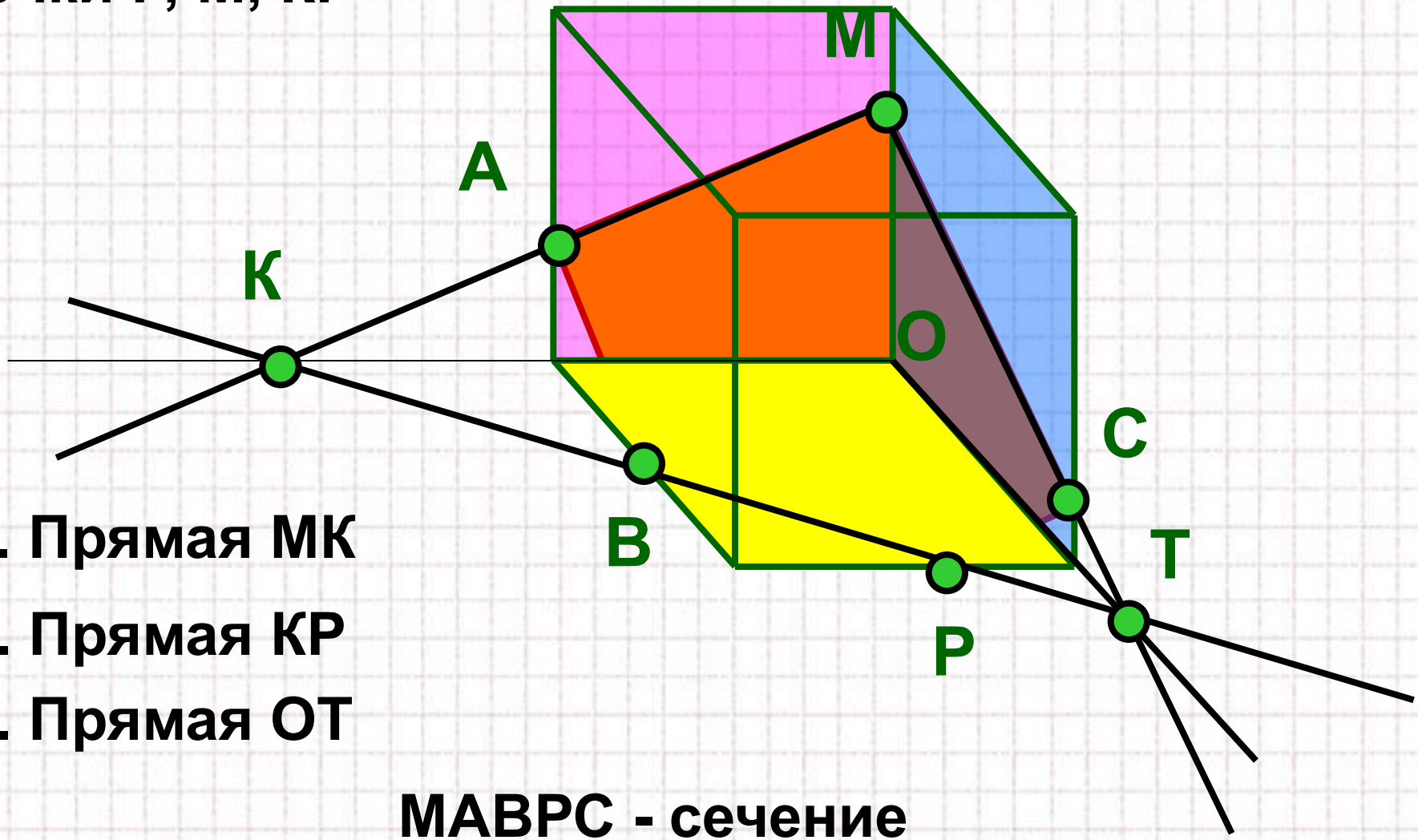

1. Прямая МК
2. Прямая КР
3. Прямая ОТ

<u>МАВРС - сечение</u>

Самостоятельная работа. (с последующей проверкой)

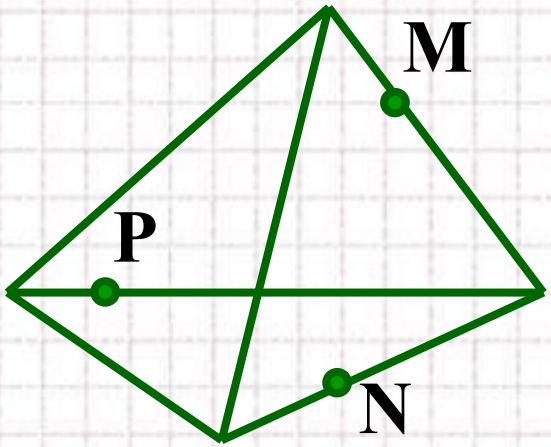

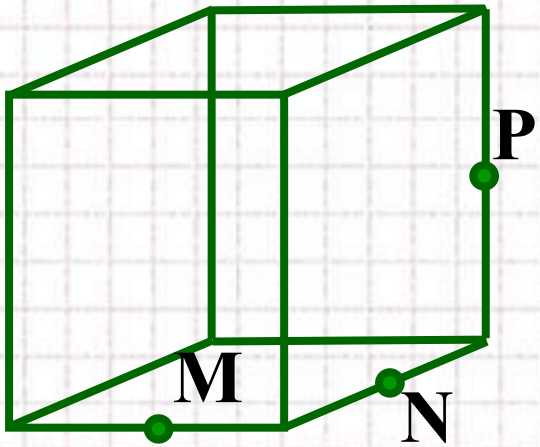

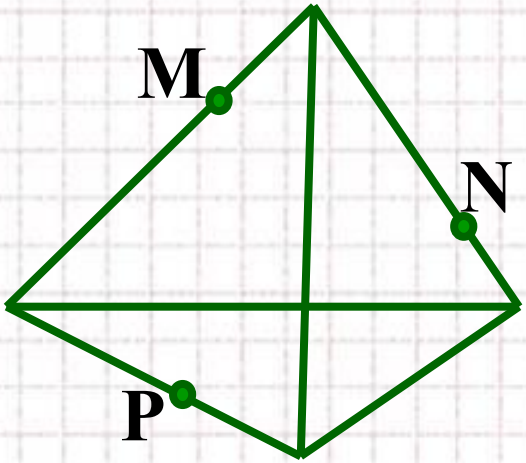

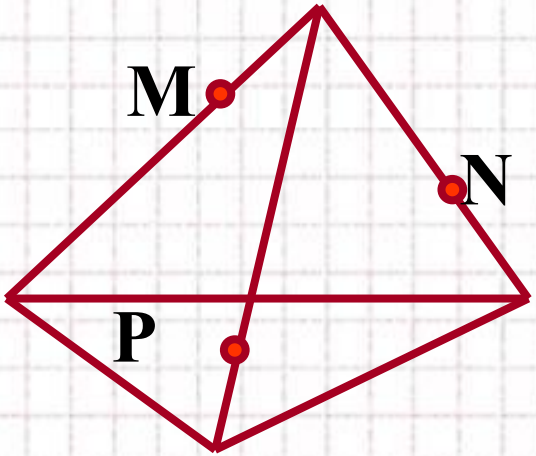

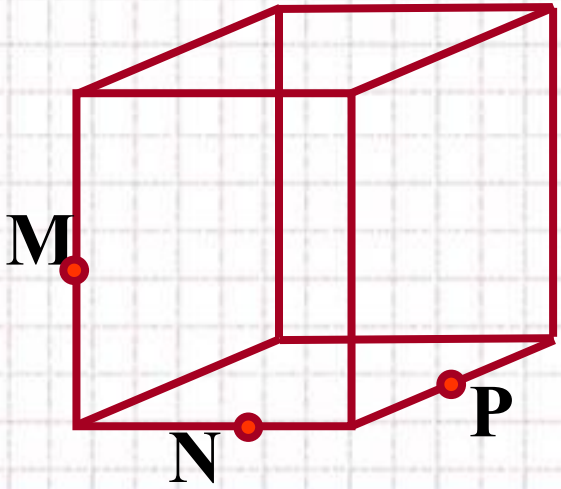

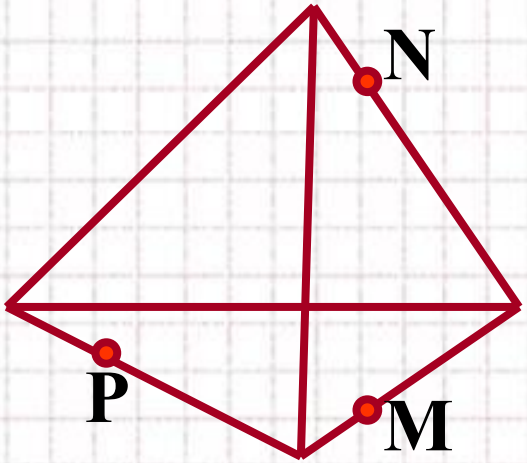

Решения варианта 1.

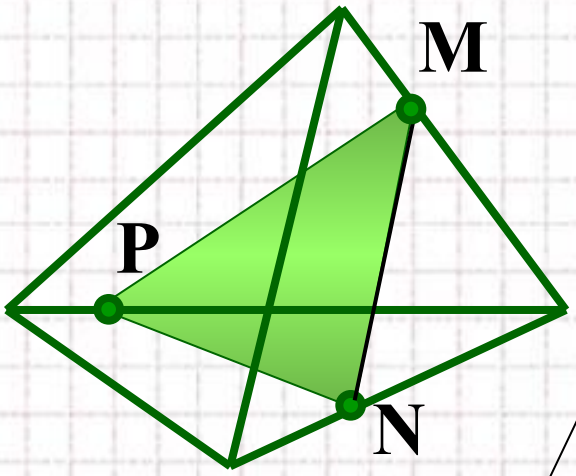

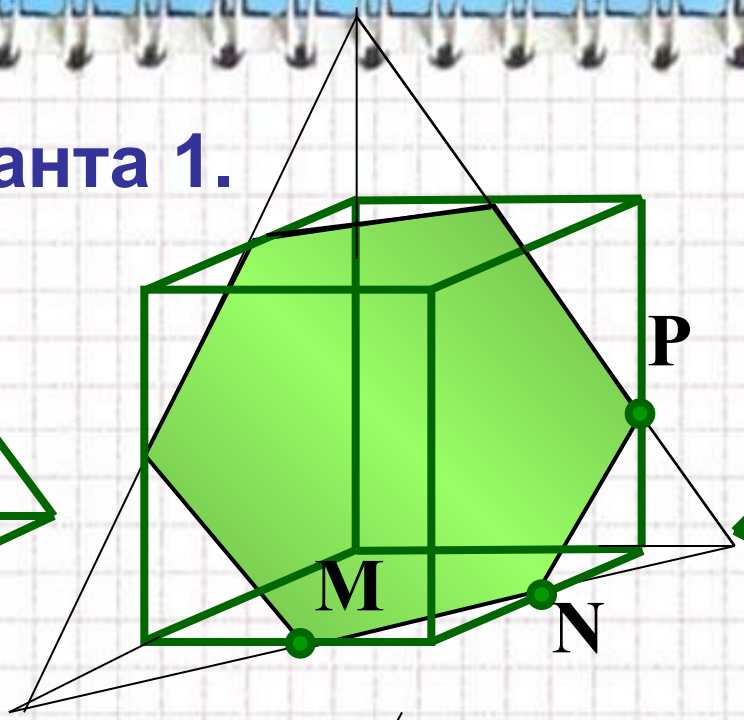

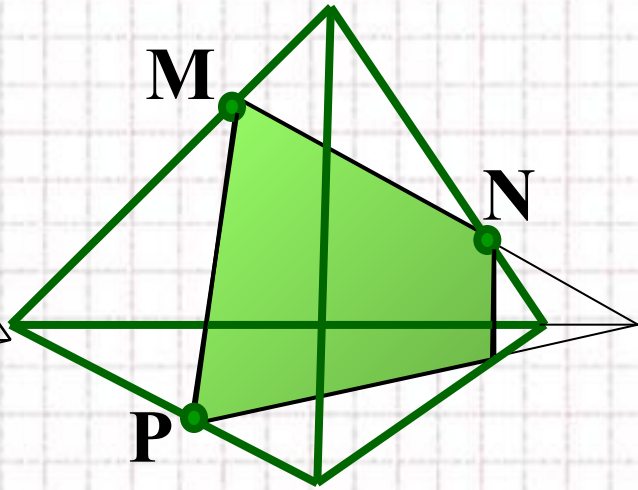

Решения варианта 2.

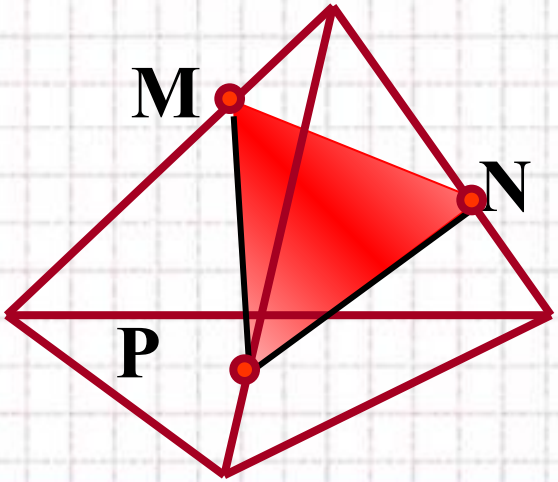

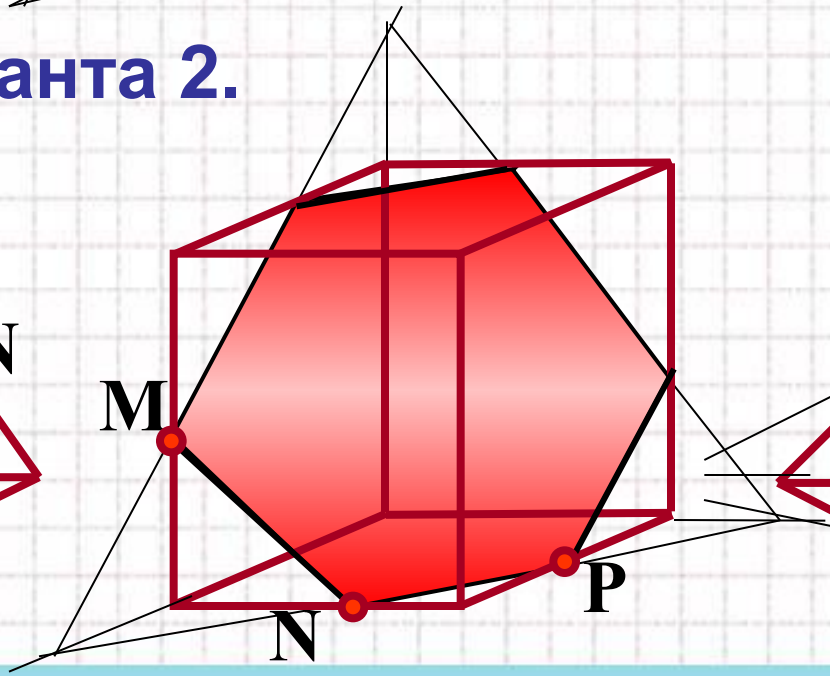

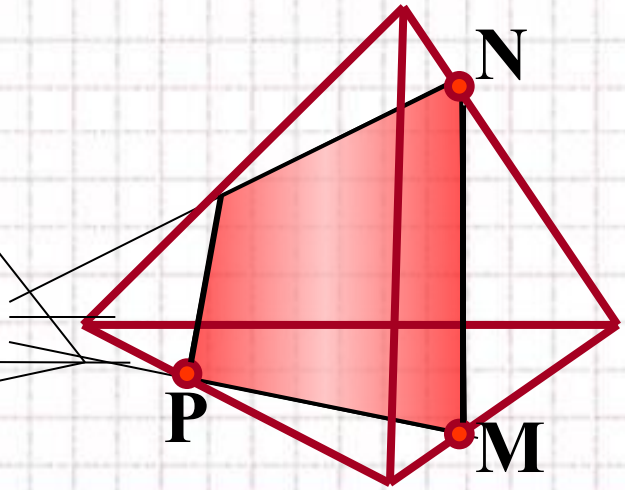

Творческое домашнее задание

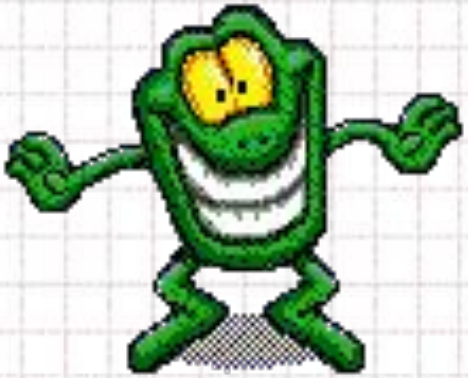

Составить две задачи на построение сечений многогранников с использованием полученных знаний.

Если вы хотите научиться плавать, то смело входите в воду, а если хотите научиться решать задачи, то решайте их

(Д. Пойа)

СПАСИБО ЗА УРОК !

ЛИТЕРАТУРА

1. Электронное издание **«1С: Школа. Математика, 5-11 кл. Практикум»**
2. Электронное издание «**Решебник по геометрии. Пособие для абитуриентов**. Полный курс за 7-11 классы»
3. Атанасян Л.С. и др. **Геометрия.** Учебник для 10-11 классов общеобразовательных учреждений

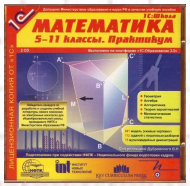

Изображение с сайта: http://www.cdvseti.ru/id3700.html

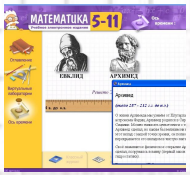

Портреты математиков взяты с диска "Математика 5-11".

Изображение с сайта: http://www.thg.ru/education/20050714/images/arhimed_cut.jpg

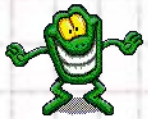

Анимация с сайта: http://badbad-girl.narod.ru/zelenie.html