Повторение и закрепление изученного материала о величинах

МБОУ «Средняя общеобразовательная школа №2» г. Сосногорска
1 «А» класс
Учитель: А.В. Исаева

Ребята, а вы знаете кто это?

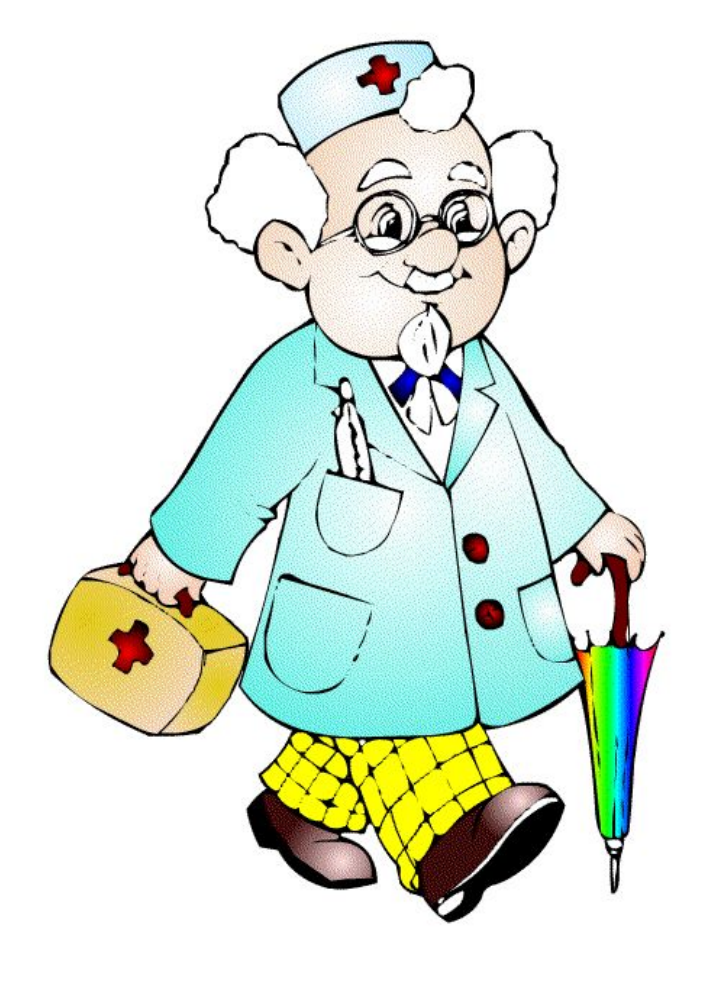

Всех на свете он добрей,
Лечит он больных зверей,
И однажды бегемота
Вытащил он из болота.
Он известен, знаменит
Это доктор Айболит!

Лови!

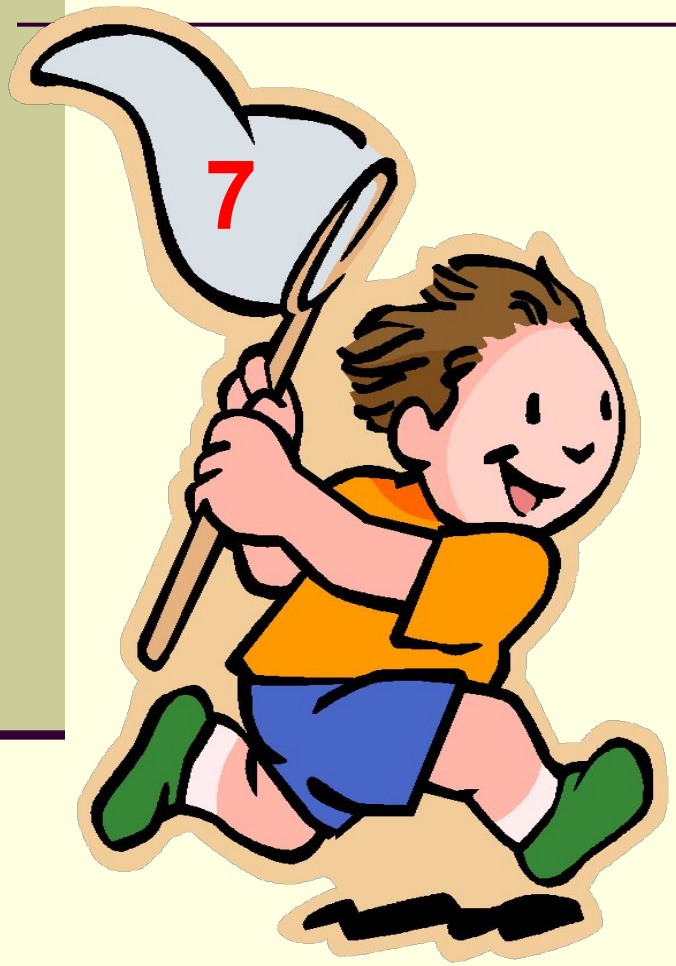

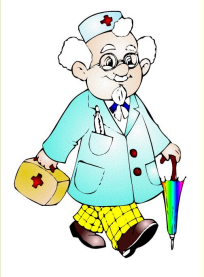

12 - 3	9
11 - 4	
16 - 8	8
13 - 6	
14 - 7	
15 - 7	
10 - 3	8
15 - 8	
16 - 9	
15 - 6	
11 - 6	9
12 - 5	5

Кому из зверюшек нужна помощь?

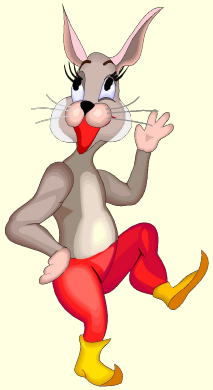

10 + 4= 14

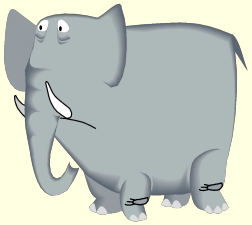

13 – 6= 7

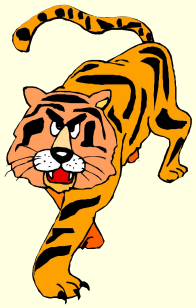

11 – 2= 9

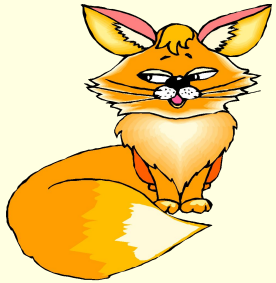

9 + 7= 16

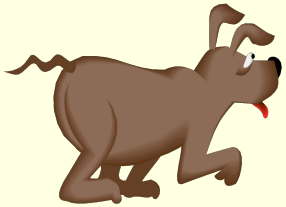

4 + 8 = 12

15 - 7= 8

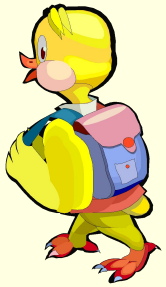

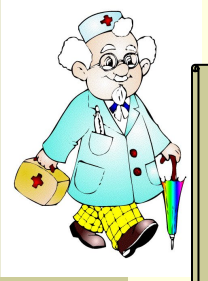

Найди пропущенное число

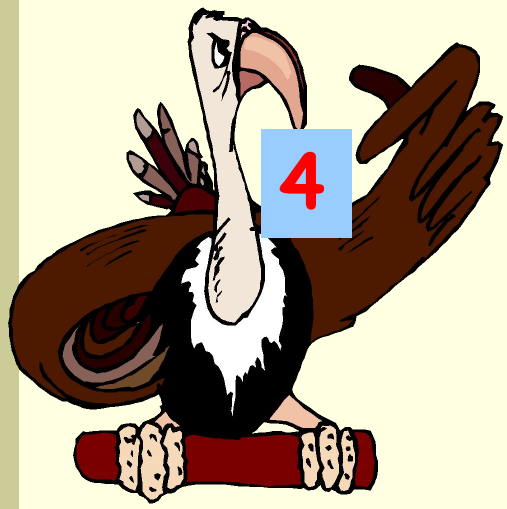

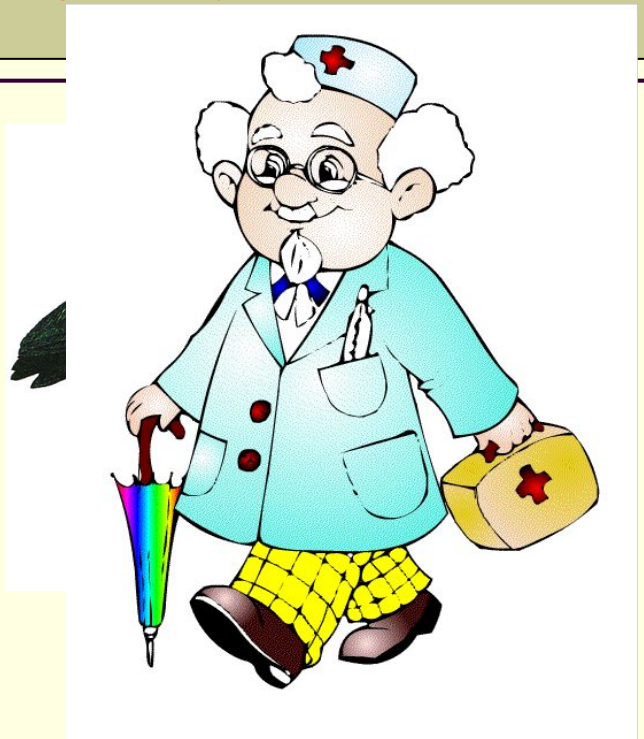

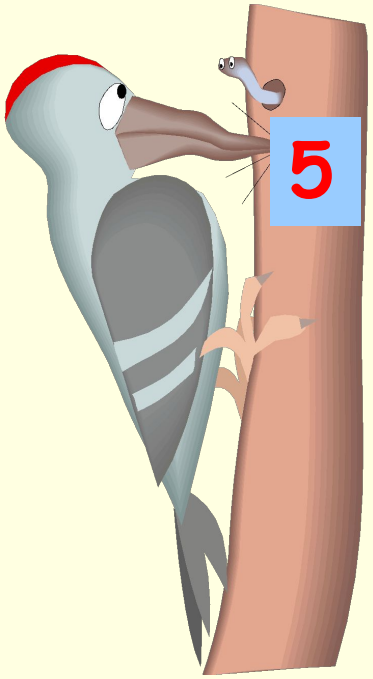

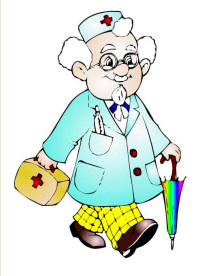

	-6		+7		-6		+5		-4	
8	→	2	→	9	→	3	→	8	→	4

Сколько спряталось треугольников?

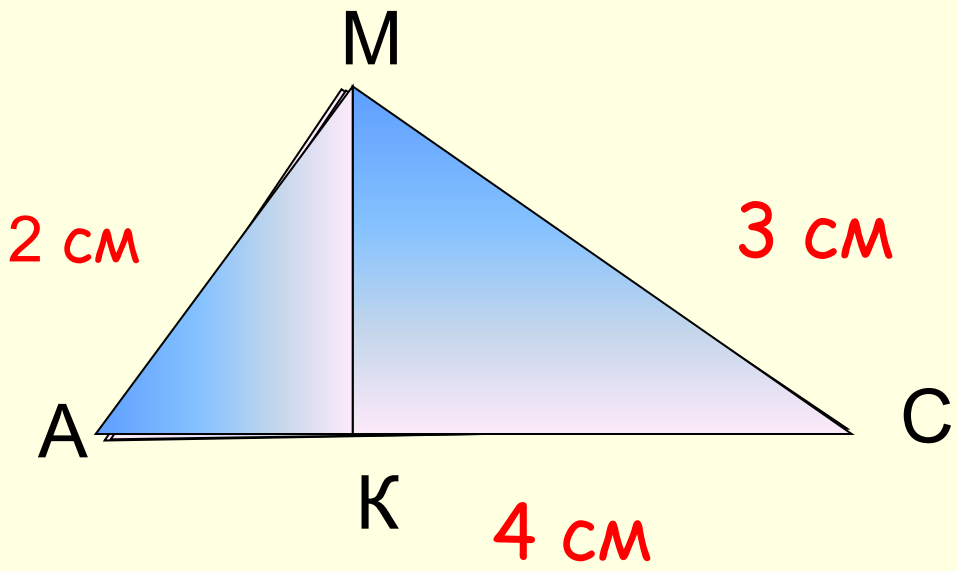

2 см + 3 см + 4 см = 9 см

Молодцы!

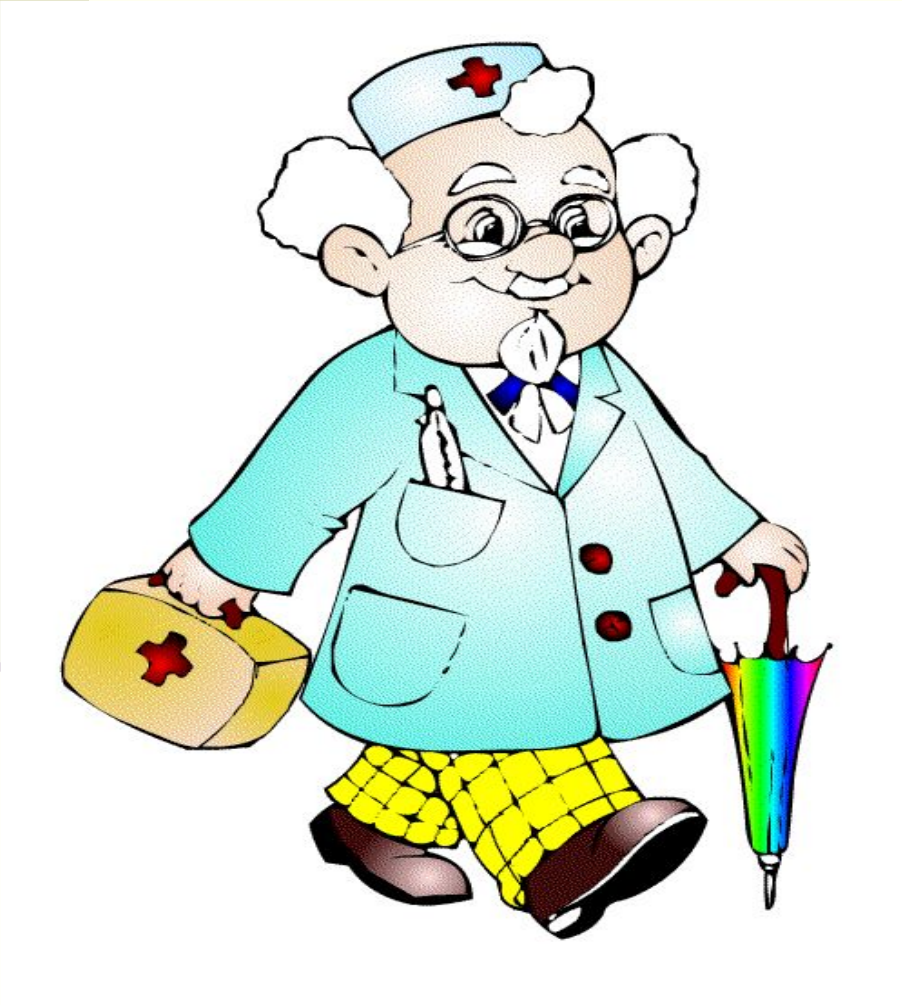

Теперь можно переходить к следующему заданию!

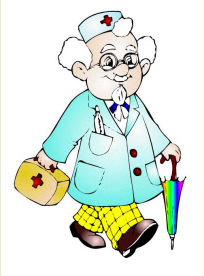

Как сколько весят арбузы?

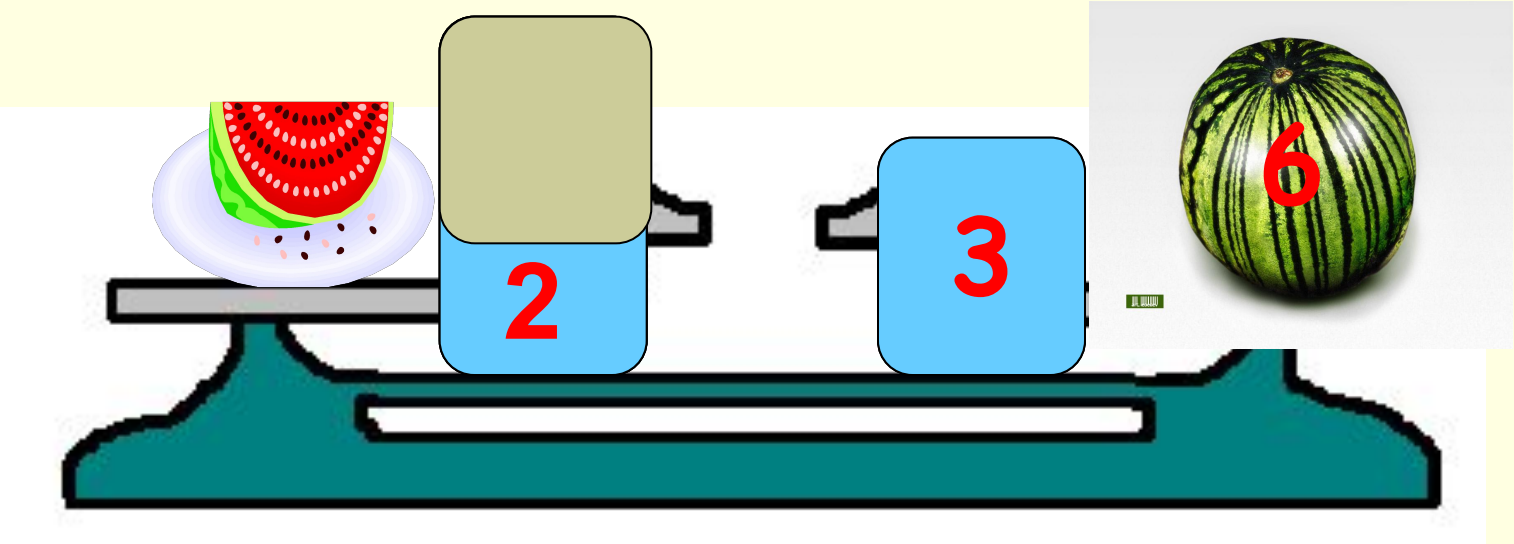

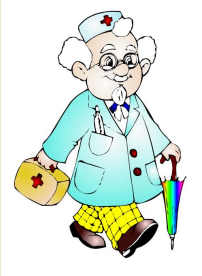

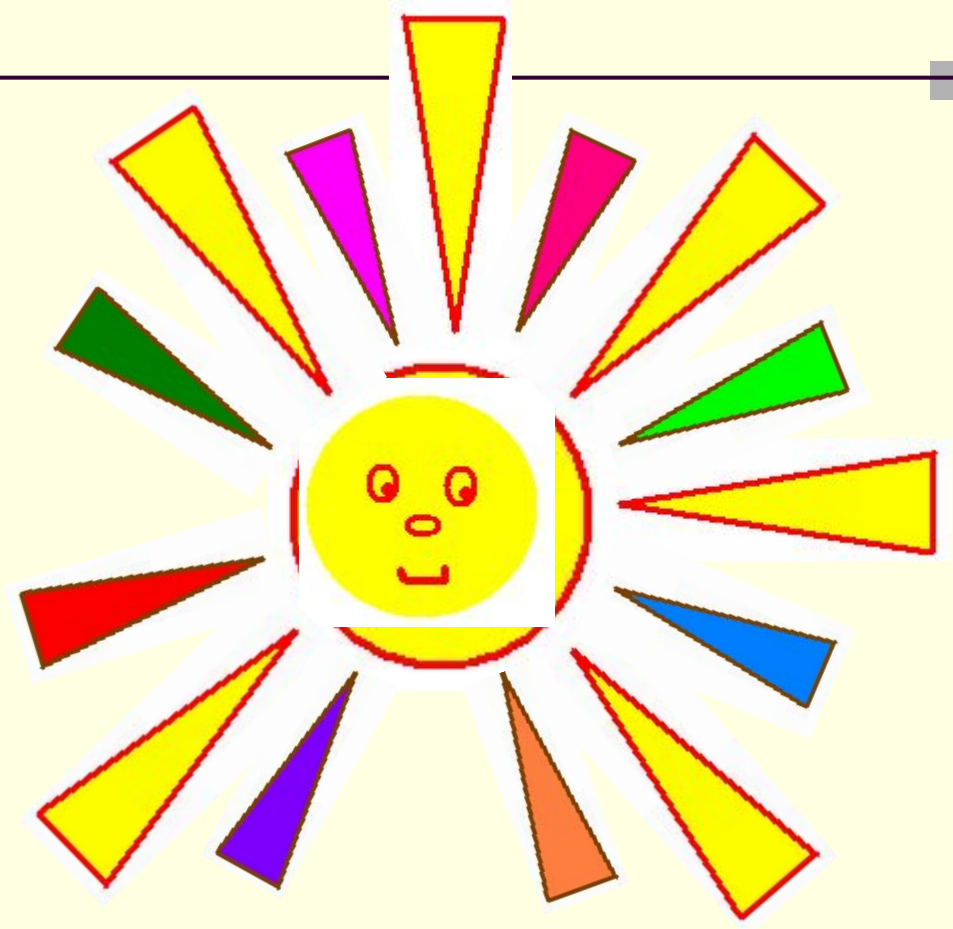

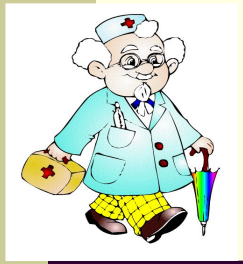

Берегим зрение

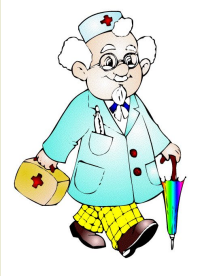

ВЕЛИЧИНА

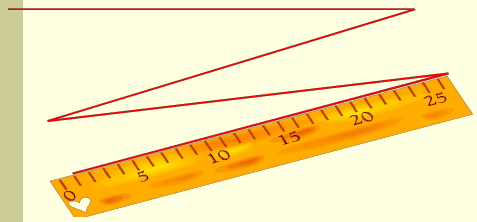

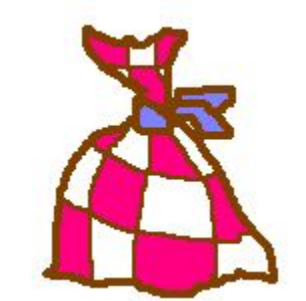

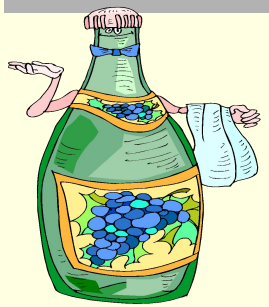

длина

масса

объем

см дм

кг

л

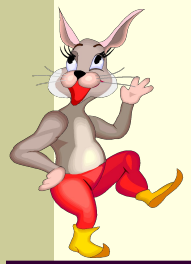

Найди величины:

Запах

Цвет

Масса

Аппетит

Величины

Температура

Время

Объём

Конфета

Форма

Длина

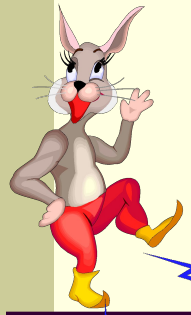

Время

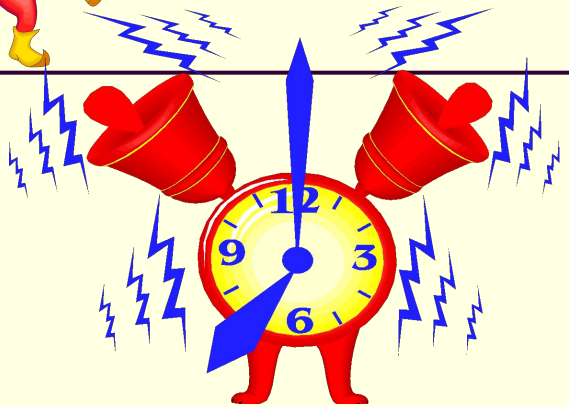

Температура

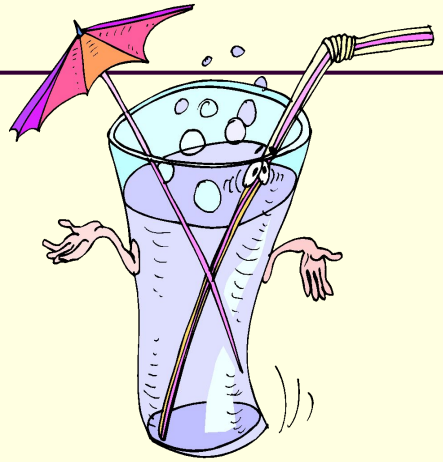

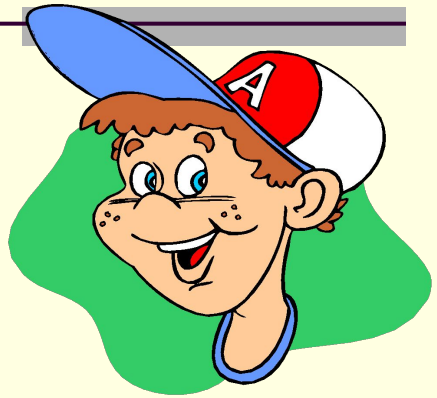

Будьте здоровы!

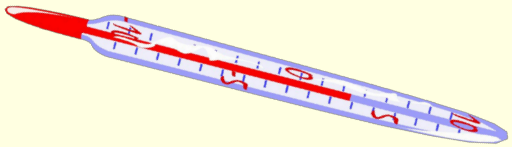

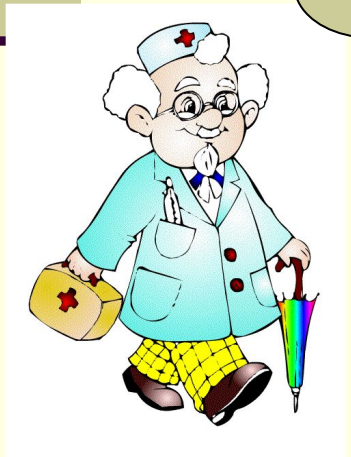

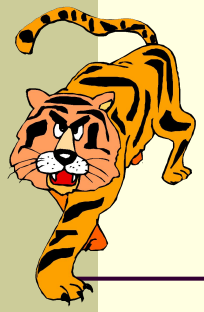

Сравните величины:

18 см > 1 дм 6 см

6 кг 6 дм

5 см < 5 дм

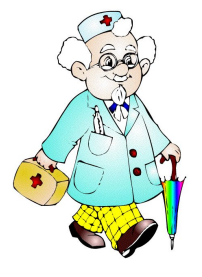

Молодцы!

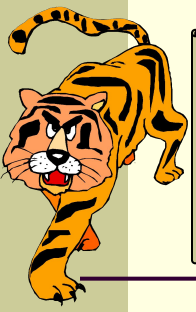

Сравните величины:

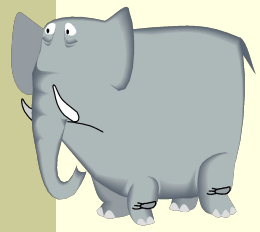

Учебник, с.37, №5

самостоятельно

ПРОВЕРЯЙ!

16см=1дм6см **16кг>6кг**

3л 3кг **3см<3дм**

Реши задачу

Учебник, с.36, №4

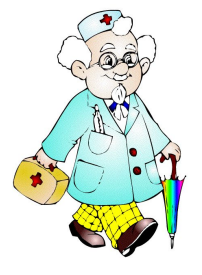

Молодцы!

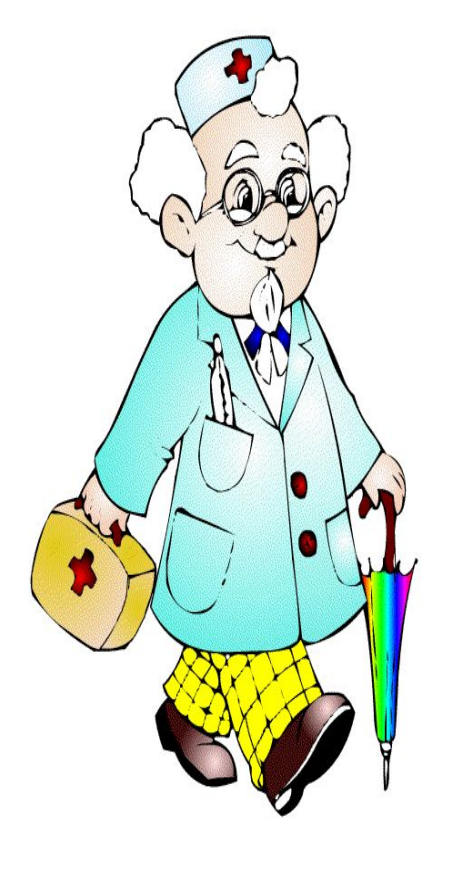

Физминутка

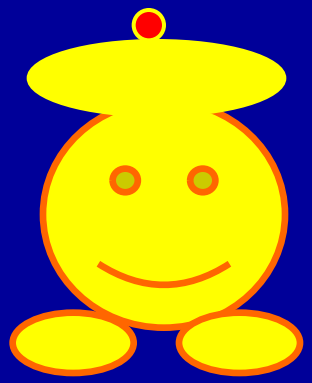

А вот и я!

Берегите зрение!

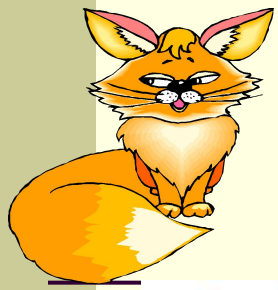

Подумай и скажи!

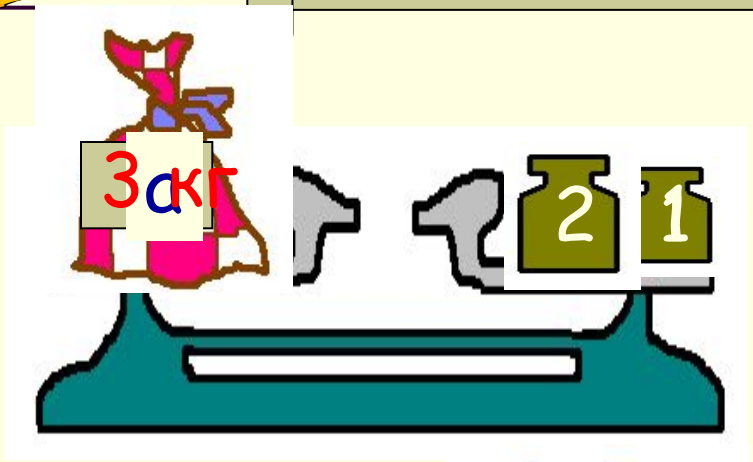

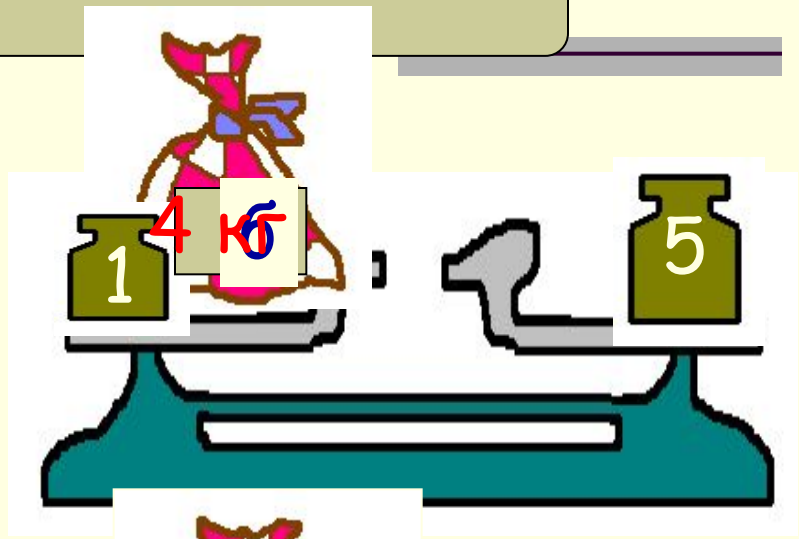

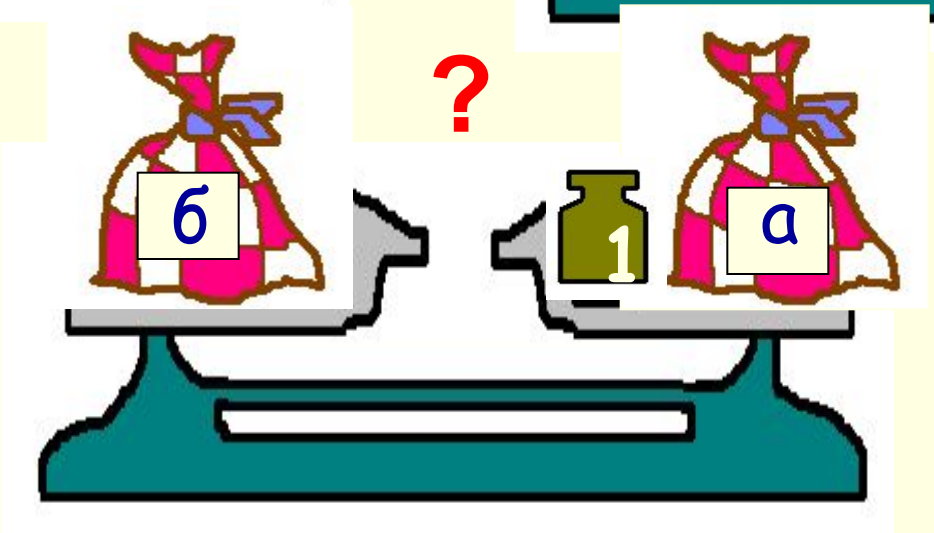

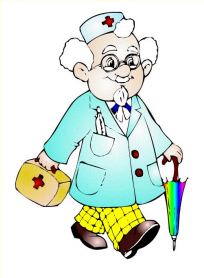

?

Составить задачу и решить.

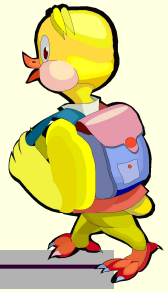

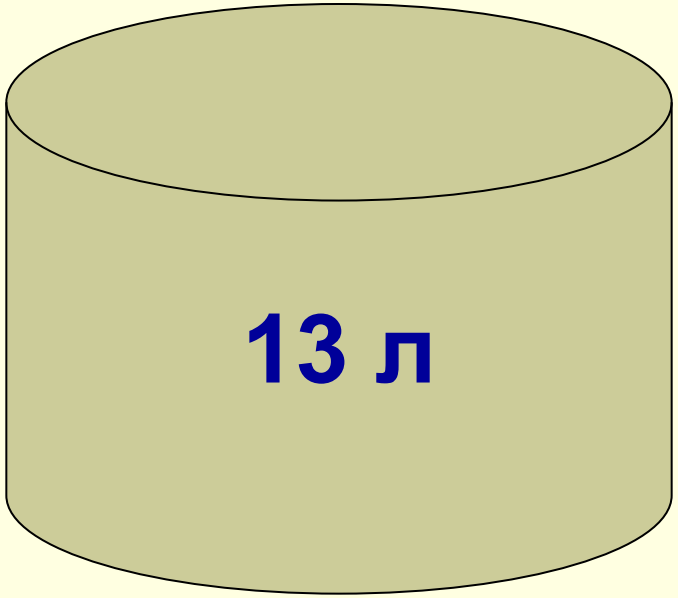

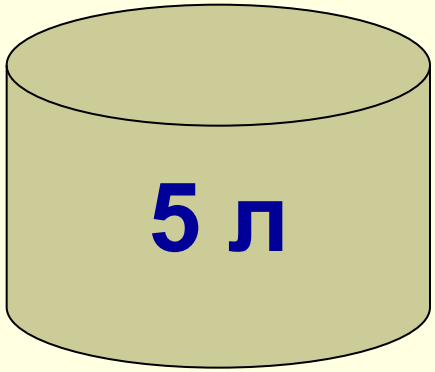

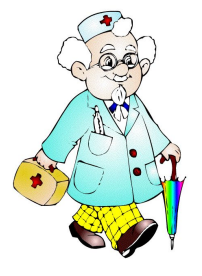

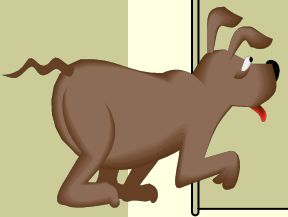

Кто моложе? Кто старше?

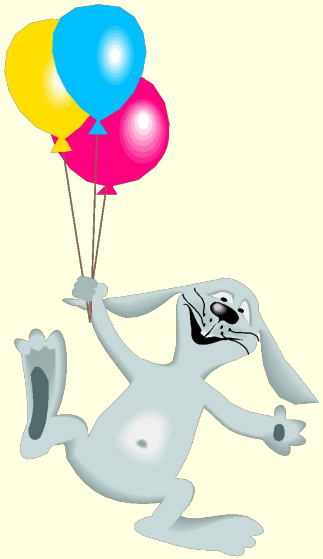

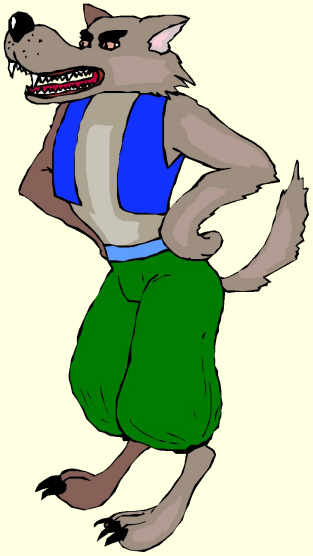

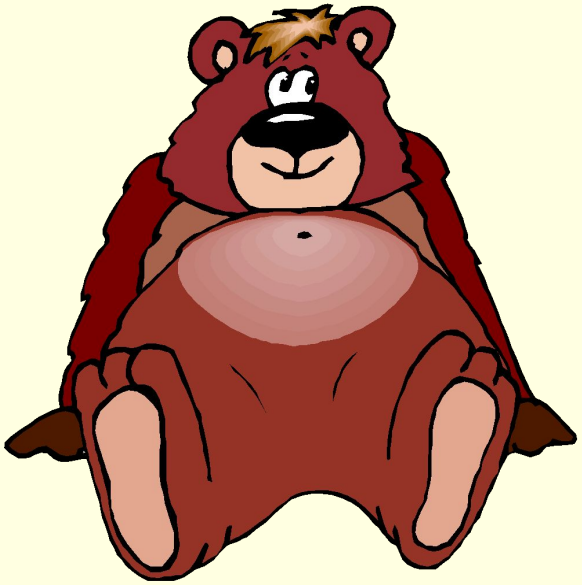

Молодцы!

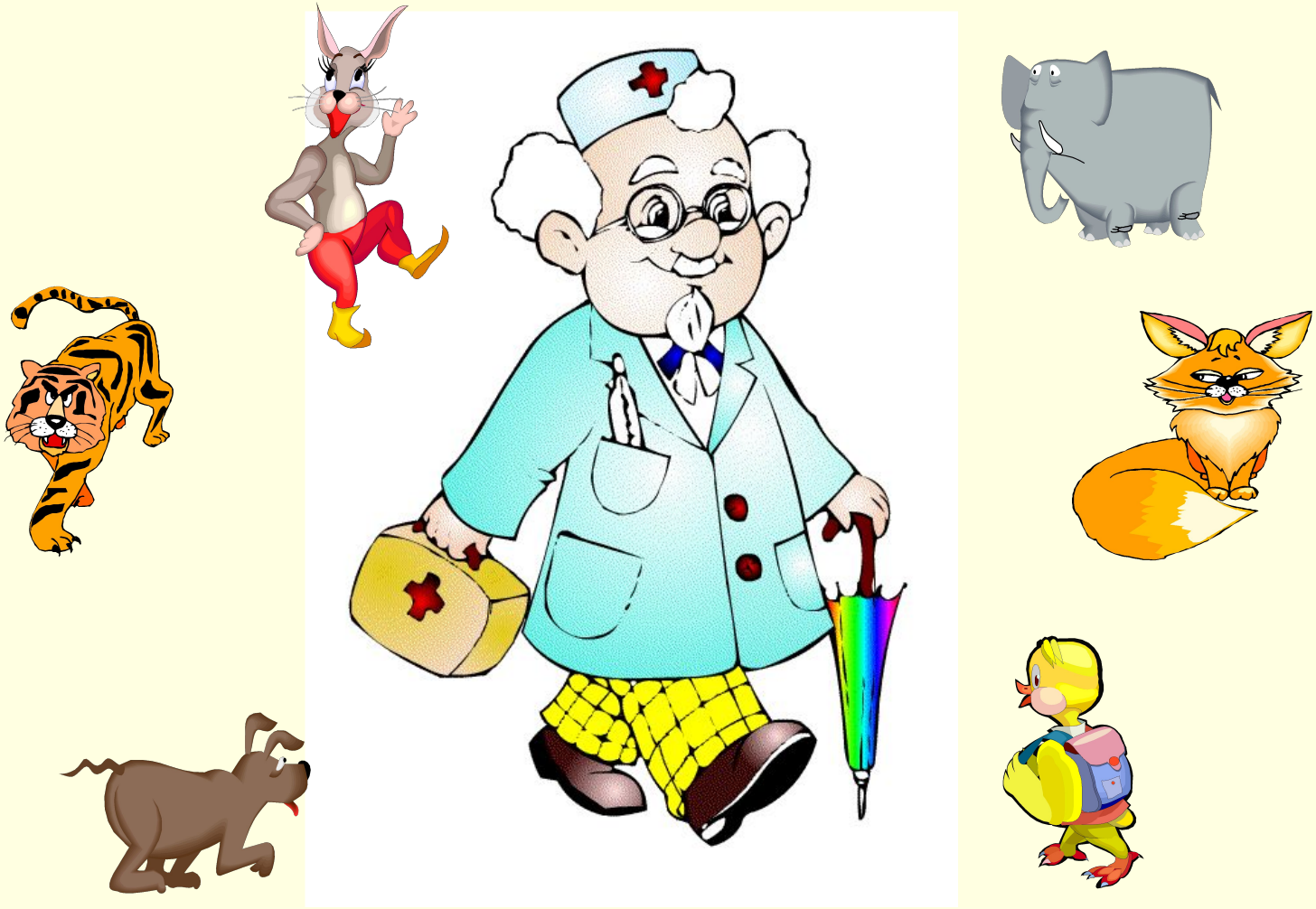

ИТОГ УРОКА

Чем занимались?

Что повторили?

Что узнали нового?