«Математики тропинки одолеем без запинки»

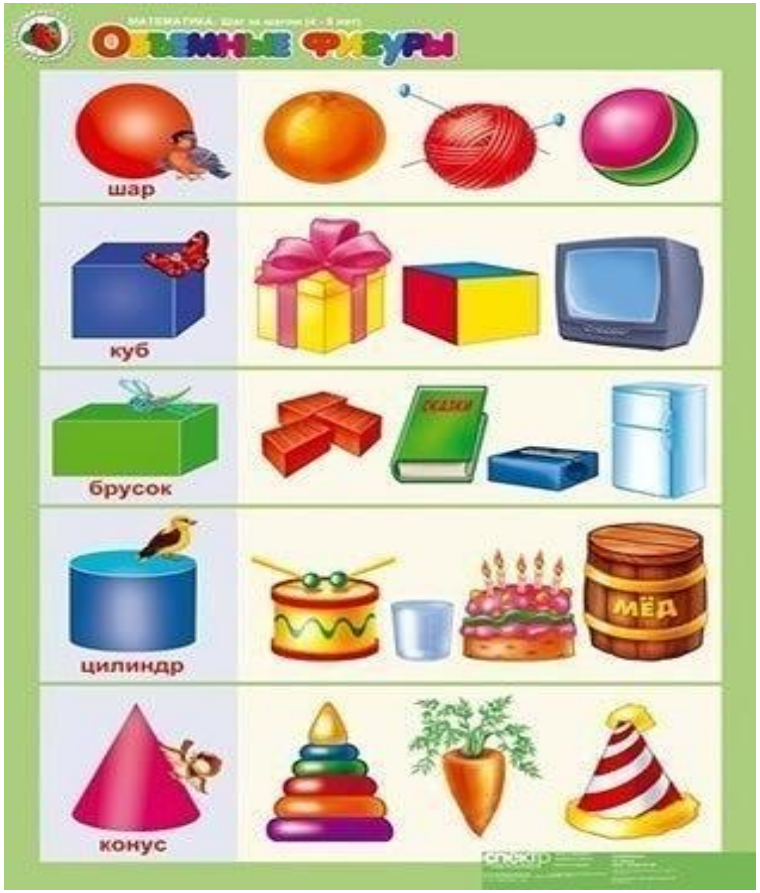

© Фокина Лидия Петровна

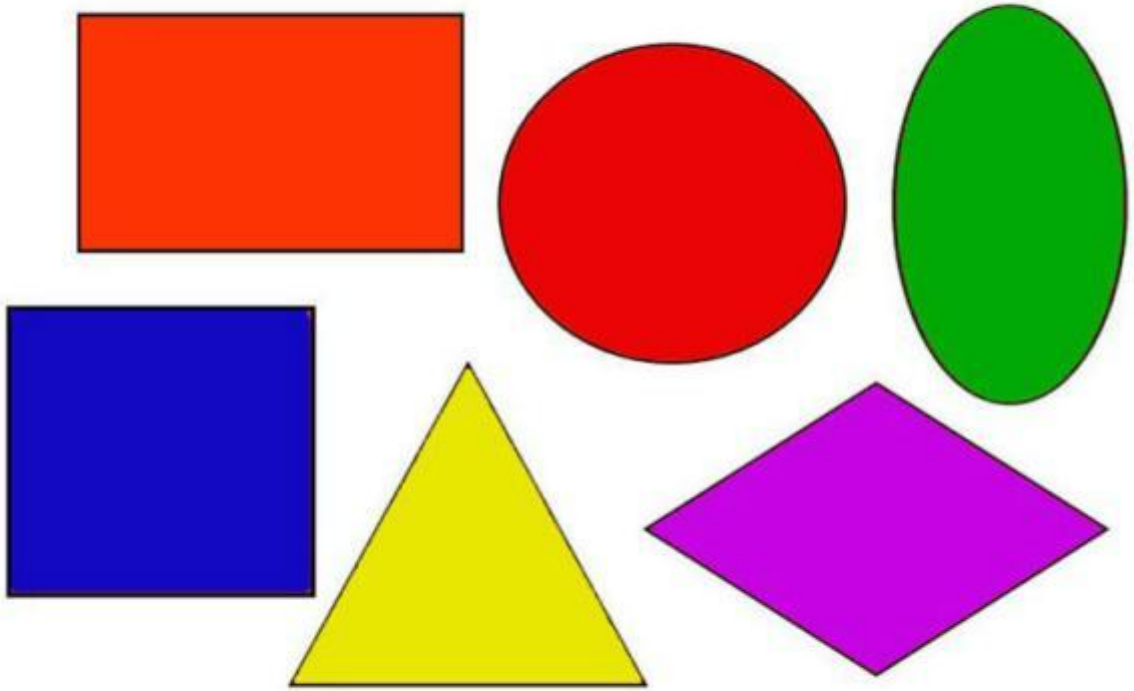

© Фомина Людмила Петровна

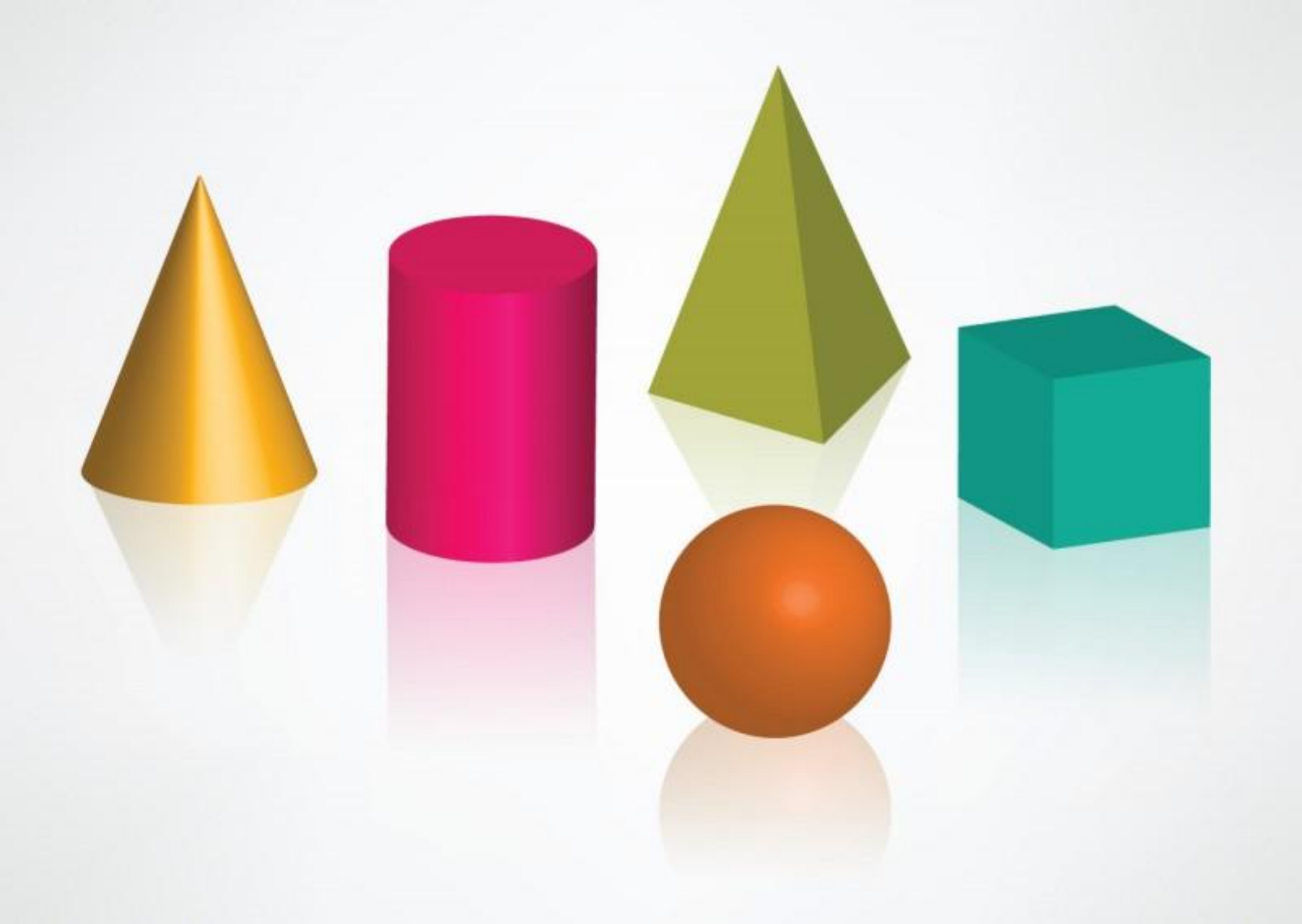

© Фоткина Людмила Петровна

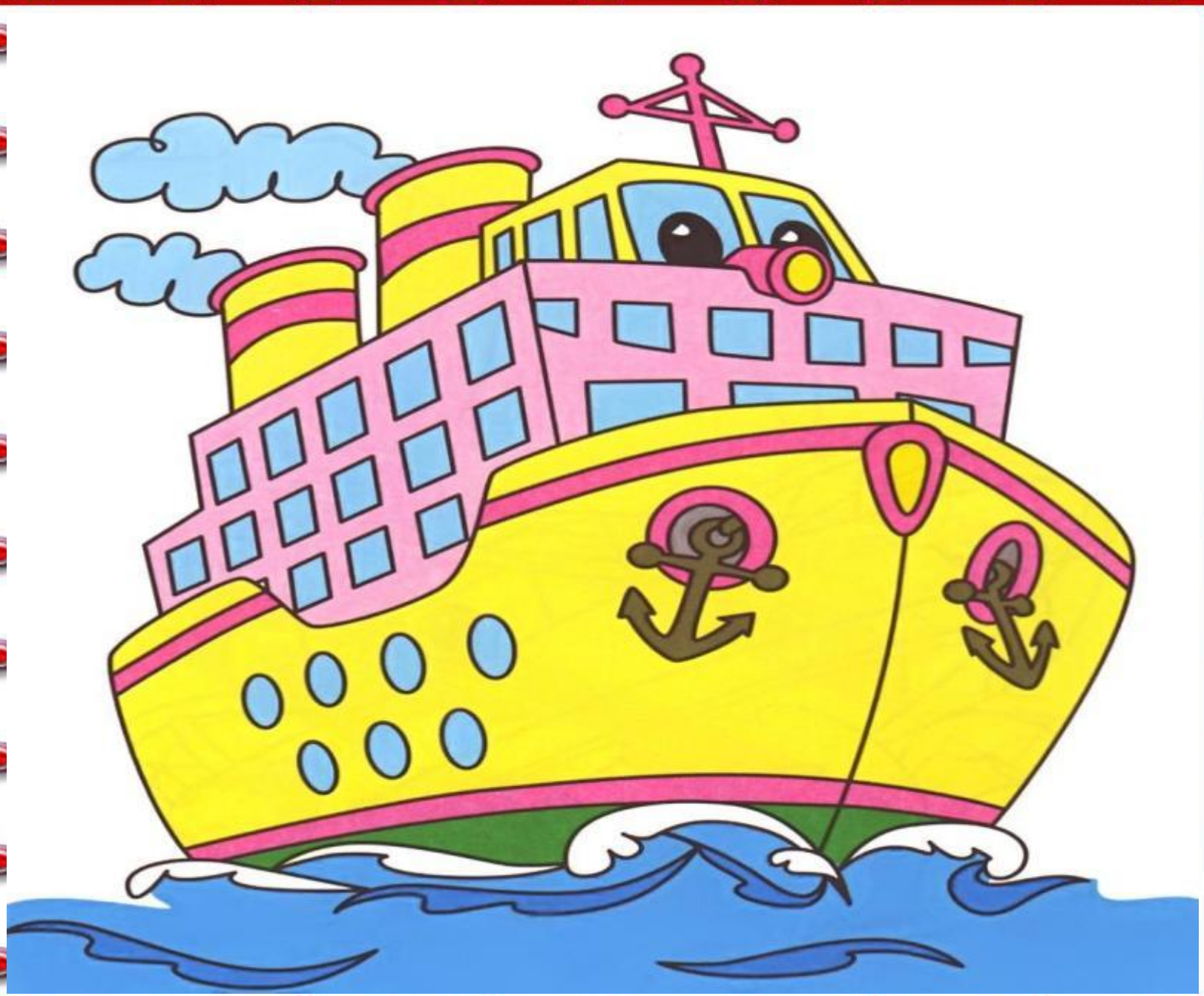

© Фонтан Людмила Петровна

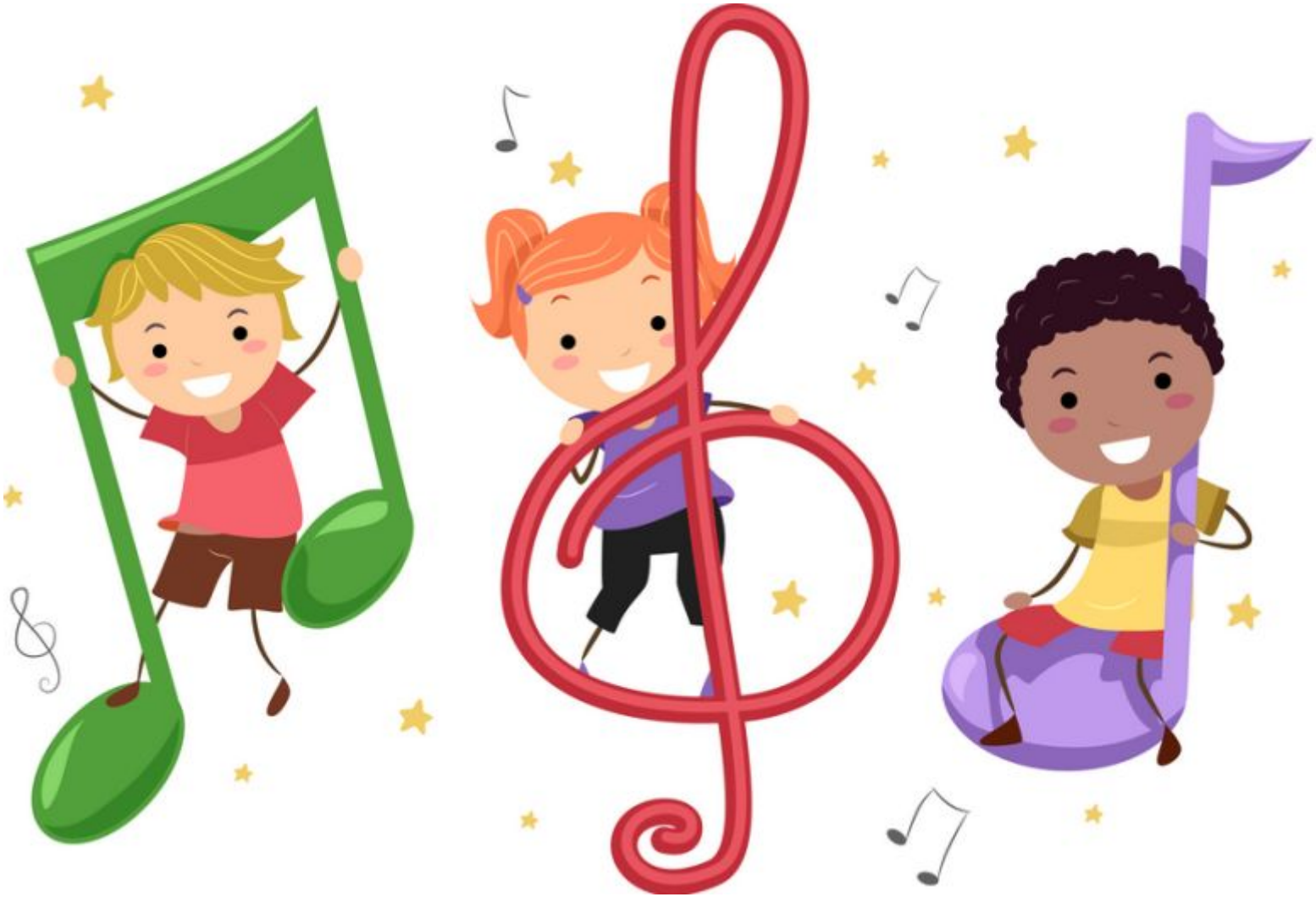

© Фонарь Лидия Петровна

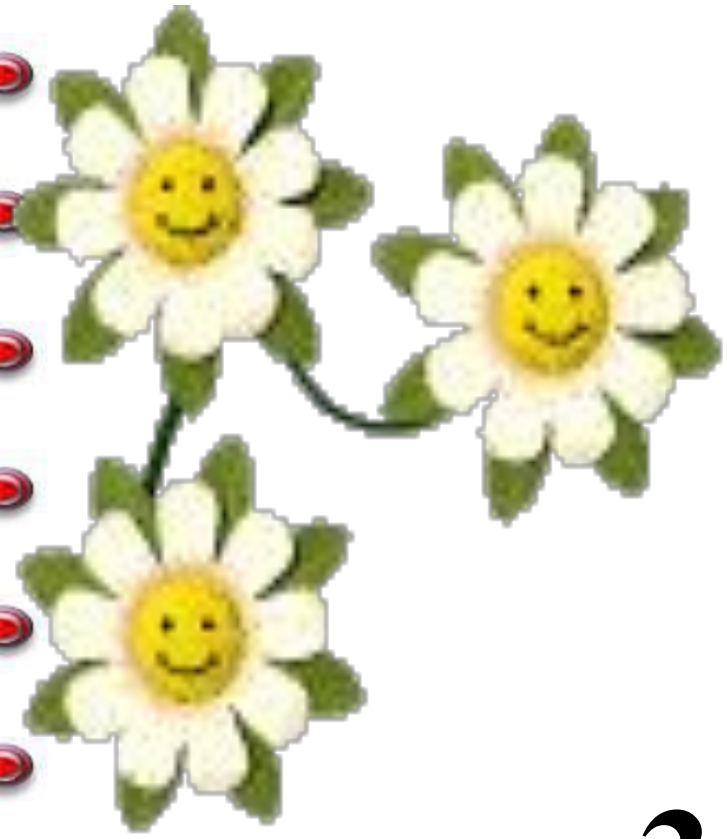

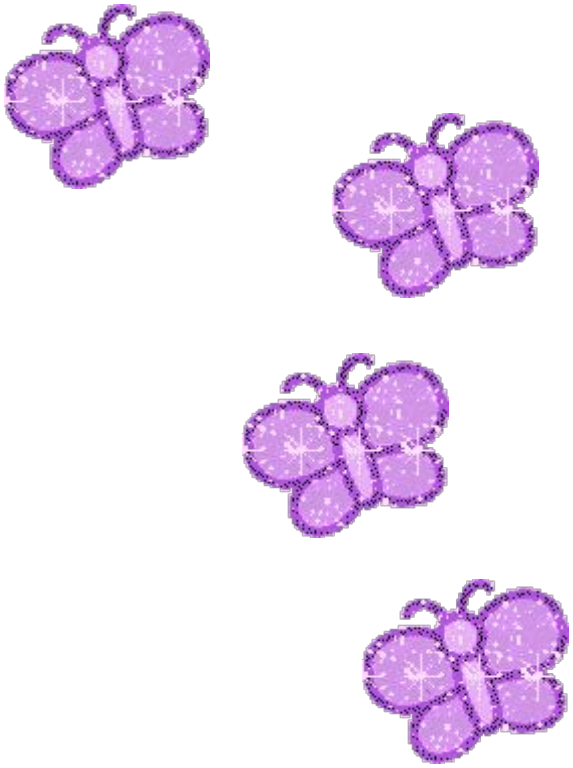

<

3 < 4

© Фонарик Людмила Петровна

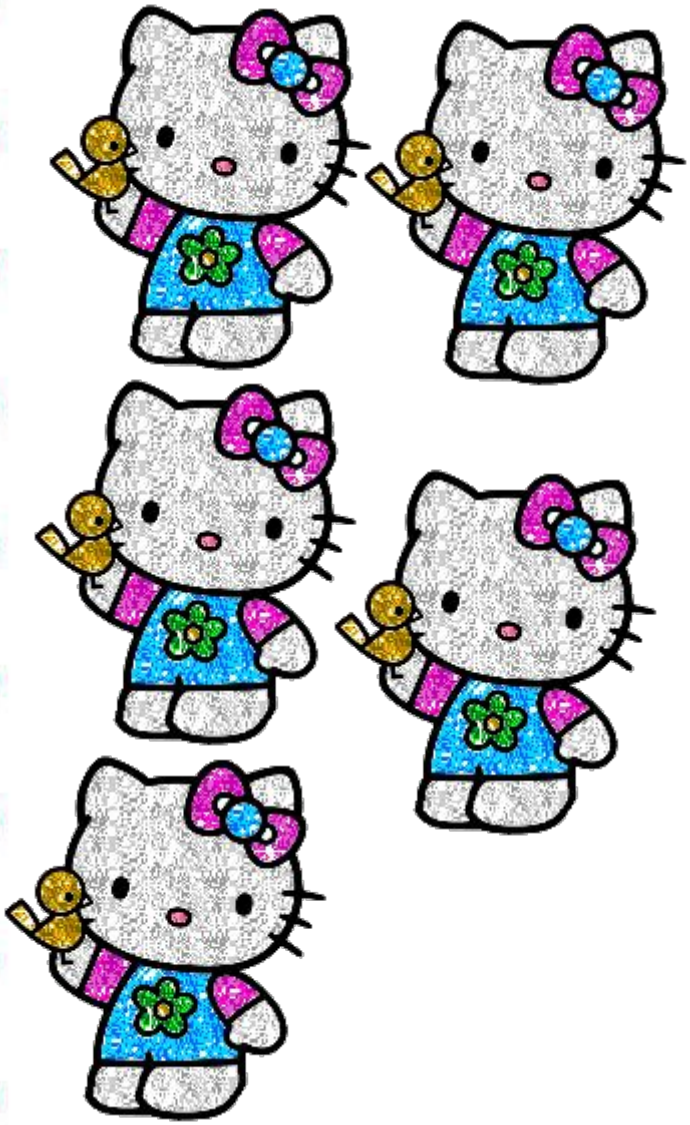

>

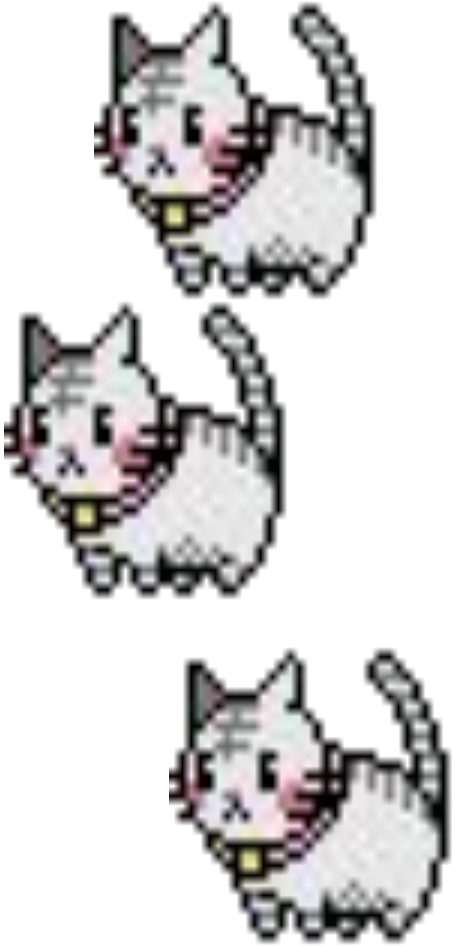

5 > 3

© Фонд Лидия Петровна

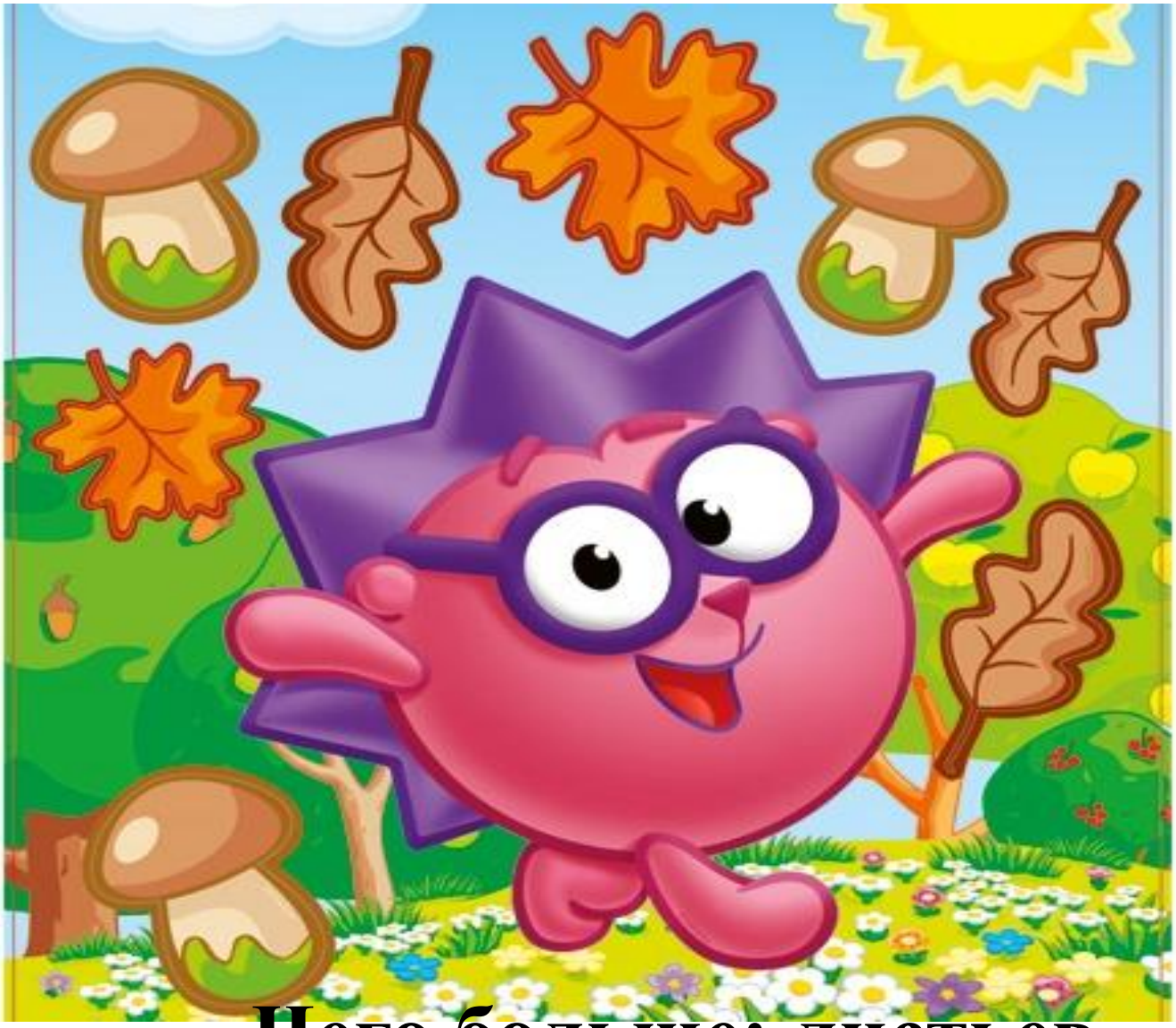

Чего больше: листьев или грибочков?

© Фонбик Людмила Петровна

Сколько рыбок плывёт налево, а сколько направо? В какую сторону их плывёт больше?

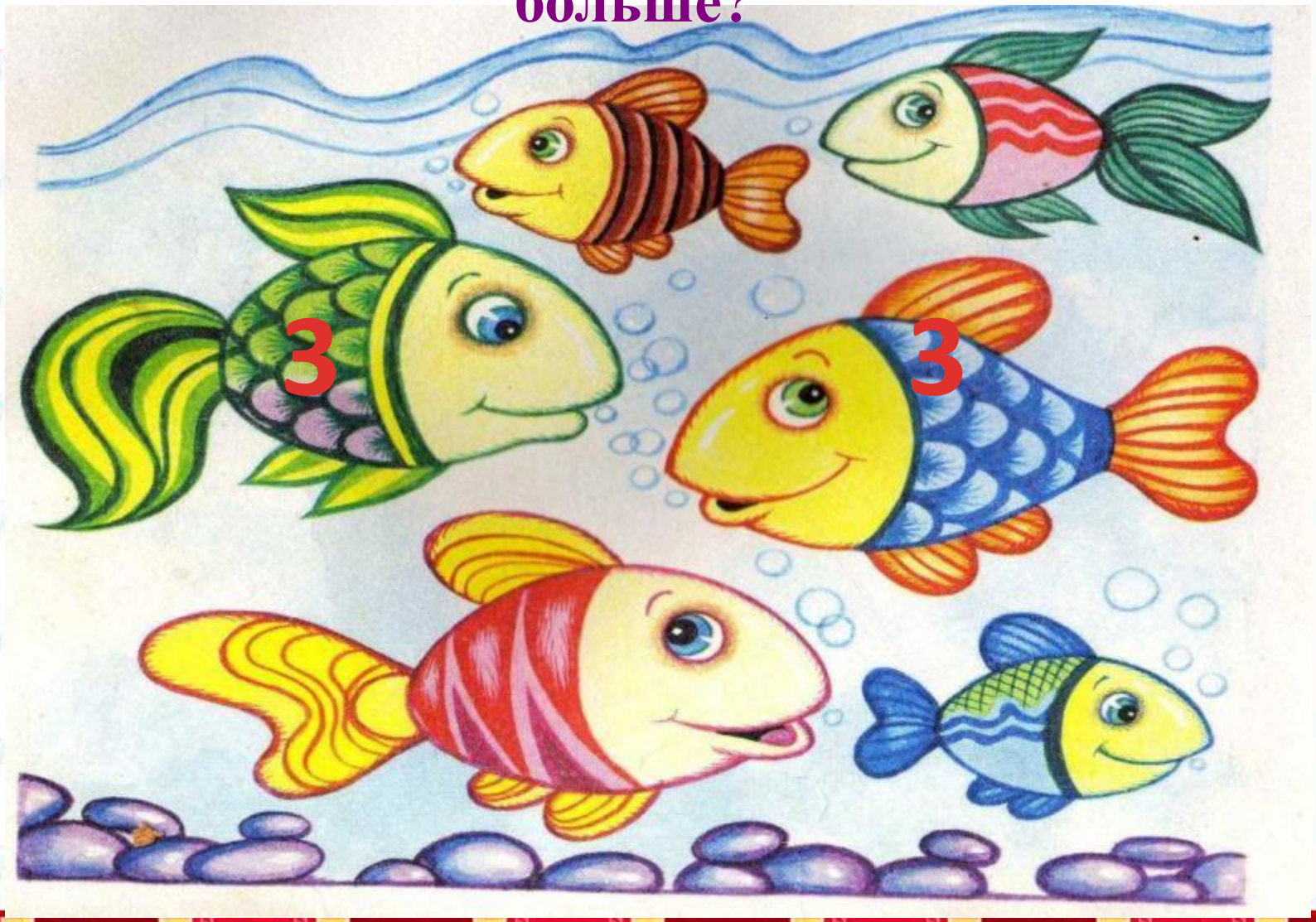

Остров «Математических загадок»

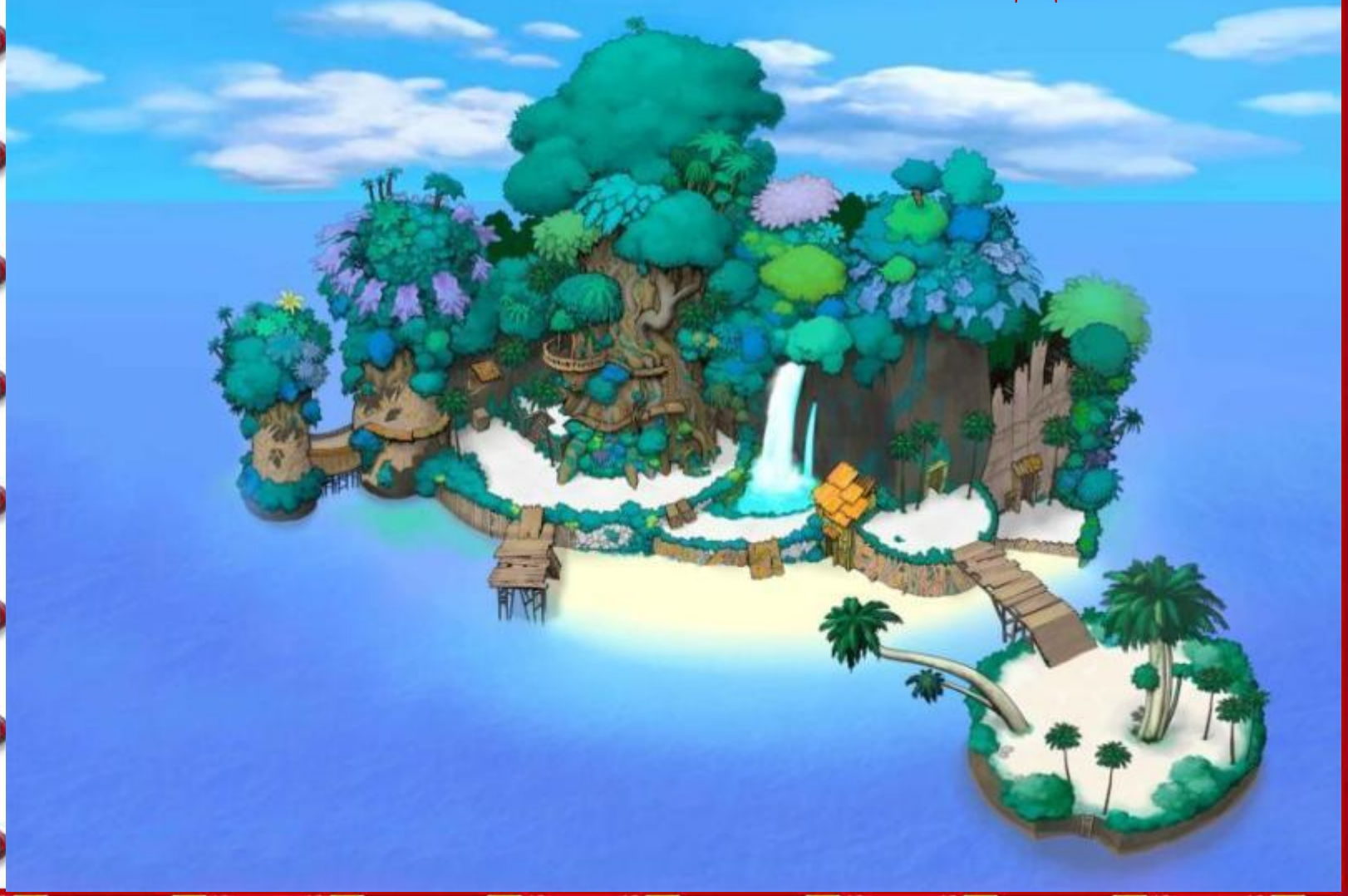

КТО ЕСТЬ КТО?

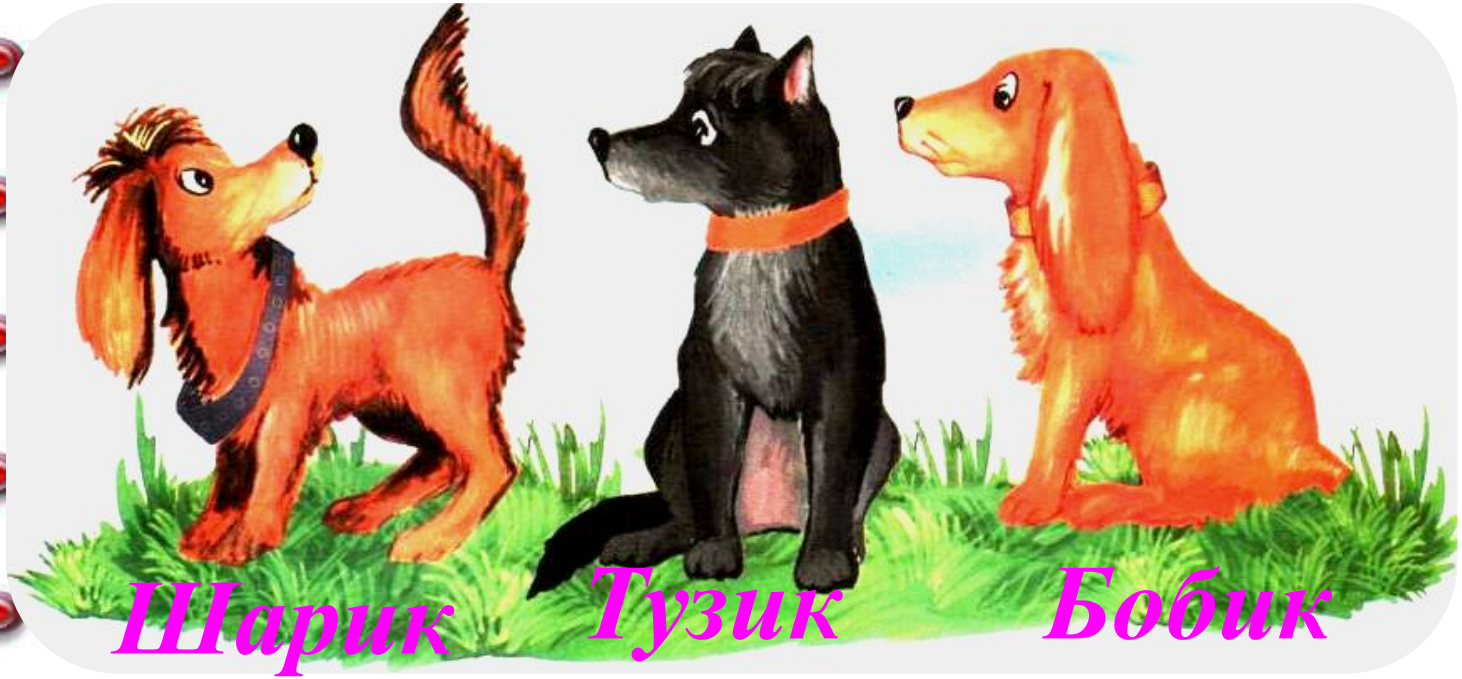

Трёх щенков назвали Бобик, Шарик и Тузик. У Бобика длинные уши. У Шарика длинный хвост. А Тузик сидит в середине.

© Фонбик Людмила Петровна

Составь задачу и реши её

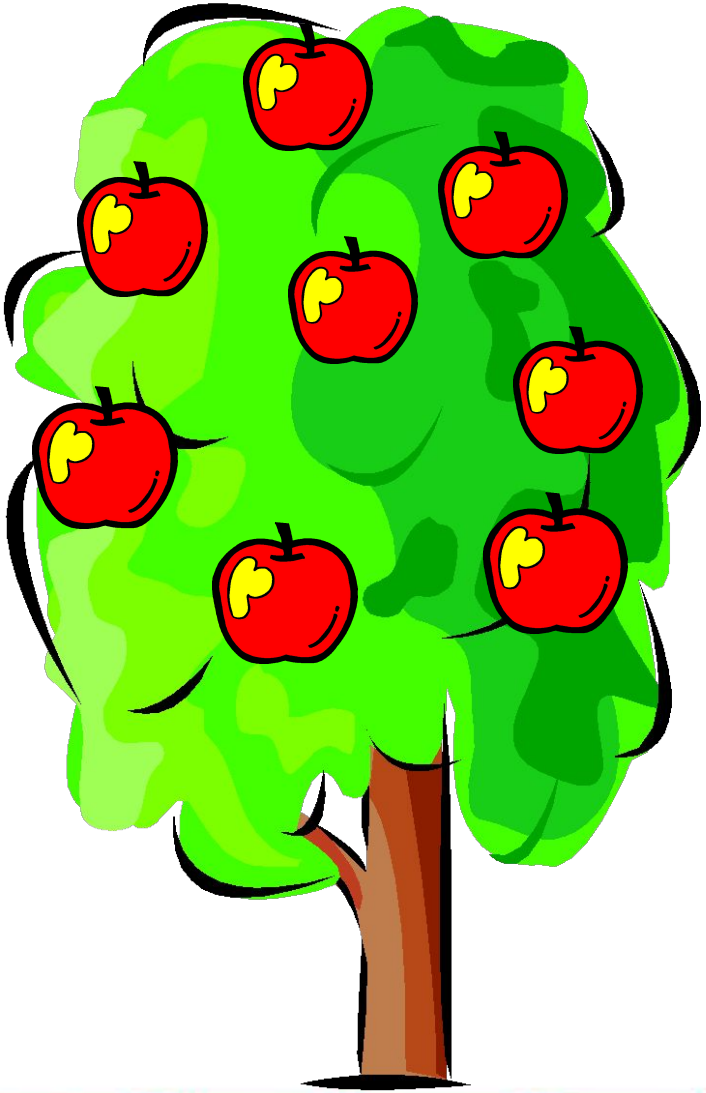

© Фомина Людмила Петровна

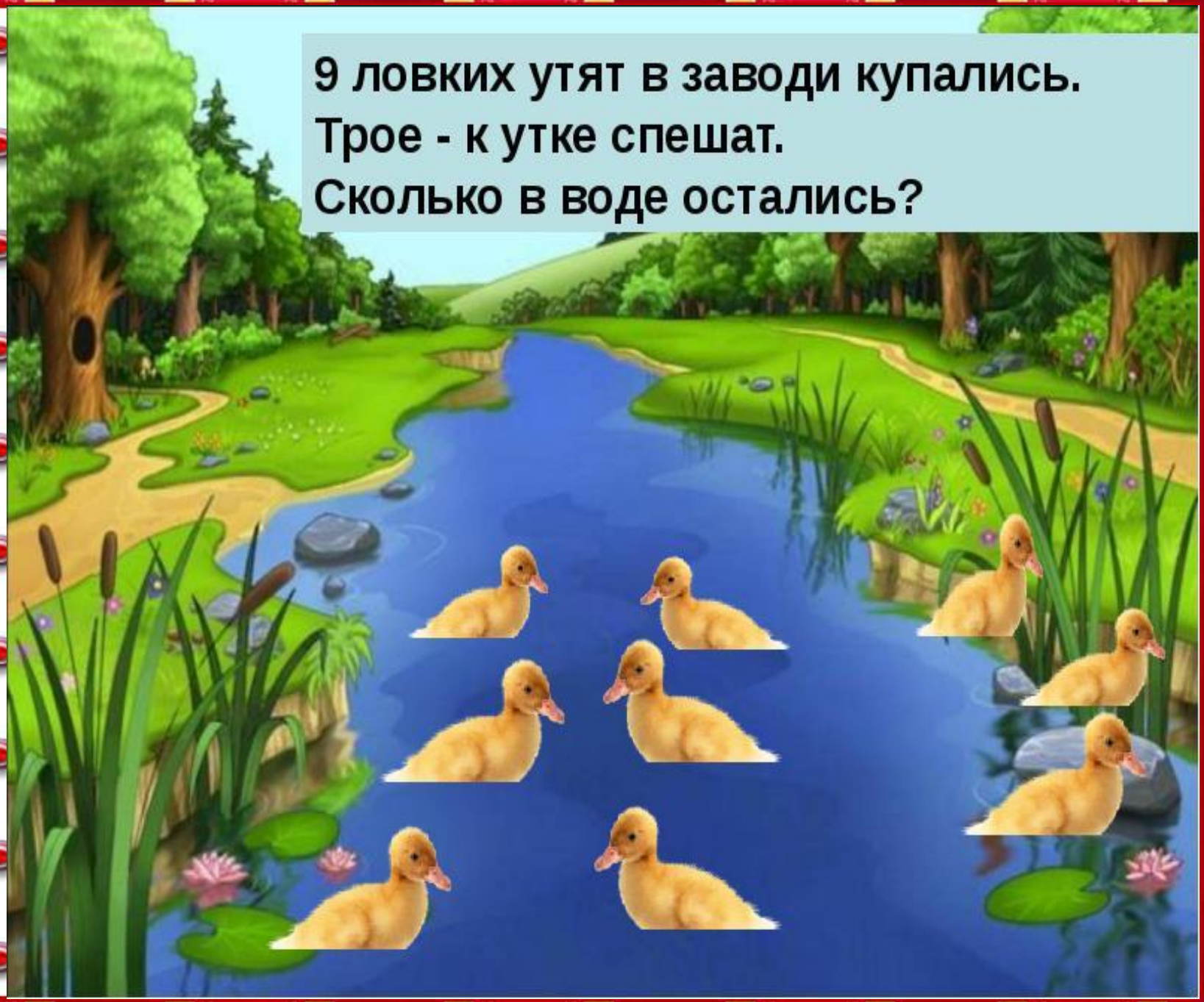

© Фомина Людмила Петровна

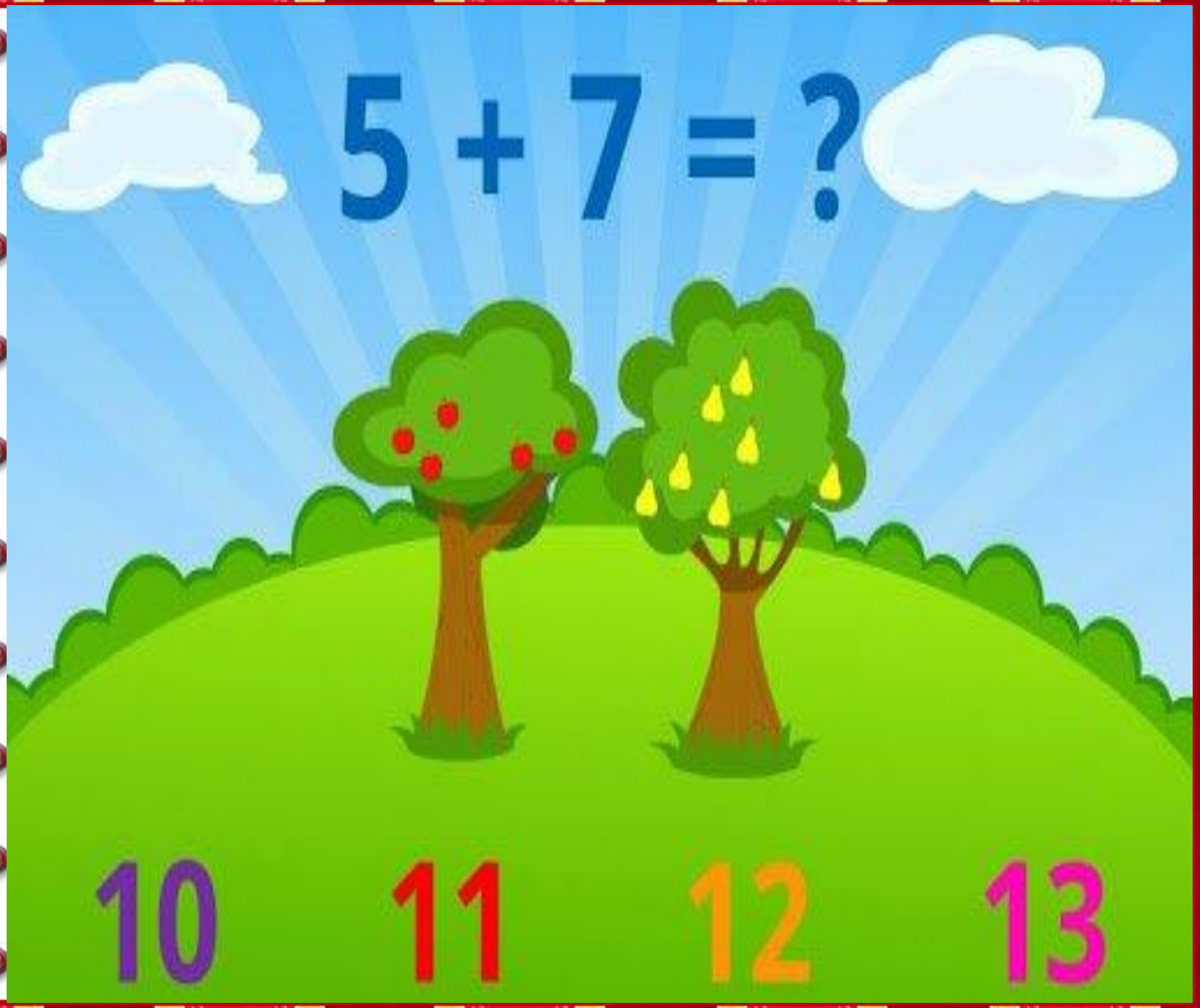

© Фонд Лидия Петрова

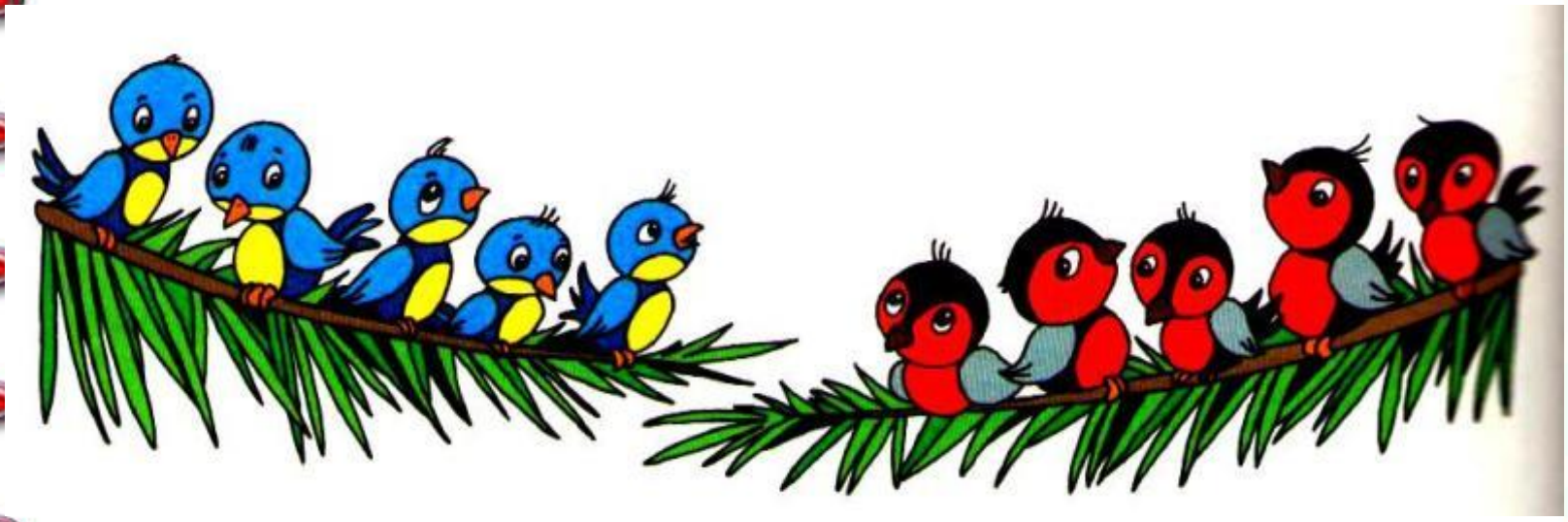

На ёлке сидели 5 синичек.
К ним прилетели 5 снегирей.
Сколько птиц на ёлке?

© Фонарик Людмила Петровна

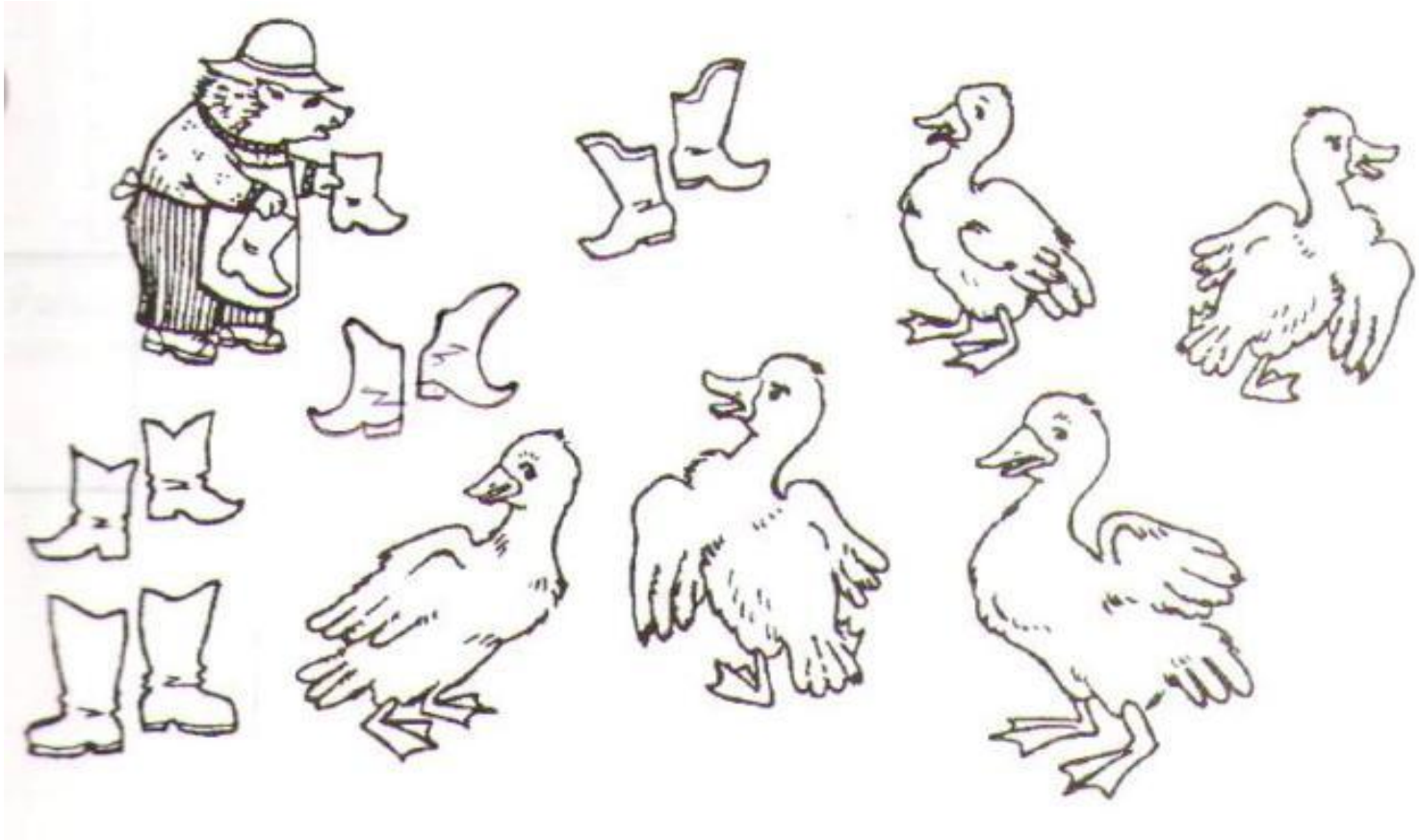

Пять гусей купили сапоги
Сосчитать их помоги.

© Фонд Людмилы Петровой

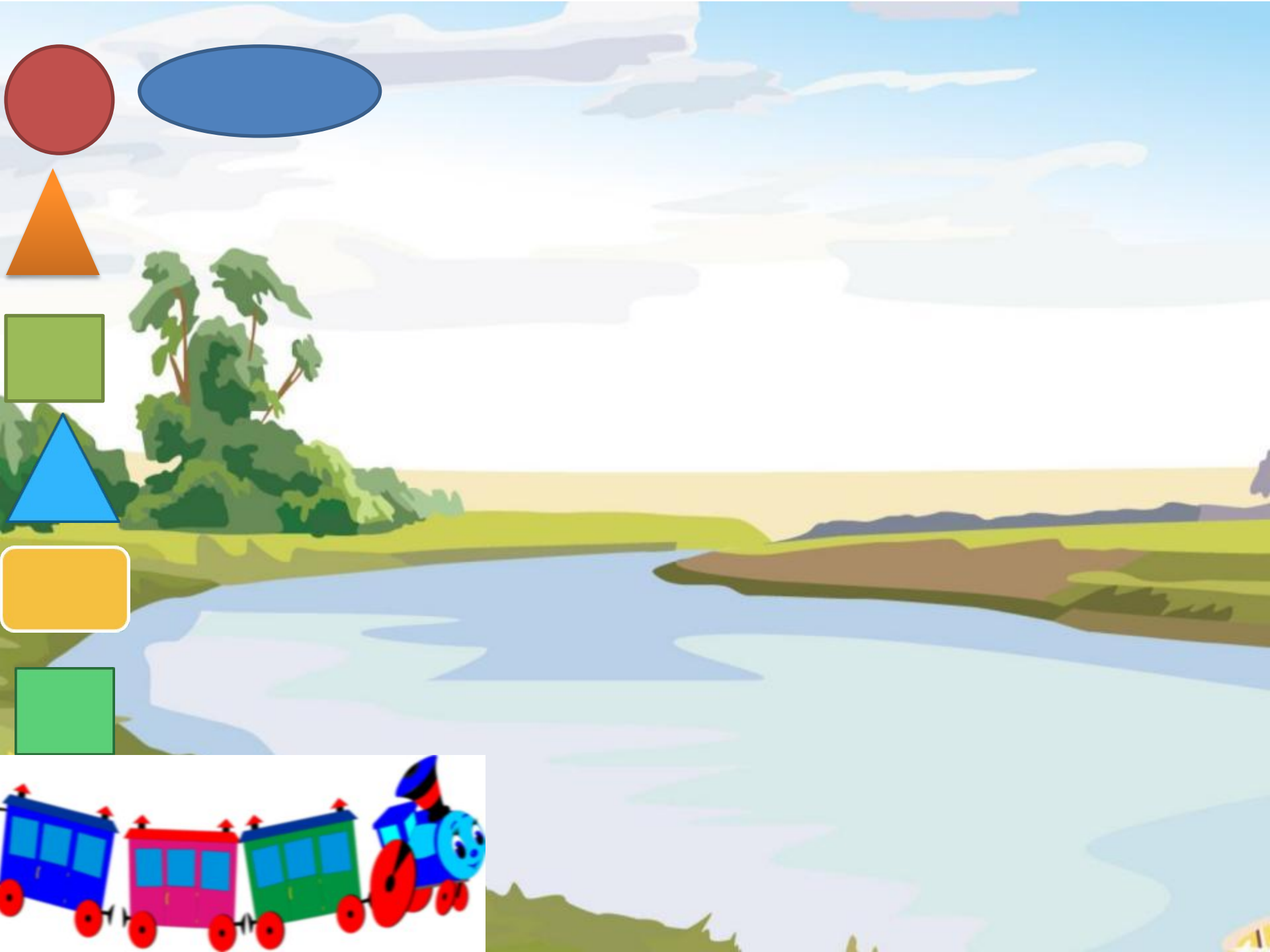

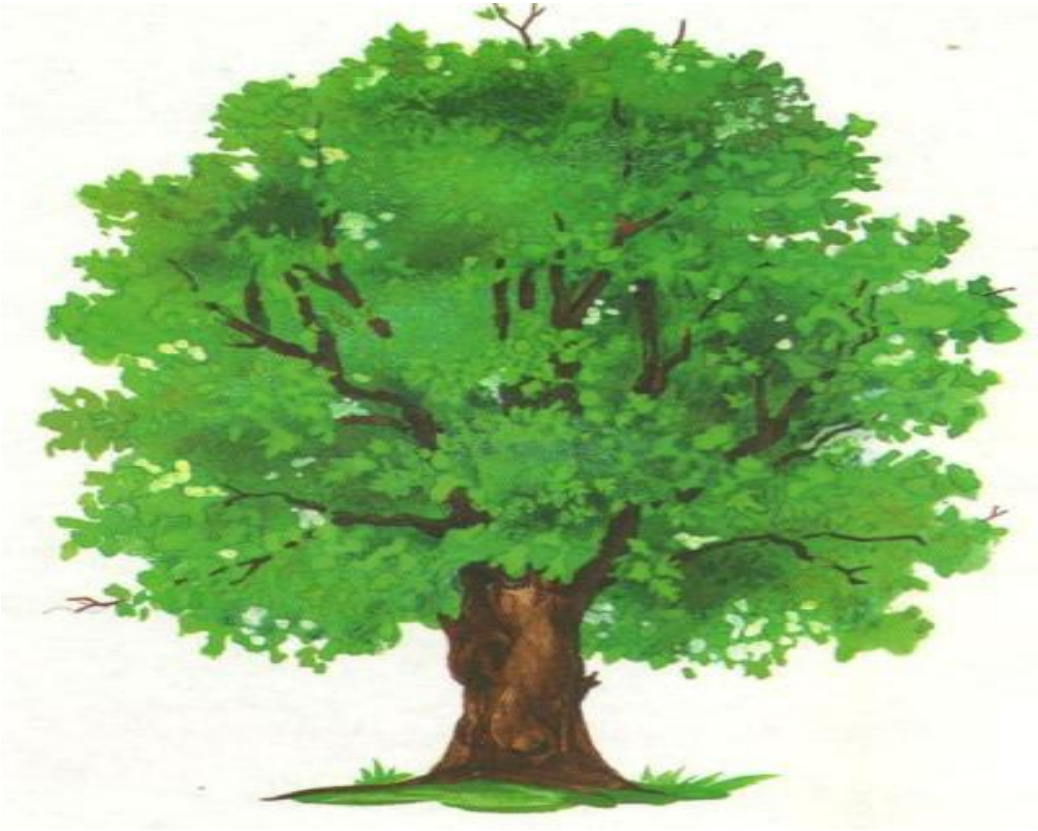

На одной ветке дуба росло три яблока, а на другой два. Сколько всего яблок росло на дереве?

© Фонтанка Людмила Петровна

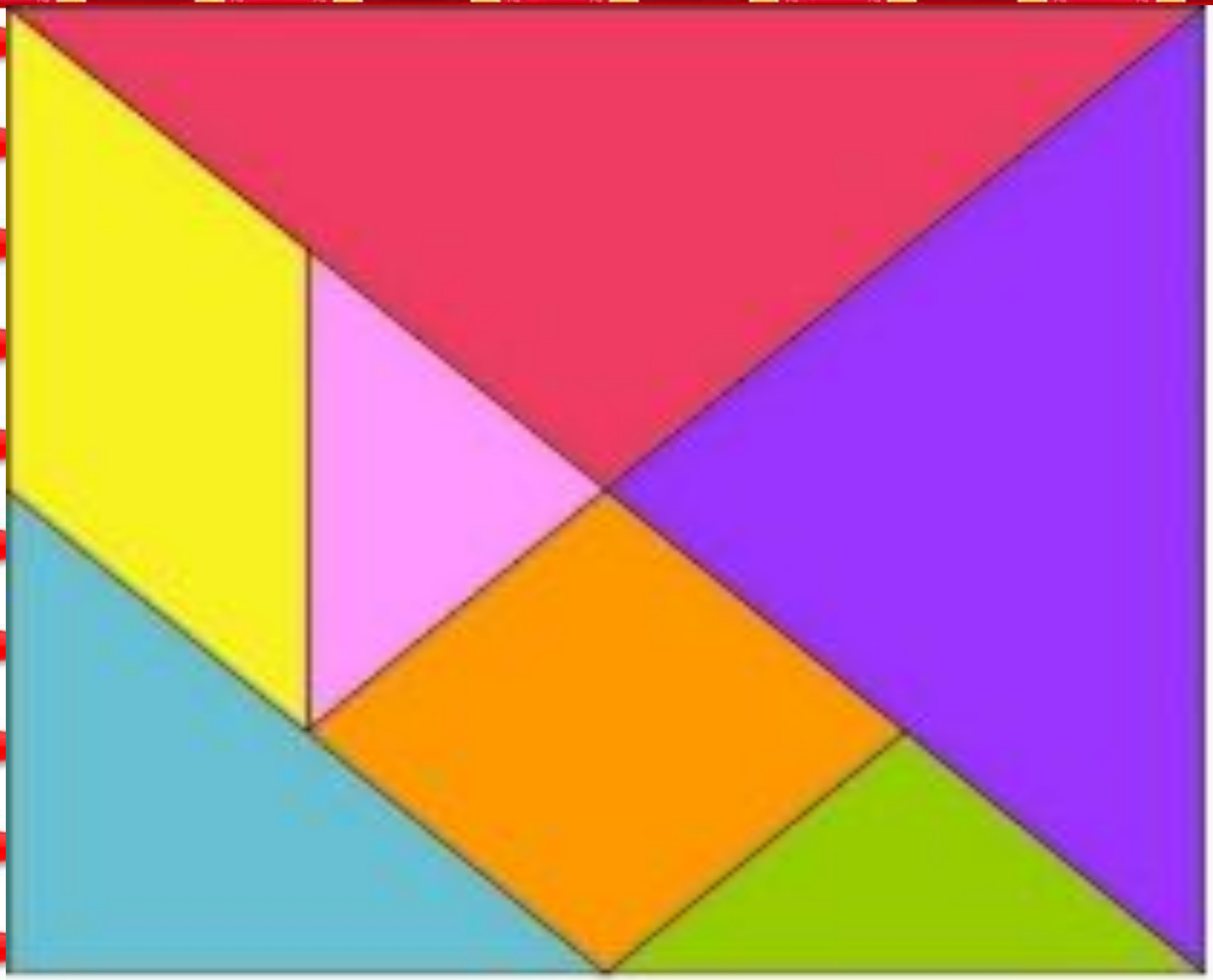

© Фонд Лидия Петрова

Сколько здесь треугольников?

5

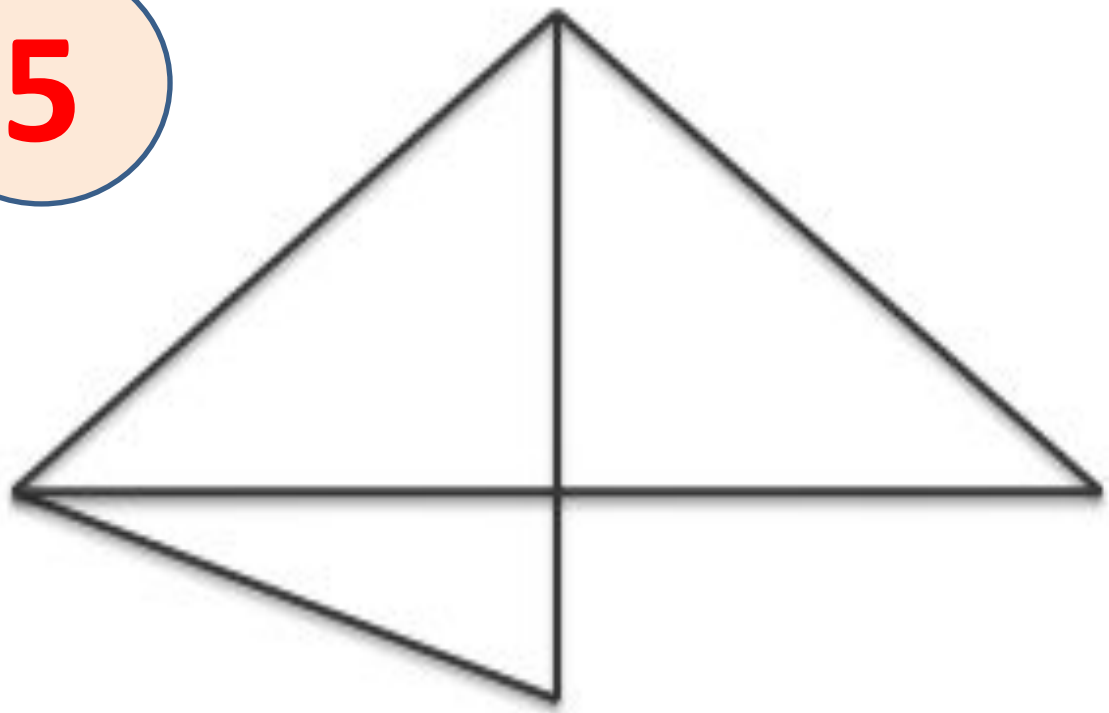

© Фонарь Людмилы Петровой

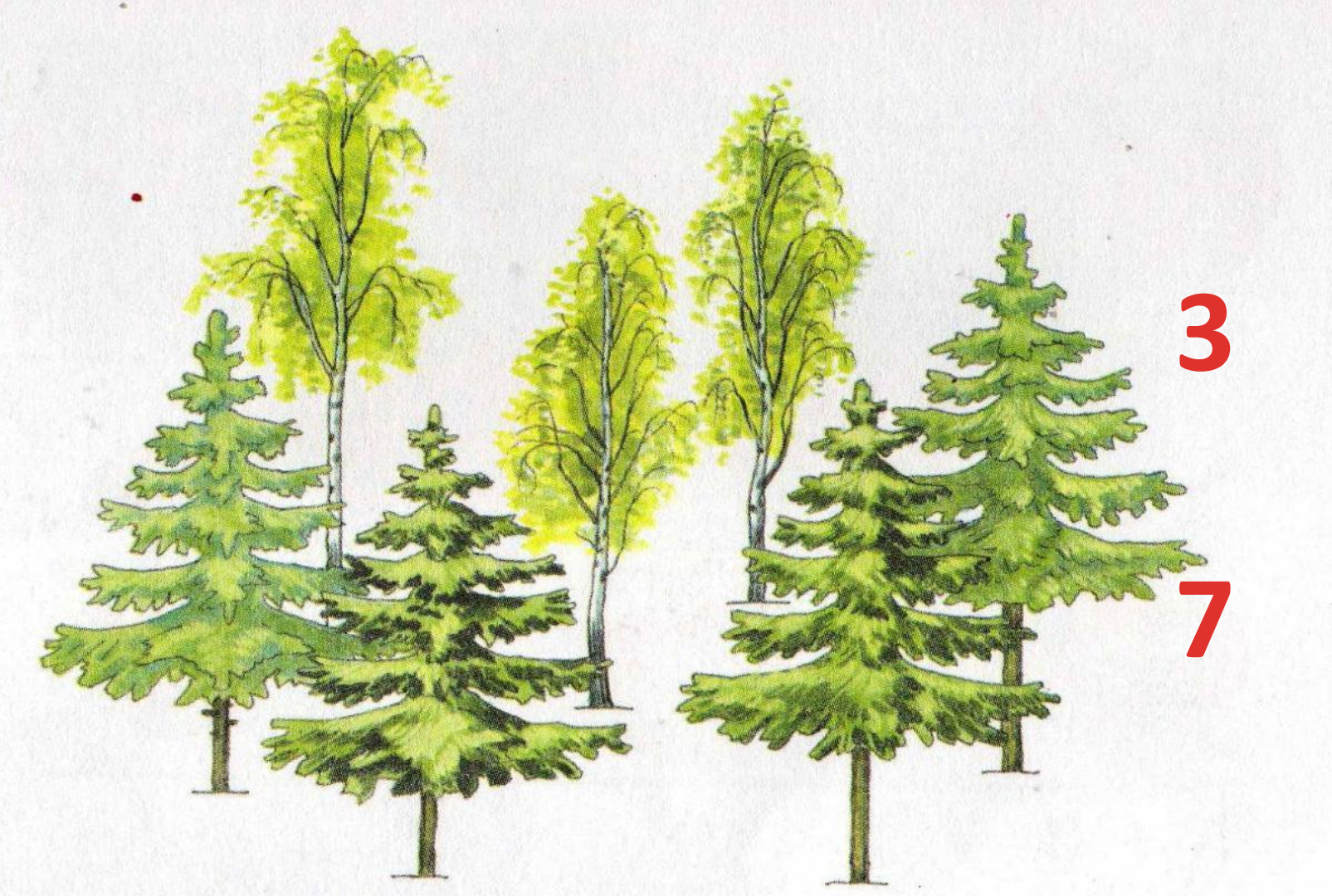

Сколько берёз?
А сколько всего деревьев?

© Фонды Людмилы Петровой

Сколько зайцев в корзине?

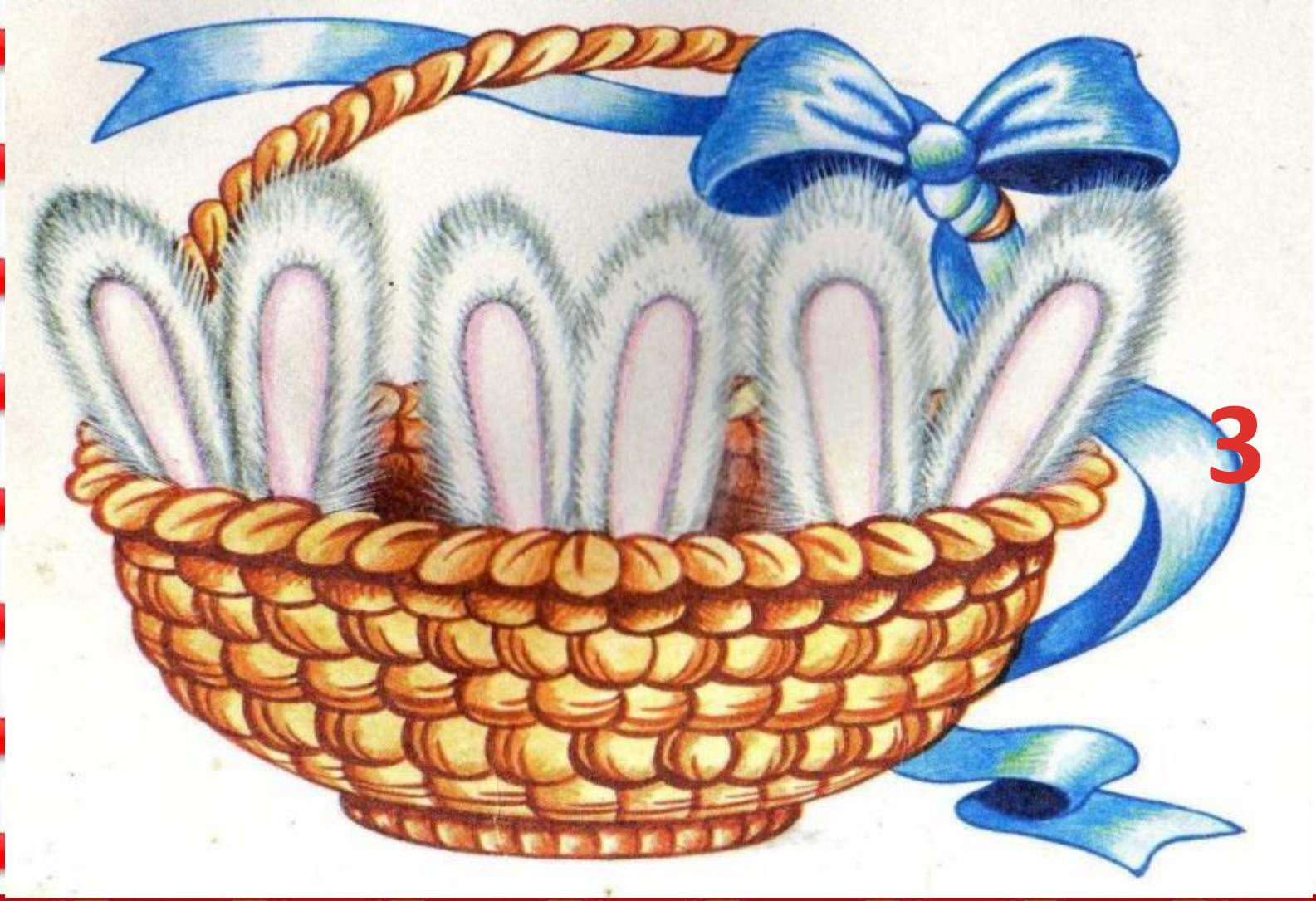

© Фонд Лидия Петрова

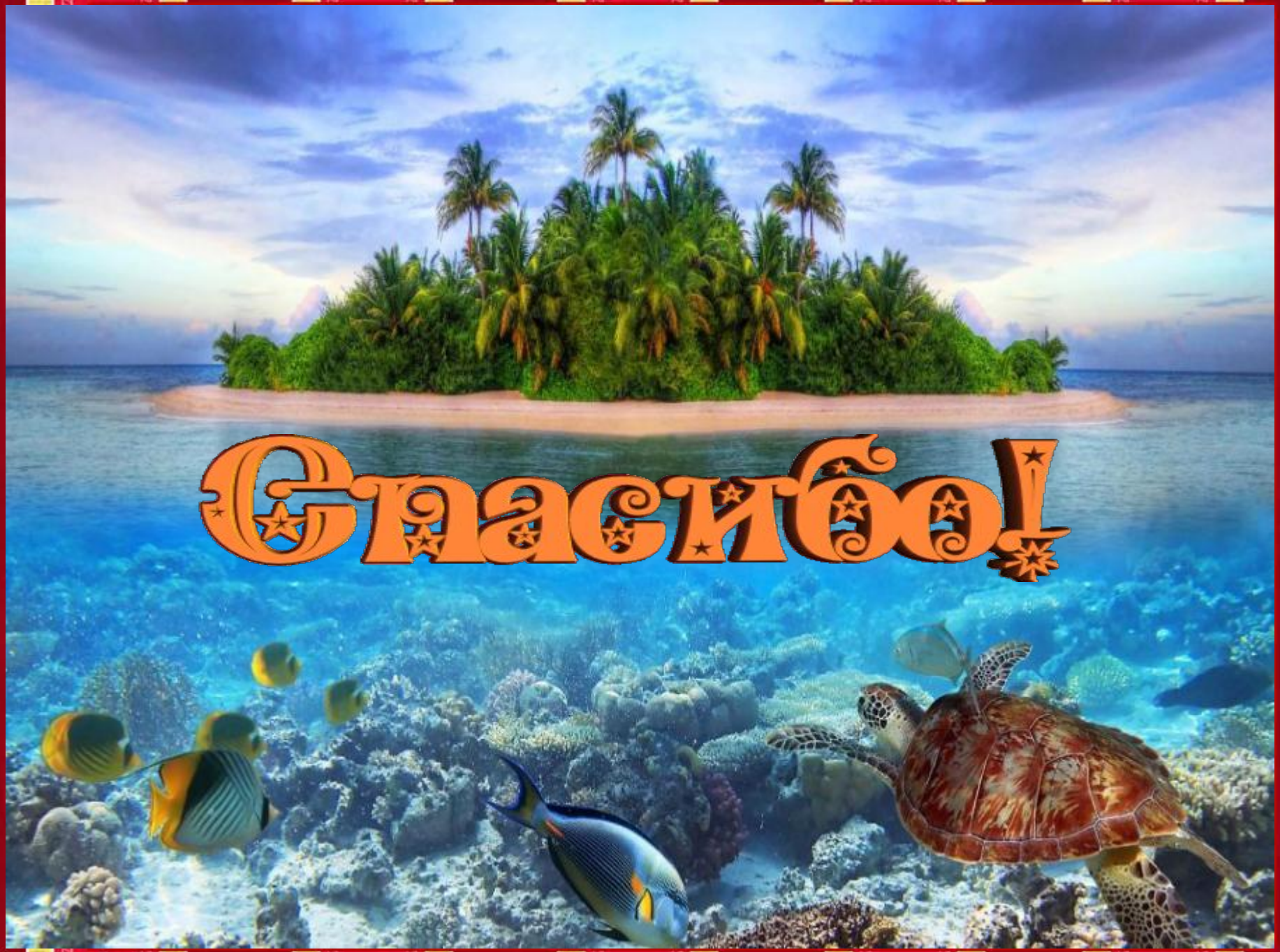

© Фонтан Людмила Петровна

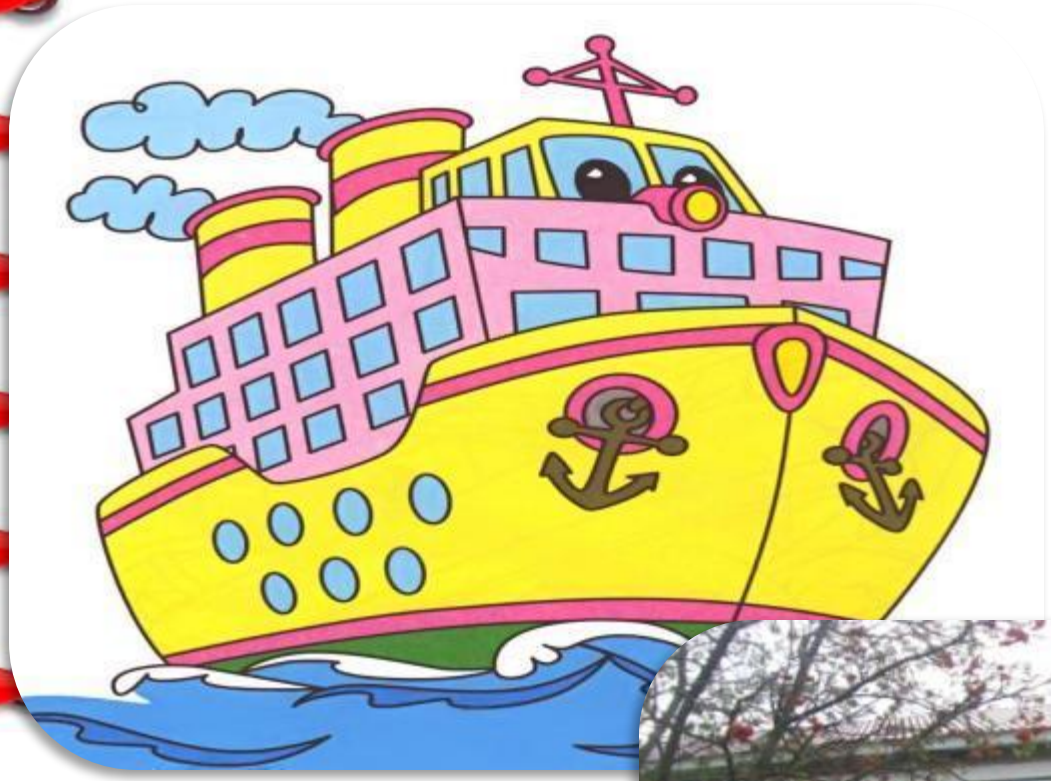

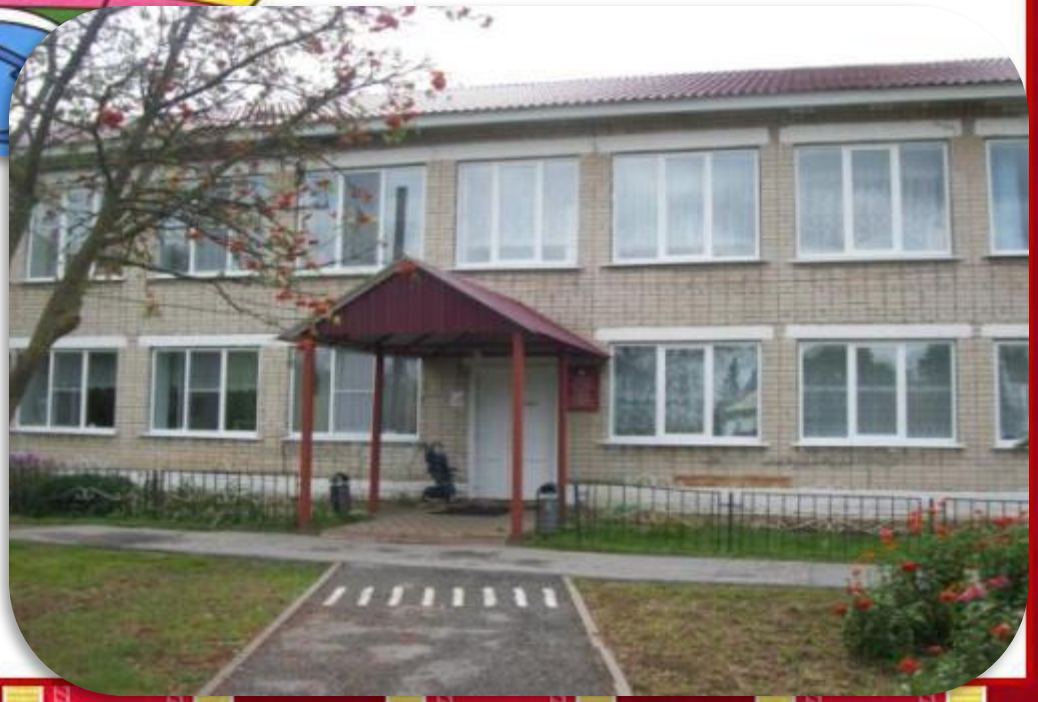

© Фомина Людмила Петровна