Урок математики в 1 классе

Число 10. Состав числа 10.

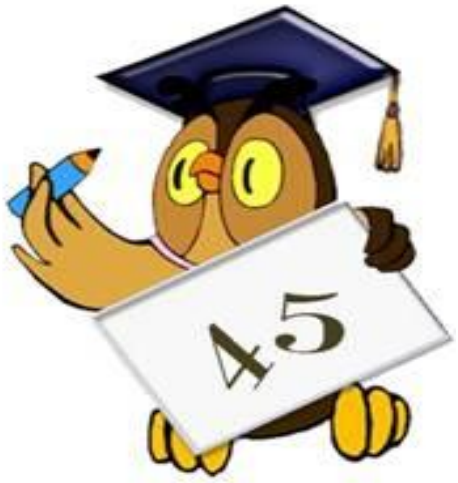

Русакова Наталья Юрьевна
МБОУ СОШ № 2 г. Кропоткин

Продолжи ряд

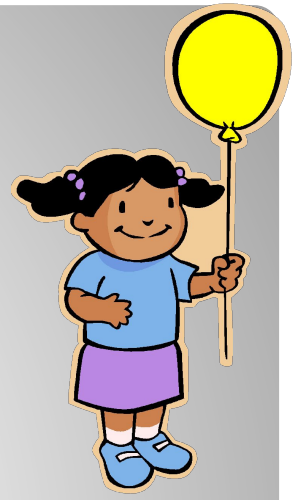

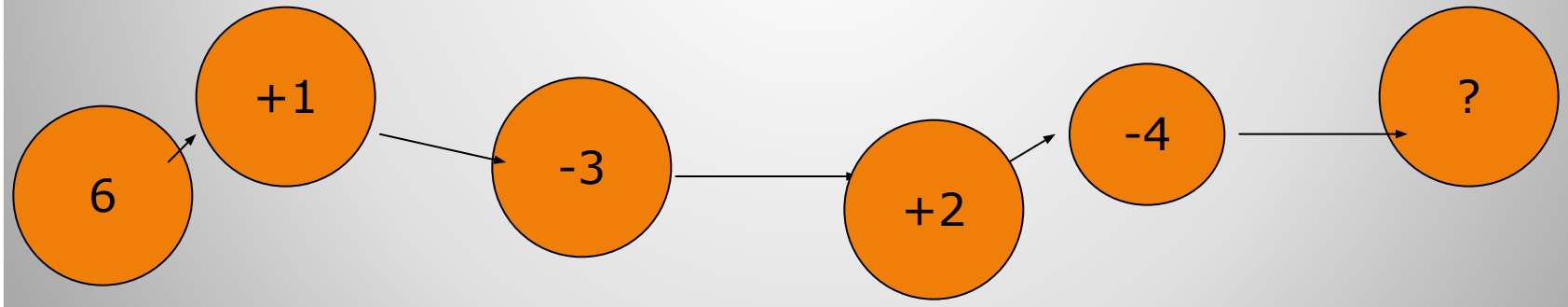

1 3 5 . .

10 8 6 . .

Какие знаки и числа пропущены?

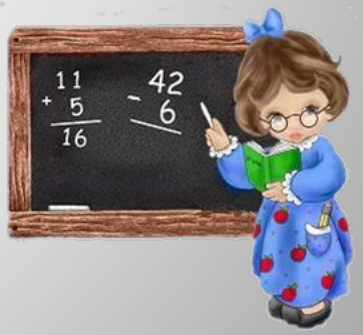

- 4☼☼=5
- 9☼☼=8
- 6☼☼=8

10☼☼=9

7☼☼=6

8☼☼=5

Назовите геометрические фигуры.

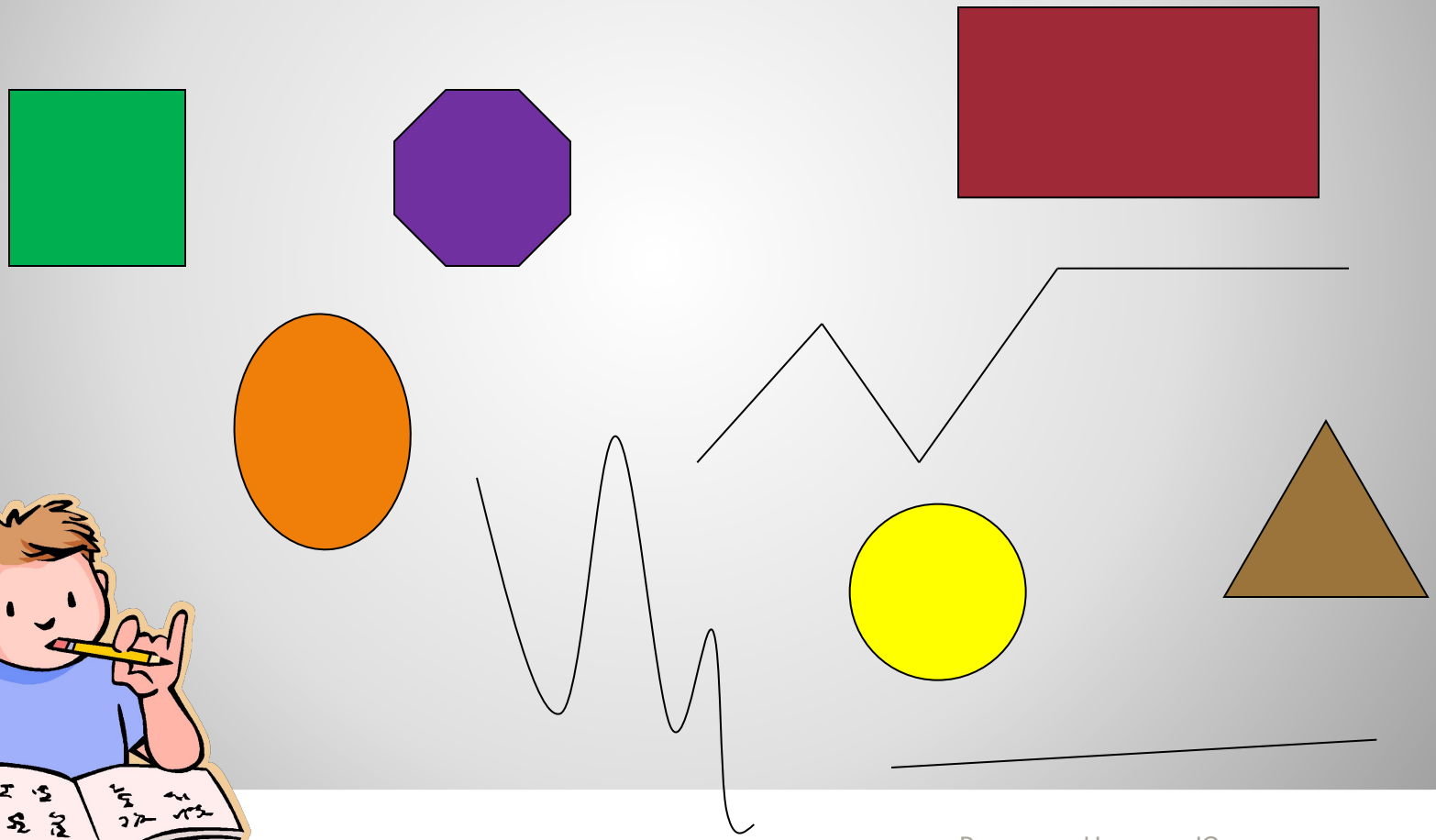

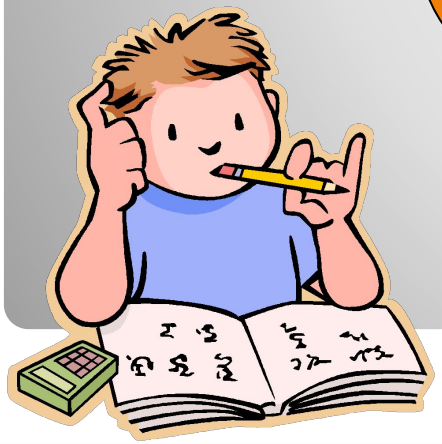

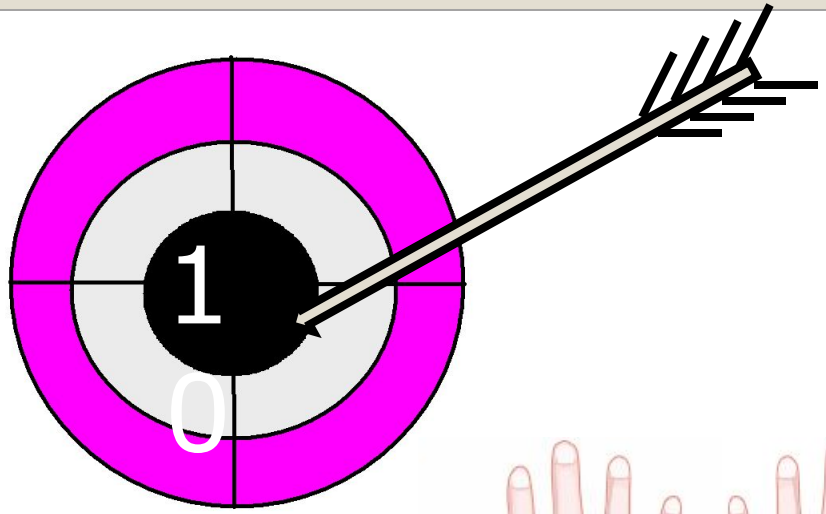

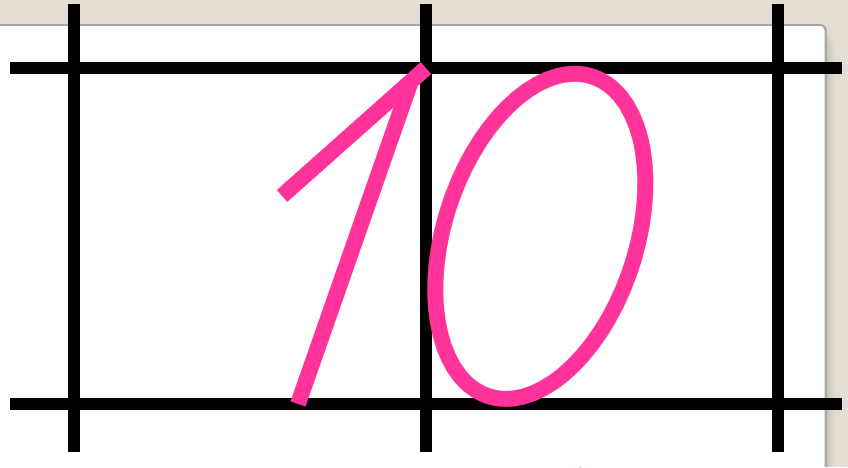

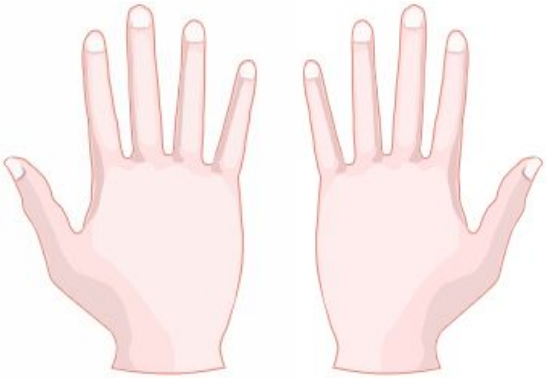

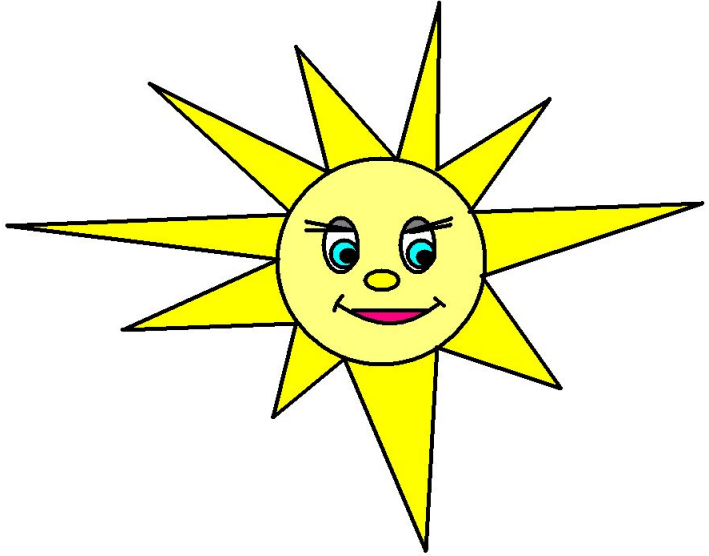

За девятью идёт дес

Ты это знаешь? Молодец!

Сочти все пальцы по порядку –

И счёту нашему конец.

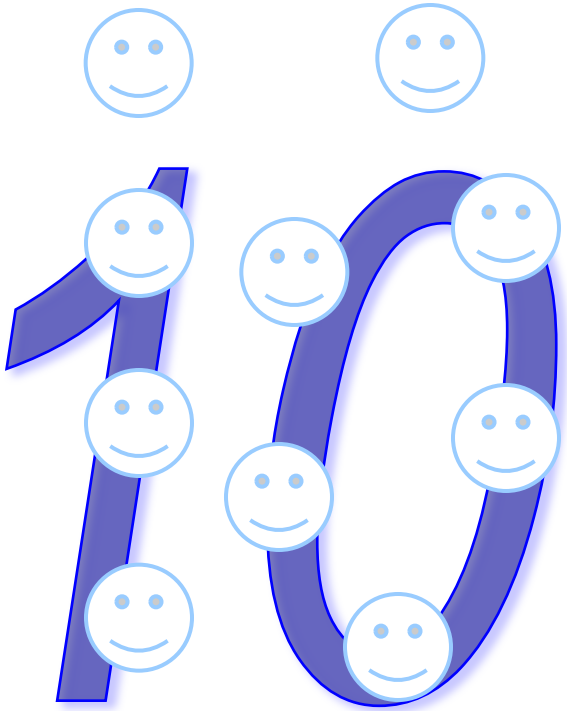

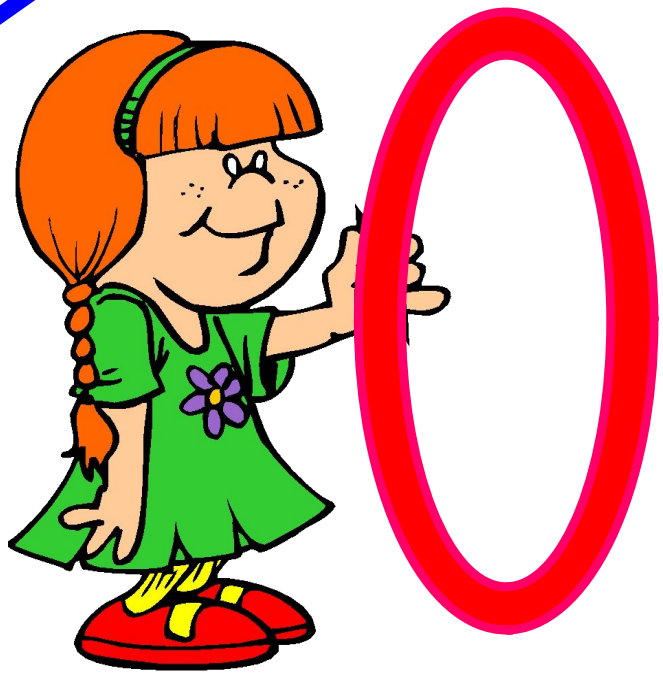

Цифра Десять похожа на букву Ю, а еще на девочку с обручем в руке.

О десять

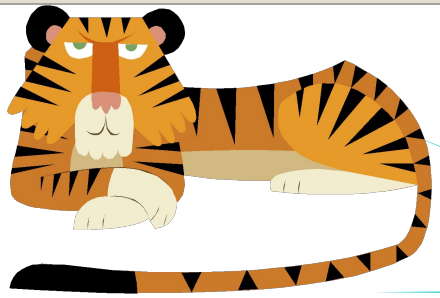
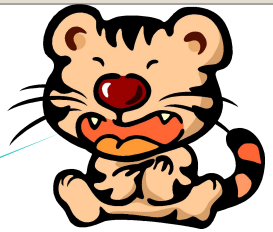
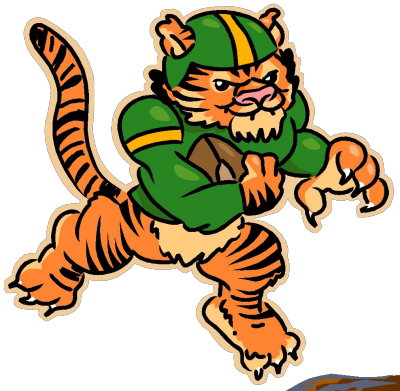
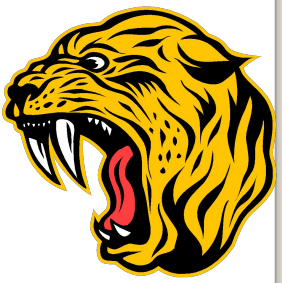
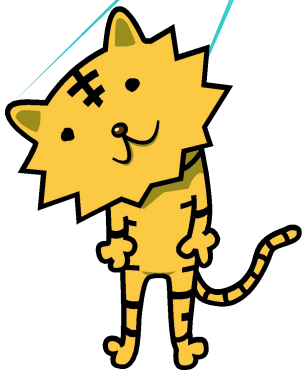
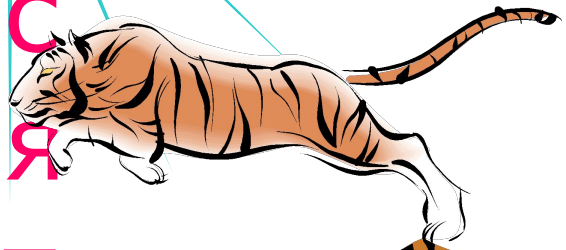
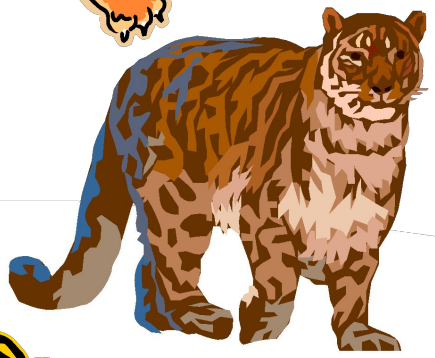
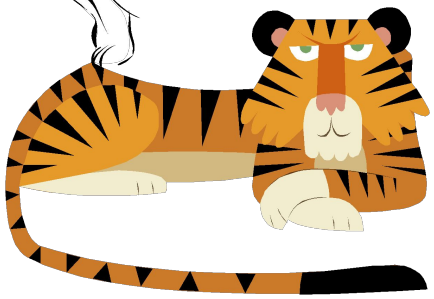
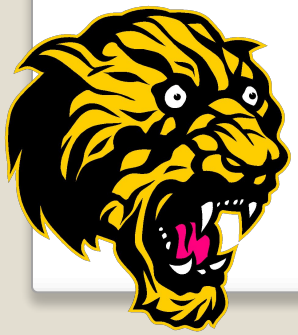
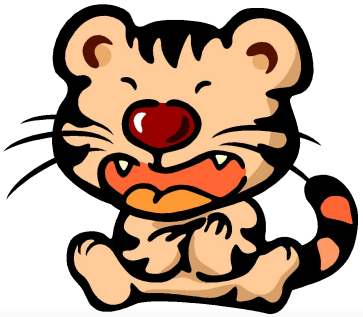

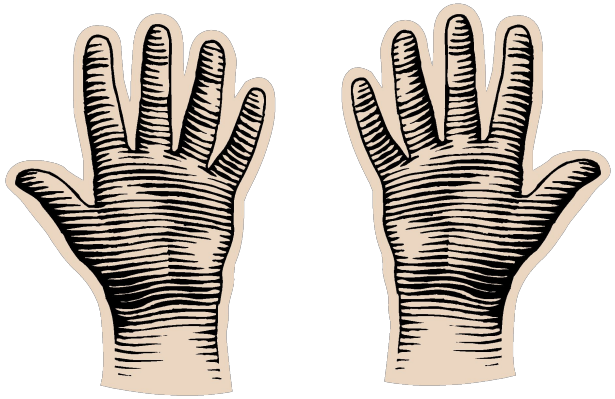

В город Львов – слыхали ль вы? –
Едут цирковые львы.
Десять – целая орава!
Все покладистого нрава.

10

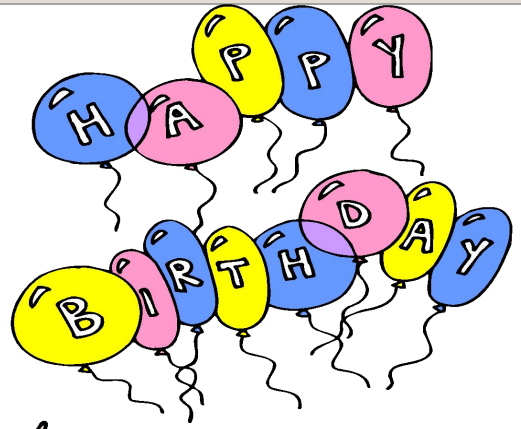

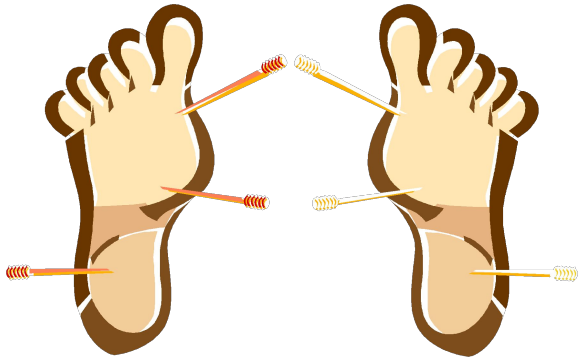

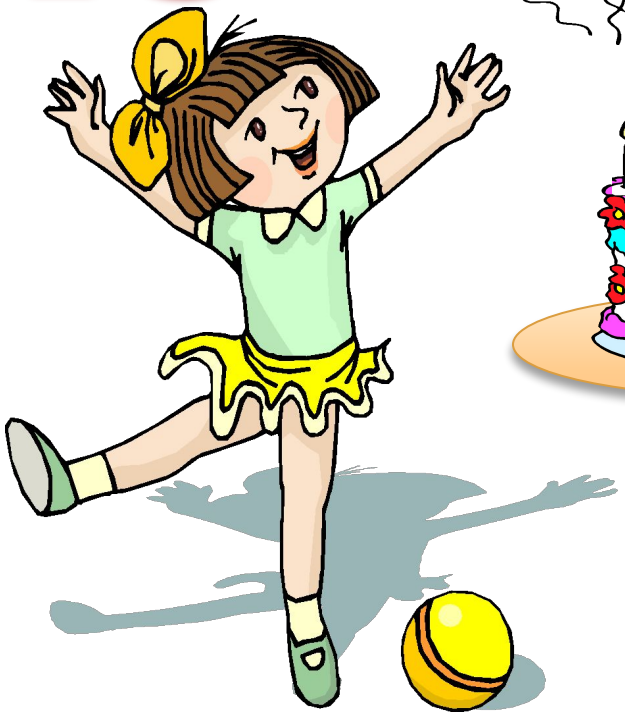

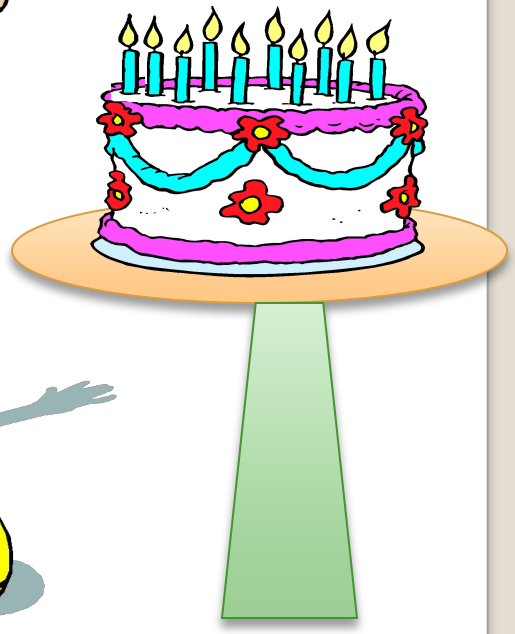

Десять пальцев на двух руках и
десять пальцев на 2х ногах.
Десять лет это круглая дата – юбилей!

Русакова Наталья Юрьевна
МБОУ СОШ № 2 г. Кропоткин

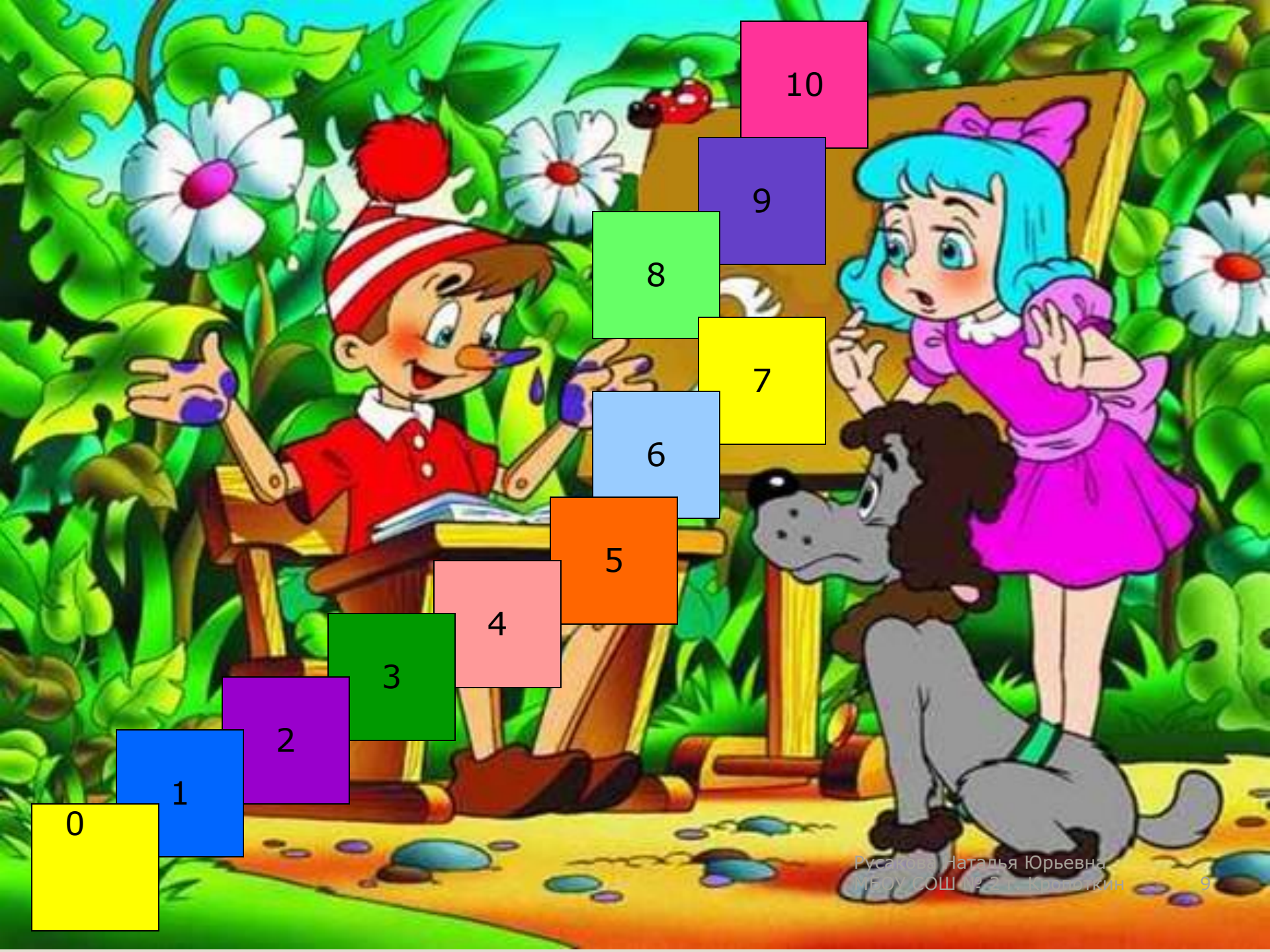
10
9
8
7
6
5
4
3
2
1
0

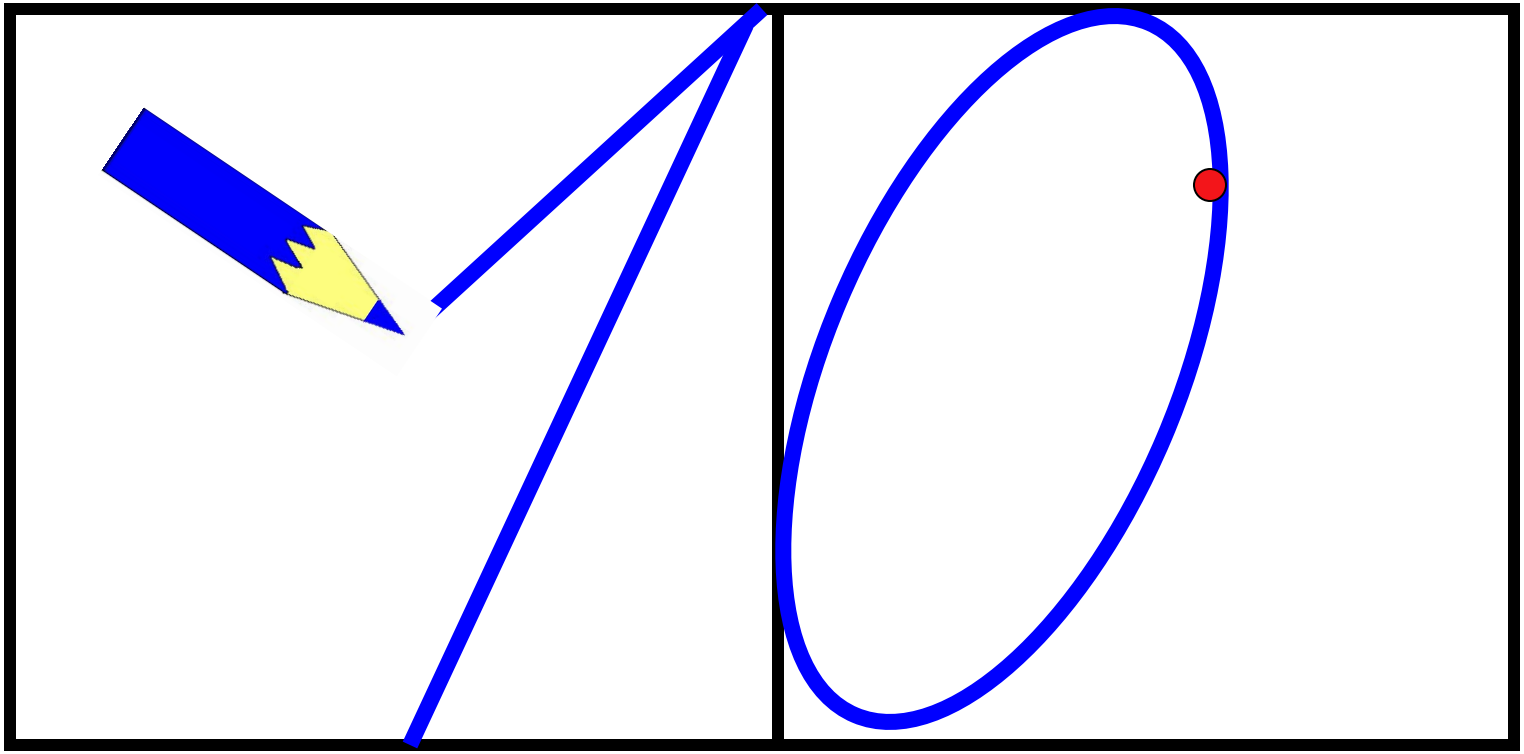