Урок математики в 1 классе
УМК «Перспектива», Л.Г. Петерсон
Ч.2, урок 10.

Число **9**, цифра **9**.

Учитель начальных классов МОБУ СОШ № 10 Г. Благовещенска
Юпатова Ольга Анатольевна

МАТЕМАТИКА.

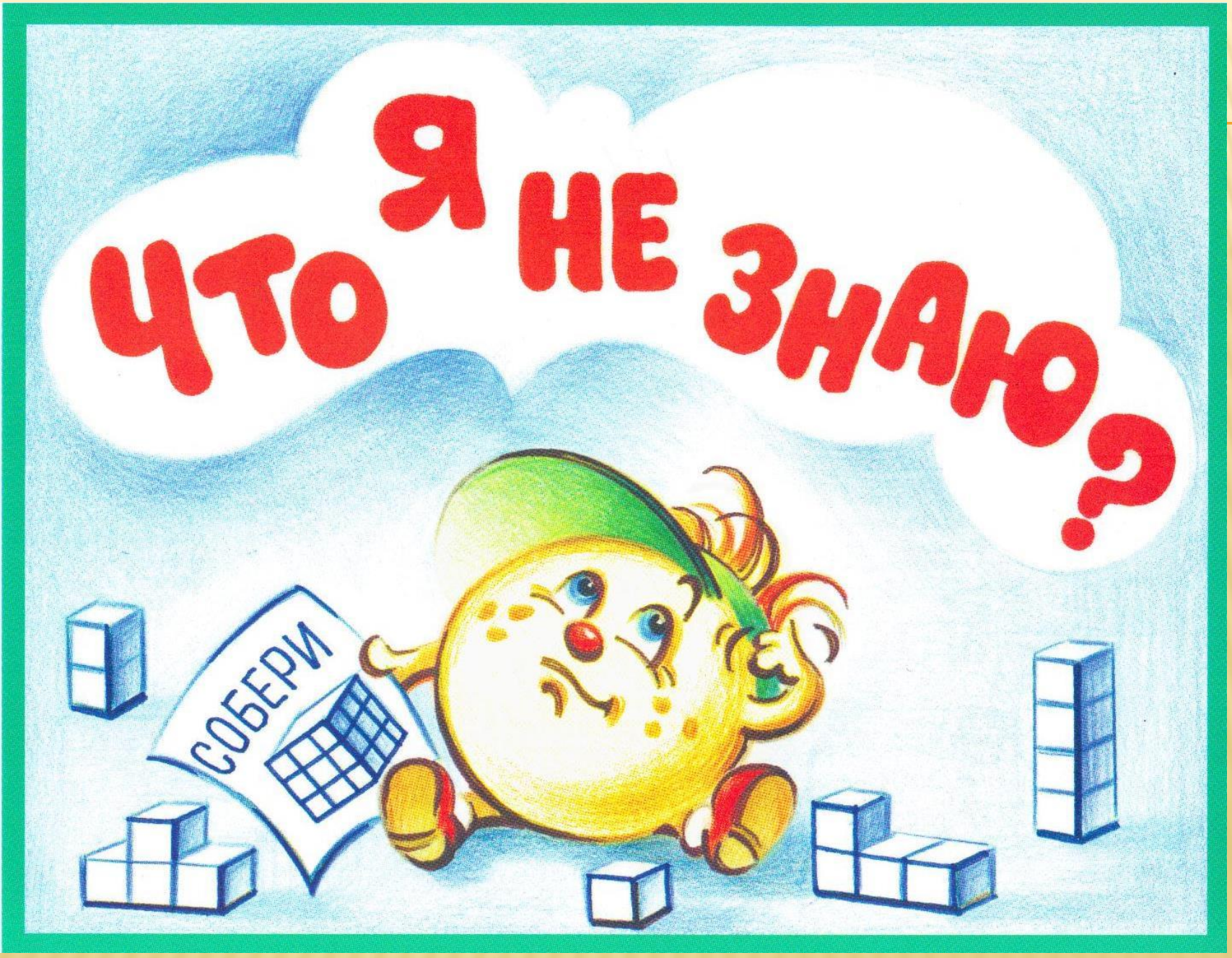
Что я не знаю?

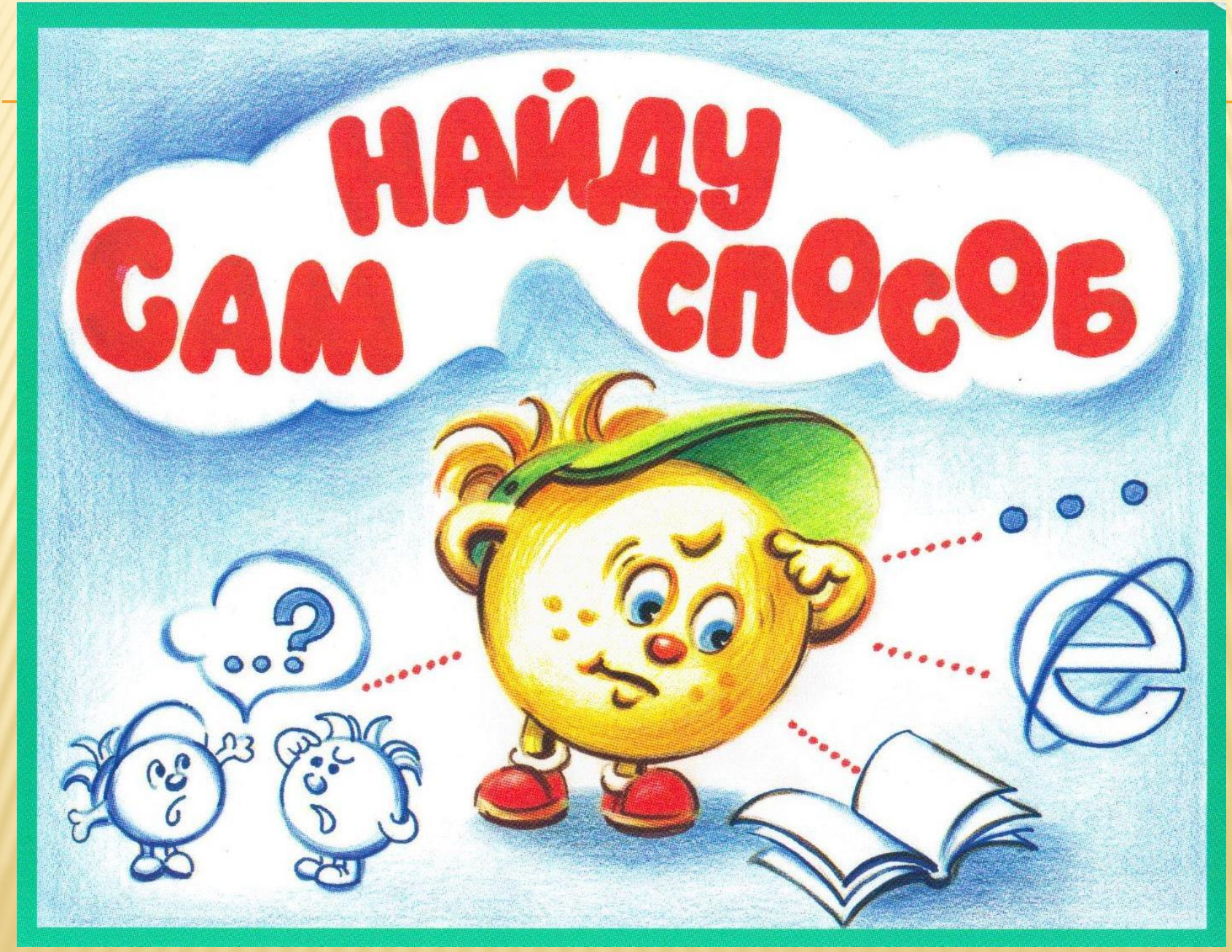

СОБЕРИ

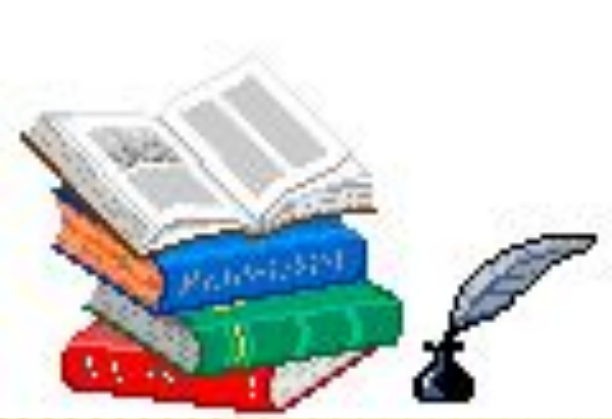

НАЙДУ
САМ СПОСОБ

ПРОВЕРЬ СЕБЯ

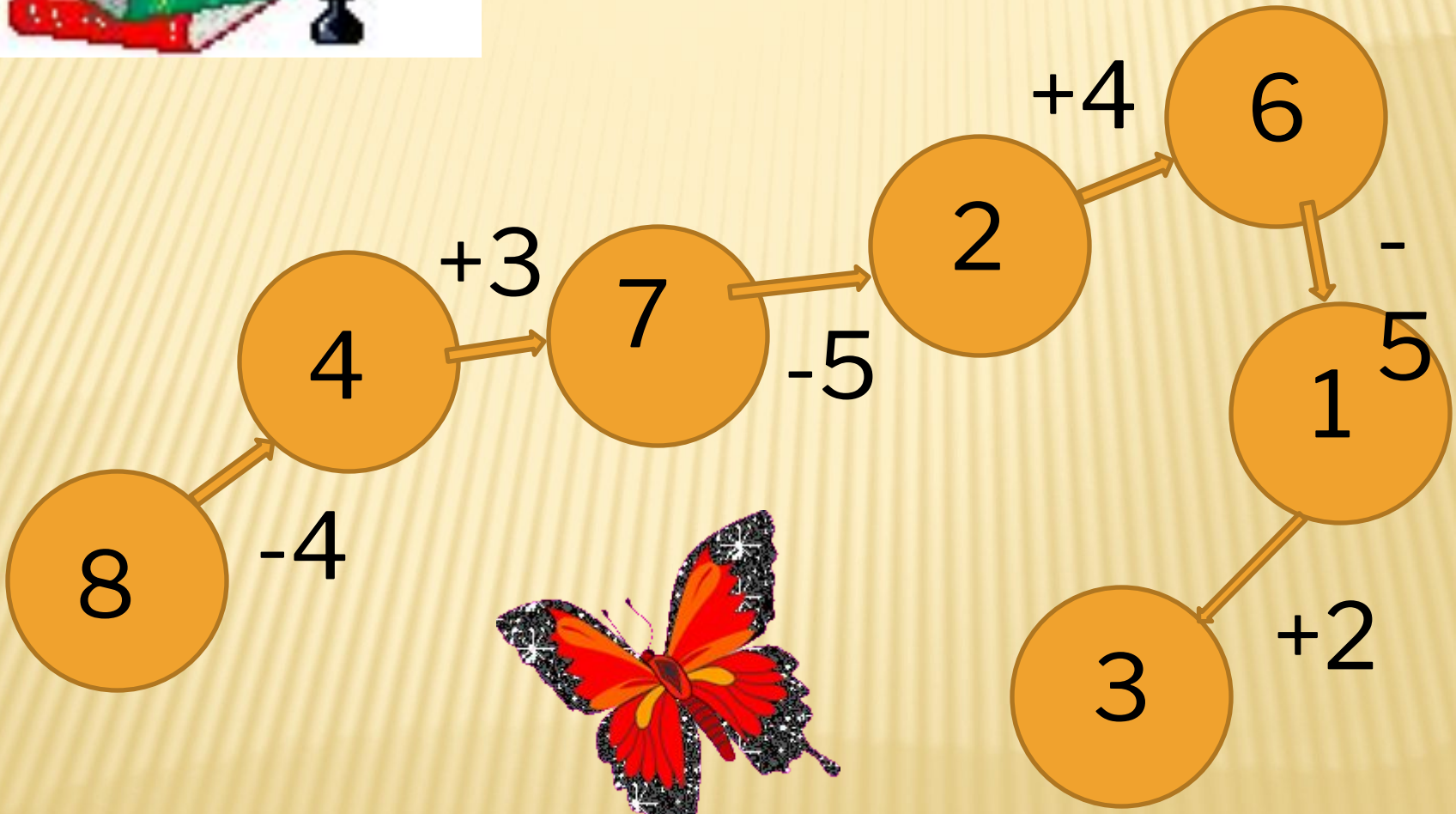

ВЫЧИСЛИТЕЛЬНАЯ МАШИНА

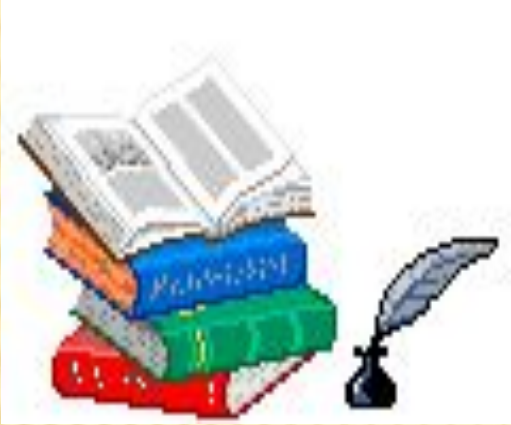

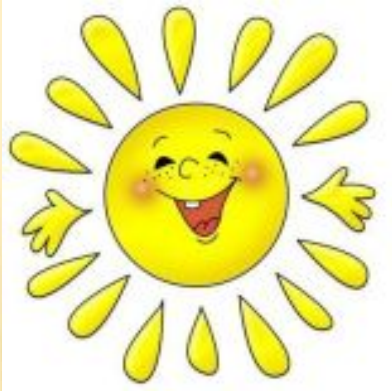

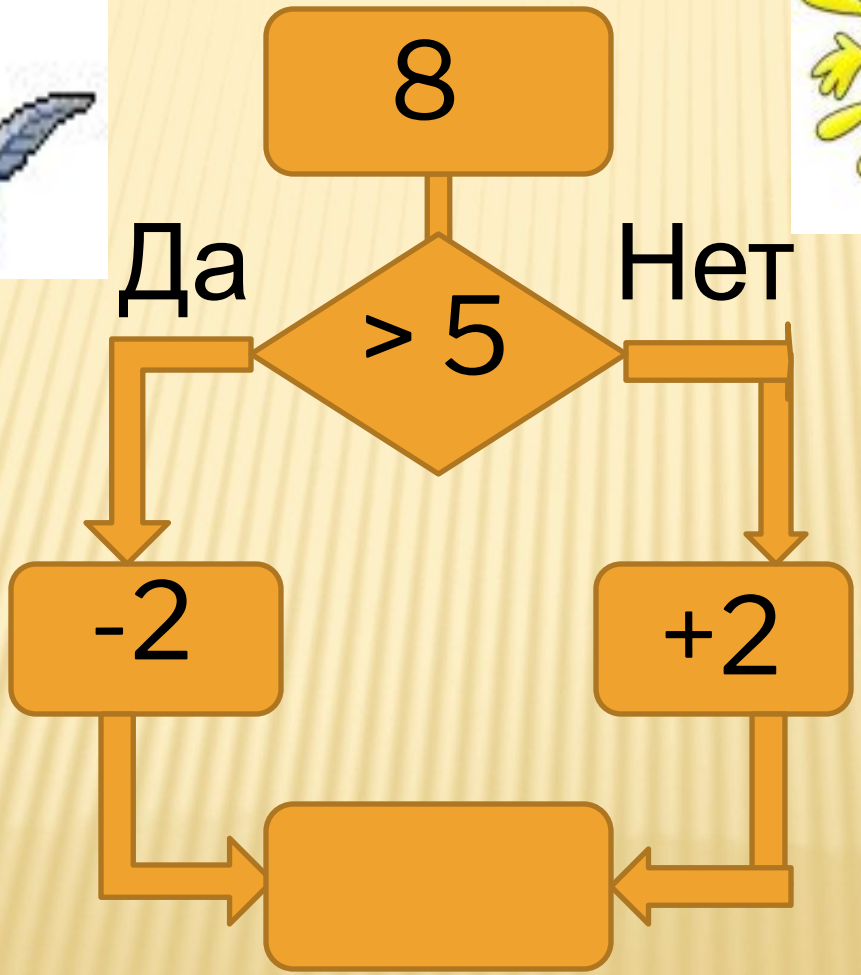

9

6

5

10

ВЫЧИСЛИТЕЛЬНАЯ МАШИНА

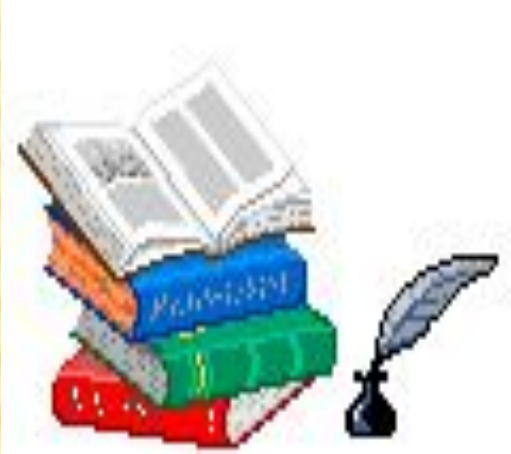

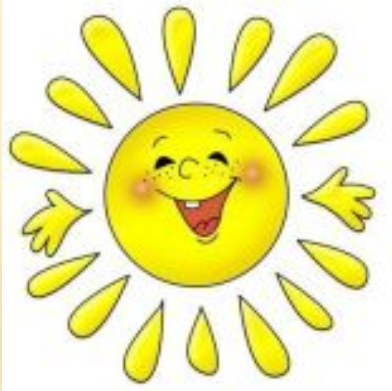

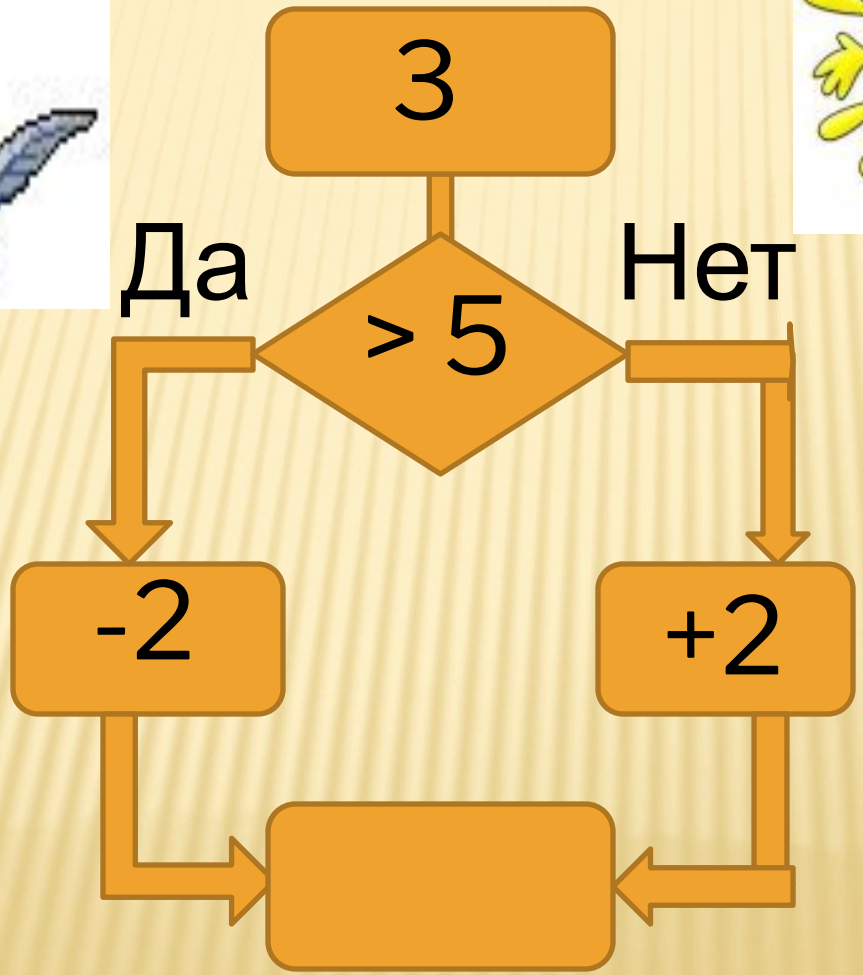

2

1

5

4

б)

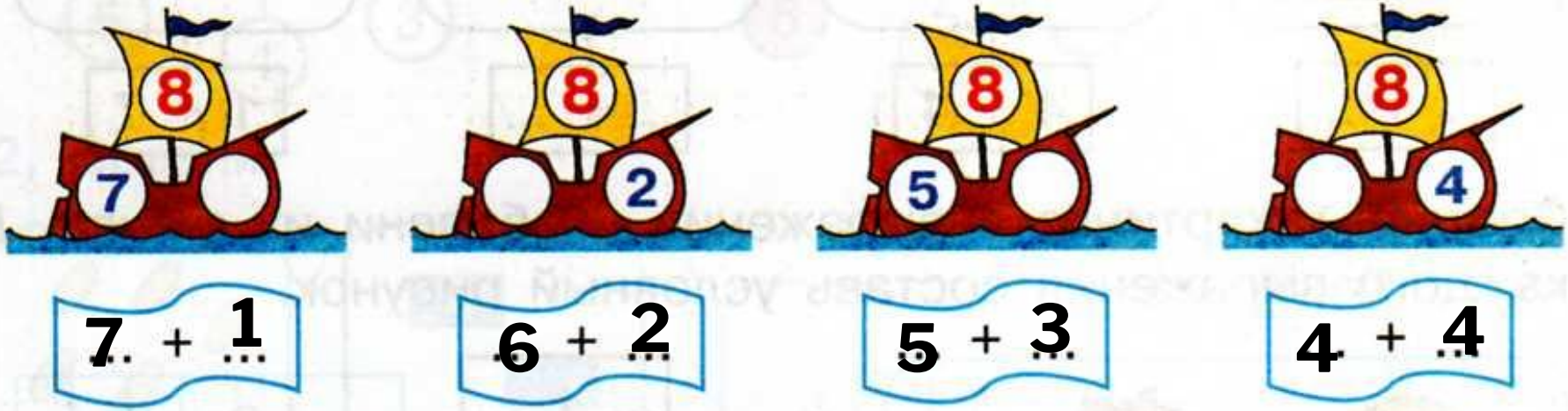

На какие части можно разбить число 8? Рассели числа в каюты и составь выражения.

а)

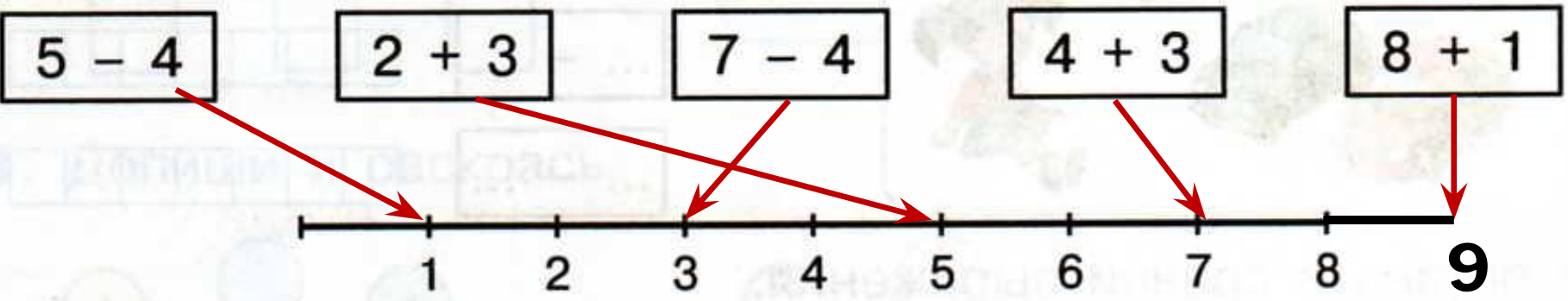

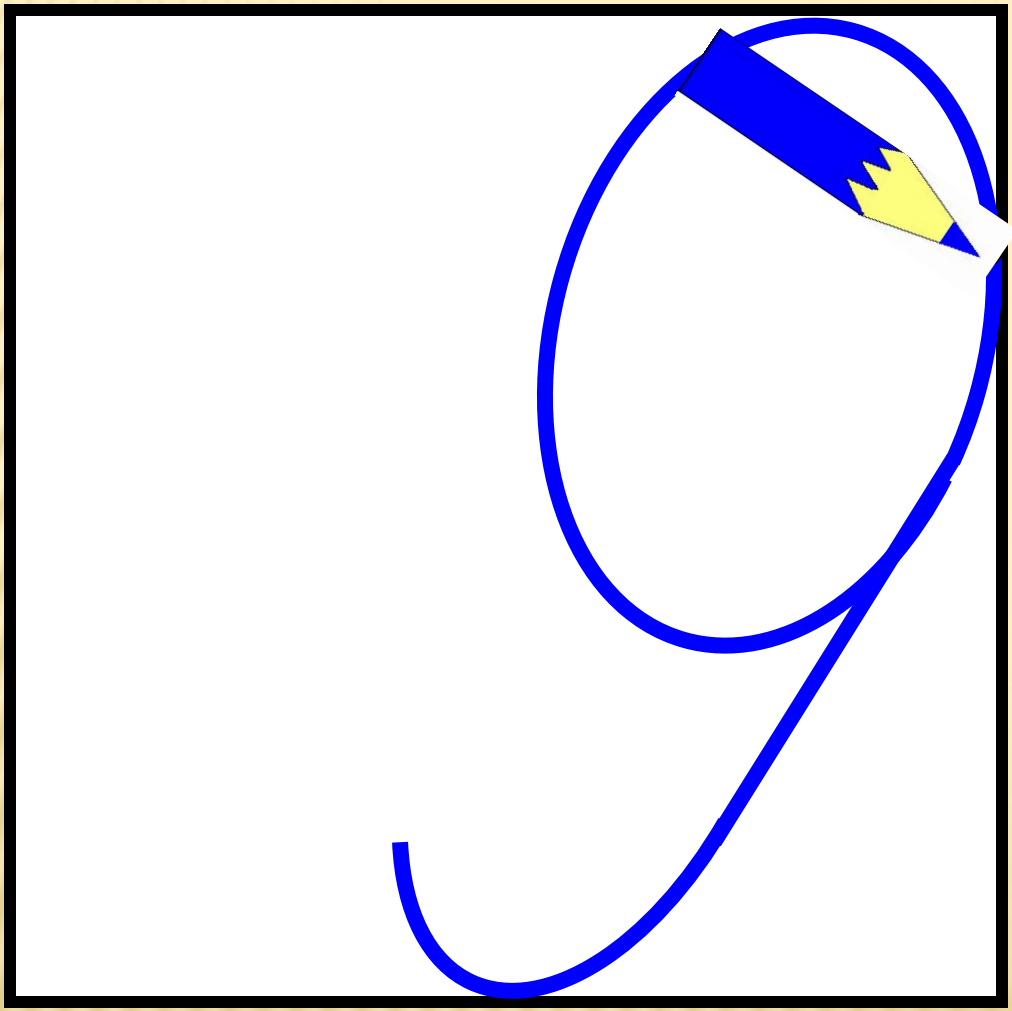

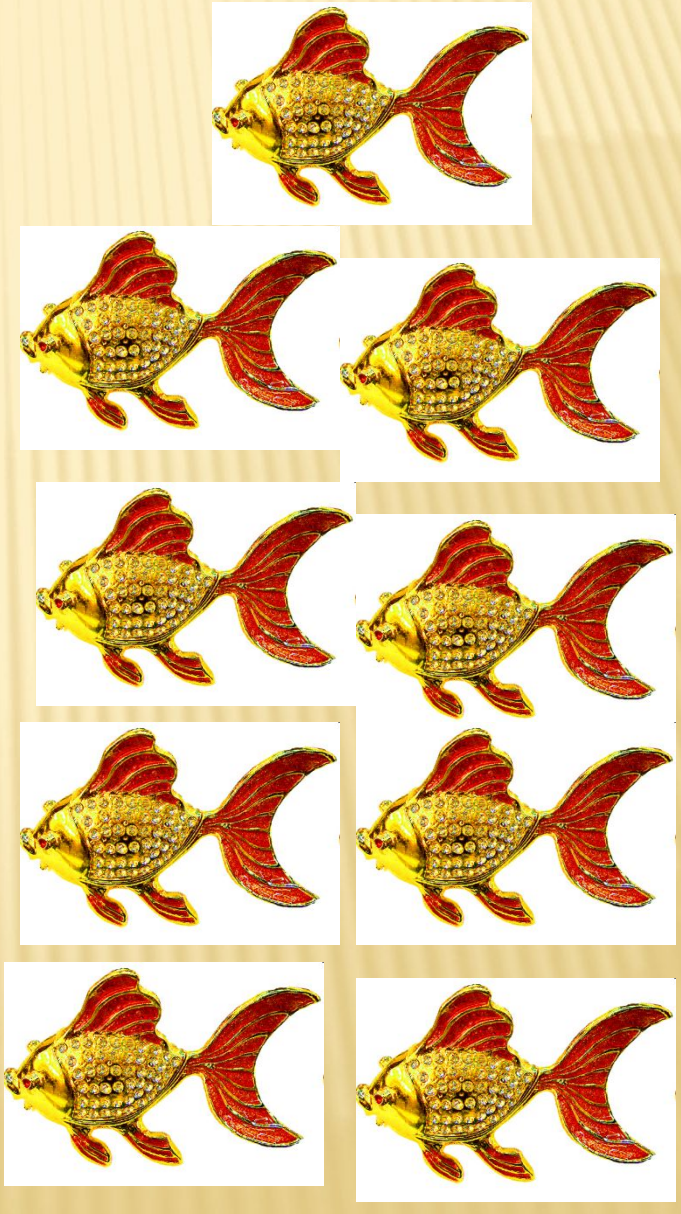

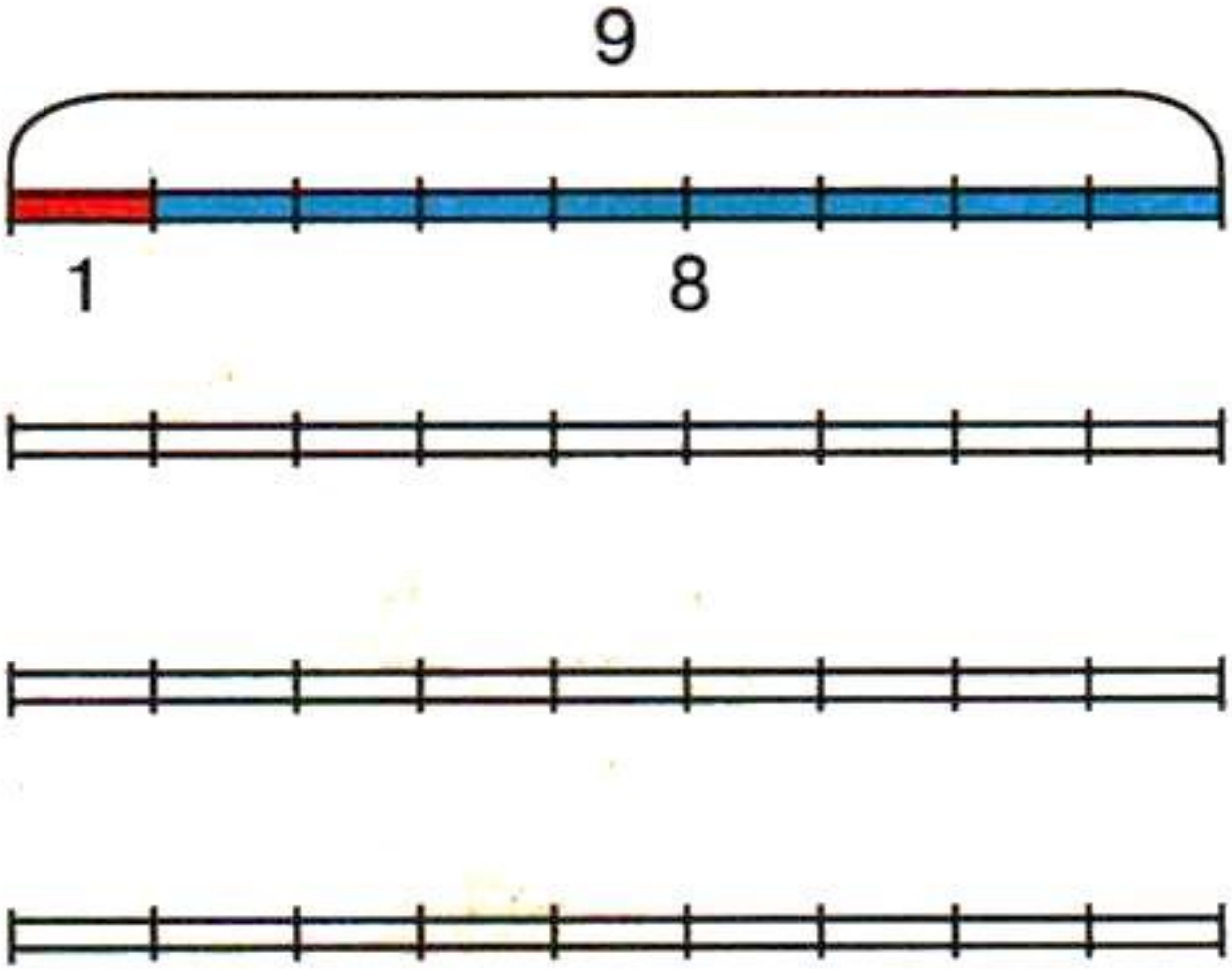

Соедини выражения с точками числового луча. Что ты замечаешь?

9
1
8

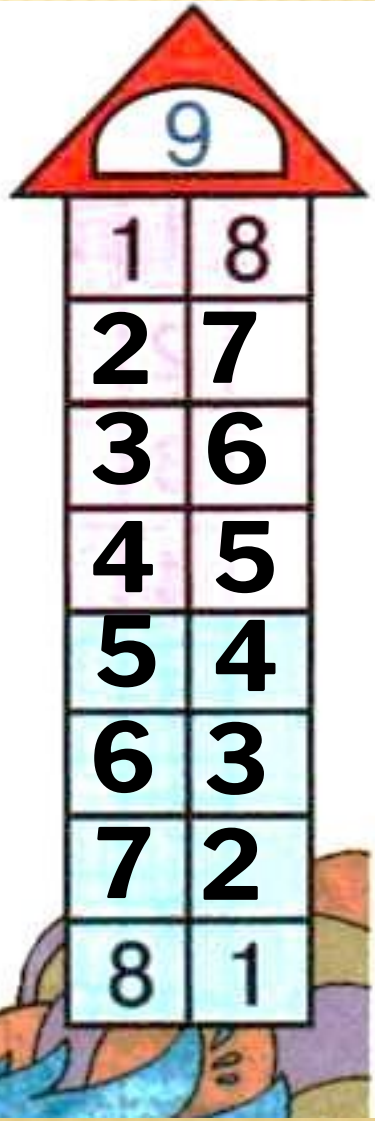
9
1 8
2 7
3 6
4 5
5 4
6 3
7 2
8 1

$\boxed{4} + 5 = 9$ $\quad 2 + \boxed{7} = 9$ $\quad \boxed{1} + 8 = 9$ $\quad 6 + \boxed{3} = 9$

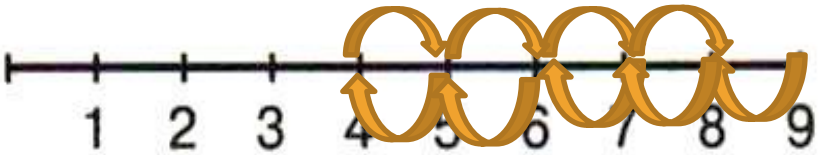

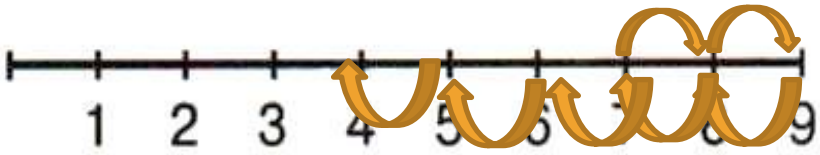

На числовом отрезке выполни действия и найди ответ.

$9 - 3 - 2 + 4 = \boxed{8}$ $\quad 7 + 2 - 4 - 1 = \boxed{4}$

Сравни числа, используя числовой отрезок.

$9 \boxed{>} 5$ $\quad 3 \boxed{<} 9$ $\quad 6 \boxed{<} 9$ $\quad 9 \boxed{>} 2$

Спасибо за урок!