Число и цифра 2

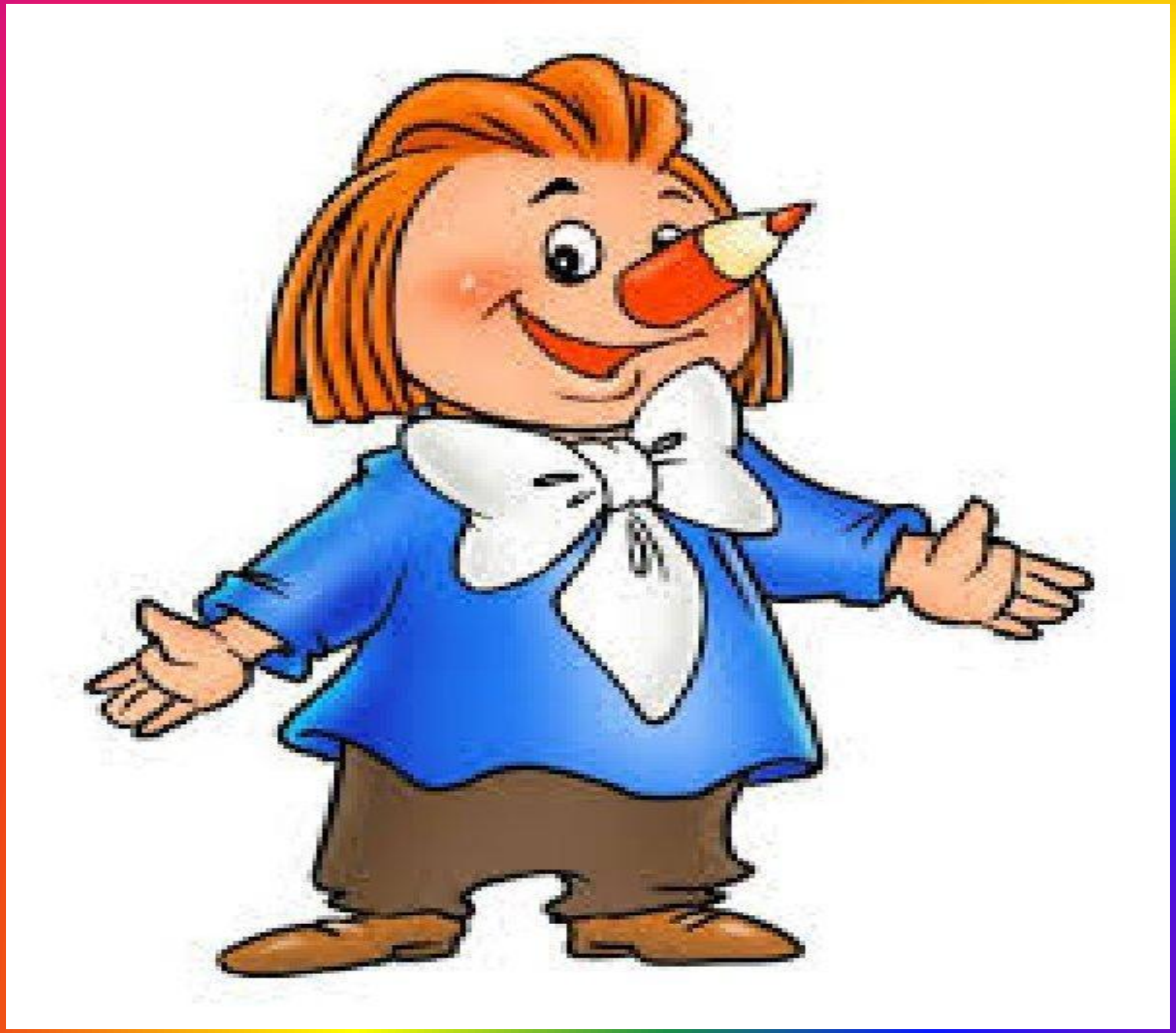

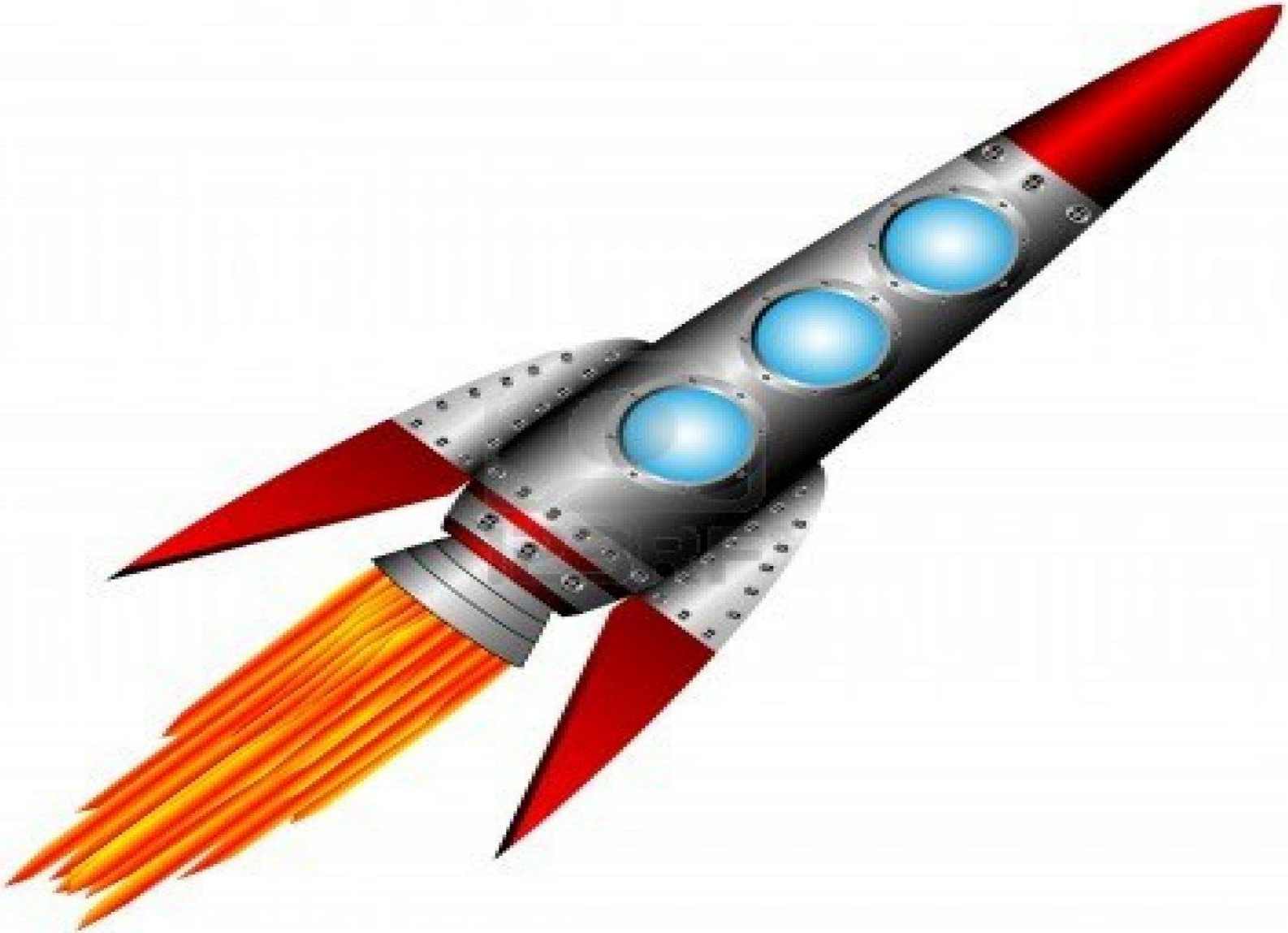

Продолжи фразу

Если сосна выше берёзы, то берёза…

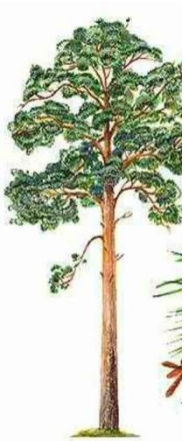

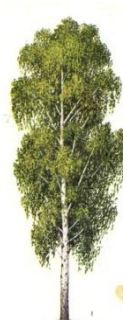

Если ствол дуба толще ствола осины, то ствол осины…

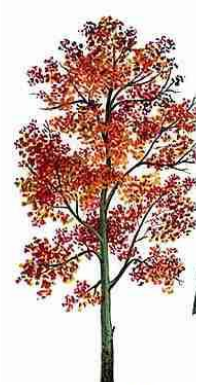

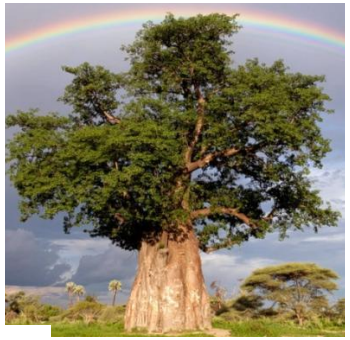

Если куст ниже дерева, то дерево

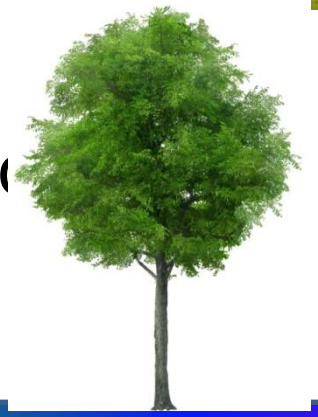

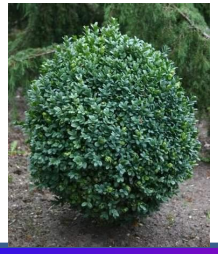

Сравни

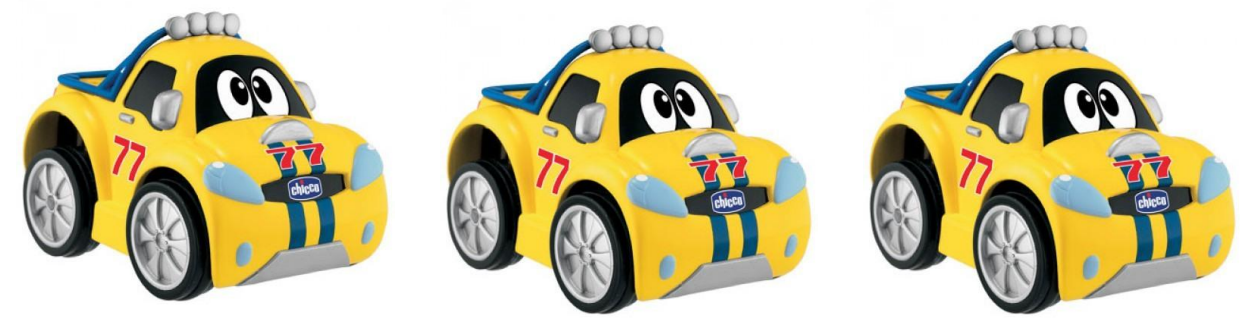

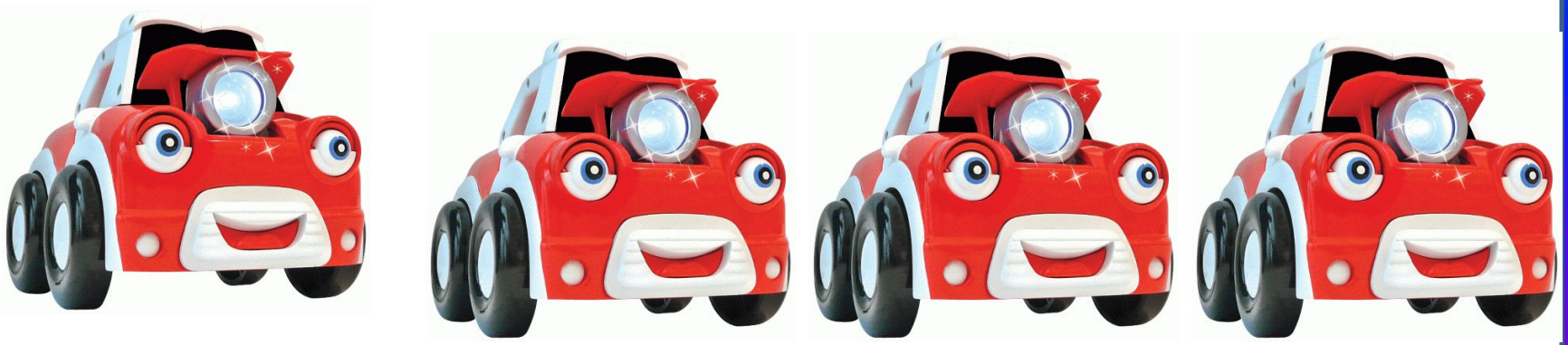

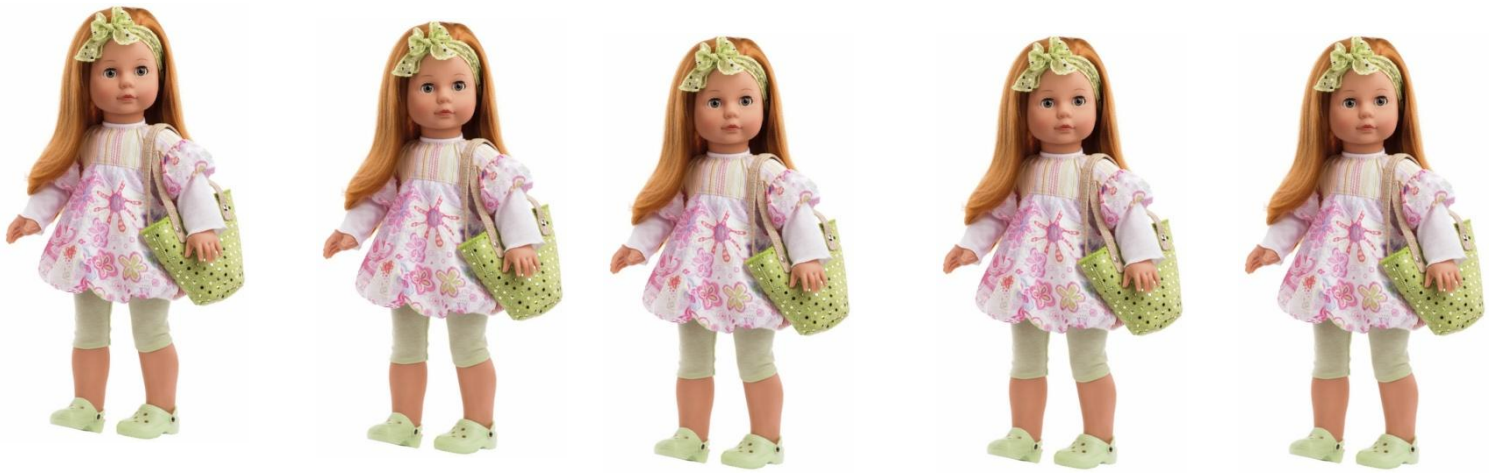

У Кати было 3 куклы. Стало на 2 больше. Сколько стало?

5

Назови фигуры в ряду, продолжи ряд

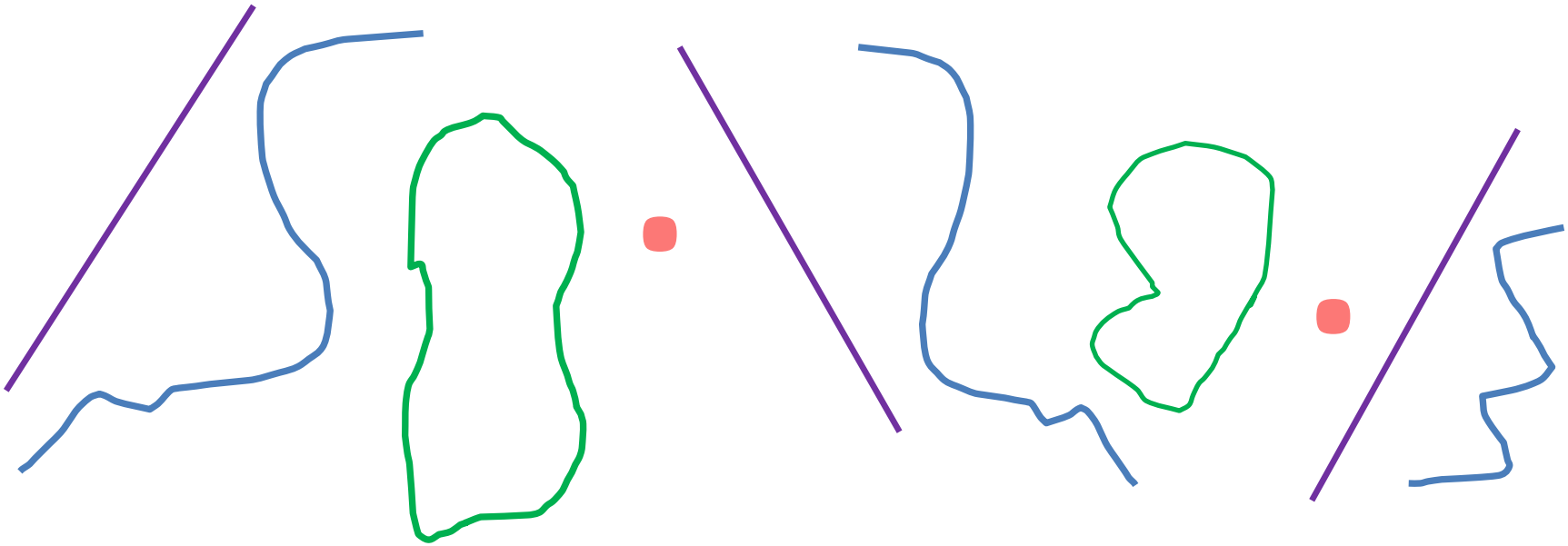

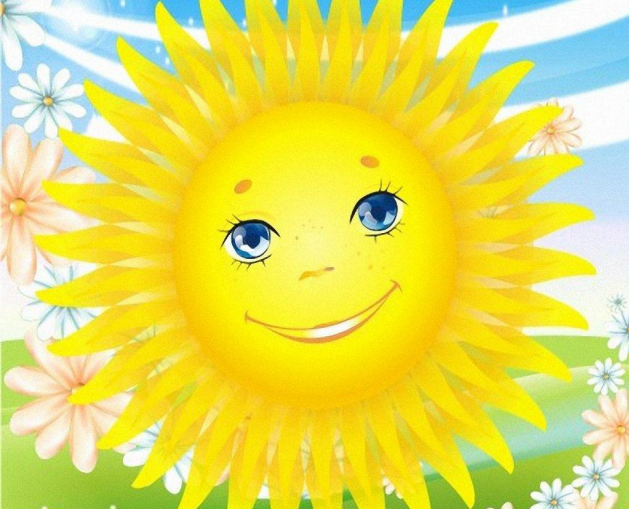

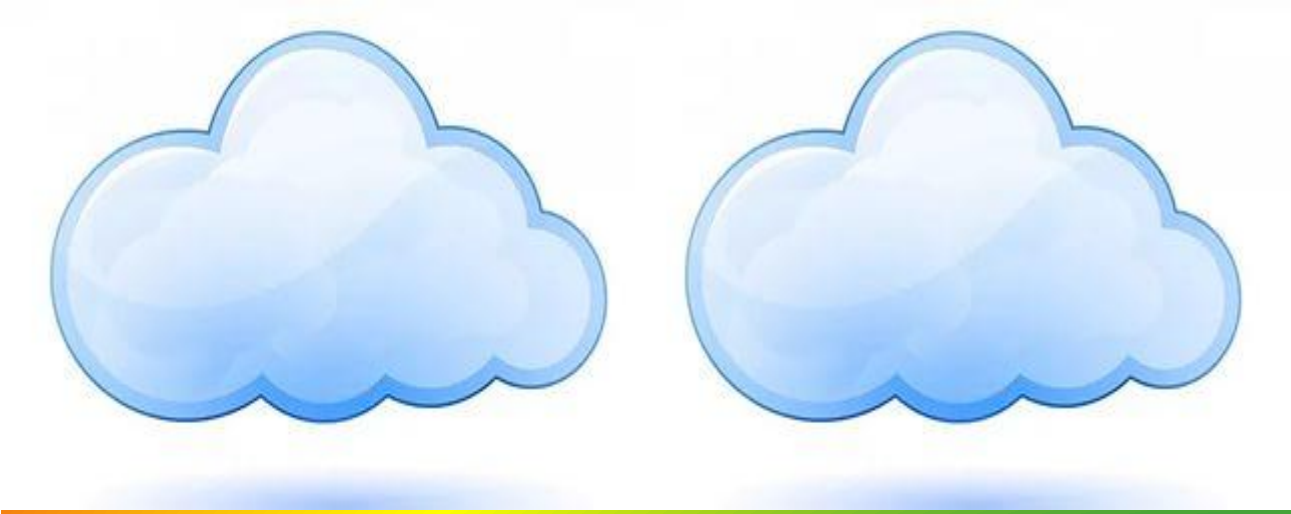

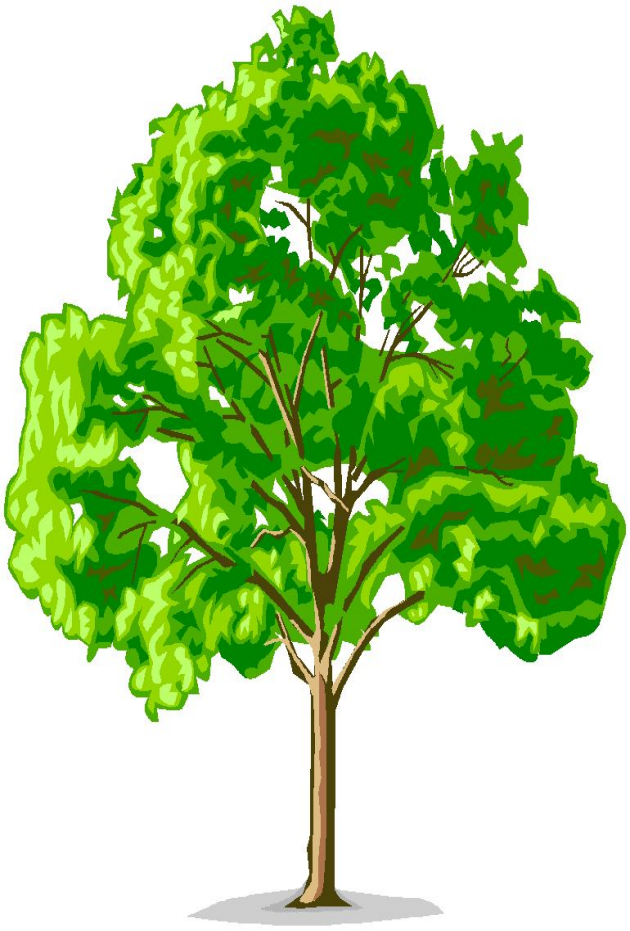

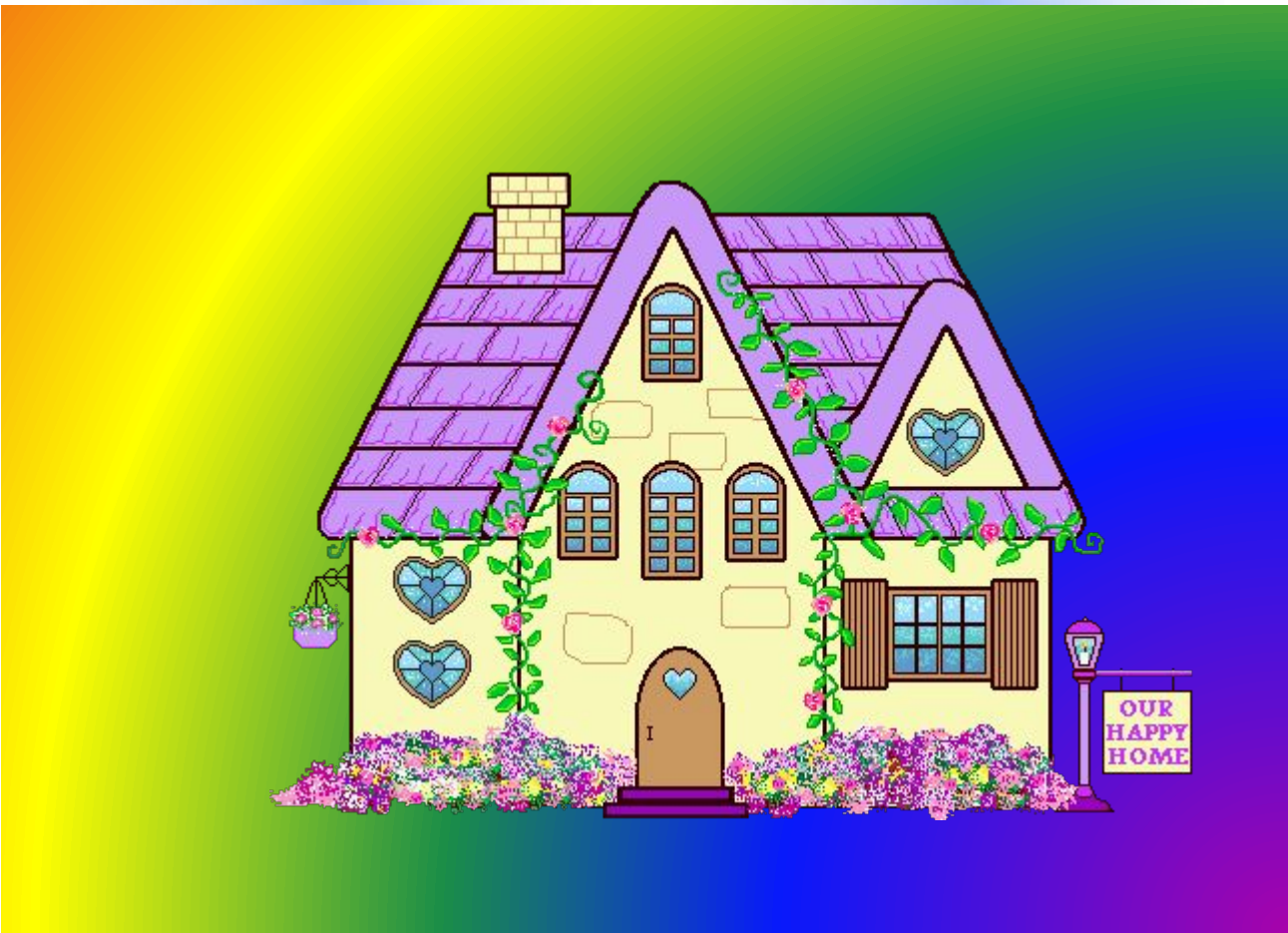

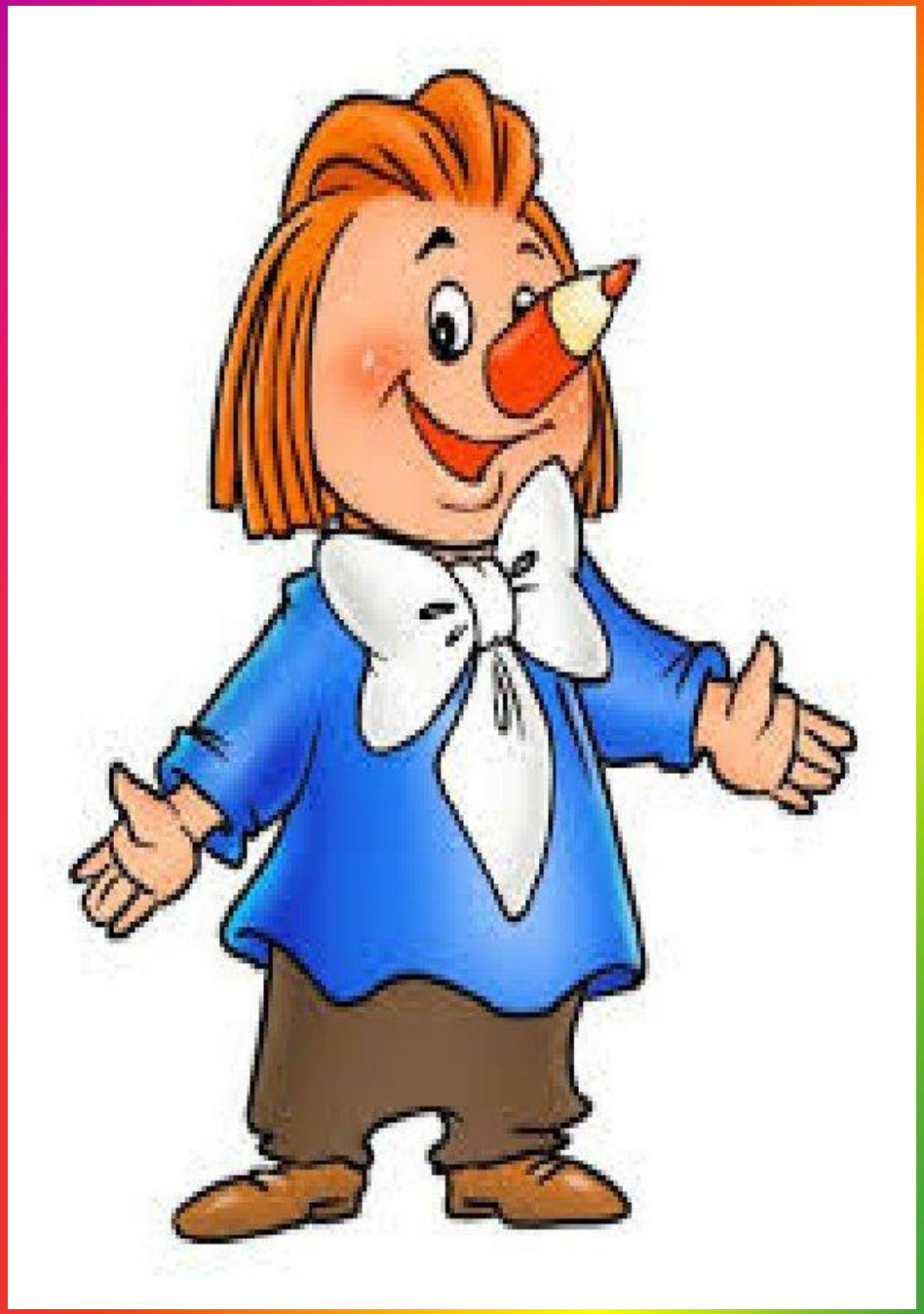

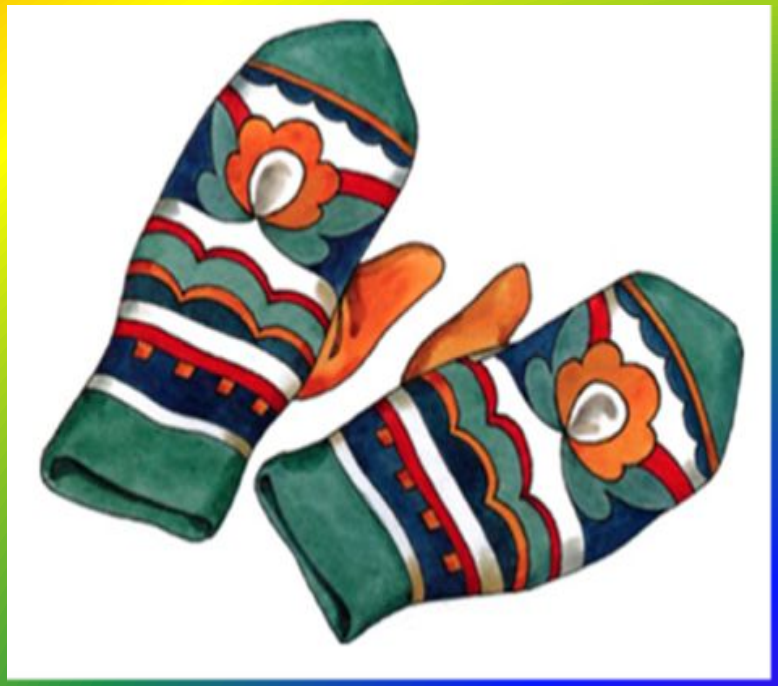

OUR
HAPPY
HOME

Учимся писать цифру

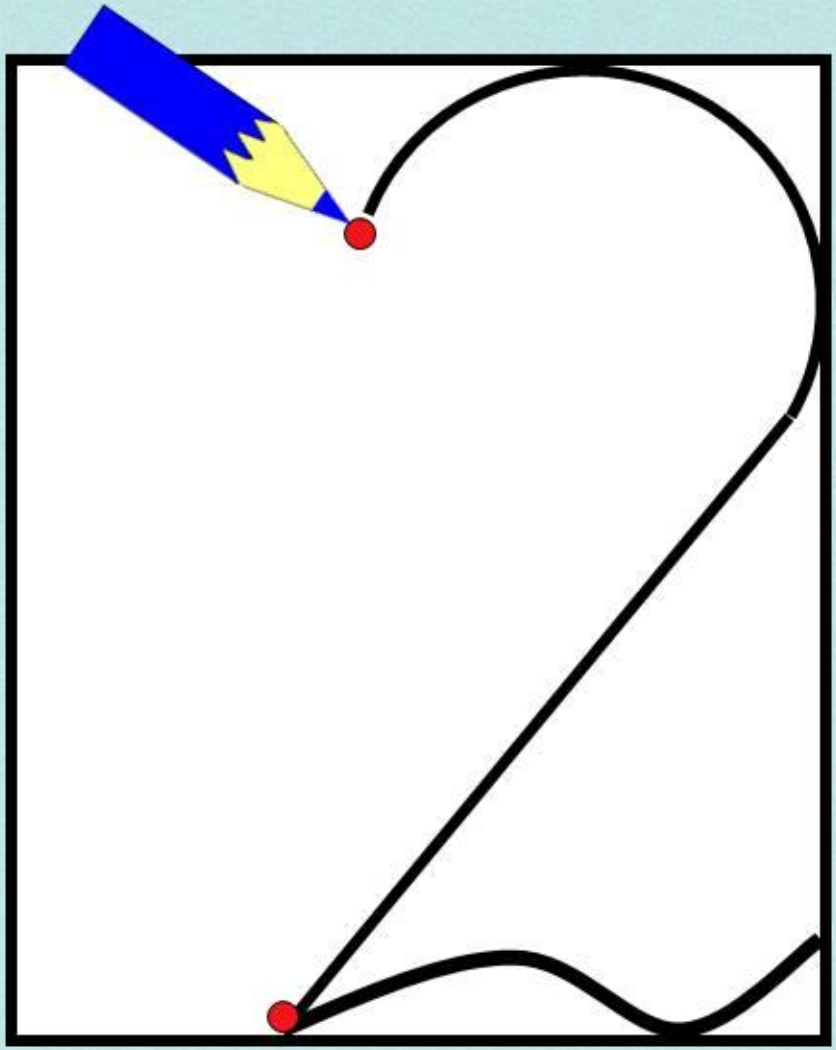

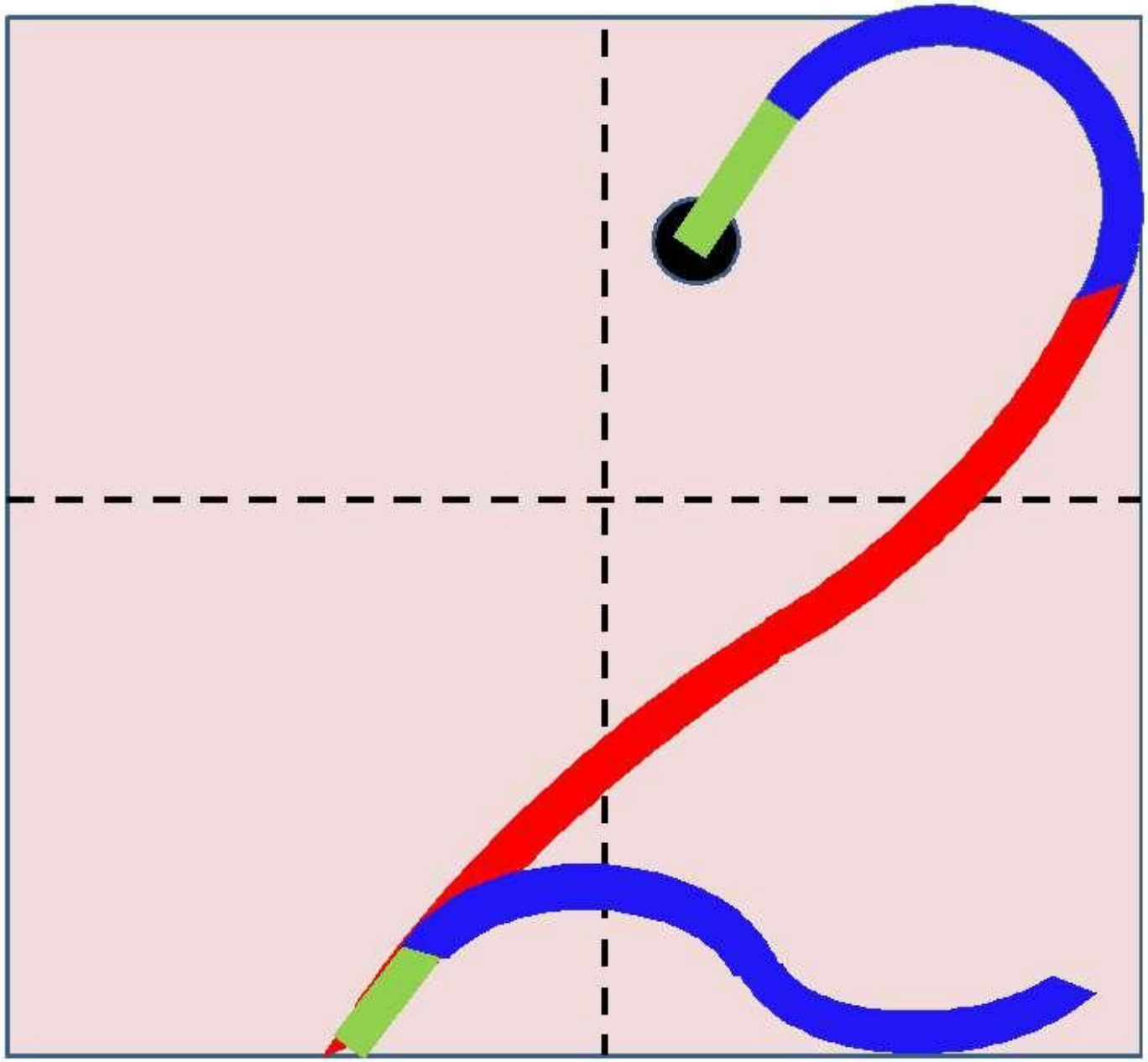

Два похожа на гусёнка
С длинной шеей,
Шеей тонкой.