2013

UNIVERSIADE
KAZAN
2013
RUSSIA

Юни

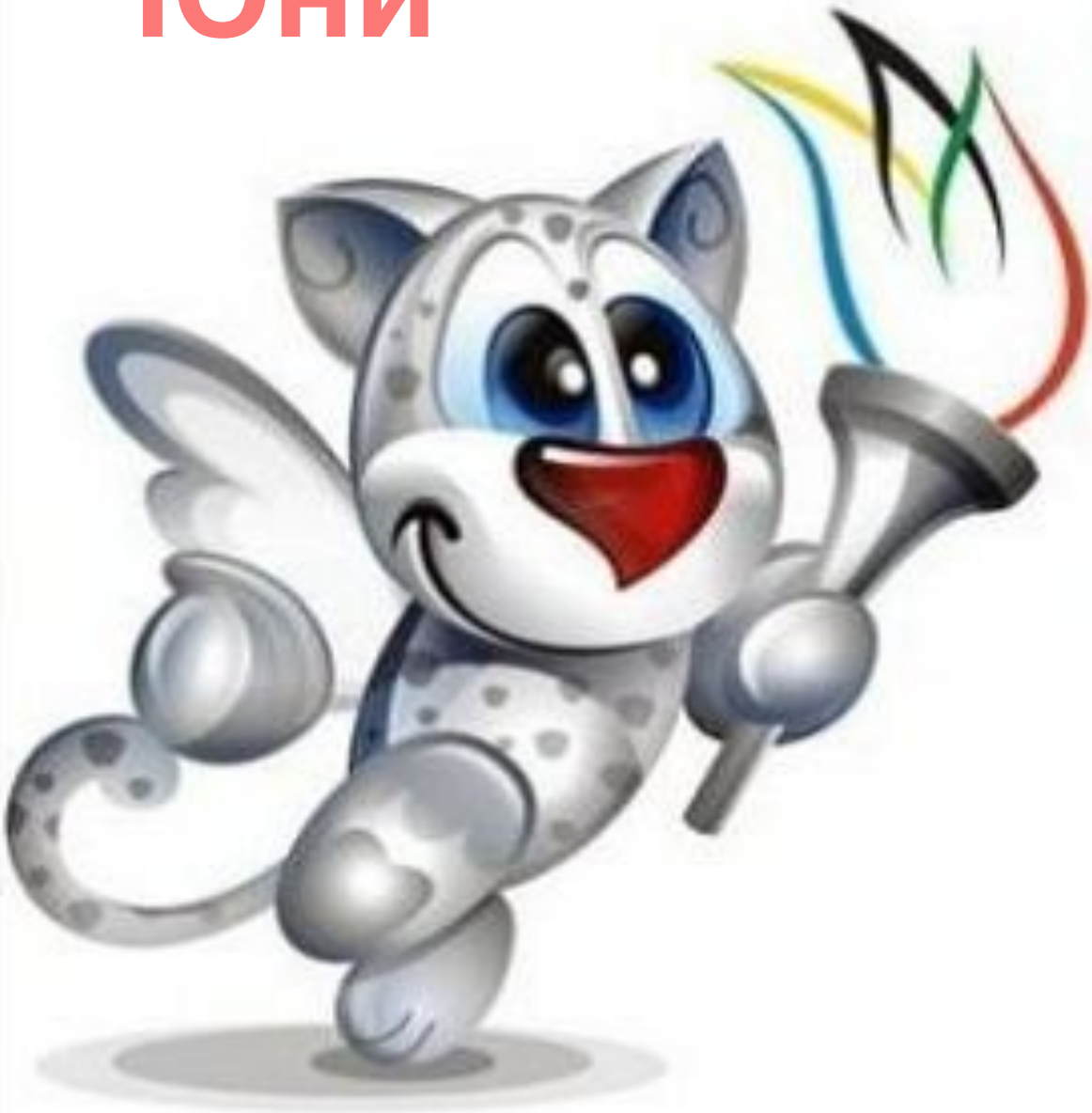

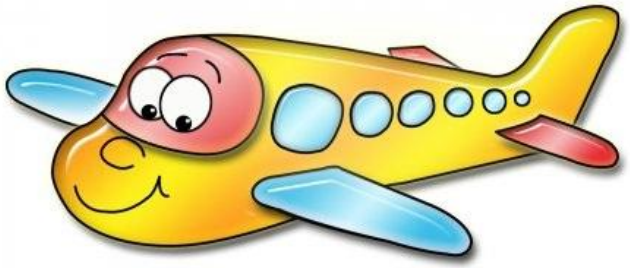

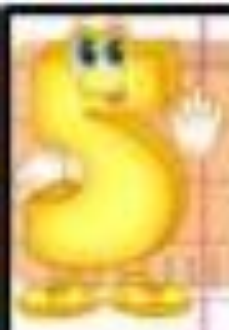

$$\begin{array}{r} 188 \\ +\ 216 \\ \hline \end{array} \qquad \begin{array}{r} 65 \\ +\ 14 \\ \hline \end{array} \qquad \begin{array}{r} 149 \\ -\ 111 \\ \hline \end{array}$$

ДӘРЕСНЕҢ ТЕМАСЫ:

ӨЧУРЫНЛЫ САННАРНЫ БАГАНАЛАП КУШУ ҺӘМ АЛУ

Мисалларны чиш:

$$\begin{array}{r} 188 \\ +\ 216 \\ \hline 404 \end{array} \qquad \begin{array}{r} 149 \\ -\ 111 \\ \hline 38 \end{array}$$

126 + 257 = 383

678 – 108 = 570

474 + 139 = 613

468 - 126= 342

772 + 154 = 926

778 – 123 = 655

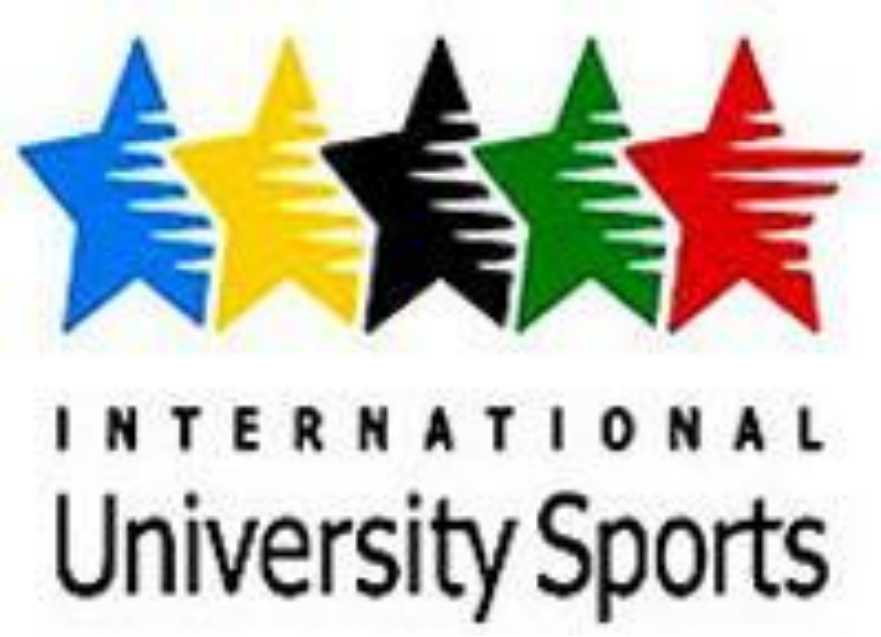

О	Ы	Д	Й	Л	З
383	655	613	342	570	926

1 нче

континент

«МАТЕМАТИК ФУТБОЛ»

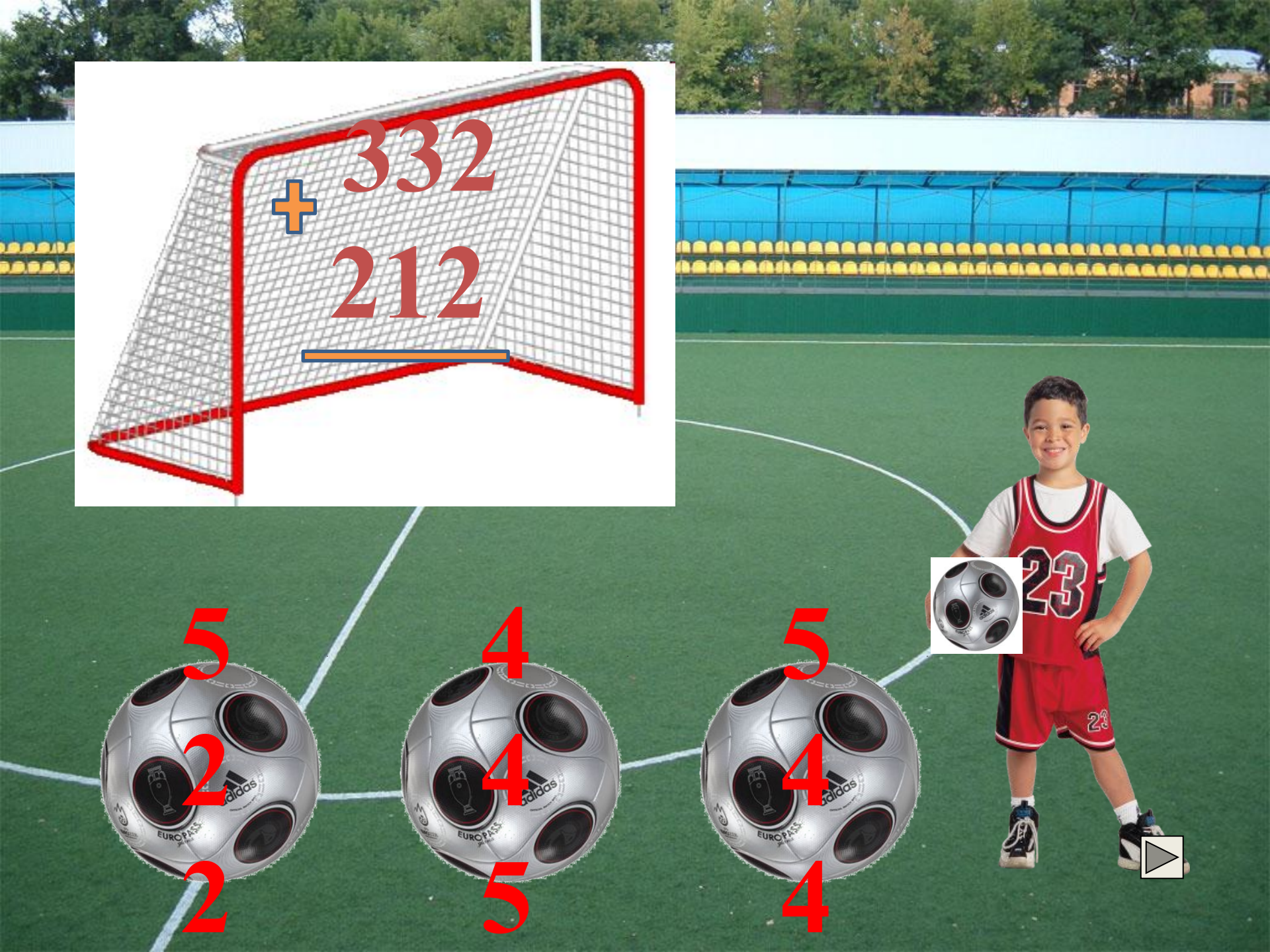
332
+
212
5
2
2
4
4
5
5
4
4

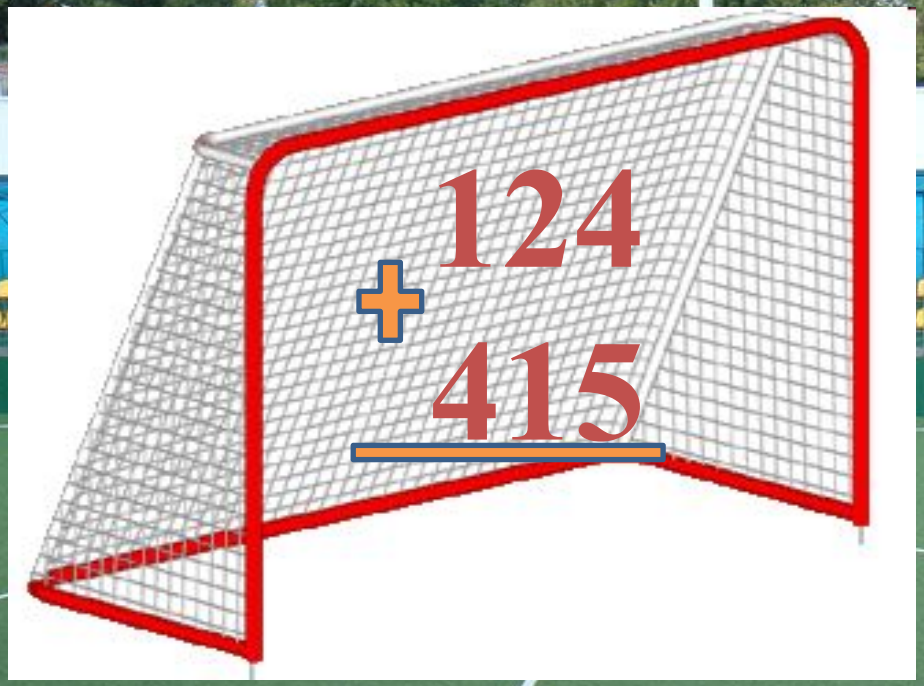

$$\begin{array}{r} 124 \\ +\ 415 \\ \hline \end{array}$$

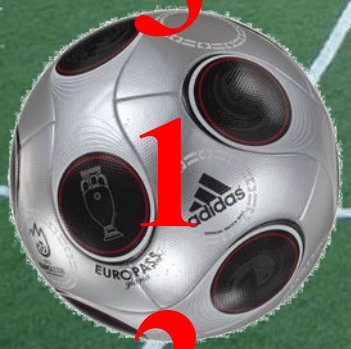

5
1
2

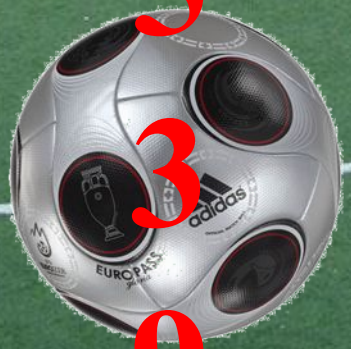

5
3
9

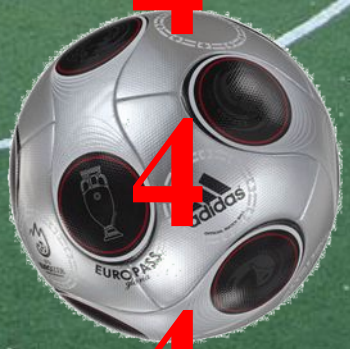

4
4
4

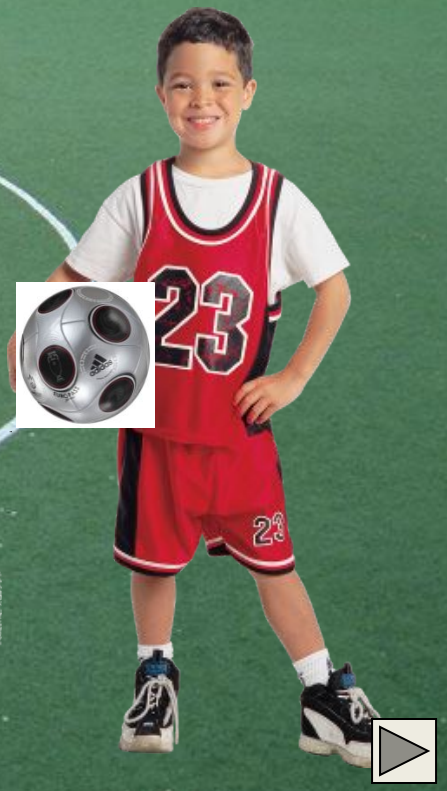

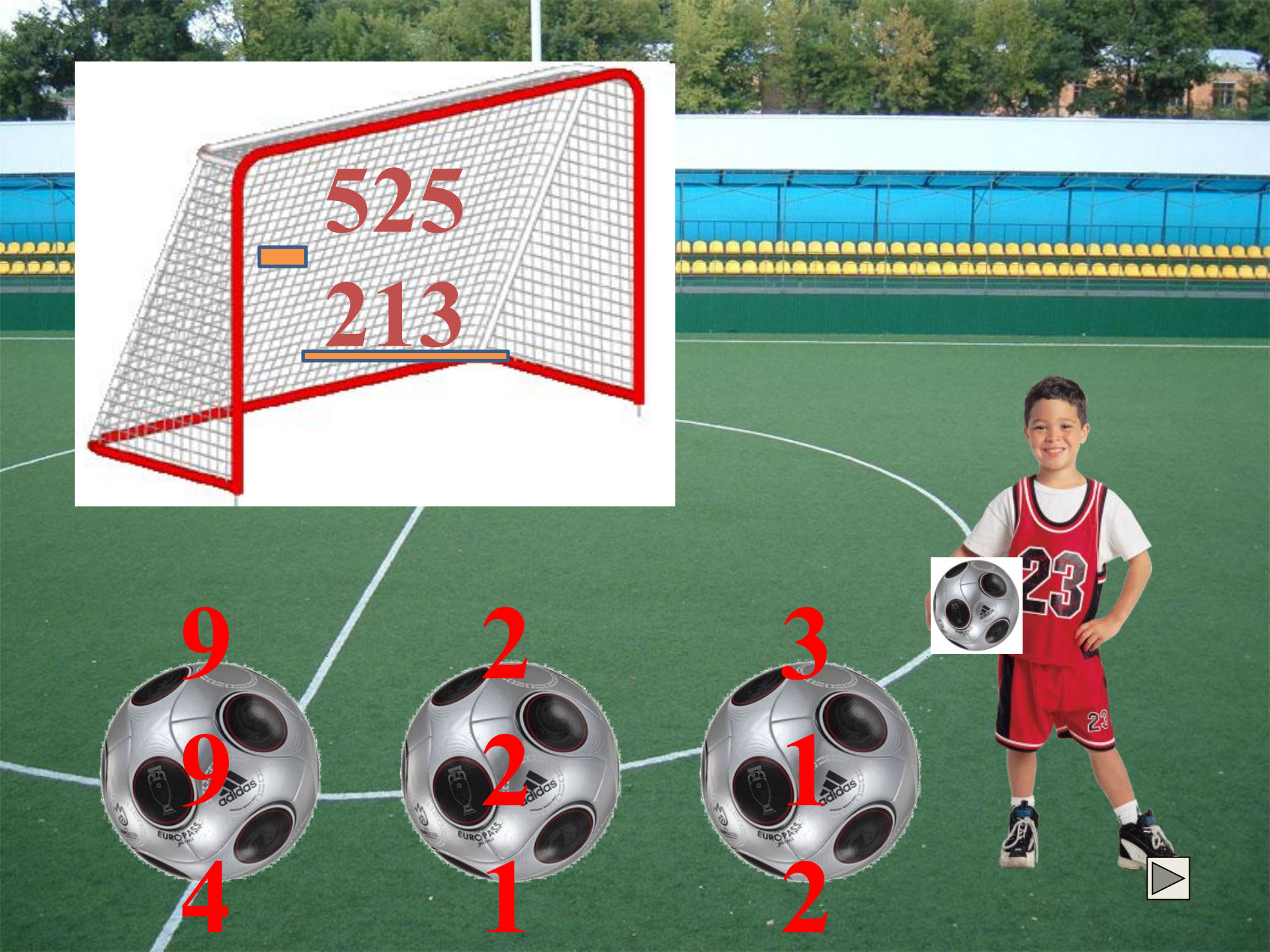
525
213
9
9
4
2
2
1
3
1
2

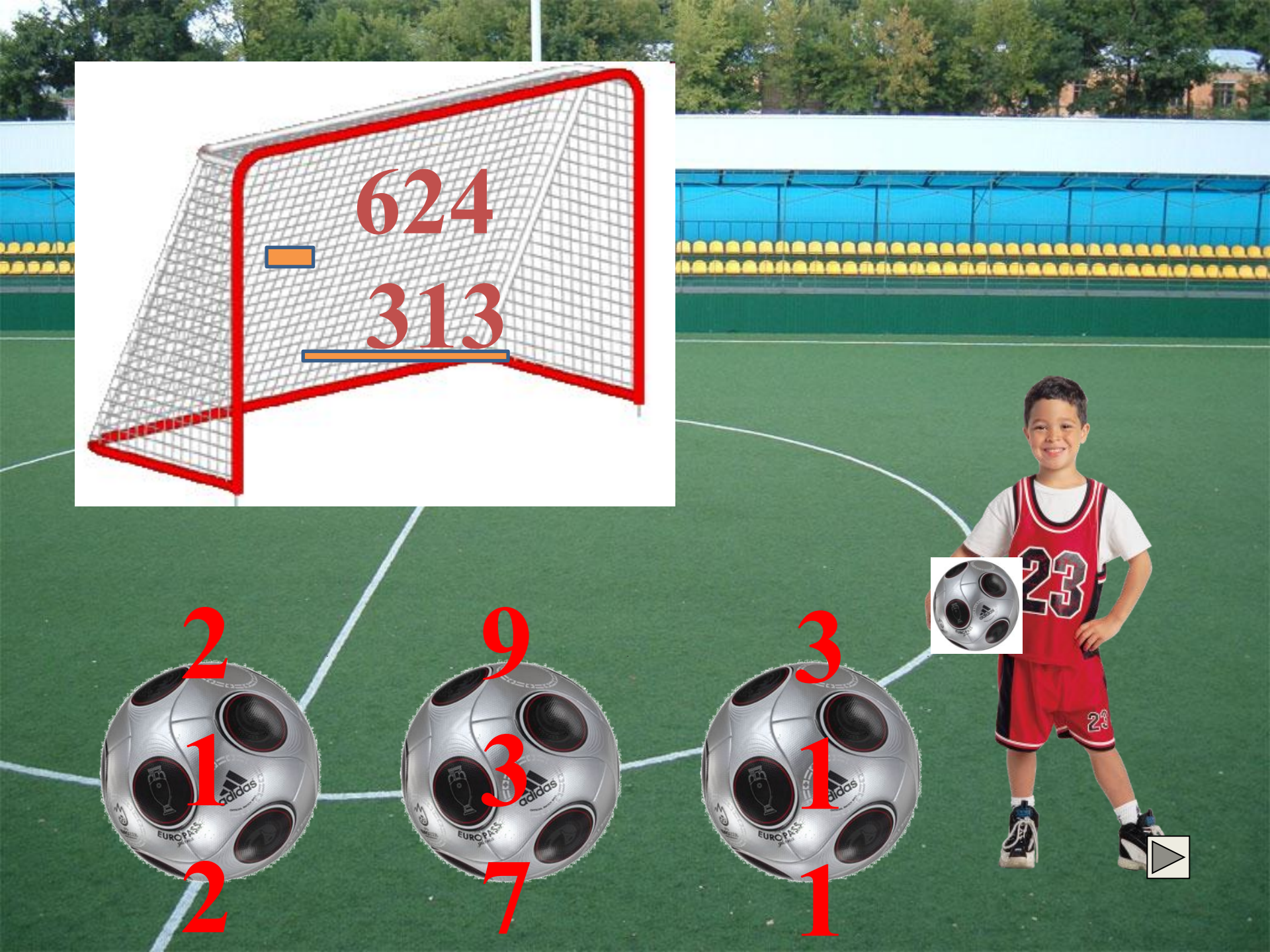
624
313
2
1
2
9
3
7
3
1
1

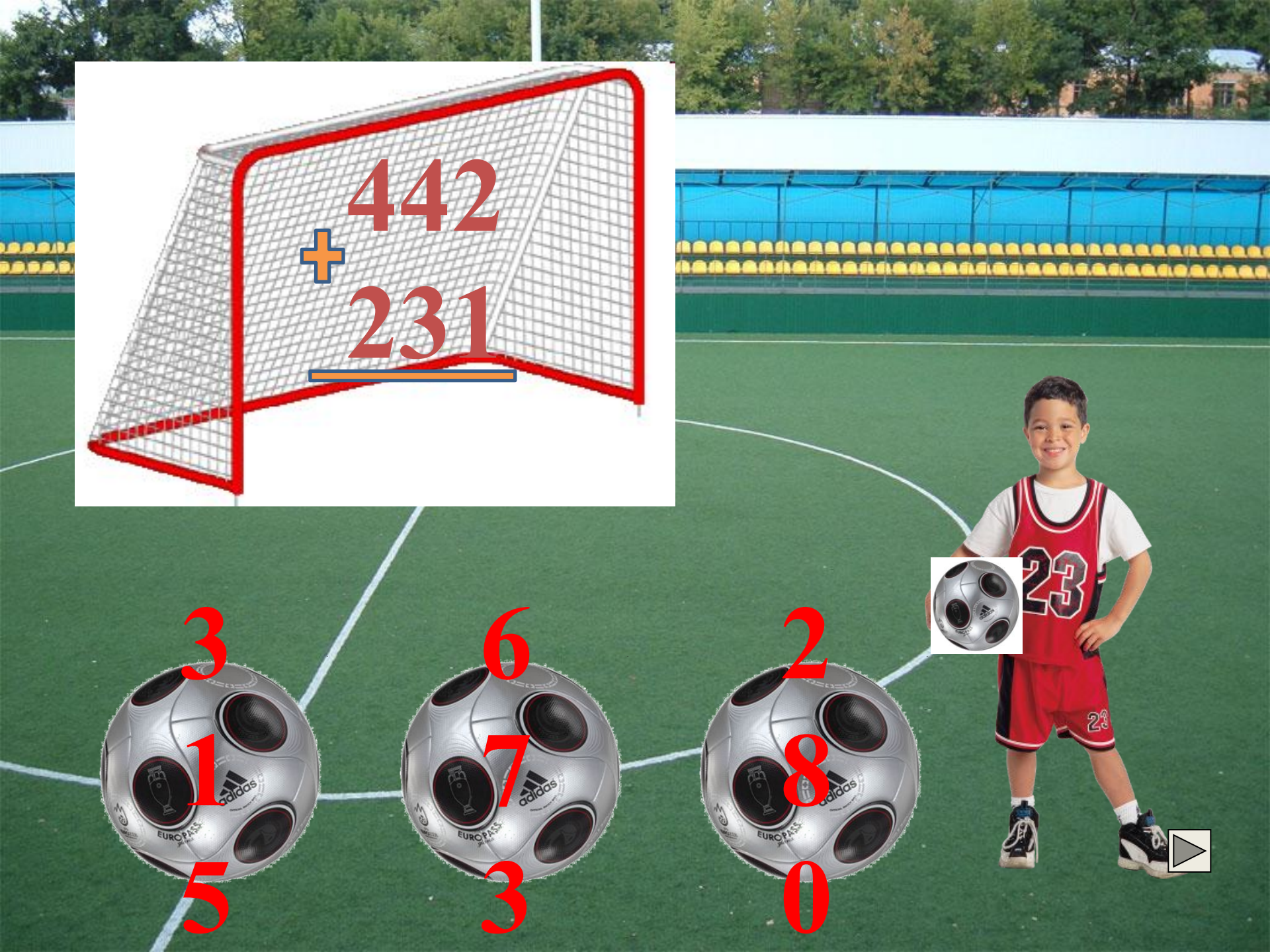
442
+
231
3
1
5
6
7
3
2
8
0

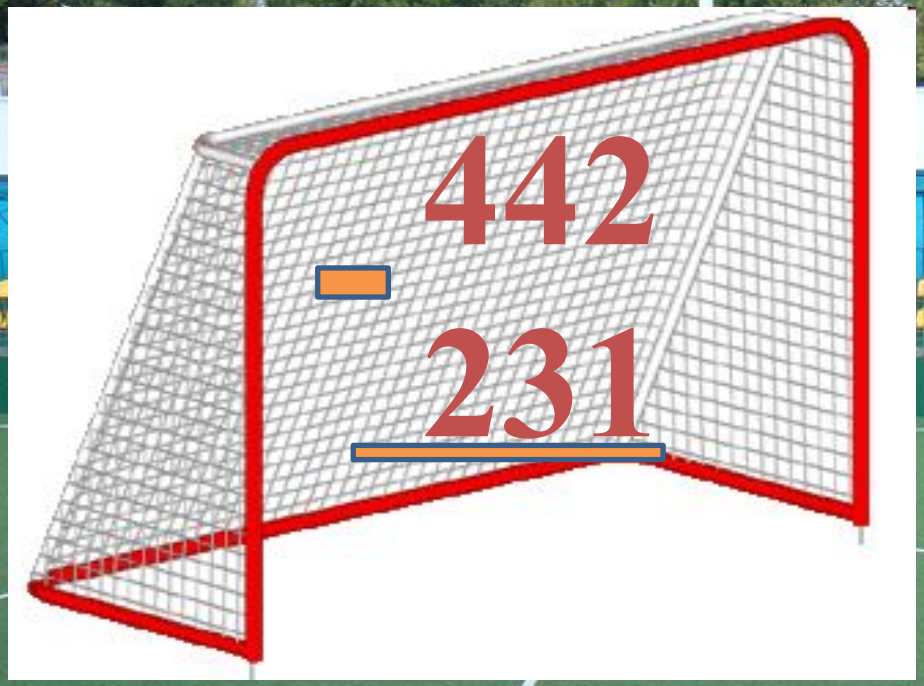

2
3
0

2
1
1

4
4
0

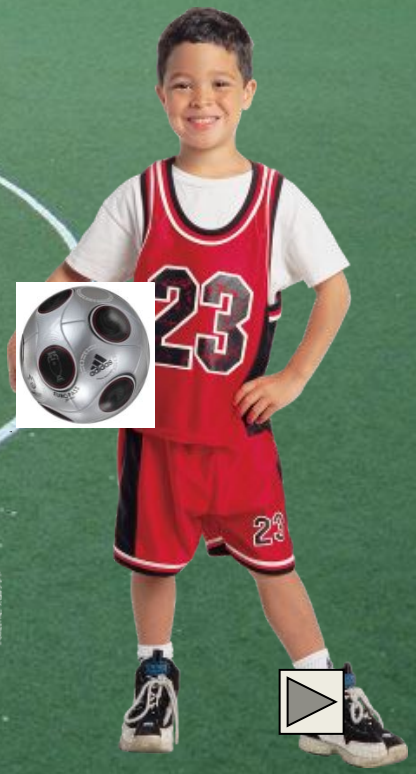

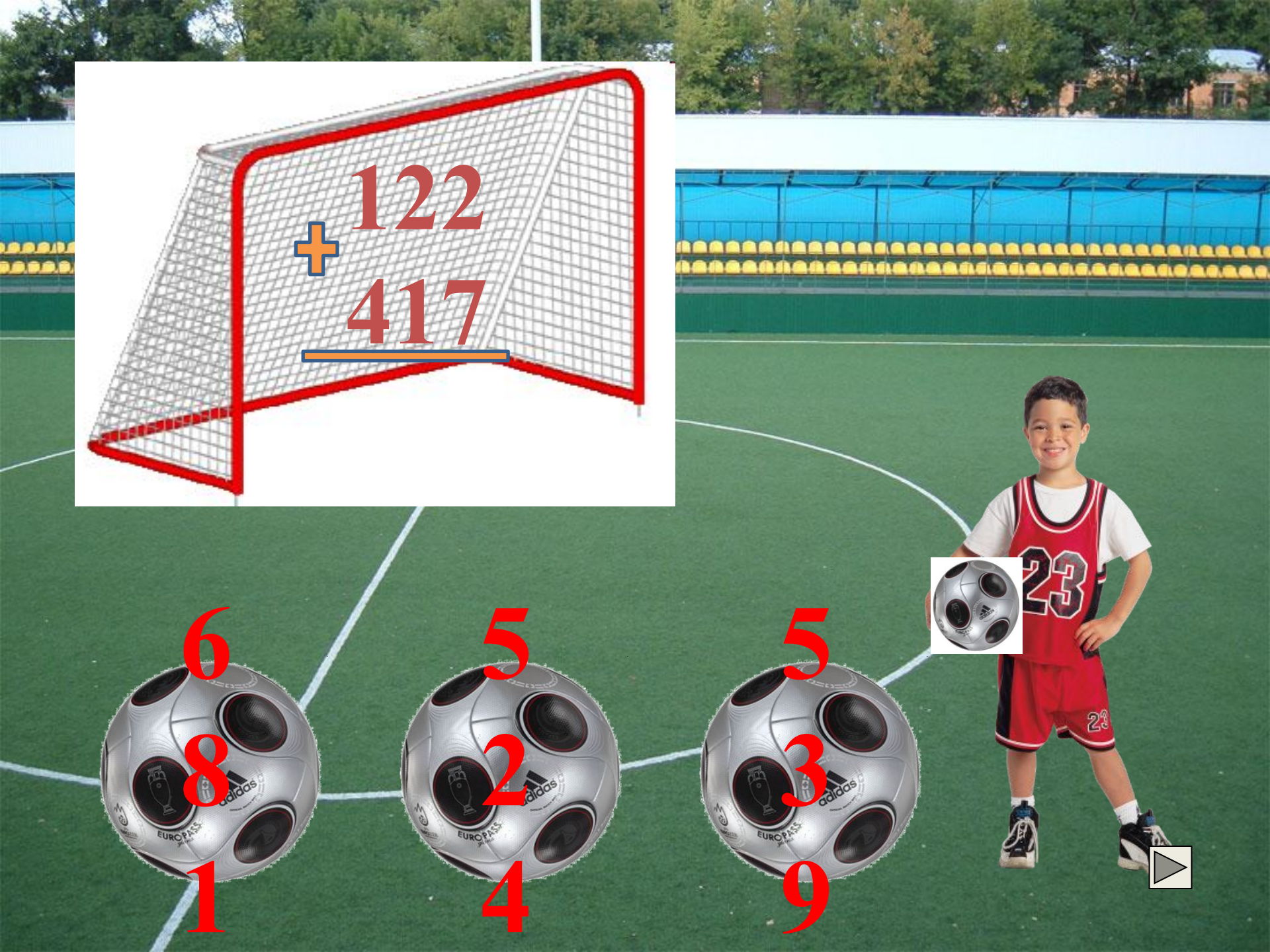
122
+
417
6
8
1
5
2
4
5
3
9

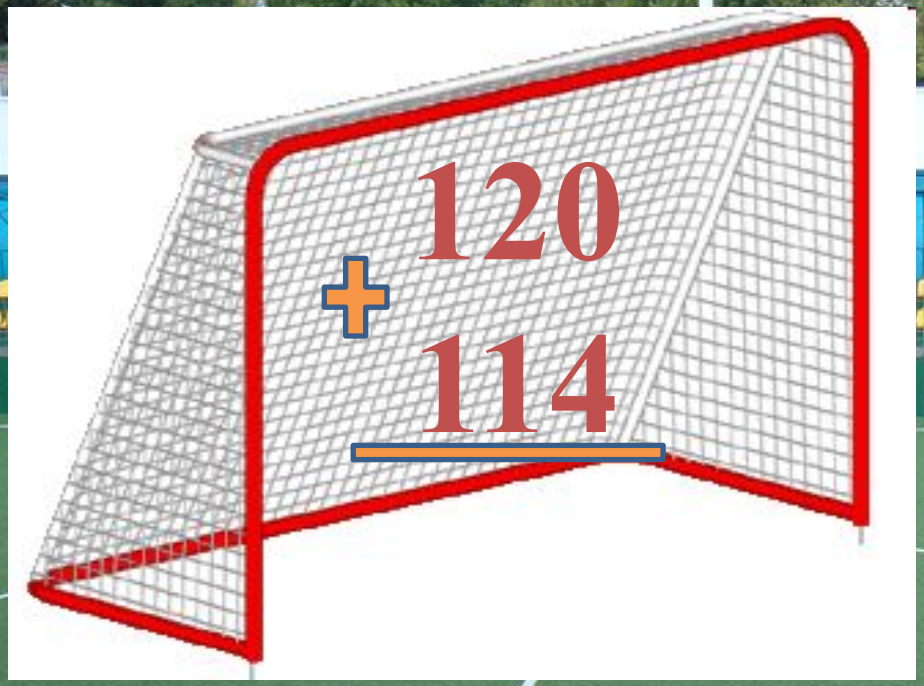

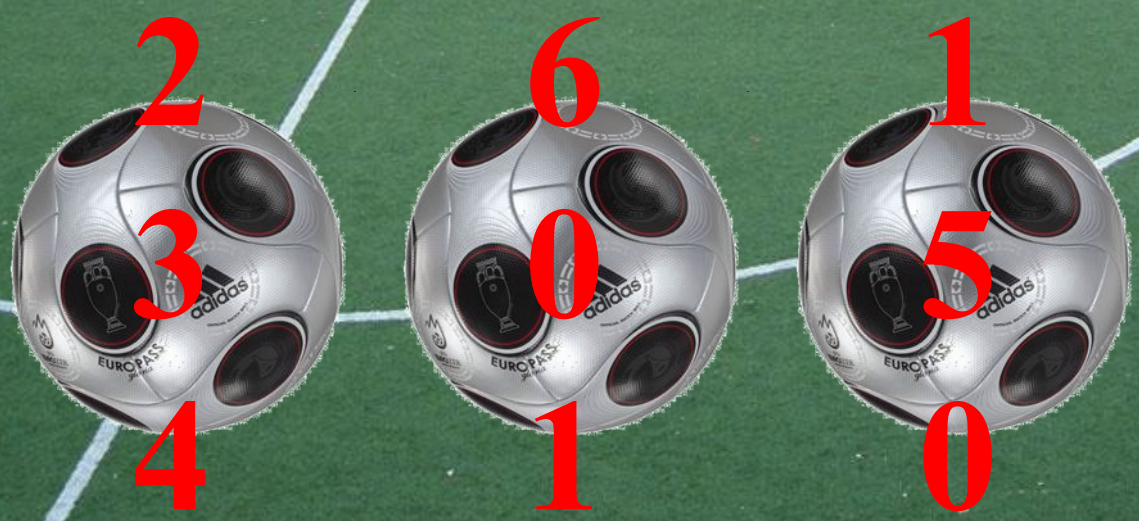

120
+
114

2
3
4
6
0
1
1
5
0

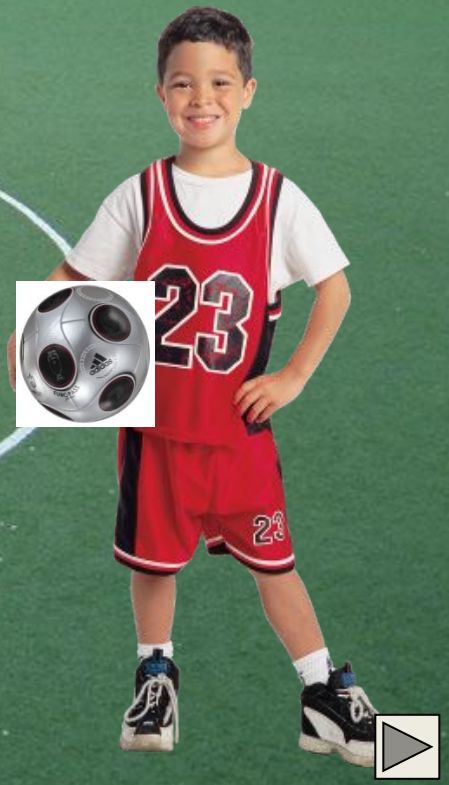

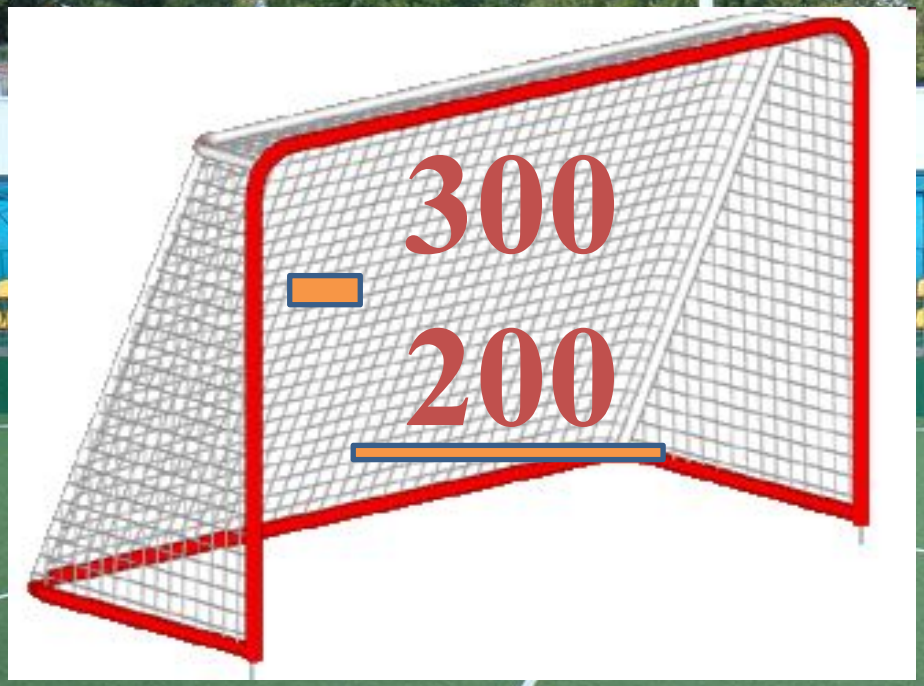

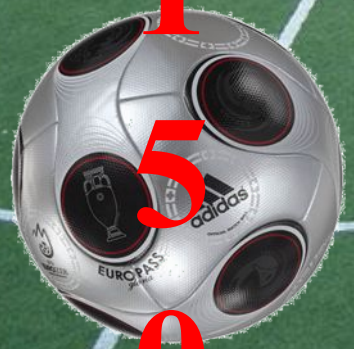

1500

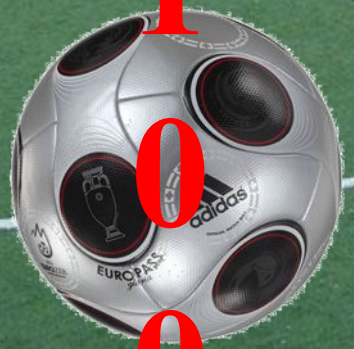

1000

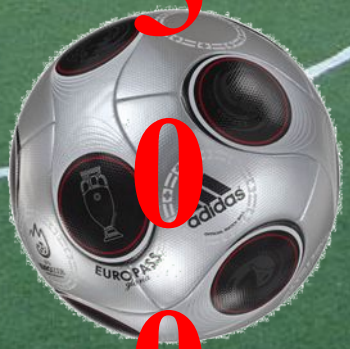

500

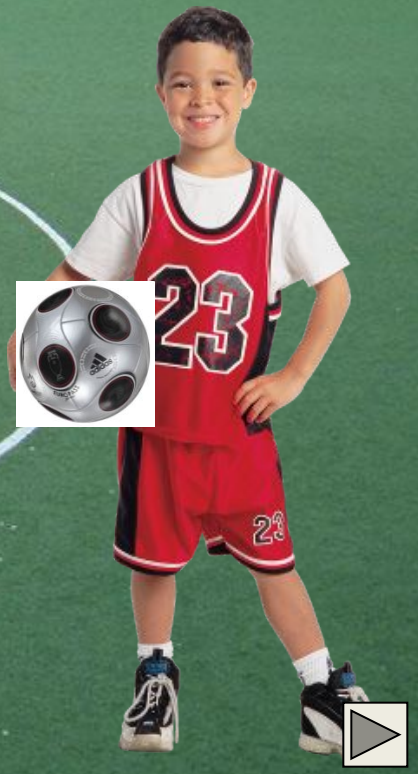

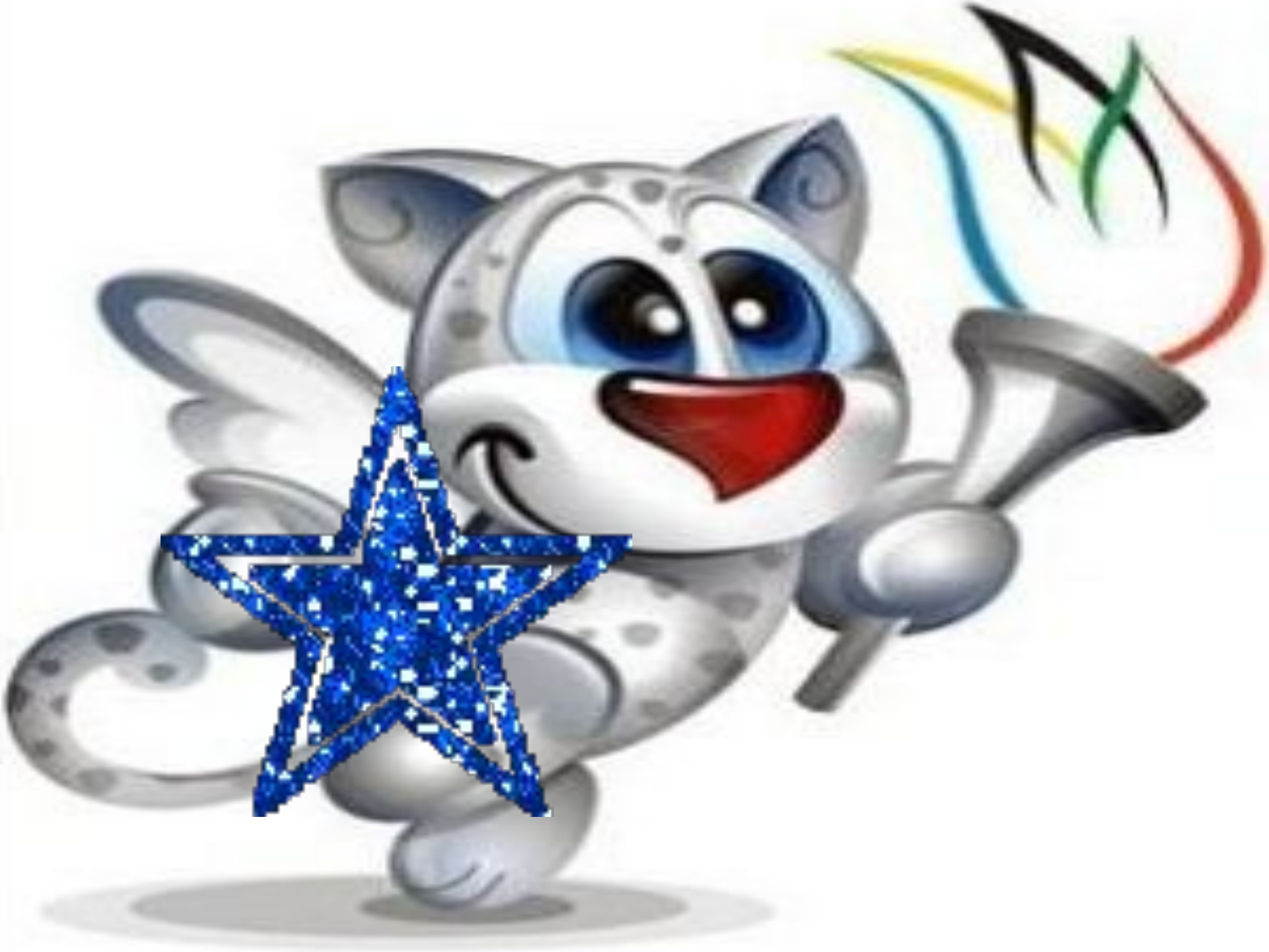

2 нче континент

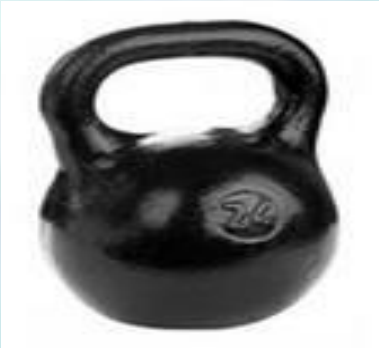

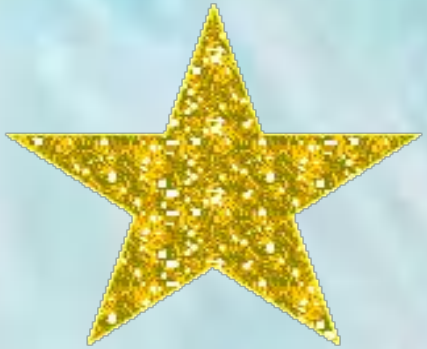

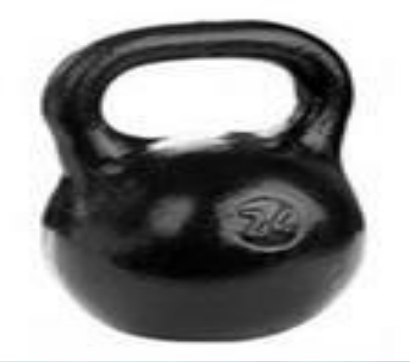

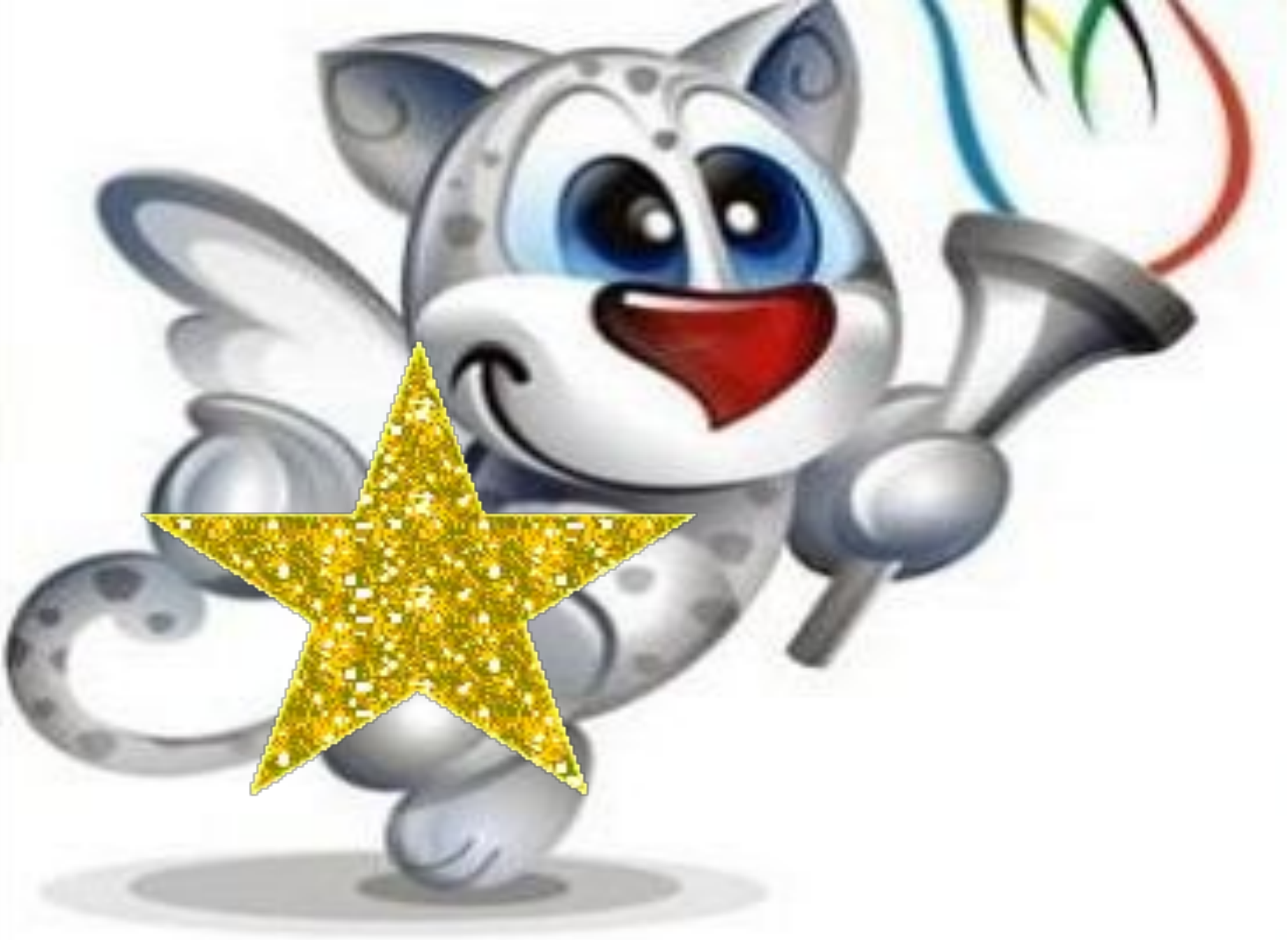

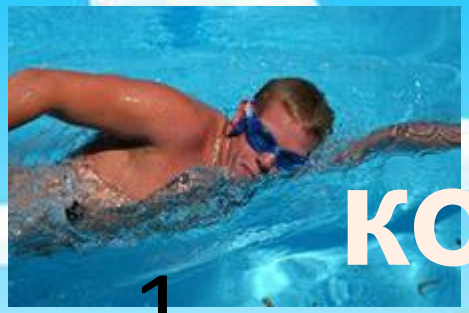

Мисалларны бергә санап эшләгез:

115 + 428 = 543

213 + 238 = 451

27 + 336= 363

543 – 428 = 115

238 + 213 = 451

336 + 27 = 363

3 нче континент

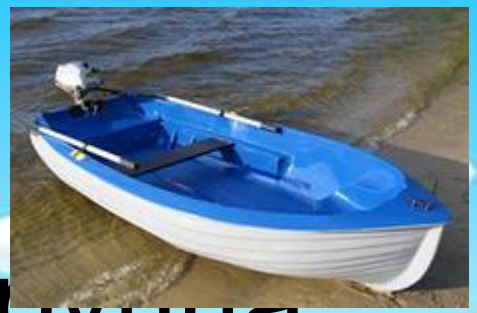

1 группа

Беренче йөзүче 210 м, ә икен-чесе 100 м га артыграк йөз-гән.

Йөзүчеләр ике-се бергә ничә м ара йөзгәннәр?

2 группа

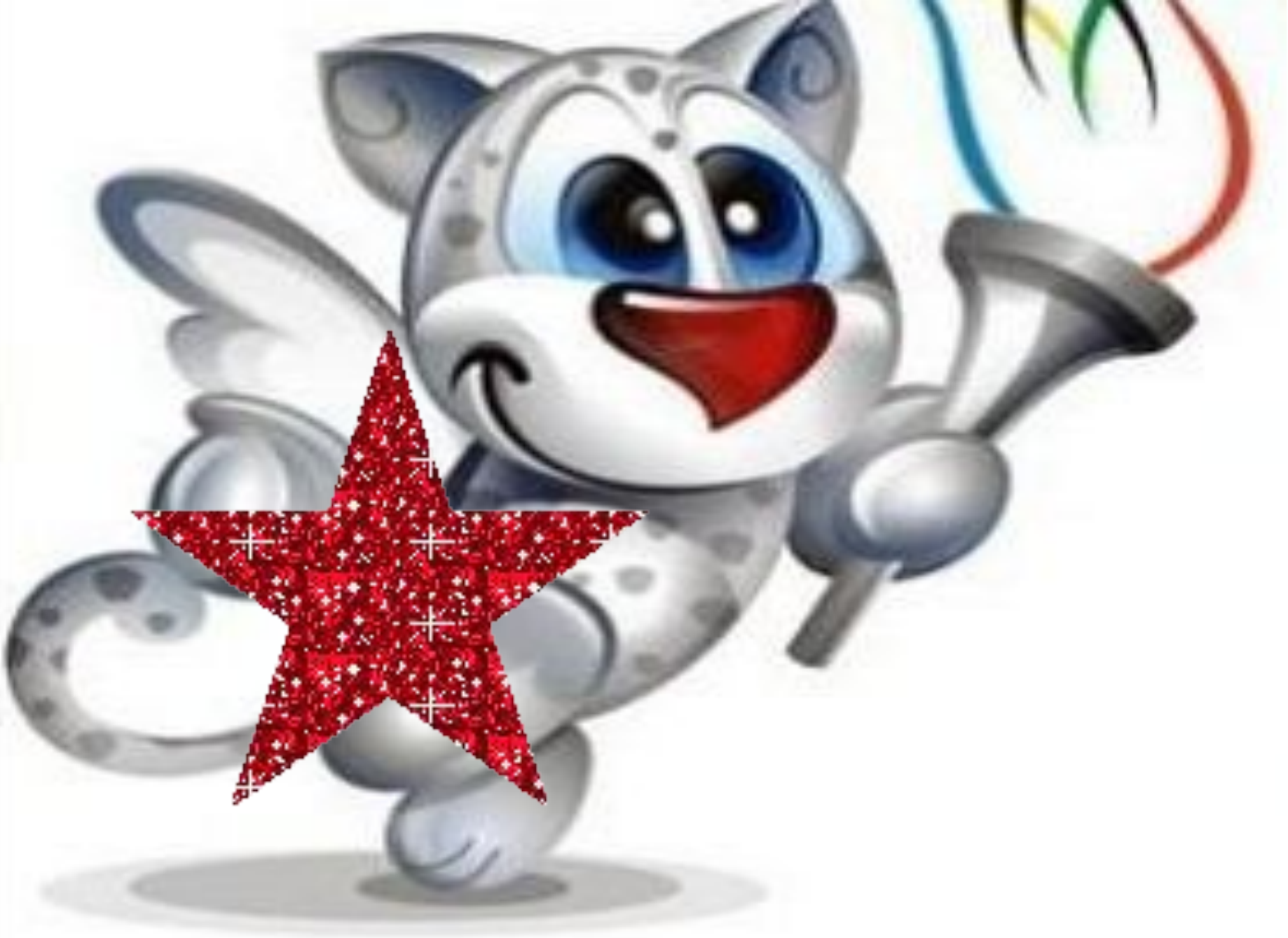

Кызыл көймә 345 м, ә зәңгә-ре 115 м га ким-рәк йөзгән.

Зәңгәр көймә ничә м ара йөзгән?

4 нче континент

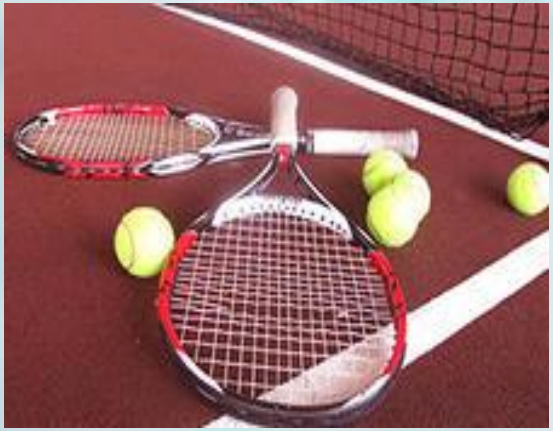

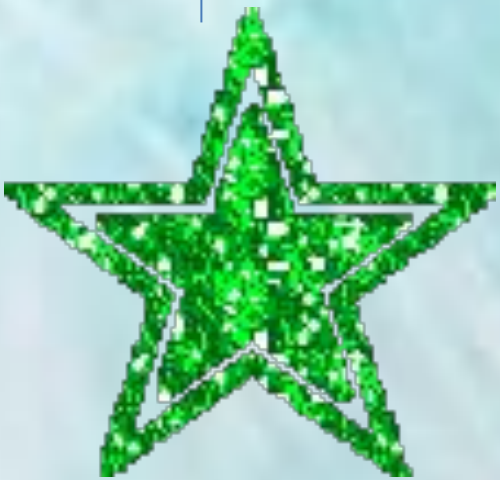

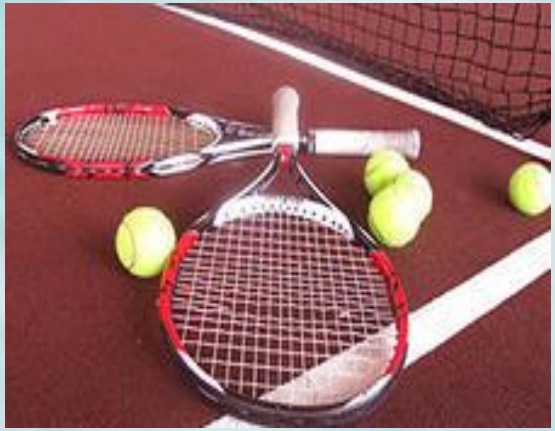

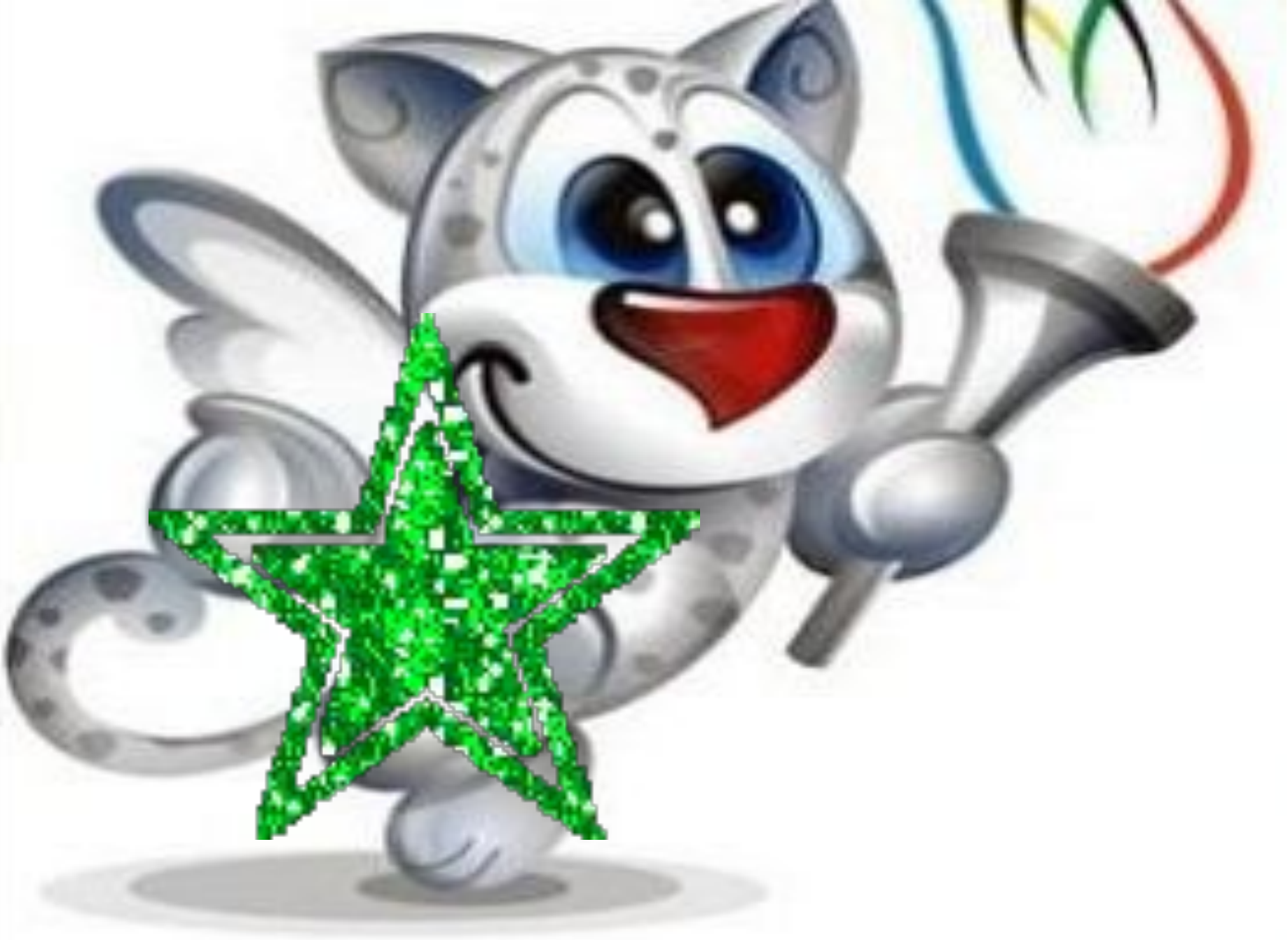

1 группа

51*4
- 2*54
2*60

2 группа

*420
+ 26*2
68*2

5 нче континент

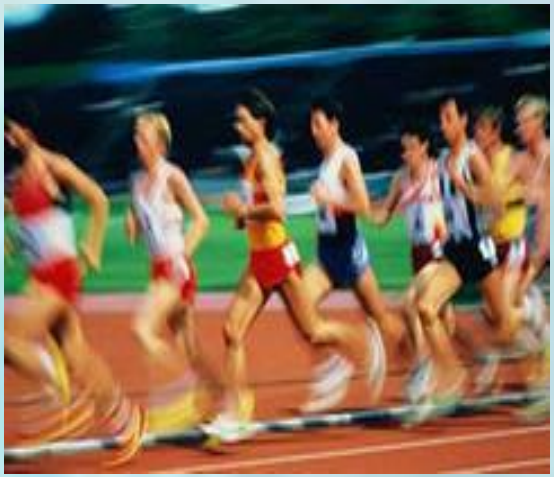

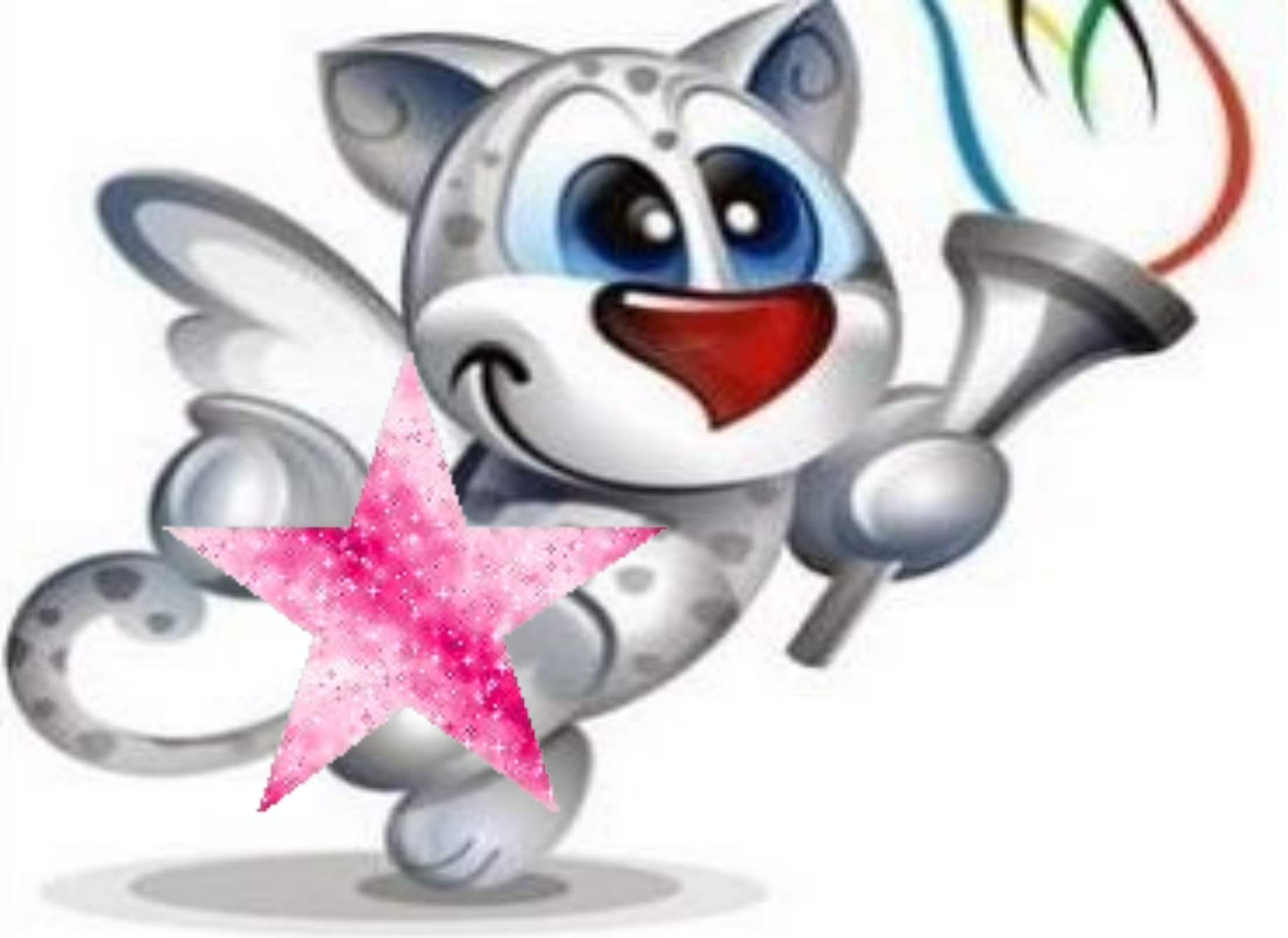

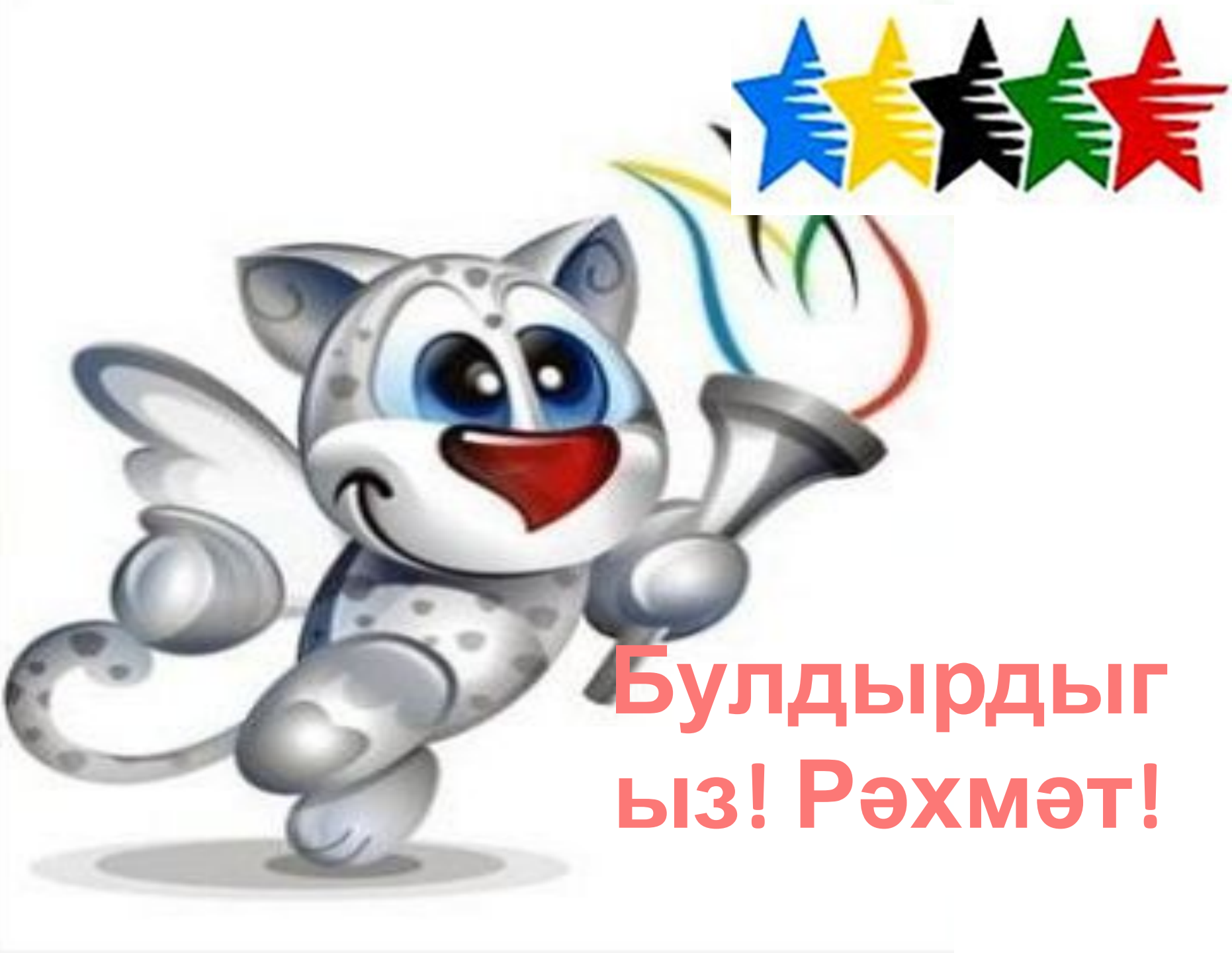

Тест

Булдырдыг ыз! Рәхмәт!