7	21	3	47	32	67	63	100
п	е	а	ь	л	и	с	н

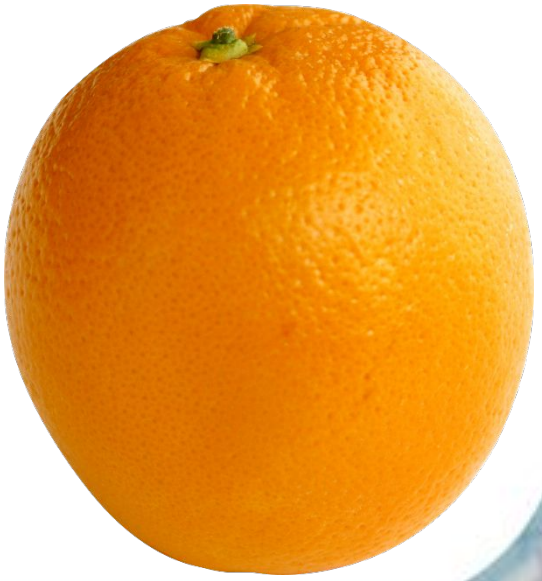

Апельсин

Зарядка для ума

15 конфет разделили на 5 детей поровну, сколько конфет получил каждый?

6 яблок поделили между собой 3 ученика, сколько яблок у каждого?

12 пирожных раздали 4 детям, каждому поровну. Сколько пирожных у каждого?

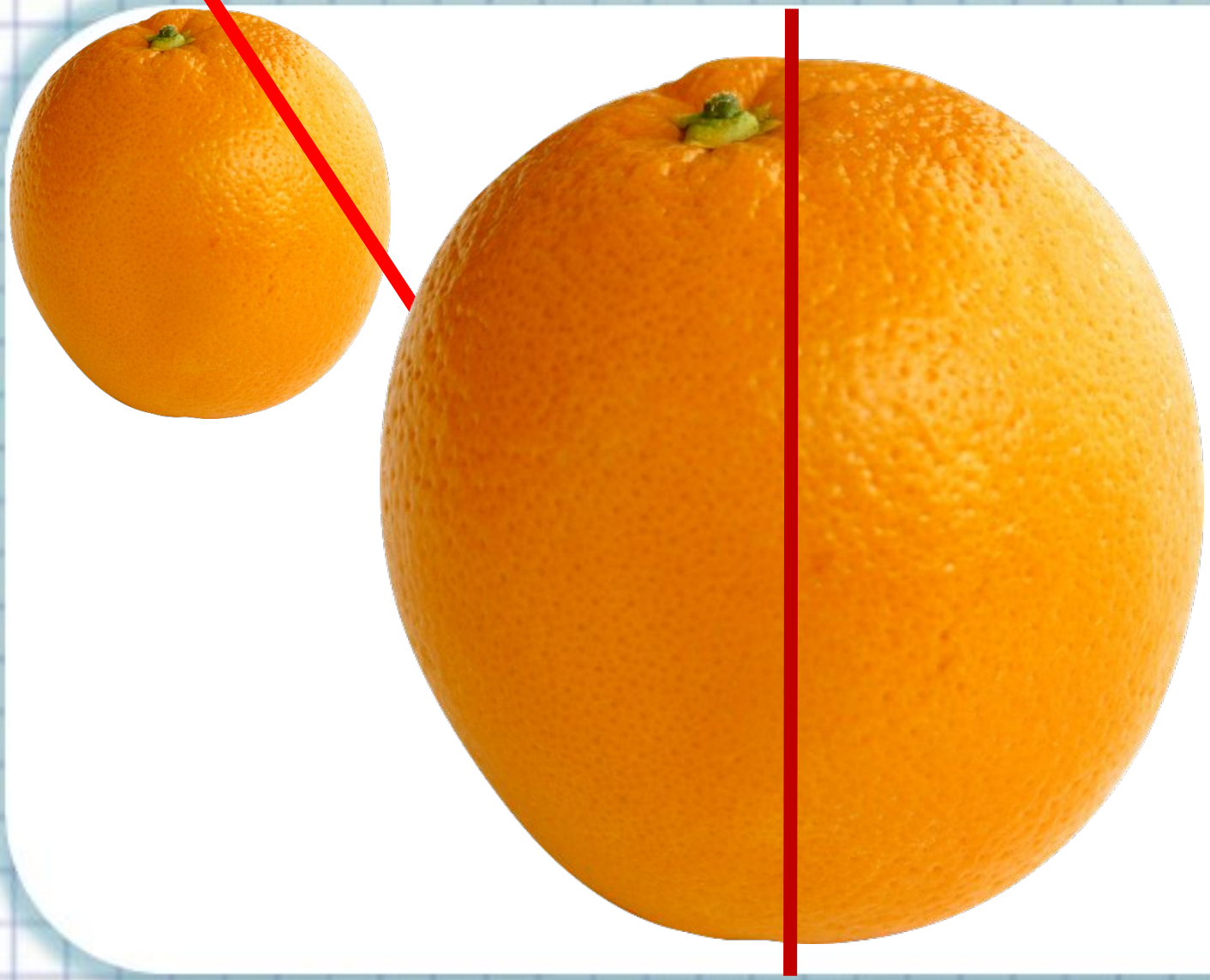

2 приятеля разделили 1 апельсин, сколько получил каждый?

Тема урока:

« Доли»

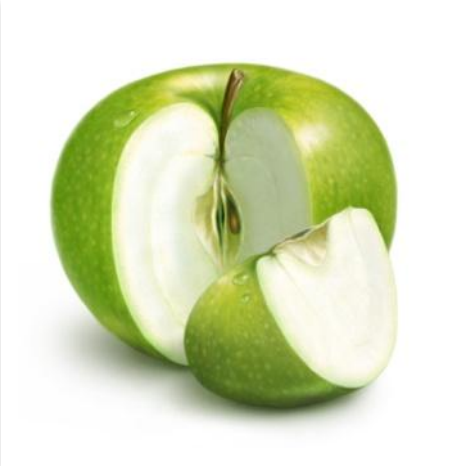

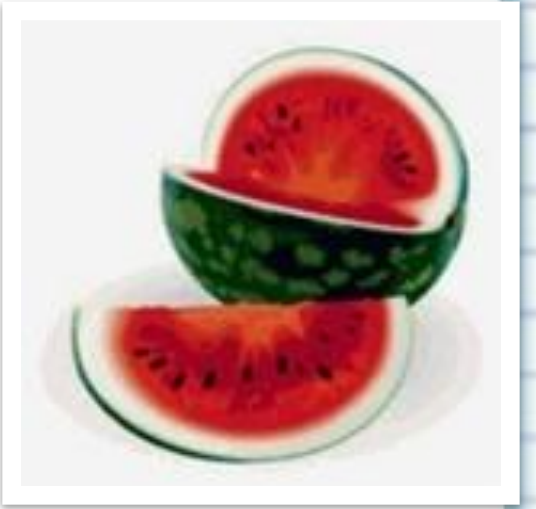

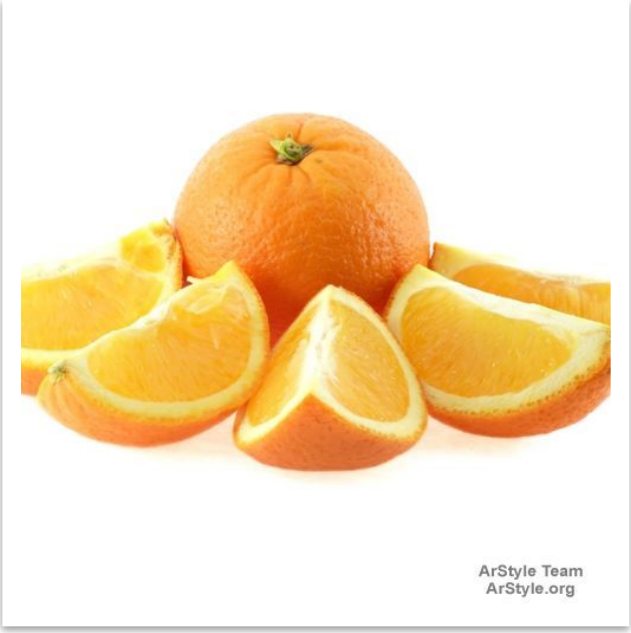

ДОЛЯ – РАВНАЯ ЧАСТЬ ОТ ЦЕЛОГО

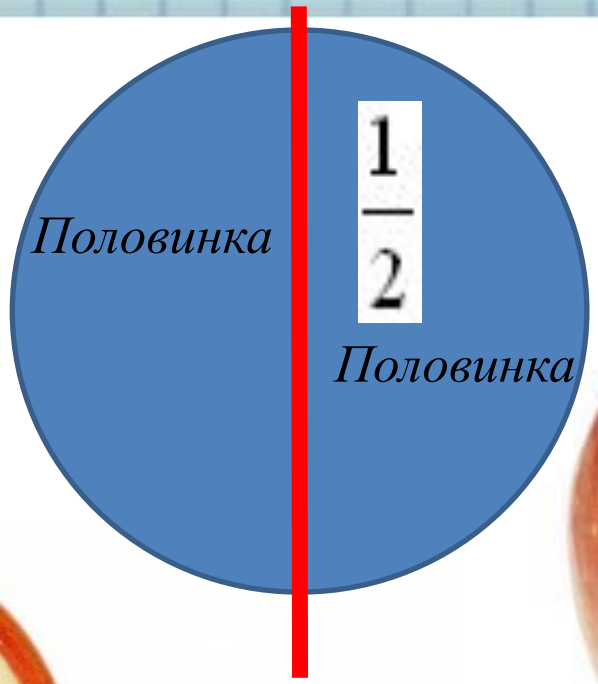
Половинка
1/2
Половинка

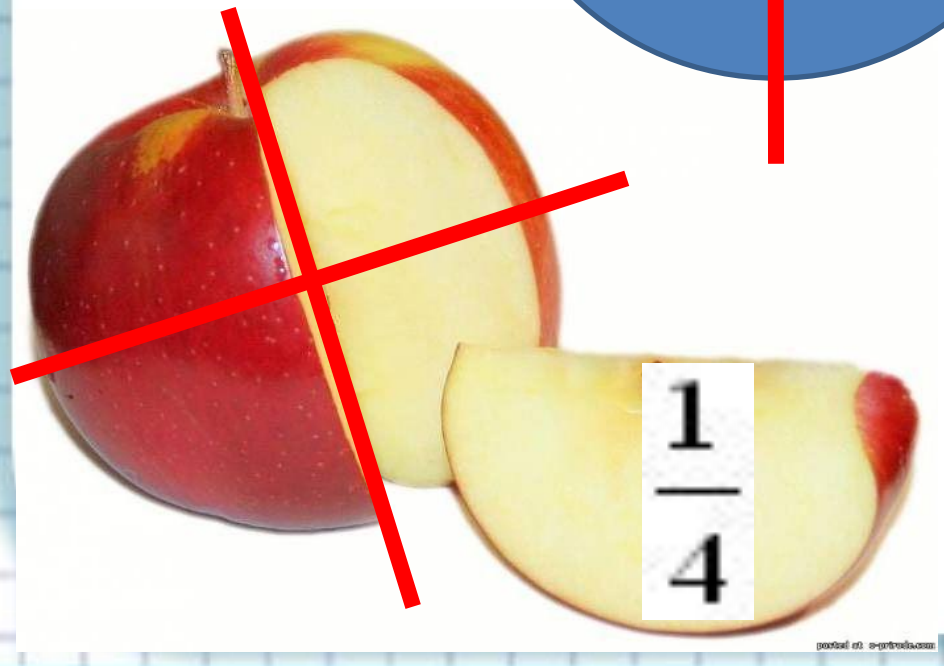
1/4

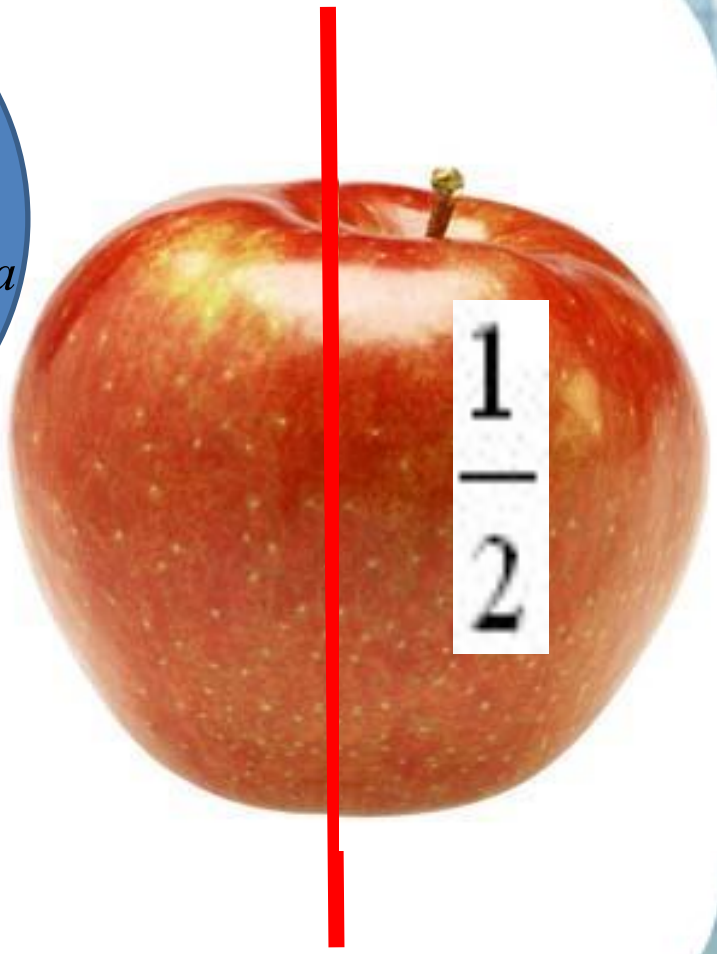
1/2

$$\frac{1}{2}$$

сколько частей взяли

на сколько частей разделили

Какая это доля?

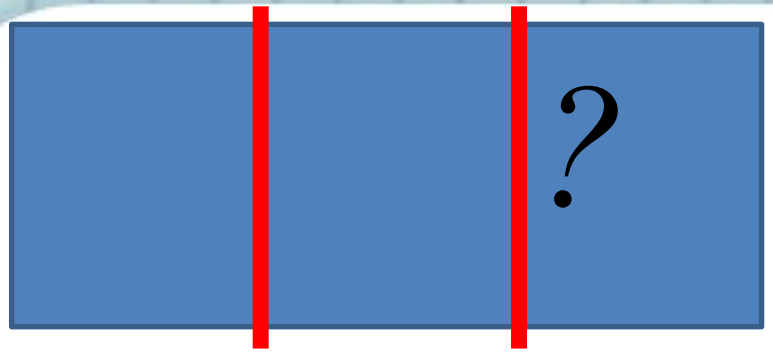

$\frac{1}{3}$

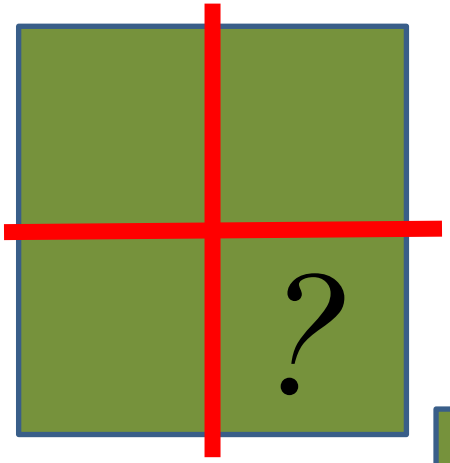

$\frac{1}{4}$

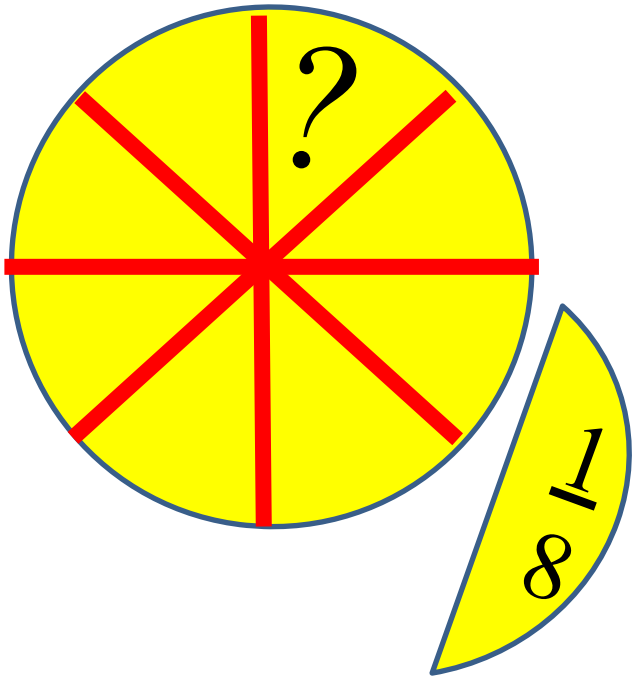

Чем больше частей, тем доля меньше.

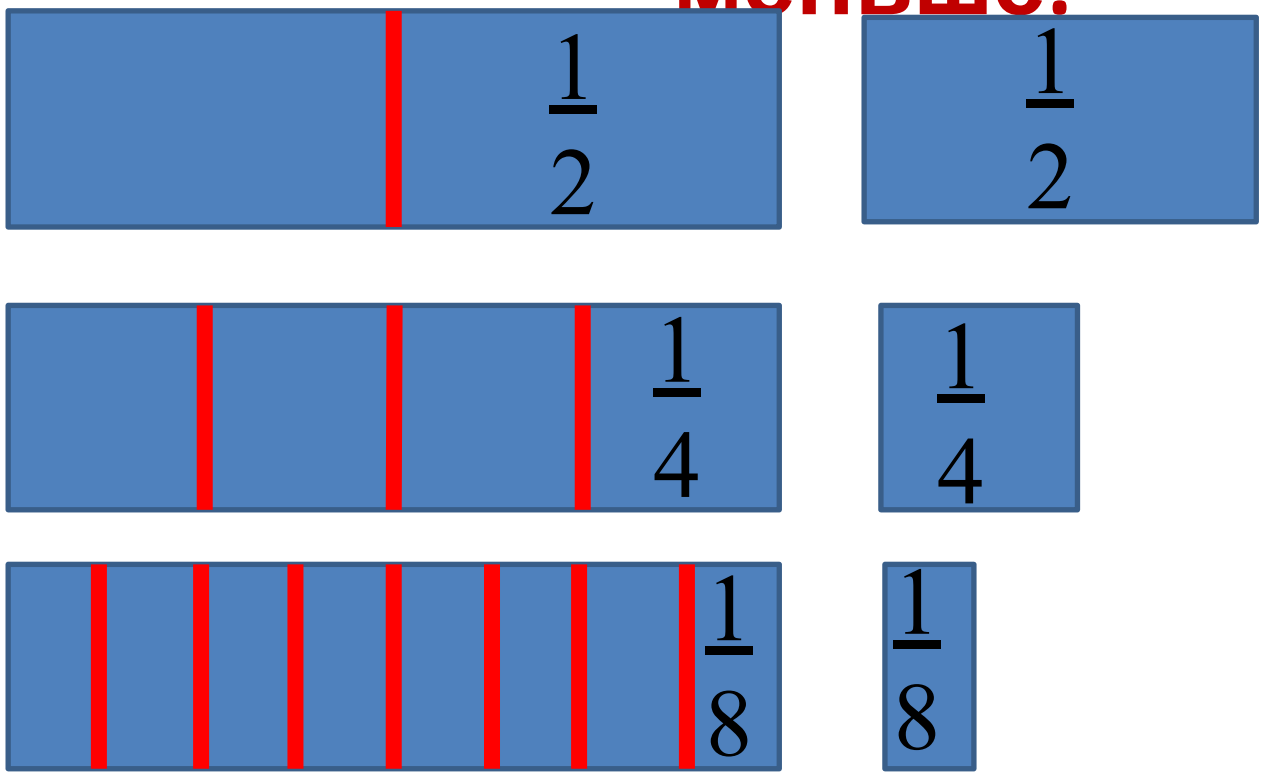

$$\frac{1}{2} > \frac{1}{4}$$

$$\frac{1}{4} > \frac{1}{8}$$

$$\frac{1}{8} < \frac{1}{2}$$

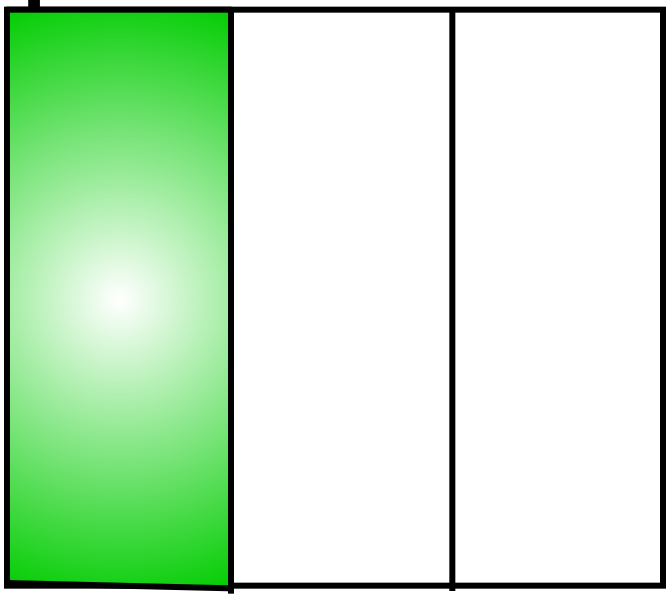

Какая часть фигуры закрашена?

$\frac{1}{3}$ $\frac{2}{3}$ $\frac{1}{2}$ $\frac{3}{3}$

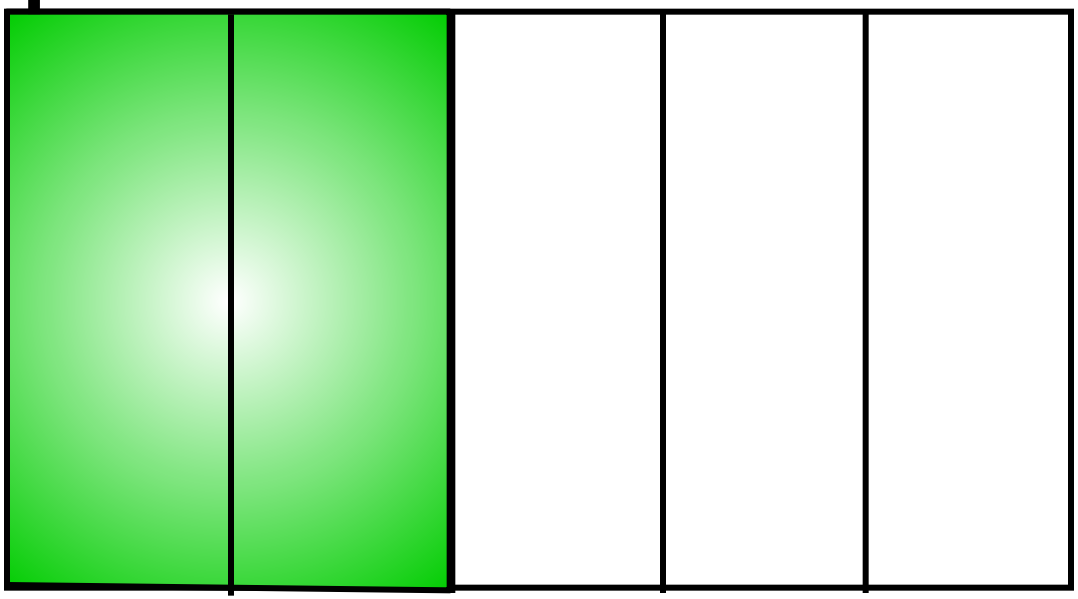

Какая часть фигуры закрашена?

$\frac{3}{5}$ $\frac{5}{3}$ $\frac{1}{2}$ $\frac{2}{5}$

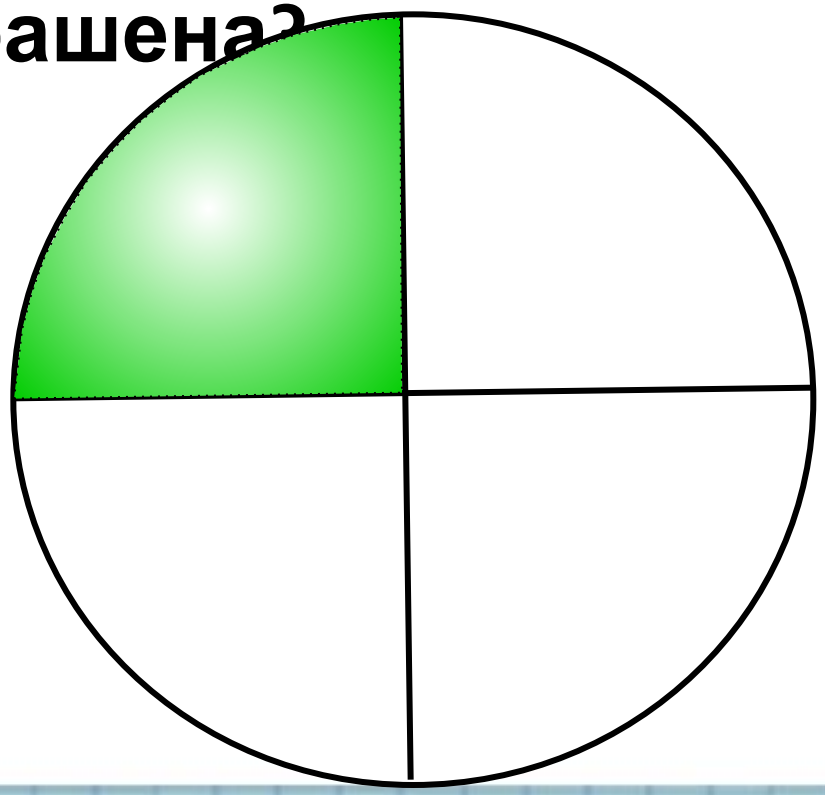

Какая часть фигуры закрашена?

$\frac{1}{3}$ $\frac{1}{4}$ $\frac{4}{3}$ $\frac{3}{4}$

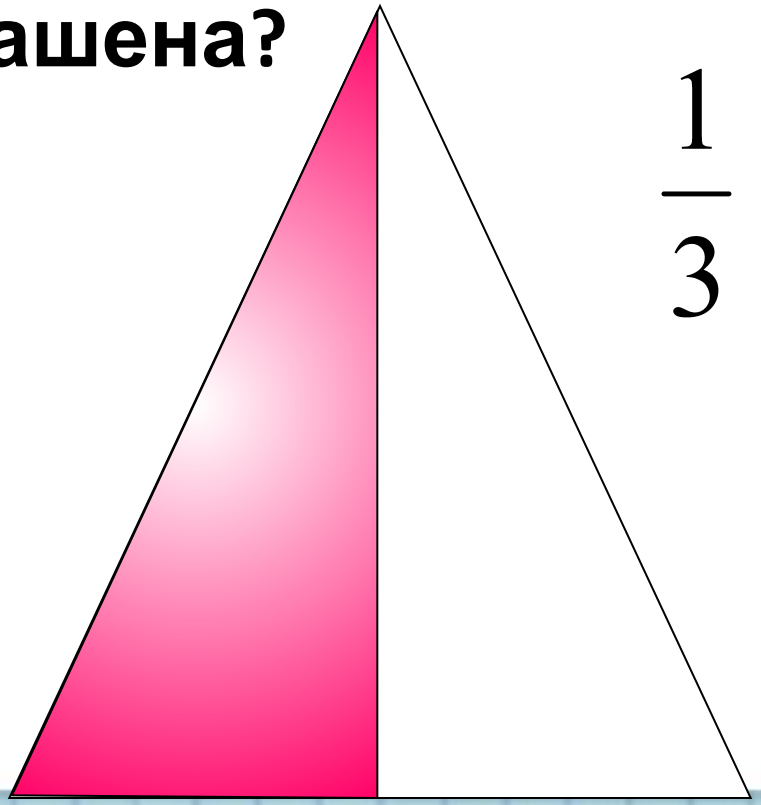

Какая часть фигуры закрашена?

$\frac{1}{3}$ $\frac{1}{2}$ $\frac{2}{1}$ $\frac{3}{4}$

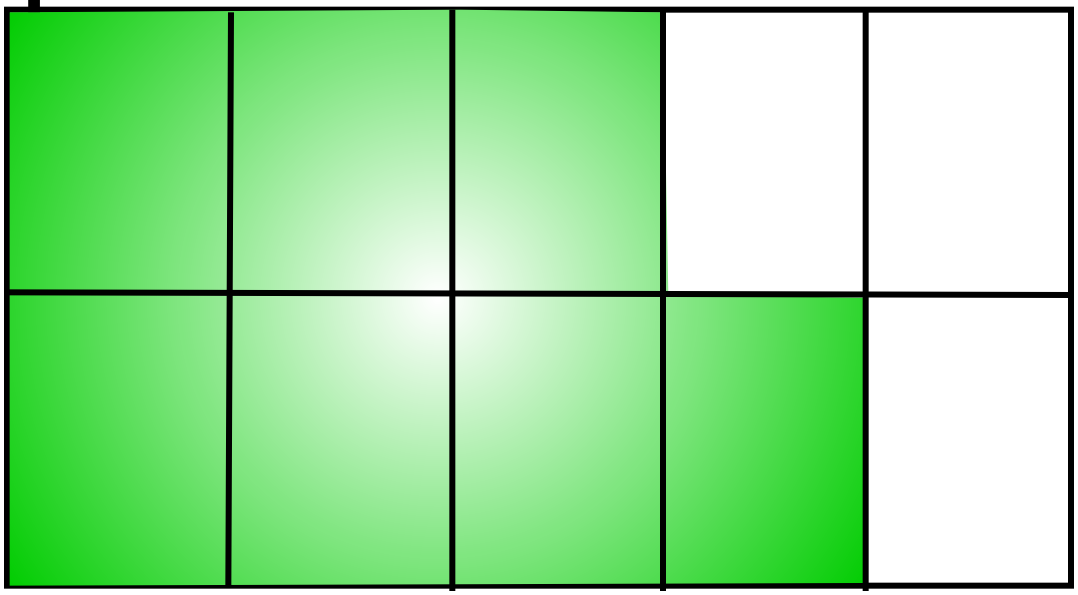

Какая часть фигуры закрашена?

$\frac{3}{7}$ $\frac{7}{3}$

$\frac{7}{7}$ $\frac{7}{10}$

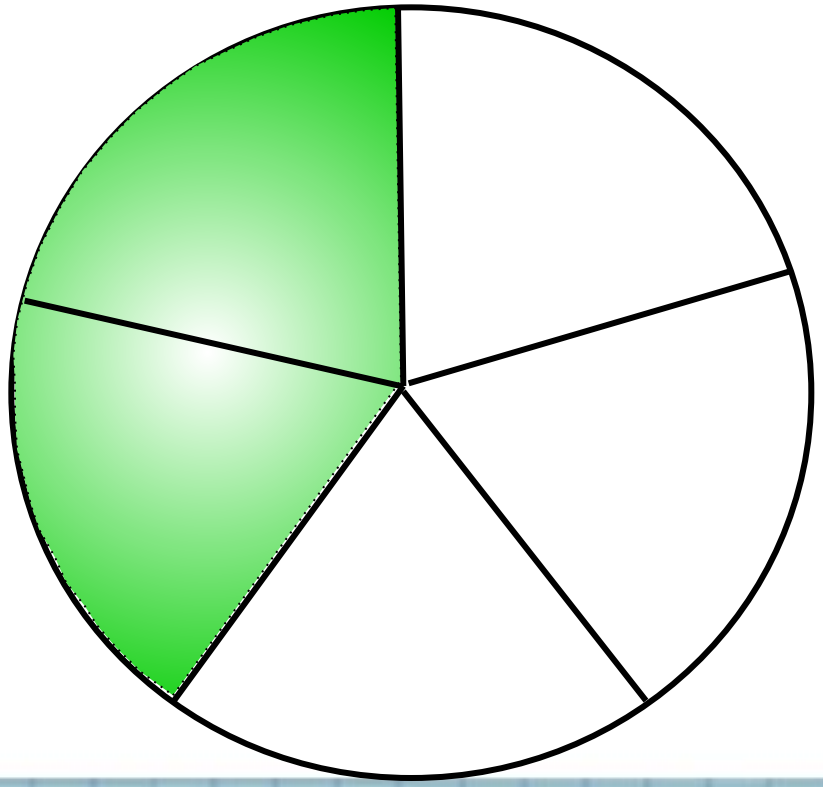

Какая часть фигуры закрашена?

$\frac{2}{3}$ $\frac{4}{3}$ $\frac{2}{5}$ $\frac{3}{5}$

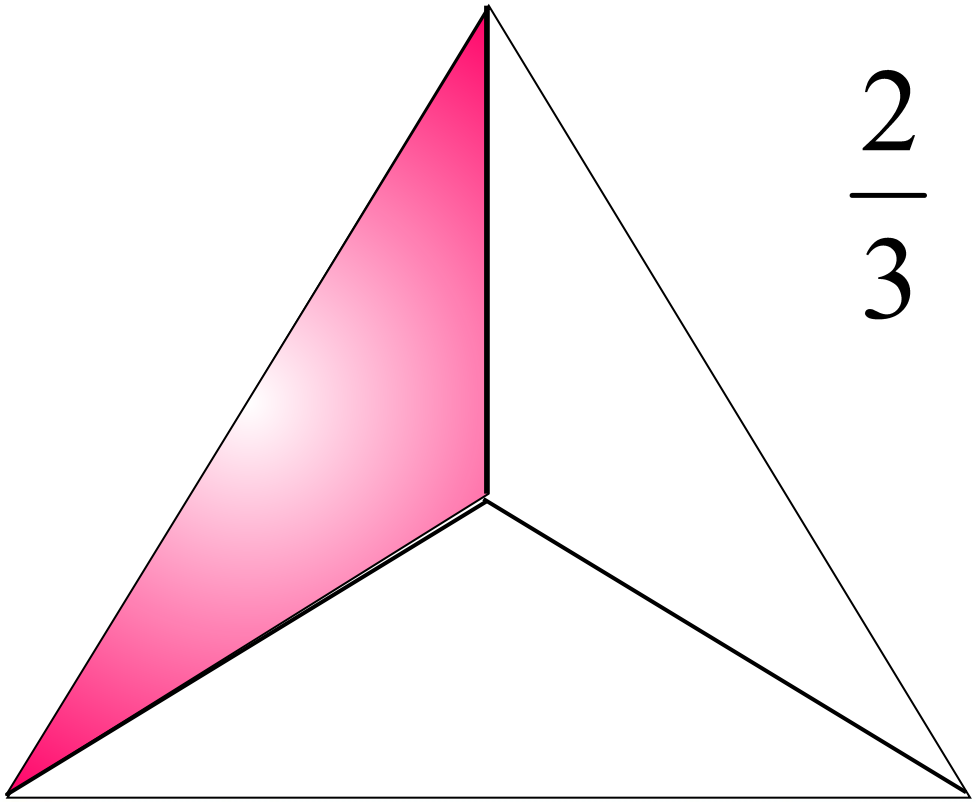

Какая часть фигуры закрашена?

$\frac{2}{3}$ $\frac{1}{3}$ $\frac{2}{1}$ $\frac{3}{4}$

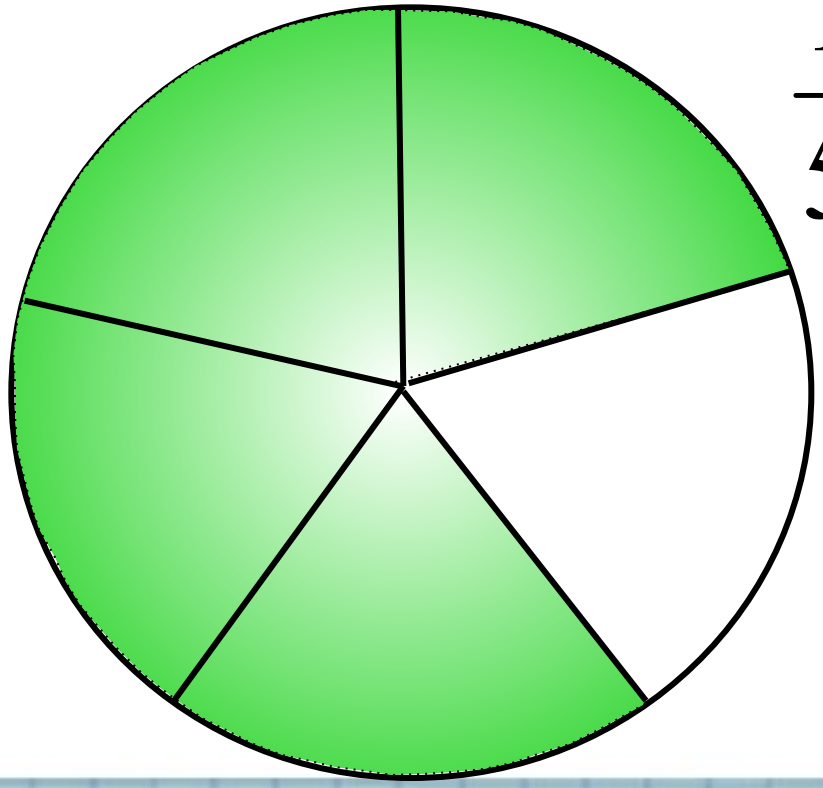

Какая часть фигуры закрашена?

$\frac{1}{5}$ $\frac{5}{4}$ $\frac{4}{5}$ $\frac{3}{5}$

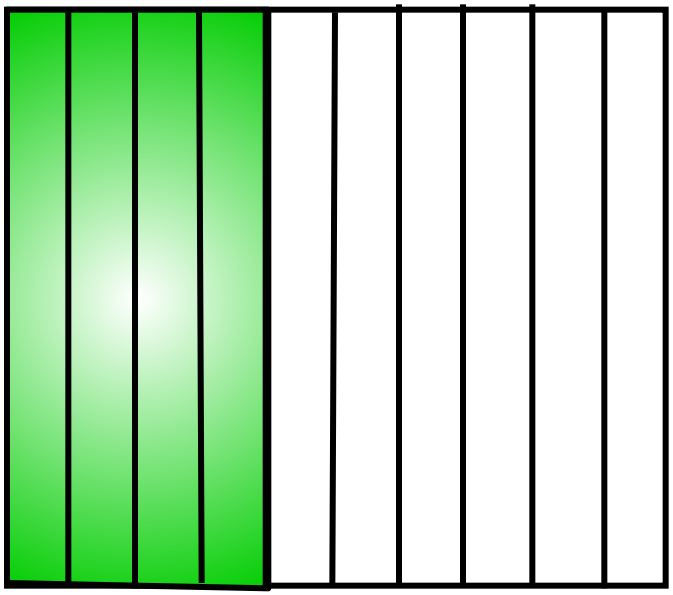

Какая часть фигуры закрашена?

$\frac{4}{10}$ $\frac{4}{6}$ $\frac{6}{10}$ $\frac{10}{4}$

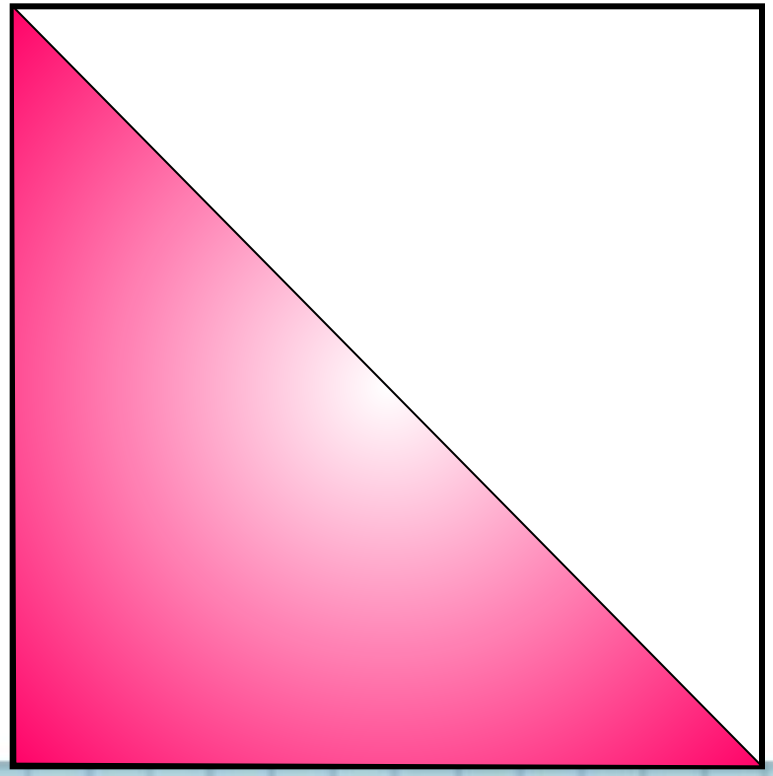

Какая часть фигуры закрашена?

$\frac{1}{3}$ $\frac{1}{2}$ $\frac{2}{1}$ $\frac{3}{4}$

Какая часть фигуры закрашена?

$\frac{1}{5}$ $\frac{5}{4}$ $\frac{5}{5}$ $\frac{3}{5}$

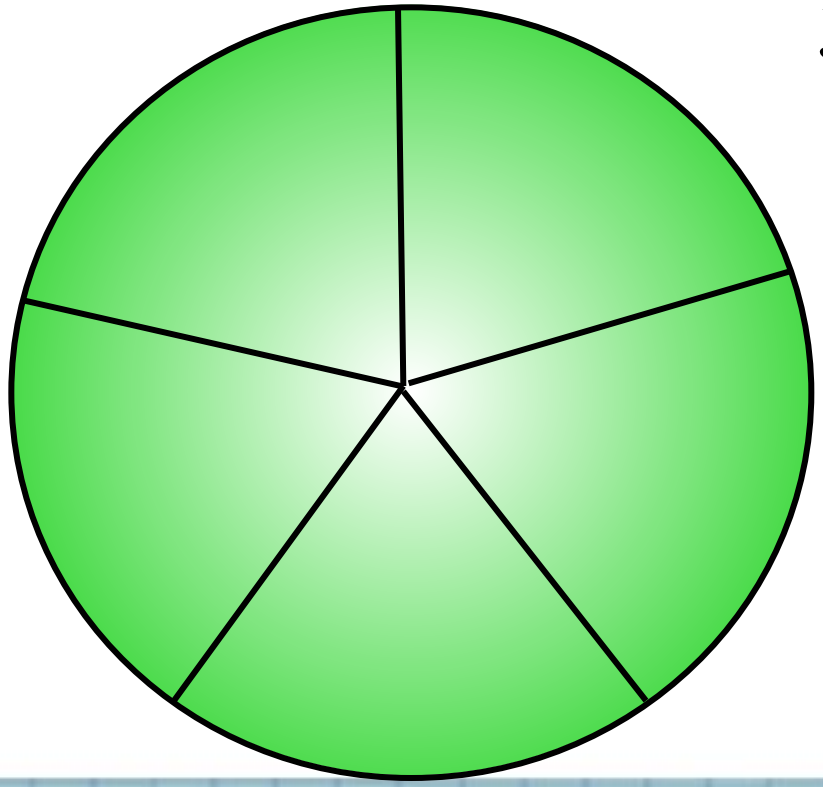

Какая часть фигуры закрашена?

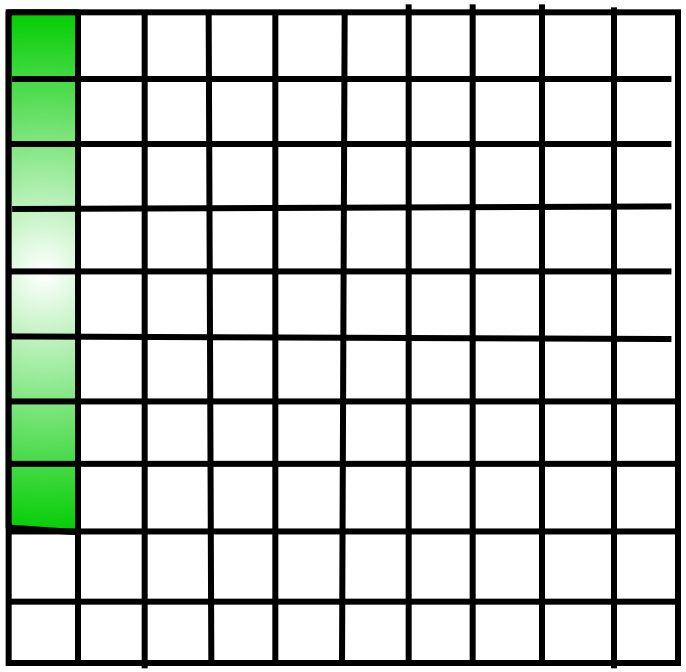

$$\frac{92}{100} \qquad \frac{8}{100}$$

$$\frac{8}{92} \qquad \frac{8}{10}$$

с. 93, № 3

3. Масса одного ящика с мандаринами 8 кг. Найди массу 9 коробок с бананами, если одна коробка с бананами на 3 кг легче одного ящика с мандаринами.

1) 8 – 3 = 5 (кг) – масса коробки с бананами.

2) 5 · 9 = 45 (кг)

Ответ: 9 коробок с бананами весят 45 килограммов.

8.

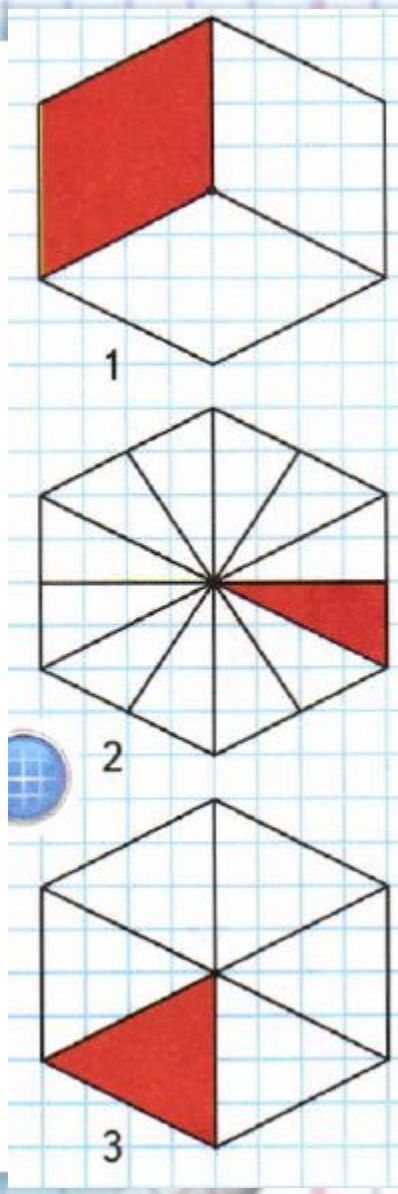

Рассмотри рисунок и определи, кто из девочек какую долю закрасил, если Таня закрасила бóльшую долю, чем Оля, а Лена закрасила бóльшую долю, чем Таня.

$\frac{1}{4}$ $\frac{1}{12}$ $\frac{1}{6}$

Итог урока

Я понял, что …

Было интересно …

Было трудно …

У меня получилось …