Наглядная геометрия

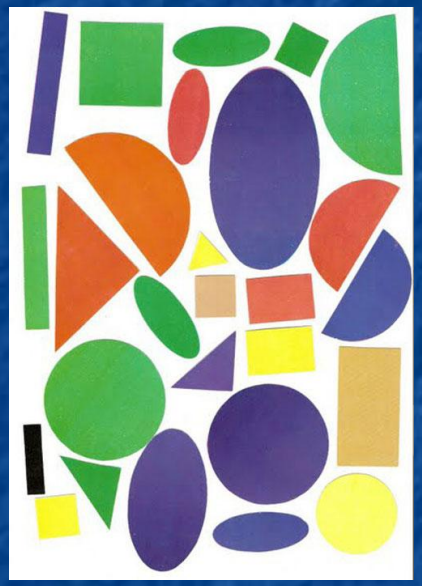

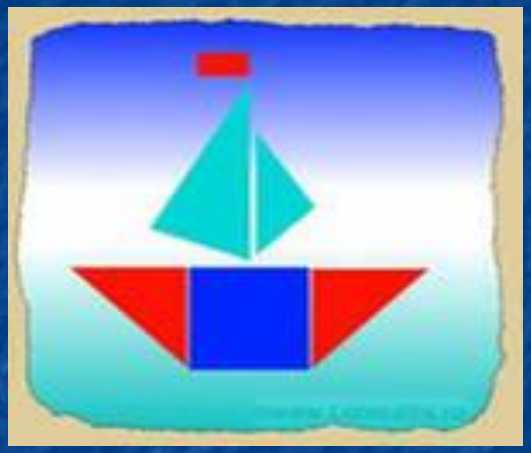

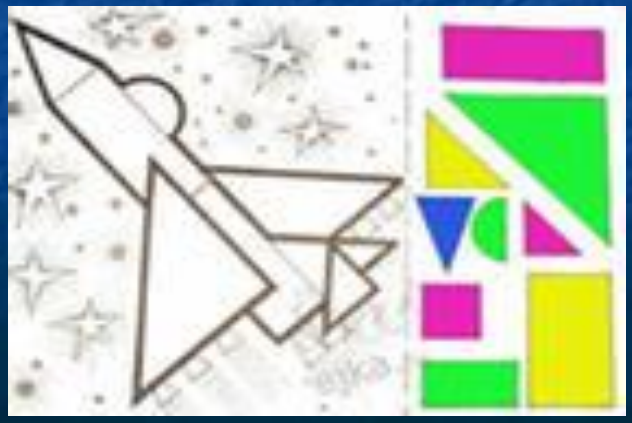

Геометрические фигуры

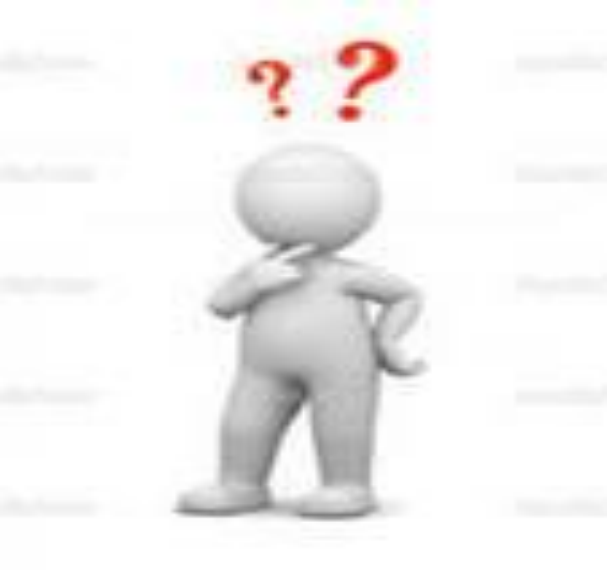

- Прямая линия
- Незамкнутая кривая линия
- Луч
- Прямой угол
- Треугольник
- Круг
- Кривая замкнутая линия
- Отрезок
- Тупой угол
- Острый угол

Ломаная

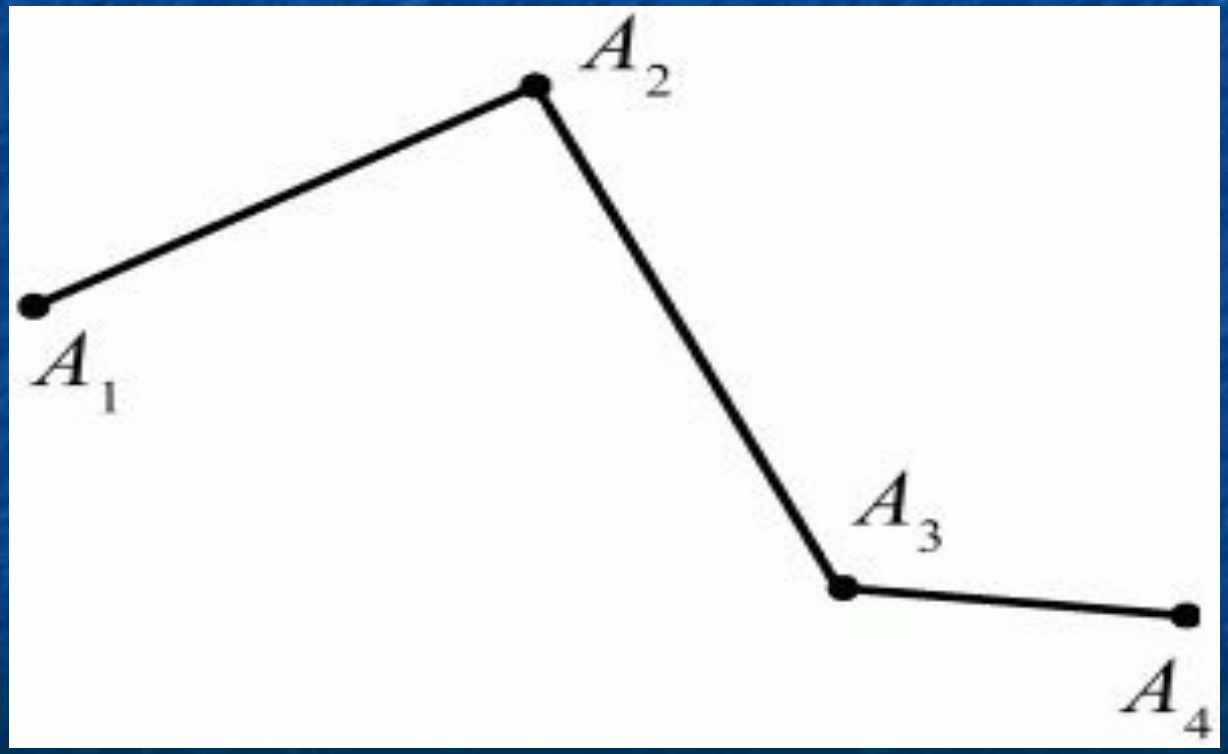

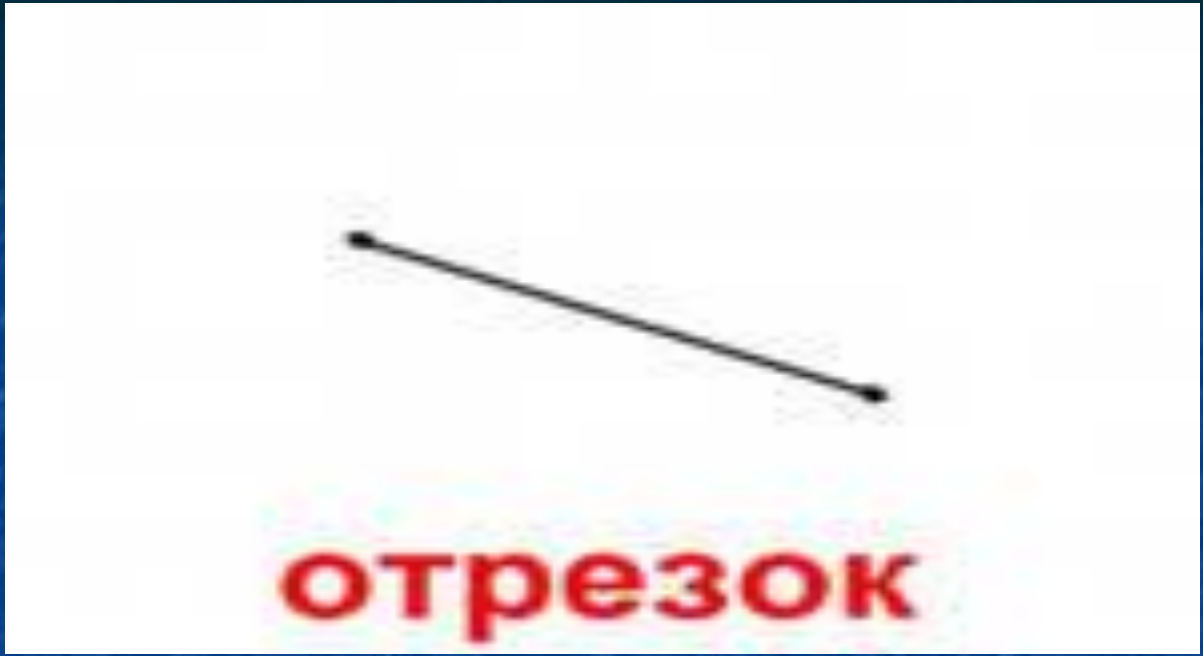

- Найти длину.

- Начертите отрезок 1 дм. Этот отрезок на 3 см больше, чем второй. Найдите длину второго отрезка и начертите его.

Треугольник

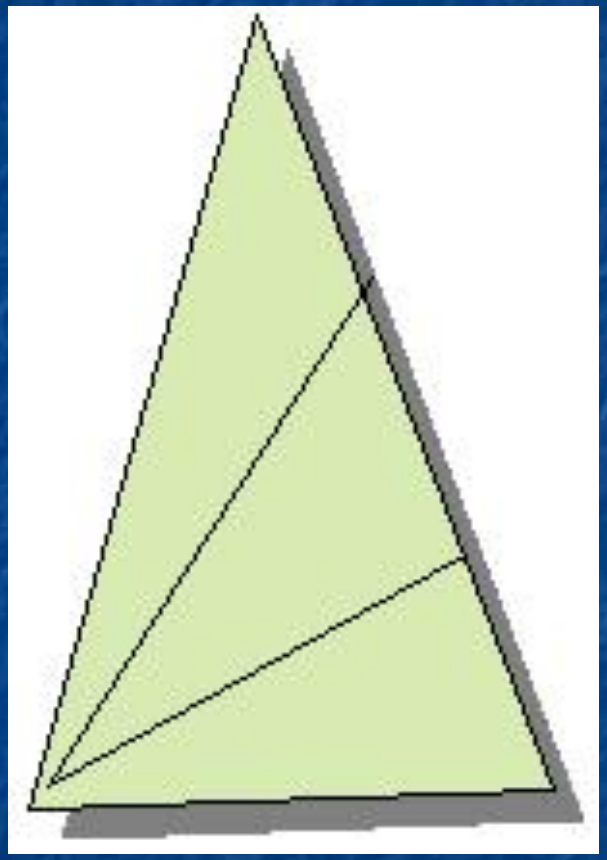

Какие виды треугольников вы знаете?
- Какие треугольники называются равносторонними?
- Сколько всего треугольников?

Квадрат.

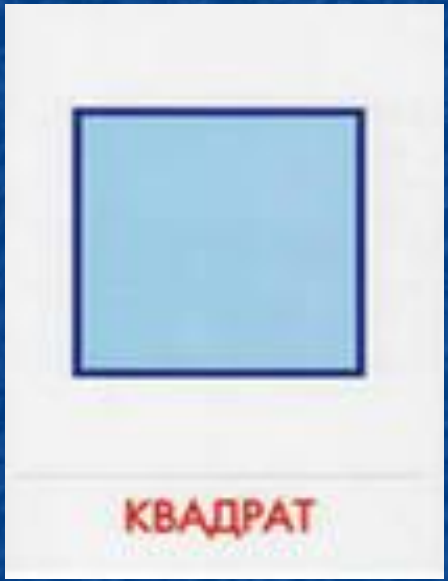

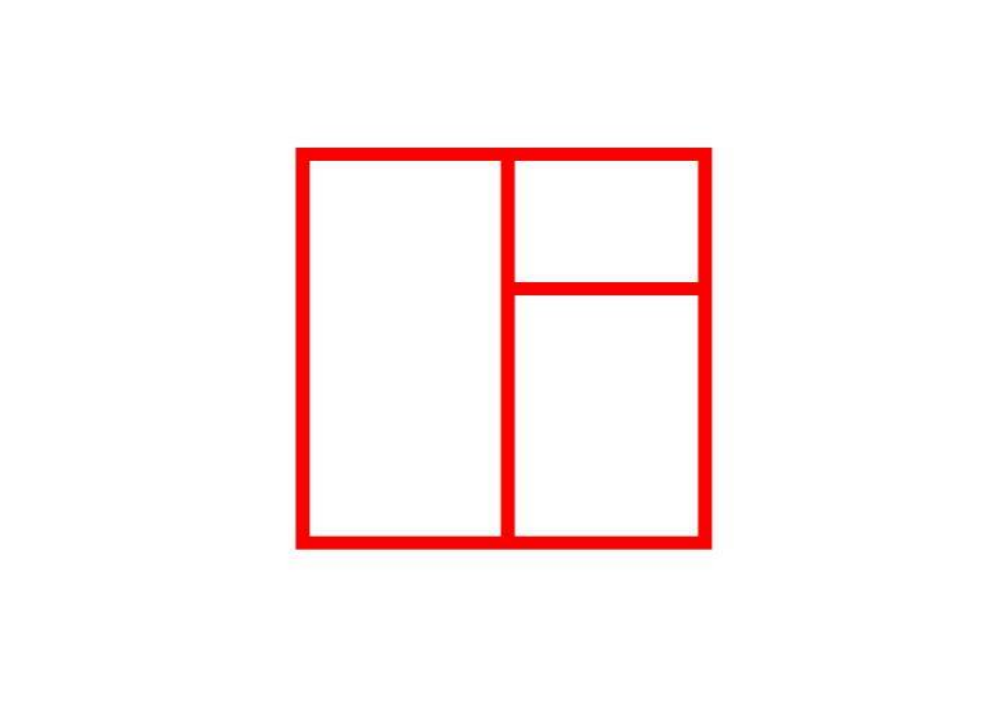

Начертите в тетради квадрат, из каких фигур состоит квадрат? Сколько их? Раскрасьте цветами, какие имеют сигналы светофора.

Трапеция

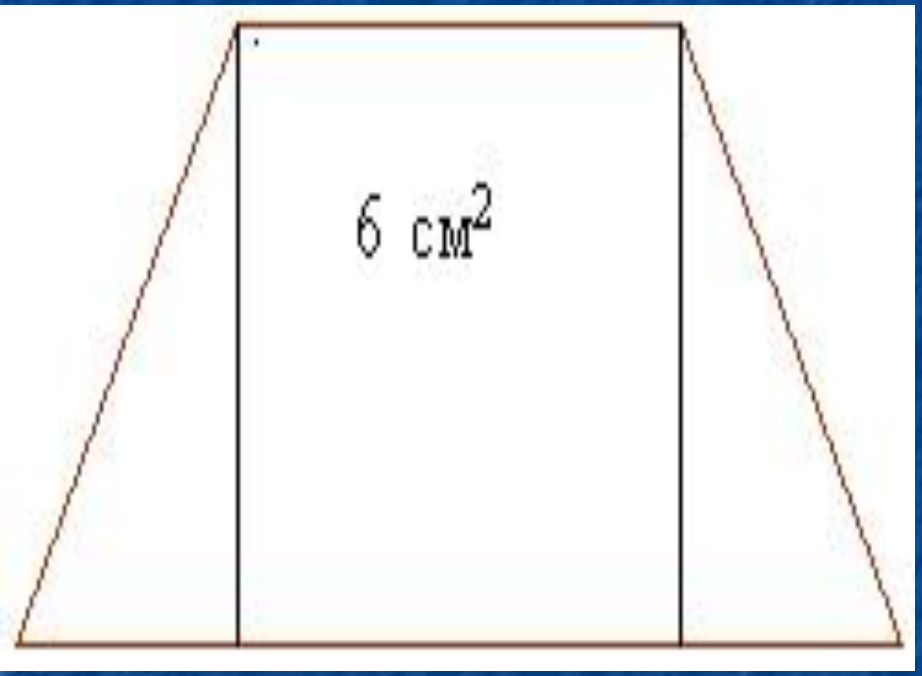

Вычислите площадь трапеции, если знаем, что площадь одной части 6 см, а площадь другой части в виде треугольника на 2 см меньше

КРУГ

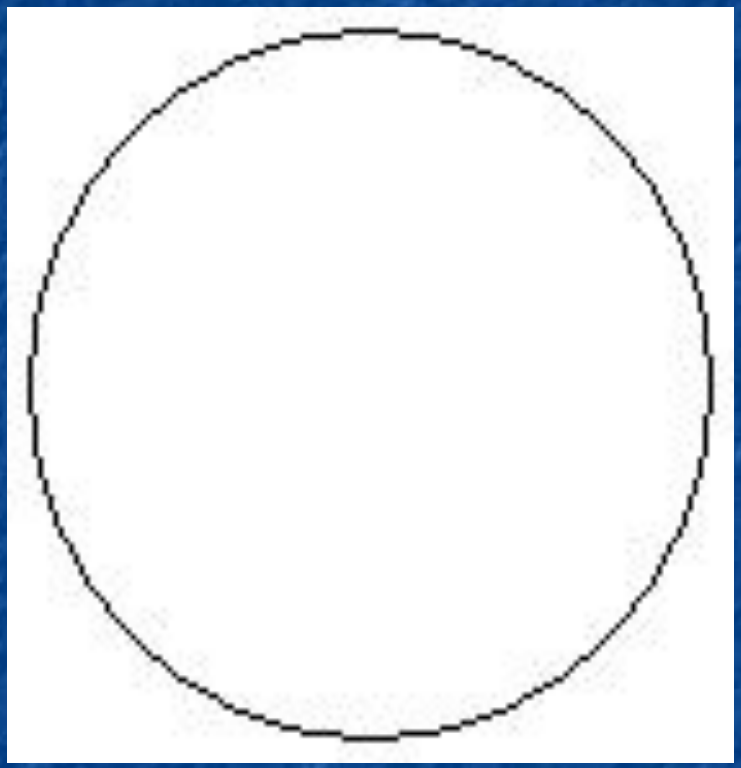

- Что можно изобразить при помощи круга? Дорисуйте

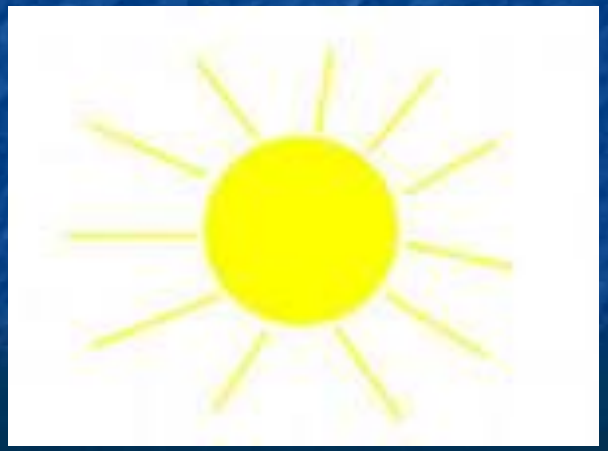

Большая медведица

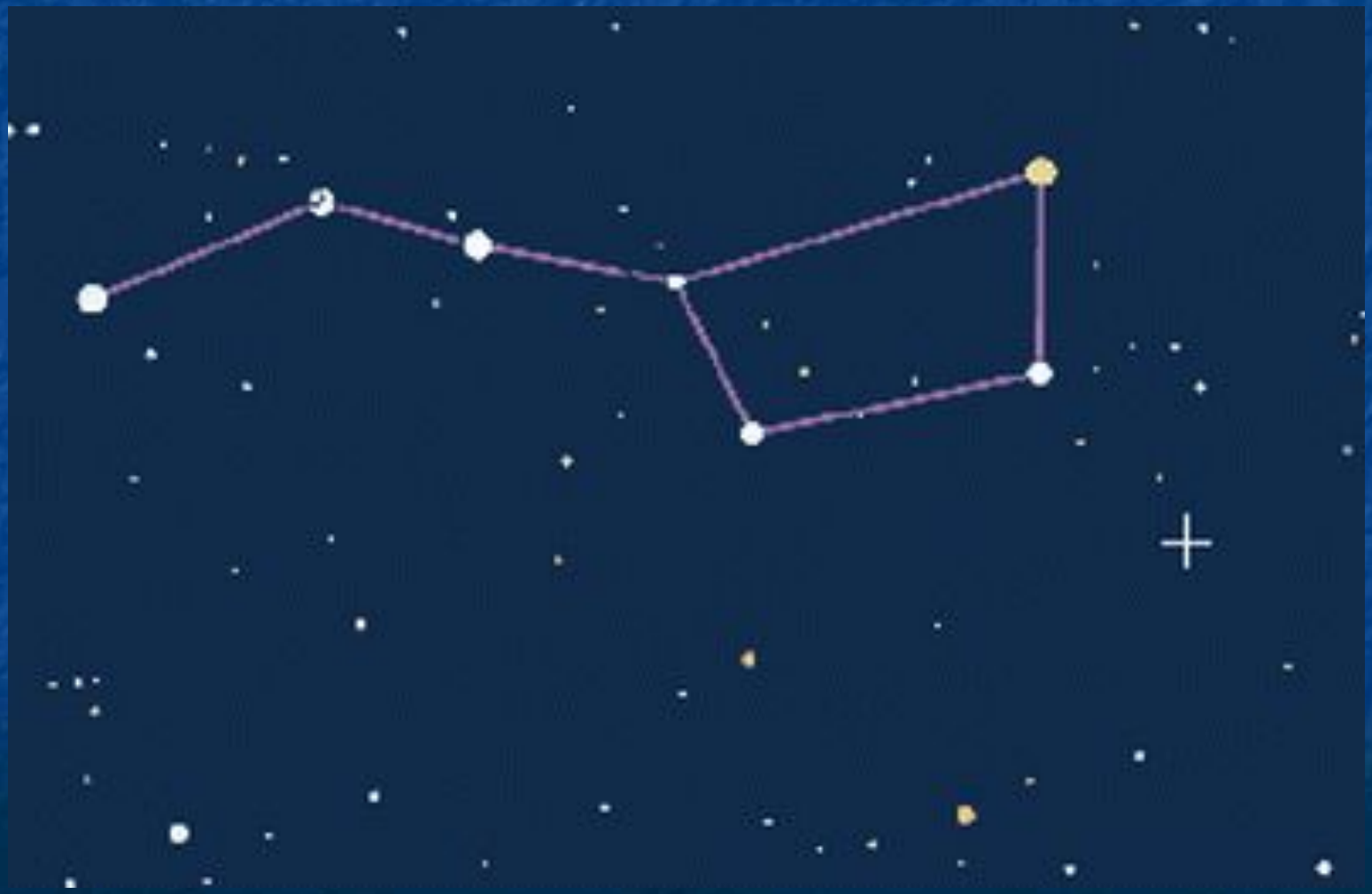

Спасибо за внимание!