Кроссворд

«Путешествие в страну геометрических фигур»

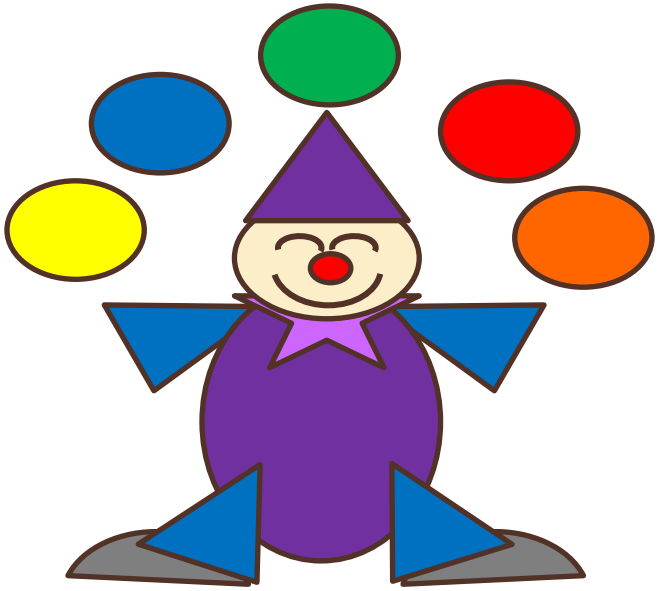

Составила:
воспитатель старшей группы МБДОУ
№15 «Ручеёк»
г.Петровска Саратовской обл.
Шмелева Светлана Викторовна

Цель:
в увлекательной форме закрепить знания детей о геометрических фигурах, их характерных признаках.

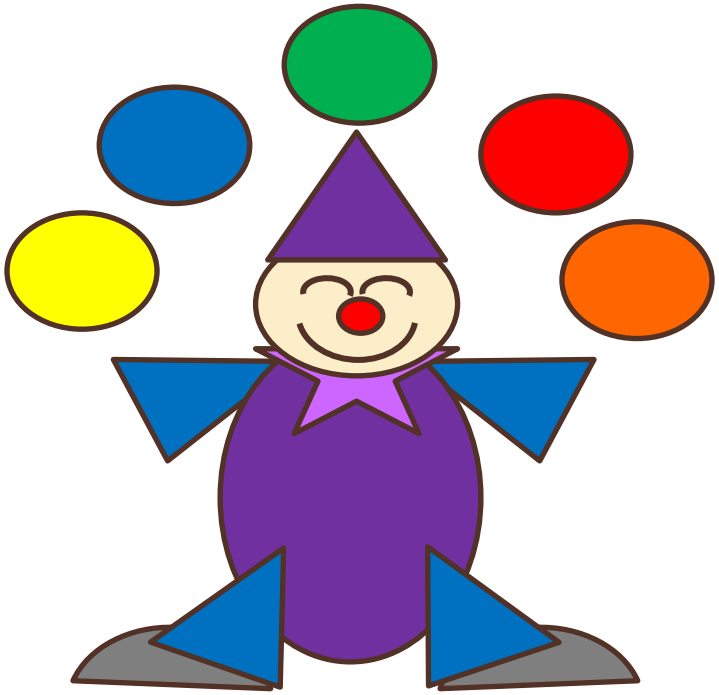

Отгадав все загадки вы узнаете, кто правит страной Геометрических фигур?

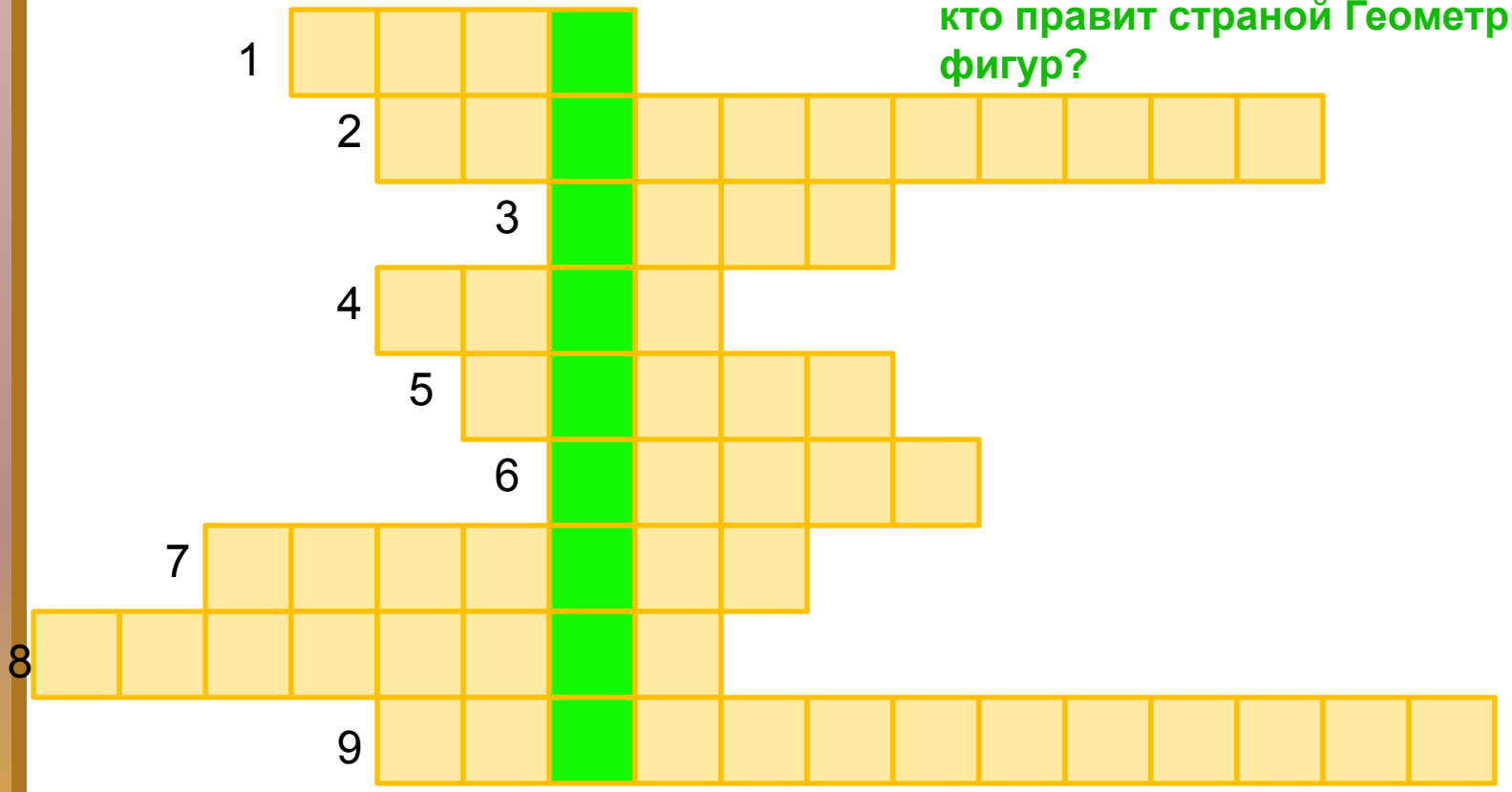

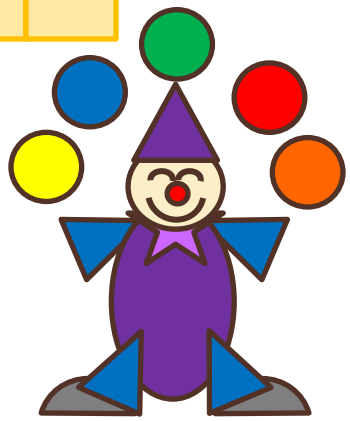

ВОПРОС – ЗАГАДКА 1

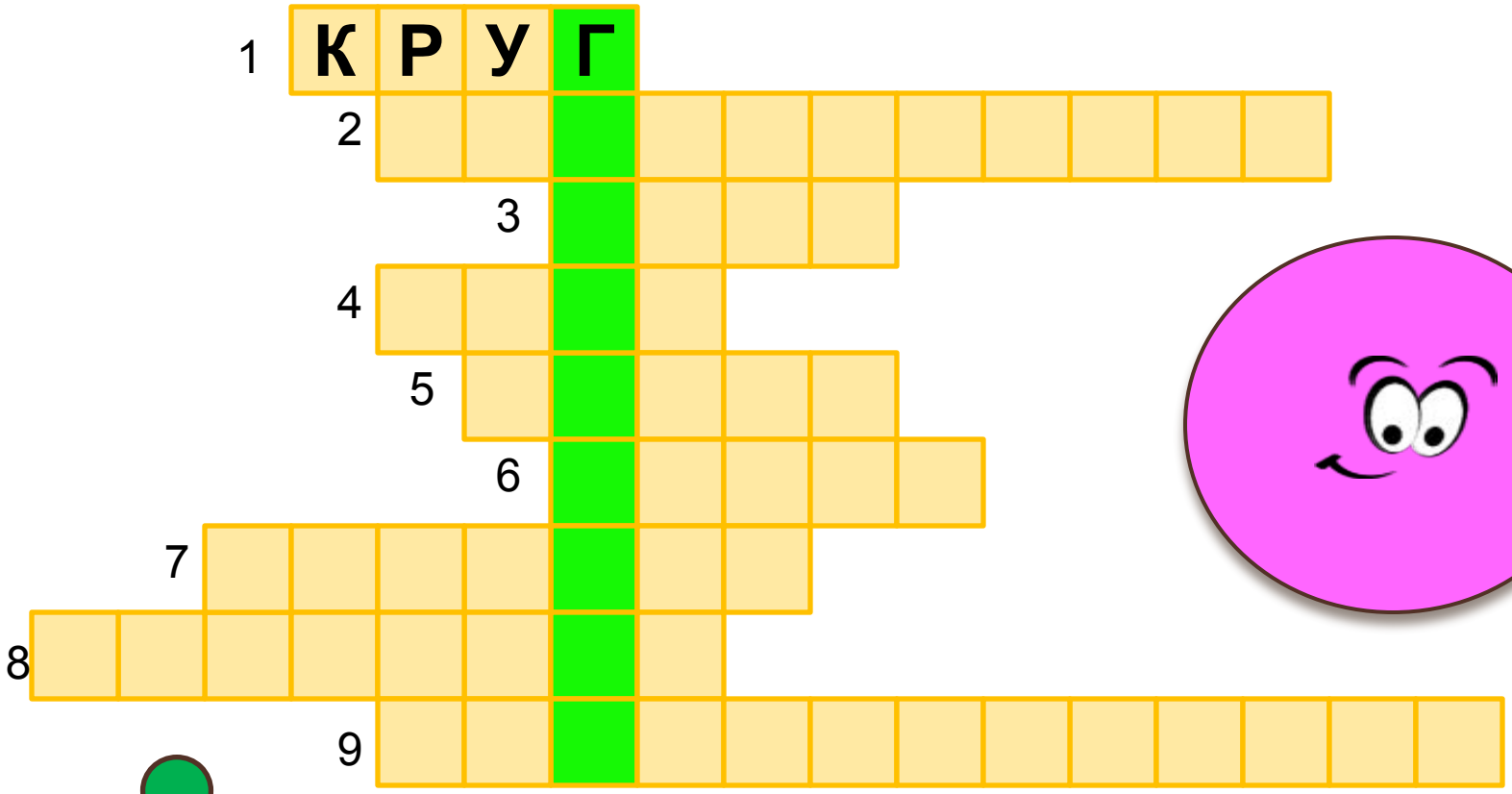

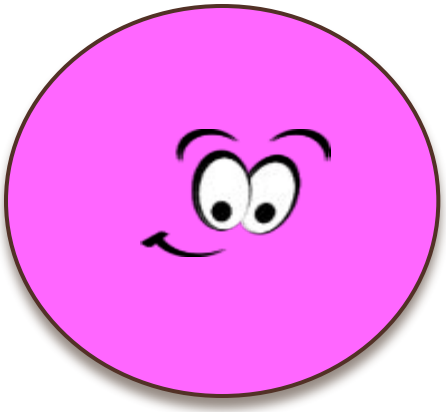

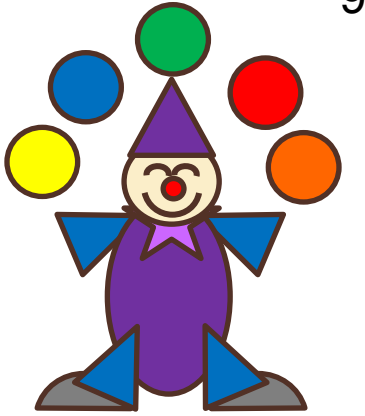

Эта форма у клубка,
У планеты, колобка,
Но сожми ее, дружок,
И получится ... (кружок, круг).

ВОПРОС – ЗАГАДКА 2

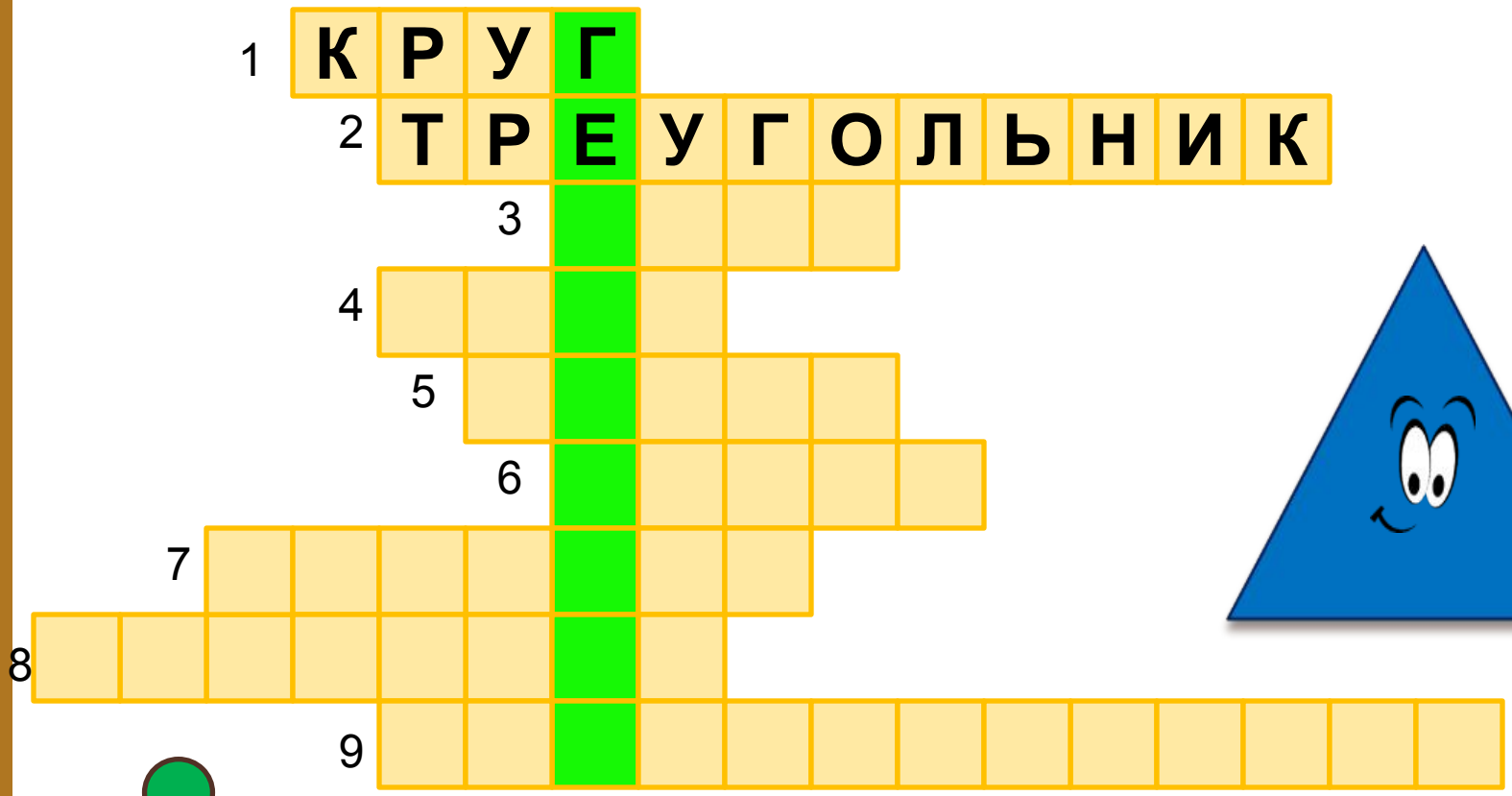

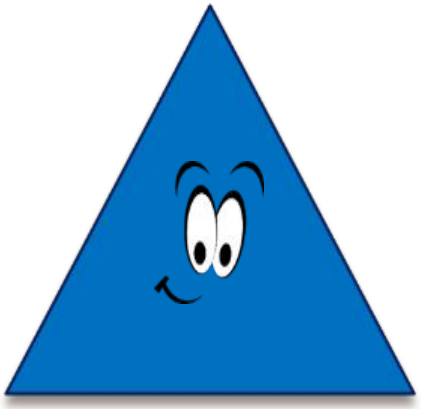

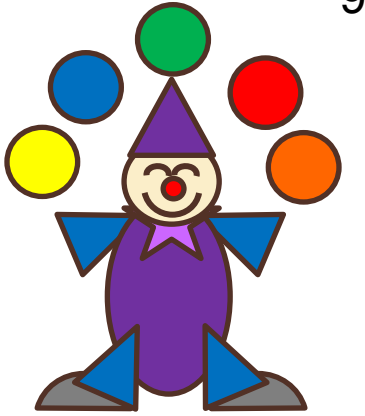

Три вершины тут видны,
Три угла, три стороны, -
Ну, пожалуй, и довольно! -
Что ты видишь?

ВОПРОС – ЗАГАДКА 3

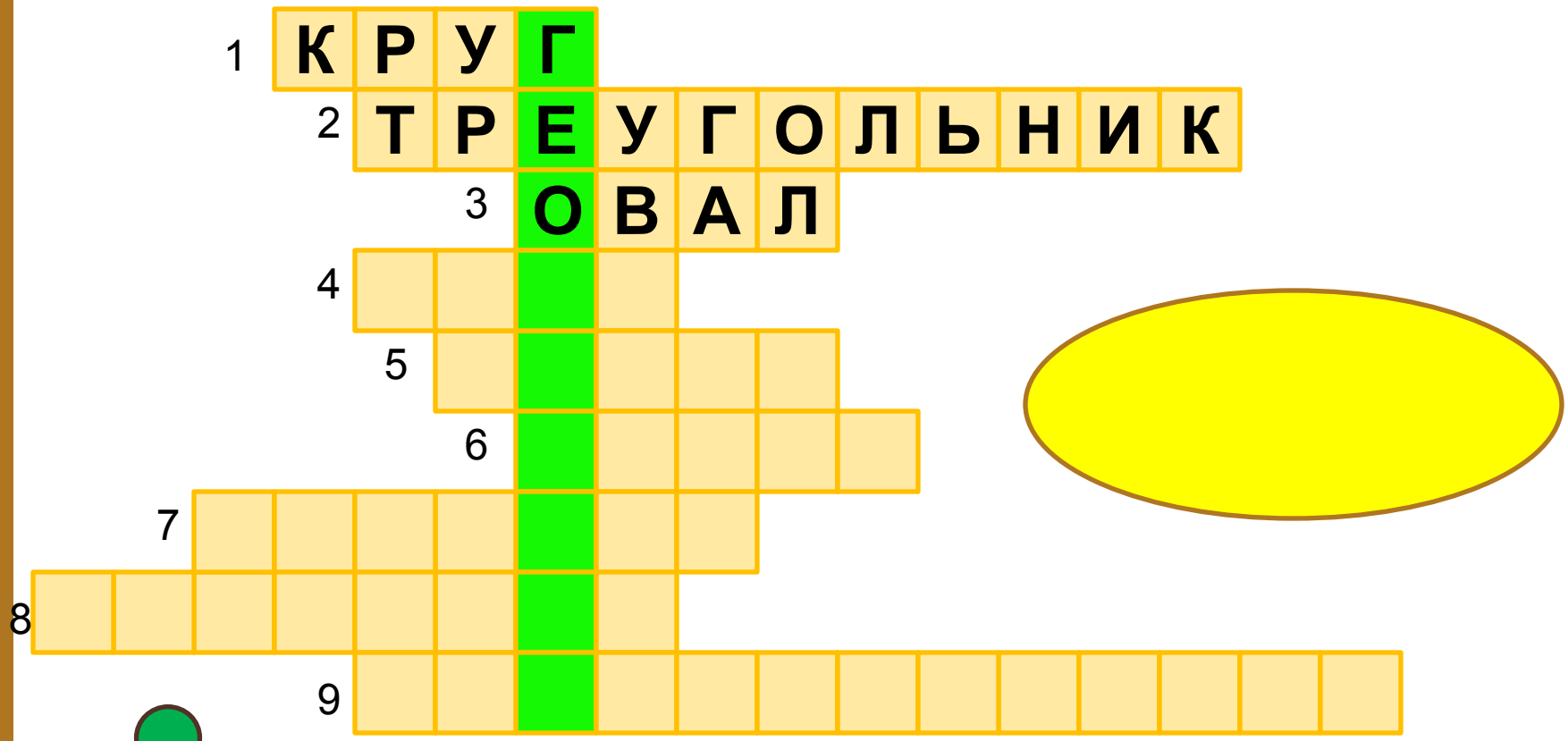

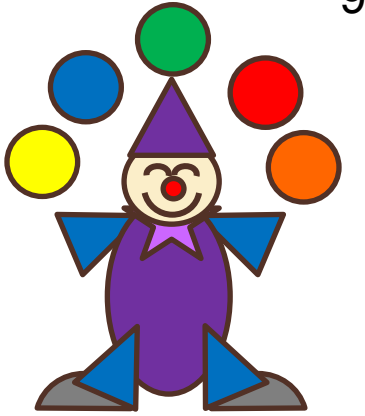

Треугольник с полукругом,
Круг дразнили «толстым другом».
Круг, расстроившись до слез,
Уже стал и вверх подрос.
Кто же угадает тут,
Как теперь его зовут ?

ВОПРОС – ЗАГАДКА 3

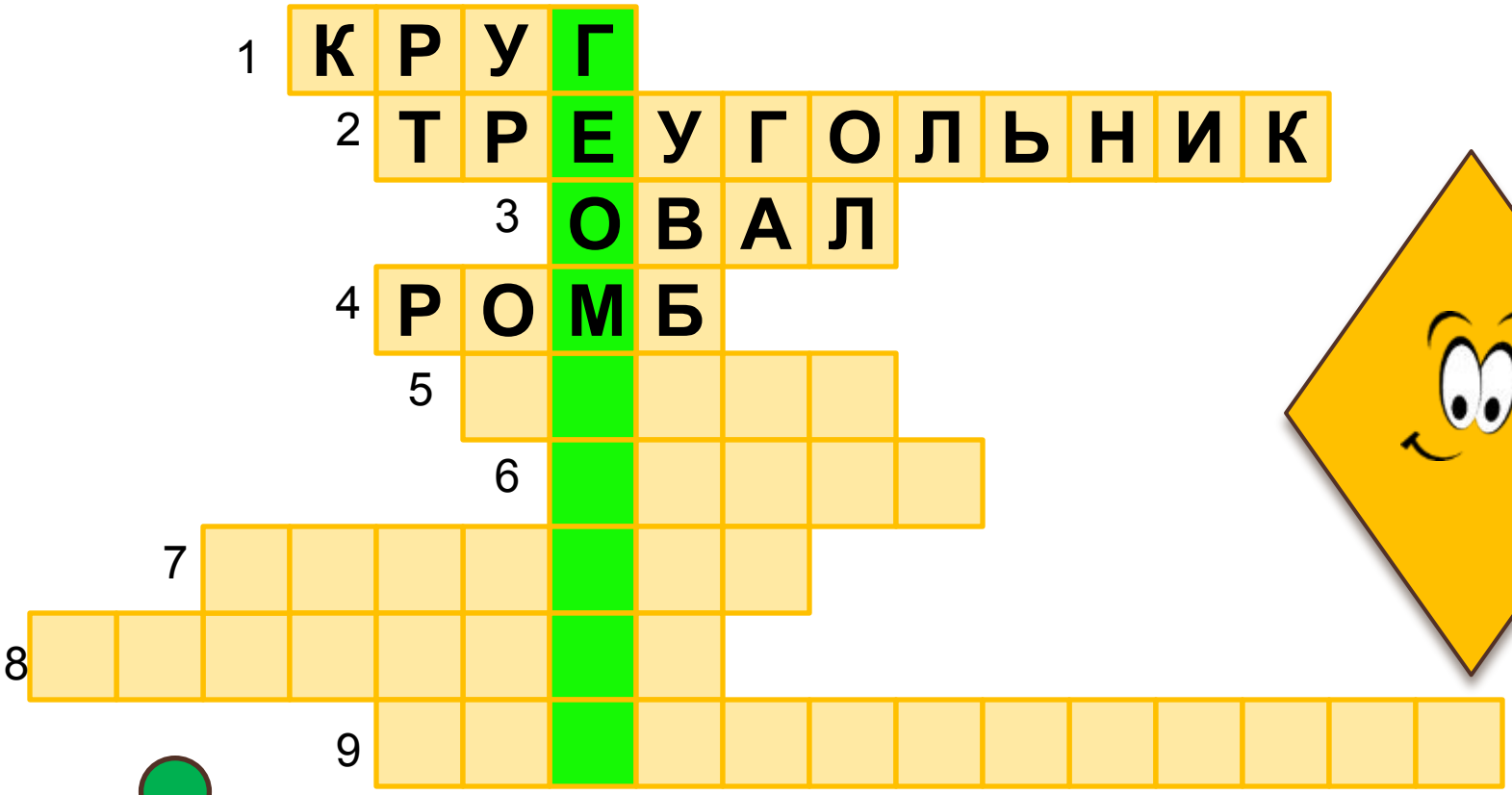

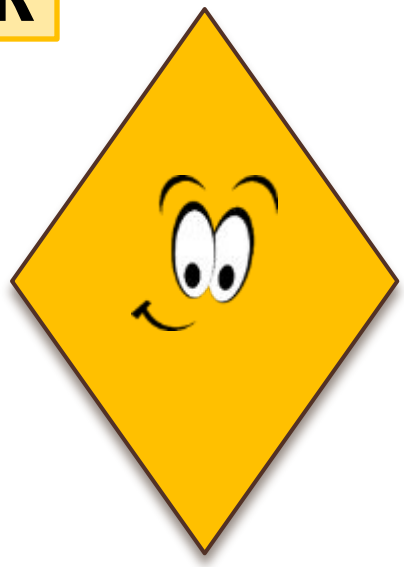

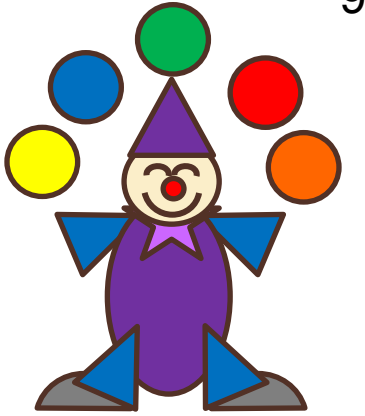

Встал квадрат на уголок –
Ткнулся носом в потолок.
Вверх он рос еще дней пять.
Как теперь его назвать?(ромб)

ВОПРОС – ЗАГАДКА 5

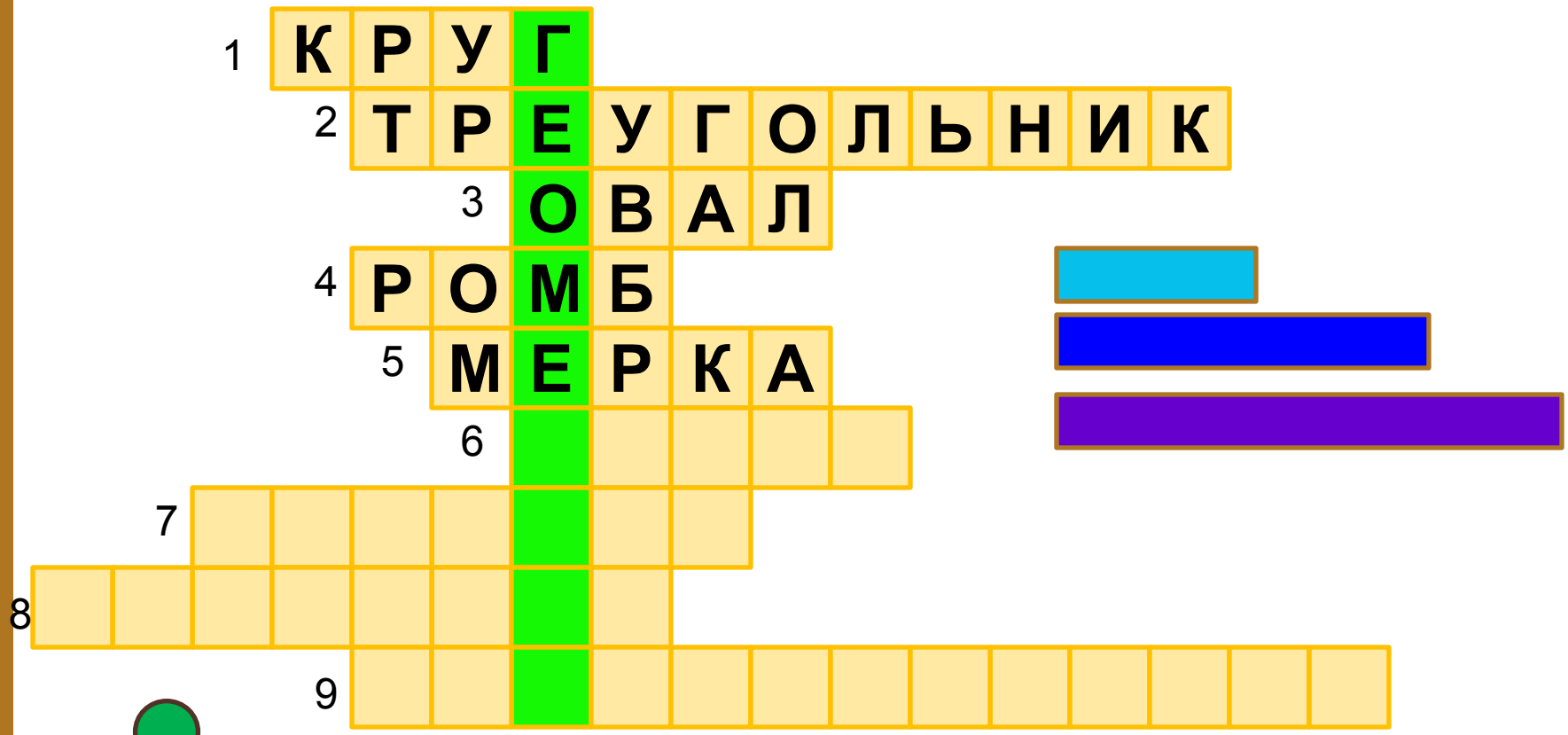

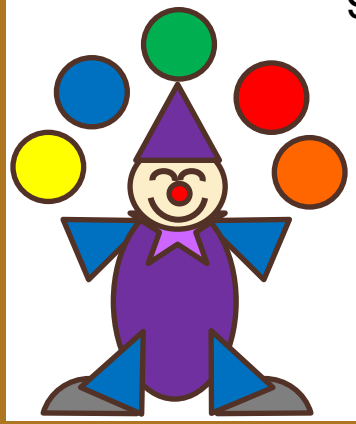

С ее помощью можно измерить длину, но это не линейка.

ВОПРОС – ЗАГАДКА 6

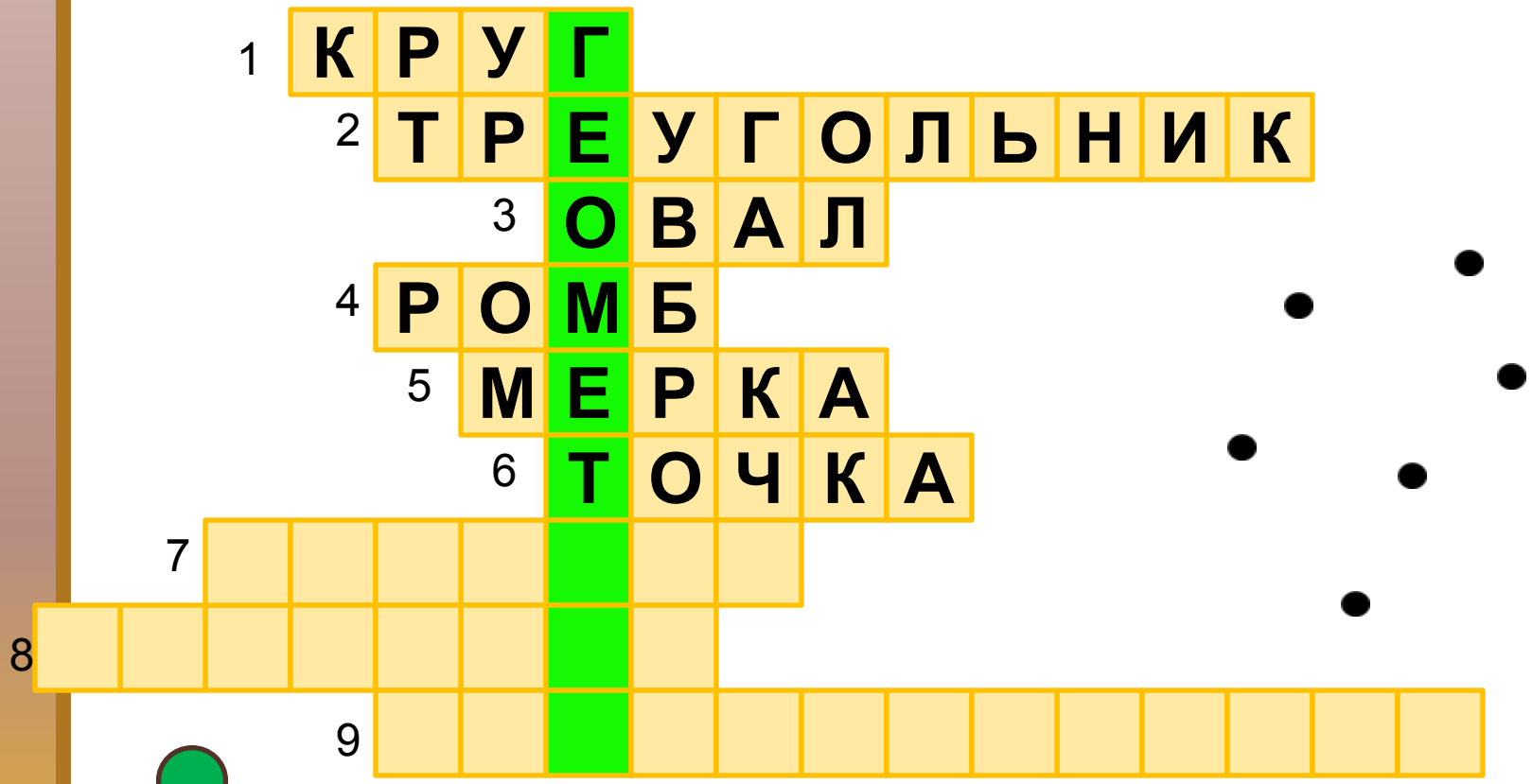

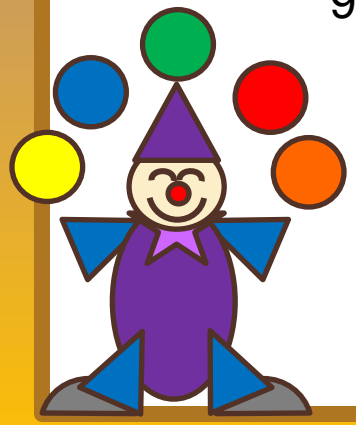

Эта странная фигура,
Ну, совсем миниатюра!
И на маленький листочек
Мы поставим точек…….

ВОПРОС – ЗАГАДКА 7

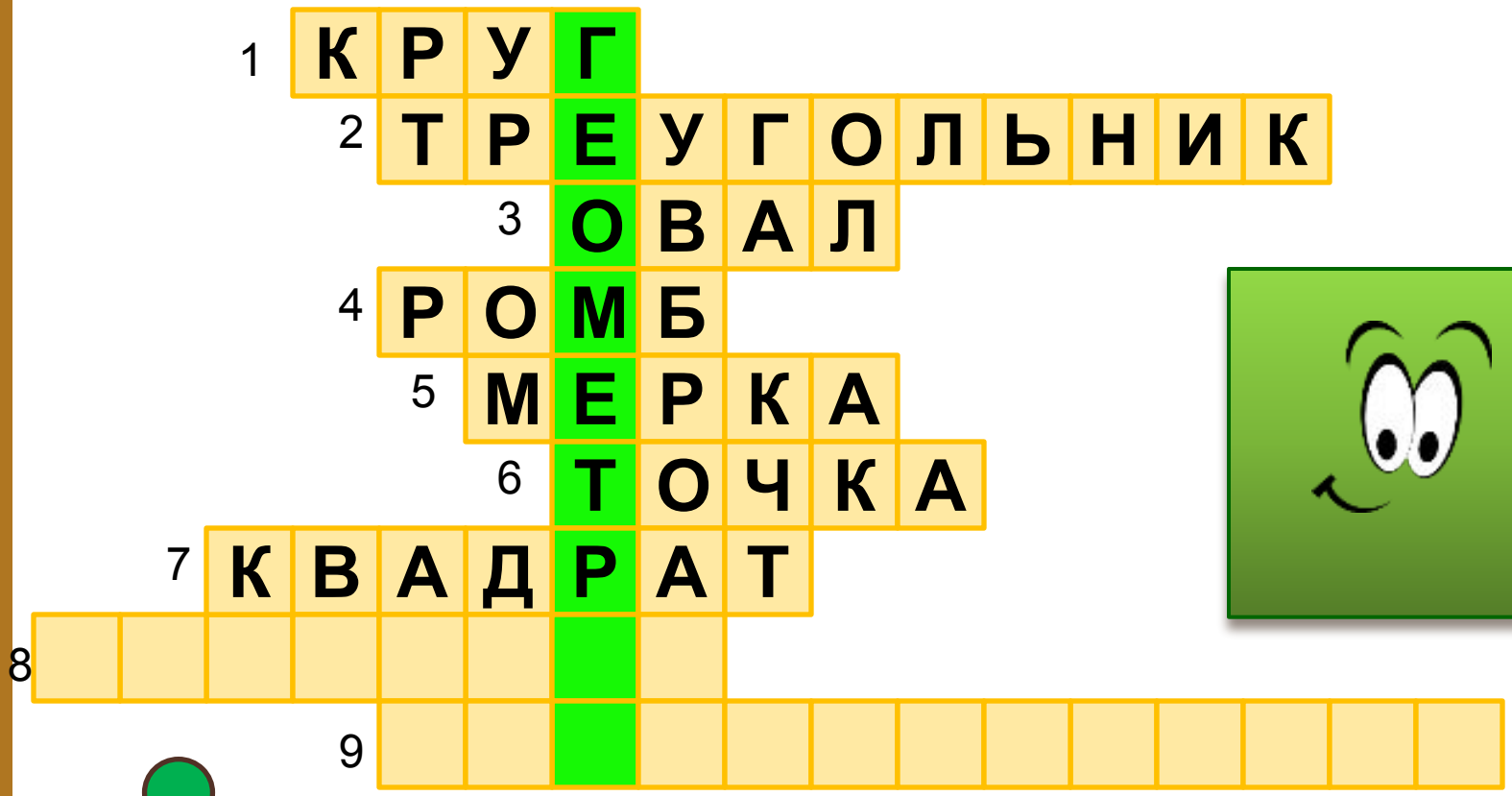

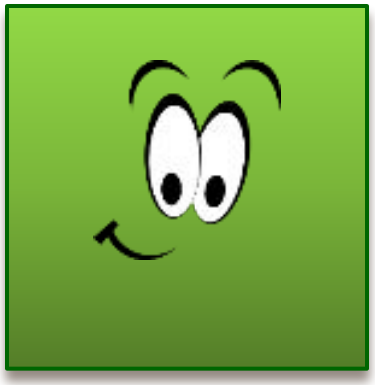

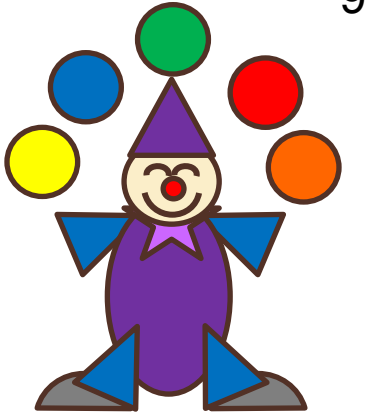

В нем четыре стороны,
Меж собою все равны.
С прямоугольником он брат,
Называется... (квадрат)

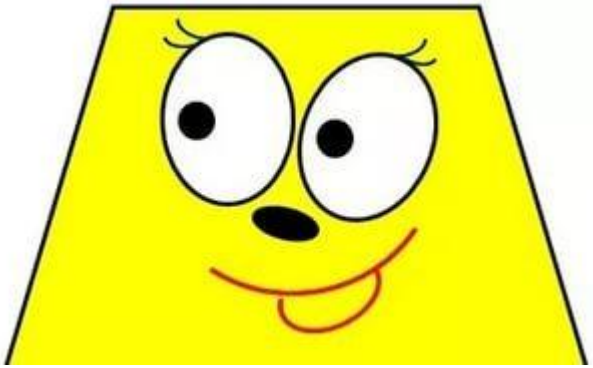

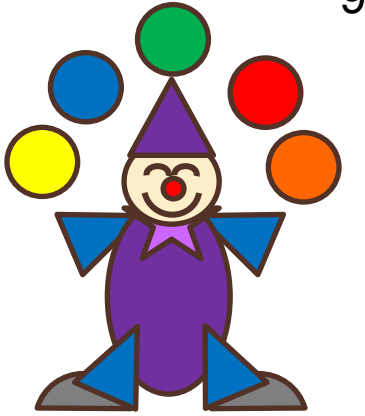

ВОПРОС – ЗАГАДКА 7

1	К	Р	У	Г										
2	Т	Р	Е	У	Г	О	Л	Ь	Н	И	К			
3			О	В	А	Л								
4	Р	О	М	Б										
5		М	Е	Р	К	А								
6			Т	О	Ч	К	А							
7		К	В	А	Д	Р	А	Т						
8	Т	Р	А	П	Е	Ц	И	Я						
9														

Я фигуру начертил, а название забыл
Ту фигуру каждый знает – юбочку напоминает,
В ней четыре стороны, не всегда они равны.

ВОПРОС – ЗАГАДКА 9

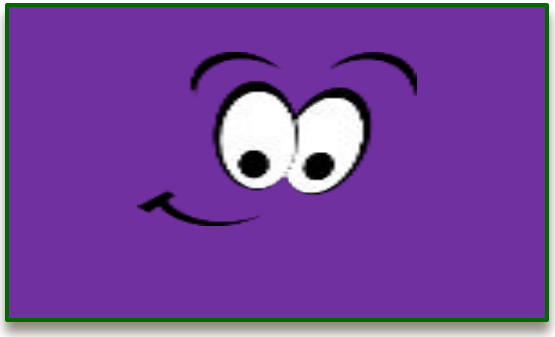

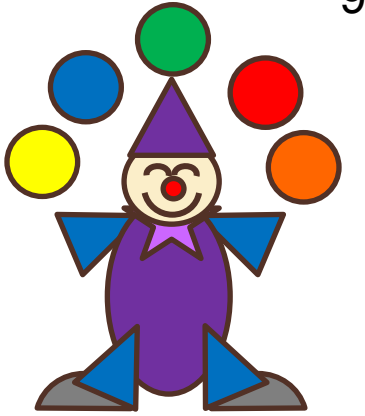

1	К	Р	У	Г										
2	Т	Р	Е	У	Г	О	Л	Ь	Н	И	К			
3			О	В	А	Л								
4	Р	О	М	Б										
5		М	Е	Р	К	А								
6			Т	О	Ч	К	А							
7		К	В	А	Д	Р	А	Т						
8	Т	Р	А	П	Е	Ц	И	Я						
9			П	Р	Я	М	О	У	Г	О	Л	Ь	Н	И	К

Два квадрата-близнеца –
Половинки их отца.
Сторонами приложи,
Имя их отца скажи.

МОЛОДЦЫ,
ВЫ СПРАВИЛИСЬ
С ЗАДАНИЕМ!

Теперь вы знаете, кто правит страной геометрических фигур, это царица – ГЕОМЕТРИЯ!

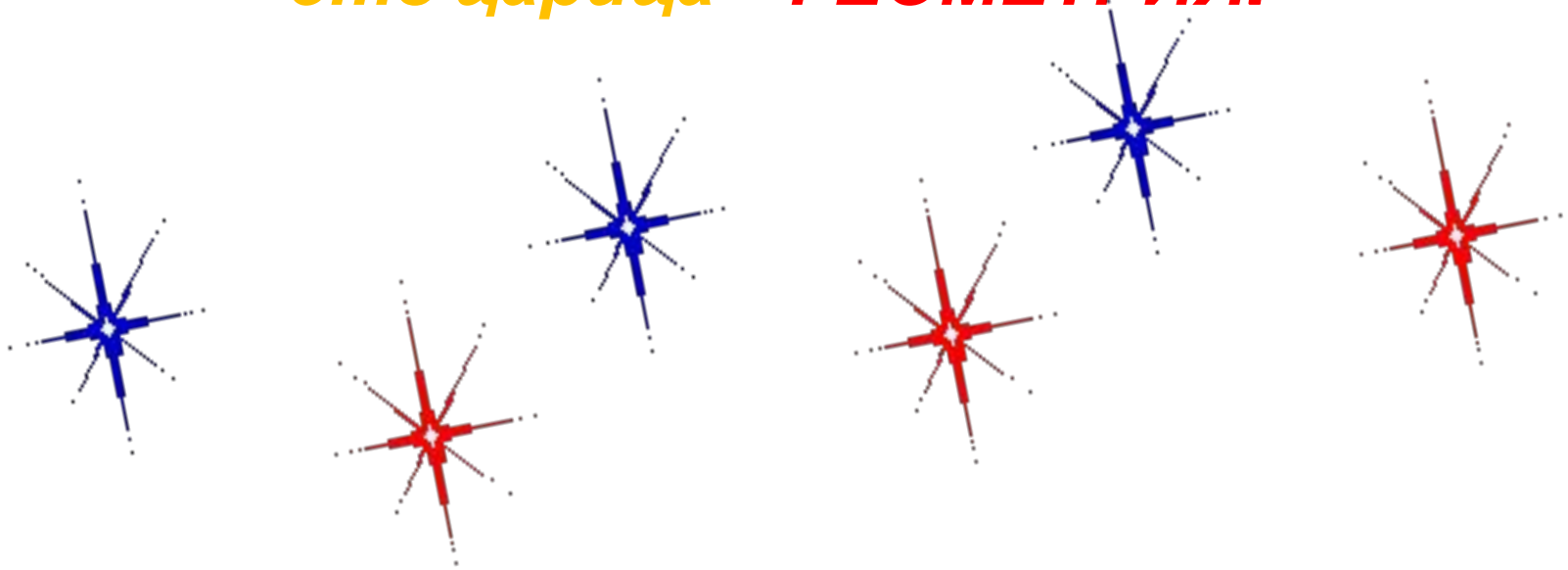

Использованные источники

1. Пономарева И.А., Позина В.А. «Формирование элементарных математических представлений» Москва, «Мозаика –Синтез», 2015

2. http://s008.radikal.ru/i306/1011/71/1a06c40bc806.jpg

3. http://www.liveinternet.ru/users/inmira/post106379624/

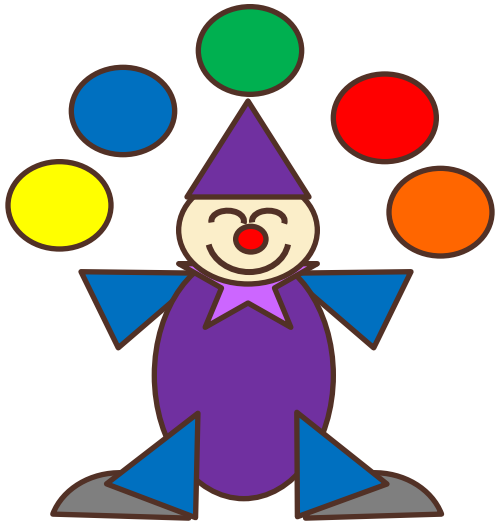