Путешествие в страну Математика

Подготовительная группа
Воспитатель: Дубянская Н.Н.

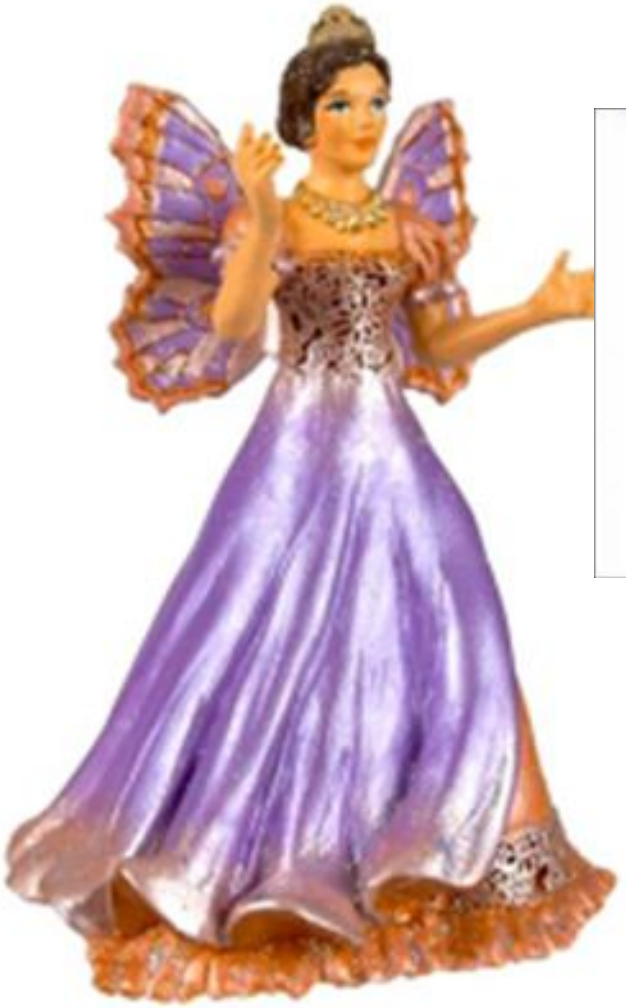

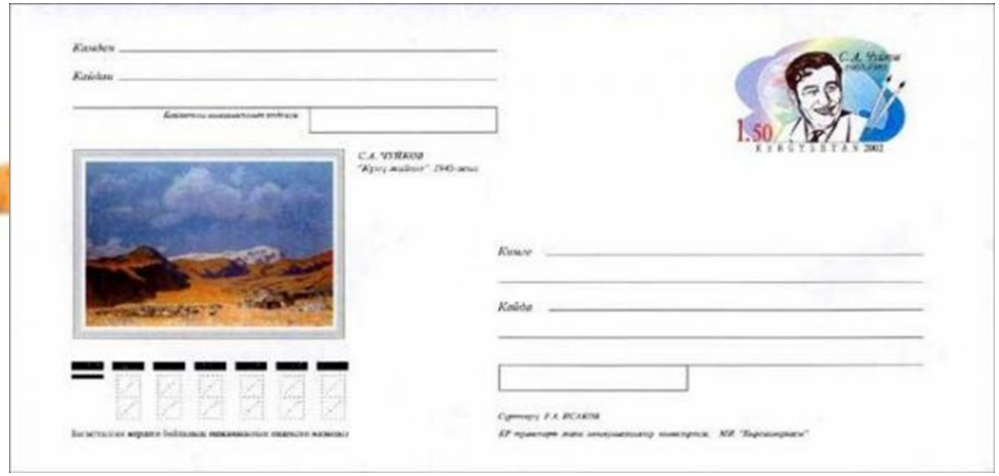
1.50
KYRGYZSTAN 2002

Кораблик

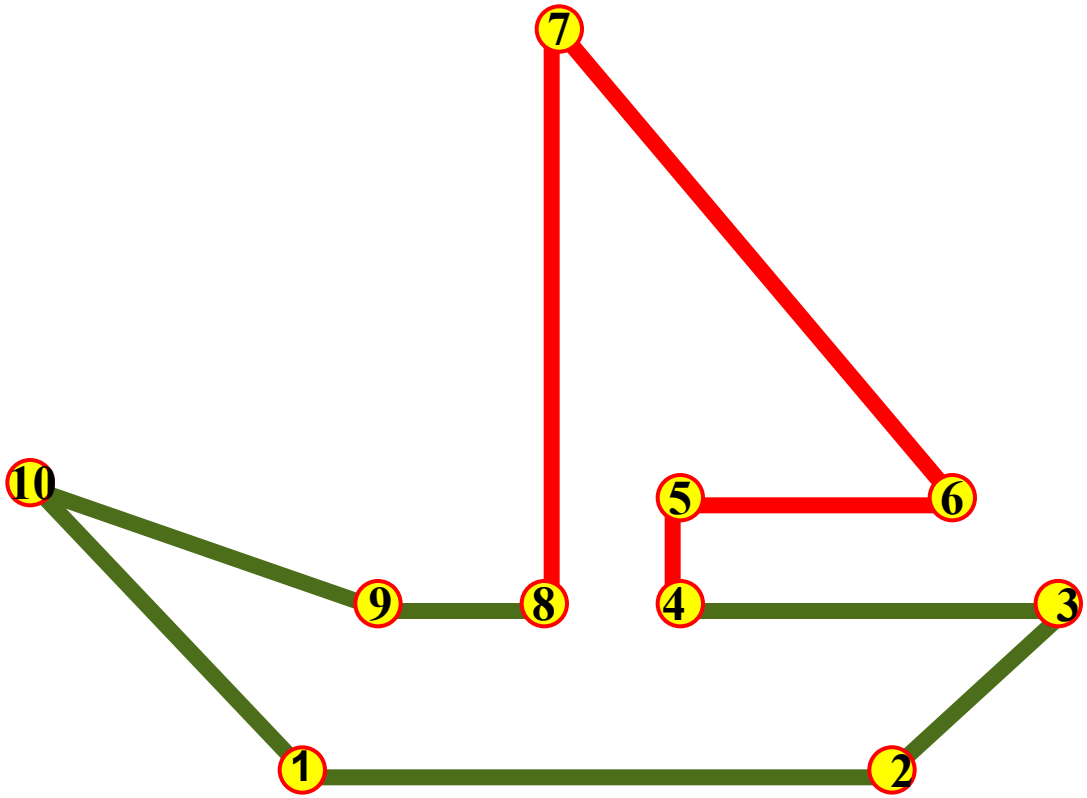

ВНИМАНИЕ

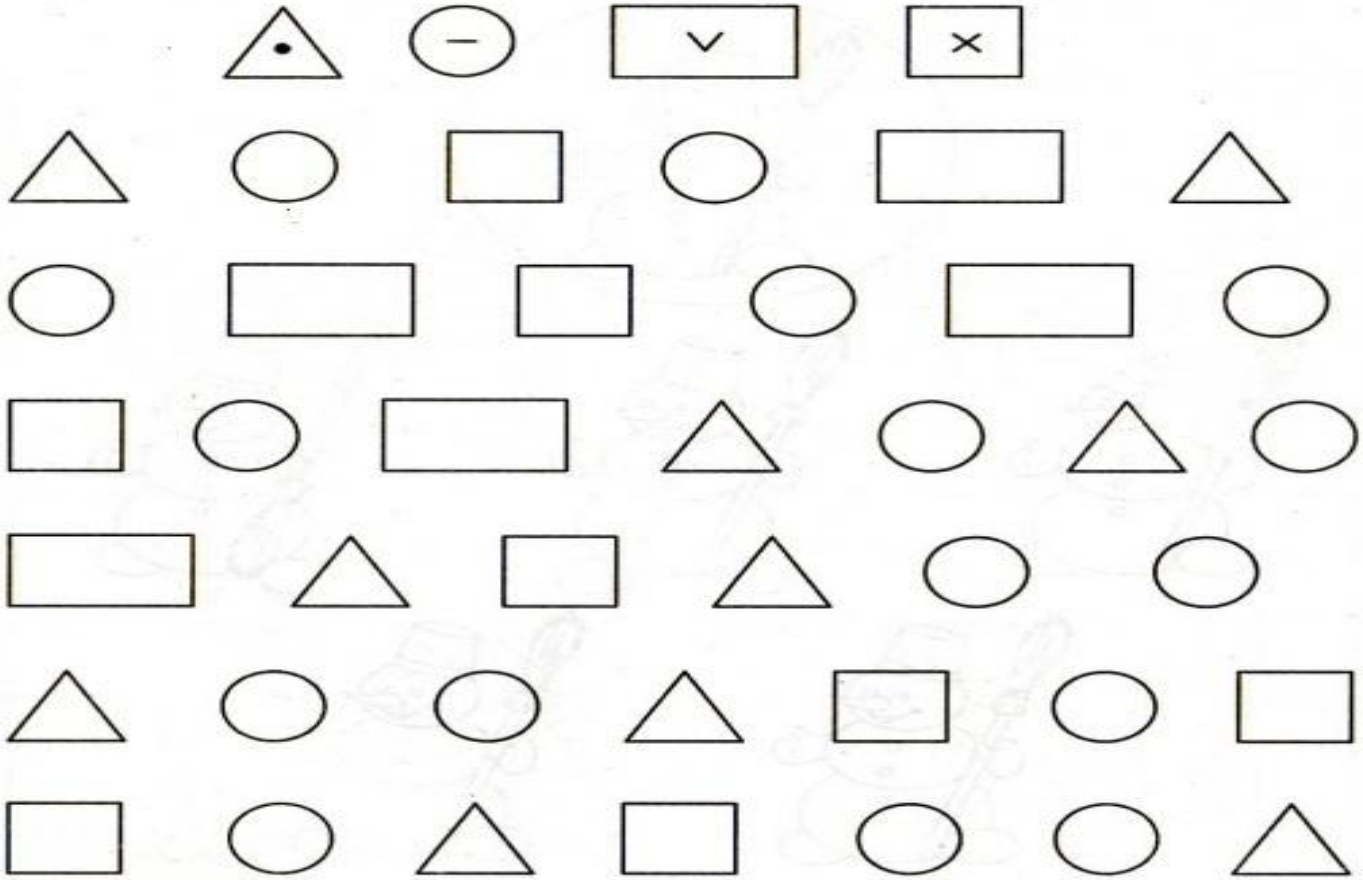

Предложите ребёнку расставить знаки в фигурках по образцу.

Лабиринт

Карта страны «МАТЕМАТИКА»

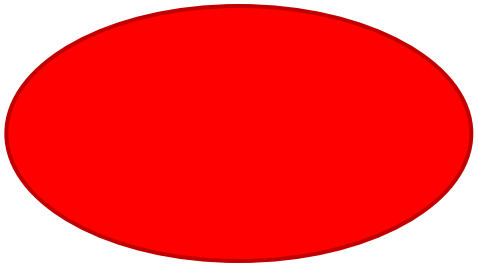

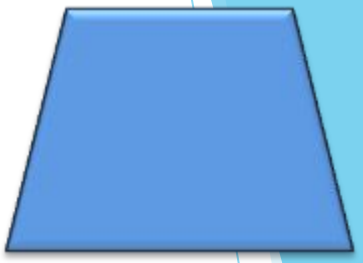

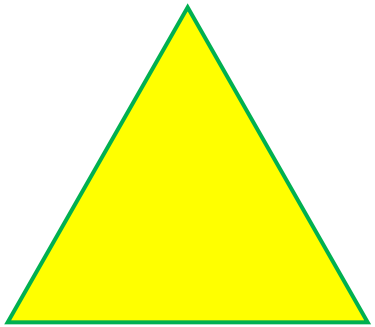

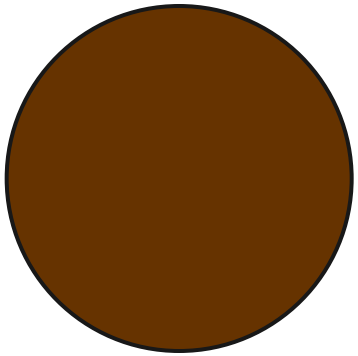

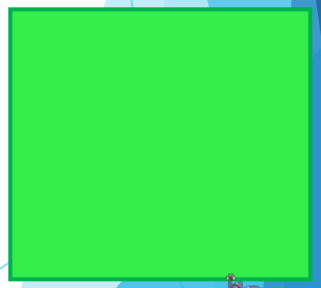

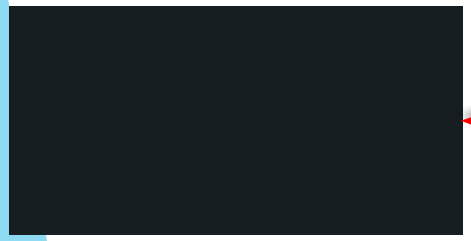

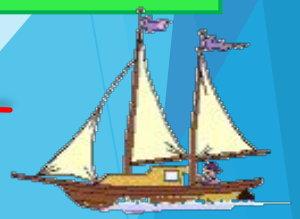

Составь задачу

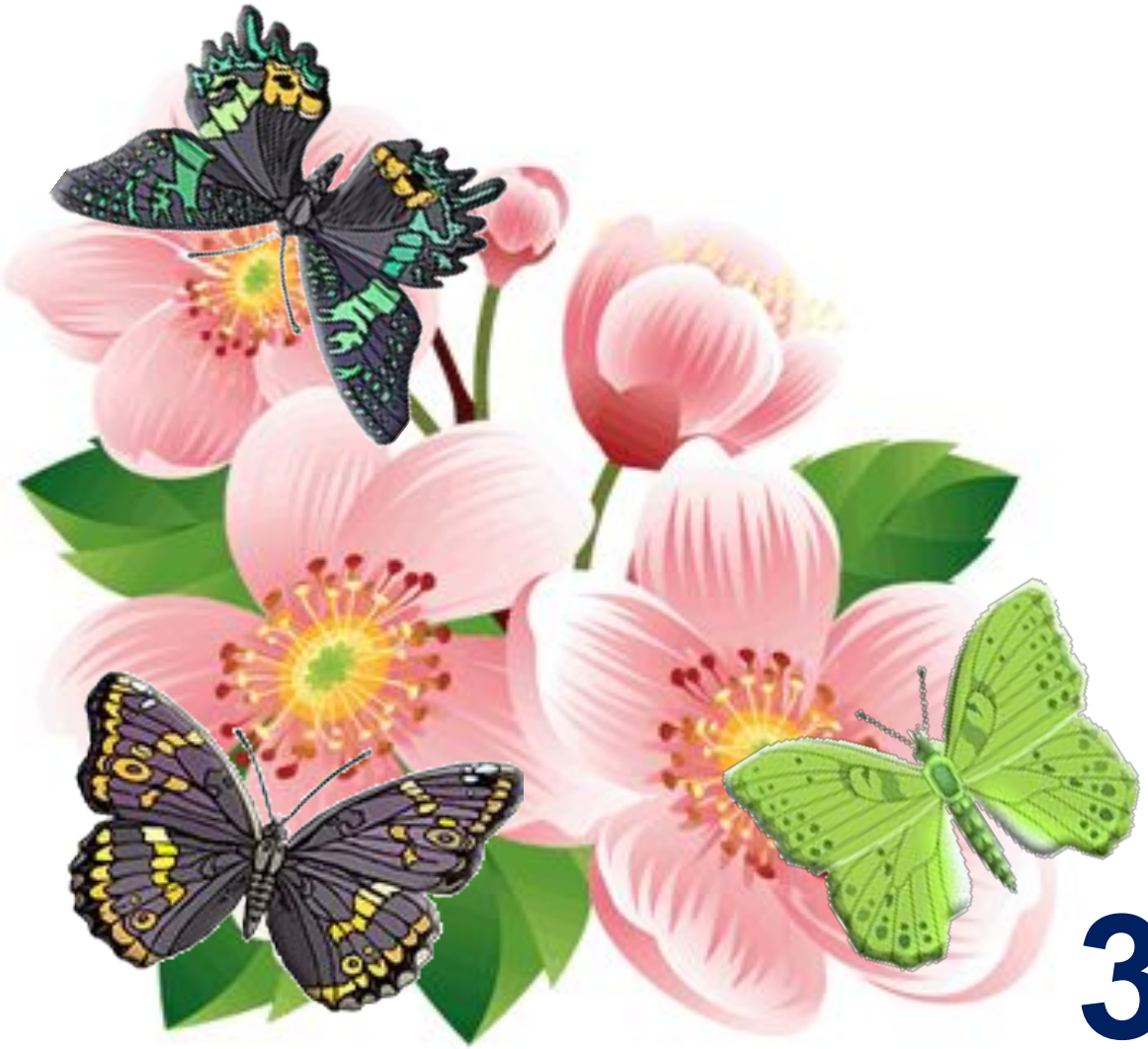

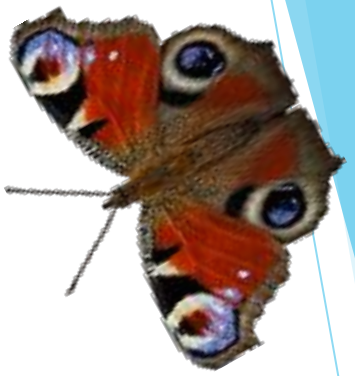

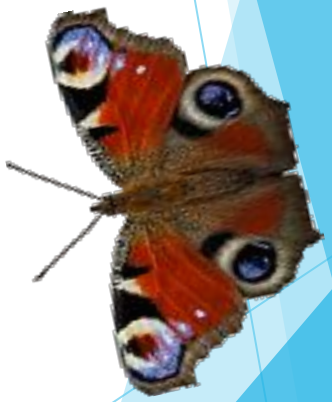

3 + 2 = 5

Карта страны «МАТЕМАТИКА»

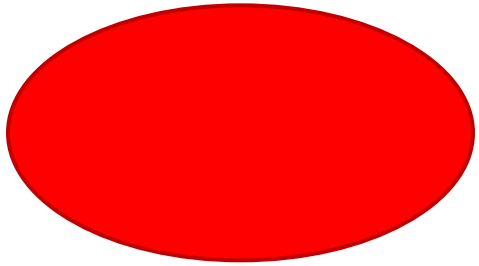

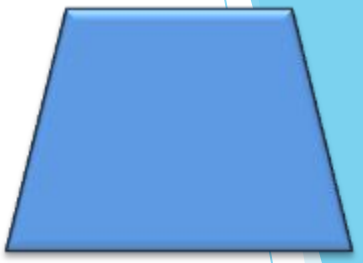

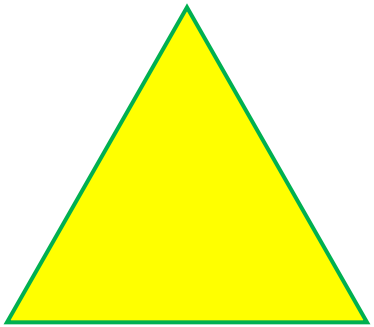

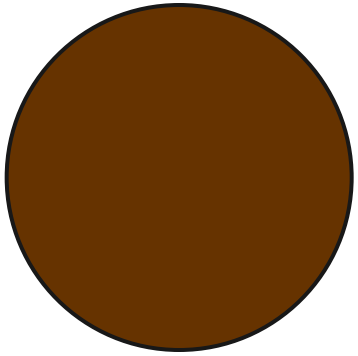

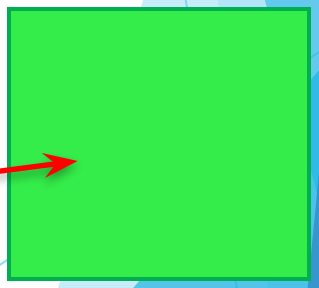

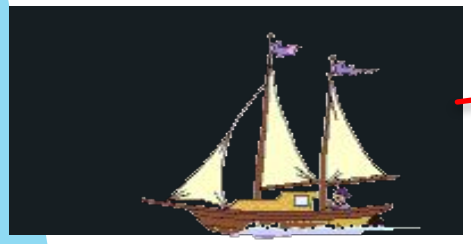

Примеры

$3 + 2 =$ 3

$4 - 1 =$ 8

$6 + 2 =$ 4

$7 - 3 =$ 5

Карта страны «МАТЕМАТИКА»

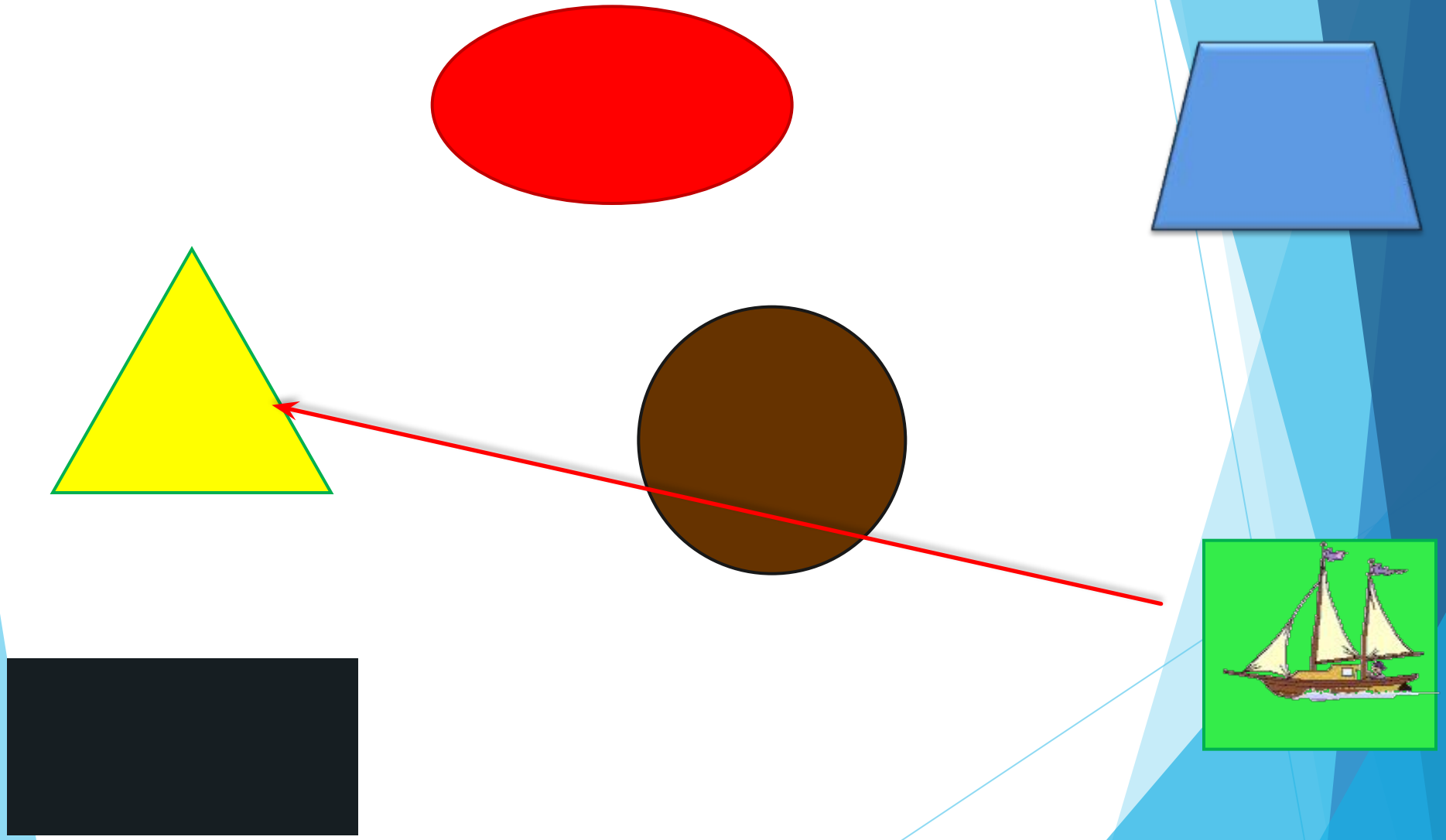

Что больше ?

>	9	>	7
<	1	<	5
	5	>	4
	2	<	6

Карта страны «МАТЕМАТИКА»

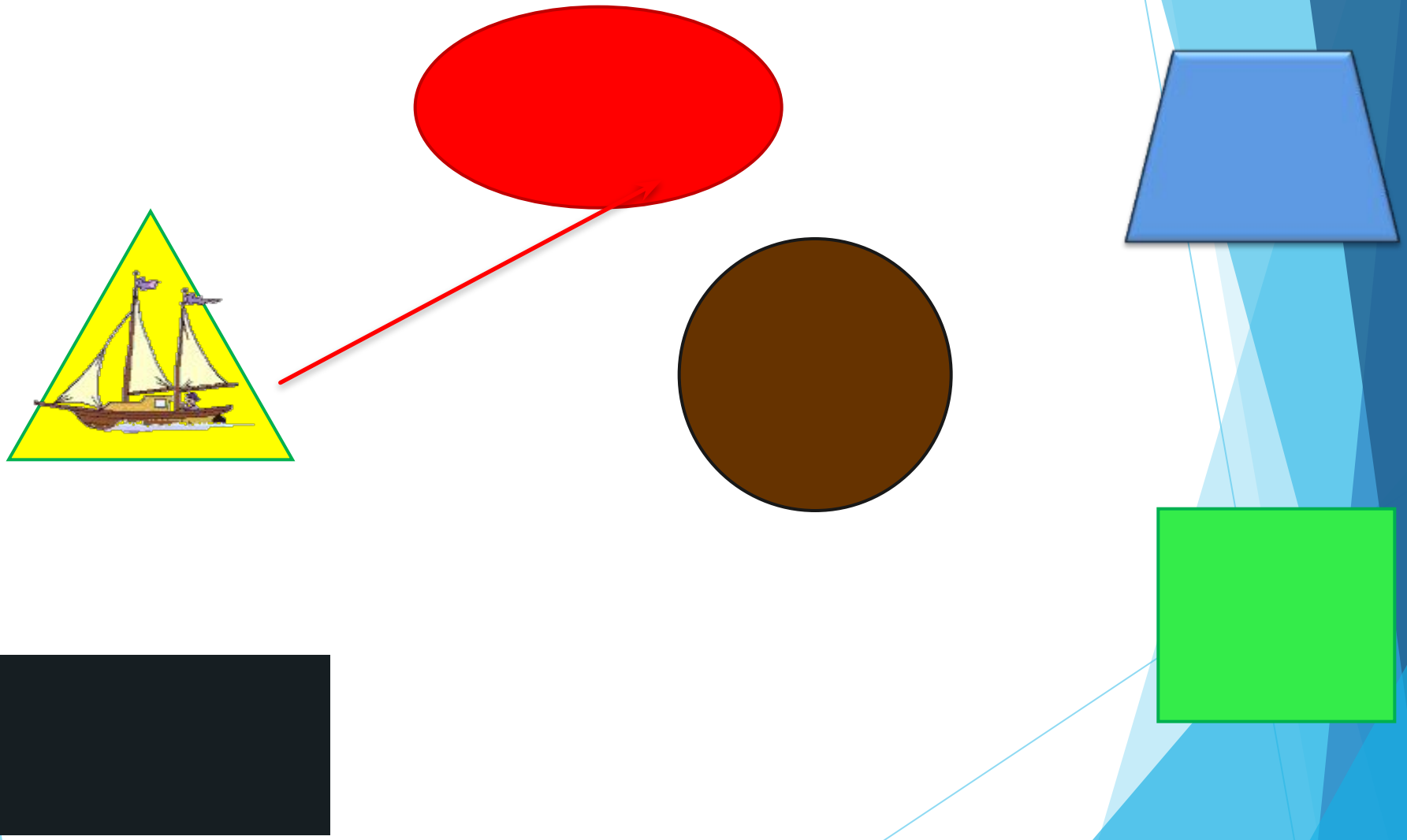

Найди соседей числа

0

1

4

7

8

5

2

1

2

3

6

9

Карта страны «МАТЕМАТИКА»

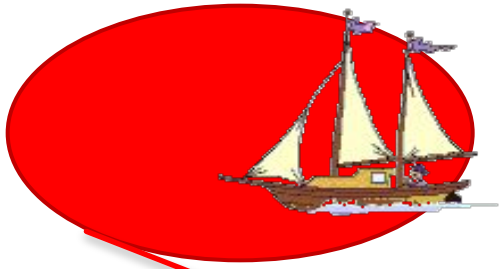

Геометрические фигуры

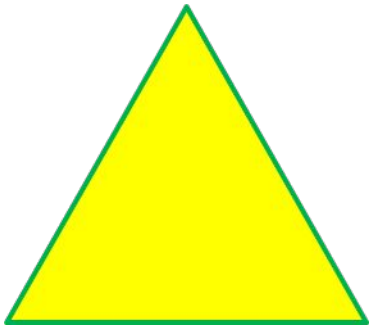

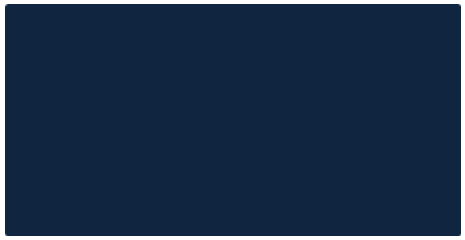

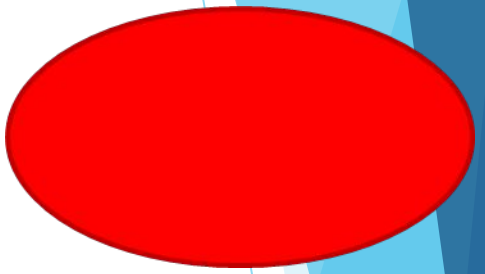

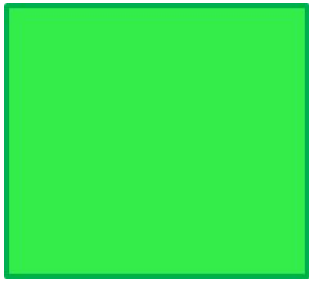

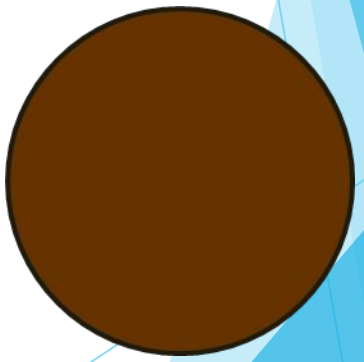

Карта страны «МАТЕМАТИКА»

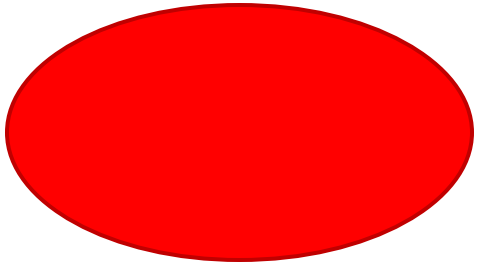

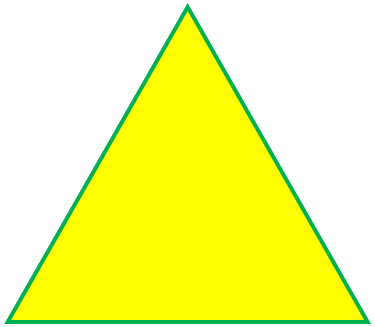

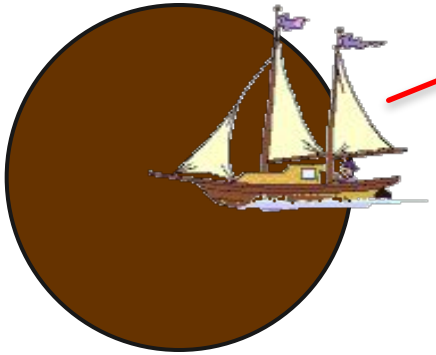

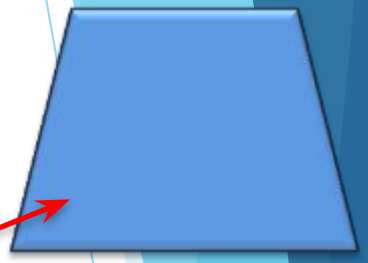

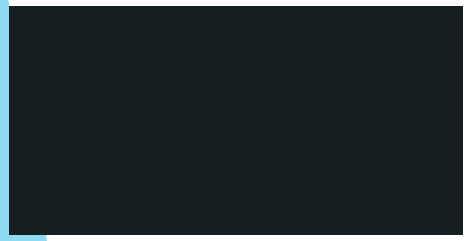

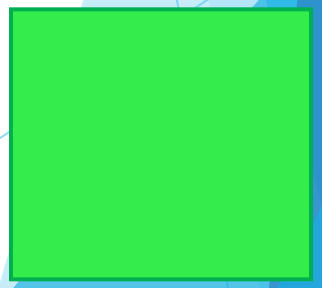

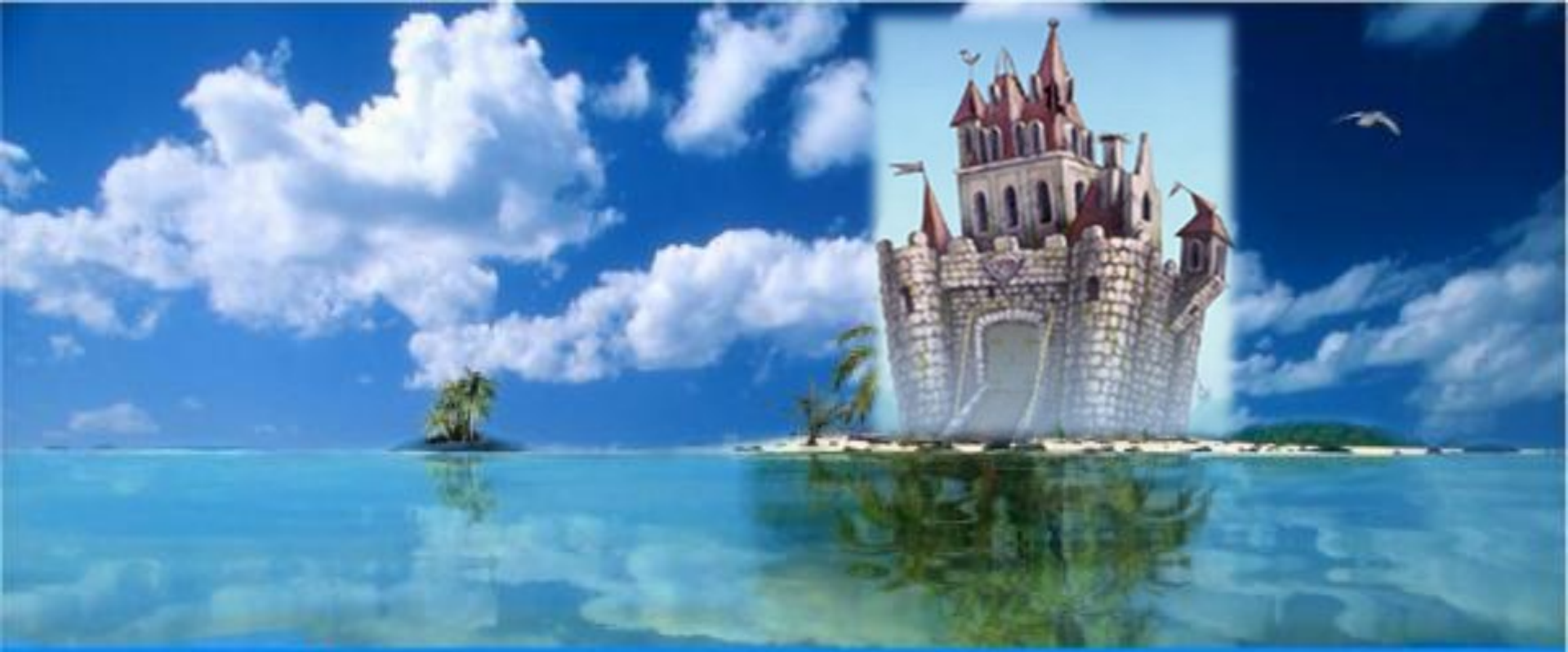

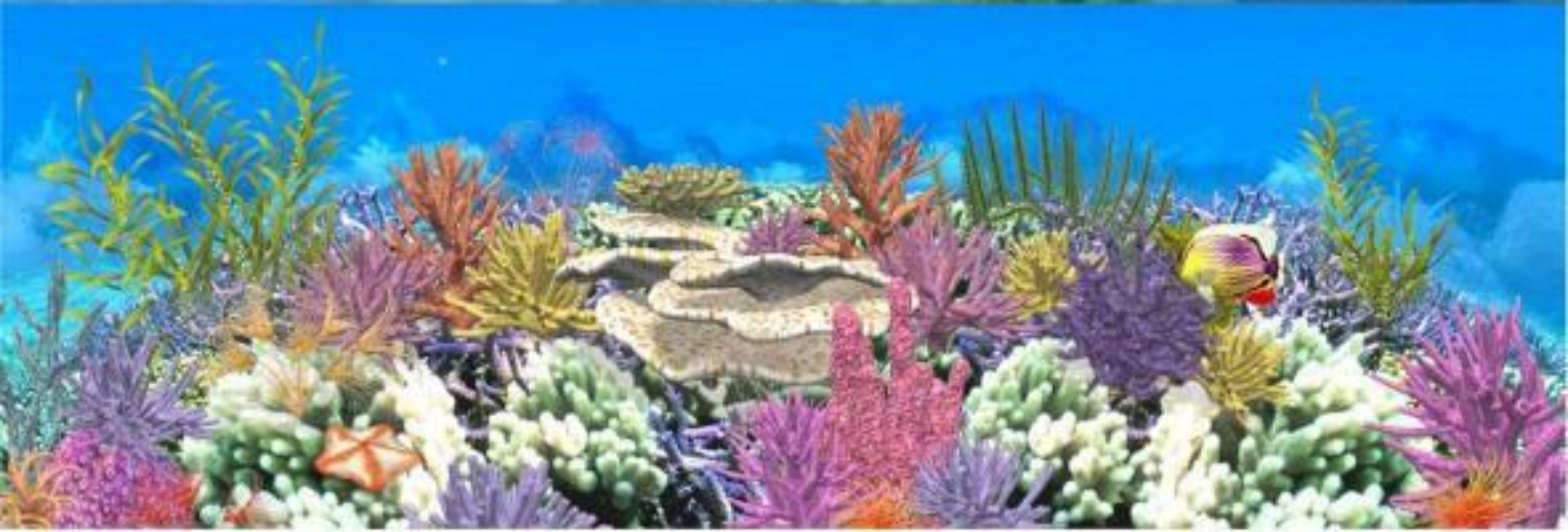

СПАСИБО!

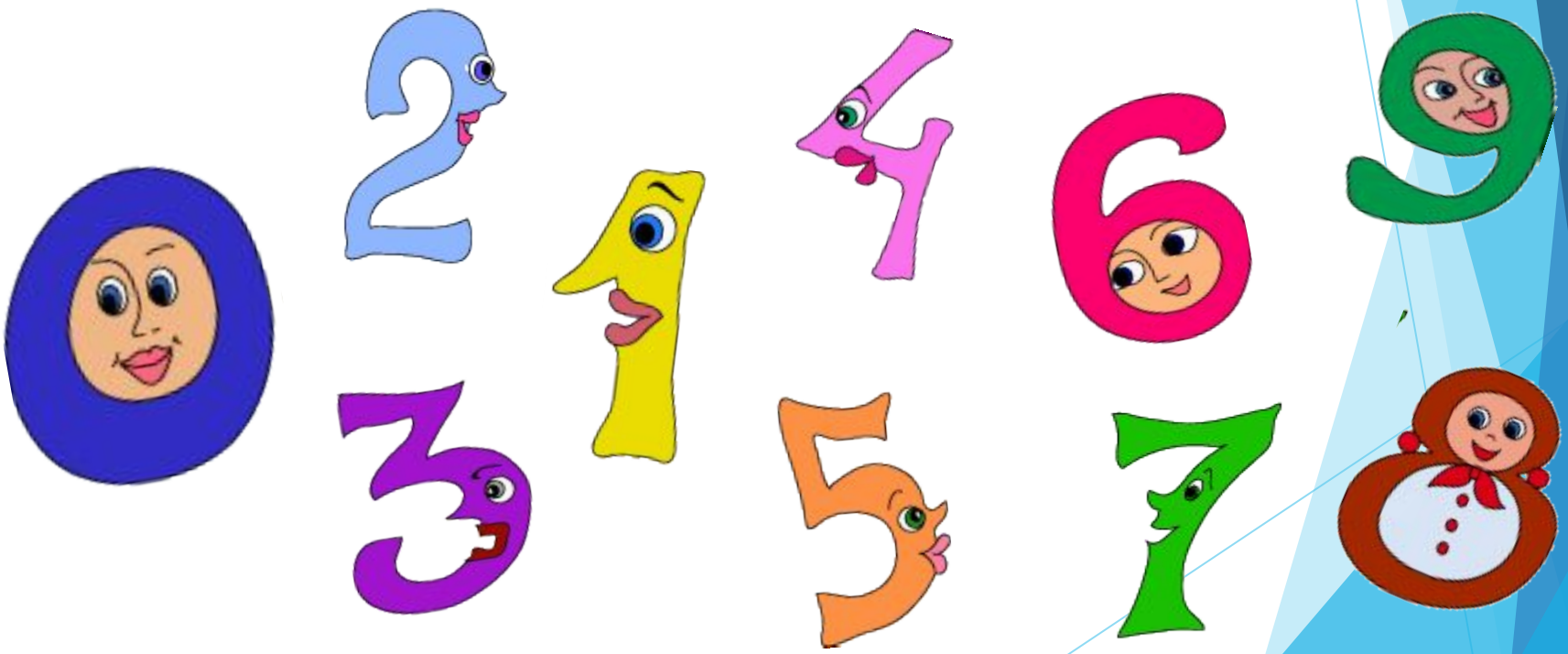