Урок математики.3 класс

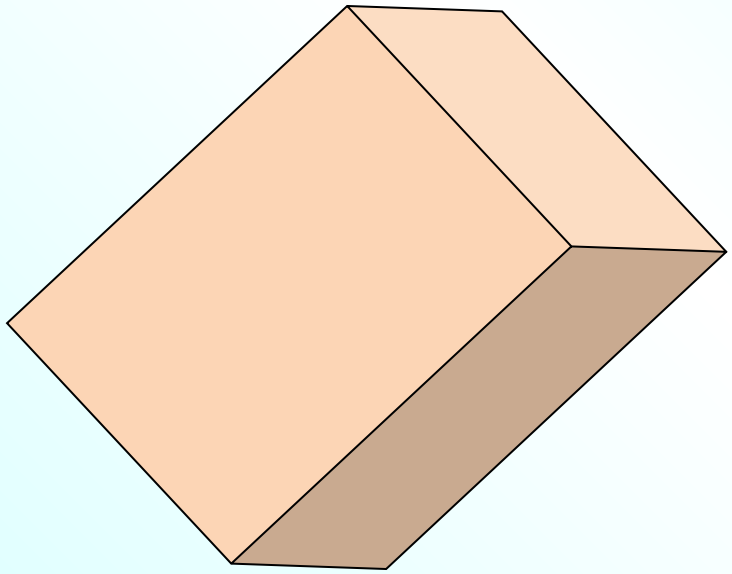

- ***Объём прямоугольного параллелепипеда.***

Немного из истории…

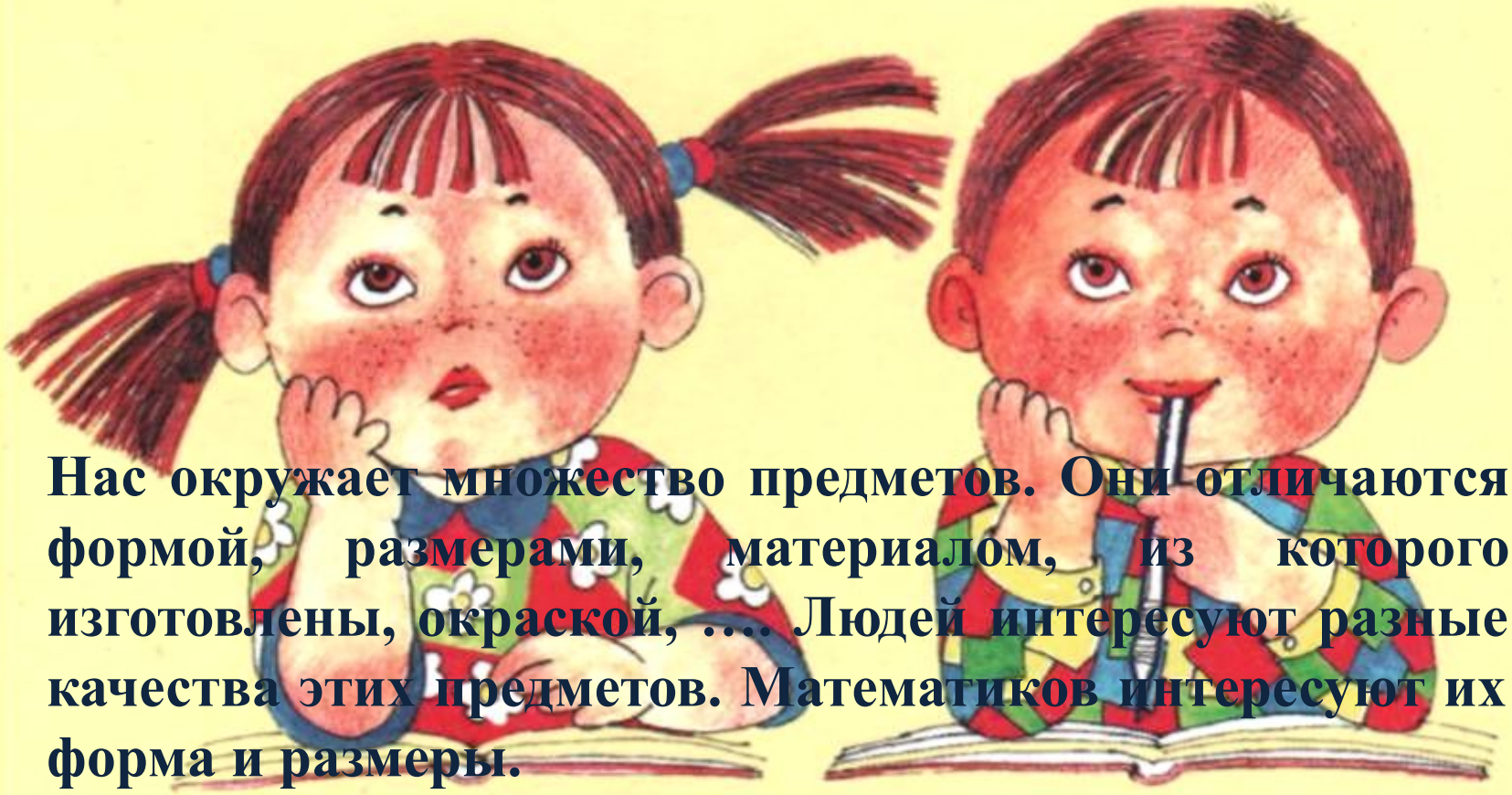

Нас окружает множество предметов. Они отличаются формой, размерами, материалом, из которого изготовлены, окраской, …. Людей интересуют разные качества этих предметов. Математиков интересуют их форма и размеры.

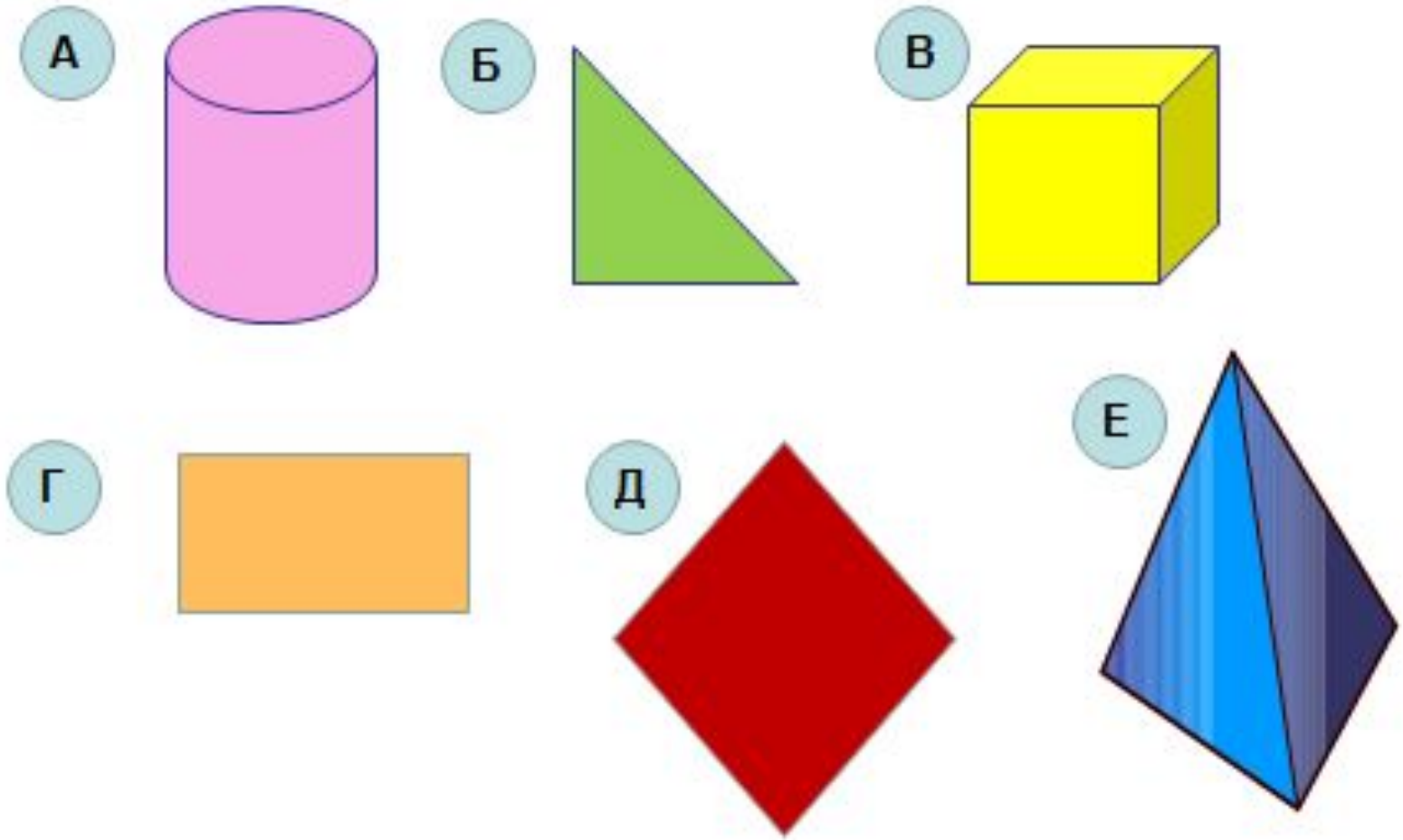

Разделите фигуры на две группы.
По какому признаку вы разделили фигуры?

Немного из истории…

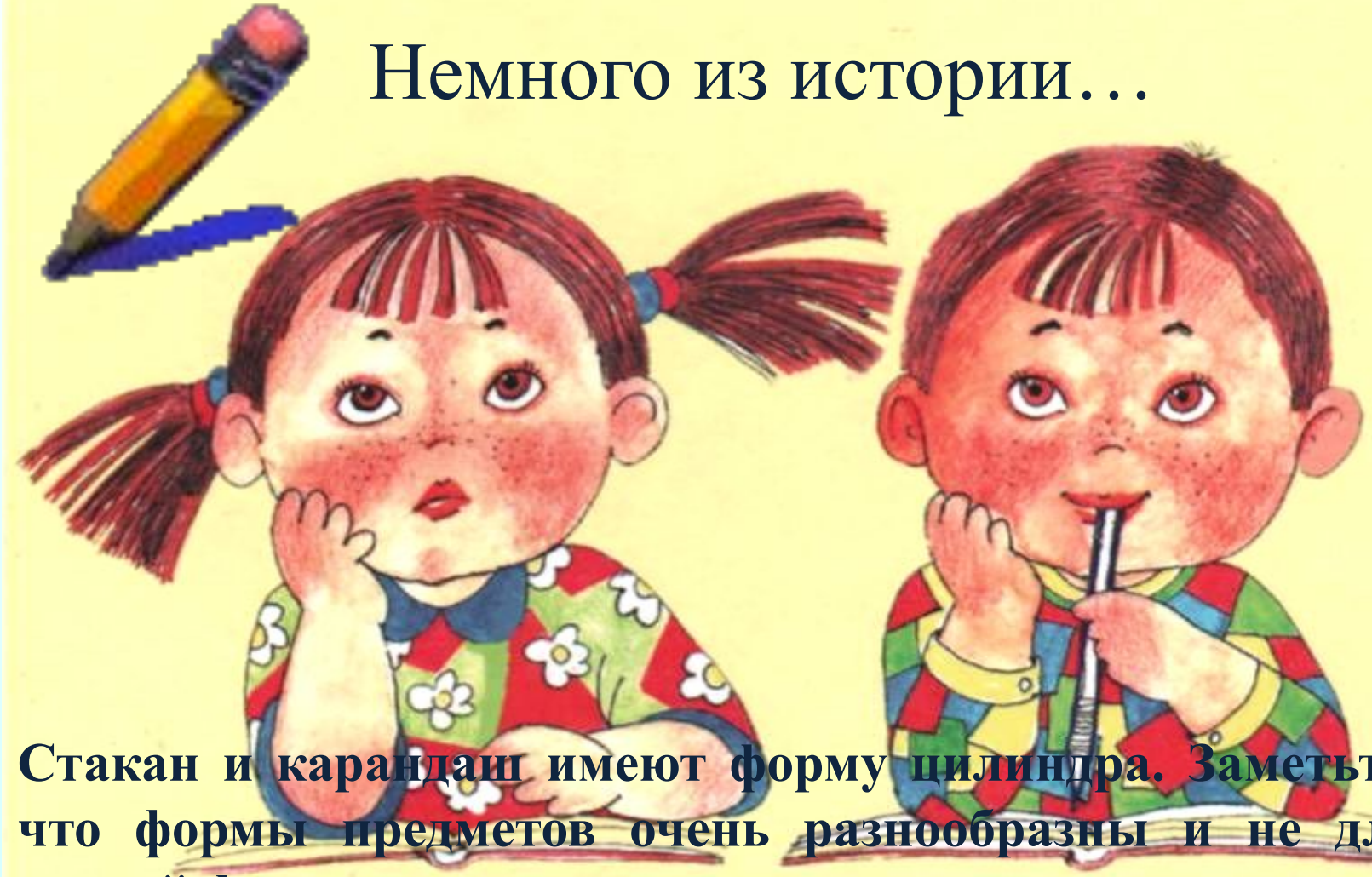

Стакан и карандаш имеют форму цилиндра. Заметьте, что формы предметов очень разнообразны и не для всякой формы имеется специальное название.

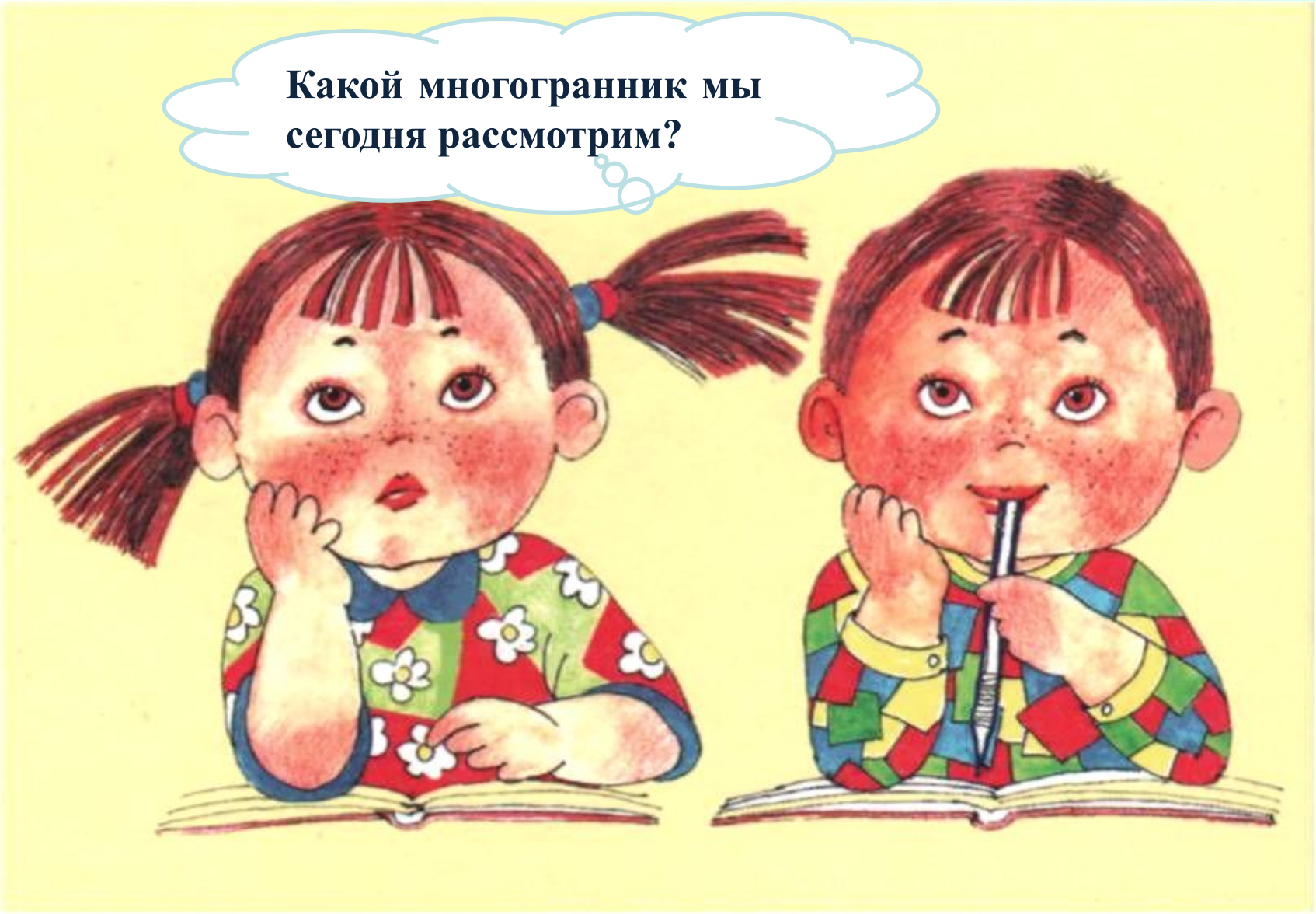
Какой многогранник мы сегодня рассмотрим?

Тема: Прямоугольный параллелепипед

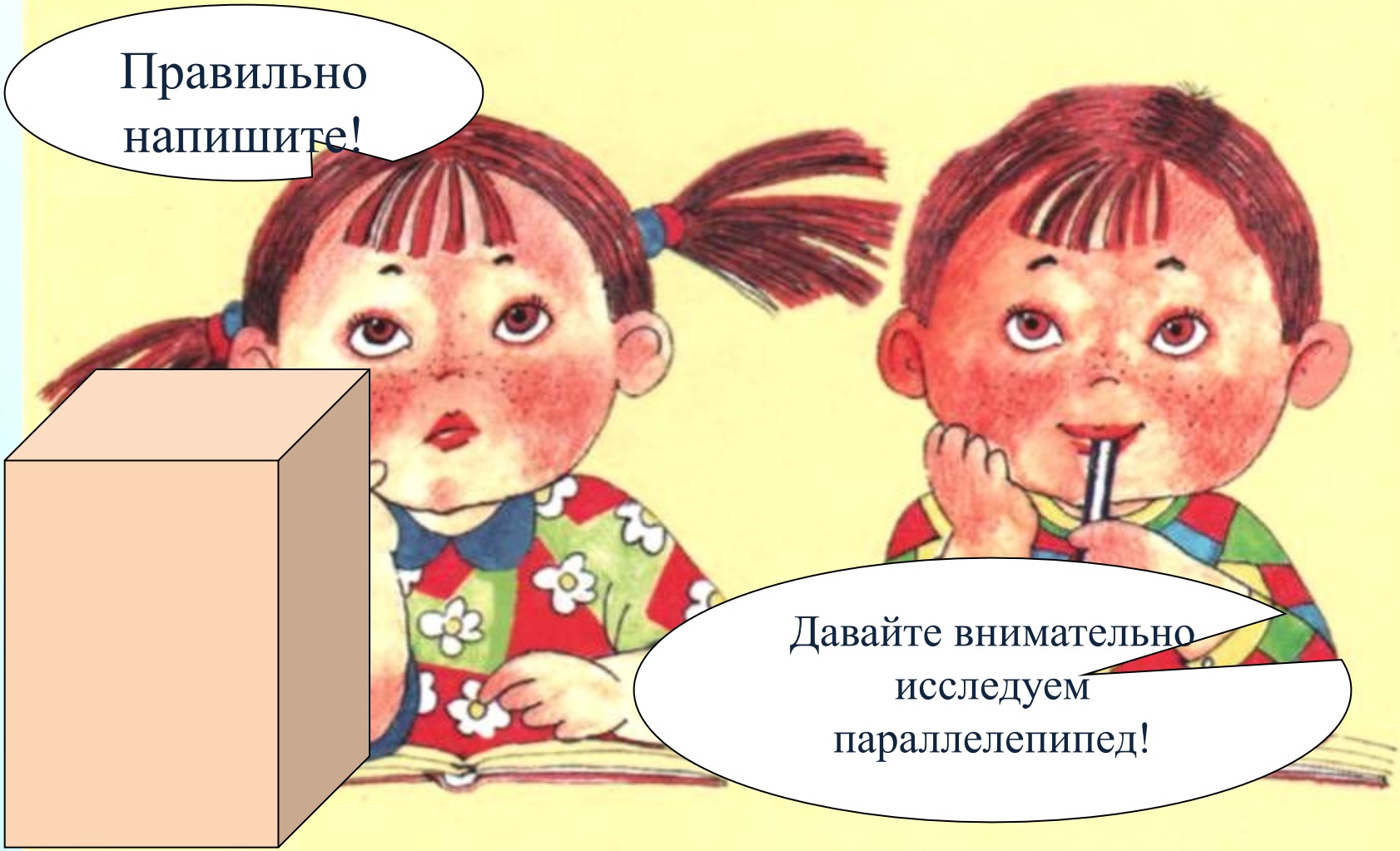

Прямоугольный параллелепипед

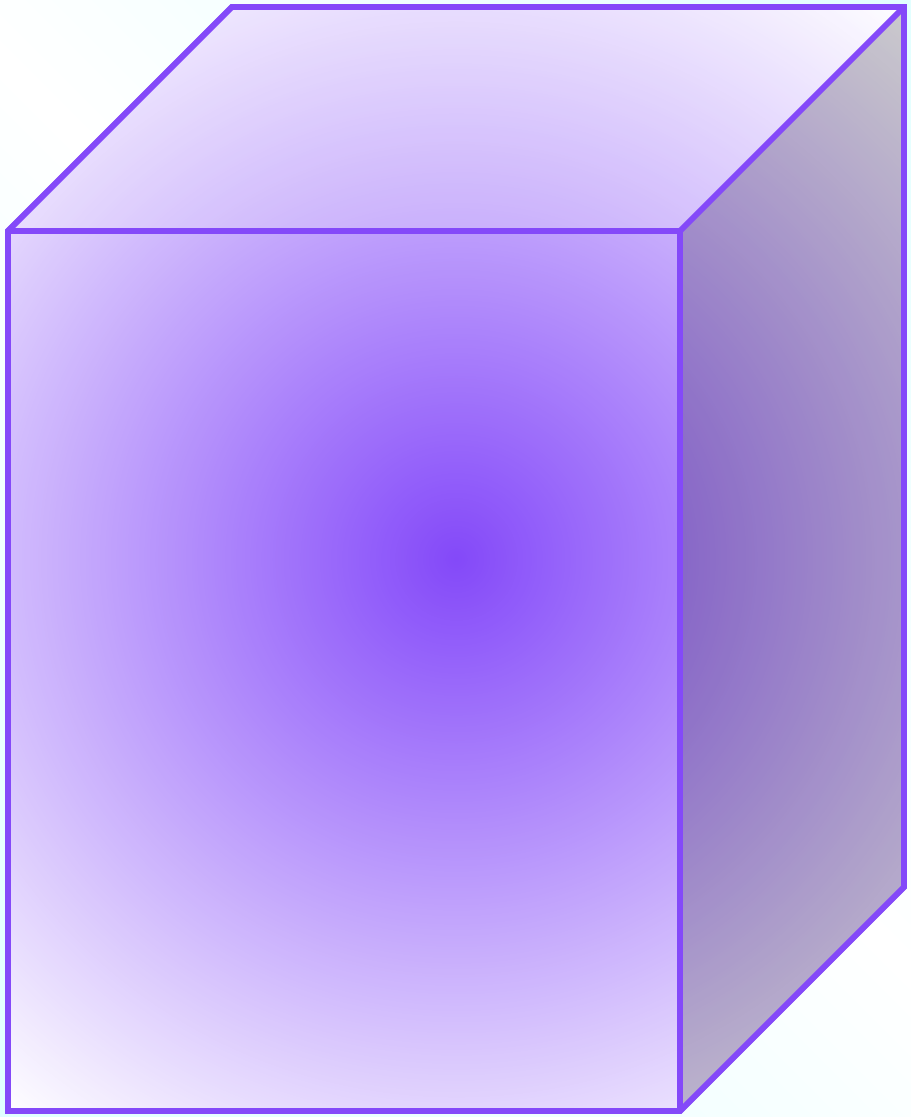

Прямоугольный параллелепипед

- Ваша работа будет успешной, если вы:

● покажете знания изученных величин и единиц их измерения.

● будете активно участвовать в исследовании, выражать собственное мнение и давать высказываться другим.

●ваша деятельность на уроке покажет, что вы понимаете, что такое объем и можете его вычислить.

● сможете вывести формулу объема куба и прямоугольного параллелепипеда.

Какие предметы имеют форму прямоугольного параллелепипеда?

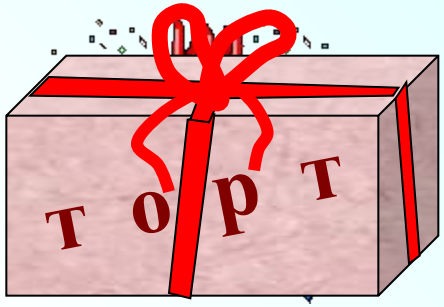

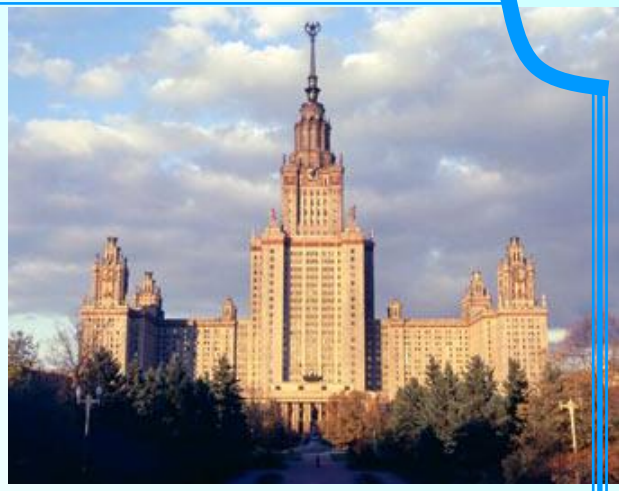

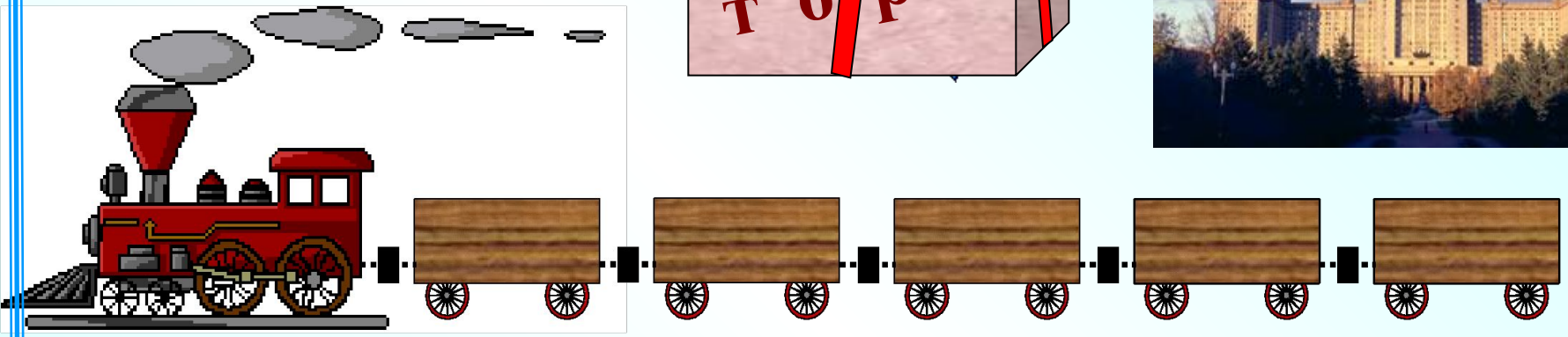

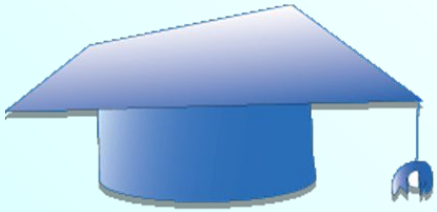

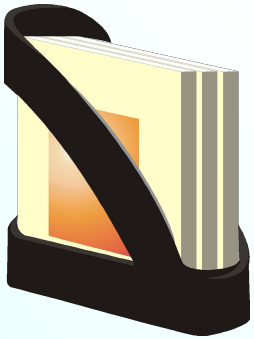

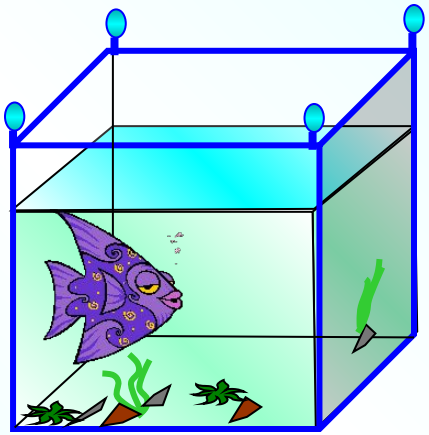

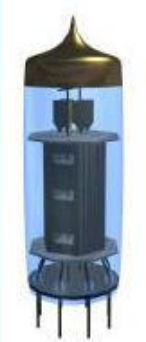

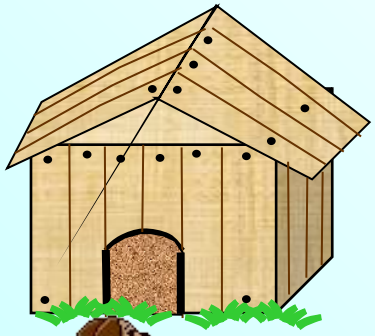

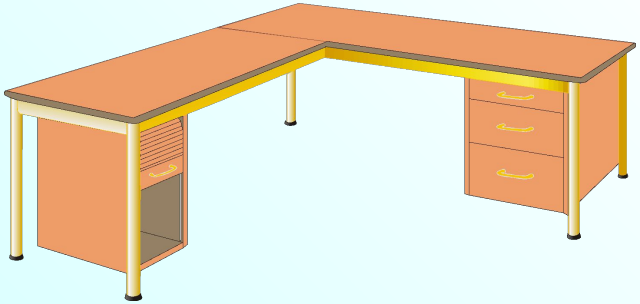

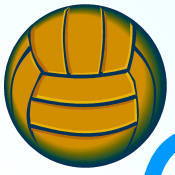

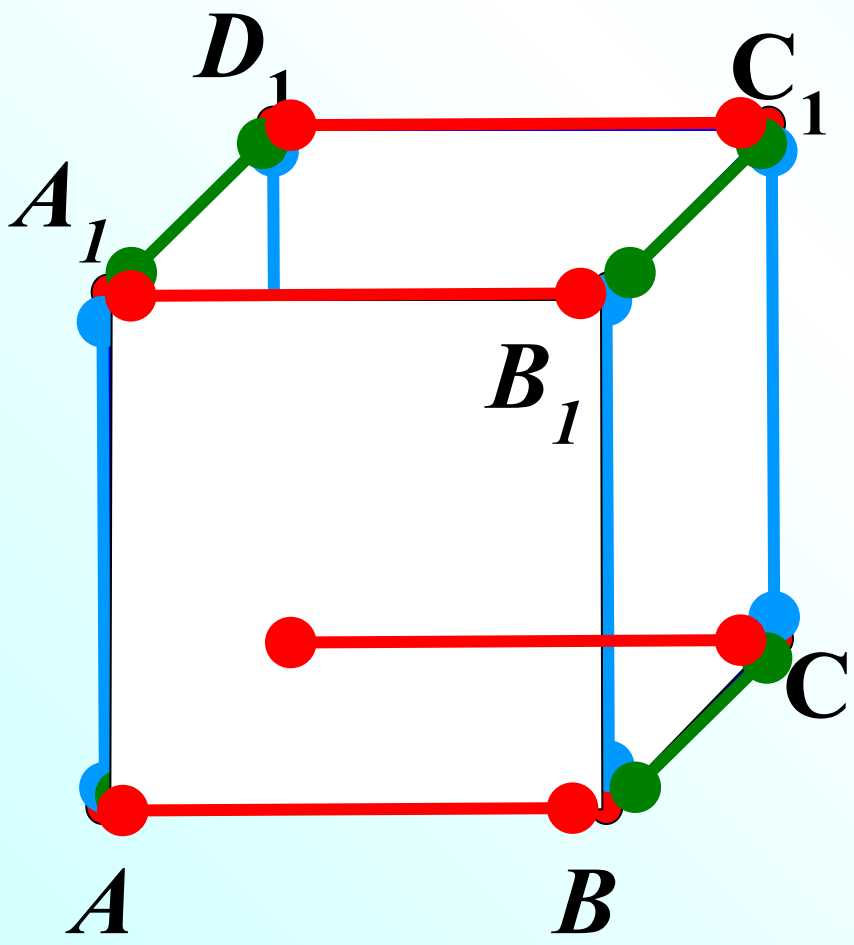

Вершины - точки

Грани - прямоугольники

Ребра - отрезки

Что такое объем?

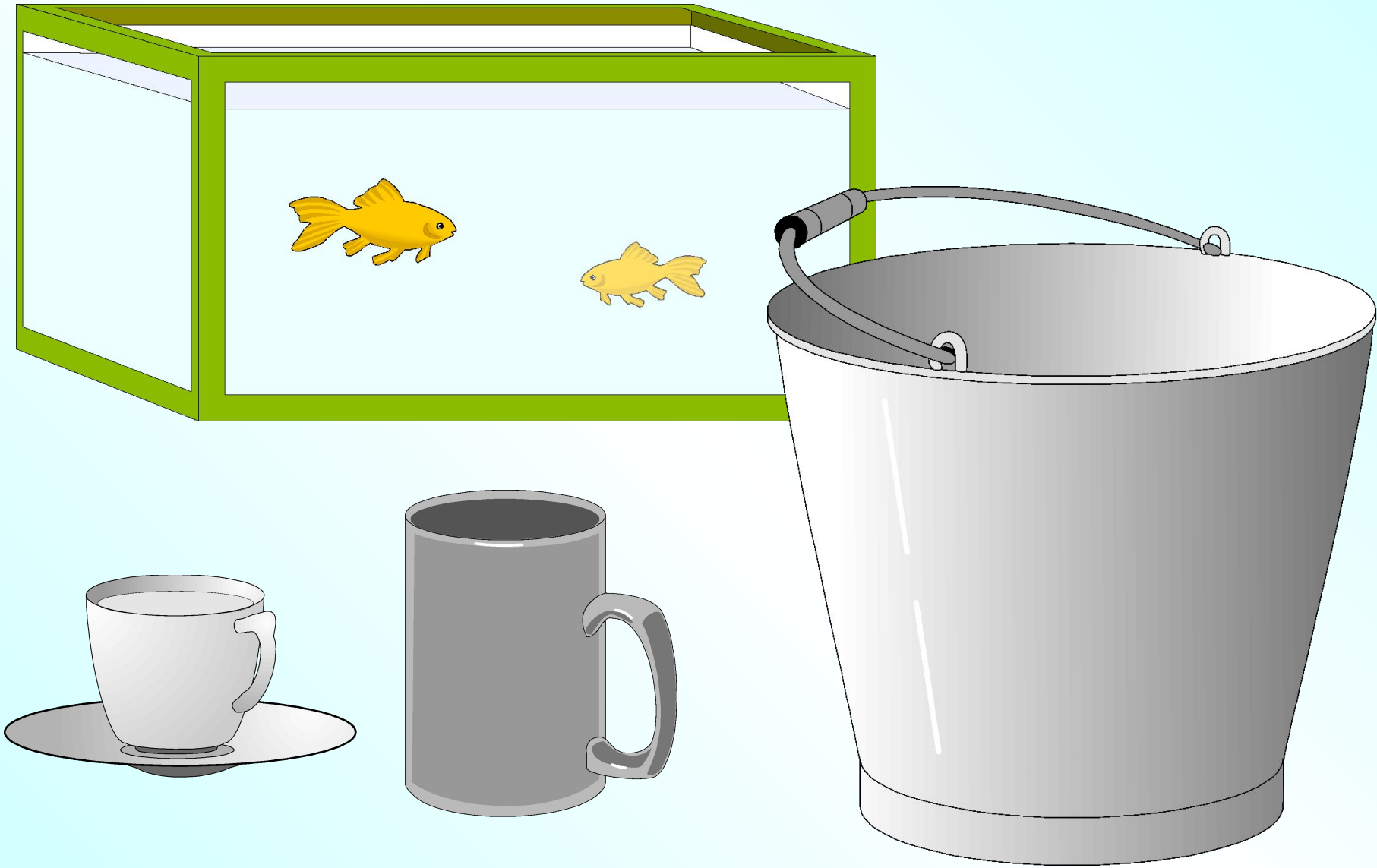

Кубический сантиметр

$1см$

$1см^2$

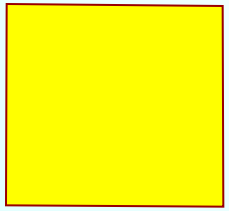

$1см^3$

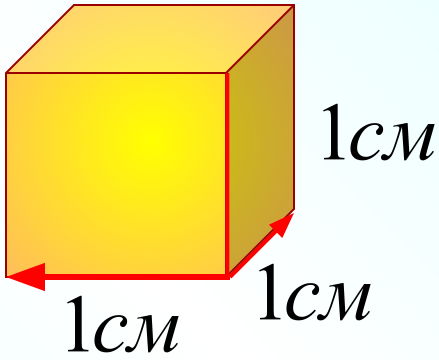

Объем прямоугольного параллелепипеда

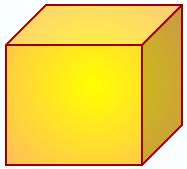

$1 см^3$

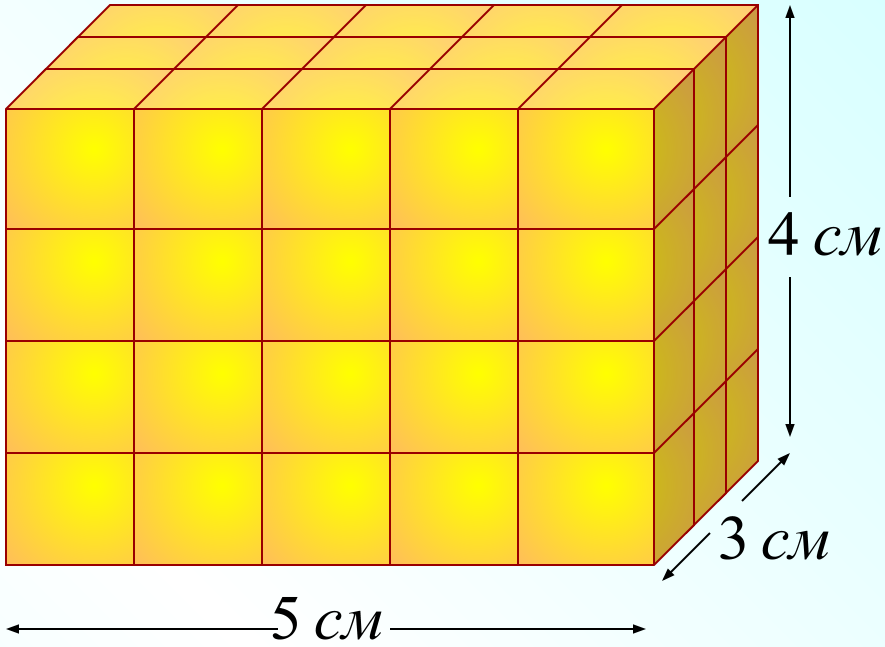

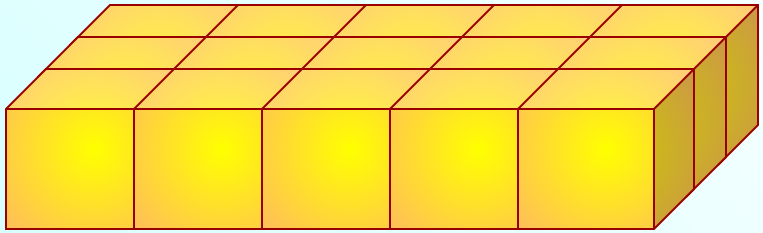

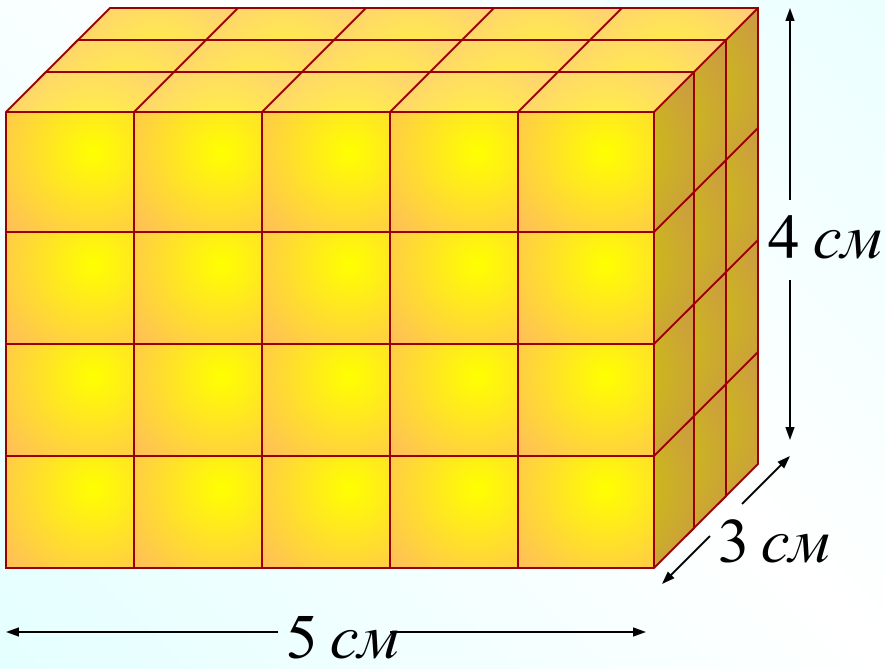

V – объем

$$V = 5см \cdot 3см \cdot 4см = 60см^3$$

Объем прямоугольного параллелепипеда

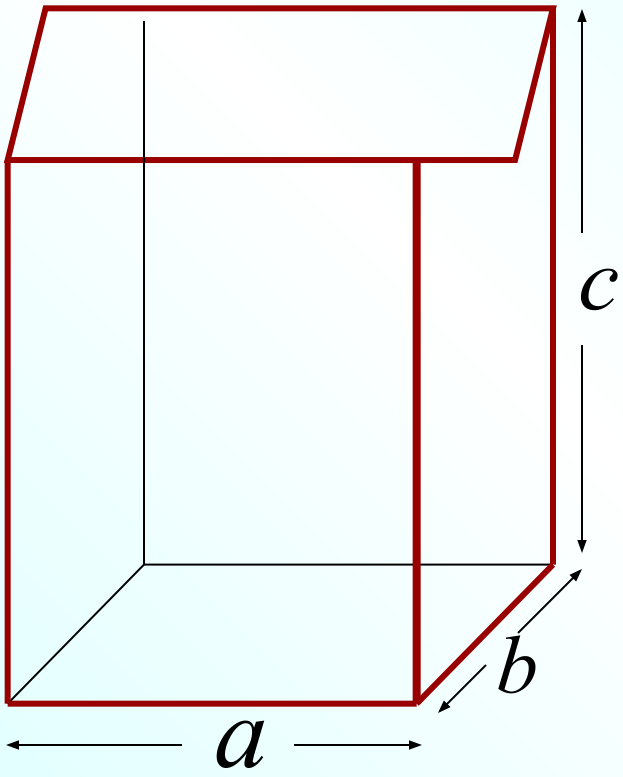

V – объем

$$V = abc$$

$$\left.\begin{array}{l} a - \text{длина} \\ b - \text{ширина} \\ c - \text{высота} \end{array}\right\} - \text{измерения}$$

Единицы объема.

$1м^3$ — $1дм^3$ — $1см^3$ — $1мм^3$

1000 1000 1000

Объем куба

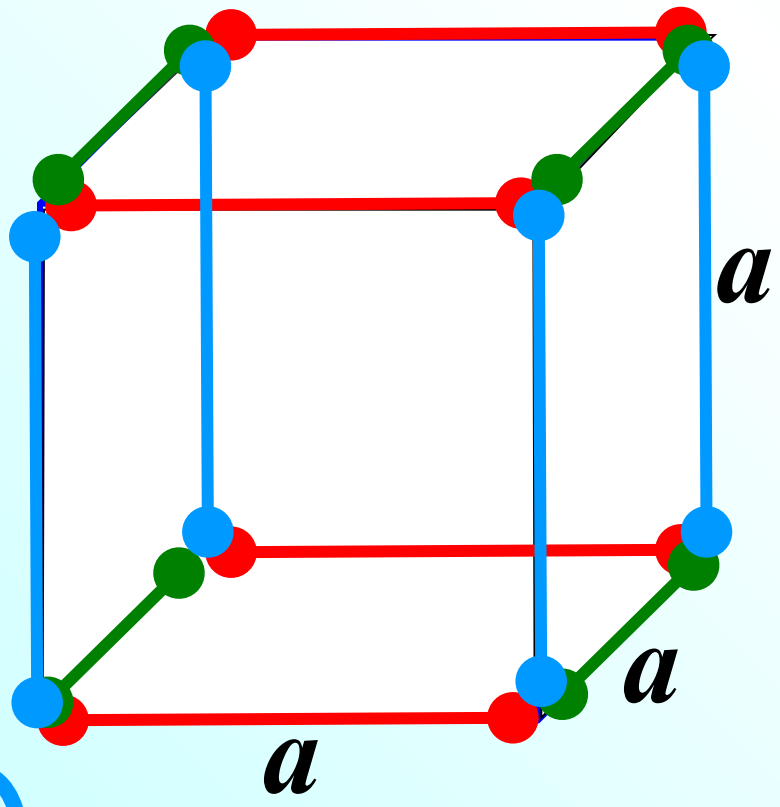

$$V = a \times a \times a$$

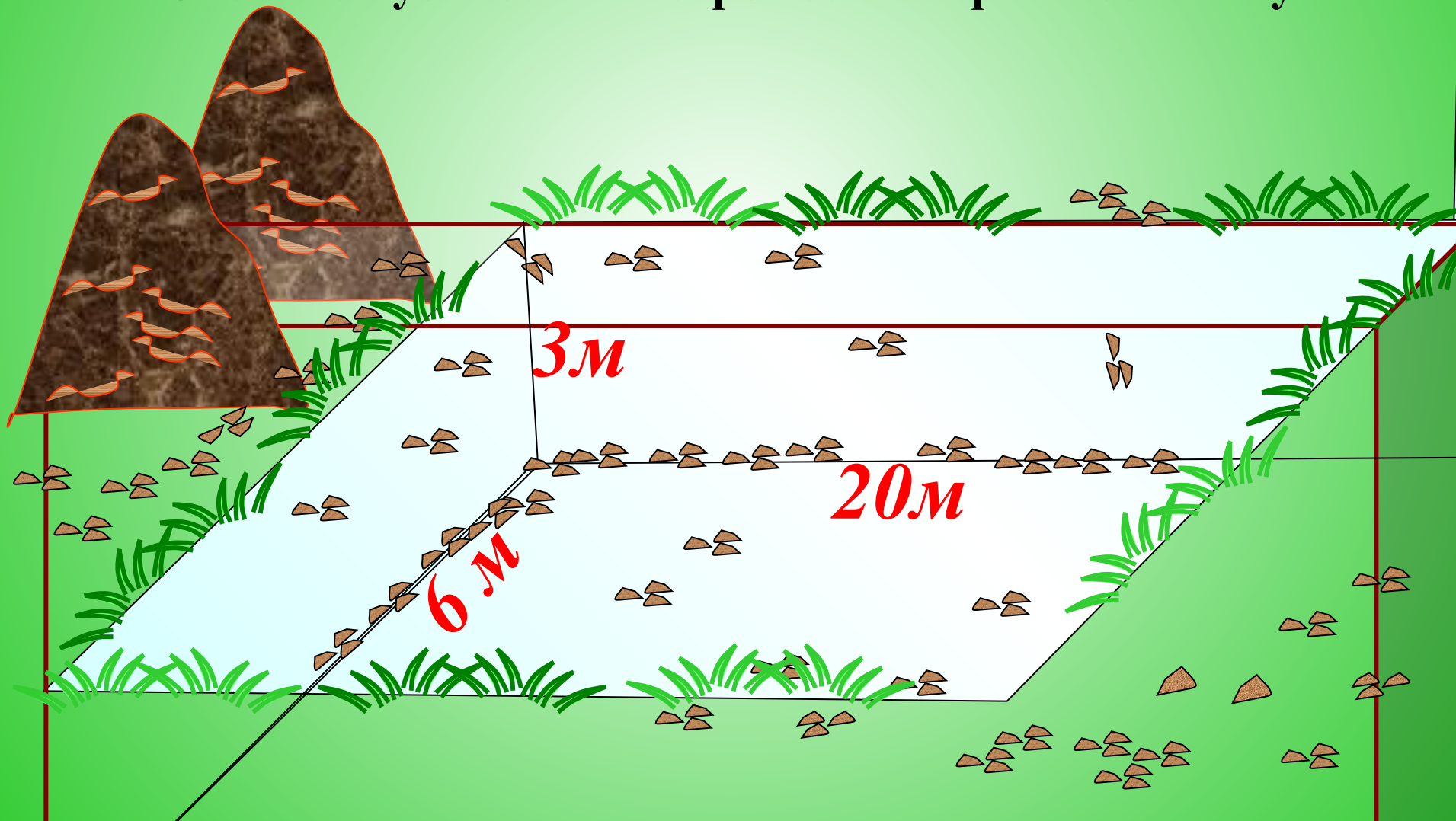

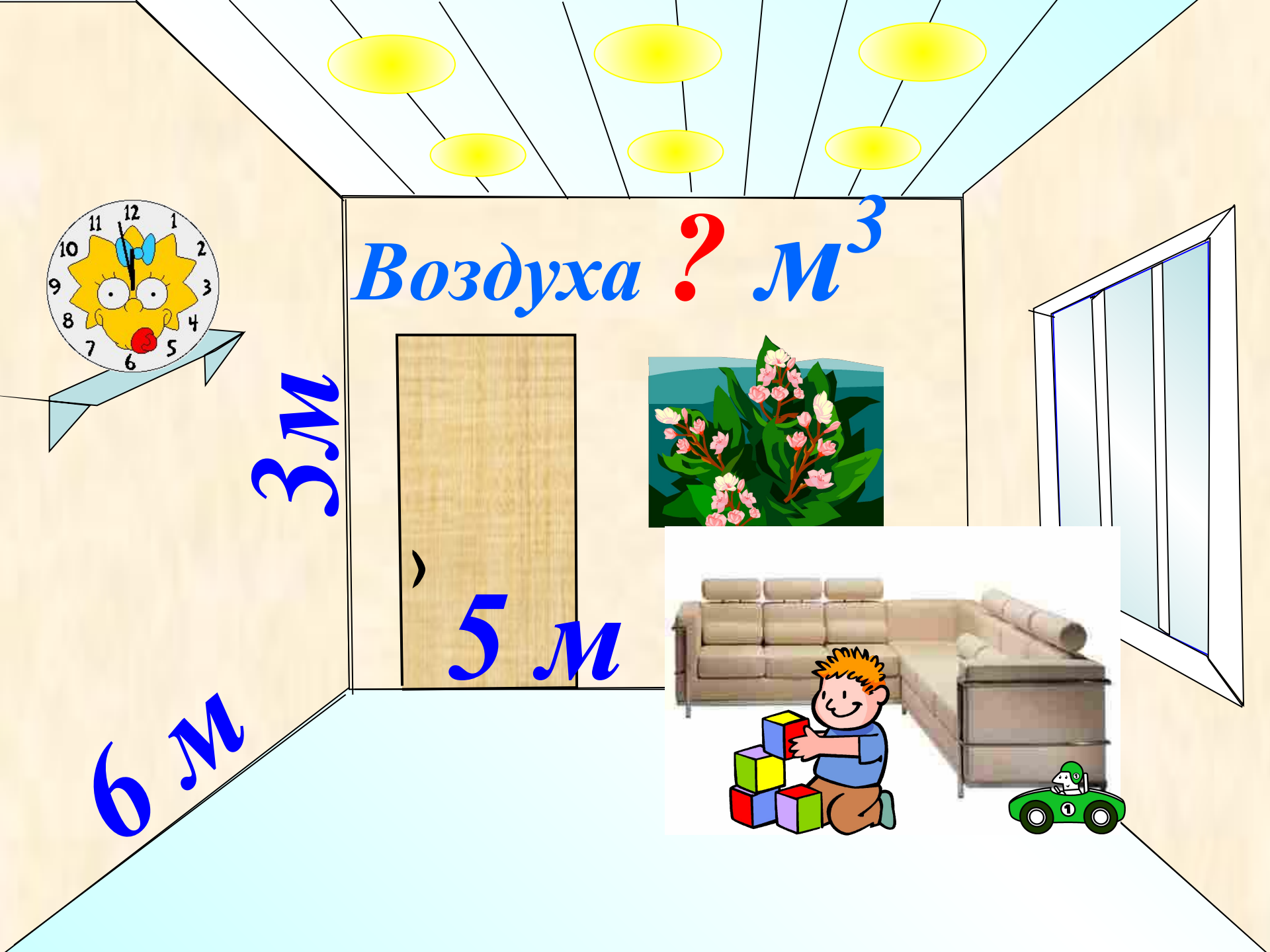

Чтобы сделать бассейн в земле выкопали котлован в форме прямоугольного параллелепипеда длиной 20 м, шириной 6 м и глубиной 3 м.

Сколько кубических метров земли пришлось вынуть?

Воздуха ? м3
3м
5 м
6 м

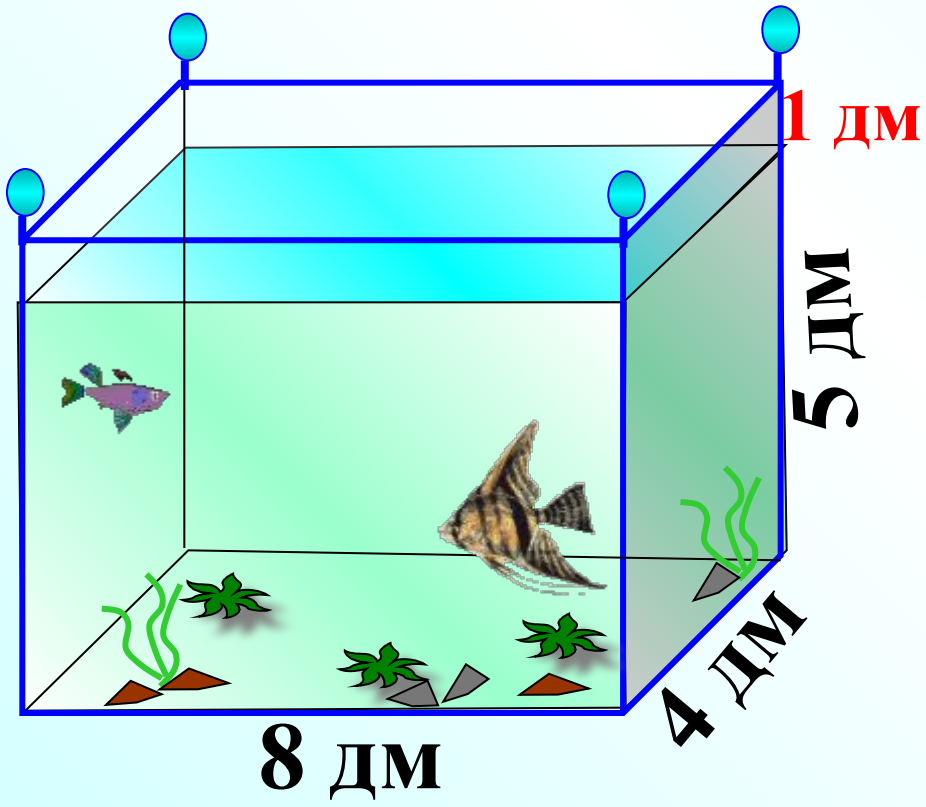

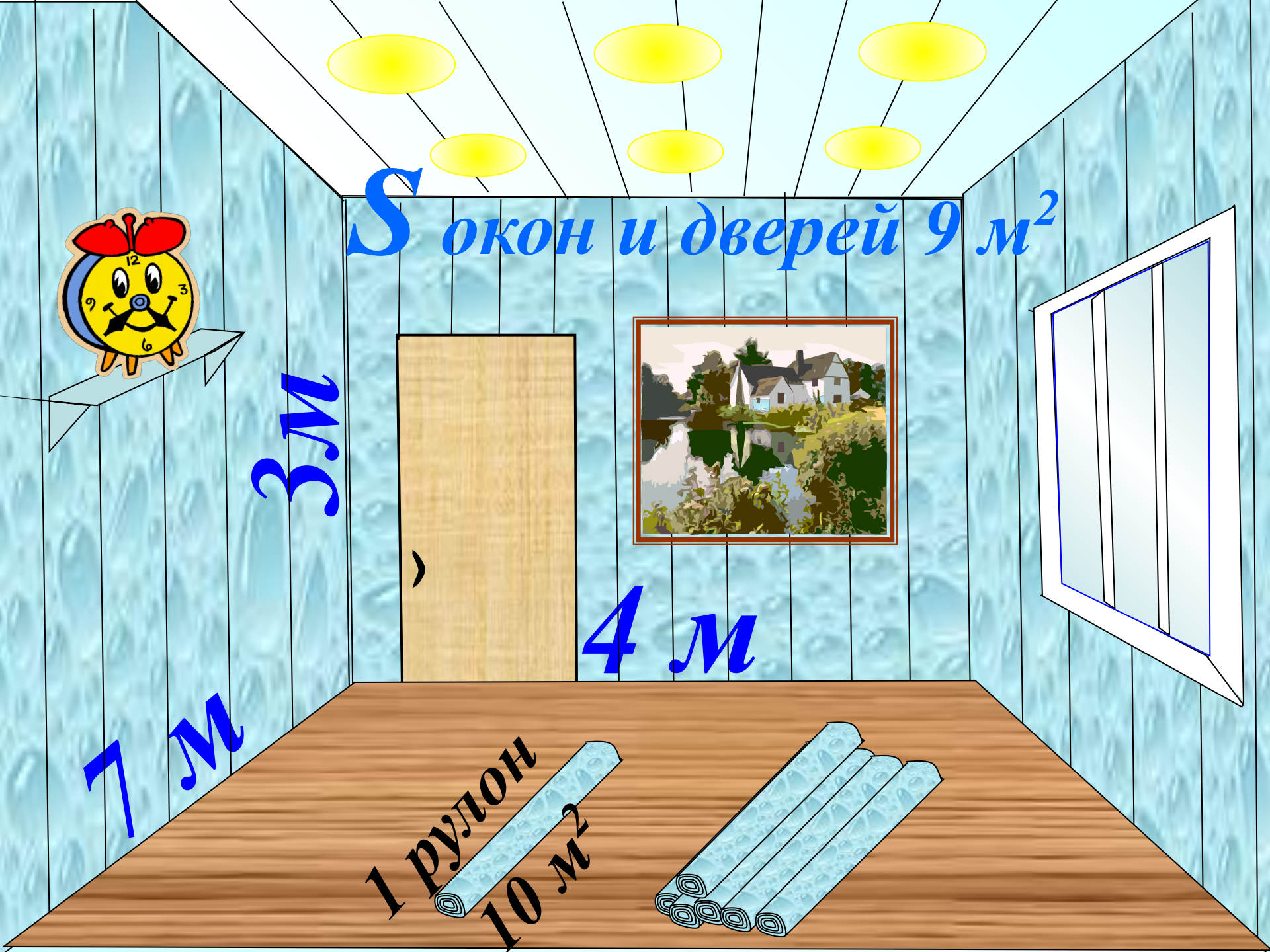

Длина аквариума 8 дм, ширина 4 дм, а высота 5 дм. Сколько литров воды надо влить в этот аквариум, чтобы уровень воды был ниже верхнего края аквариума на 1 дм?

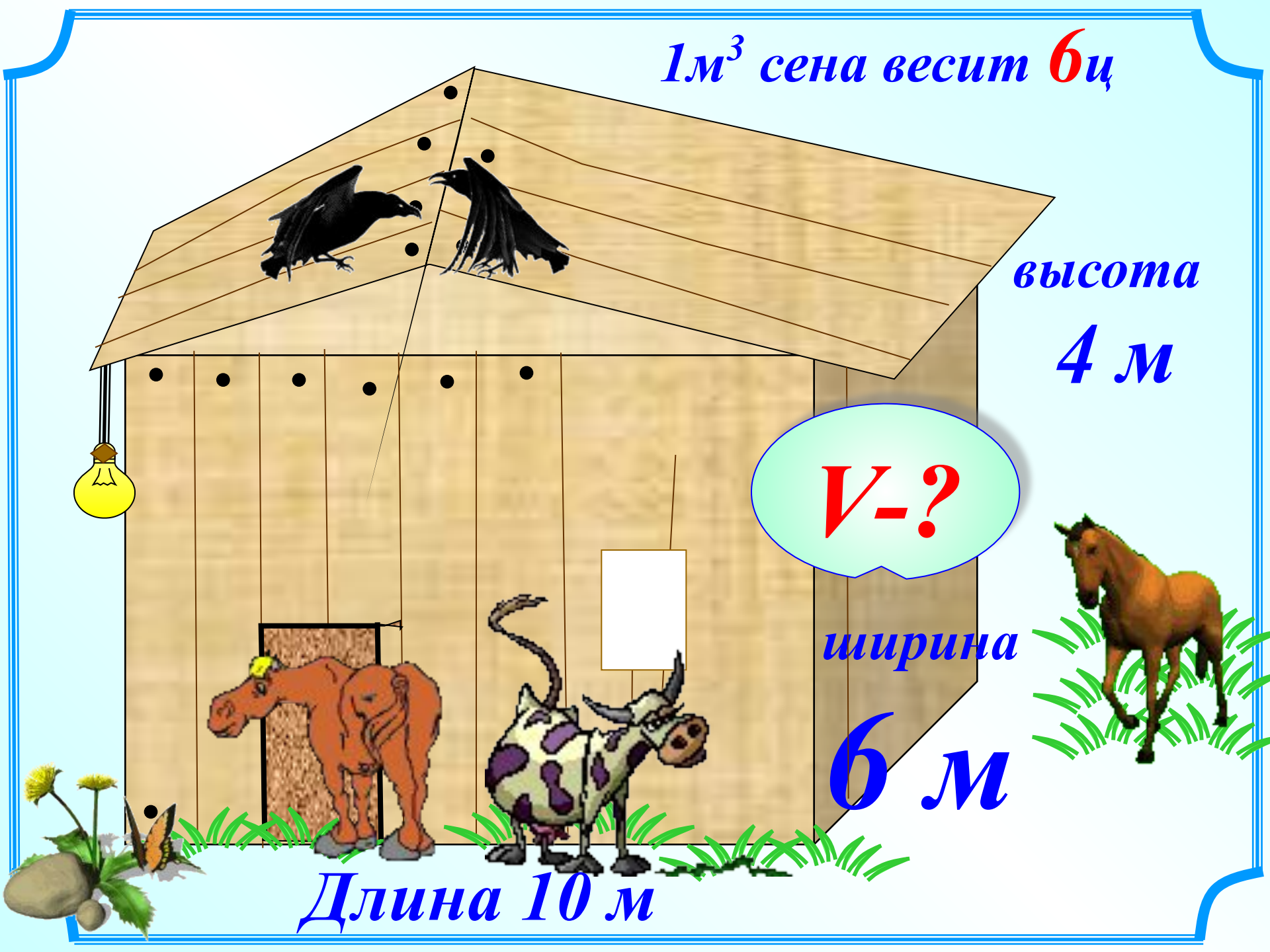

S окон и дверей 9 м²
3м
4 м
7 м
1 рулон
10 м²

1м³ сена весит 6ц
высота
4 м
V-?
ширина
6 м
Длина 10 м

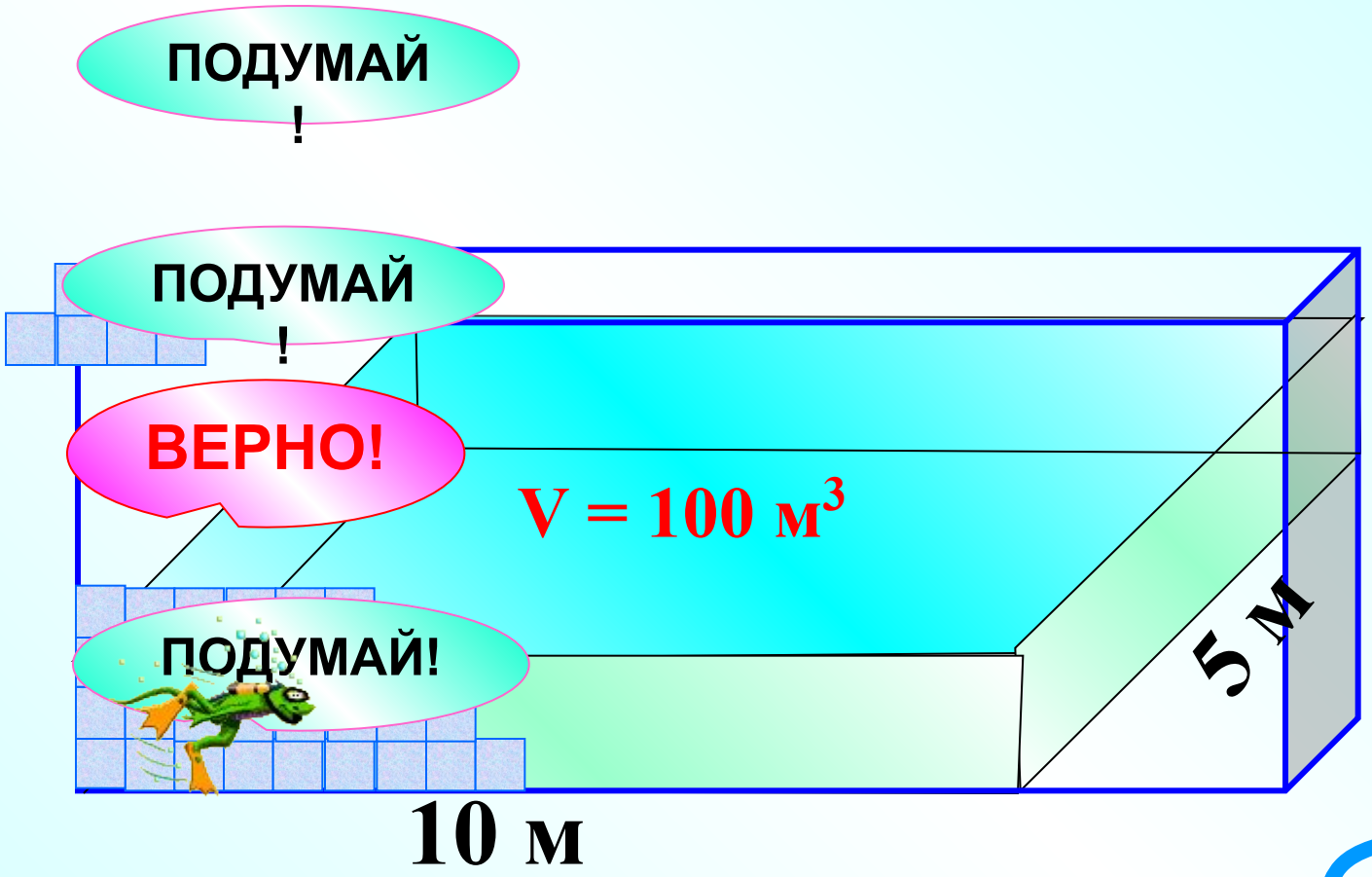

Объем бассейна равен 100 м^3, а стороны основания 10 м и 5 м. Сколько квадратных метров кафельной плитки ушло на облицовку бассейна?

1 60 м^2

2 160 м^2

3 110 м^2

4 90 м^2