Урок математики.

Тема: Число и цифра 4.

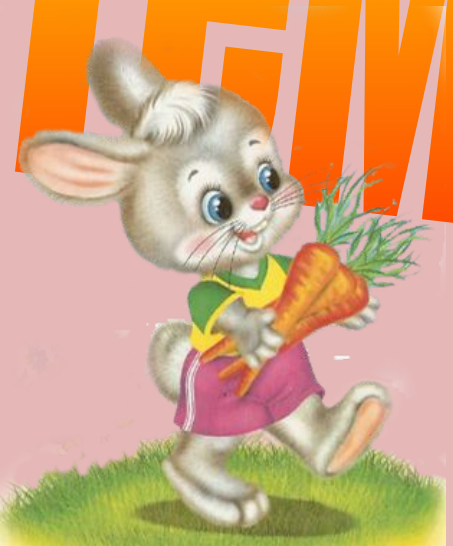

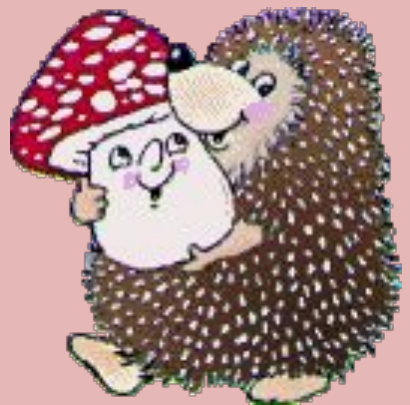

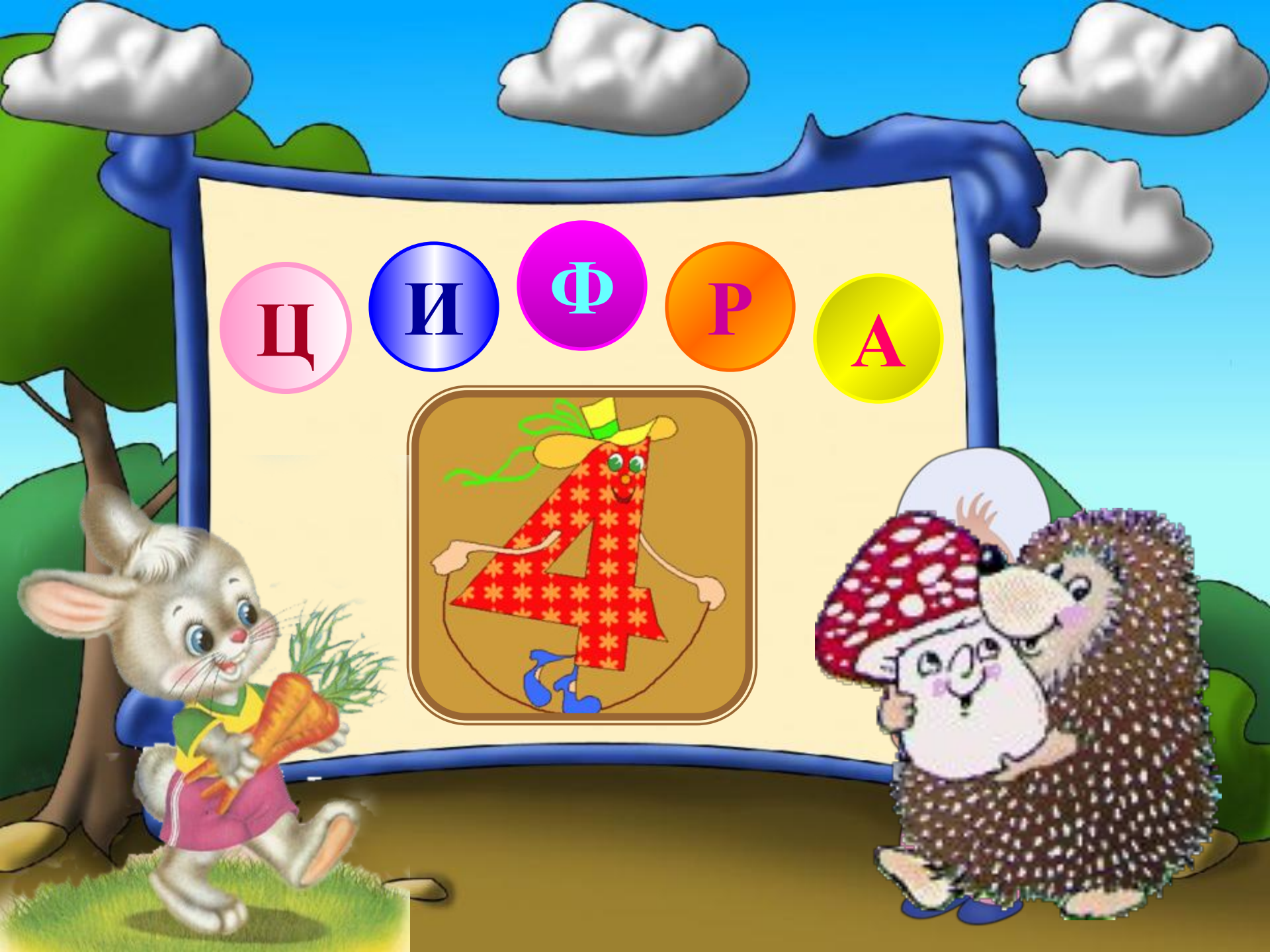
Ц
И
Ф
Р
А

Сколько моркови съел зайчик?
Сколько было моркови?

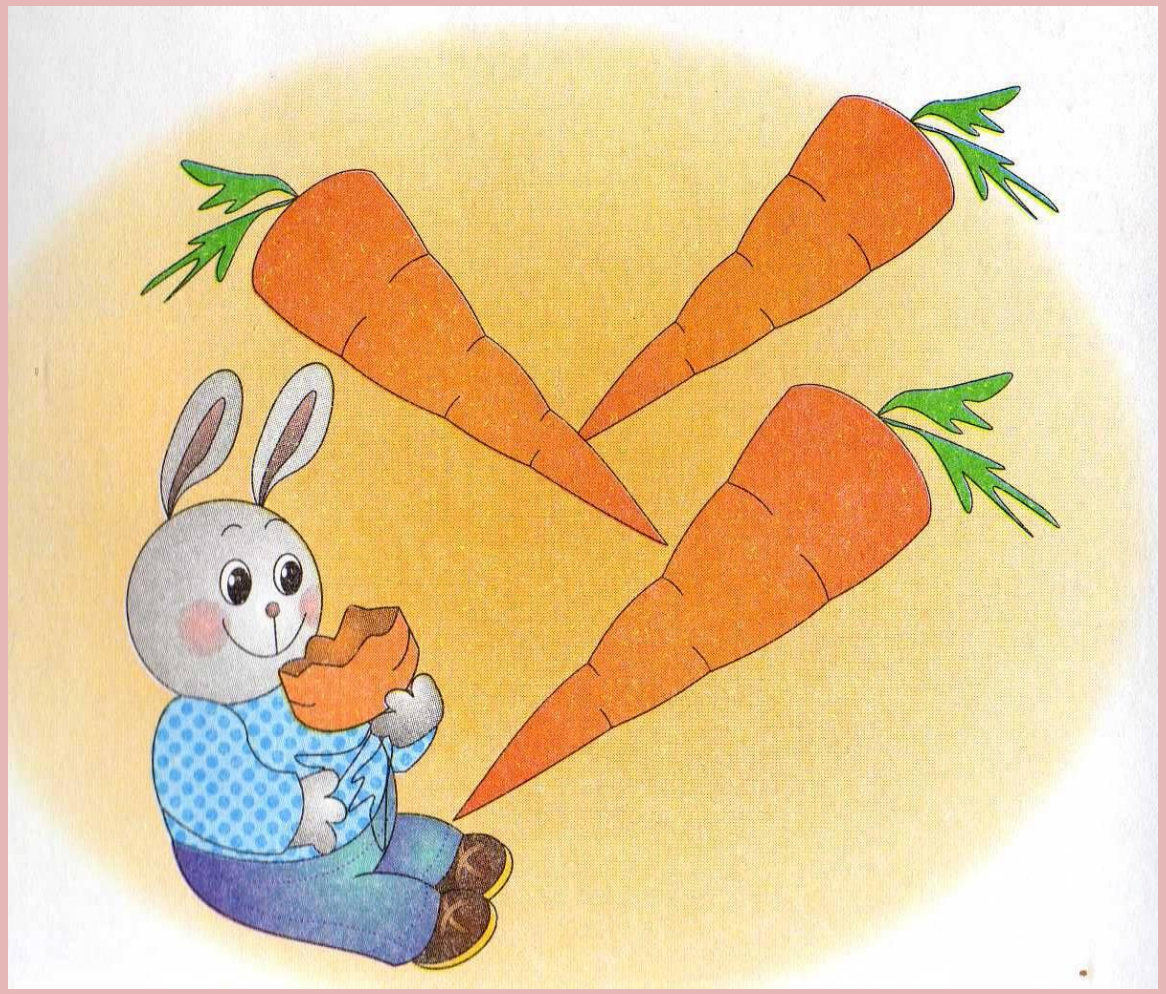

1

4

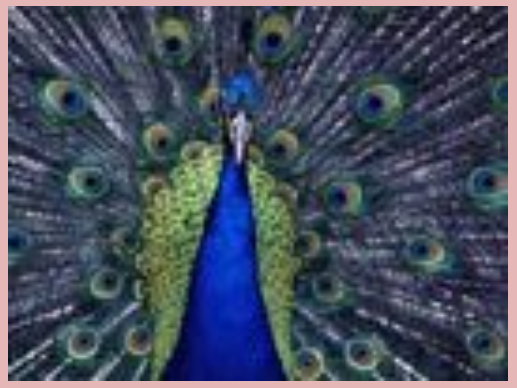

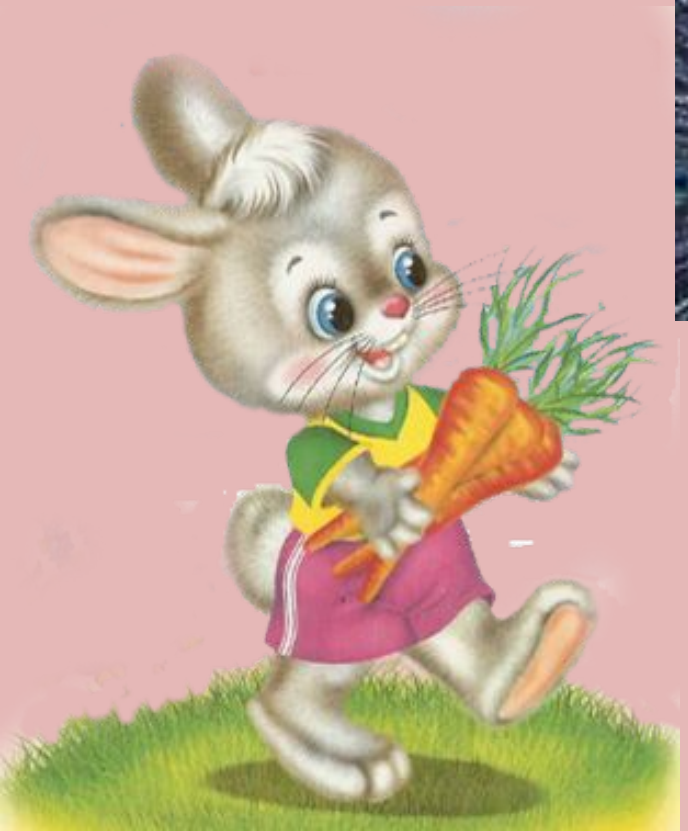

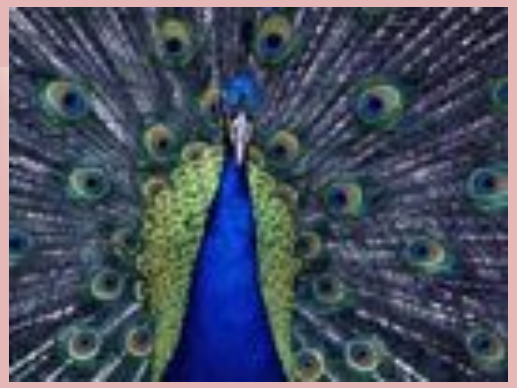

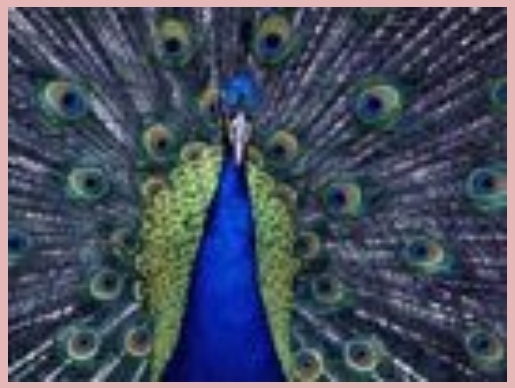

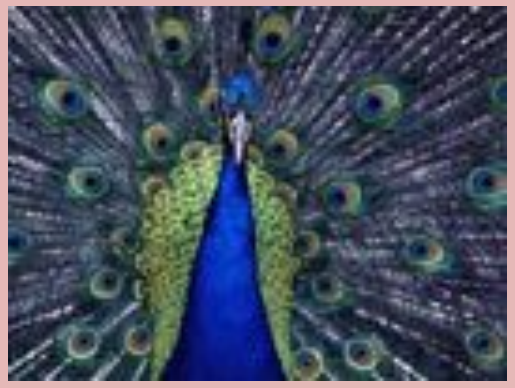

В садике гулял павлин
Словно важный господин.
И три павлина за кустами.
Сколько их? Считайте сами.

1+3= 4

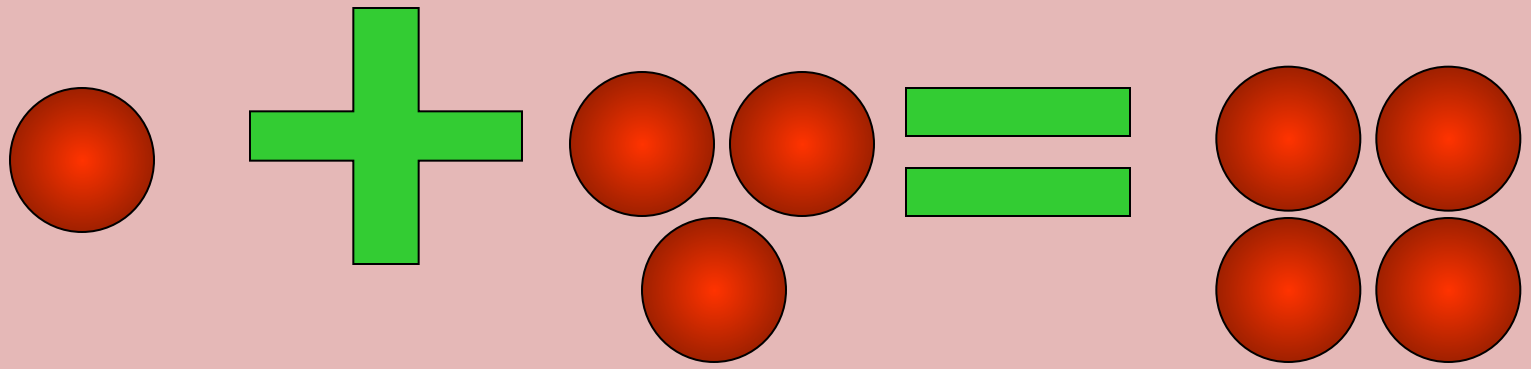

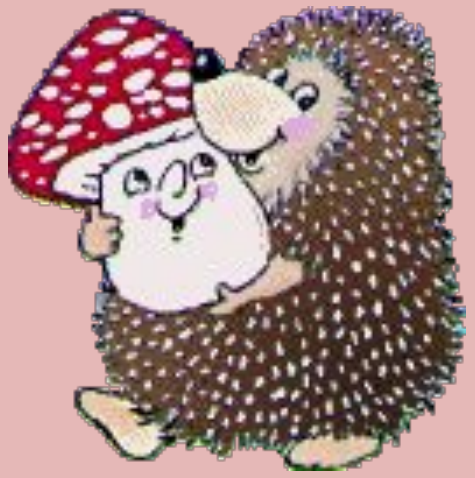

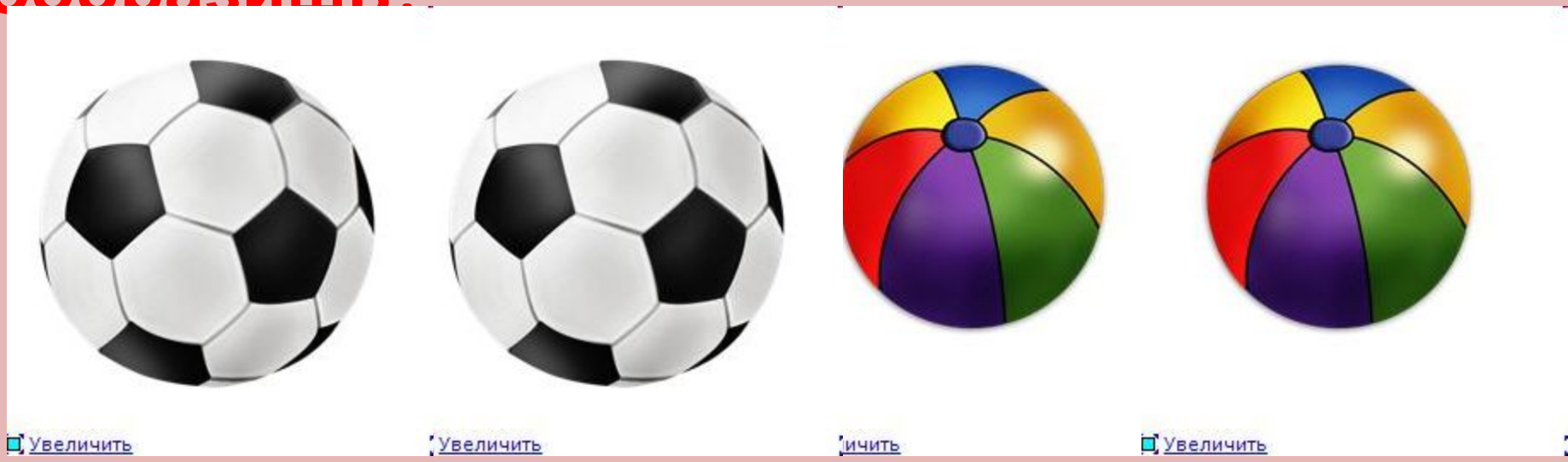

2 мяча у Вани,
2 мяча у Ани.
Два мяча да два.
Малыш!
Сколько их сообразишь?

2+2= 4

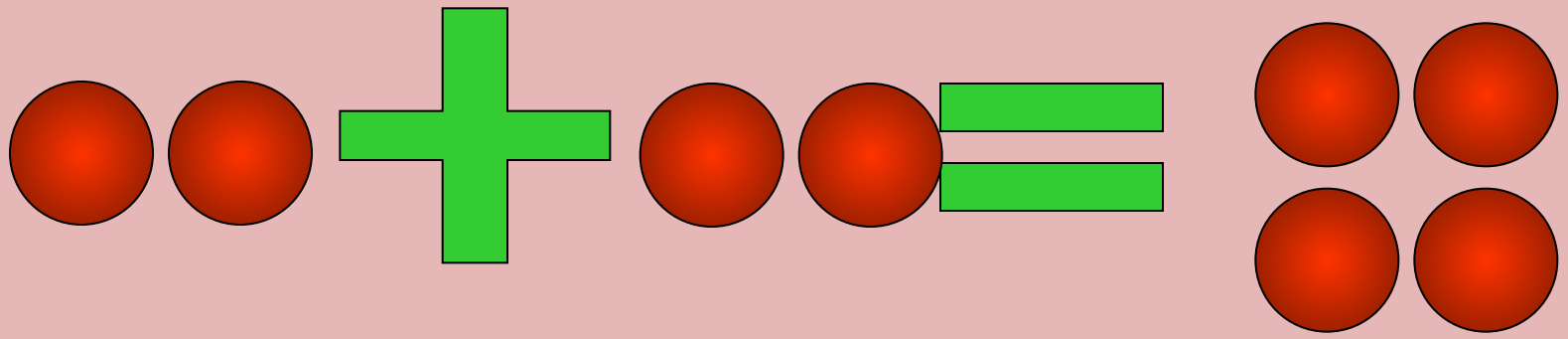

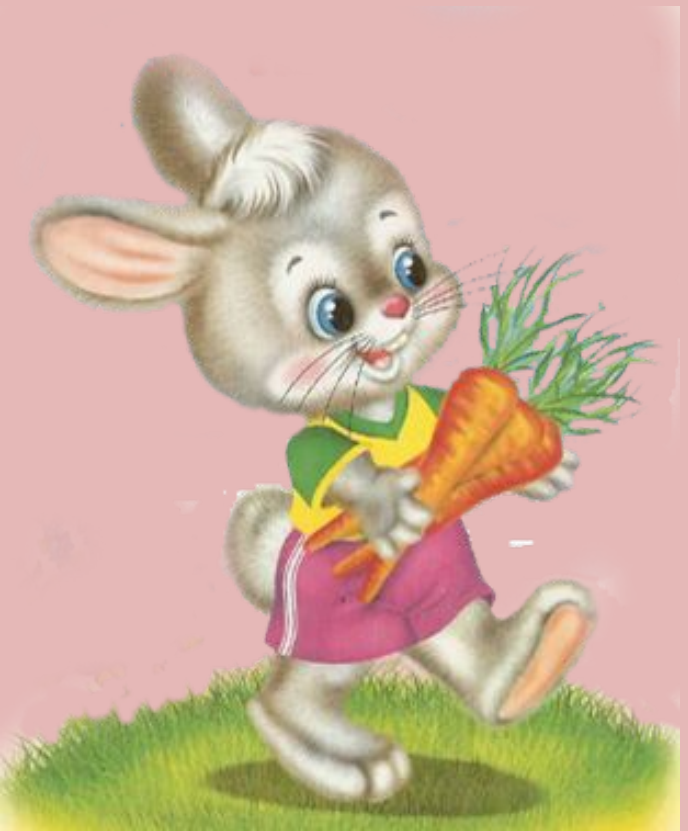

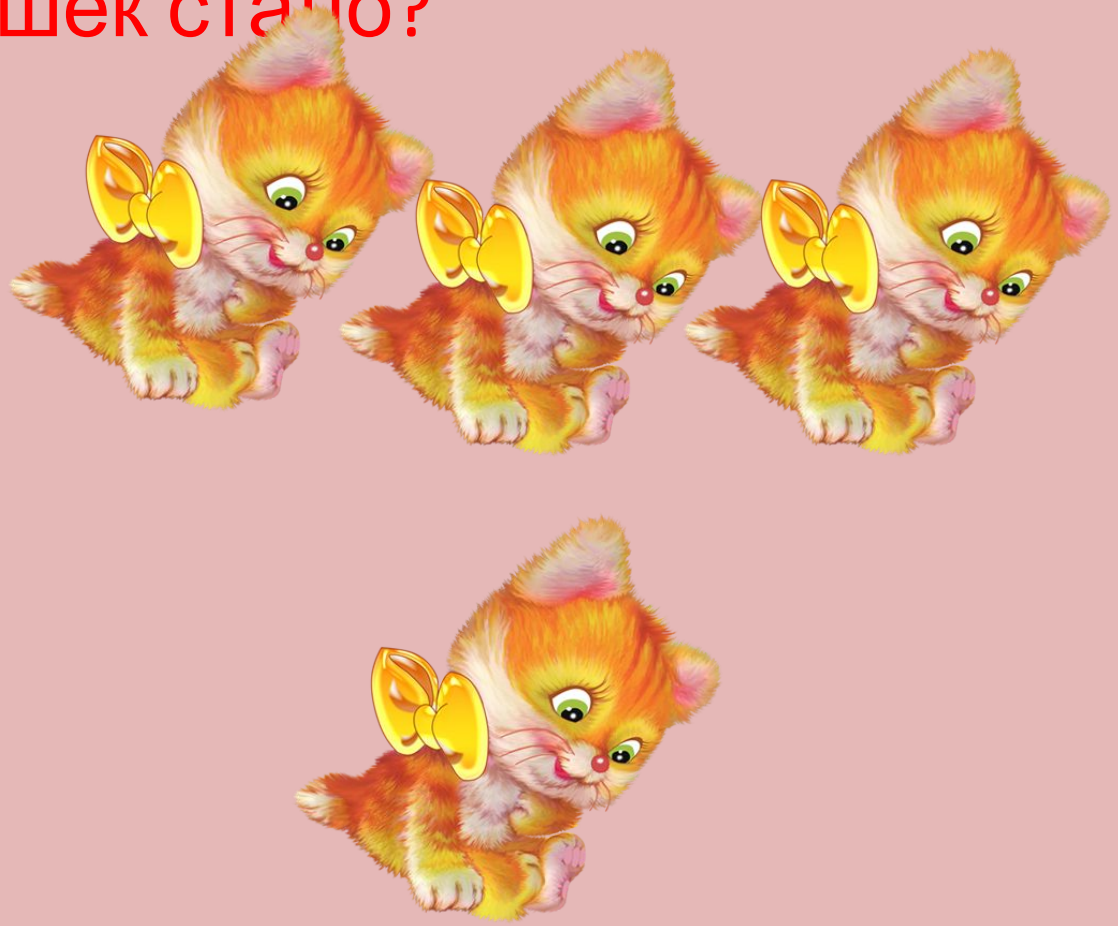

Три пушистых кошечки улеглись в лукошечке,
Тут одна к ним прибежала -
Сколько вместе кошек стало?

3+1= 4

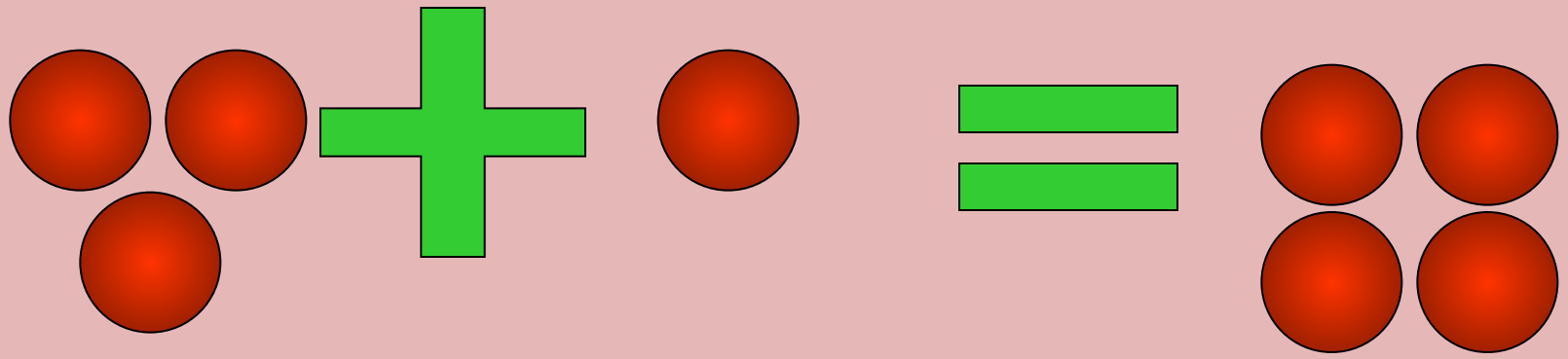

Образование числа 4

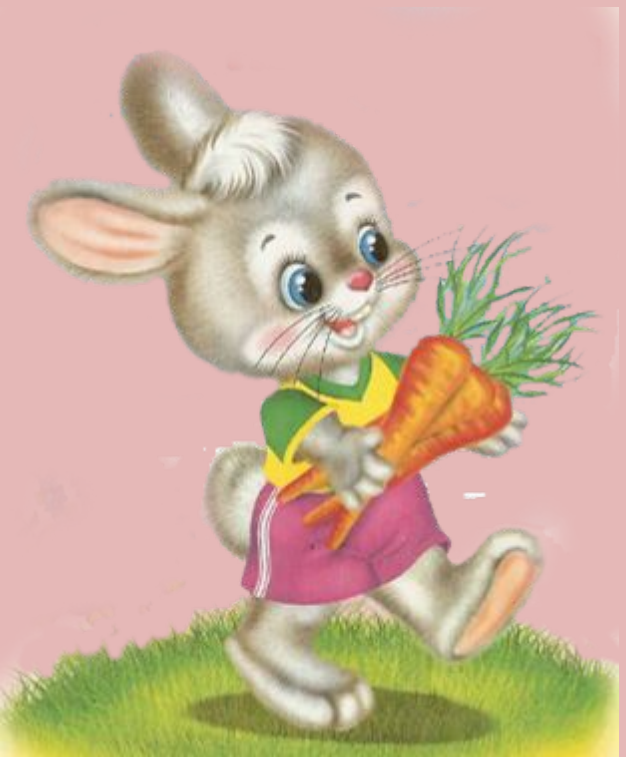

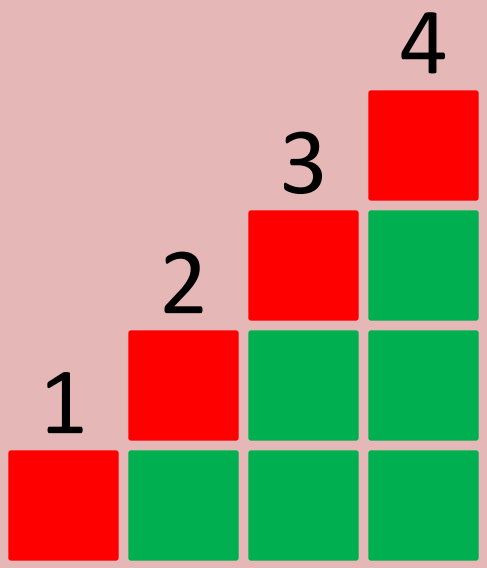

Состав

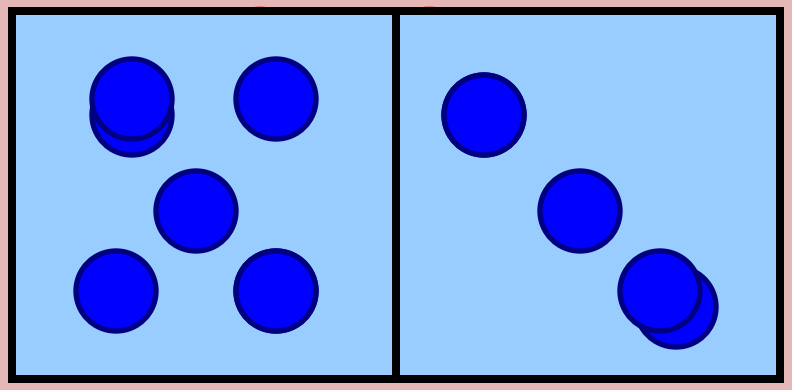

4

1 2 4

3 2 0

HOME

ЧЕТЫРЕ

4

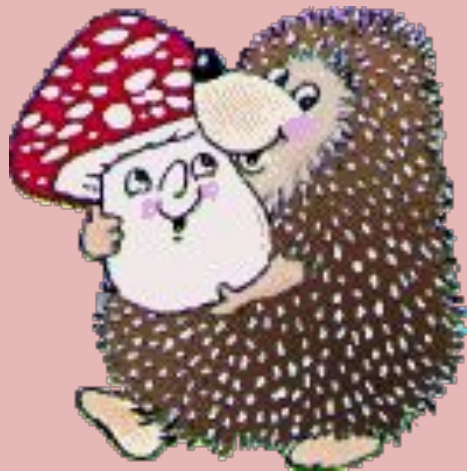

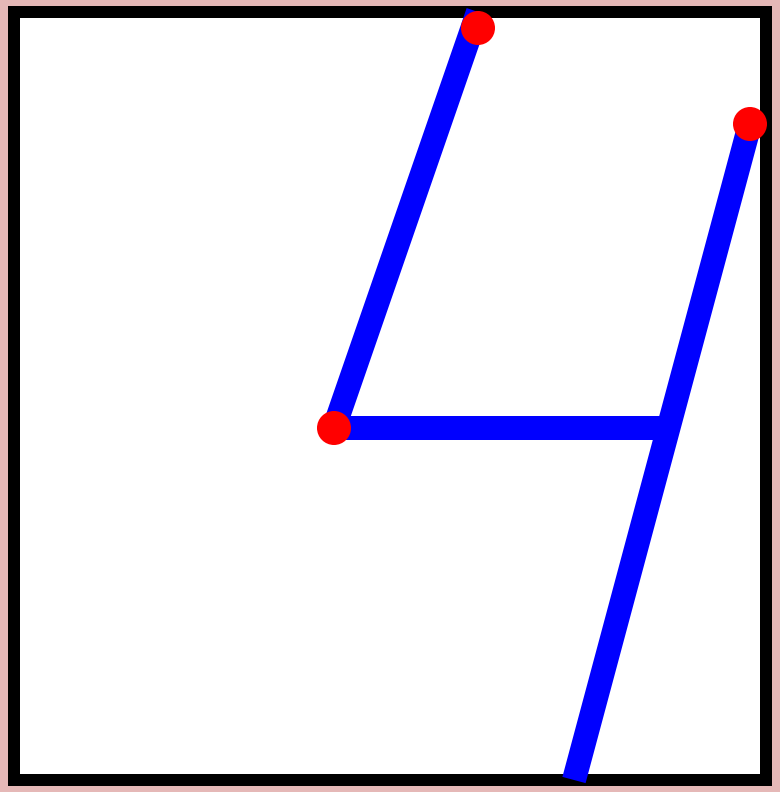

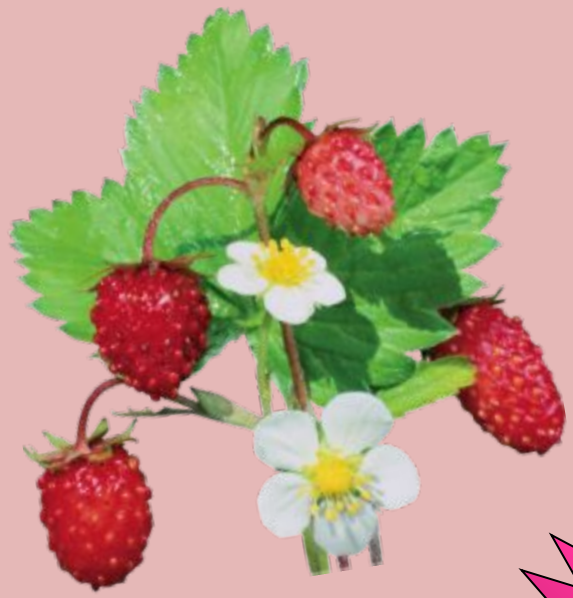

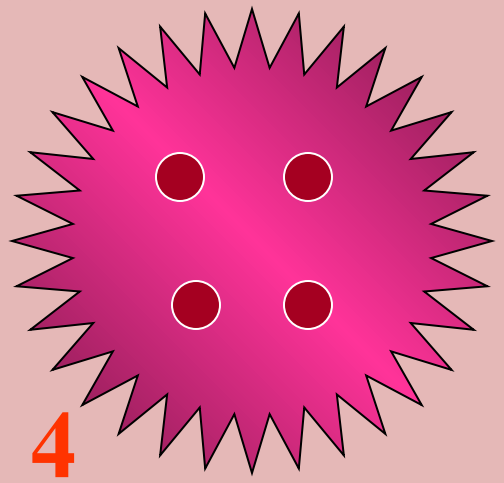

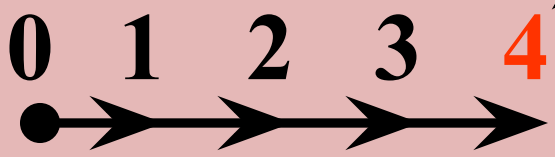

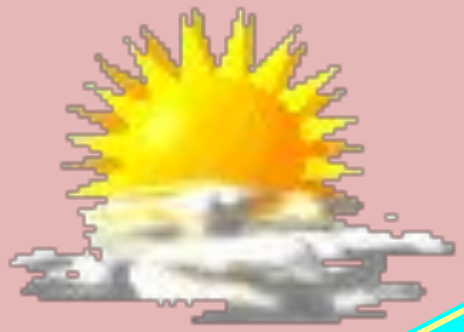

За тремя идут четыре,
Острый локоть
оттопыря.

Состав числа 4

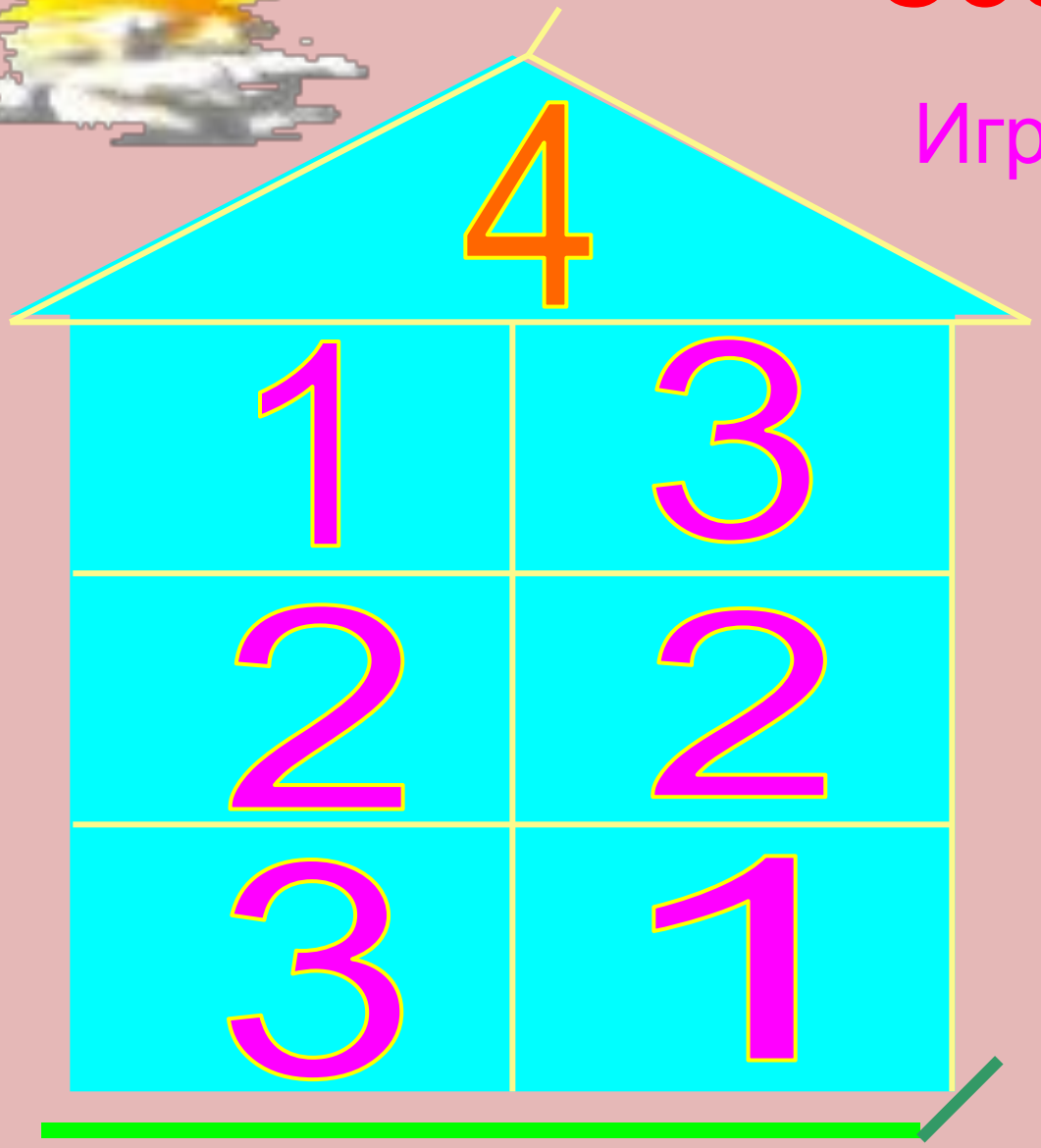

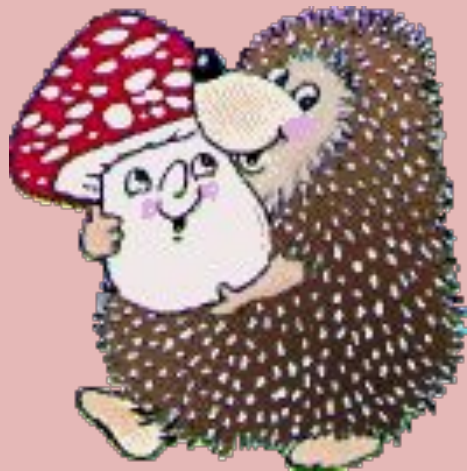

Игра «Назови соседа»

дом № 4
назовём
жителей
этого дома

Магия числа

А теперь опять заглянем на минутку в наши магические книги. Итак, древние считали четверку символом устойчивости и прочности. Ведь она представлена квадратом, четыре стороны которого означают стороны света, четыре времени года, четыре стихии – Огонь, Землю, Воздух и Воду.

А что означает четверка как число имени? Ани, Вадики, Пети, Светы и Зои! Знайте, что вас ждет успех в науке и технике. Вы трудолюбивы, надёжны, стойки и честны. На вас можно положиться в трудную минуту, так как именно тогда раскрываются с лучшей стороны качества вашего характера.

Так что постарайтесь, чтобы волшебное предсказание древних магов стало явью!

Молодцы!

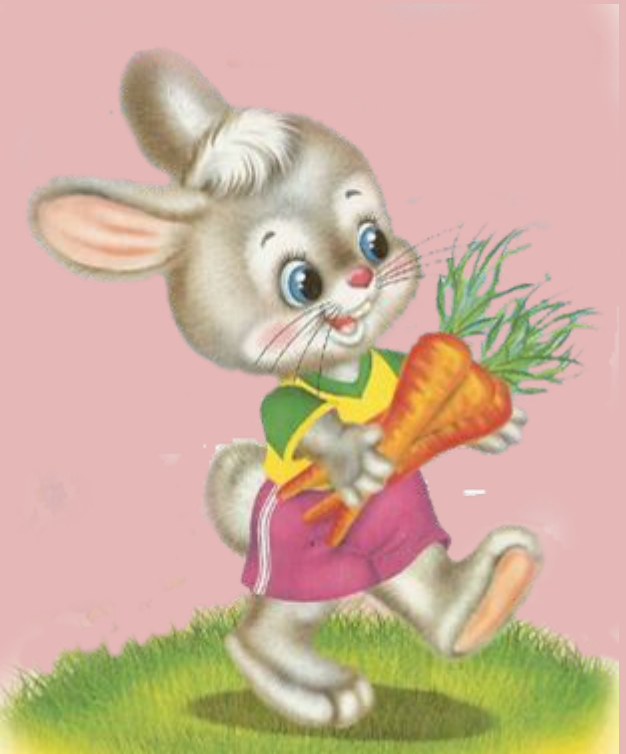

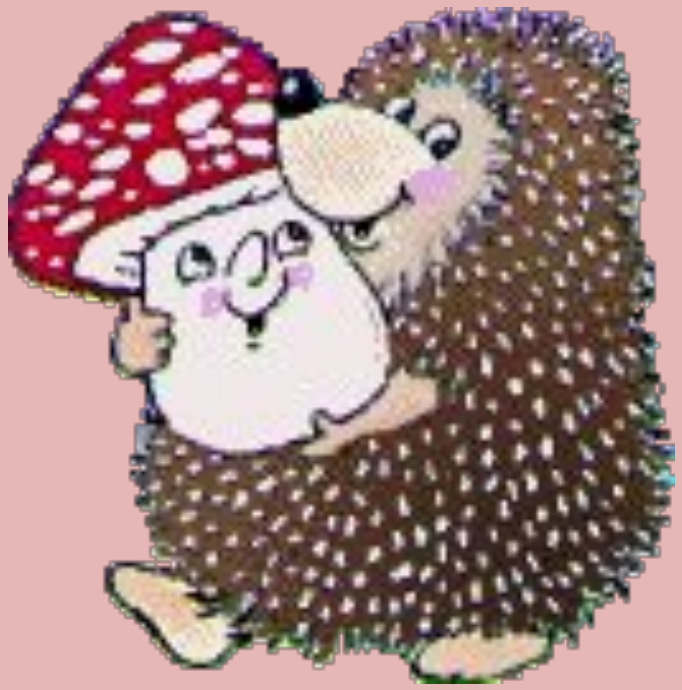