0 1 2 3 4 5

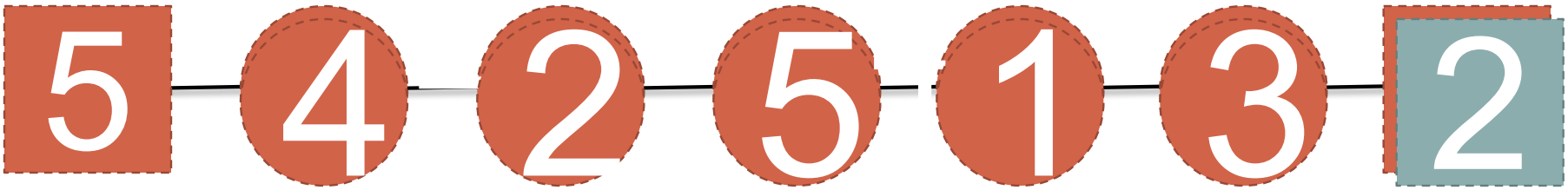
5 4 2 5 1 3 2

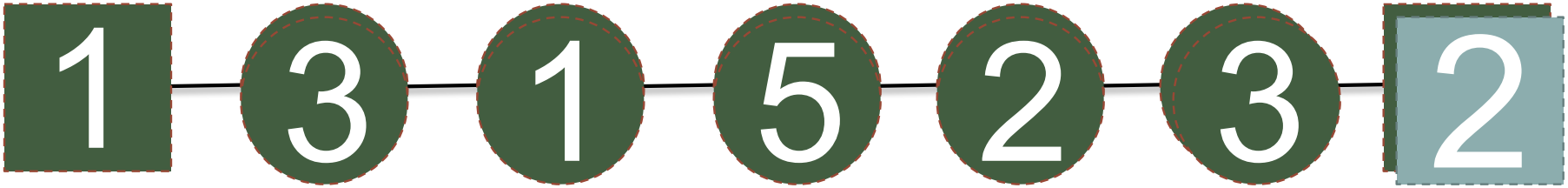
1 3 1 5 2 3 2

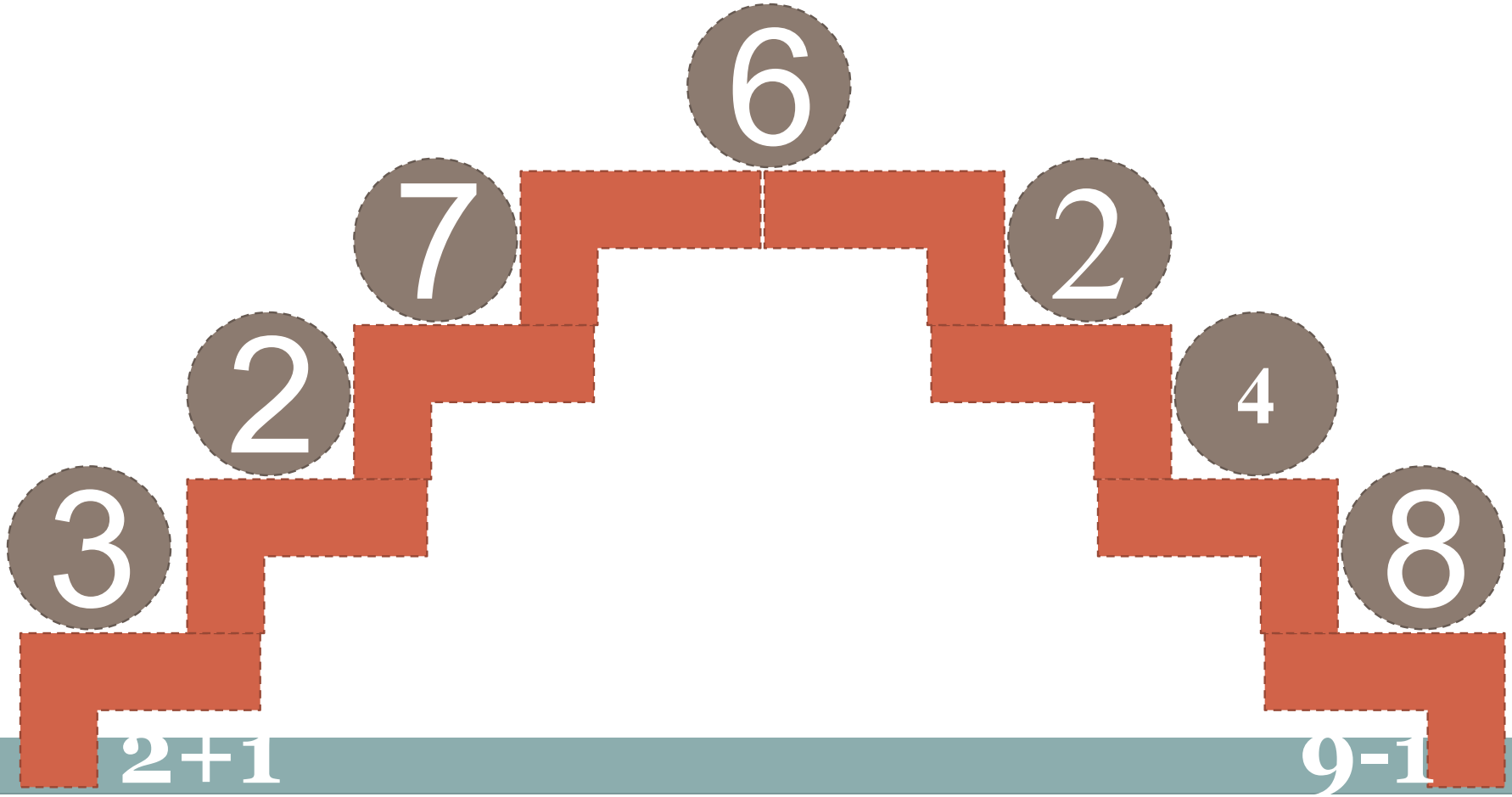
6
7
2
2
4
3
8

Прописная цифра восемь (8)

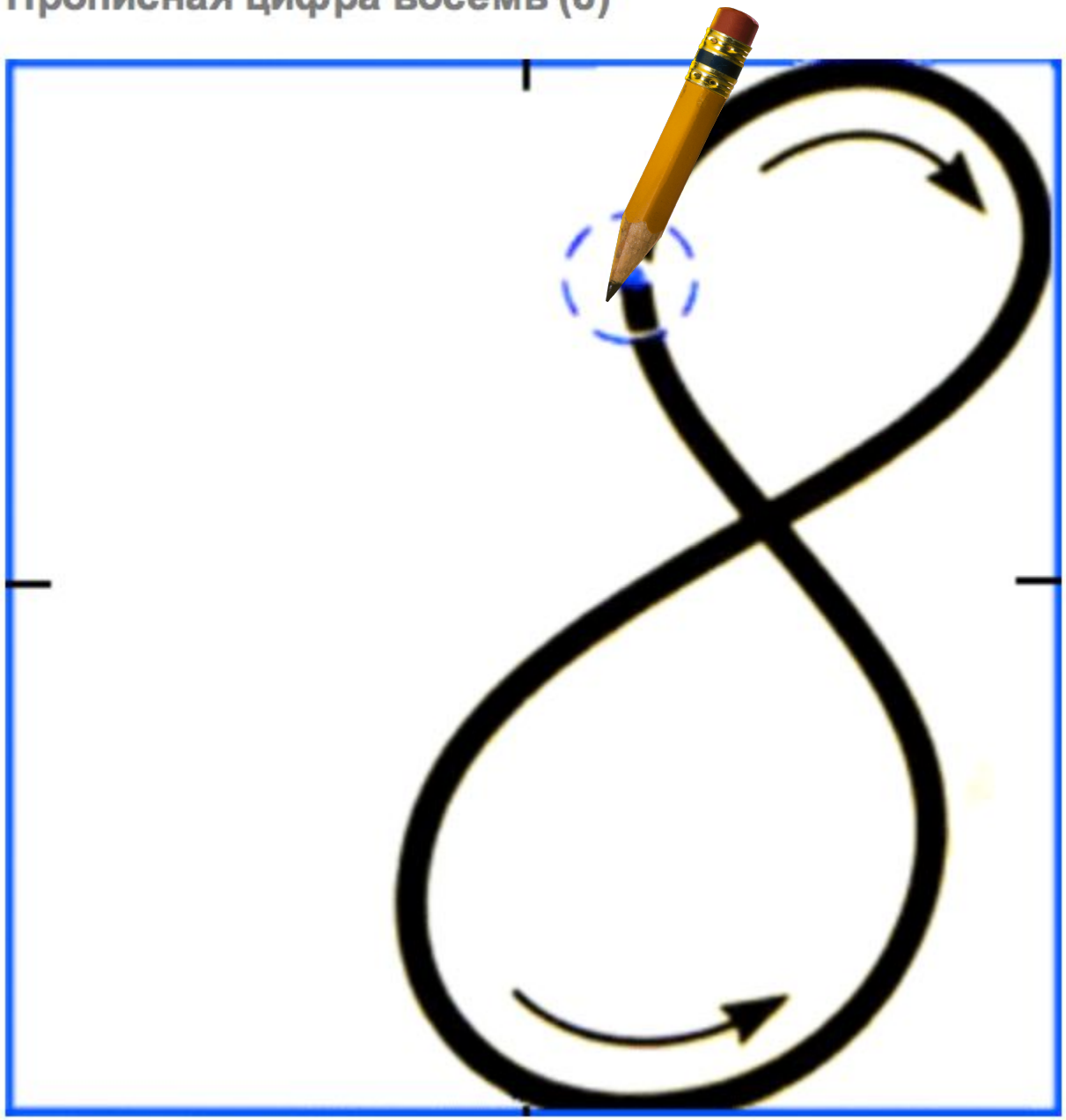

Состав числа 8

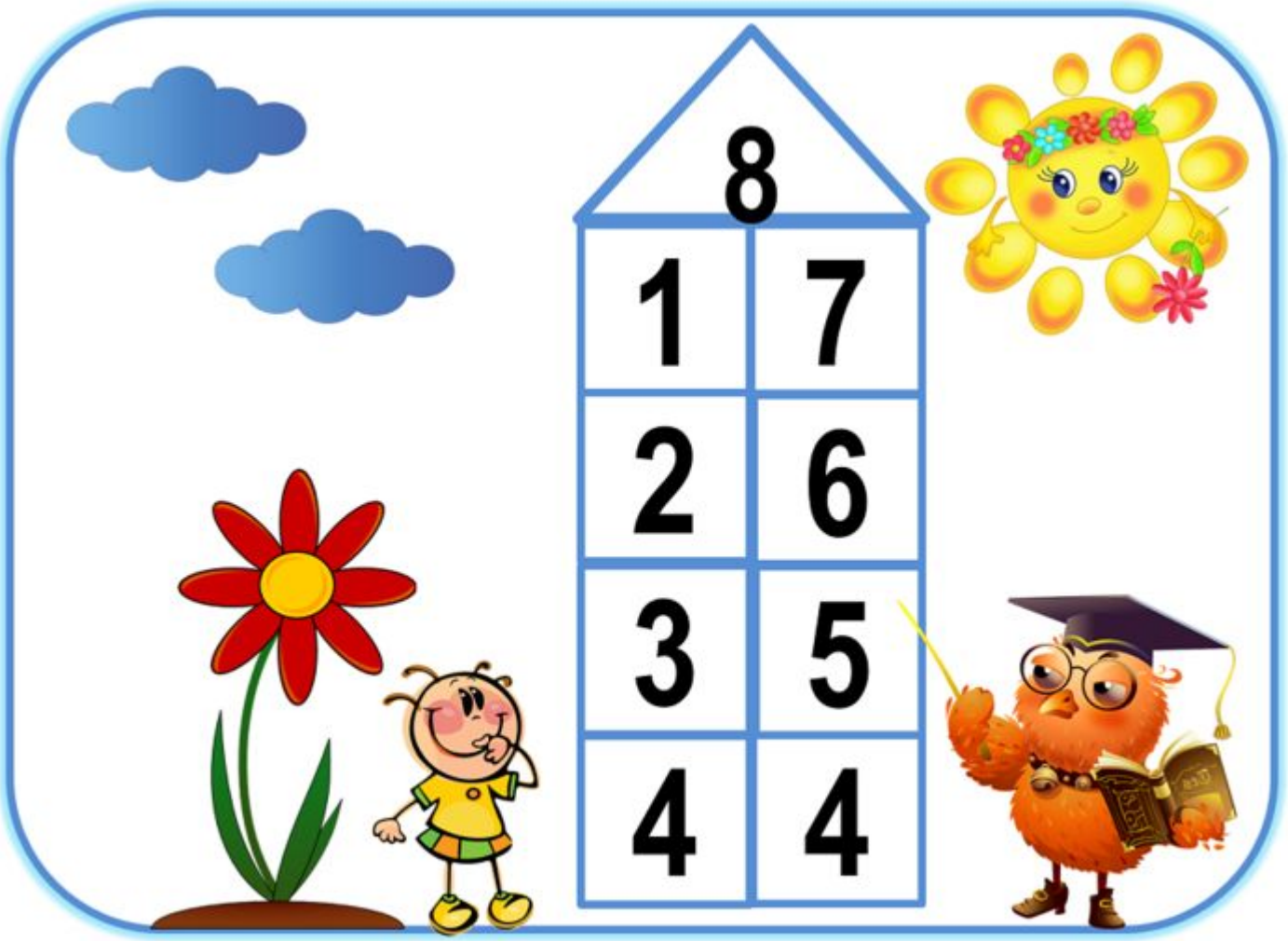

Число восемь. Цифра 8

МАТЕМАТИКА

1.

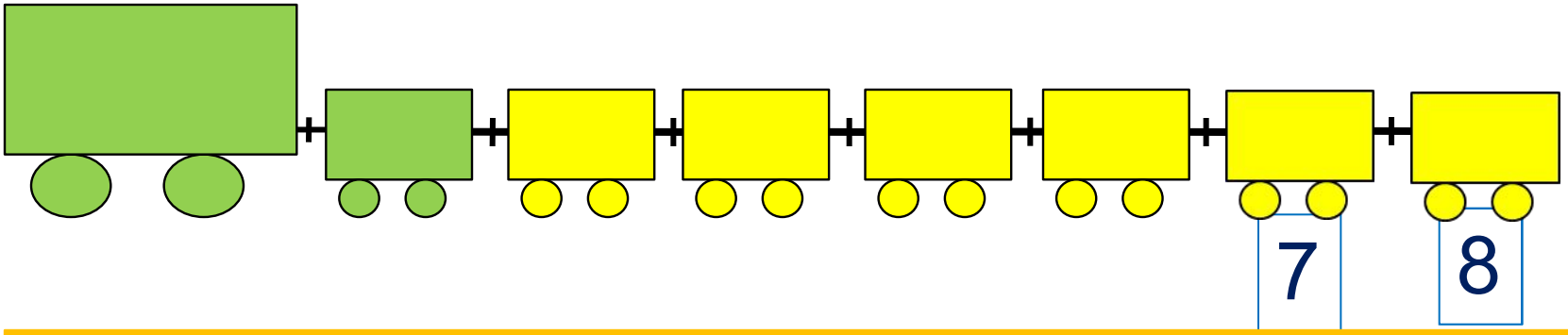

Помоги Пете ответить на вопросы.

Сколько вагонов было?

Сколько стало?

Составьте выражение к рисунку: 7 + ☐ =

1 2 3 4 5 6 7 8

Число восемь. Цифра 8

2.

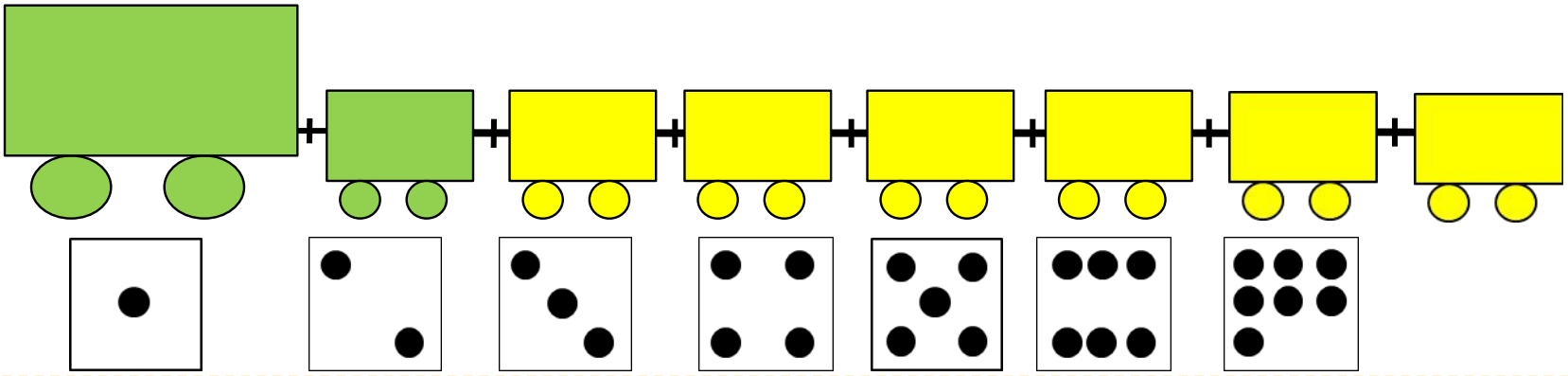

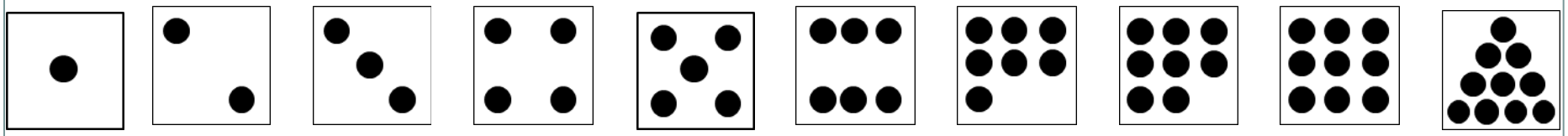

Сколько точек надо нарисовать Пете на последней карточке?

? Сколько всего вагонов? Какой по счёту последний?

Число восемь. Цифра 8

5.

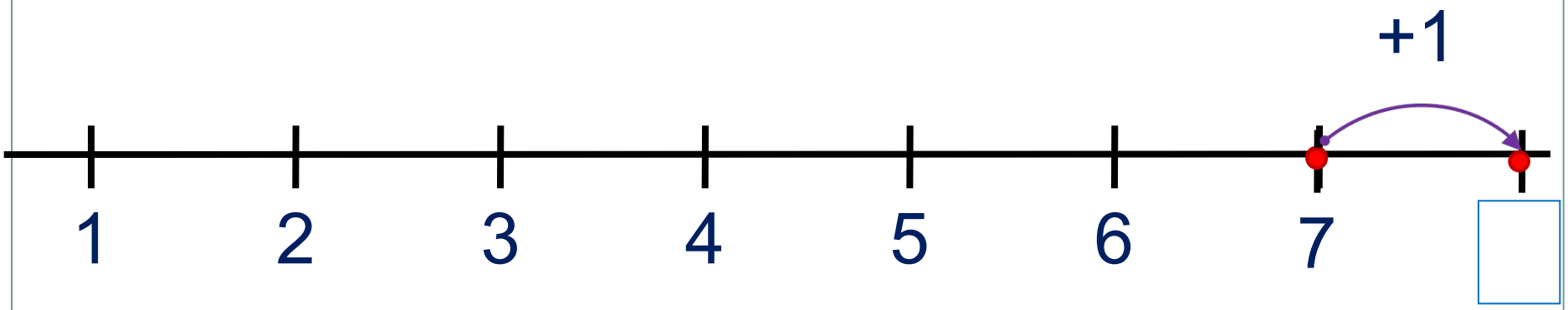

Какие равенства можно записать к рисункам?

Вправо - плюс

1 2 3 4 5 6 7 8 + - =

Число восемь. Цифра 8

5.

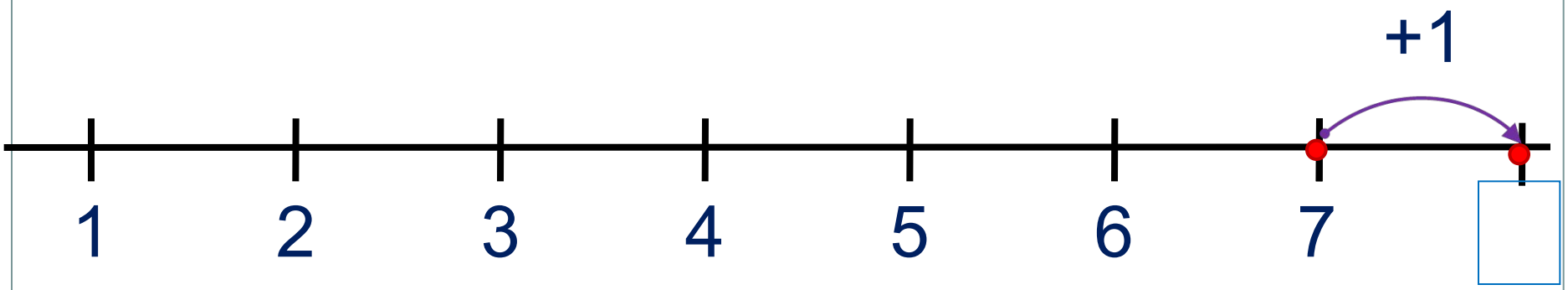

Какие равенства можно записать к рисункам?

Вправо - плюс

ПРОВЕРЬ!

1	2	3	4	5	6	7	8	+	-	=

Число восемь. Цифра 8

5.

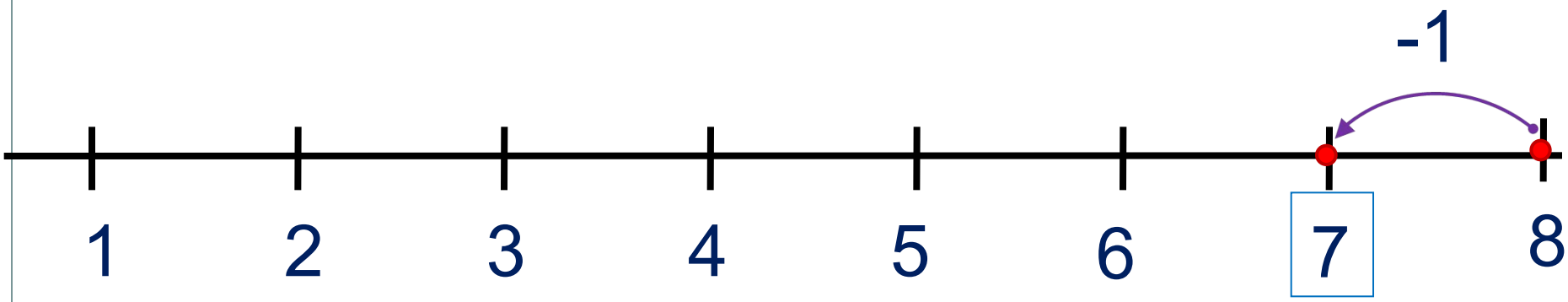

Какие равенства можно записать к рисункам?

Влево - минус

1 2 3 4 5 6 7 8 + - =

Число восемь. Цифра 8

5.

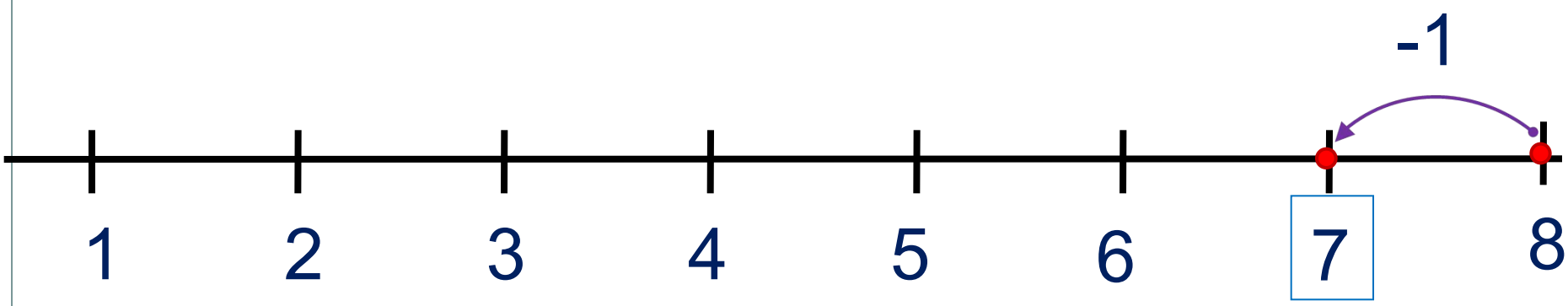

Какие равенства можно записать к рисункам?

Влево - минус

ПРОВЕРЬ!

1 2 3 4 5 6 7 8 + - =

Число восемь. Цифра 8

МАТЕМАТИКА

6.

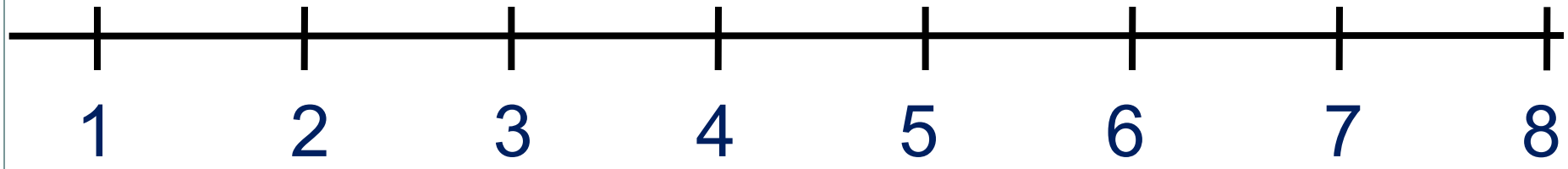

Сравни числа (>, <, =)

1 ☐ 8

8 ☐ 7

2 ☐ 8

3 ☐ 8

8 ☐ 5

> = <

Число восемь. Цифра 8

6.

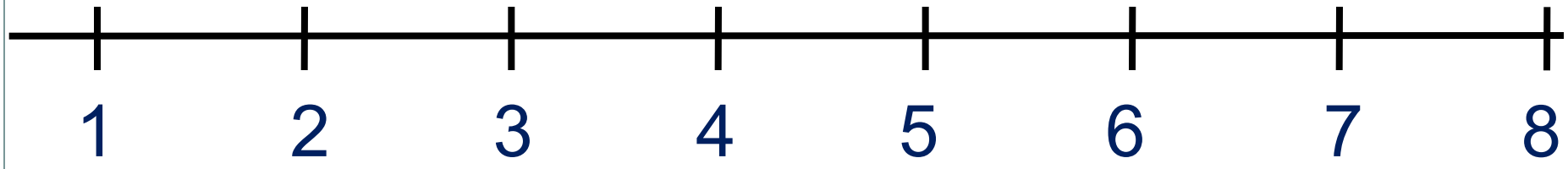

Сравни числа (>, <, =)

1 ☐ 8

8 ☐ 7

2 ☐ 8

3 ☐ 8

8 ☐ 5

> = <

ПРОВЕРЬ!

Число восемь. Цифра 8

7. Расскажите о числе восемь:

8 — 1 7

8 — 2 6

8 — 3 5

8 — 4 4

8 — 5 3

8 — 6 2

8 — 7 1

1 2 3 4 5 6 7 8

Рефлексия

- было интересно… 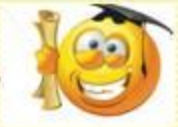
- было трудно… 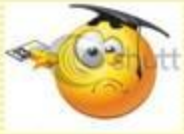
- теперь я могу… 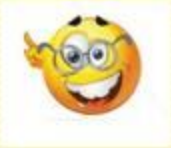
- я научилась… 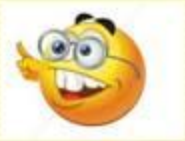
- меня удивило… 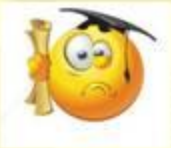
- мне захотелось… 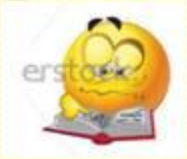

Спасибо!