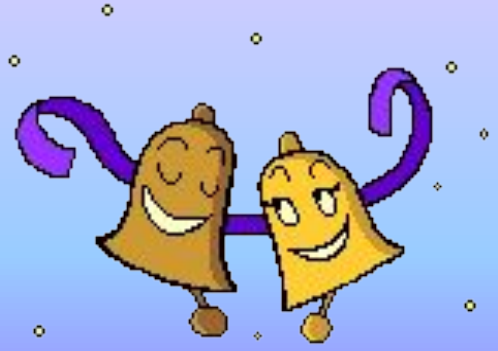

Урок-игра «Математическое путешествие по сказкам»

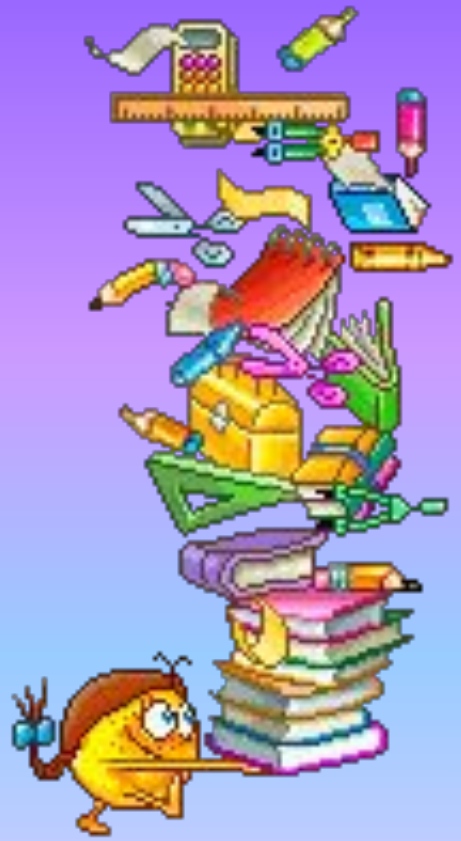

Тема урока.

«Решение задач в одно действие на сложение и вычитание»

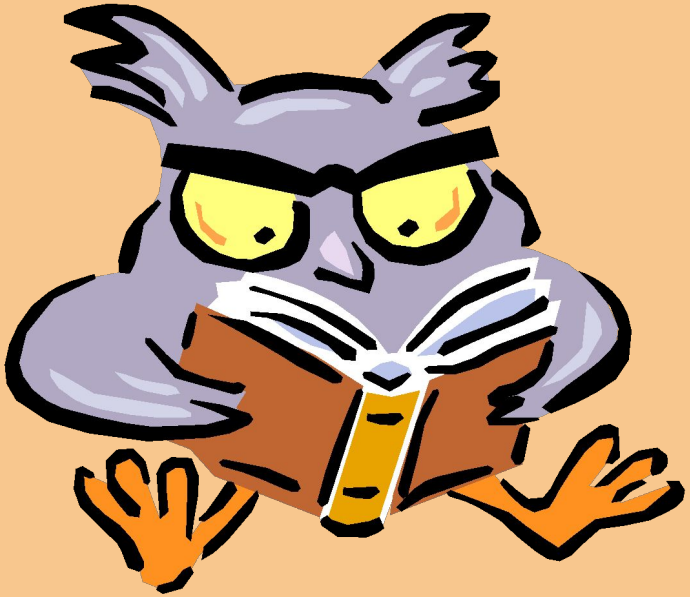

Ну-ка, проверь-ка, дружок,
Ты готов начать урок?
Всё ль на месте, всё ль в порядке,
Ручка, книжка и тетрадка?
Все ли правильно сидят?
Все ль внимательно глядят?

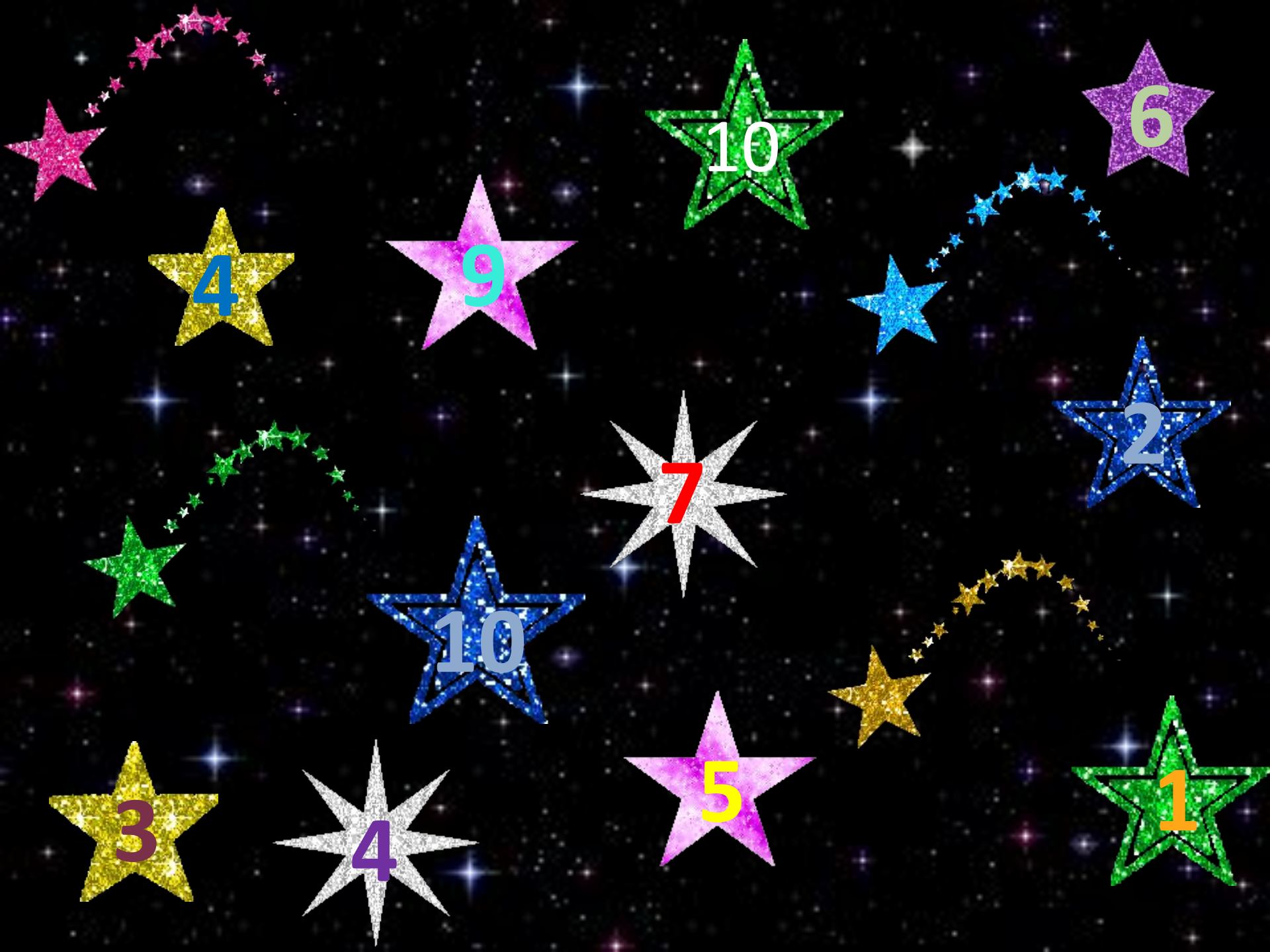
10
6
4
9
2
7
10
5
3
4
1

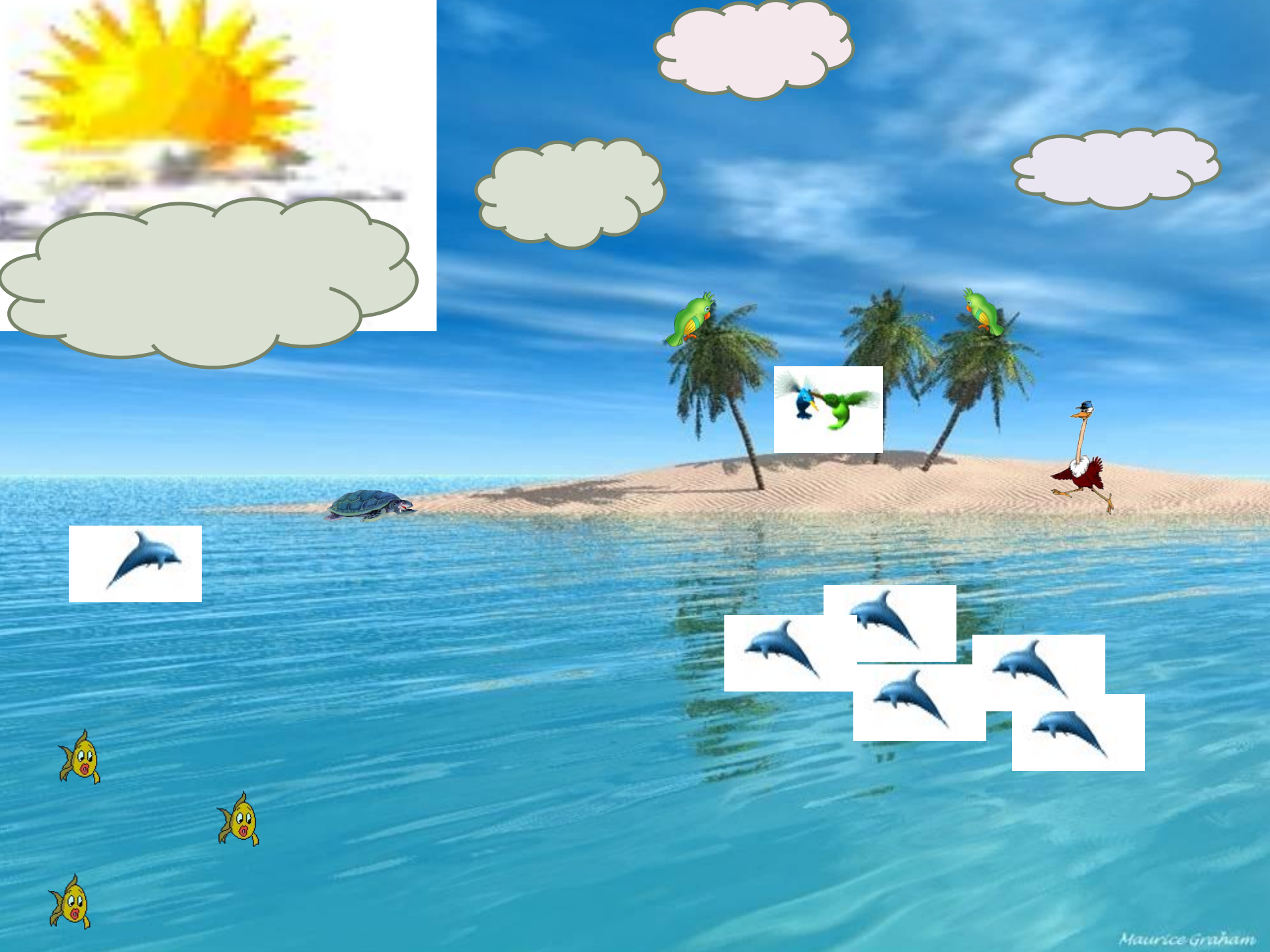
Maurice Graham

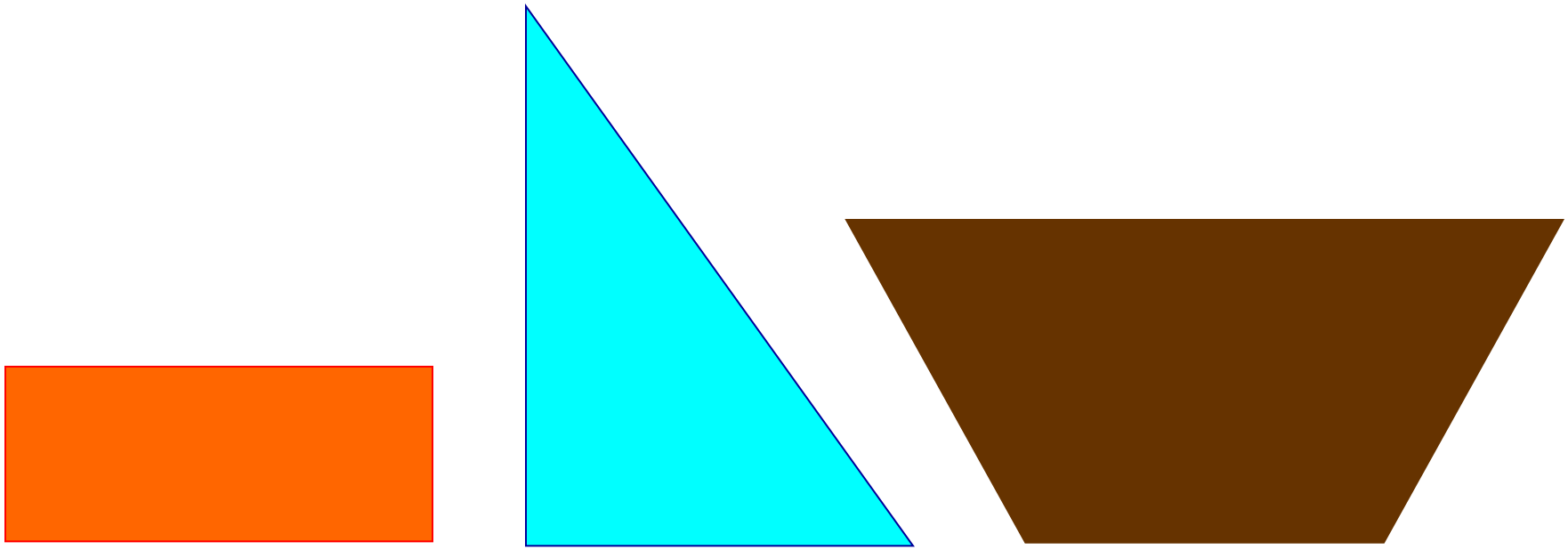

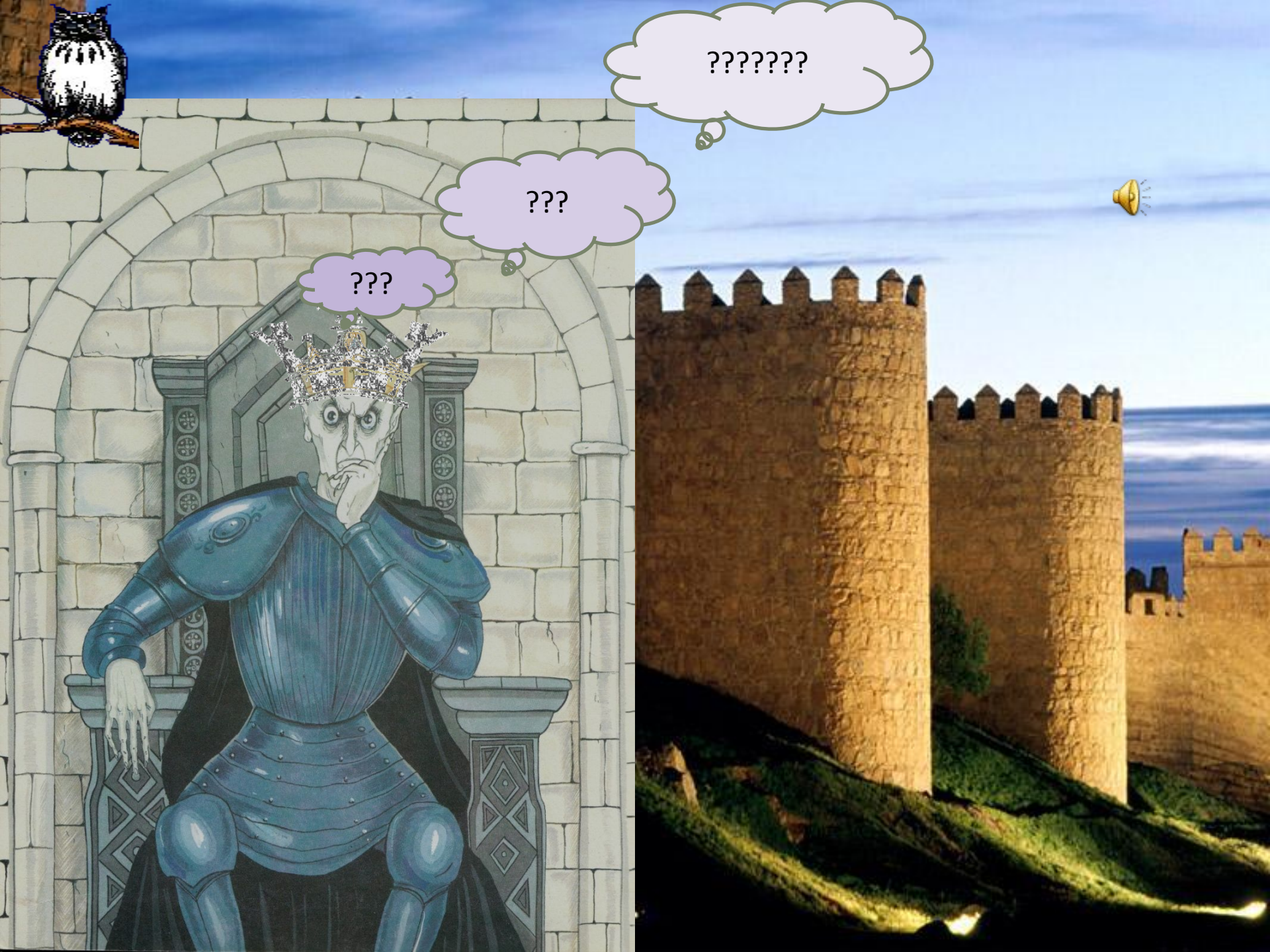

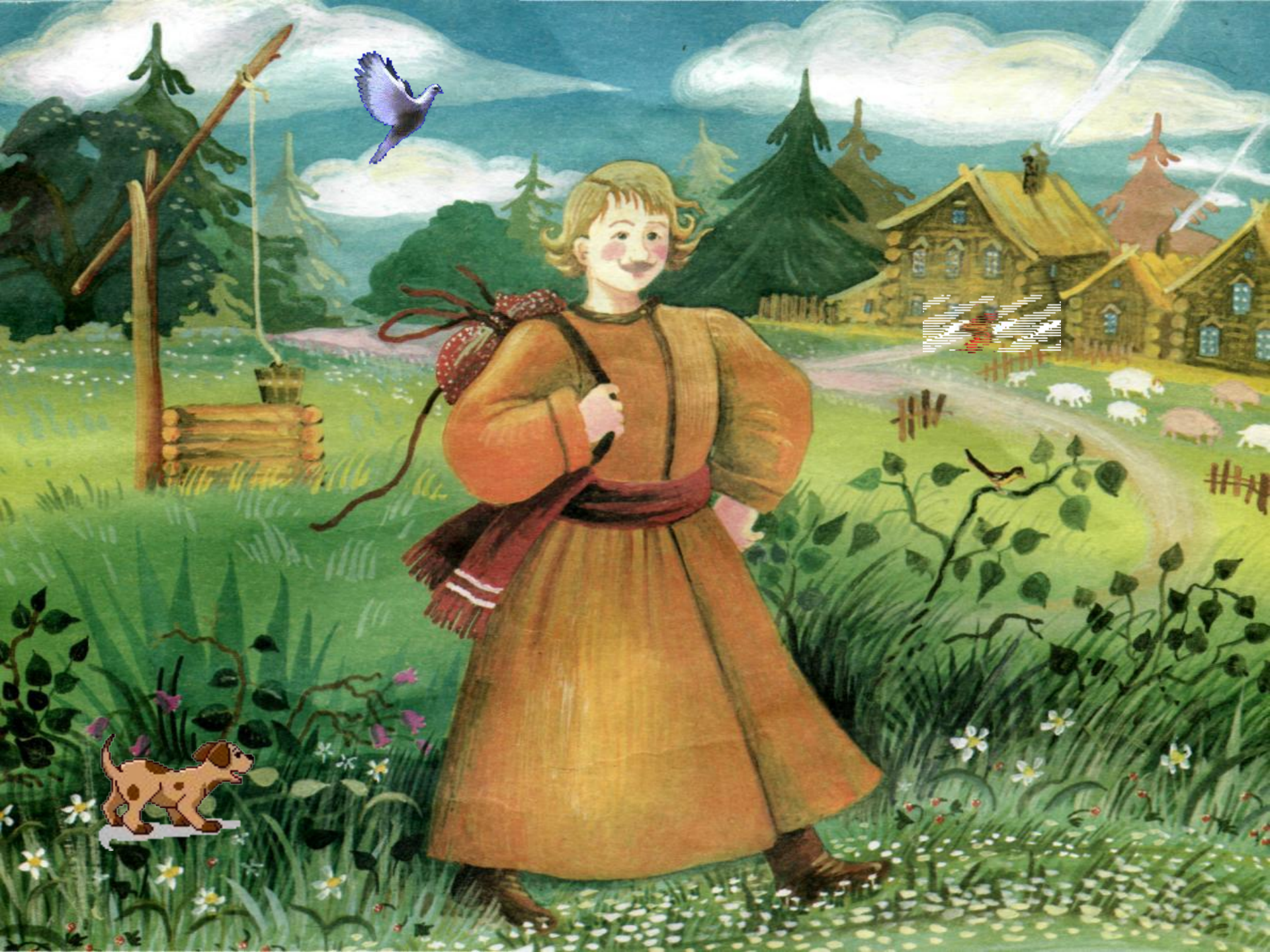

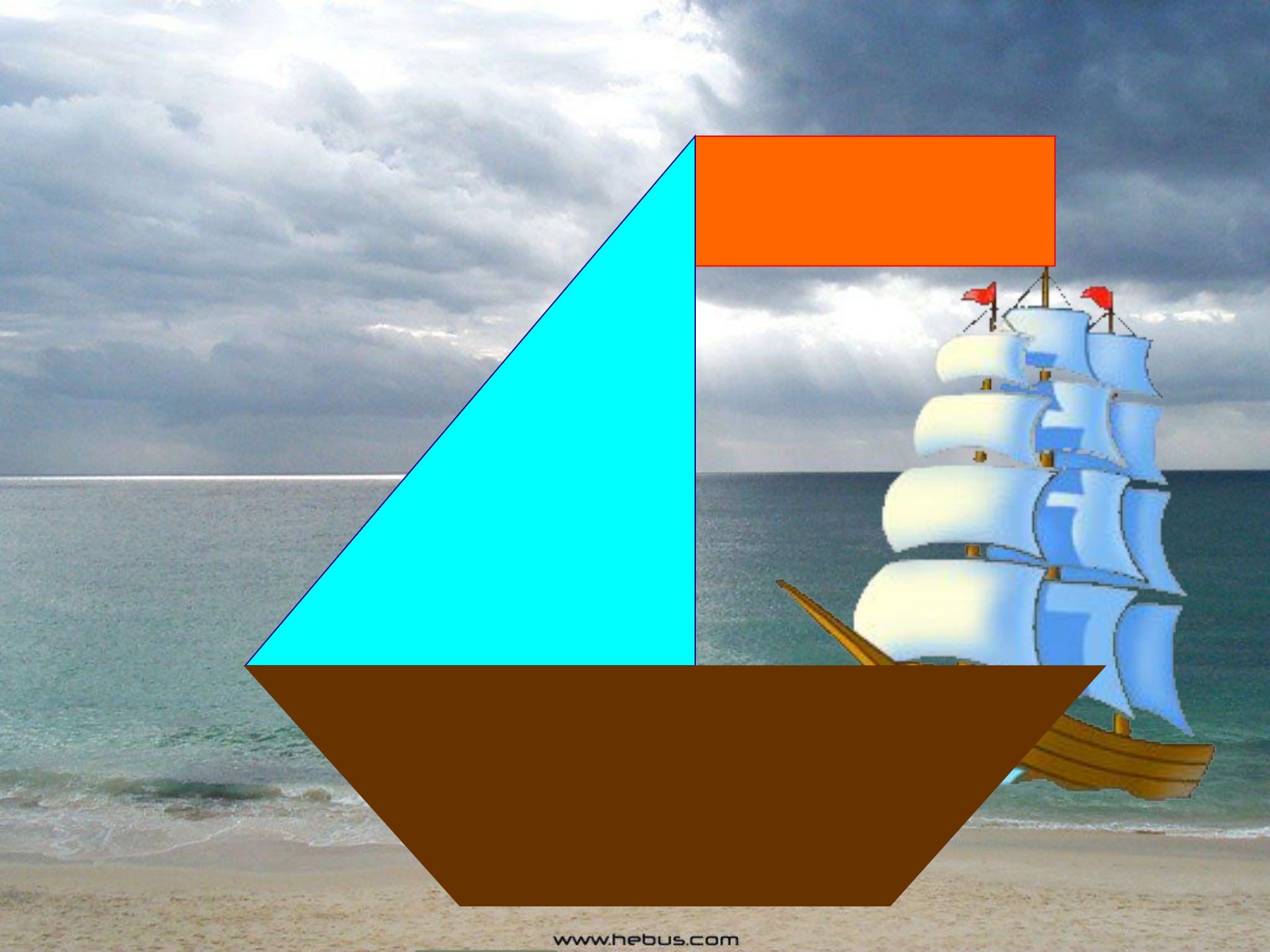
www.hebus.com

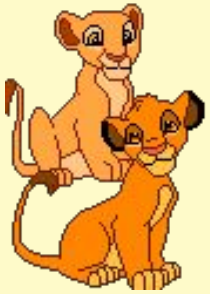

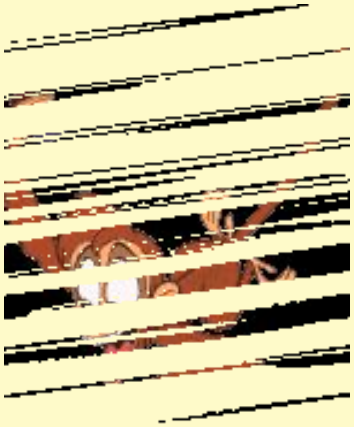

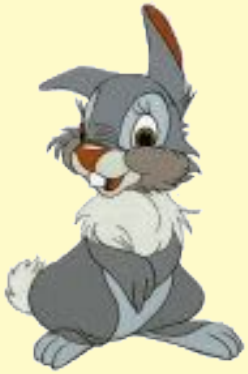

физкультминутка

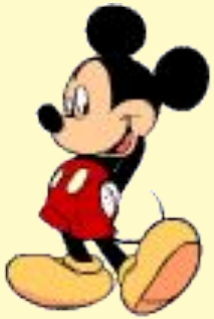

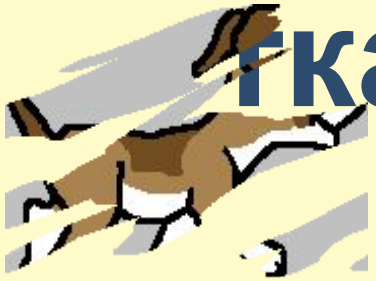

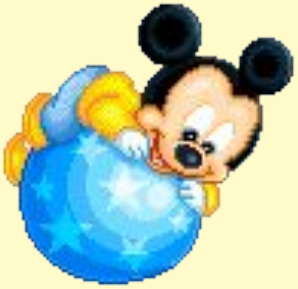

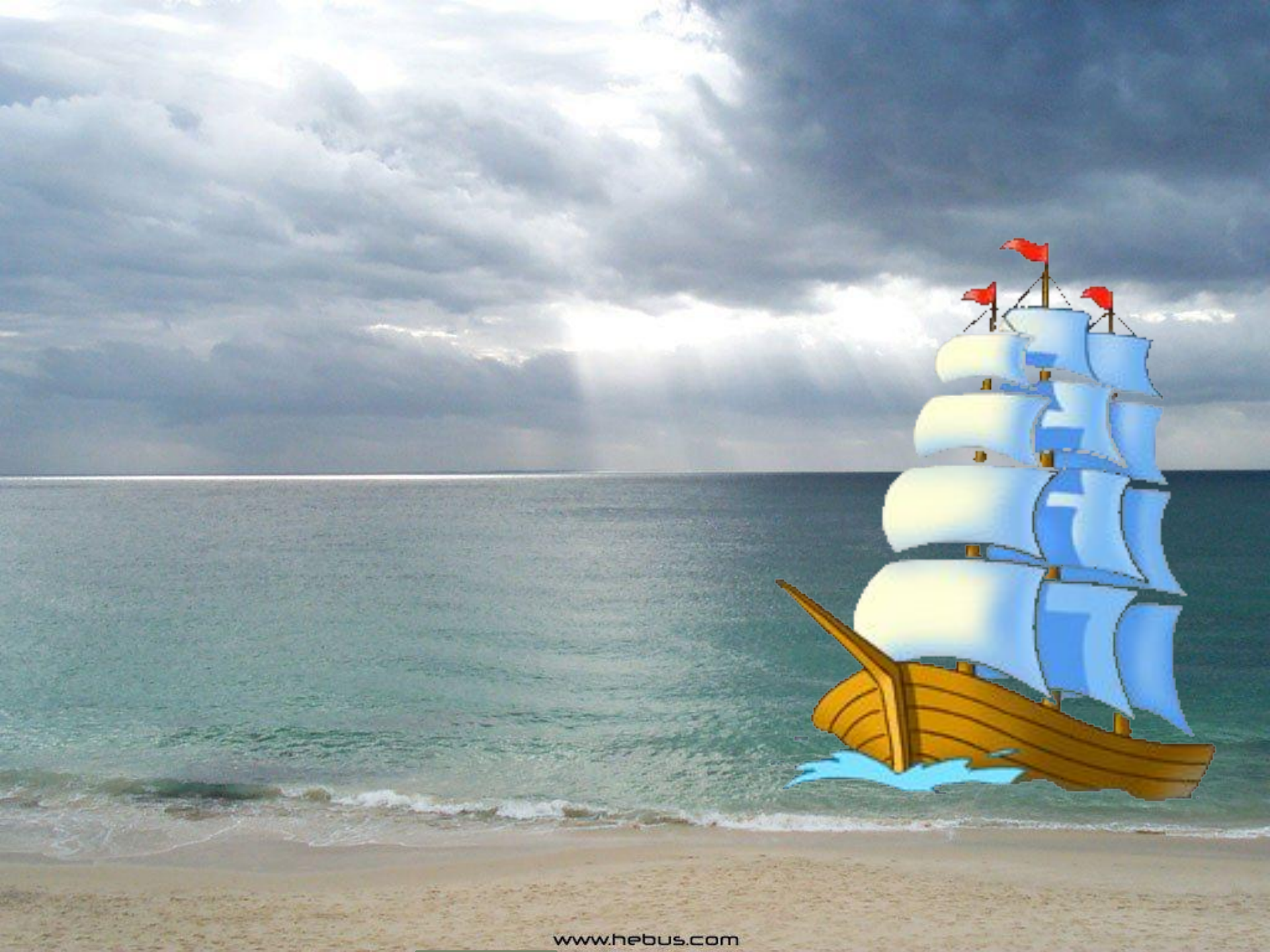
www.hebus.com

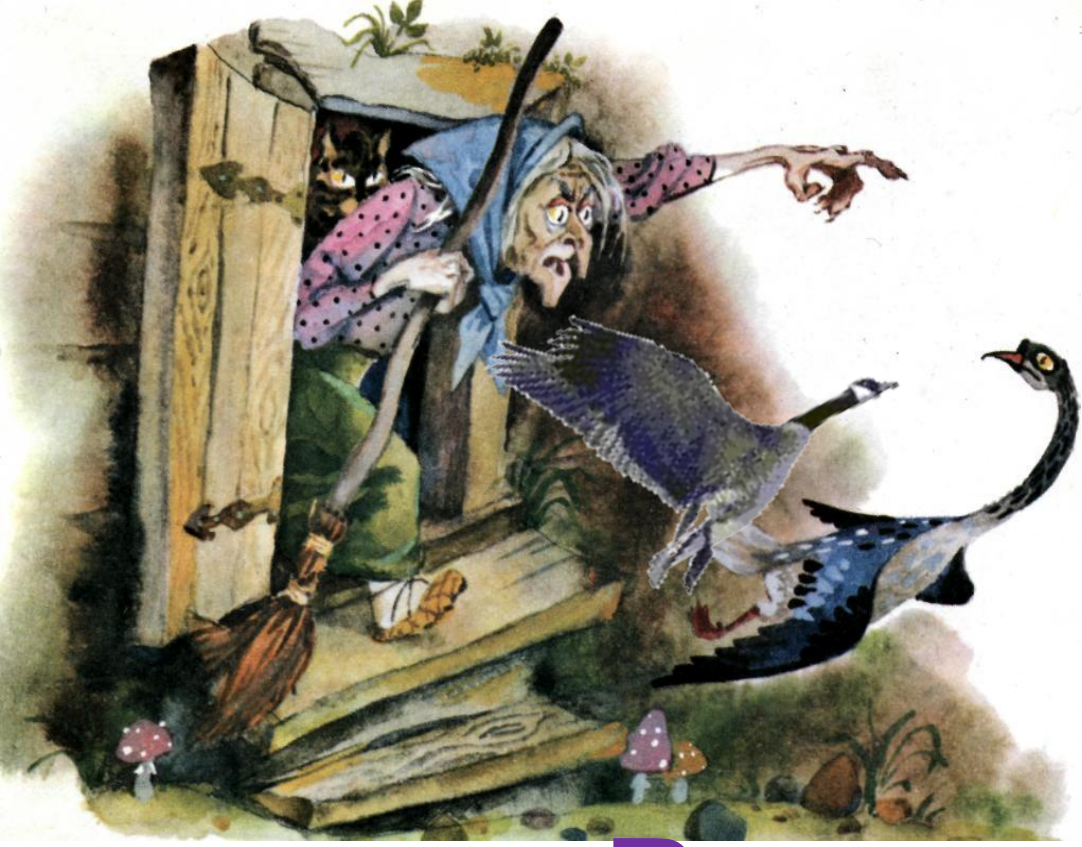

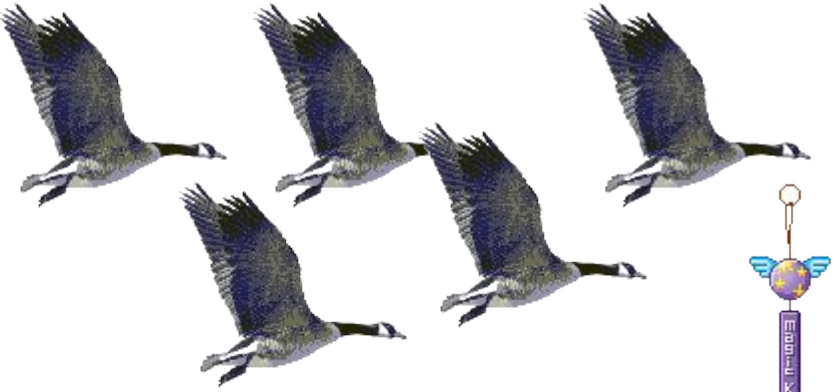

Баба Яга послала в погонку за Машенькой
и её братцем Иванушкой 5 лебедей, а потом ещё 2. Сколько всего лебедей послала Баба Яга в погоню?

Решение
5 + 2 = 7

Ответ: 7 лебедей

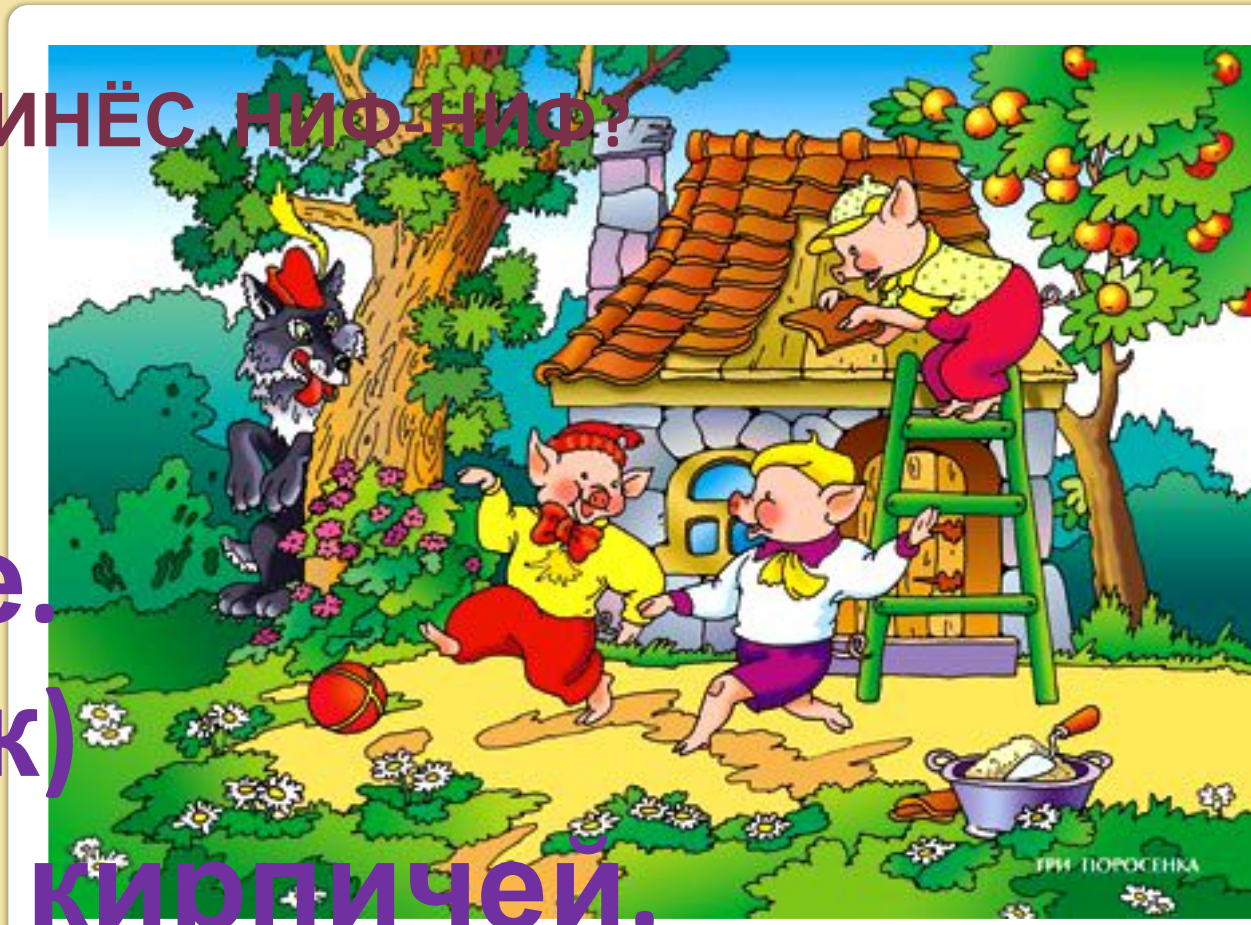

НУФ-НУФ ПРИНЁС НАФ-НАФУ 7 КИРПИЧЕЙ, А НИФ-НИФ - НА 2 КИРПИЧА БОЛЬШЕ. СКОЛЬКО КИРПИЧЕЙ ПРИНЁС НИФ-НИФ?

Решение.

7 + 2 = 9 (к)

Ответ. 9 кирпичей.

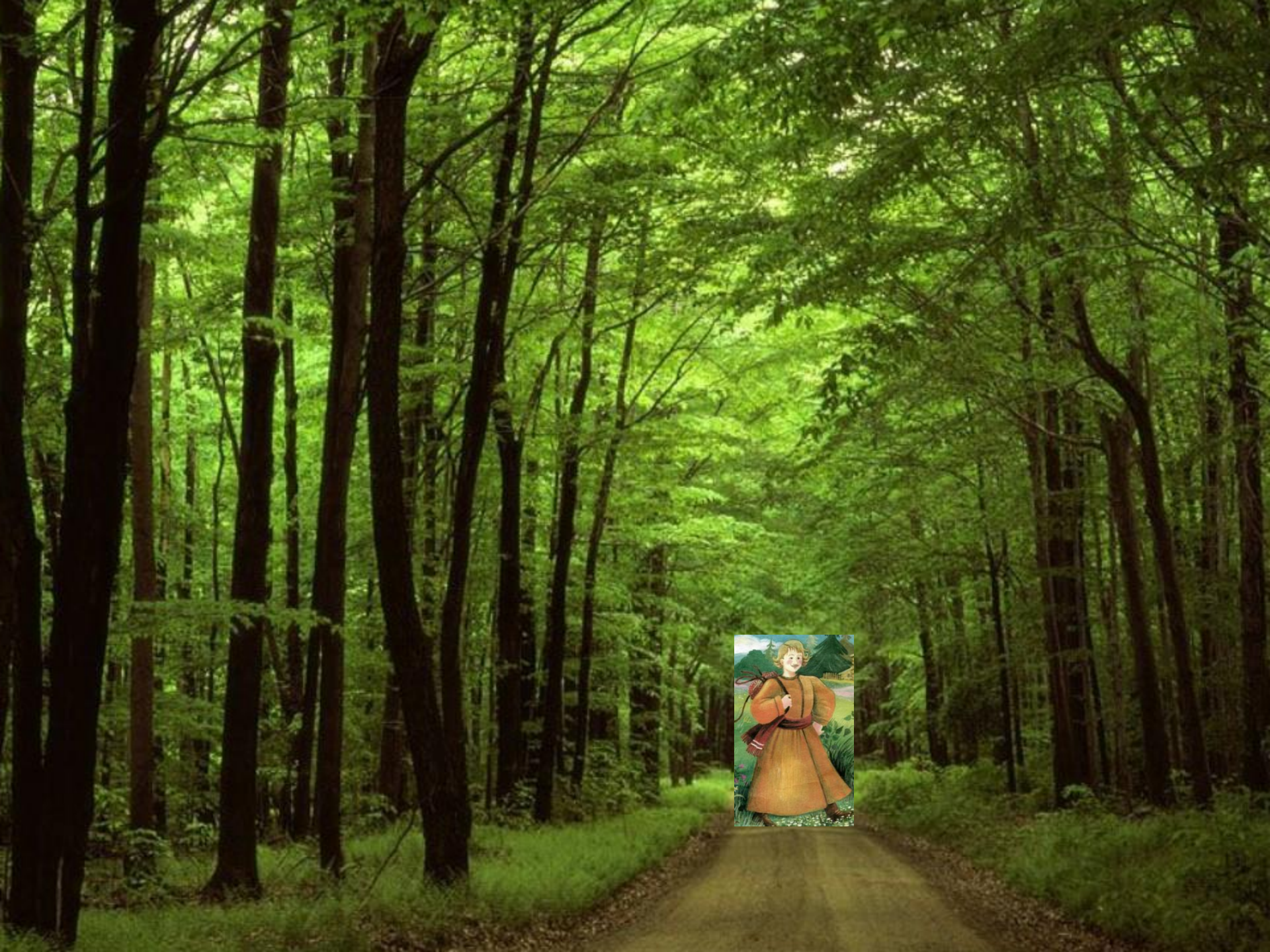

В обед лягушки съели 10 мошек,
а за ужином на 2 мошки меньше.
Сколько мошек съели лягушки за ужином?

Решение.

10 – 2 = 8 (м)

Ответ. 8 мошек съели лягушки за

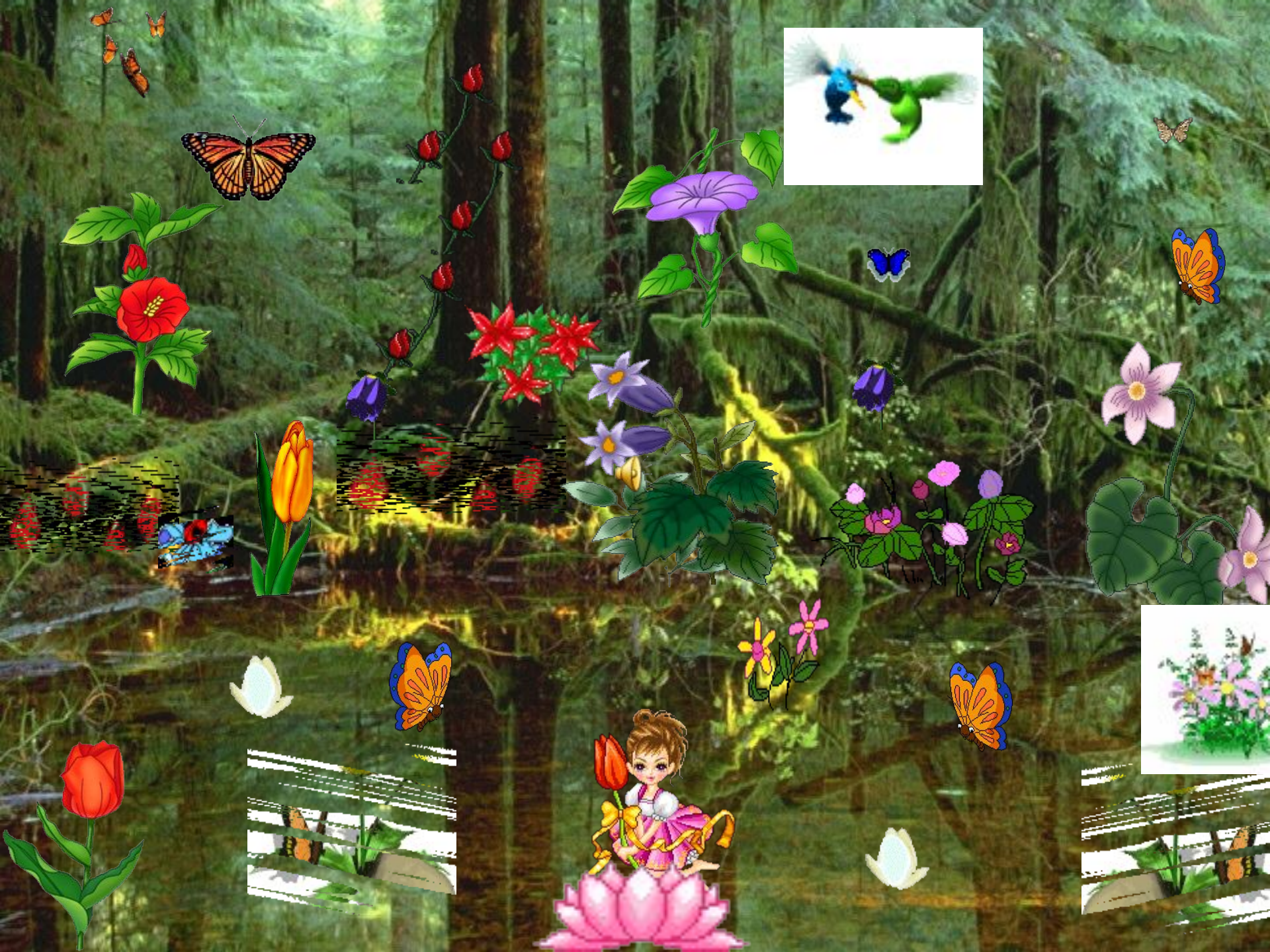

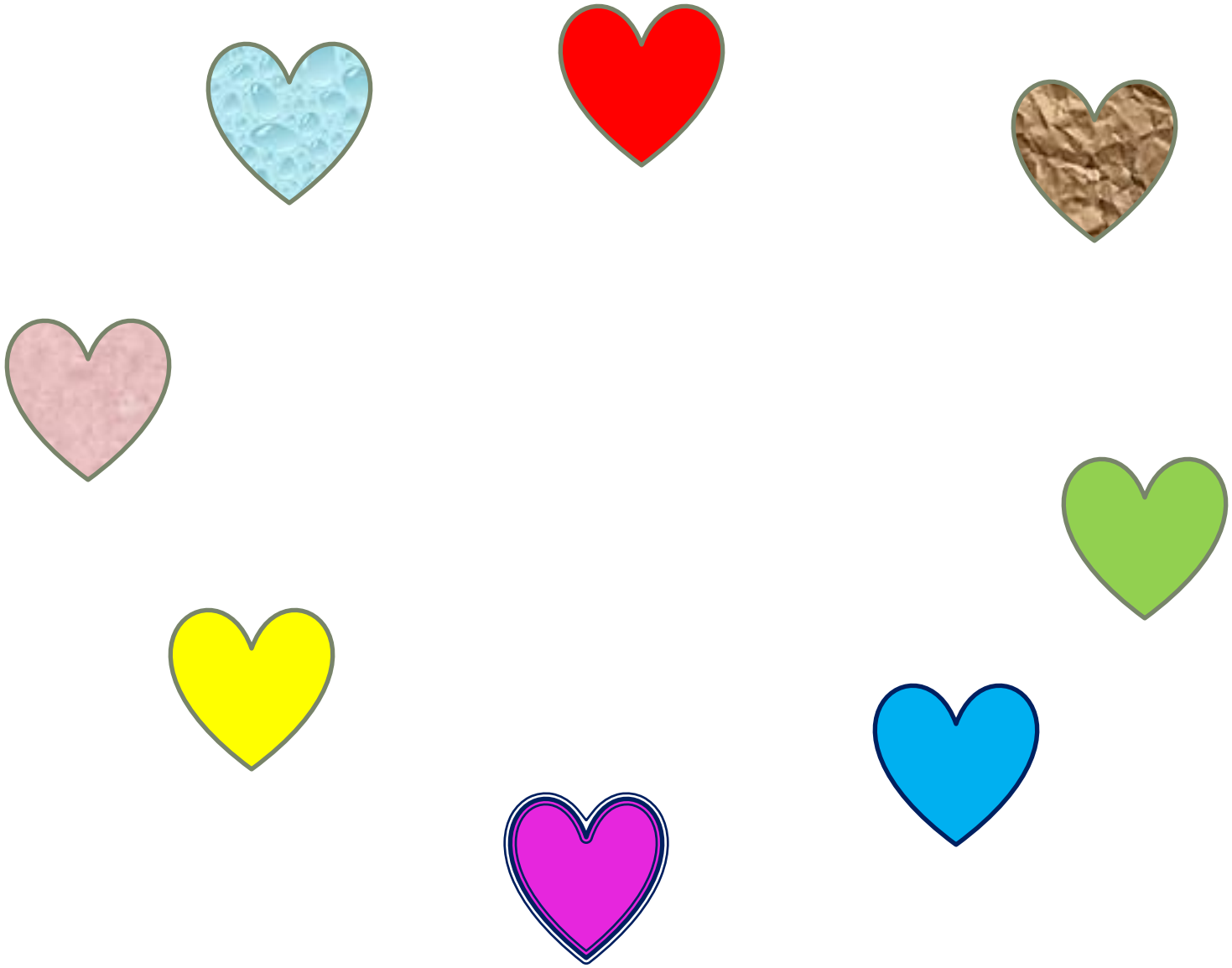

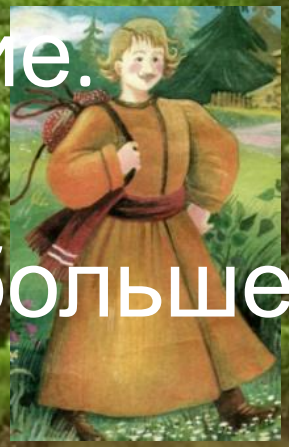

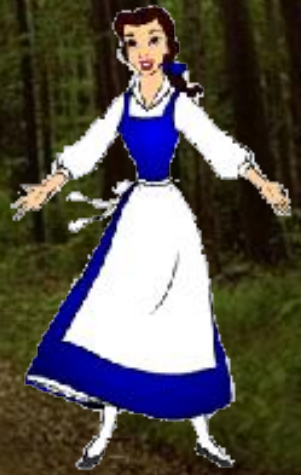

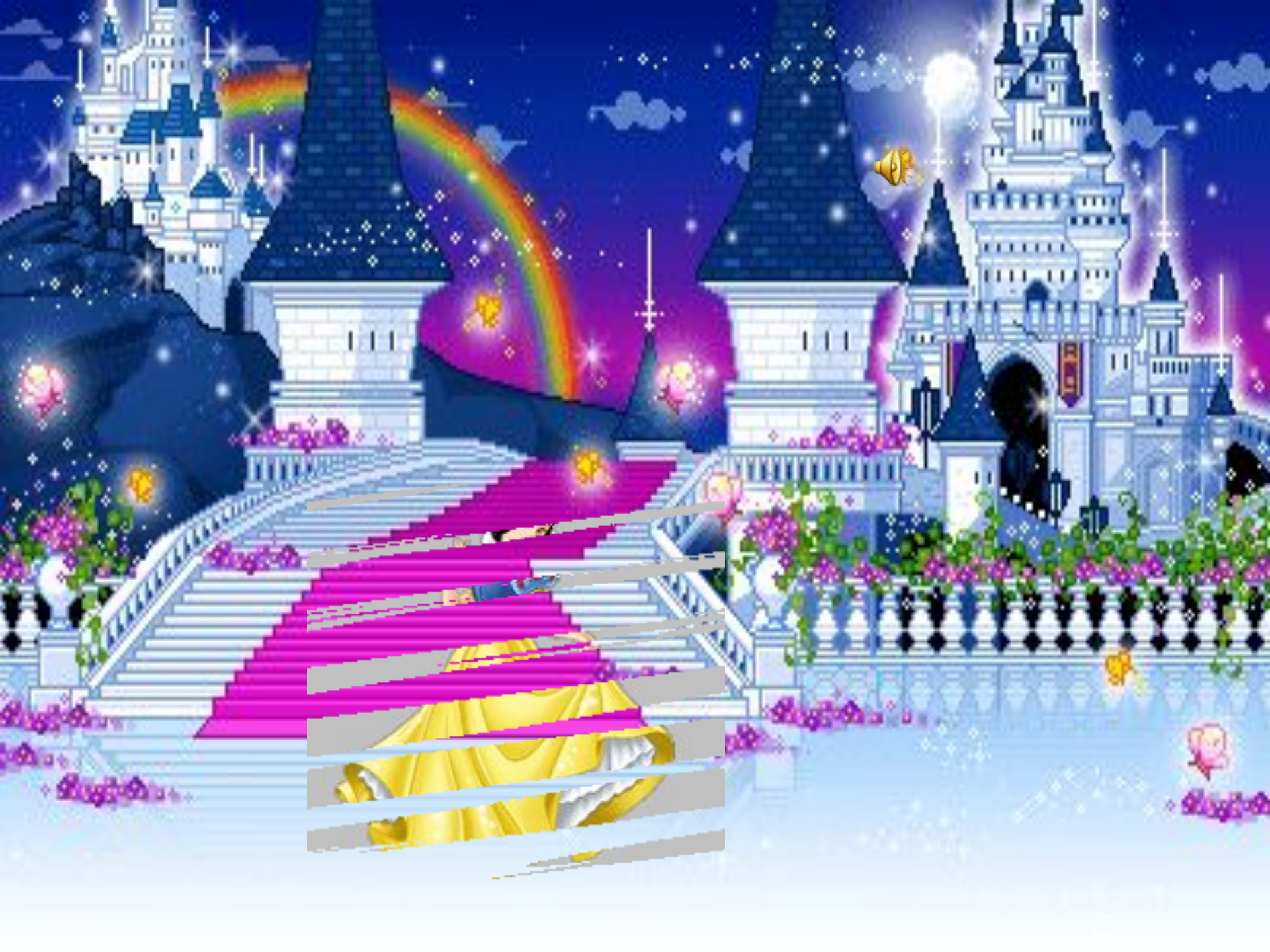

Золушка перебрала 9 мешков
с горохом и 6 мешков с фасолью.
На сколько больше мешков с
горохом,
чем с фасолью , перебрала Золушка?

Решение.

9 – 6 = 3 (м)

Ответ. На 3 мешка больше с
горохом.

5 + 2 - 4 + 6 = 9

4 - 3 + 7 - 2 = 6

9 + 1 - 5 + 3 = 8

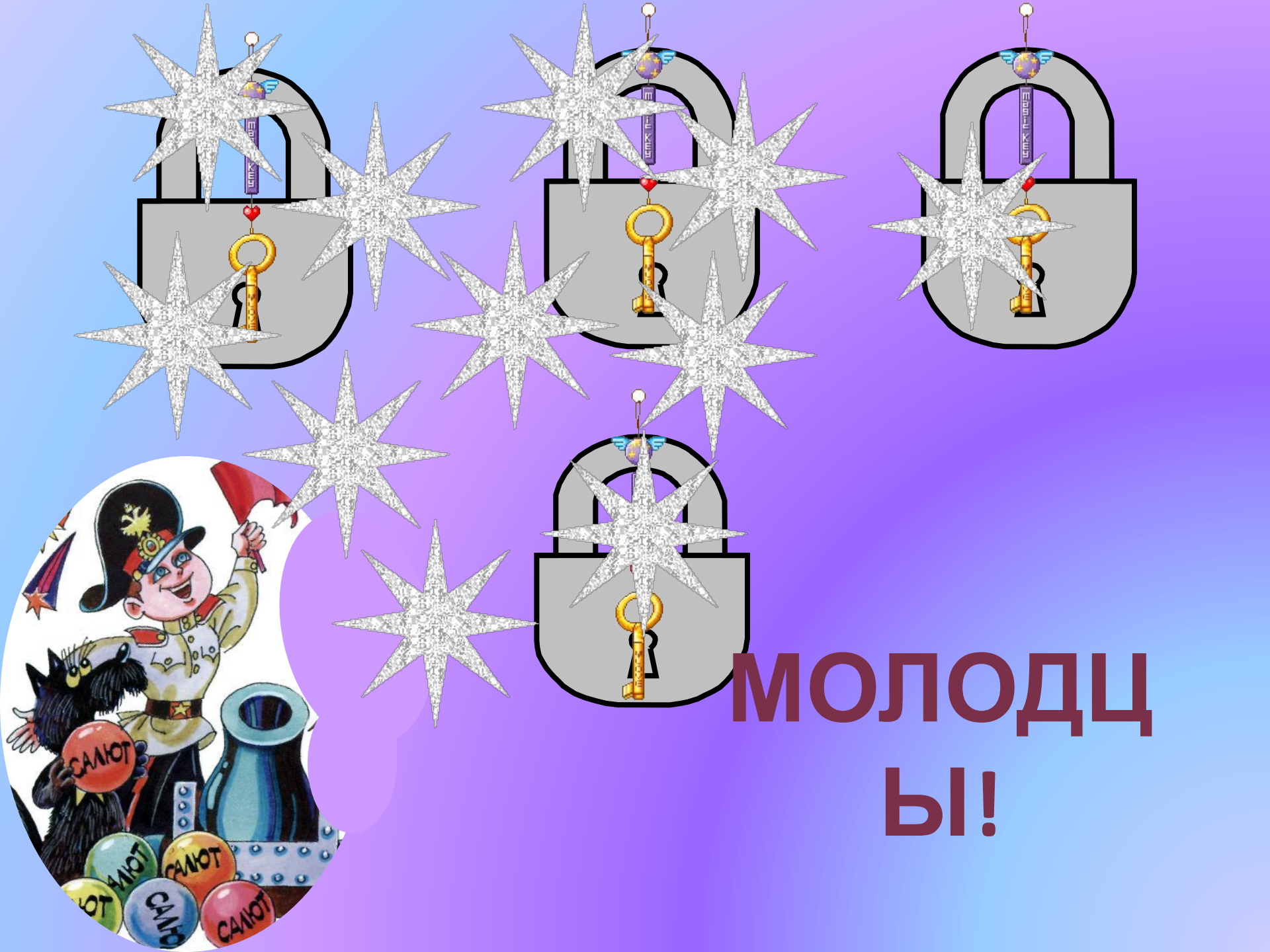
МОЛОДЦ
Ы!
САЛЮТ
САЛЮТ
САЛЮТ
САЛЮТ
САЛЮТ

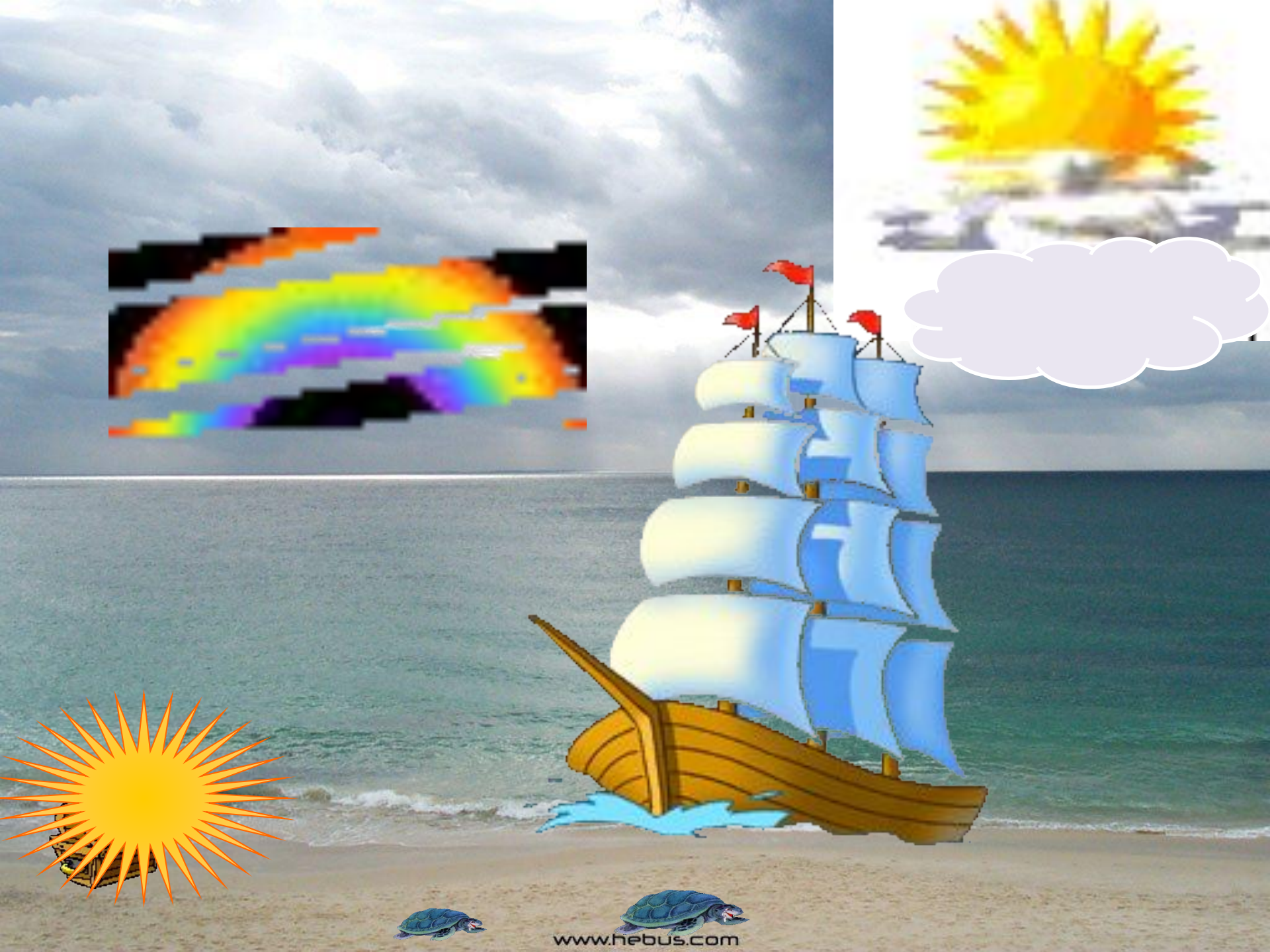
www.hebus.com

НА УРОКЕ МНЕ:

-БЫЛО ВСЁ ПОНЯТНО

- БЫЛО ТРУДНО

-БЫЛО ИНТЕРЕСНО

- ПРИБАВИЛОСЬ ЗНАНИЙ

- ПРИШЛОСЬ ЗАДУМАТЬСЯ

- РАССКАЖУ ДРУГИМ

Домашнее задание

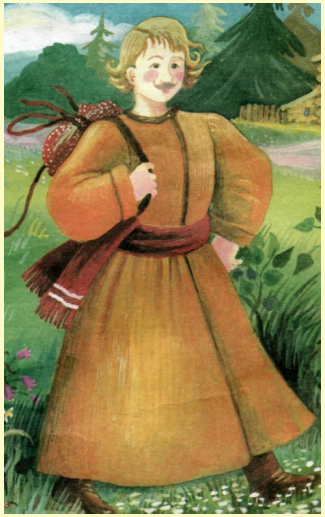

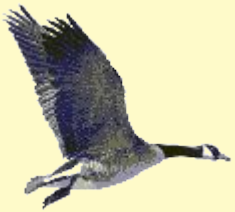

Р.т. стр. 15 № 4

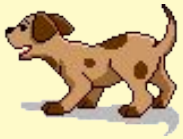

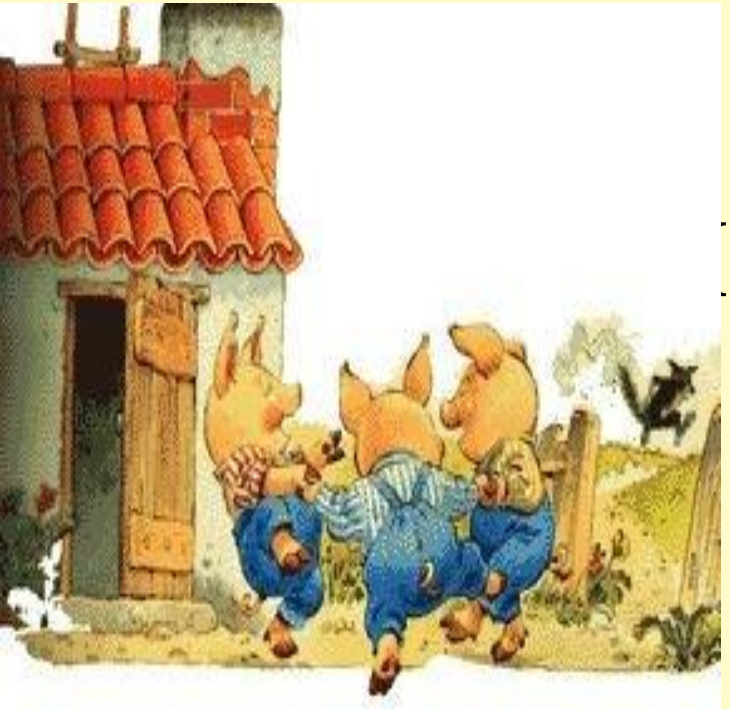

До встречи на

ледующем уроке!!!

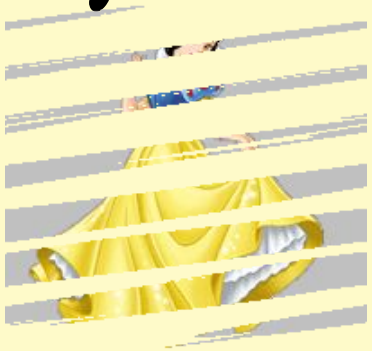

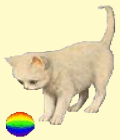

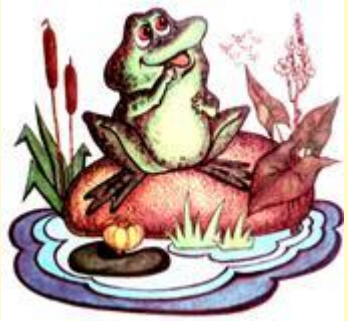

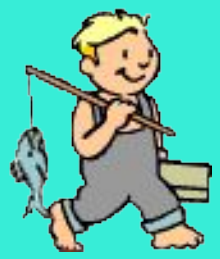

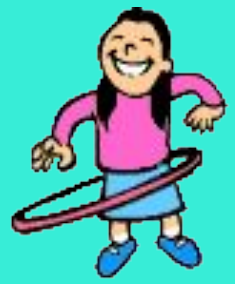

перемена

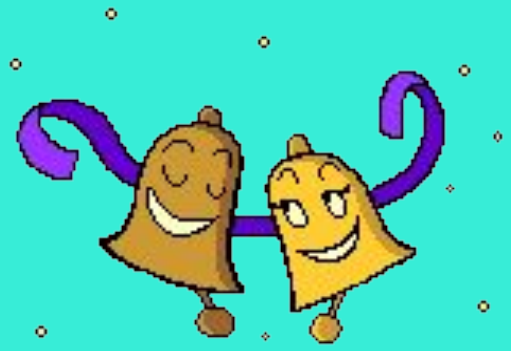

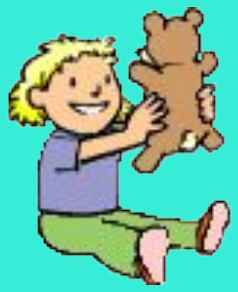

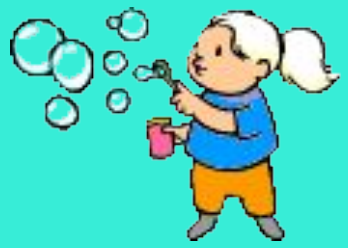