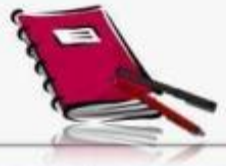

Сколько дней в неделе?

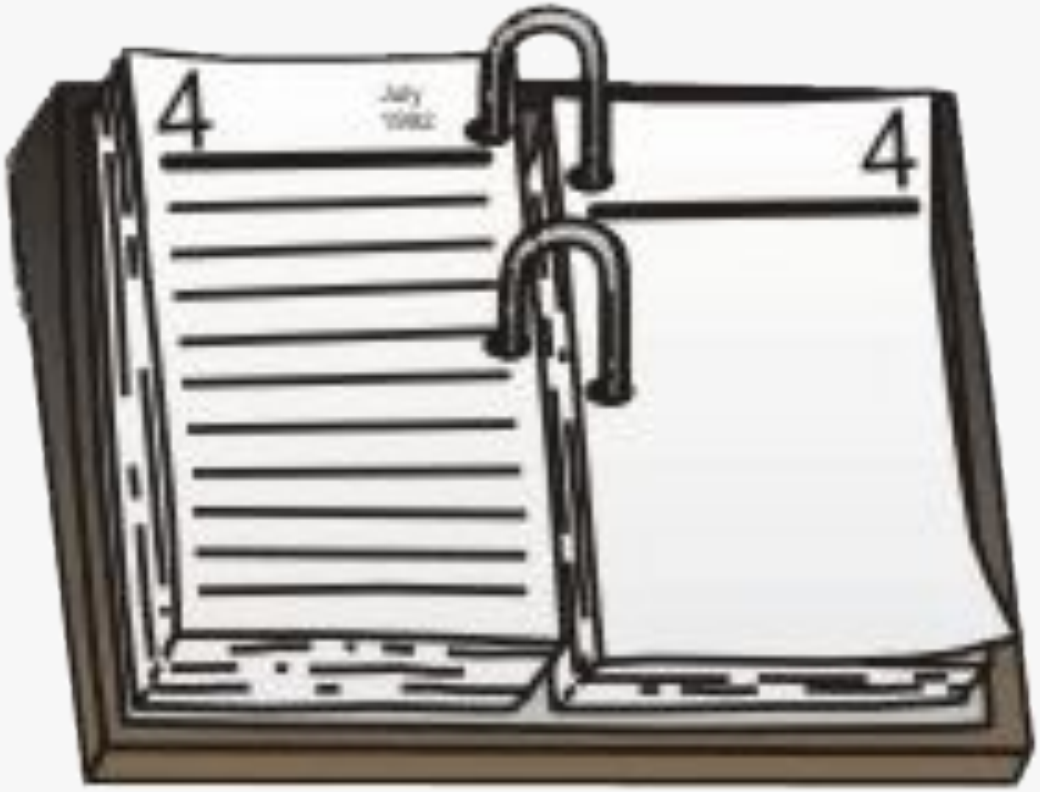

Счет «цепочкой» в прямом и обратном направлении

Прямой счёт

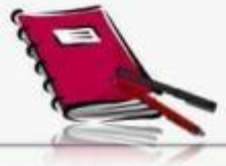

Обратный счёт

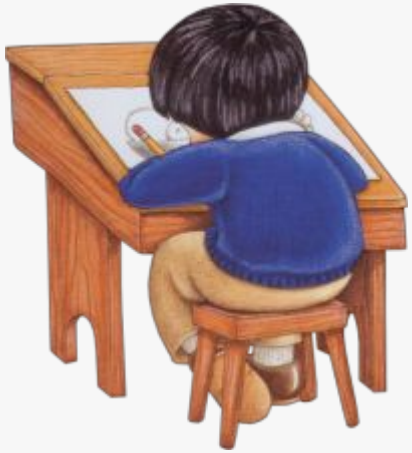

1 2 3 4 5 6 7 8 9 10

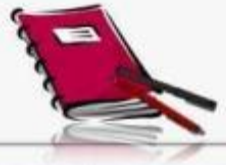

предыдущее

последующее

Состав

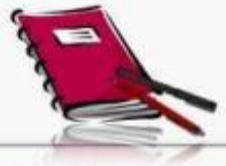

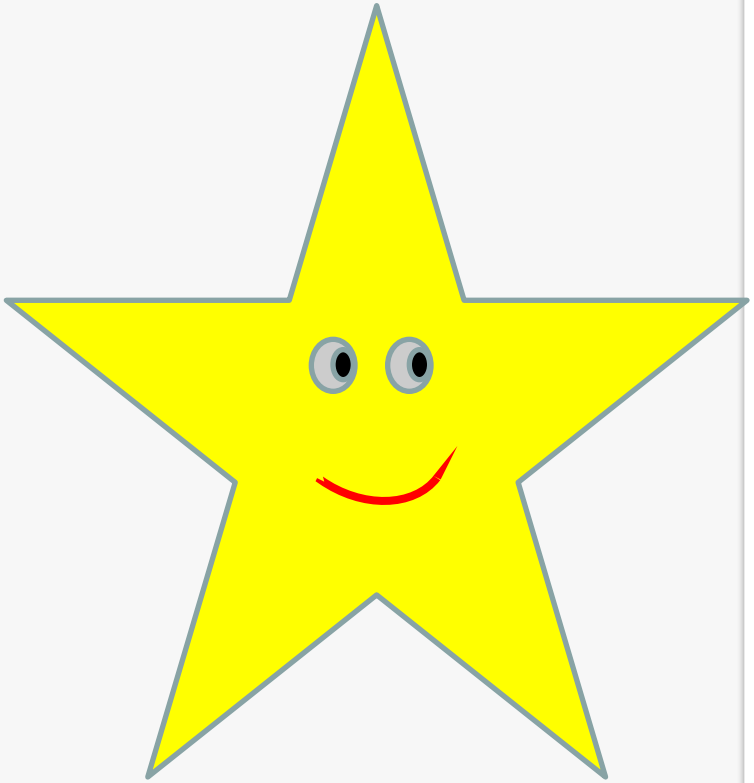

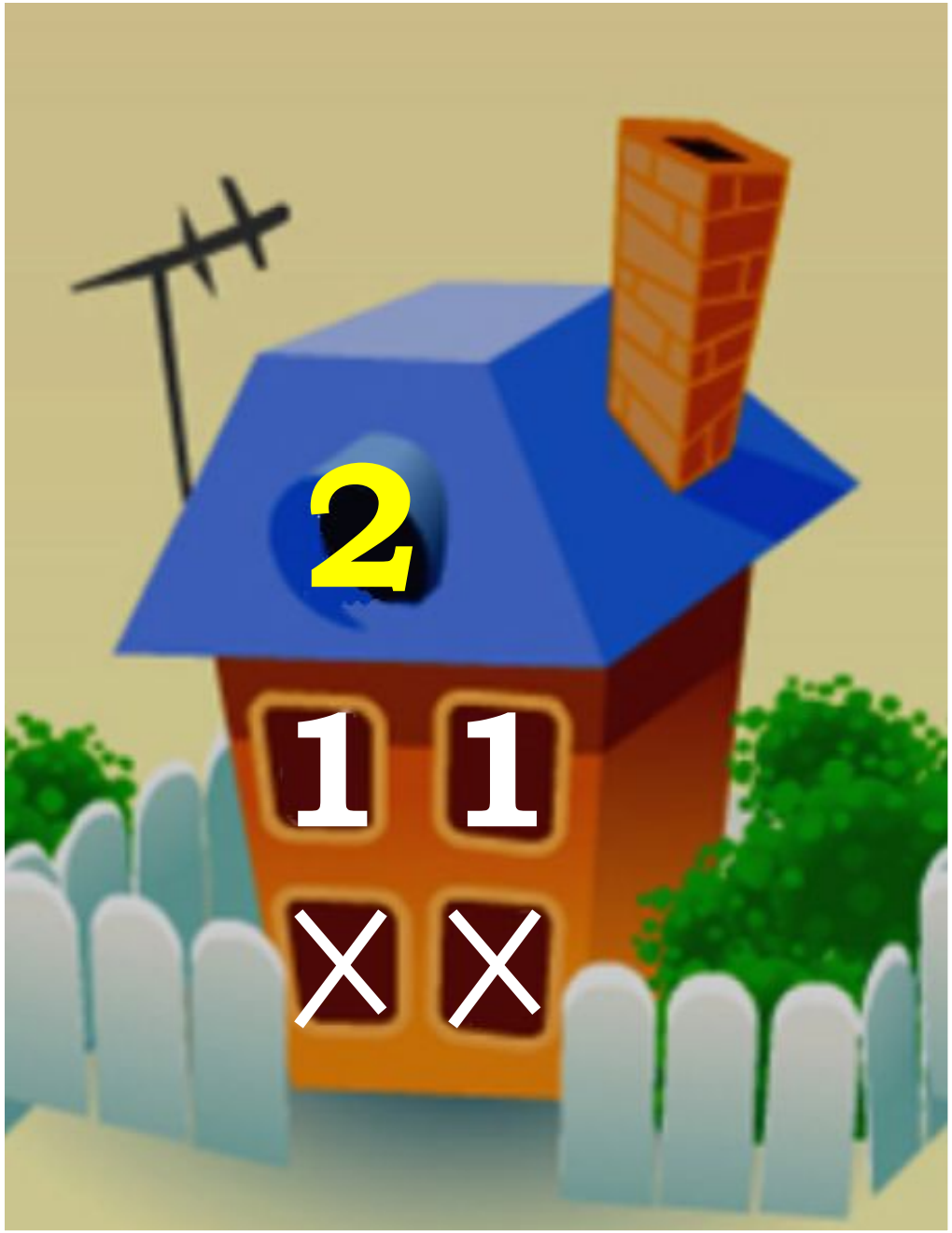

чисел

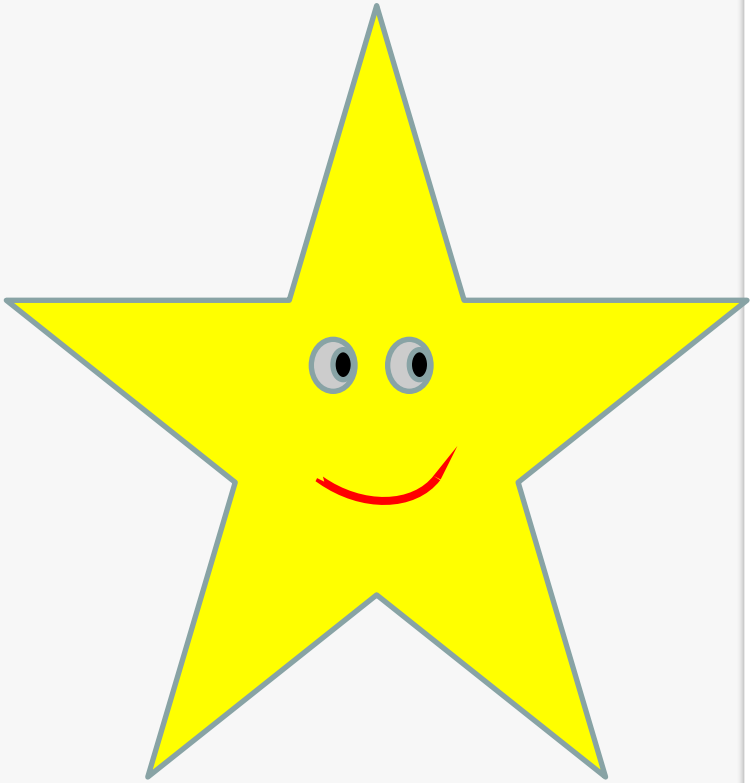

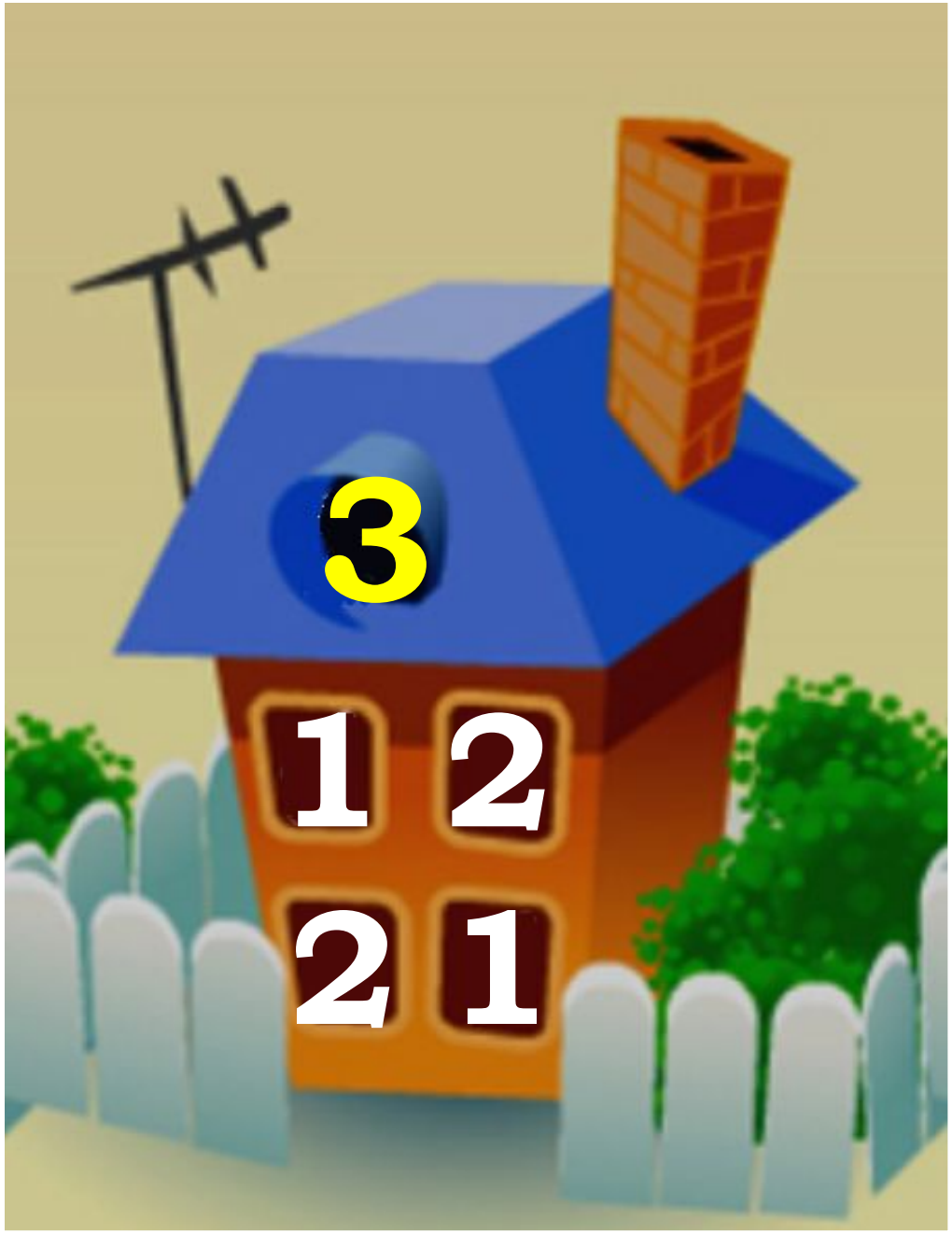

2
1 1
X X

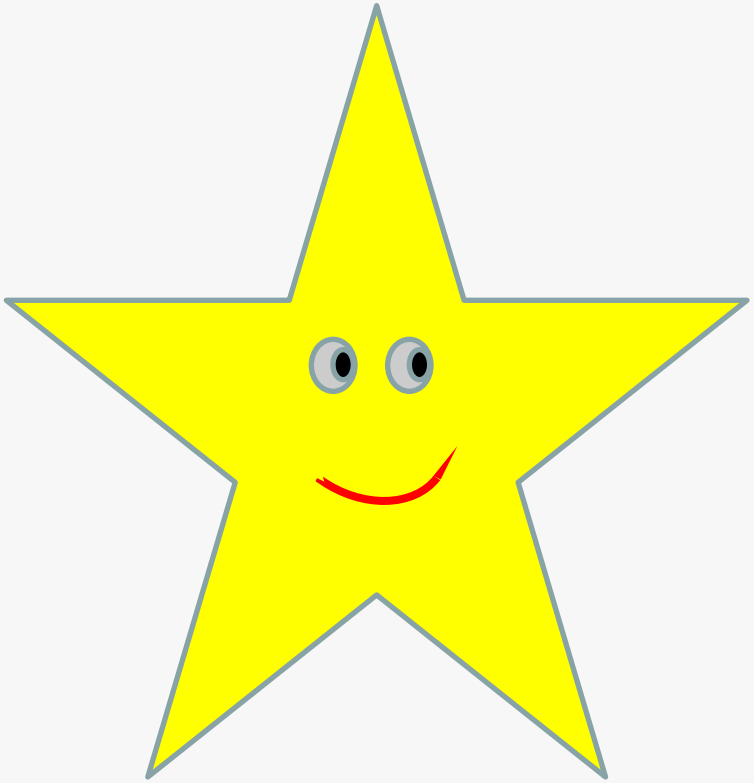

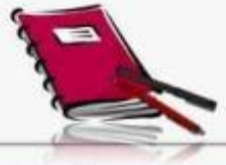

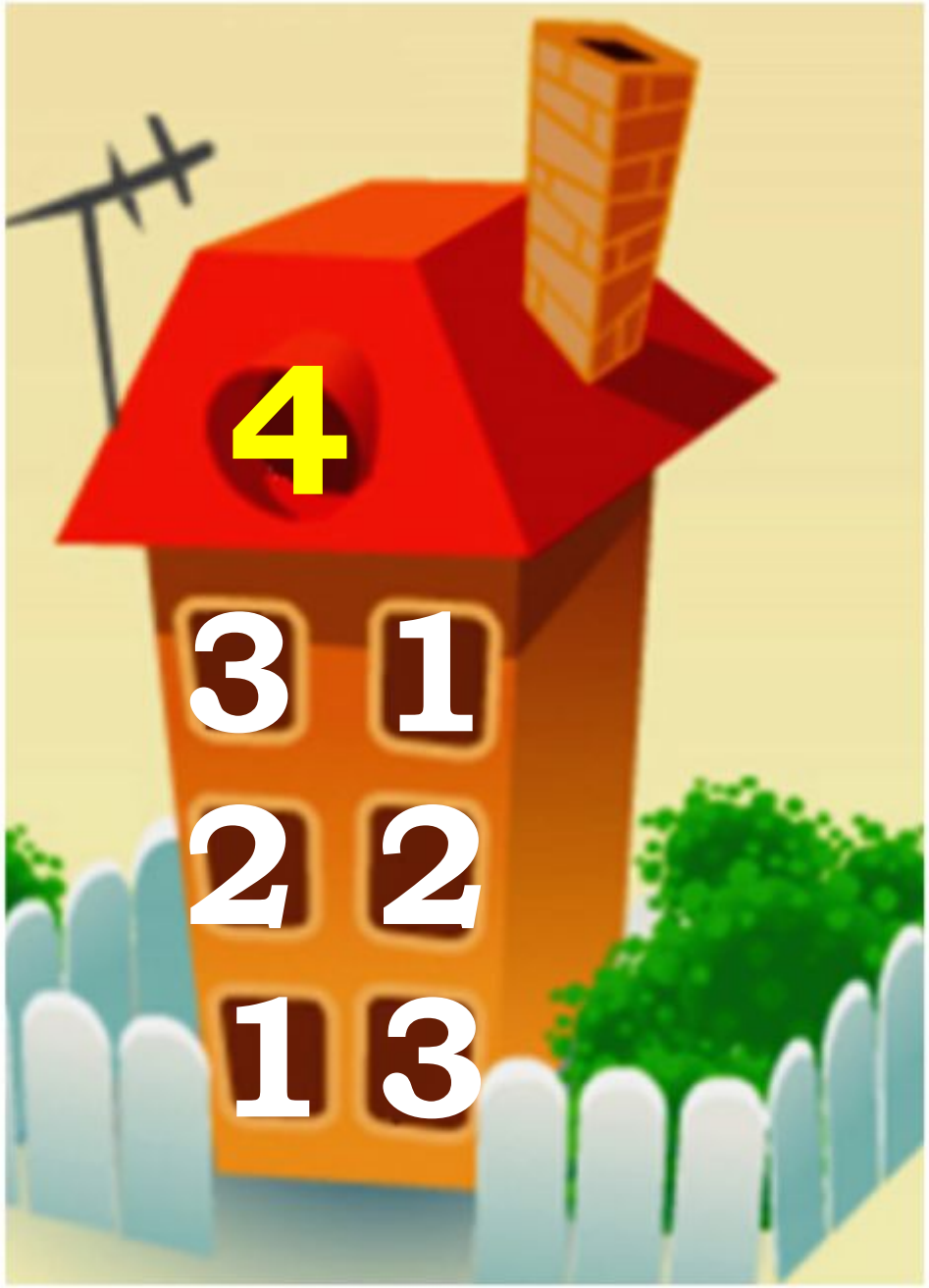

3
1 2
2 1

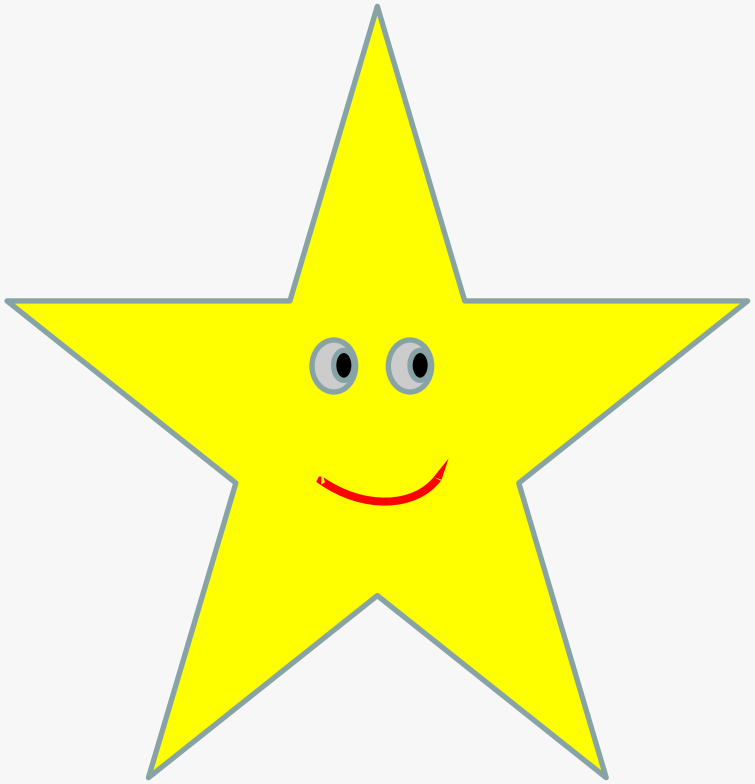

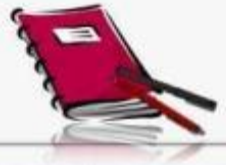

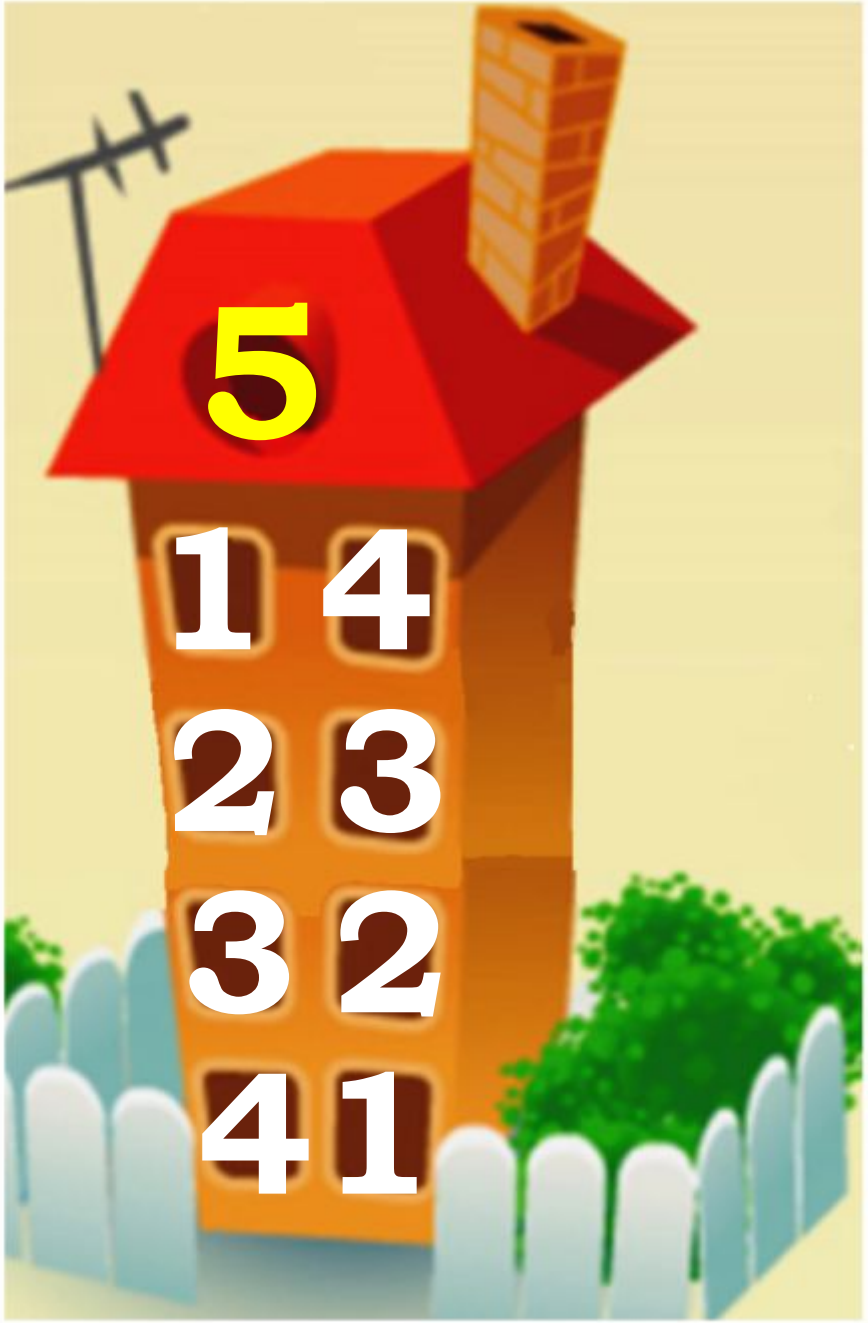

4
3 1
2 2
1 3

5
1 4
2 3
3 2
4 1

4 + 1 = 5

5 – 3 = 2

2 + 1 = 3

4 – 2 = 2

4 – 1 = 3

5 – 1 = 4

3 + 1 = 4

2 + 3 = 5

4 + 1 = 5

4 – 1 = 3

4 – 2 = 2

2 + 1 = 3

2 + 3 = 5

5 - 1 = 4

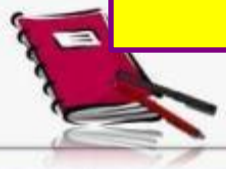

Сравнение предмет

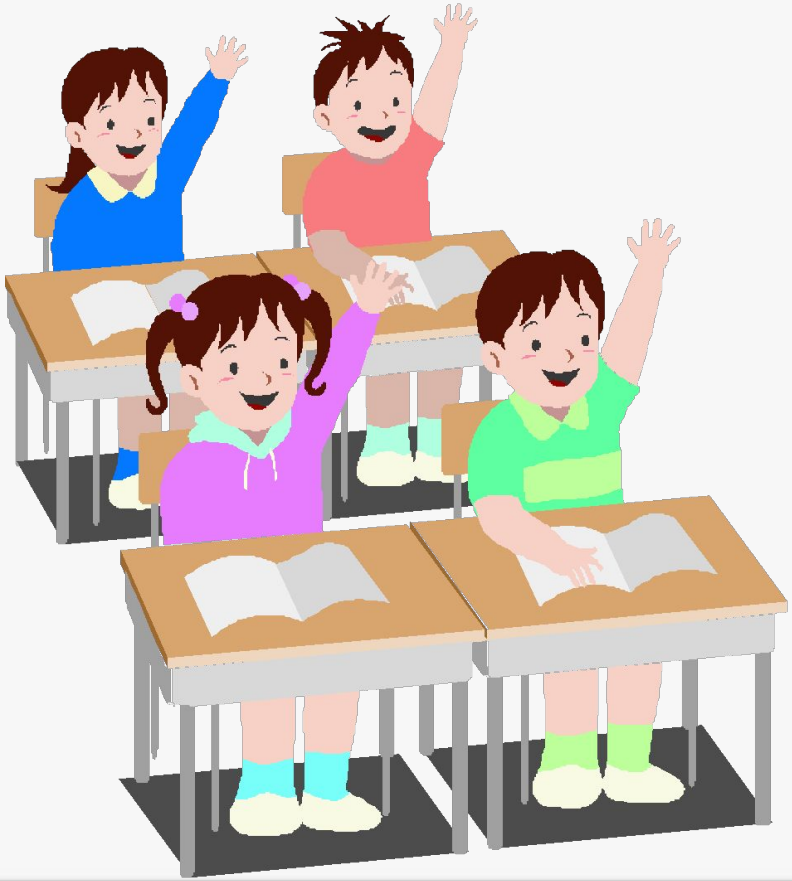

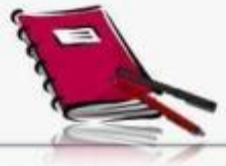

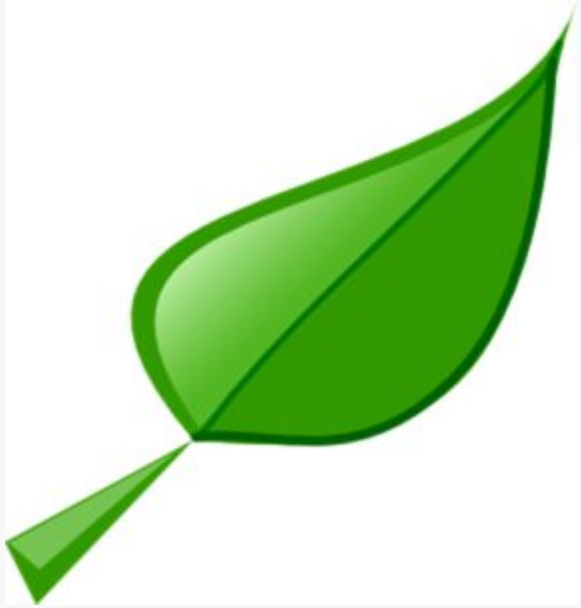

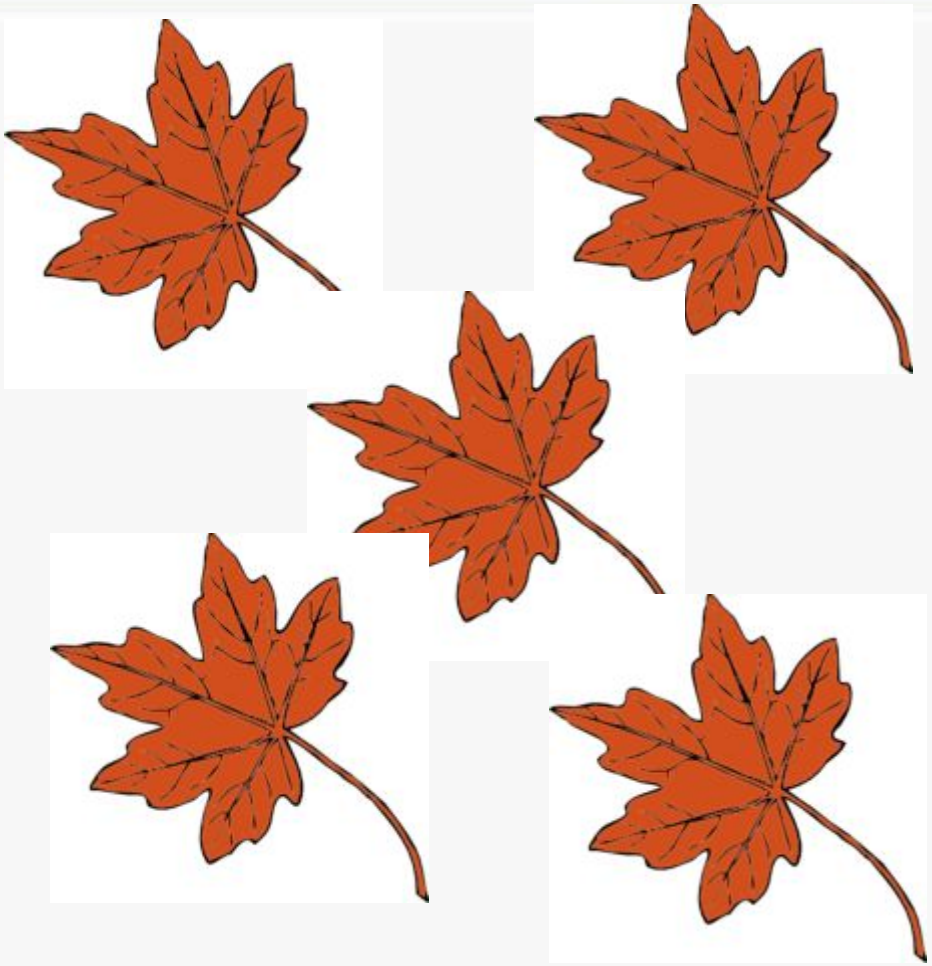

$1 < 5$

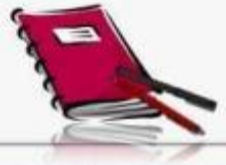

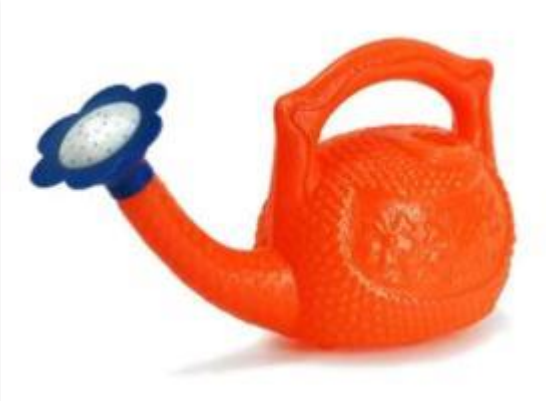

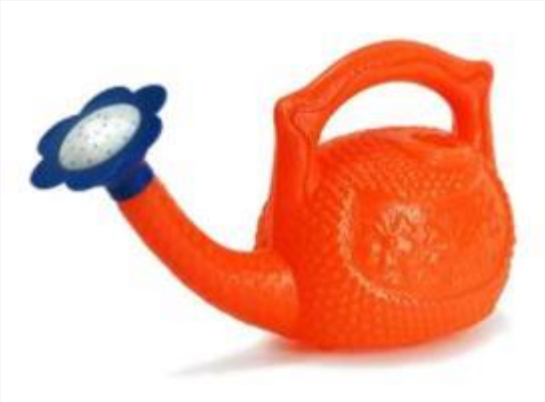

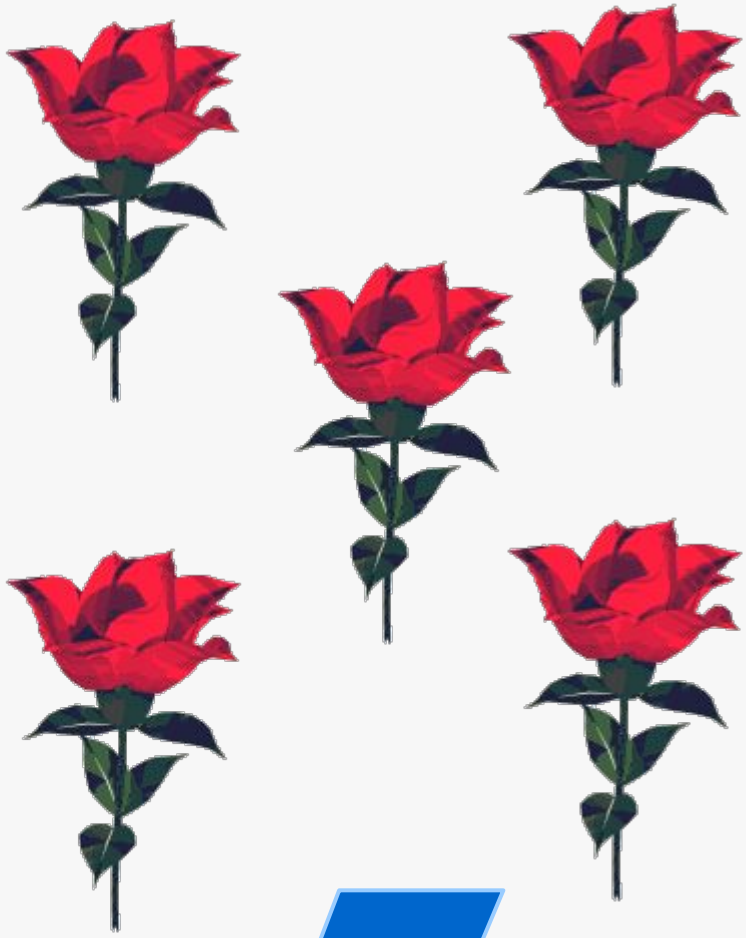

$$2 < 5$$

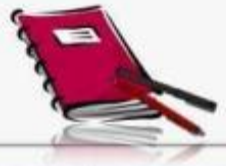

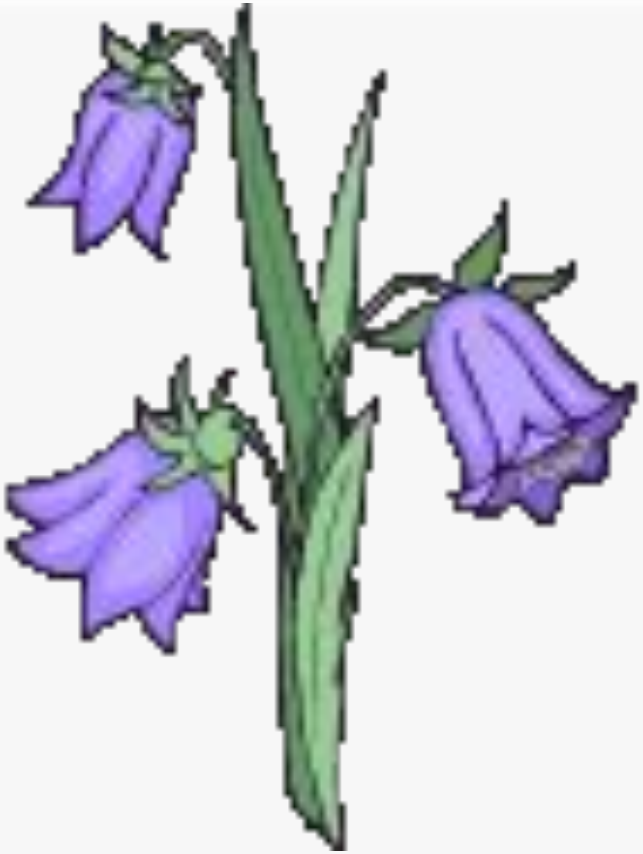

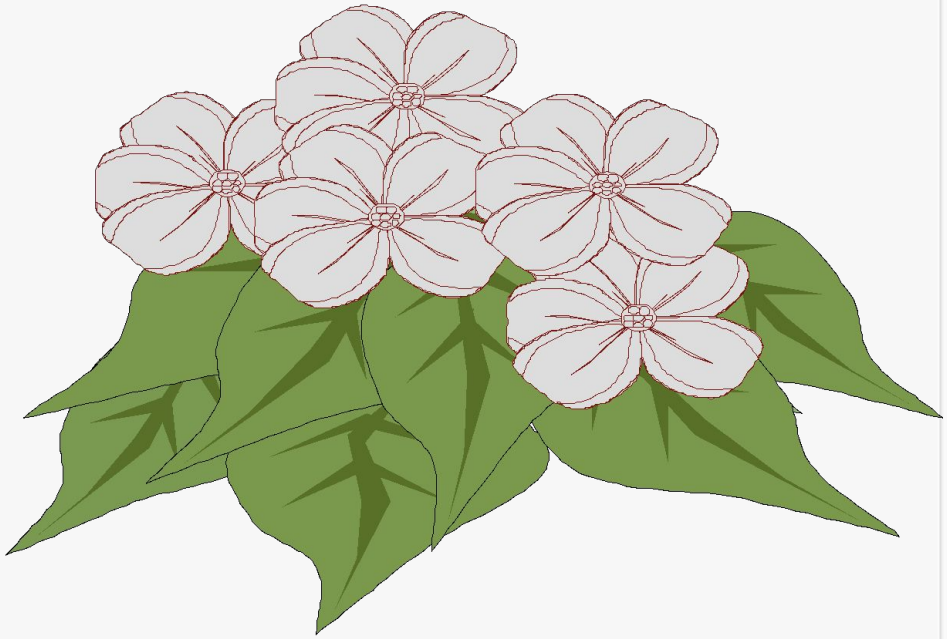

$$3 < 5$$

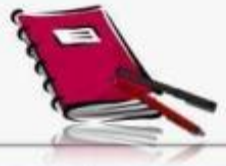

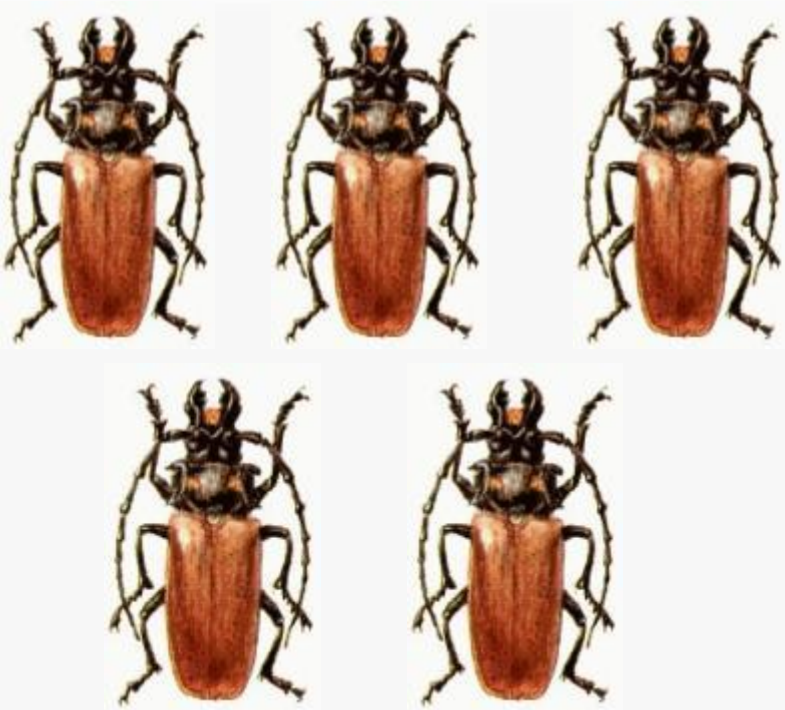

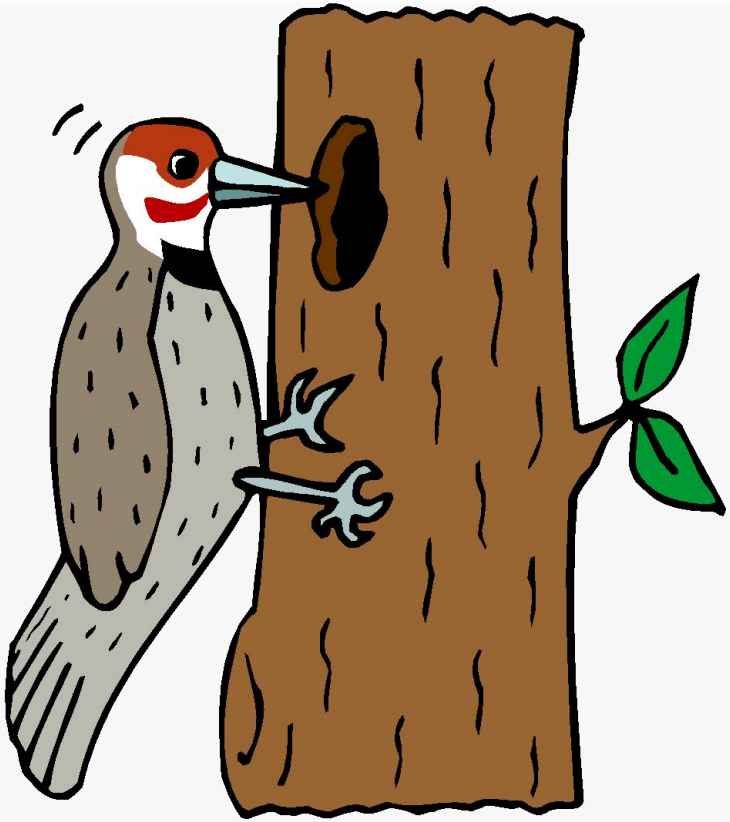

5 > 1

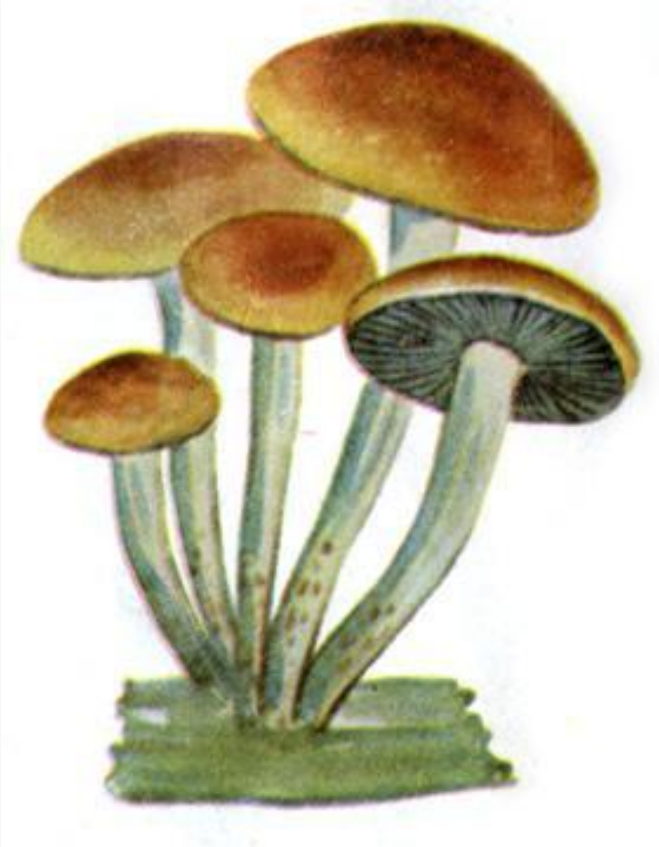

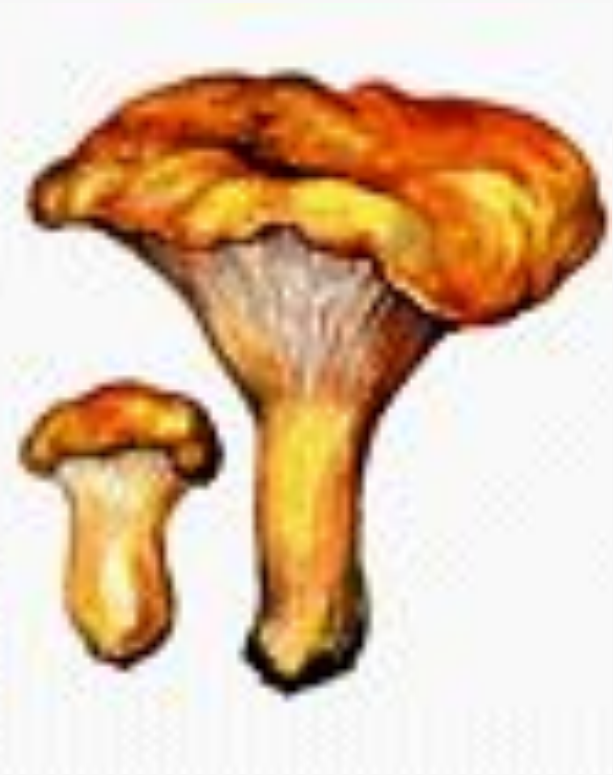

5 > 2

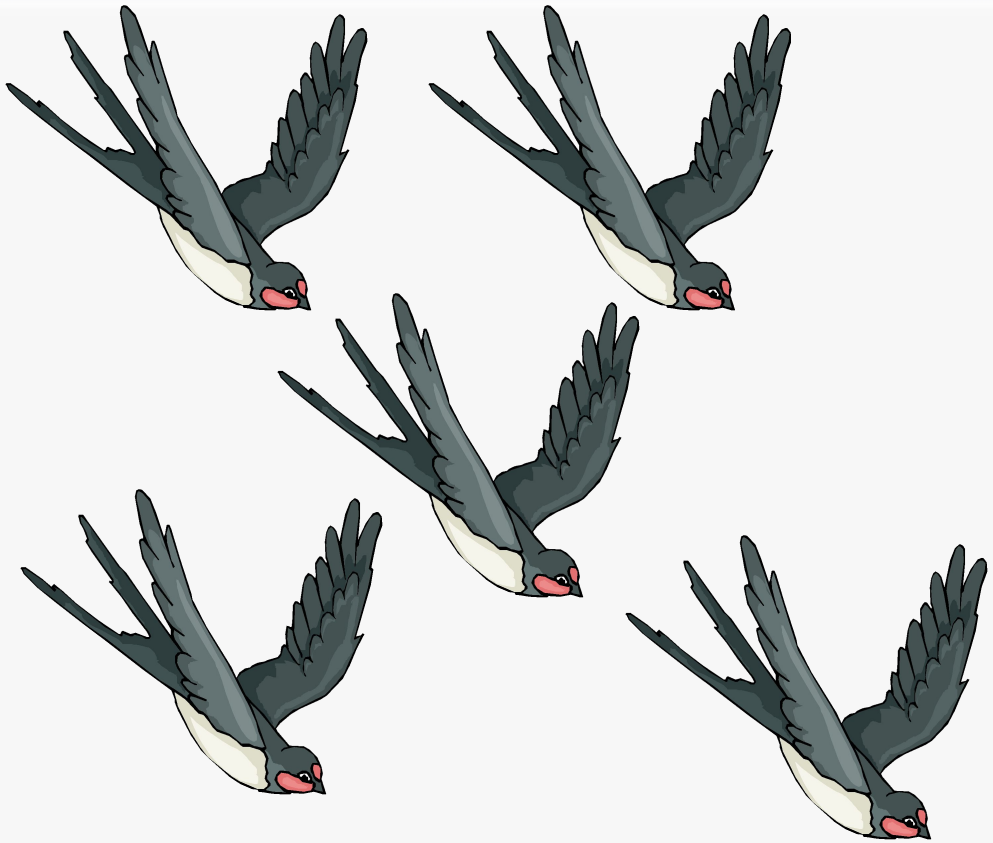

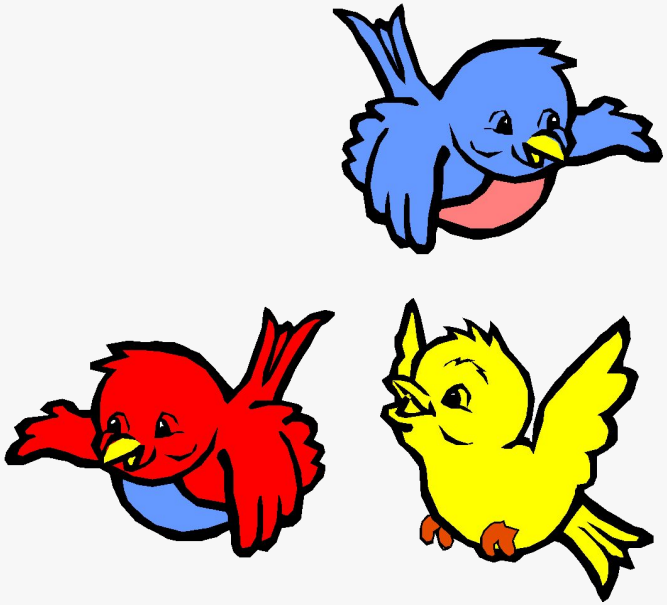

5 > 3

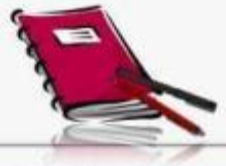

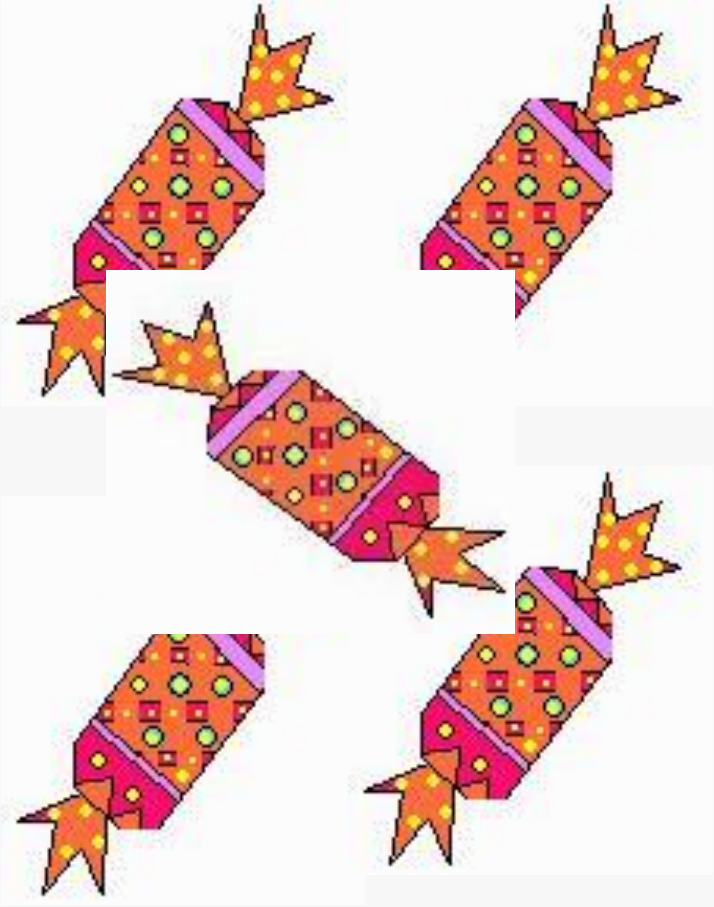

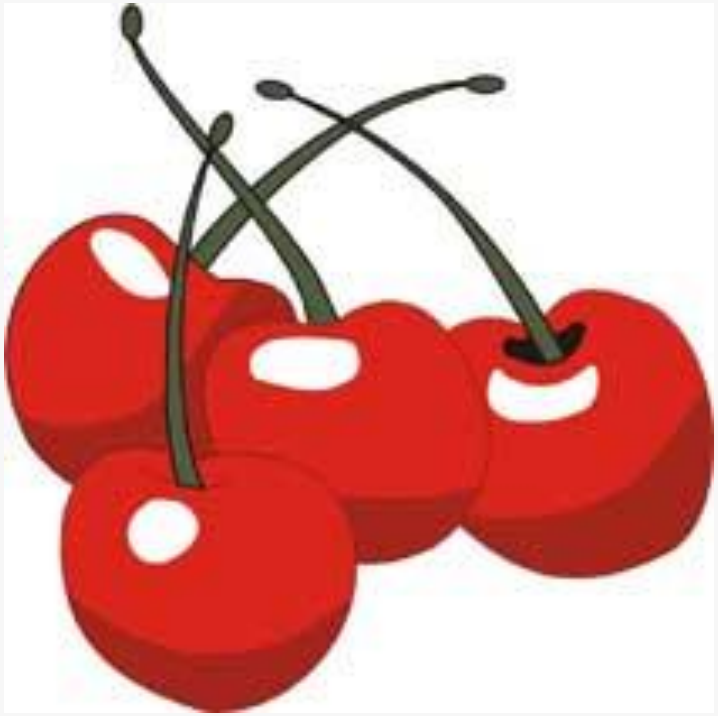

5 > 4

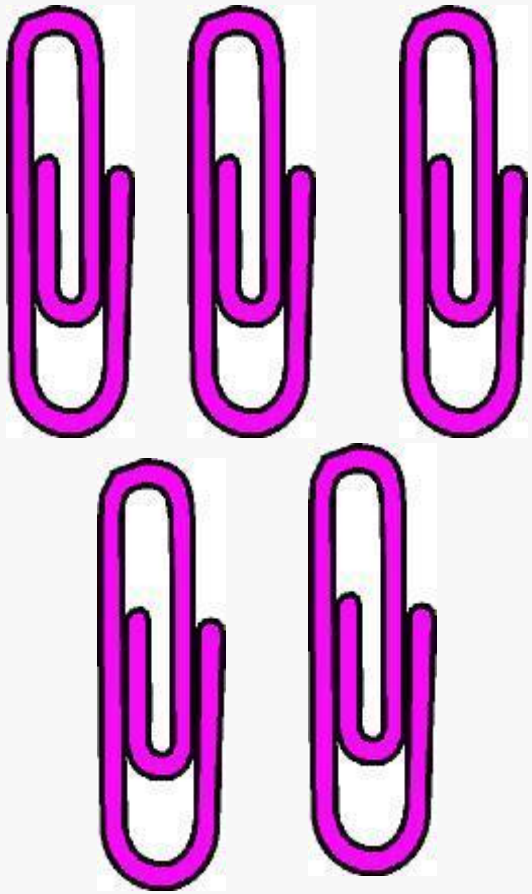

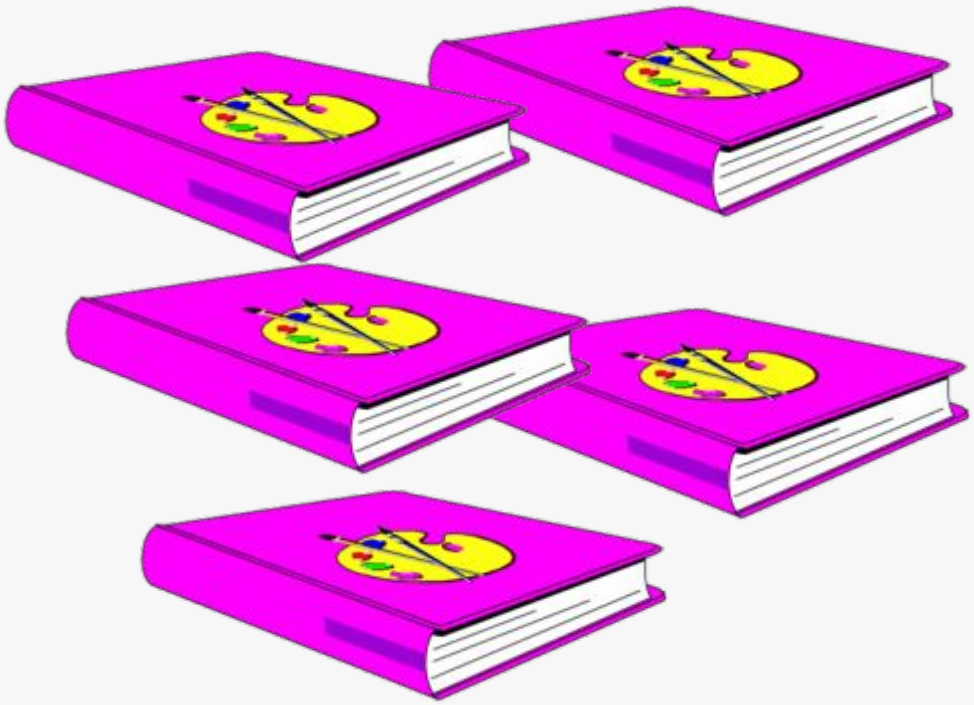

5 = 5

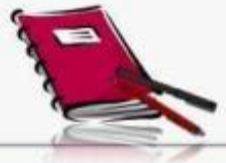

Арифметические действия

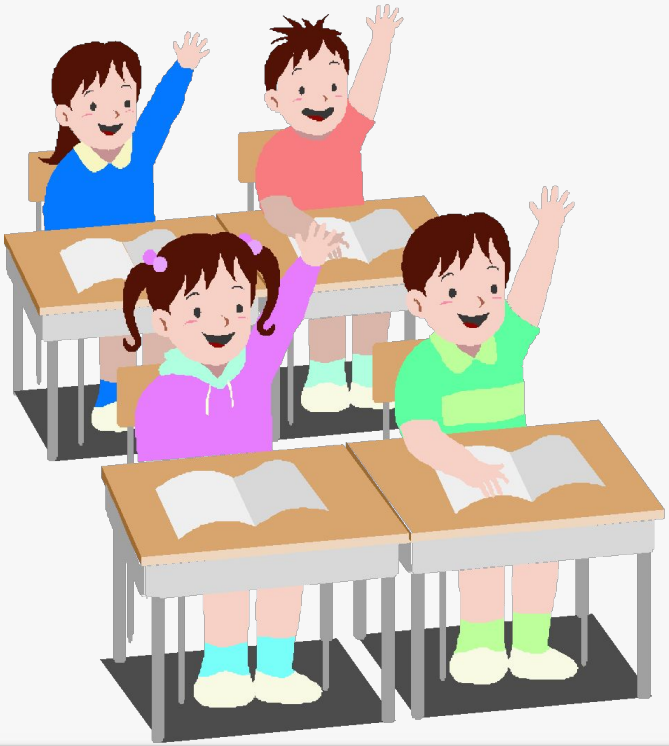

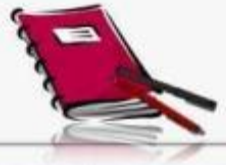

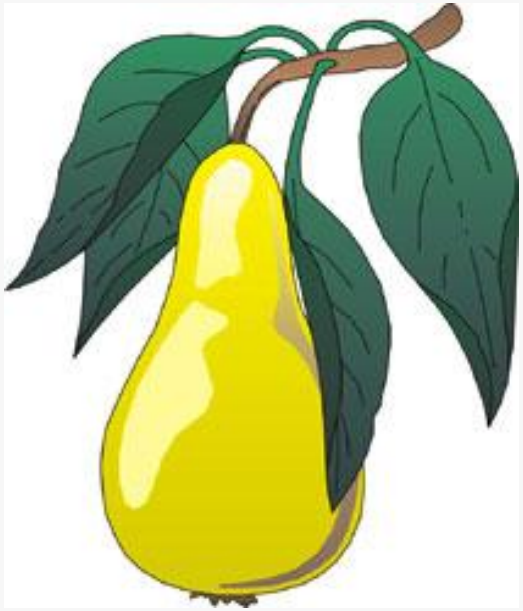

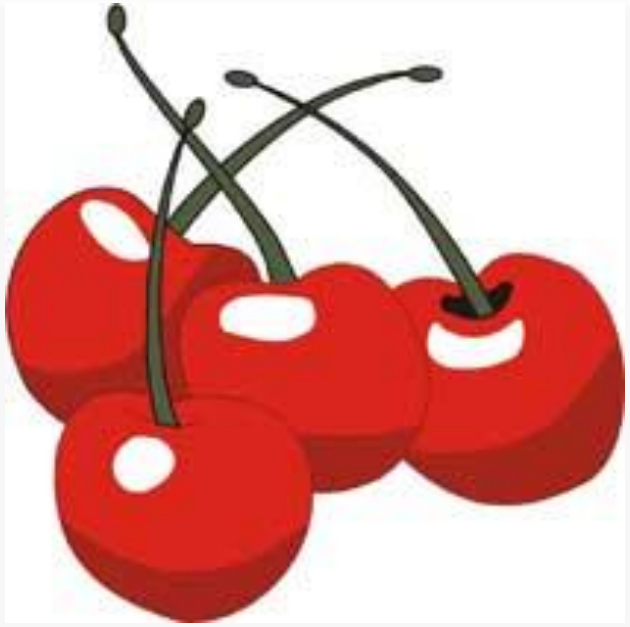

1 + 4 = 5

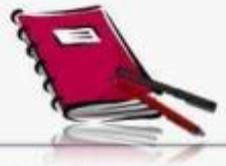

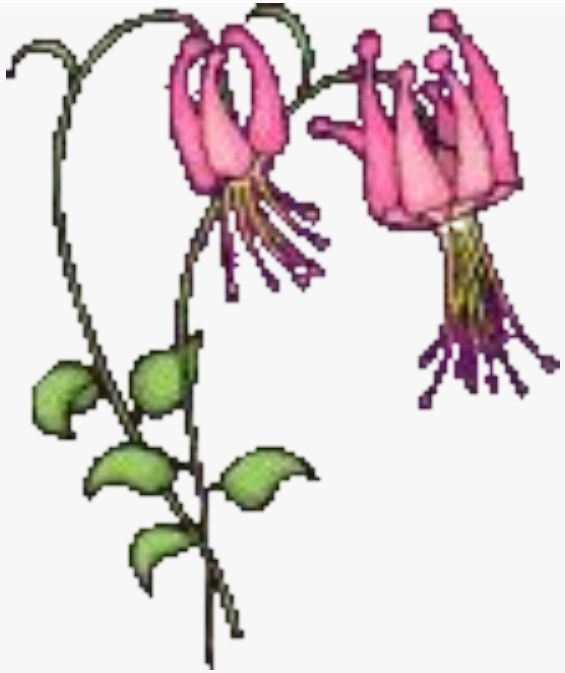

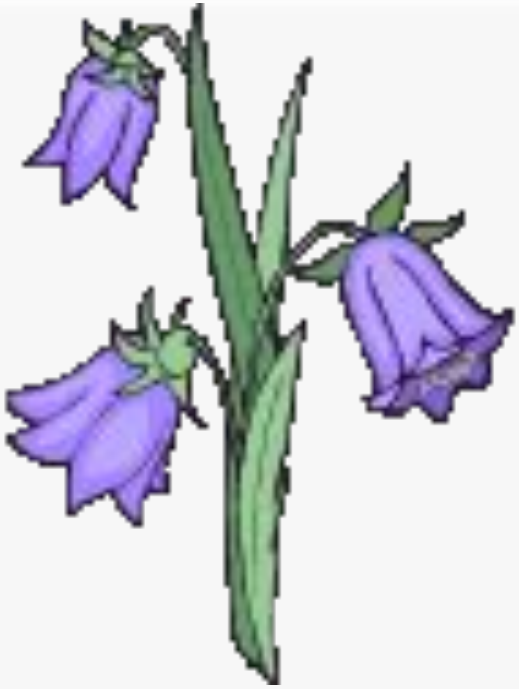

$$2 + 3 = 5$$

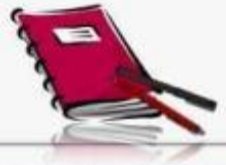

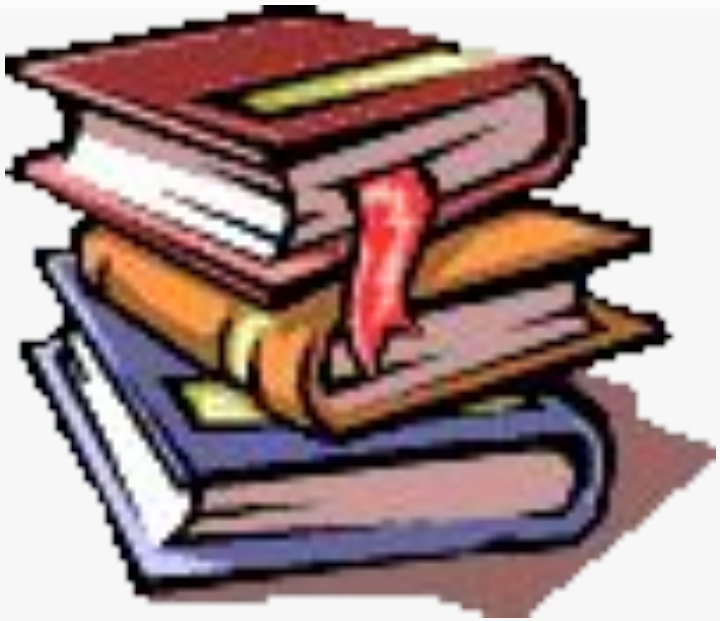

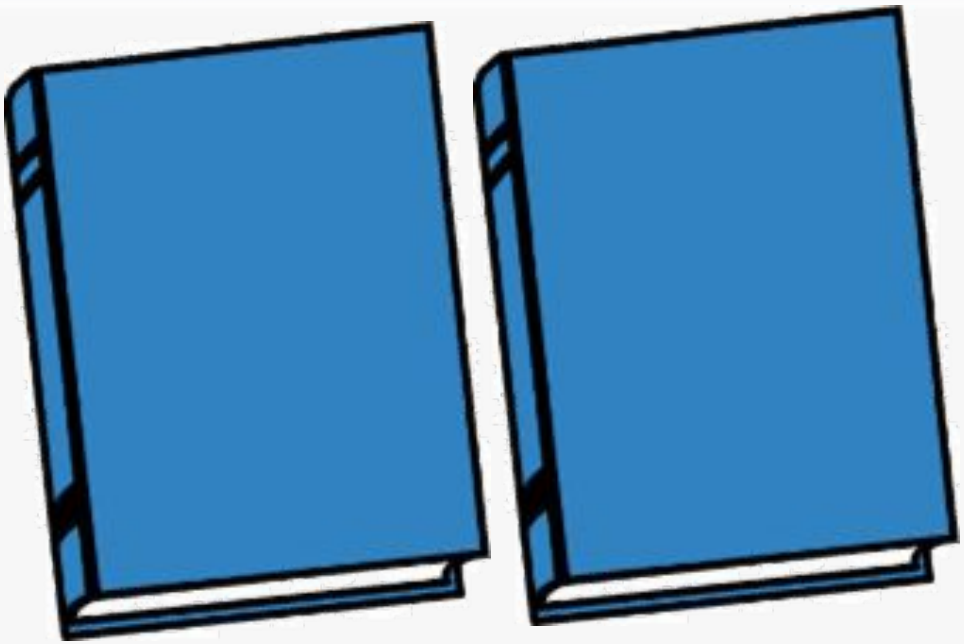

$$3 + 2 = 5$$

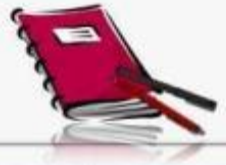

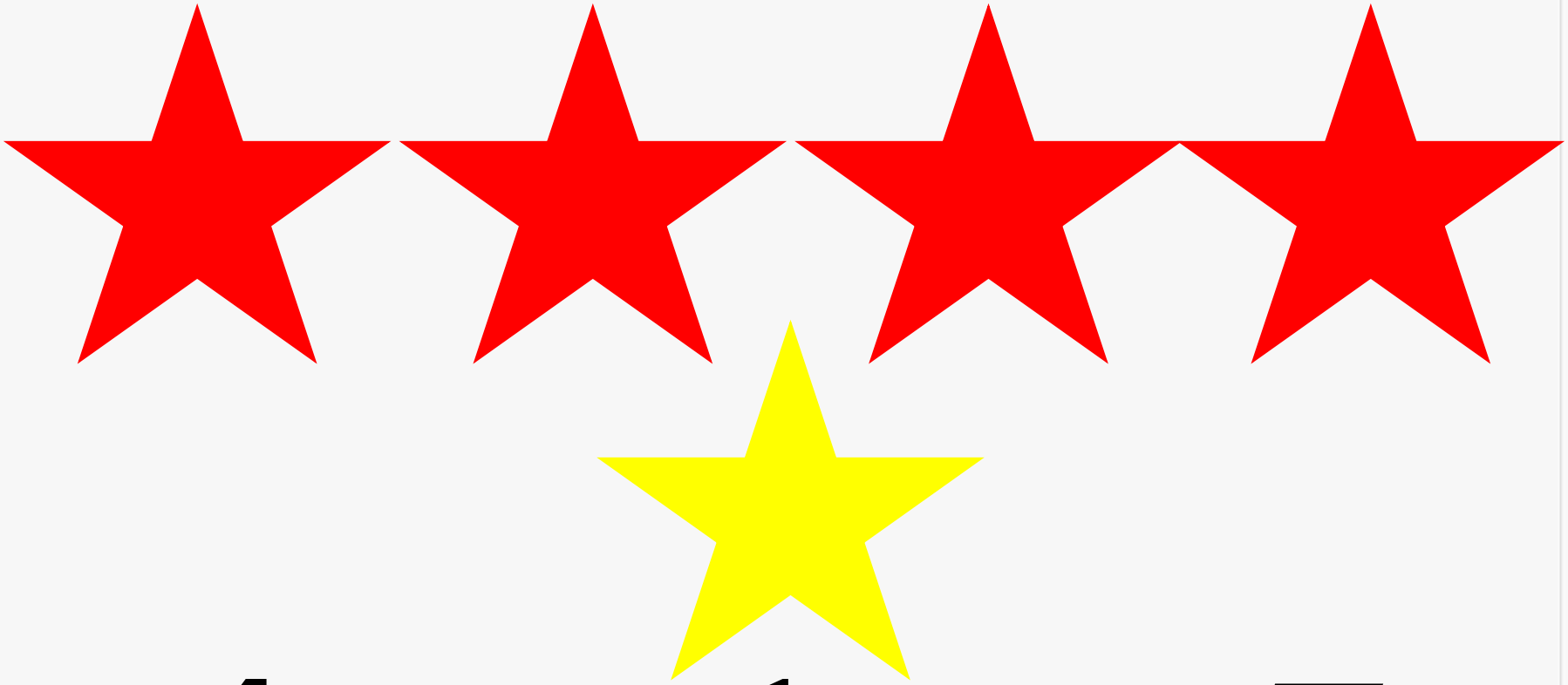

$$4 + 1 = 5$$

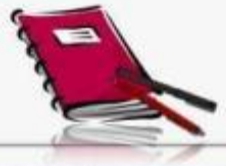

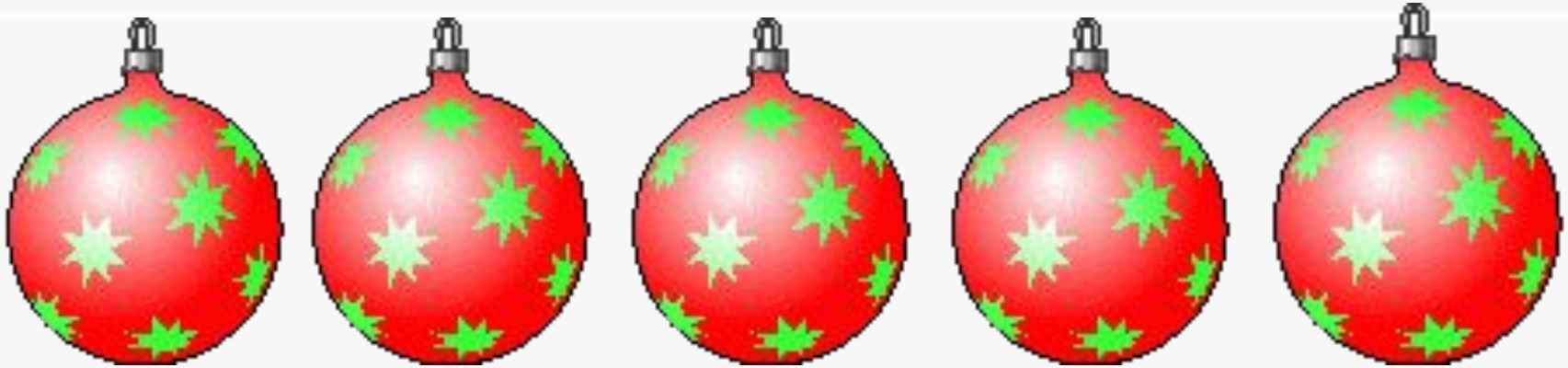

5 – 1 = 4

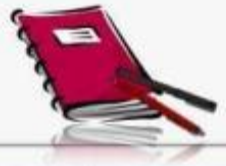

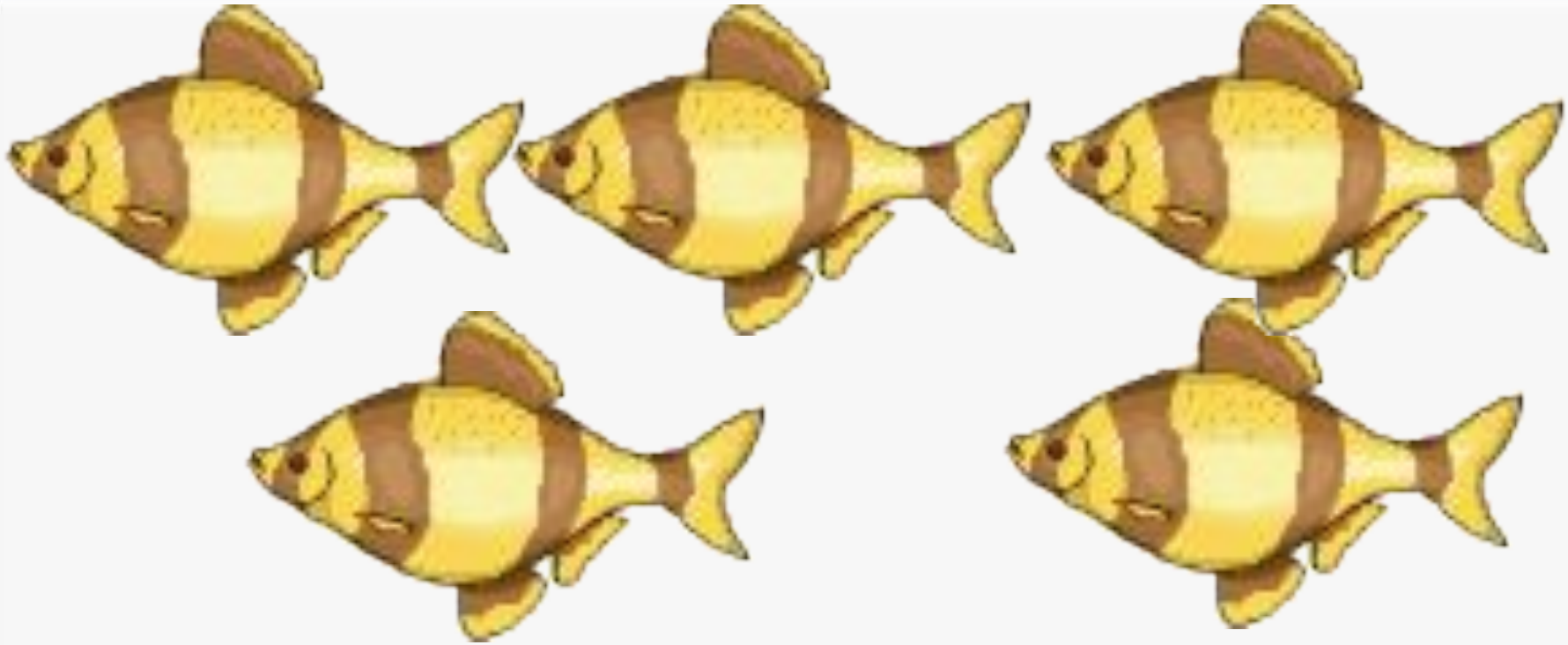

$$5 - 2 = 3$$

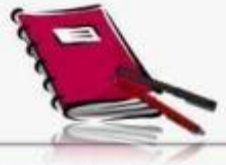

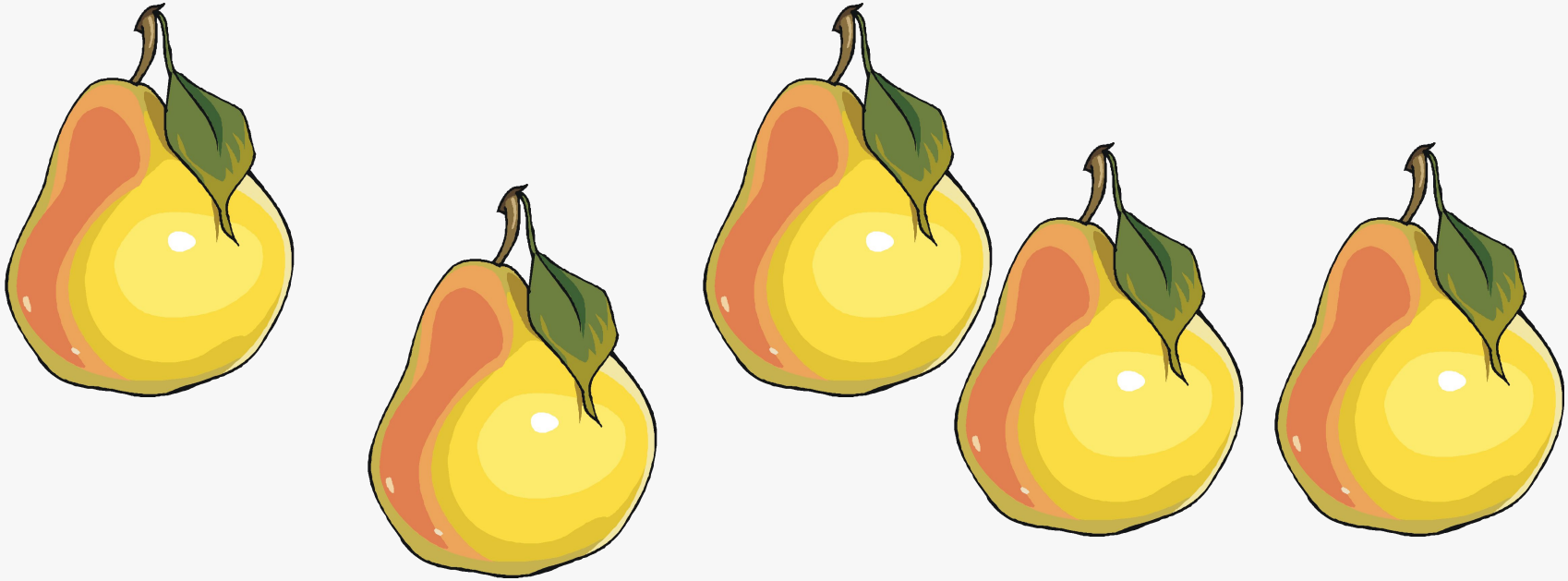

$$5 - 3 = 2$$

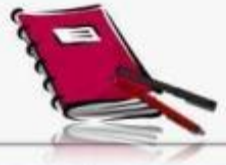

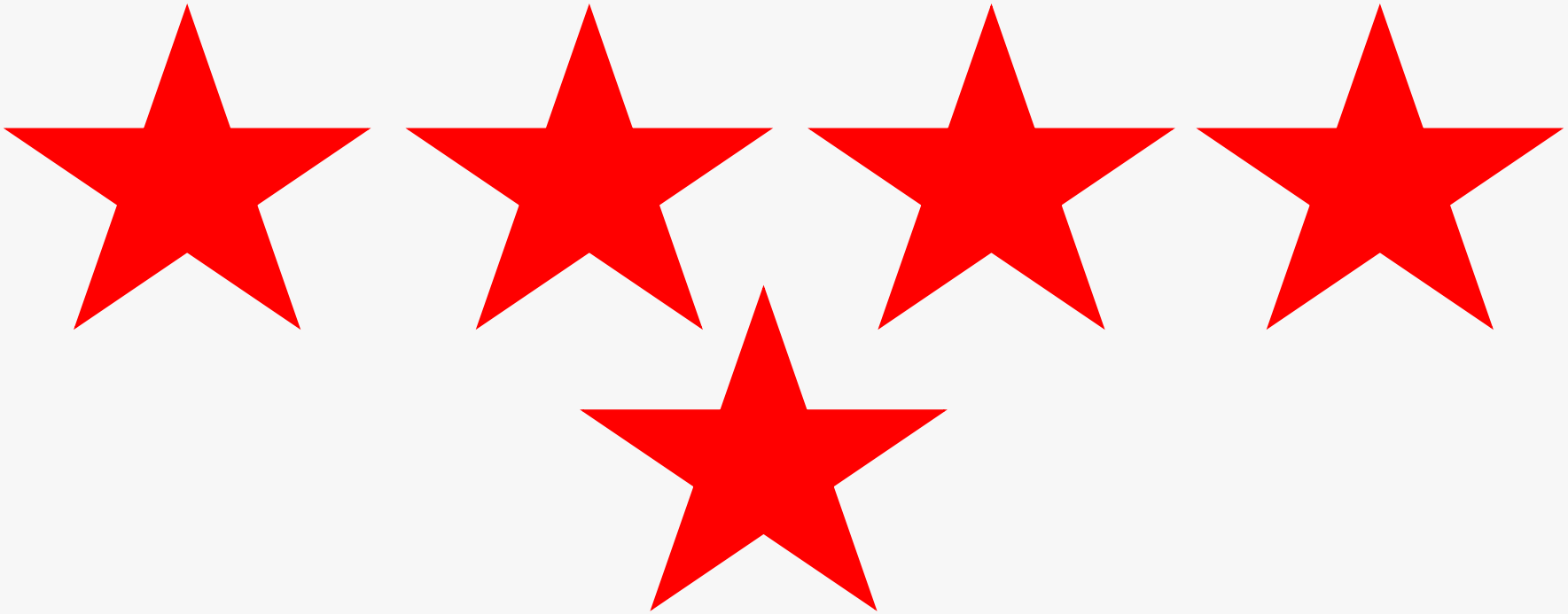

5 – 4 = 1

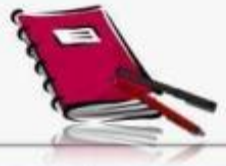

Проверочная работа 1

Вариант 1

1

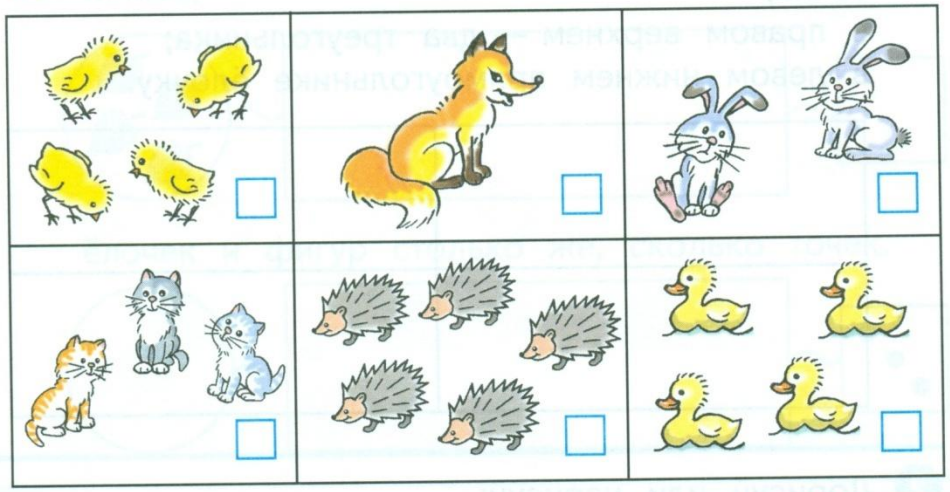

Сколько? Запиши цифрой.

2

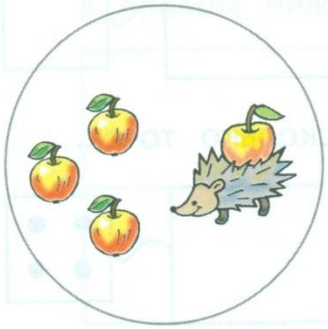

Соедини линией картинку с соответствующим ей равенством.

3 – 1 = 2

3 + 1 = 4

2 – 1 = 1

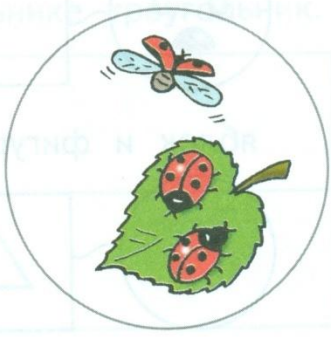

Проверочная работа 1

Вариант 2

1

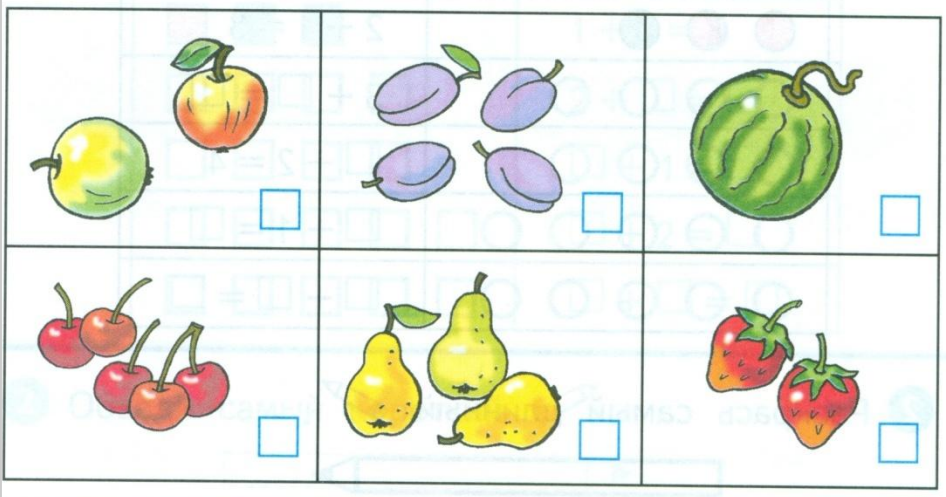

Сколько? Запиши цифрой.

2

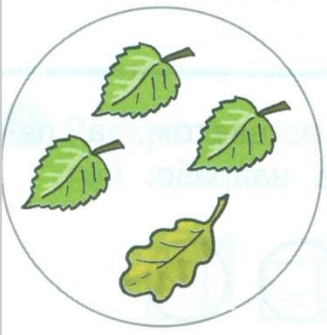

Соедини линией картинку с соответствующим ей равенством.

2 – 1 = 1

3 + 1 = 4

3 – 1 = 2

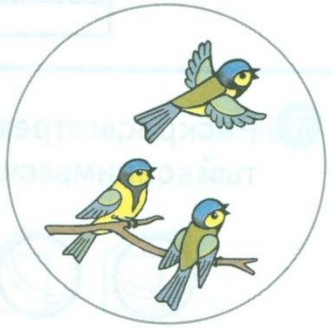

Для каждого рисунка найди свою схему и запись.

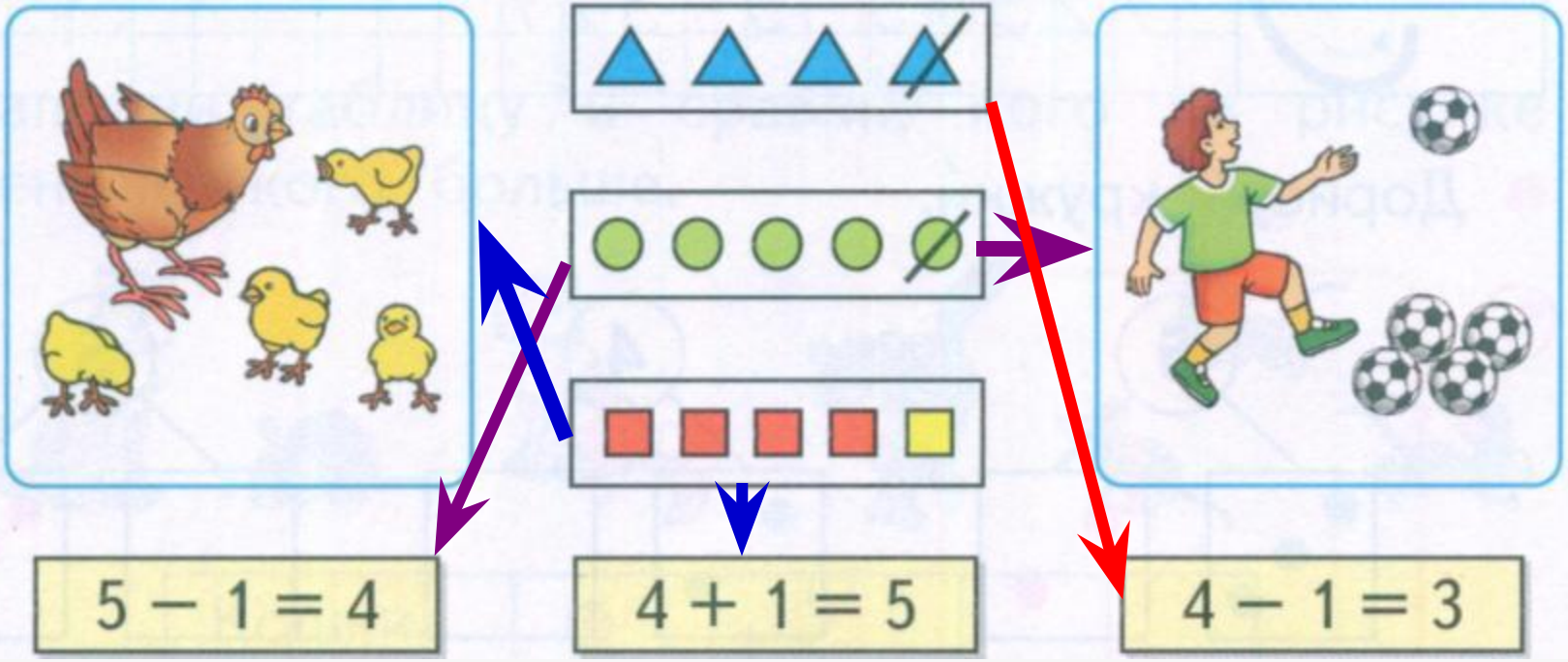

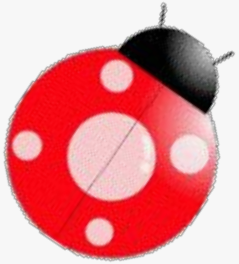
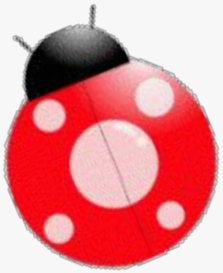
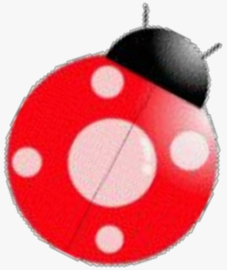
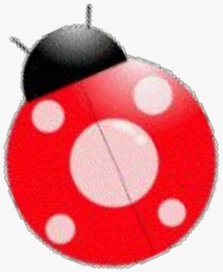
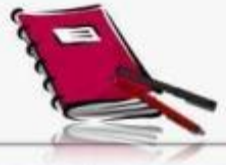