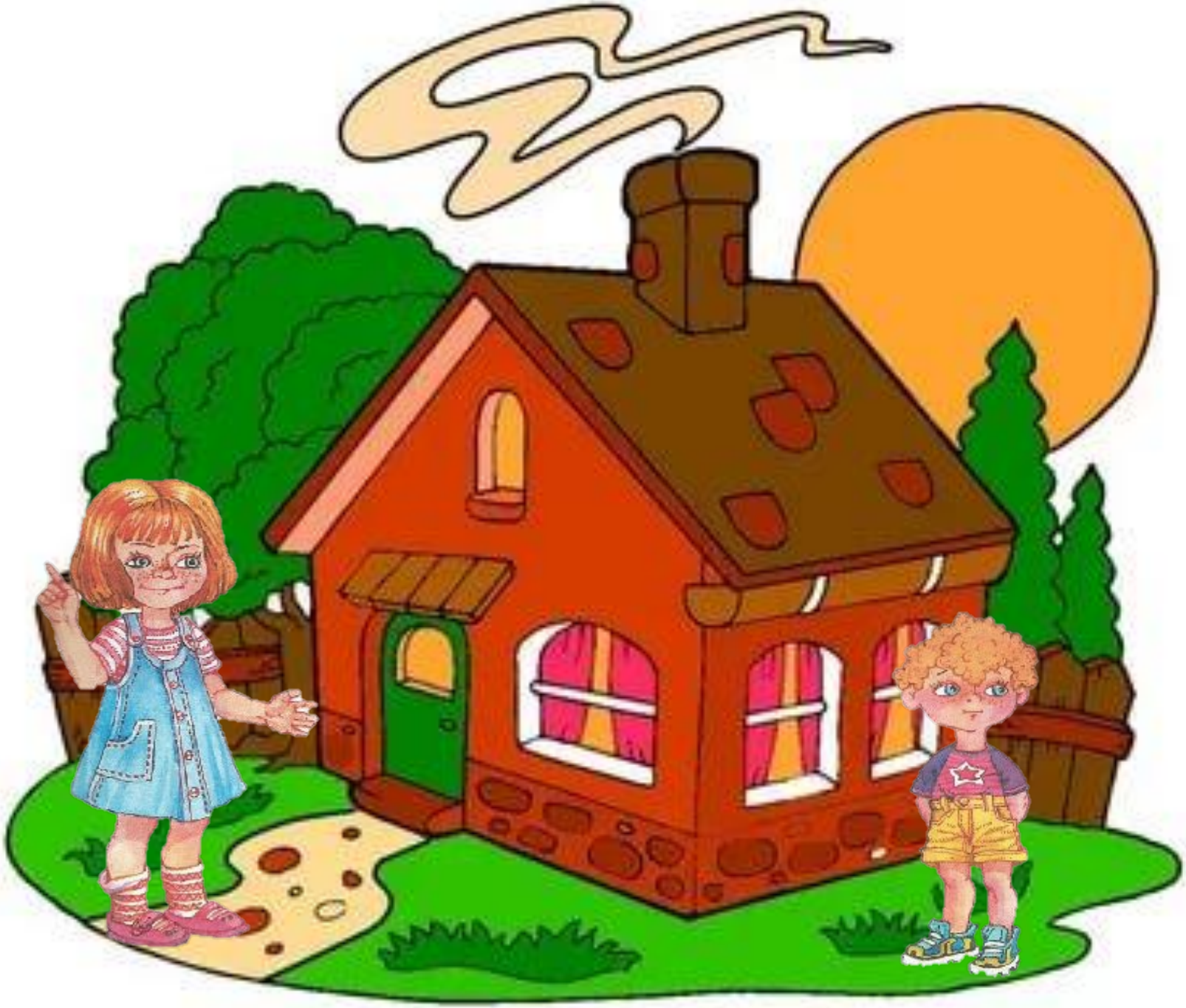

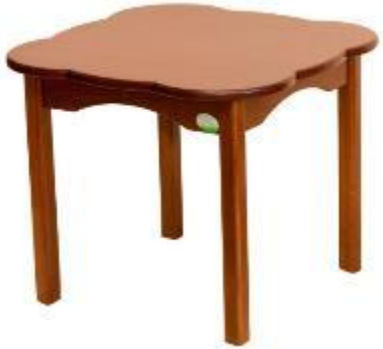
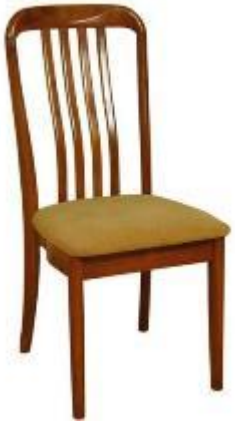
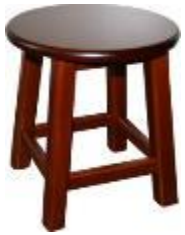
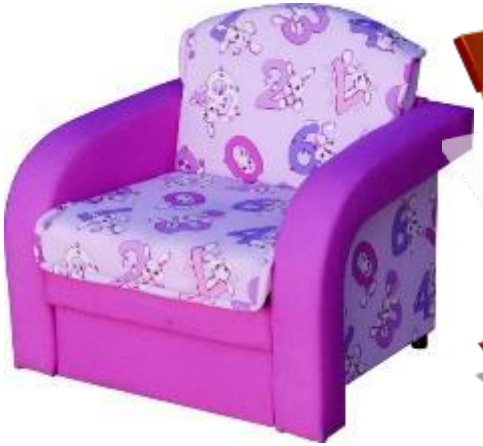
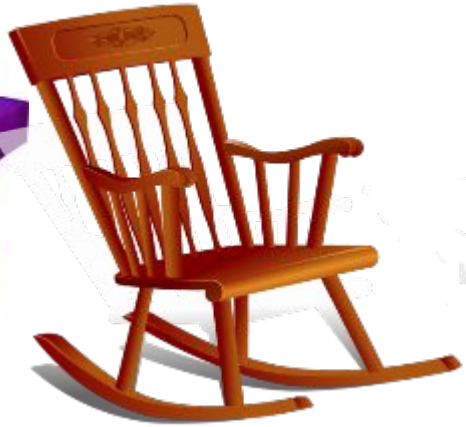
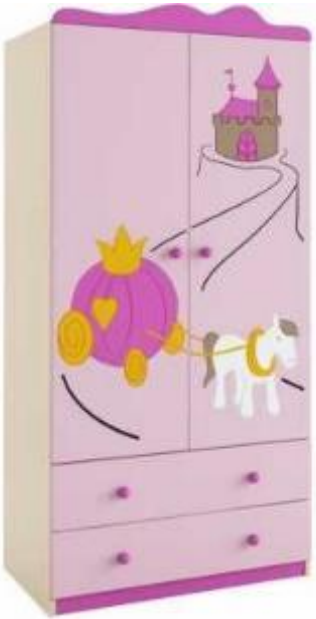
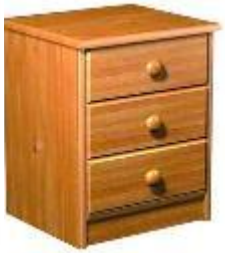
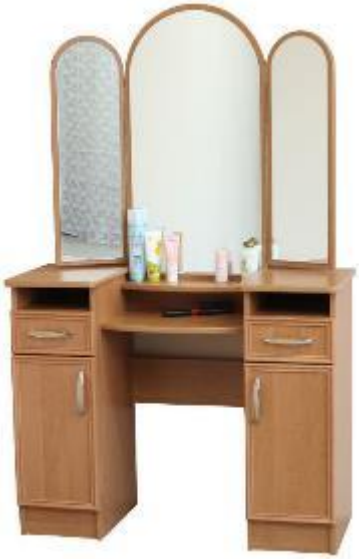
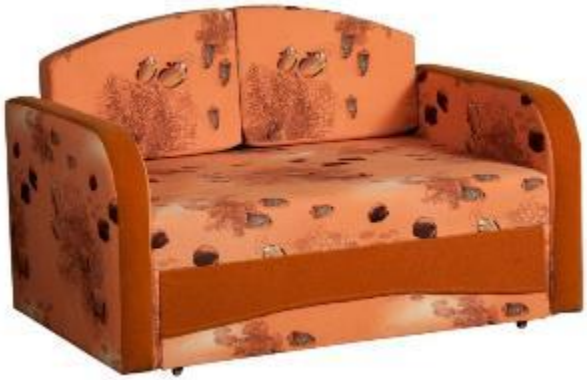
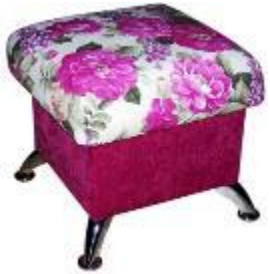

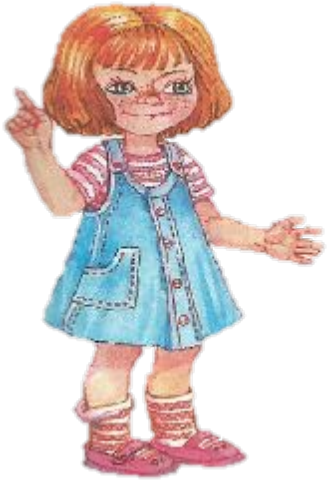

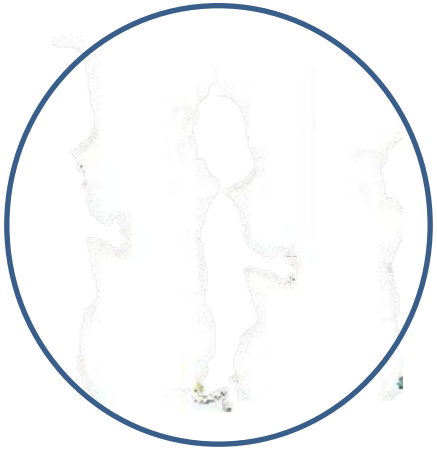

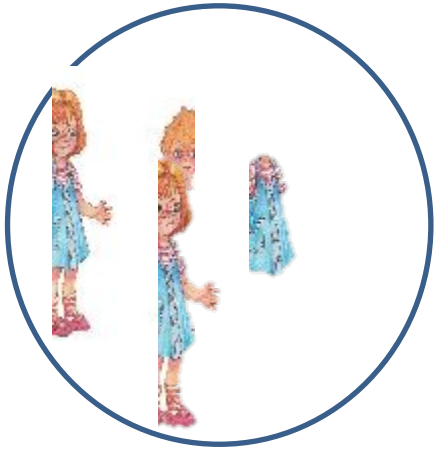

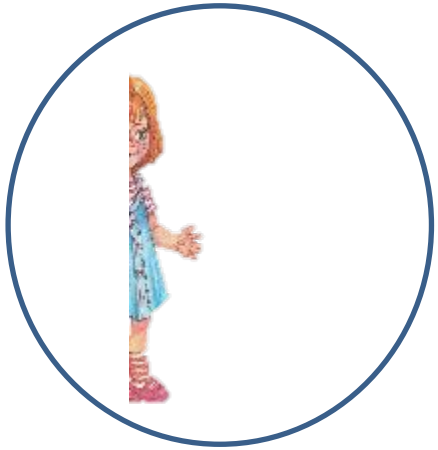

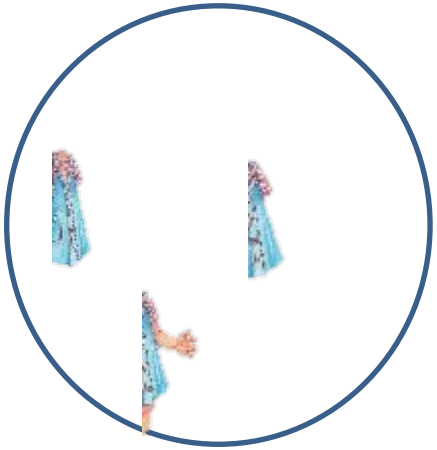

1 2 3

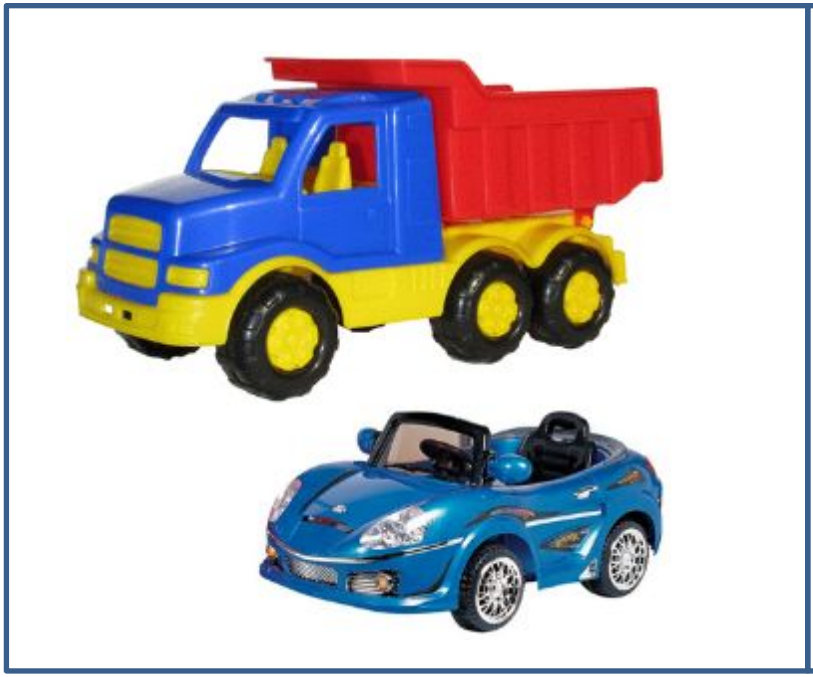

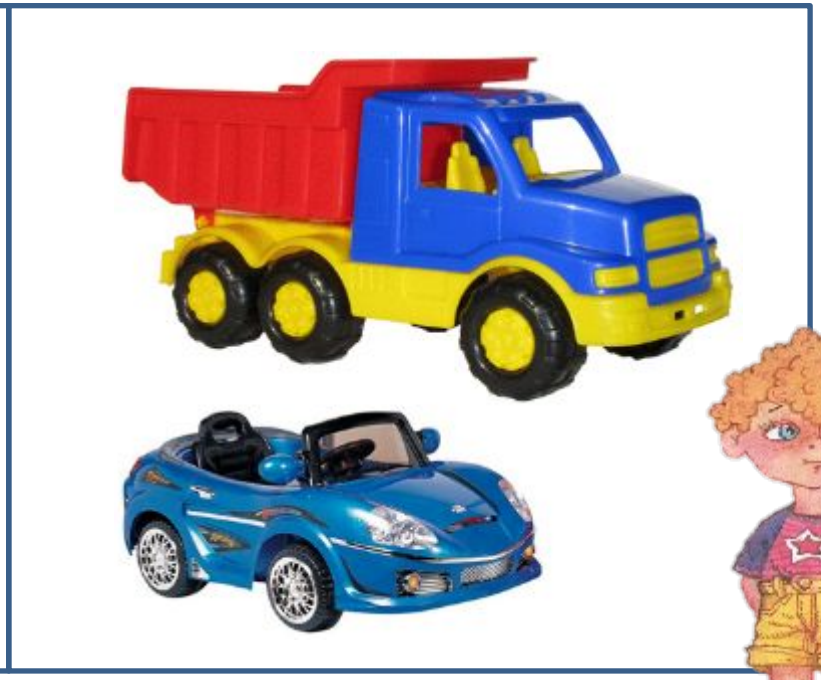

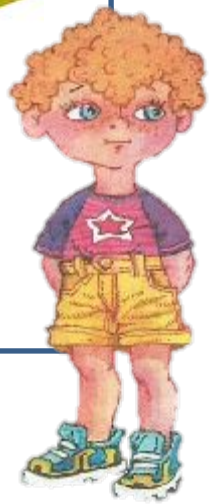

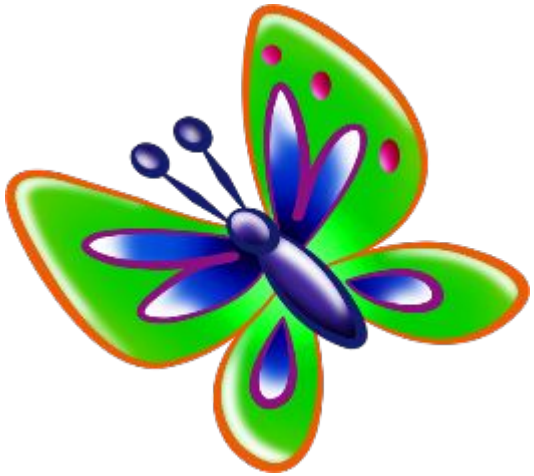

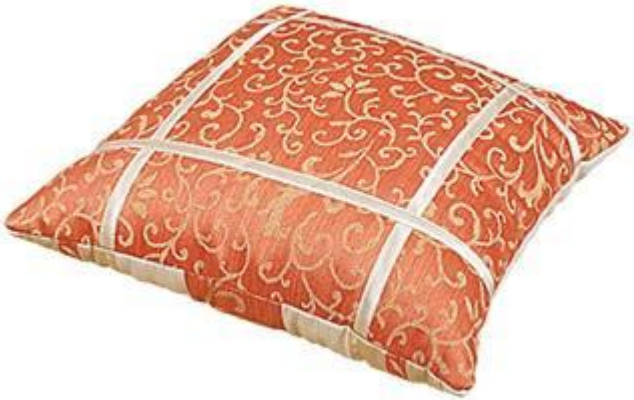

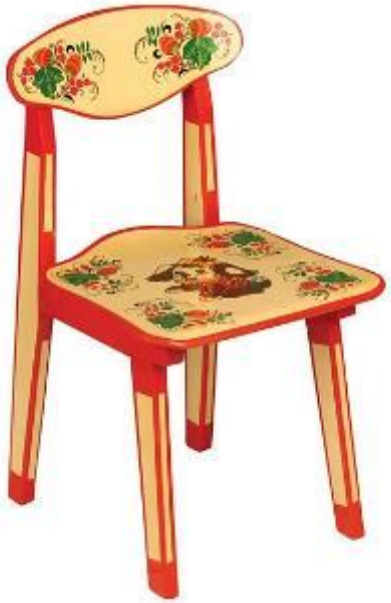

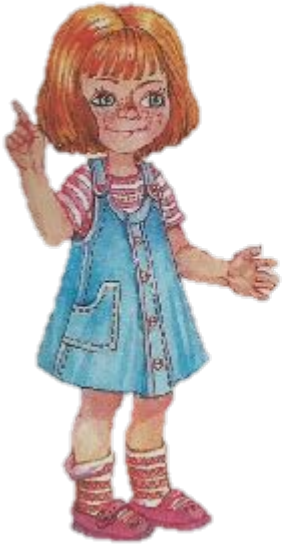

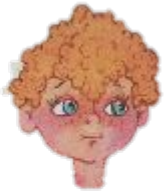

1

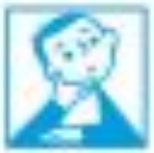

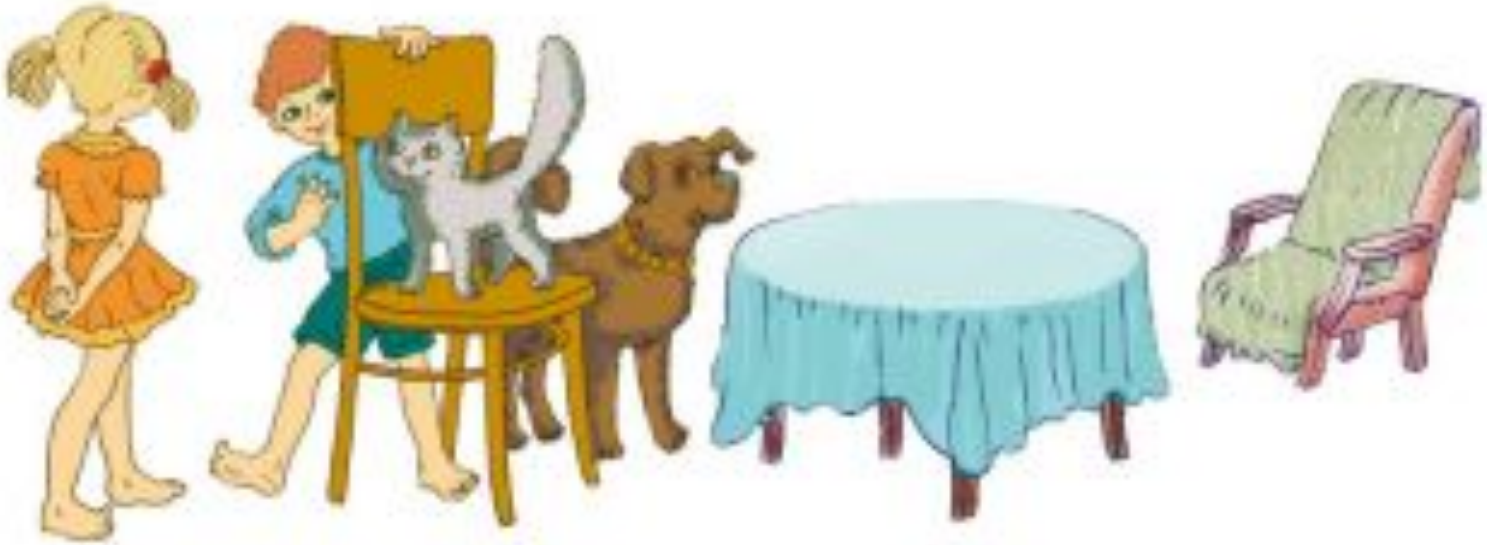

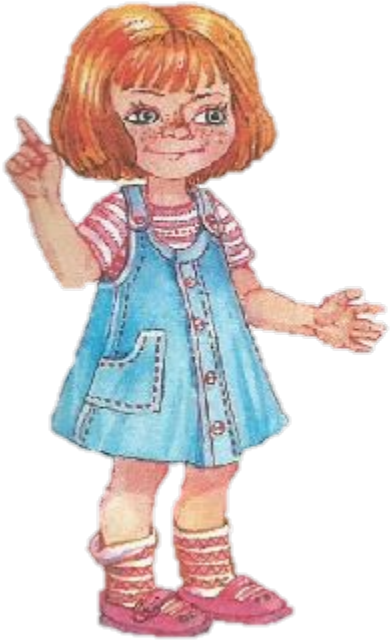

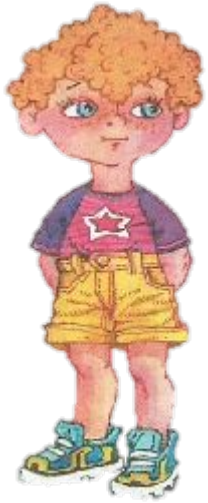

2

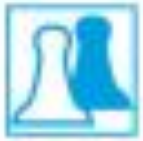

Посмотри, как выглядит цифра, с помощью которой записывают число ЧЕТЫРЕ. Найди среди знаков цифру 4. Сколько раз тебе встретилась цифра 4?

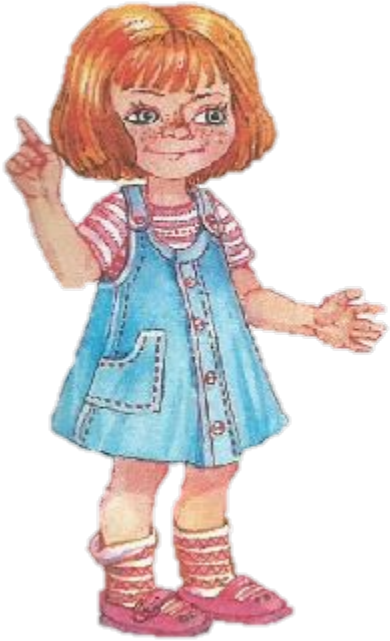

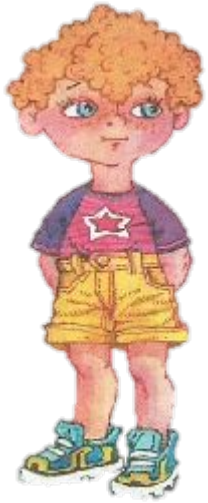

3

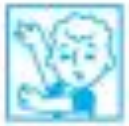

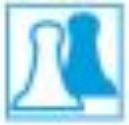

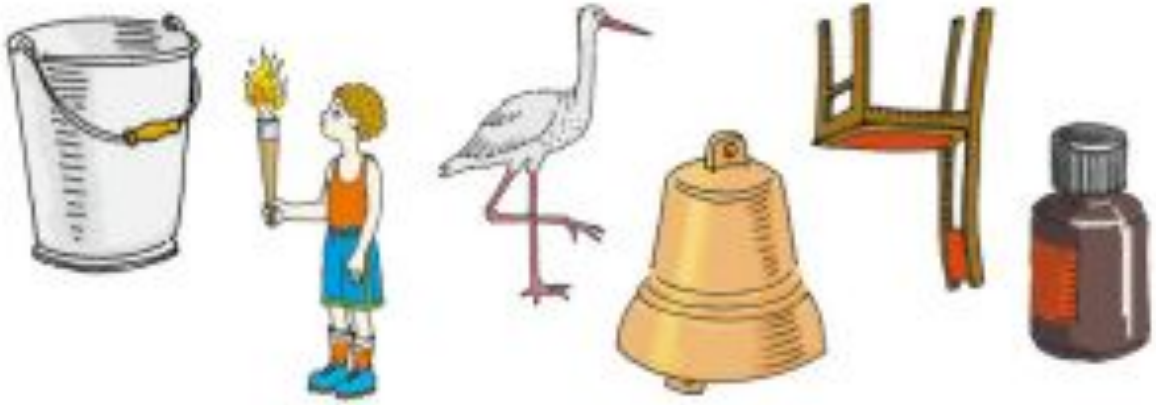

Назови те предметы или их части, которые похожи на цифру 4.

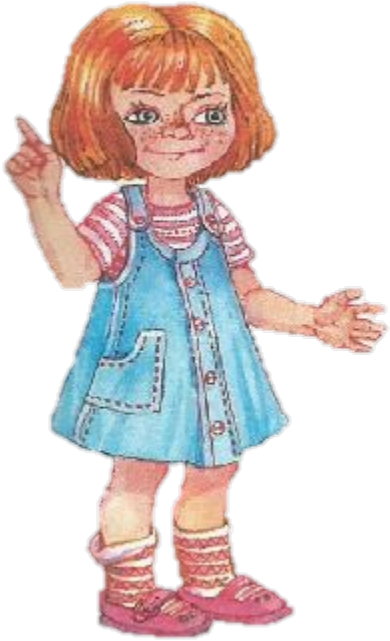

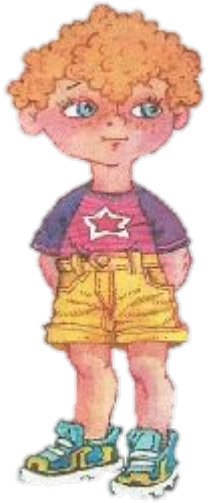

4

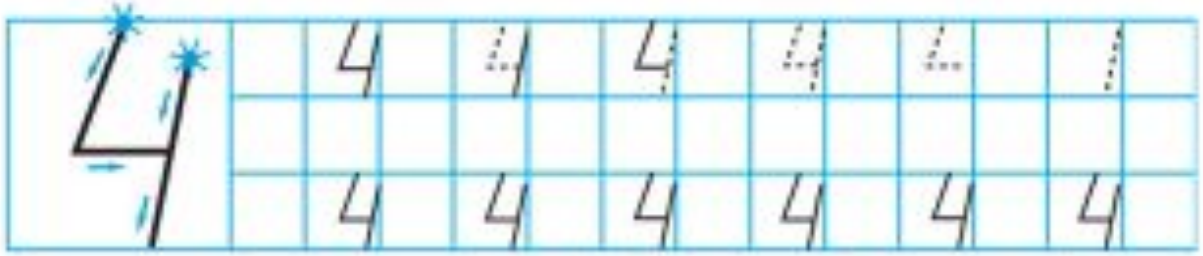

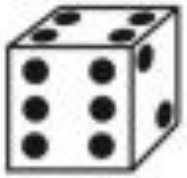

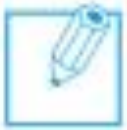

Т1

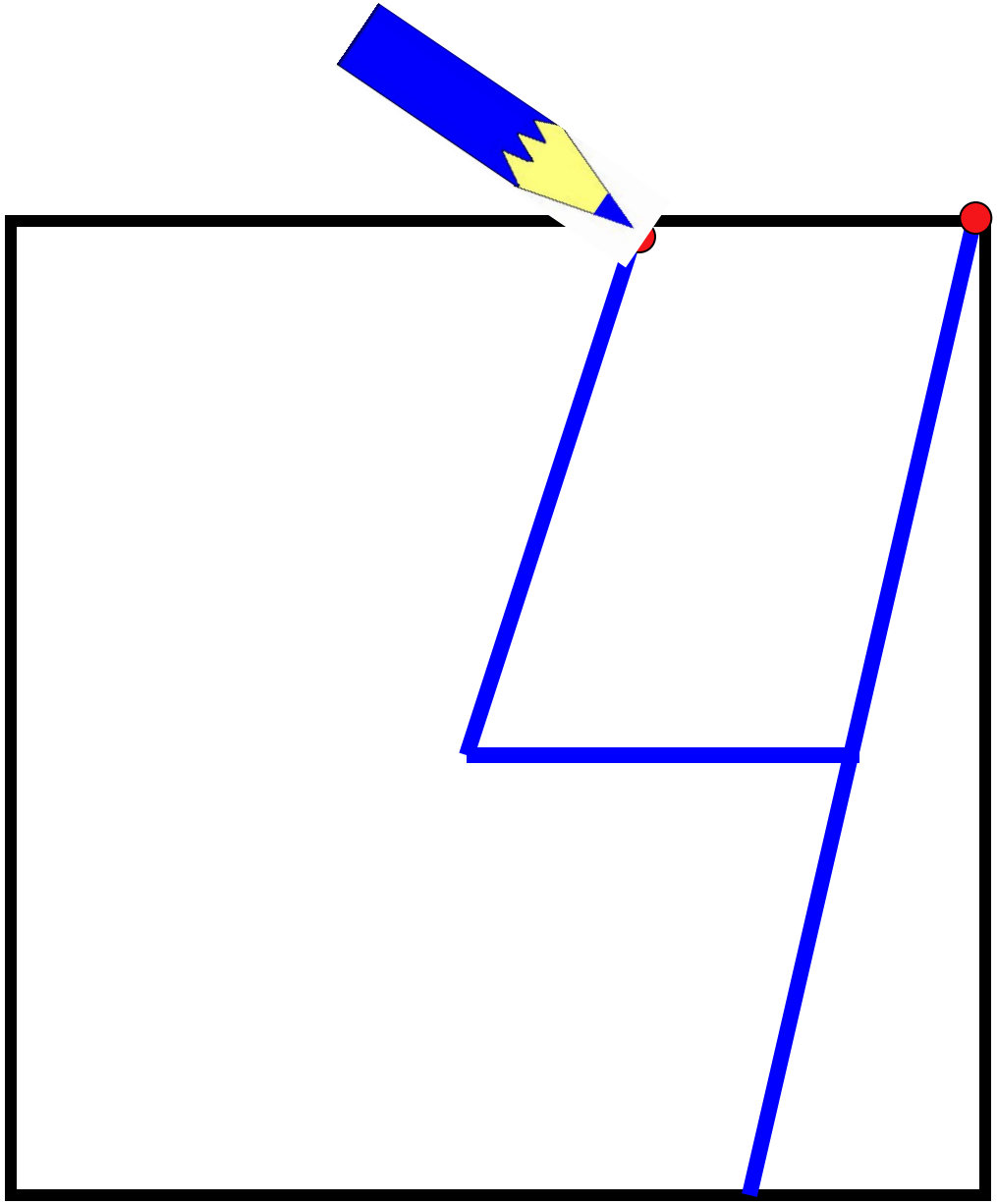

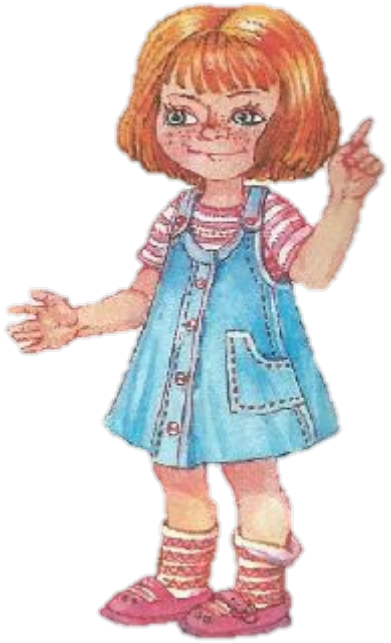

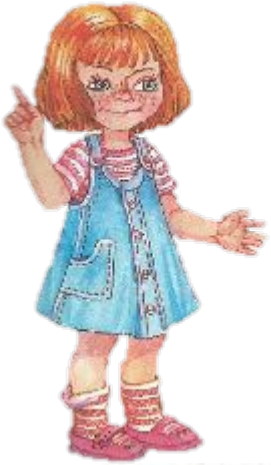

50

Рассмотри, как пишут цифру 4, и поучись её правильно писать.
Сколько очков выпало на кубике?

У1
53

① Напиши цифру 4.

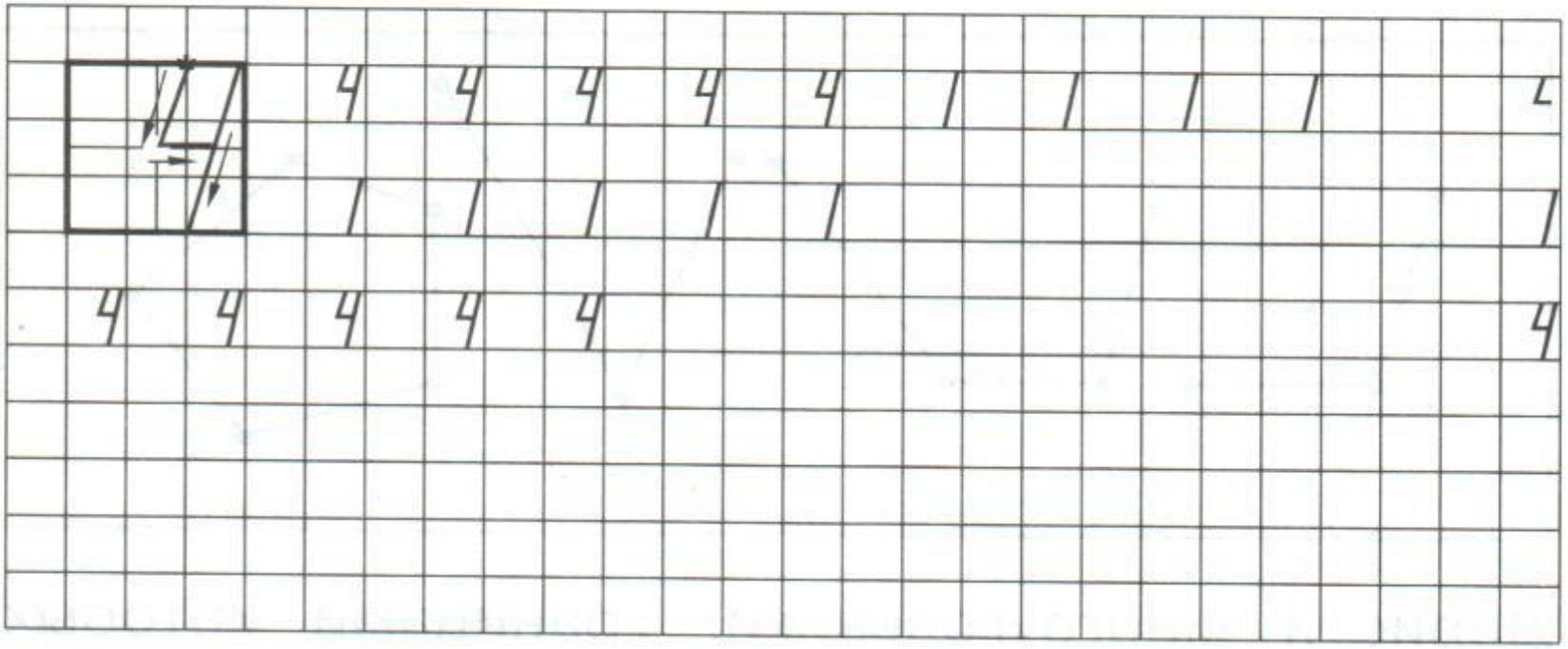

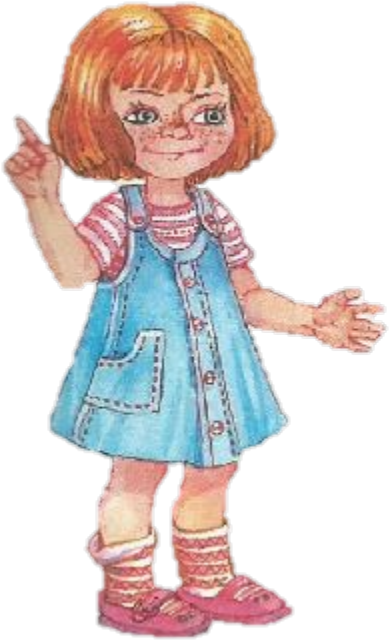

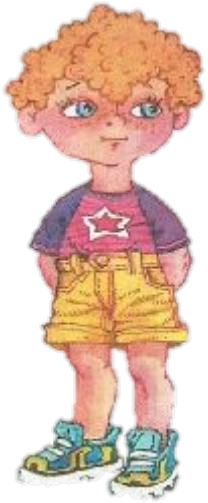

5

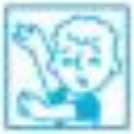

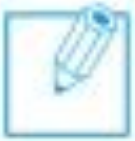

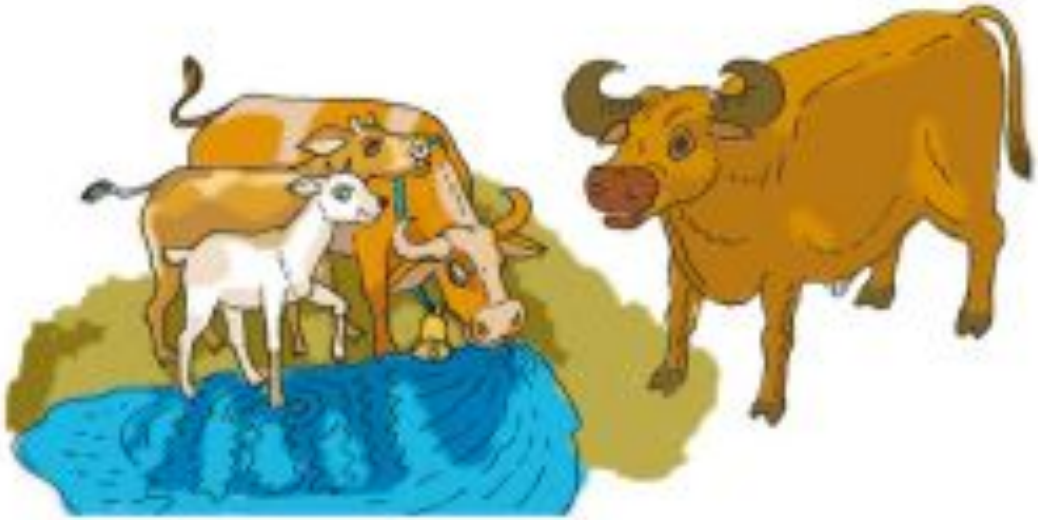

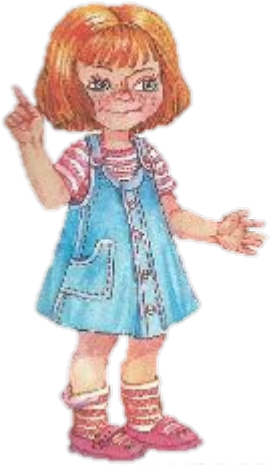

0 4 3 2 1

У1
53

① Напиши цифру 4.

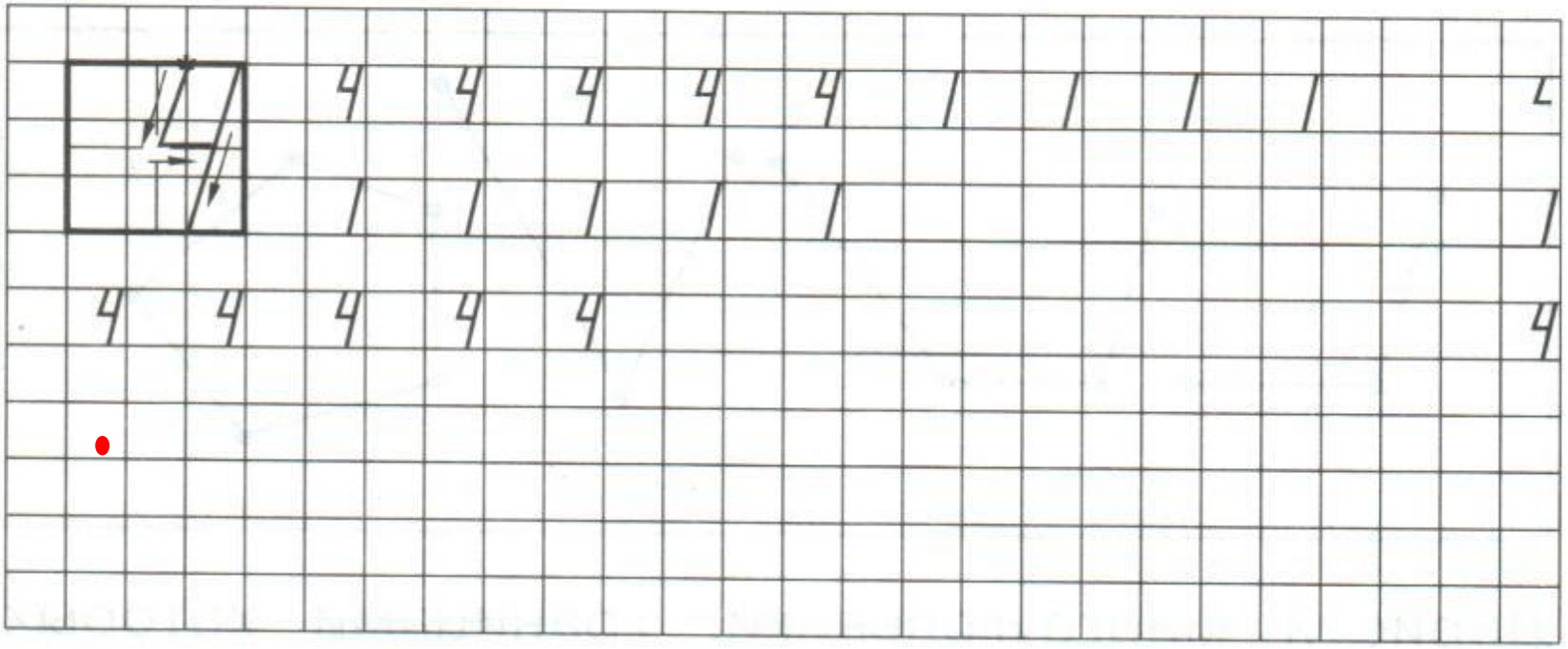

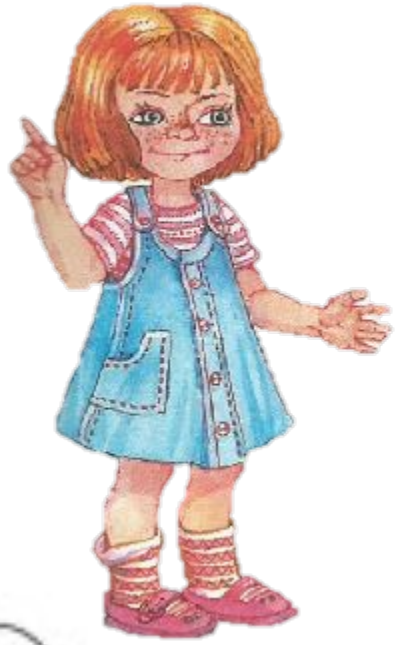

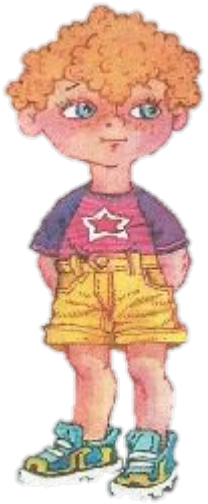

6

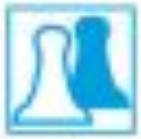

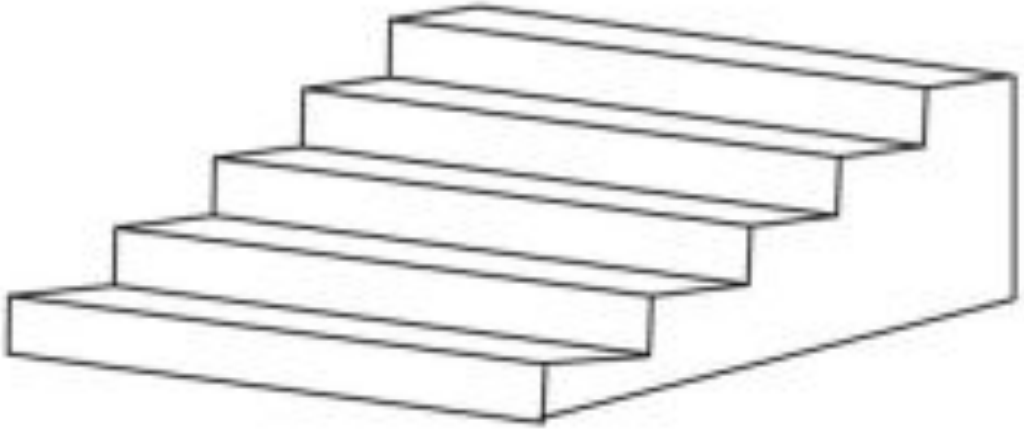

Поставь на ЧЕТВЁРТУЮ ступеньку снизу красную фишку, а на ТРЕТЬЮ сверху — синюю.

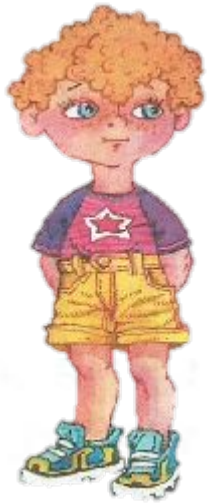

② Сколько животных на рисунке? ☐

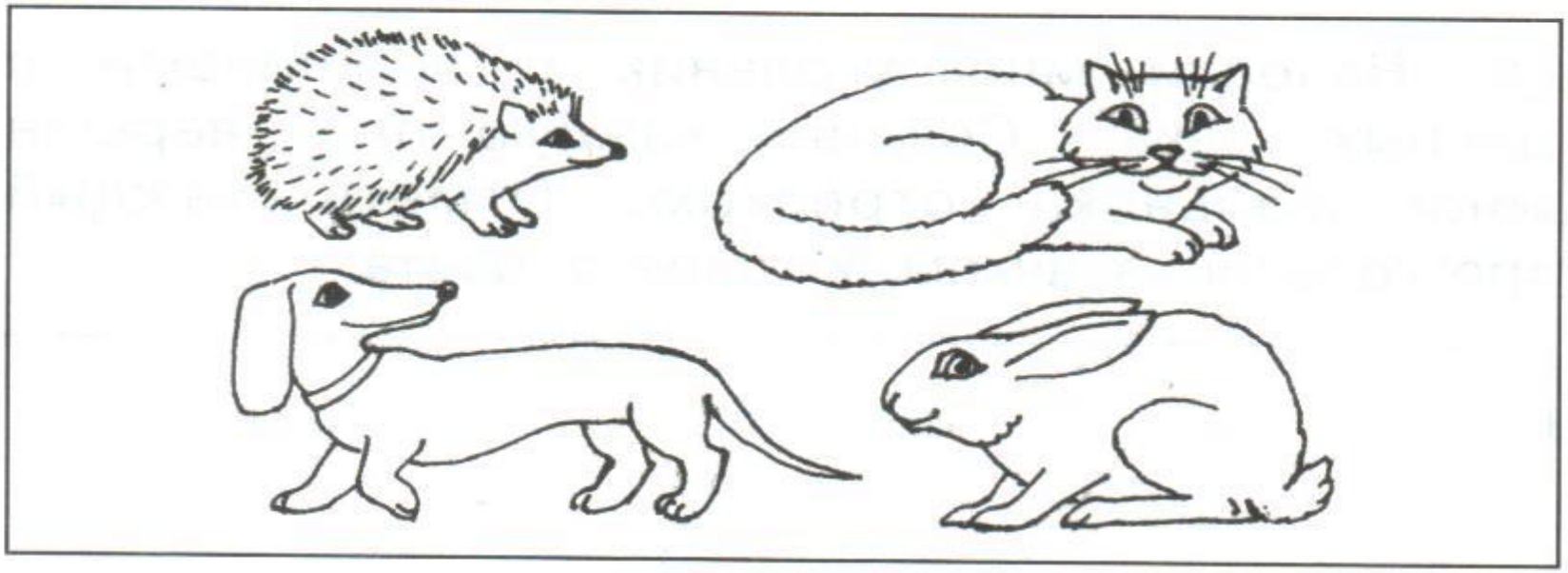

Обведи карточку с таким же числом точек.

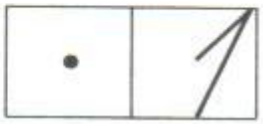

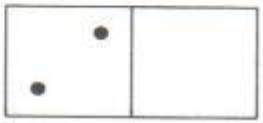

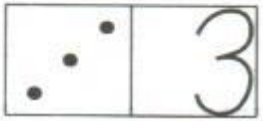

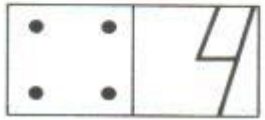

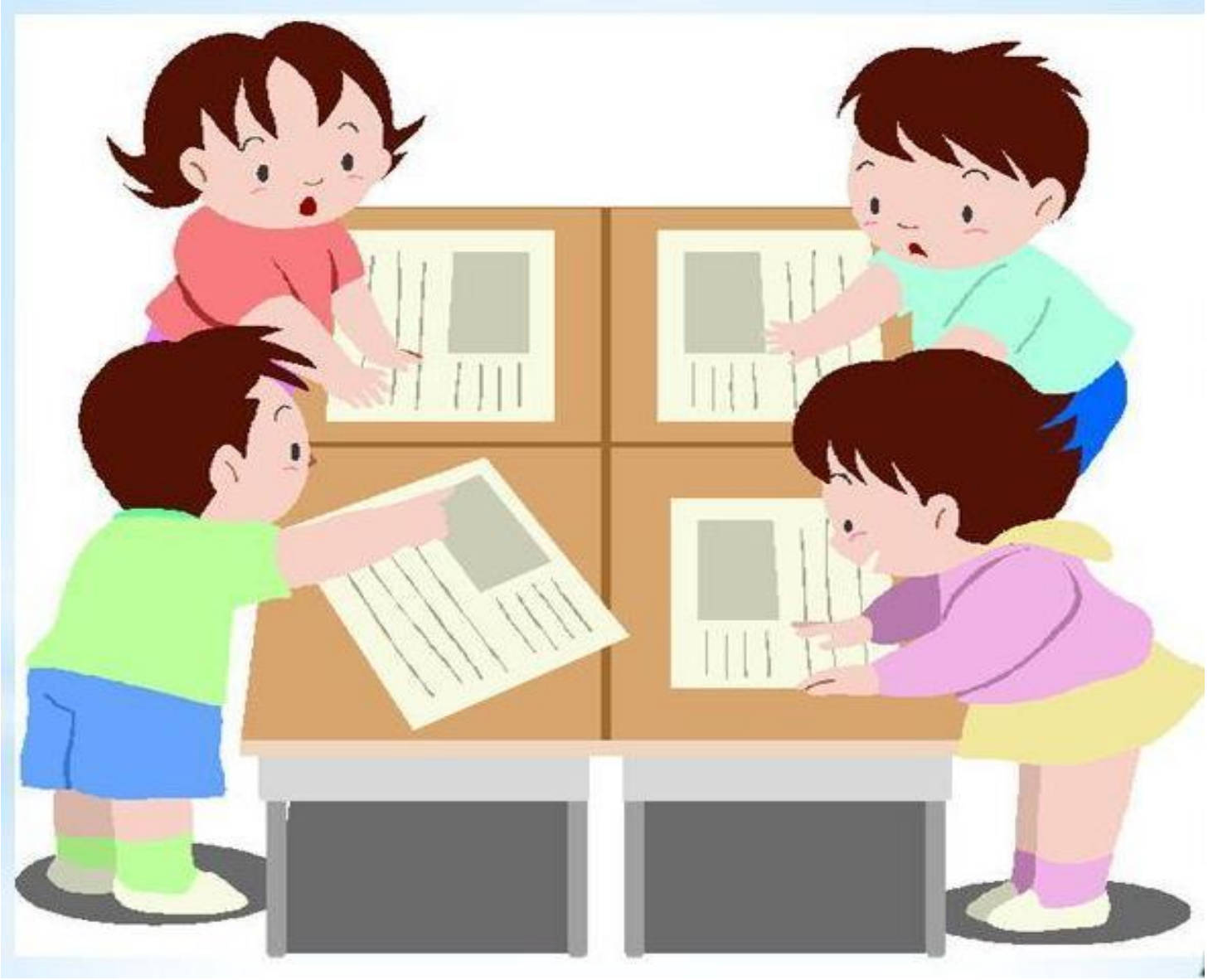

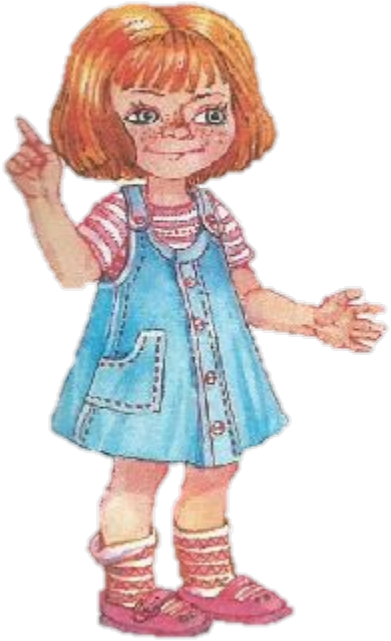

4

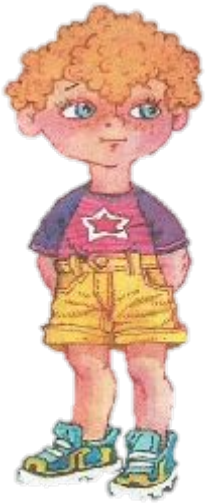